Adda247 GET IT ON Google Play

Question Paper Preview

Notations :

1.Options shown in green color and with ✔ icon are correct.

2.Options shown in red color and with ✖ icon are incorrect.

Question Paper Name:	PGT HISTORY MALE 5th July 2018 Shift2
Subject Name:	PGT HISTORY MALE
Creation Date:	2018-07-05 18:34:26
Duration:	180
Total Marks:	300
Display Marks:	Yes
Share Answer Key With Delivery Engine:	Yes
Actual Answer Key:	Yes
Calculator:	None
Magnifying Glass Required?:	No
Ruler Required?:	No
Eraser Required?:	No
Scratch Pad Required?:	No
Rough Sketch/Notepad Required?:	No
Protractor Required?:	No

Mental Ability

Group Number :	1
Group Id :	167943102
Group Maximum Duration :	0
Group Minimum Duration :	0
Revisit allowed for view? :	No
Revisit allowed for edit? :	No
Break time:	0
Group Marks:	20

Mental Ability

Section Id :	167943161
Section Number :	1
Section type :	Online
Mandatory or Optional:	Mandatory
Number of Questions:	20
Number of Questions to be attempted:	20
Section Marks:	20
Display Number Panel:	Yes
Group All Questions:	No

Sub-Section Number:	1

Test Prime

ALL EXAMS, ONE SUBSCRIPTION

70,000+ Mock Tests

Personalised Report Card

Unlimited Re-Attempt

600+ Exam Covered

Previous Year Papers

500% Refund

IBPS

NABARD

INDIAN RAILWAYS

ATTEMPT FREE MOCK NOW

Adda247 GET IT ON Google Play

Sub-Section Id: 167943358
Question Shuffling Allowed : Yes

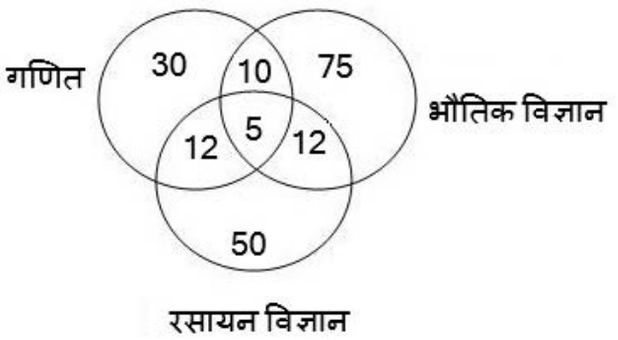

Question Number : 1 Question Id : 1679436312 Question Type : MCQ Option Shuffling : Yes Display Question Number : Yes Single Line Question Option : No Option Orientation : Vertical
Correct : 1 Wrong : 0.25

500 विद्यार्थियों ने एक प्रवेश परीक्षा दी जिसमें गणित, भौतिक विज्ञान और रसायन विज्ञान के प्रश्न थे। नीचे दिया गया वेन आरेख यह बताता है कि प्रवेश परीक्षा के अलग-अलग विषयों में कितने विद्यार्थी असफल हुए थे।

दिए गए वेन आरेख के आधार पर यह निर्धारित कीजिए कि कितने विद्यार्थी कम से कम दो विषयों में असफल रहे थे?

Options :

✗ 25

✗ 31

✗ 35

✓ 39

Adda247

Question Number : 2 Question Id : 1679436313 Question Type : MCQ Option Shuffling : Yes Display Question Number : Yes Single Line Question Option : No Option Orientation : Vertical
Correct : 1 Wrong : 0.25

निम्नलिखित जानकारी को ध्यानपूर्वक पढ़िए और उसके नीचे दिए गए प्रश्न का उत्तर दीजिए।

सीता और बानू, कैरम और वॉलीबॉल खेलती हैं।
कीर्ती और देवी, टेनिस और बैडमिंटन खेलती हैं।
बानू और कीर्ती, बैडमिंटन और वॉलीबॉल खेलती हैं।
सीता और देवी, कैरम और टेनिस खेलती हैं।

निम्नलिखित में से कौन टेनिस, वॉलीबॉल और कॅरम खेलती हैं?

Options :

✗ देवी

Adda247 GET IT ON Google Play

✖ कीर्ती

✔ सीता

✖ बानू

Question Number : 3 Question Id : 1679436314 Question Type : MCQ Option Shuffling : Yes Display Question Number : Yes Single Line Question Option : No Option Orientation : Vertical

Correct : 1 Wrong : 0.25

निम्नलिखित वाक्यों को सत्य मानकर यह निर्णय लीजिए कि कौन सा (से) निष्कर्ष दिए गए वाक्यों से तर्कसंगत है/हैं।

वाक्य:

सभी बच्चें फरिश्ते हैं।

सभी फरिश्ते फूल हैं।

निष्कर्ष:

I. सभी बच्चें फूल हैं।

II. सभी फूल बच्चें हैं।

Options :

✔ केवल निष्कर्ष I तर्कसंगत है।

✖ केवल निष्कर्ष II तर्कसंगत है।

✖ या तो निष्कर्ष I या फिर निष्कर्ष II तर्कसंगत है।

✖ दोनों निष्कर्ष I और II तर्कसंगत हैं।

Adda247

Question Number : 4 Question Id : 1679436315 Question Type : MCQ Option Shuffling : Yes Display Question Number : Yes Single Line Question Option : No Option Orientation : Vertical

Correct : 1 Wrong : 0.25

यदि 'कान' को 'हाथ' कहा जाए, 'हाथ' को 'आँख' कहा जाए, 'आँख' को 'नाक' कहा जाए और 'नाक' को 'मुँह' कहा जाए, तो एक व्यक्ति किससे देख सकता है?

Options :

✖ आँख

✔ नाक

✖ हाथ

✖ मुँह

Adda247 GET IT ON Google Play

Question Number : 5 Question Id : 1679436316 Question Type : MCQ Option Shuffling : Yes Display Question Number : Yes Single Line Question Option : No Option Orientation : Vertical

Correct : 1 Wrong : 0.25

उस विकल्प का चयन करें जो अक्षरों के नीचे (अनुरूप) लिखे गए अंकों के अनुसार, सही क्रम में लिखे जाने पर किसी अर्थपूर्ण शब्द का निर्माण करता है।

A	R	S	V	T	E
1	2	3	4	5	6

Options :

✗ 135624

✓ 351246

✗ 462135

✗ 261534

Question Number : 6 Question Id : 1679436317 Question Type : MCQ Option Shuffling : Yes Display Question Number : Yes Single Line Question Option : No Option Orientation : Vertical

Correct : 1 Wrong : 0.25

स्वाती उत्तर दिशा में चलने के बाद बाएं मुड़ गईं, और फिर 1 km चलने के बाद वह फिर से बाएं मुड़ गईं और 2 km चली। उसने खुद को शुरुआती स्थान से ठीक 1 km पश्चिम में पाया। उसने शुरुआत में उत्तर की दिशा में कितनी दूरी तय की थी?

Options :

✗ 1 km

✗ 1.5 km

✓ 2 km

✗ 4 km

Question Number : 7 Question Id : 1679436318 Question Type : MCQ Option Shuffling : Yes Display Question Number : Yes Single Line Question Option : No Option Orientation : Vertical

Correct : 1 Wrong : 0.25

दी गई जानकारी को ध्यानपूर्वक पढिए और नीचे पूछे गए प्रश्न का उत्तर दीजिए।

'M + N' का अर्थ है 'N की बेटी M है'
'M - N' का अर्थ है 'N की पत्नी M है'
'M @ N' का अर्थ है 'N का बेटा M है'

अगर A @ C - B × D + E है, तो A से D किस तरह संबंधित है?

Options :

✗ पिता

✗ माता

✗ दादा

✓ जानकारी अपर्याप्त है।

Question Number : 8 Question Id : 1679436319 Question Type : MCQ Option Shuffling : Yes Display Question Number : Yes Single Line Question Option : No Option Orientation : Vertical

Correct : 1 Wrong : 0.25

नीचे दिए गए मैट्रिक्स को जाँचकर उसके नीचे दिए गए विकल्पों में से प्रश्न चिन्ह की जगह आने वाले शब्द का चयन करें।

AZ4	BY16	CX64
DW5	?	FU125
GT6	HS36	IR216

Options :

✗ EU25

✗ EV10

✓ EV25

✗ EX25

Question Number : 9 Question Id : 1679436320 Question Type : MCQ Option Shuffling : Yes Display Question Number : Yes Single Line Question Option : No Option Orientation : Vertical

Correct : 1 Wrong : 0.25

पाँच व्यक्ति एक पंक्ति में खड़े हैं। बिल्कुल अंत में खड़े दो व्यक्तियों में से एक वकील है और दूसरा एक क्लर्क है। एक डॉक्टर के दाईं ओर एक शिक्षक खड़ा है। क्लर्क के बाईं ओर एक इंजीनियर खड़ा है। वकील और शिक्षक के बीच में डॉक्टर खड़ा है। बाईं तरफ से गिनना शुरु करते हुए, डॉक्टर कौन से स्थान पर खड़ा है?

Options :

✖ पहले

✔ दूसरे

✖ तीसरे

✖ चौथे

Question Number : 10 Question Id : 1679436321 Question Type : MCQ Option Shuffling : Yes Display Question Number : Yes Single Line Question Option : No Option Orientation : Vertical

Correct : 1 Wrong : 0.25

रिक्त जगह आने वाली संख्या ज्ञात करें।

0, 1, 1, 2, 3, 5, 8, 13, _____, 34, 55, 89

Options :

✔ 21

✖ 23

✖ 25

✖ 26

Question Number : 11 Question Id : 1679436322 Question Type : MCQ Option Shuffling : Yes Display Question Number : Yes Single Line Question Option : No Option Orientation : Vertical

Correct : 1 Wrong : 0.25

उस विकल्प का चयन करें जो तीसरे शब्द से उसी तरह संबंधित है जिस तरह से दूसरा शब्द पहले शब्द से संबंधित है।

राजस्थान : जयपुर :: उत्तर प्रदेश : _____

Options :

✖ इलाहाबाद

✖ नई दिल्ली

✖ मेरठ

✔ लखनऊ

Question Number : 12 Question Id : 1679436323 Question Type : MCQ Option Shuffling : Yes Display Question Number : Yes Single Line Question Option : No Option Orientation : Vertical

Correct : 1 Wrong : 0.25

किसी कोड भाषा में, 85721 को ZEGYI लिखा जाता है और 2346 को YCDF लिखा जाता है। तो उसी भाषा में 823451 को कैसे लिखा जाएगा?

Options :

✖ ZYDCFI

✖ ZYDCEI

✔ ZYCDEI

✖ ZYCDFI

Question Number : 13 Question Id : 1679436324 Question Type : MCQ Option Shuffling : Yes Display Question Number : Yes Single Line Question Option : No Option Orientation : Vertical

Correct : 1 Wrong : 0.25

नीचे दिए गए पैटर्न को जाँचकर उसके नीचे दिए गए विकल्पों में से अनुपस्थित अंक (जिसे ? से दर्शाया है) का चयन करें।

(a)

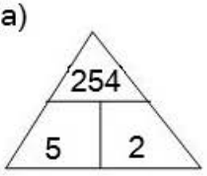

(b)

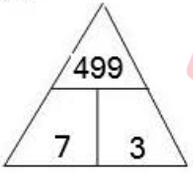

(c)

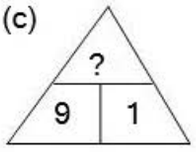

Options :

✖ 82

✔ 811

✖ 812

Adda247 GET IT ON Google Play

✖ 810

Question Number : 14 Question Id : 1679436325 Question Type : MCQ Option Shuffling : Yes Display Question Number : Yes Single Line Question Option : No Option Orientation : Vertical

Correct : 1 Wrong : 0.25

दिए गए विकल्पों में से उस अंको की जोड़ी का चयन करें जो नीचे दी गई जोड़ी के अनुरूप है।

4 : 1024

Options :

✔ 10 : 100000

✖ 6 : 216

✖ 10 : 10000

✖ 5 : 625

Question Number : 15 Question Id : 1679436326 Question Type : MCQ Option Shuffling : Yes Display Question Number : Yes Single Line Question Option : No Option Orientation : Vertical

Correct : 1 Wrong : 0.25

अगर X + Y = A + B, Y + B = 2X, B + K > X + Y, A + B > X + K है, तो निम्नलिखित में से कौन सा विकल्प सही है?

Options :

✖ X > B > Y > K > A

✖ B > Y > K > X > A

✔ B > X > Y > K > A

✖ X > Y > B > K > A

Question Number : 16 Question Id : 1679436327 Question Type : MCQ Option Shuffling : Yes Display Question Number : Yes Single Line Question Option : No Option Orientation : Vertical

Correct : 1 Wrong : 0.25

आपके द्वारा की जानेवाली सारी मेहनत को आपके उच्च अधिकारी हथिया लेते हैं और आपके लिए सिर्फ टुकड़े शेष रह जाते हैं। आप:

Options :

✖ अपने सारी उपलब्धियों के लिए खुद की सराहना करने लगेंगे।

✔ इसी तरह जारी रहेंगे, क्योंकि मेहनत का फल हमेशा मिलता है।

Adda247 GET IT ON Google Play

✖ नौकरी को छोड़कर बेहतर अवसरों को ढूंढेंगे।

✖ सही समय पर सही कदम उठाना सीखेंगे।

Question Number : 17 Question Id : 1679436328 Question Type : MCQ Option Shuffling : Yes Display Question Number : Yes Single Line Question Option : No Option Orientation : Vertical

Correct : 1 Wrong : 0.25

रिक्त स्थान के लिए सही विकल्प का चयन करें।

azby, cxdw, evfu, _____, irjq

Options :

✖ glht

✖ grhs

✖ gwhx

✔ gths

Question Number : 18 Question Id : 1679436329 Question Type : MCQ Option Shuffling : Yes Display Question Number : Yes Single Line Question Option : No Option Orientation : Vertical

Correct : 1 Wrong : 0.25

दिए गए विकल्पों में से, नीचे दिए गए तीन शब्दों के सबसे उचित विवरण का चयन करें।

सिग्मा: ओमेगा: फाई

Options :

✖ ये ज्यामिति में उपयोग किए जानेवाले चिन्ह हैं।

✔ ये यूनानी (ग्रीक) अक्षर हैं।

✖ ये लैटिन के अक्षर हैं।

✖ इनका उपयोग विज्ञान-संबंधी व्युत्पत्तियों में किया जाता है।

Question Number : 19 Question Id : 1679436330 Question Type : MCQ Option Shuffling : Yes Display Question Number : Yes Single Line Question Option : No Option Orientation : Vertical

Correct : 1 Wrong : 0.25

निम्नलिखित वाक्यों को सत्य मानकर यह निर्णय लीजिए कि कौन सा/से निष्कर्ष दिए गए वाक्यों से तर्कसंगत है/हैं।

वाक्य:
कुछ लड़के इंजीनियर्स हैं।
सभी इंजीनियर्स भाई हैं।

निष्कर्ष:
I. कुछ लड़के भाई हैं।
II. सभी भाई लड़के हैं।

Options :

✔ केवल निष्कर्ष I तर्कसंगत है।

✖ केवल निष्कर्ष II तर्कसंगत है।

✖ या तो निष्कर्ष I या फिर निष्कर्ष II तर्कसंगत है।

✖ दोनों निष्कर्ष I और II तर्कसंगत हैं।

Question Number : 20 Question Id : 1679436331 Question Type : MCQ Option Shuffling : Yes Display Question Number : Yes Single Line Question Option : No Option Orientation : Vertical
Correct : 1 Wrong : 0.25

कार्यालय से निकलने के बाद सुरेश पहले उत्तर -पश्चिम दिशा में 30 m चलता है फिर वह दक्षिण-पश्चिम दिशा में 30 m चलता है। इसके बाद वह दक्षिण-पूर्व दिशा में 30 m चलता है। अंत में, वह अपने कार्यालय की ओर मुड़ता है। अब वह किस दिशा में जा रहा है?

Options :

✖ दक्षिण

✖ दक्षिण-पूर्व

✖ उत्तर

✔ उत्तर-पूर्व

General Awareness

Group Number :	2
Group Id :	167943103
Group Maximum Duration :	0
Group Minimum Duration :	0
Revisit allowed for view? :	No

Revisit allowed for edit? :	No
Break time:	0
Group Marks:	20

General Awareness

Section Id :	167943162
Section Number :	1
Section type :	Online
Mandatory or Optional:	Mandatory
Number of Questions:	20
Number of Questions to be attempted:	20
Section Marks:	20
Display Number Panel:	Yes
Group All Questions:	No

Sub-Section Number:	1
Sub-Section Id:	167943359
Question Shuffling Allowed :	Yes

Question Number : 21 Question Id : 1679436332 Question Type : MCQ Option Shuffling : Yes Display Question Number : Yes Single Line Question Option : No Option Orientation : Vertical

Correct : 1 Wrong : 0.25

सम्राट हर्षवर्धन के शासनकाल के दौरान किस प्रसिद्ध चीनी यात्री ने भारत का दौरा किया?

Options :

✔ ह्वेन त्सांग

✖ जांग किआन

✖ बान चाव

✖ बान योंग

Question Number : 22 Question Id : 1679436333 Question Type : MCQ Option Shuffling : Yes Display Question Number : Yes Single Line Question Option : No Option Orientation : Vertical

Correct : 1 Wrong : 0.25

"दी डिस्कवरी ऑफ़ इंडिया" नामक किताब किसने लिखी थी?

Options :

✖ सरदार पटेल

✖ विवेकानंद

✖ मोहम्मद अली जिन्ना

✔ जवाहरलाल नेहरु

Question Number : 23 Question Id : 1679436334 Question Type : MCQ Option Shuffling : Yes Display Question Number : Yes Single Line Question Option : No Option Orientation : Vertical

Correct : 1 Wrong : 0.25

ब्रिटिश भारतीय साम्राज्य की राजधानी को कलकत्ता से दिल्ली किस वर्ष में स्थानांतरित किया गया था:

Options :

✖ 1919

✔ 1911

✖ 1909

✖ 1915

Question Number : 24 Question Id : 1679436335 Question Type : MCQ Option Shuffling : Yes Display Question Number : Yes Single Line Question Option : No Option Orientation : Vertical

Correct : 1 Wrong : 0.25

भारत में सबसे बड़ा अभ्रक उत्पादक राज्य कौन सा है?

Options :

✖ झारखण्ड

✖ बिहार

✖ मध्य प्रदेश

✔ आन्ध्र प्रदेश

Question Number : 25 Question Id : 1679436336 Question Type : MCQ Option Shuffling : Yes Display Question Number : Yes Single Line Question Option : No Option Orientation : Vertical

Correct : 1 Wrong : 0.25

निम्नलिखित द्वीपों में से कौन सा द्वीप/द्वीप समूह अरब सागर में स्थित हैं?

Options :

✖ श्रीहरिकोटा

✖ कार निकोबार

✔ लक्षद्वीप

Adda247 GET IT ON Google Play

✖ सागर द्वीप

Question Number : 26 Question Id : 1679436337 Question Type : MCQ Option Shuffling : Yes Display Question Number : Yes Single Line Question Option : No Option Orientation : Vertical

Correct : 1 Wrong : 0.25

निम्न में से कौन सा गलत है?

Options :

✔ भारत के राष्ट्रपति सीधे भारत के लोगों द्वारा चुने जाते हैं।

✖ भारत के राष्ट्रपति अपना इस्तीफा उपराष्ट्रपति को सौंपते हैं।

✖ भारत के राष्ट्रपति पांच साल की अवधि के लिए पद धारण करते हैं।

✖ राष्ट्रपति के रूप में चुनाव के लिए न्यूनतम आयु आवश्यकता 35 वर्ष है।

Question Number : 27 Question Id : 1679436338 Question Type : MCQ Option Shuffling : Yes Display Question Number : Yes Single Line Question Option : No Option Orientation : Vertical

Correct : 1 Wrong : 0.25

एक पंचायत अपनी पहली बैठक के लिए नियुक्त तारीख से _____ के लिए होती है।

Options :

✖ 6 सालों

✖ 10 सालों

✔ 5 सालों

✖ 7 सालों

Question Number : 28 Question Id : 1679436339 Question Type : MCQ Option Shuffling : Yes Display Question Number : Yes Single Line Question Option : No Option Orientation : Vertical

Correct : 1 Wrong : 0.25

उत्तर प्रदेश में संसदीय निर्वाचन क्षेत्रों की कुल संख्या है:

Options :

✖ 84

✔ 80

Adda247 GET IT ON Google Play

✖ 74

✖ 70

Question Number : 29 Question Id : 1679436340 Question Type : MCQ Option Shuffling : Yes Display Question Number : Yes Single Line Question Option : No Option Orientation : Vertical

Correct : 1 Wrong : 0.25

2016-17 में भारत में दलहन उत्पादन की कुल मात्रा क्या थी?

Options :

✔ 22.95 मिलियन टन

✖ 142.15 मिलियन टन

✖ 80.15 मिलियन टन

✖ 62.95 मिलियन टन

Question Number : 30 Question Id : 1679436341 Question Type : MCQ Option Shuffling : Yes Display Question Number : Yes Single Line Question Option : No Option Orientation : Vertical

Correct : 1 Wrong : 0.25

पाउंड स्टर्लिंग से भारतीय रुपये को कब अलग किया गया था?

Options :

✖ 1982

✔ 1975

✖ 1963

✖ 1947

Question Number : 31 Question Id : 1679436342 Question Type : MCQ Option Shuffling : Yes Display Question Number : Yes Single Line Question Option : No Option Orientation : Vertical

Correct : 1 Wrong : 0.25

किस राज्य में प्रसिद्ध चंदेरी टेक्सटाइल शुरू हुआ?

Options :

✖ राजस्थान

✖ गुजरात

Adda247 GET IT ON Google Play

✔ मध्य प्रदेश

✖ उत्तर प्रदेश

Question Number : 32 Question Id : 1679436343 Question Type : MCQ Option Shuffling : Yes Display Question Number : Yes Single Line Question Option : No Option Orientation : Vertical

Correct : 1 Wrong : 0.25

मोहिनीअट्टम नृत्य किस राज्य से संबंधित है?

Options :

✖ कर्नाटक

✖ तमिलनाडु

✖ आँध्रप्रदेश

✔ केरल

Question Number : 33 Question Id : 1679436344 Question Type : MCQ Option Shuffling : Yes Display Question Number : Yes Single Line Question Option : No Option Orientation : Vertical

Correct : 1 Wrong : 0.25

निम्नलिखित में से कौन सी शास्त्रीय नृत्यांगना ने अकादमी ऑफ़ म्यूजिक एंड आर्ट की स्थापना की जिसे 'कलाक्षेत्र' कहा जाता है?

Options :

✖ मल्लिका साराभाई

✖ सोनल मानसिंह

✔ रुक्मिणी देवी अरुन्दले

✖ बालासरस्वती

Question Number : 34 Question Id : 1679436345 Question Type : MCQ Option Shuffling : Yes Display Question Number : Yes Single Line Question Option : No Option Orientation : Vertical

Correct : 1 Wrong : 0.25

"दीपक लाथेर "निम्नलिखित में से किस खेल से जुड़े हुए है?

Options :

✖ बैडमिंटन

Adda247 GET IT ON Google Play

✖ बॉक्सिंग

✖ कुश्ती

✔ भारोत्तोलन

Question Number : 35 Question Id : 1679436346 Question Type : MCQ Option Shuffling : Yes Display Question Number : Yes Single Line Question Option : No Option Orientation : Vertical

Correct : 1 Wrong : 0.25

इंडियन प्रीमियर लीग 2018 तक क्रिस गेल ने कितने शतक बनाये है?

Options :

✔ 6

✖ 5

✖ 3

✖ 7

Question Number : 36 Question Id : 1679436347 Question Type : MCQ Option Shuffling : Yes Display Question Number : Yes Single Line Question Option : No Option Orientation : Vertical

Correct : 1 Wrong : 0.25

निम्नलिखित रक्त वाहिकाओं में से कौन सा ऑक्सीजन-रहित रक्त वहन करती है?

Options :

✖ एओर्टा

✔ पल्मोनरी धमनी

✖ वेंट्रिकल

✖ पल्मोनरी नसें

Question Number : 37 Question Id : 1679436348 Question Type : MCQ Option Shuffling : Yes Display Question Number : Yes Single Line Question Option : No Option Orientation : Vertical

Correct : 1 Wrong : 0.25

यूनिसेफ (UNICEF) की स्थापना किस वर्ष हुई?

Options :

✖ 1991

✖ 1975

✖ 1962

✔ 1946

Question Number : 38 Question Id : 1679436349 Question Type : MCQ Option Shuffling : Yes Display Question Number : Yes Single Line Question Option : No Option Orientation : Vertical

Correct : 1 Wrong : 0.25

विश्व मलेरिया दिवस कब मनाया जाता है?

Options :

✖ 13 मई

✖ 4 अप्रैल

✖ 18 मई

✔ 25 अप्रैल

Question Number : 39 Question Id : 1679436350 Question Type : MCQ Option Shuffling : Yes Display Question Number : Yes Single Line Question Option : No Option Orientation : Vertical

Correct : 1 Wrong : 0.25

वरुण 2018, भारत और फ्रांस के बीच संयुक्त नौसेना अभ्यास को _____ चरणों में बांटा गया था।

Options :

✖ 1

✖ 2

✔ 3

✖ 4

Question Number : 40 Question Id : 1679436351 Question Type : MCQ Option Shuffling : Yes Display Question Number : Yes Single Line Question Option : No Option Orientation : Vertical

Correct : 1 Wrong : 0.25

_____ दिन के दौरान 100% अक्षय ऊर्जा पर चलने वाला भारत का पहला शहर बन गया है।

Options :

✔ दीव

✖ पणजी

✖ लेह

✖ धरमशाला

Arithmetic Ability

Group Number :	3
Group Id :	167943104
Group Maximum Duration :	0
Group Minimum Duration :	0
Revisit allowed for view? :	No
Revisit allowed for edit? :	No
Break time:	0
Group Marks:	20

Arithmetic Ability

Section Id :	167943163
Section Number :	1
Section type :	Online
Mandatory or Optional:	Mandatory
Number of Questions:	17
Number of Questions to be attempted:	17
Section Marks:	20
Display Number Panel:	Yes
Group All Questions:	No

Sub-Section Number:	1
Sub-Section Id:	167943360
Question Shuffling Allowed :	Yes

Question Number : 41 Question Id : 1679436352 Question Type : MCQ Option Shuffling : Yes Display Question Number : Yes Single Line Question Option : No Option Orientation : Vertical

Correct : 1 Wrong : 0.25

दो संख्याओं के बीच का अंतर 642 है। जब बड़ी संख्या को छोटी संख्या से विभाजित किया जाता है, तो भागफल 8 और शेष 19 आता है। यदि दोनों संख्याओं के योग को 27 से विभाजित किया जाता है, तो शेष होगा:

Options :

✖ 6

✖ 9

✔ 10

✖ 11

Question Number : 42 Question Id : 1679436353 Question Type : MCQ Option Shuffling : Yes Display Question Number : Yes Single Line Question Option : No Option Orientation : Vertical

Correct : 1 Wrong : 0.25

यदि $x = \frac{(2.4)^6+3(17.28)+6(2.4)^4}{(2.4)^4+3(11.52)+9} \times \frac{(0.13)^2+(0.21)^2}{(0.39)^2+81(0.07)^2}$ है, तो $\sqrt{x}$ का मान किसके बीच में होगा?

Options :

✖ 0.1 और 0.3

✖ 0.3 और 0.5

✖ 0.5 और 0.7

✔ 0.7 और 0.9

Question Number : 43 Question Id : 1679436354 Question Type : MCQ Option Shuffling : Yes Display Question Number : Yes Single Line Question Option : No Option Orientation : Vertical

Correct : 1 Wrong : 0.25

$\frac{5^2\times(9)^{-3}}{4\times2^3} \times \frac{(16)^{\frac{1}{4}}}{6^{-2}} \times \left(\frac{1}{27}\right)^{\frac{-4}{3}} \div \left[(-5^3)^{\frac{2}{3}} \times \left(\frac{1}{3}\right)^2 \times (-3)^2\right]$ सरलीकृत करने पर प्राप्त होता है:

Options :

✖ 0.05

✖ 0.1

✖ 0.2

✔ 0.25

Question Number : 44 Question Id : 1679436355 Question Type : MCQ Option Shuffling : Yes Display Question Number : Yes Single Line Question Option : No Option Orientation : Vertical

Correct : 1 Wrong : 0.25

यदि $\frac{19}{43} = \frac{1}{a+\frac{1}{b+\frac{1}{c+\frac{1}{4}}}}$, जहां a, b और c धनात्मक पूर्णांक हैं, तो $3a-2b+4c$ का मान है:

Options :

✔ 5

✖ 7

Adda247 GET IT ON Google Play

✖ 8

✖ 9

Note: For this question, discrepancy is found in question/answer. So,this question is ignored for all candidates.

Question Number : 45 Question Id : 1679436356 Question Type : MCQ Option Shuffling : Yes Display Question Number : Yes Single Line Question Option : No Option Orientation : Vertical

Correct : 1 Wrong : 0.25

एक स्कूल में, छात्रों की कुल संख्या के $\frac{3}{7}$ लड़कियां हैं। लड़कों की संख्या के $\frac{1}{4}$ की आयु 12 साल से कम है और लड़कियों की संख्या के $\frac{5}{6}$ की आयु 12 साल से अधिक है। यदि 12 साल या उससे अधिक आयु के छात्रों की संख्या 572 है, तो स्कूल में लड़कियों की संख्या कितनी है?

Options :

✖ 390

✖ 520

✔ 312

✖ 416

Question Number : 46 Question Id : 1679436357 Question Type : MCQ Option Shuffling : Yes Display Question Number : Yes Single Line Question Option : No Option Orientation : Vertical

Correct : 1 Wrong : 0.25

हीरे का मूल्य उसके भार के वर्ग के सीधे अनुपात में है। हीरा तीन हिस्सों में टूट जाता है और उन हिस्सों के भार का अनुपात 3 : 4 : 7 है। यदि ₹ 4.88 लाख का नुकसान हो गया है, तो हीरे का वास्तविक मूल्य (₹ लाख में) कितना है?

Options :

✖ 6.92

✖ 6.96

✖ 7.82

✔ 7.84

Question Number : 47 Question Id : 1679436358 Question Type : MCQ Option Shuffling : Yes Display Question Number : Yes Single Line Question Option : No Option Orientation : Vertical

Correct : 1 Wrong : 0.25

A, B और C की औसत आयु 68 वर्ष है। जब D उनके साथ जुड़ता है तो उनकी औसत आयु कम होकर 64 वर्ष हो जाती है। यदि नया व्यक्ति E जिसकी आयु D से 3 वर्ष अधिक है A का स्थान लेता है तो नवीनतम औसत 63 साल हो जाती है। A की आयु (वर्षों में) कितनी है?

Options :

Adda247 GET IT ON Google Play

✖ 57

✖ 58

✔ 59

✖ 60

Question Number : 48 Question Id : 1679436359 Question Type : MCQ Option Shuffling : Yes Display Question Number : Yes Single Line Question Option : No Option Orientation : Vertical

Correct : 1 Wrong : 0.25

राधा ने एक बैग को सूची मूल्य पर 30% छूट में खरीदा। उसने इसे सूची मूल्य से 120% अधिक मूल्य पर बेच दिया और ₹180 का लाभ कमाया। बैग का सूची मूल्य कितना था?

Options :

✖ ₹320

✔ ₹360

✖ ₹400

✖ ₹420

Question Number : 49 Question Id : 1679436360 Question Type : MCQ Option Shuffling : Yes Display Question Number : Yes Single Line Question Option : No Option Orientation : Vertical

Correct : 1 Wrong : 0.25

एक व्यक्ति ने कुछ राशि साधारण ब्याज पर उधार दी और उतनी ही राशि विशिष्ट वार्षिक दर से चक्रवृद्धि ब्याज पर उधार दी। उसने देखा कि साधारण ब्याज और चक्रवृद्धि ब्याज के बीच 3 साल तथा 2 साल के बीच का अंतर 78 : 25 है। ब्याज की दर (% में) कितनी है?

Options :

✖ 10

✖ $10\frac{1}{2}$

✔ 12

✖ $12\frac{1}{2}$

Question Number : 50 Question Id : 1679436361 Question Type : MCQ Option Shuffling : Yes Display Question Number : Yes Single Line Question Option : No Option Orientation : Vertical

Correct : 1 Wrong : 0.25

एक आयताकार टैंक की लंबाई और चौड़ाई क्रमश: 120 m और 75 m है। 20 cm भुजा वाले चौकोर पाइप से कितने गति (km/h में) से पानी प्रवाहित होना चाहिए ताकि 18 घंटों में टैंक के पानी का स्तर 2.4 m से बढ़ जाए?

Options :

✖ 28

✔ 30

✖ 32

✖ 36

Question Number : 51 Question Id : 1679436362 Question Type : MCQ Option Shuffling : Yes Display Question Number : Yes Single Line Question Option : No Option Orientation : Vertical

Correct : 1 Wrong : 0.25

क्रमश: 300 m और 240 m लंबाई की दो ट्रेन समानांतर पटरियों पर दौड़ती हैं। एक ही दिशा में दौड़ते हुए, तेज ट्रेन (A) धीमी ट्रेन (B) के पास से 54 सेकंड में पार कर जाती है, लेकिन जब एक दूसरे के विपरीत दिशा में दौड़ रही है तो वे 27 सेकंड में एकदूसरे को पार करती हैं। A और B की गति का अनुपात कितना है?

Options :

✔ 3 : 1

✖ 2 : 1

✖ 3 : 2

✖ 4 : 3

Question Number : 52 Question Id : 1679436363 Question Type : MCQ Option Shuffling : Yes Display Question Number : Yes Single Line Question Option : No Option Orientation : Vertical

Correct : 1 Wrong : 0.25

A किसी काम को 20 दिन में और B उसे 30 दिन में कर सकता है। वे दोनों एकसाथ 10 दिन तक काम करते हैं। C शेष काम को 4 दिन में पूर्ण करता है। यदि उन्हें संपूर्ण काम के लिए ₹ 9,000 मिलते हैं, तो C की दैनिक मजदूरी कितनी है?

Options :

✖ ₹ 300

✖ ₹ 450

✖ ₹ 550

✔ ₹ 750

Adda247 GET IT ON Google Play

Question Number : 53 Question Id : 1679436364 Question Type : MCQ Option Shuffling : Yes Display Question Number : Yes Single Line Question Option : No Option Orientation : Vertical

Correct : 1 Wrong : 0.25

2 अंकों की दो संख्याओं का गुणनफल 2028 है और उनका महत्तम समापवर्तक 13 है। अंकों का योग कितना है?

Options :

✔ 91

✖ 117

✖ 130

✖ 143

Question Number : 54 Question Id : 1679436365 Question Type : MCQ Option Shuffling : Yes Display Question Number : Yes Single Line Question Option : No Option Orientation : Vertical

Correct : 1 Wrong : 0.25

6654, 7506 और 8997 को विशिष्ट संख्या (x) से विभाजित करने पर प्रत्येक के लिए एक ही समान शेष (y) बचता है। (x के सबसे बड़े मान) और (y) का योग कितना है?

Options :

✖ 259

✖ 261

✔ 264

✖ 267

Adda247

Sub-Section Number:	2
Sub-Section Id:	167943361
Question Shuffling Allowed :	Yes

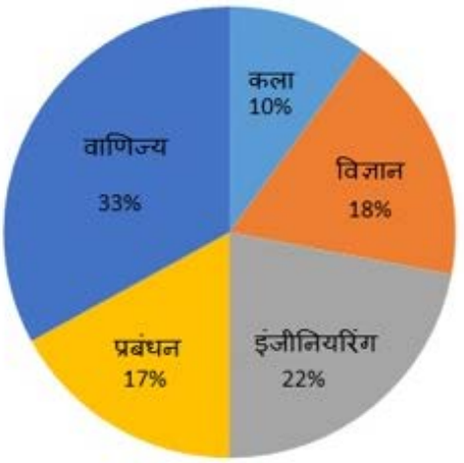

Question Id : 1679436366 Question Type : COMPREHENSION Sub Question Shuffling Allowed : Yes Group Comprehension Questions : No

Question Numbers : (55 to 56)

Question Label : Comprehension

नीचे दिए गए पाई-चार्ट का अध्ययन करें और निम्नलिखित प्रश्नों के उत्तर दें:

एक विश्वविद्यालय में विभिन्न विषय का अध्ययन करने वाले छात्रों का वितरण:

छात्रों की कुल संख्या = 18000

अध्ययन का विषय	पुरूष : महिला
कला	5 : 4
वाणिज्य	7 : 11
प्रबंधन	9 : 8
इंजीनियरिंग	6 : 5
विज्ञान	13 : 14

Sub questions

Question Number : 55 Question Id : 1679436367 Question Type : MCQ Option Shuffling : Yes Display Question Number : Yes Single Line Question Option : No Option Orientation : Vertical

Correct : 1 Wrong : 0.25

प्रबंधन, इंजीनियरिंग और विज्ञान का अध्ययन करने वाले छात्रों के लिए, पुरूष-छात्रों की औसत संख्या और महिला-छात्रों की औसत संख्या के बीच का अंतर कितना है?

Options :

✗ 135

✓ 140

✗ 142

✗ 146

Question Number : 56 Question Id : 1679436368 Question Type : MCQ Option Shuffling : Yes Display Question Number : Yes Single Line Question Option : No Option Orientation : Vertical

Correct : 1 Wrong : 0.25

यदि कला और वाणिज्य का अध्ययन करने वाले पुरूष-छात्रों की संख्या वाणिज्य, प्रबंधन और विज्ञान का अध्ययन करने वाले महिला-छात्रों से x% अधिक है, तो x का मान कितना है?

Options :

✗ $13\frac{2}{3}$

✗ $14\frac{1}{3}$

✓ $14\frac{2}{3}$

✗ $13\frac{1}{3}$

Sub-Section Number:	3
Sub-Section Id:	167943362
Question Shuffling Allowed :	Yes

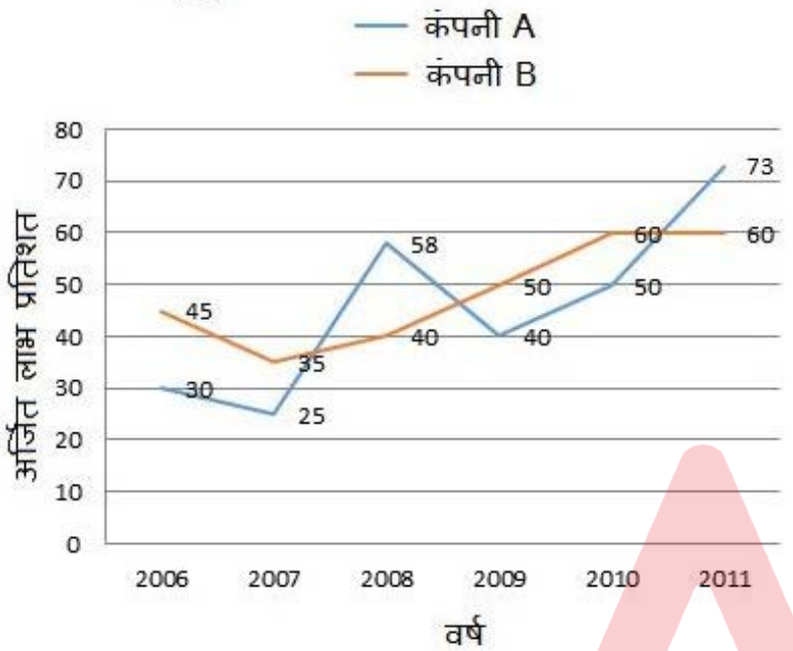

Question Id : 1679436369 Question Type : COMPREHENSION Sub Question Shuffling Allowed : Yes Group Comprehension Questions : No

Question Numbers : (57 to 58)

Question Label : Comprehension

पिछले कुछ वर्षों के दौरान दो कंपनियां A और B के लाभ प्रतिशत को दर्शाने वाले नीचे दिए गए आलेख का अध्ययन करें और निम्नलिखित प्रश्नों के उत्तर दें:

$$\% \text{ लाभ} = \frac{\text{आय} - \text{व्यय}}{\text{व्यय}} \times 100$$

Sub questions

Question Number : 57 Question Id : 1679436370 Question Type : MCQ Option Shuffling : Yes Display Question Number : Yes Single Line Question Option : No Option Orientation : Vertical

Correct : 1 Wrong : 0.25

2006 और 2007 में कंपनी B का व्यय 6 : 7 अनुपात में था, तो आय का संबंधित अनुपात कितना था?

Options :

✗ 29 : 32

✓ 58 : 63

✗ 13 : 14

✗ 29 : 32

Question Number : 58 Question Id : 1679436371 Question Type : MCQ Option Shuffling : Yes Display Question Number : Yes Single Line Question Option : No Option Orientation : Vertical

Correct : 1 Wrong : 0.25

यदि 2009 में कंपनी A का व्यय ₹ 80 लाख था और उस साल A की आय 2010 में इसके व्यय के बराबर थी, तो 2009 और 2010 में A की कुल आय (लाख में) कितनी थी?

Options :

✖ 112

✖ 118

✖ 272

✔ 280

Sub-Section Number: 4
Sub-Section Id: 167943363
Question Shuffling Allowed : Yes

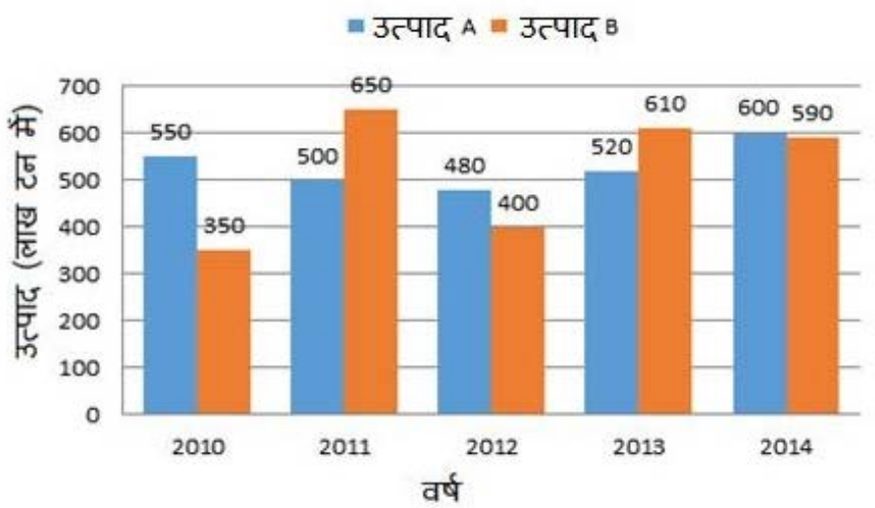

Question Id : 1679436372 Question Type : COMPREHENSION Sub Question Shuffling Allowed : Yes Group Comprehension Questions : No

Question Numbers : (59 to 60)

Question Label : Comprehension

पिछले कुछ वर्षों के दौरान कंपनी के उत्पाद A और B के उत्पादन को दर्शाने वाले नीचे दिए गए दंड आलेख का अध्ययन करें और निम्नलिखित प्रश्नों के उत्तर दें:

Sub questions

Question Number : 59 Question Id : 1679436373 Question Type : MCQ Option Shuffling : Yes Display Question Number : Yes Single Line Question Option : No Option Orientation : Vertical

Correct : 1 Wrong : 0.25

कितने वर्षों के दौरान उत्पाद B का उत्पादन दिए गए पांच वर्षों के दौरान उत्पाद A के औसत उत्पादन से अधिक था?

Options :

✖ 1

✖ 2

✔ 3

✖ 4

Question Number : 60 Question Id : 1679436374 Question Type : MCQ Option Shuffling : Yes Display Question Number : Yes Single Line Question Option : No Option Orientation : Vertical

Correct : 1 Wrong : 0.25

2010, 2012 और 2013 के दौरान एकसाथ उत्पाद A का उत्पादन 2011, 2013 और 2014 के दौरान उत्पाद B के कुल उत्पादन के मुकाबले $x\%$ से कम था। x का मान कितना है? (2 दशमलव स्थान तक लिखें)

Options :

✖ 19.35

✖ 19.13

✖ 18.34

✔ 16.22

General English

Group Number :	4
Group Id :	167943105
Group Maximum Duration :	0
Group Minimum Duration :	0
Revisit allowed for view? :	No
Revisit allowed for edit? :	No
Break time:	0
Group Marks:	20

Adda247 GET IT ON Google Play

General English

Section Id :	167943164
Section Number :	1
Section type :	Online
Mandatory or Optional:	Mandatory
Number of Questions:	16
Number of Questions to be attempted:	16
Section Marks:	20
Display Number Panel:	Yes
Group All Questions:	No

Sub-Section Number:	1
Sub-Section Id:	167943364
Question Shuffling Allowed :	Yes

Question Number : 61 Question Id : 1679436375 Question Type : MCQ Option Shuffling : Yes Display Question Number : Yes Single Line Question Option : No Option Orientation : Vertical

Correct : 1 Wrong : 0.25

Choose the correct synonym of:

frequently

Options :

✖ sometimes

✖ daily

✖ rarely

✔ often

Adda247

Question Number : 62 Question Id : 1679436376 Question Type : MCQ Option Shuffling : Yes Display Question Number : Yes Single Line Question Option : No Option Orientation : Vertical

Correct : 1 Wrong : 0.25

Choose the correct antonym of:

displeasure

Options :

✖ annoyance

✖ disobedience

✔ approval

Adda247 GET IT ON Google Play

✖ discrimination

Question Number : 63 Question Id : 1679436377 Question Type : MCQ Option Shuffling : Yes Display Question Number : Yes Single Line Question Option : No Option Orientation : Vertical

Correct : 1 Wrong : 0.25

Choose the correct ANTONYM of the underlined word to fill in the blank.

The company hired the new designer because she claimed to be creative but she turned out to be quite _____ in her designs.

Options :

✖ persuasive

✔ unimaginative

✖ artistic

✖ ingenious

Question Number : 64 Question Id : 1679436378 Question Type : MCQ Option Shuffling : Yes Display Question Number : Yes Single Line Question Option : No Option Orientation : Vertical

Correct : 1 Wrong : 0.25

Fill in the blank with the correct word.

I'm planning a trip to Bali in _____ month of July, when the weather will be good.

Options :

✖ this

✖ some

✔ the

✖ a

Question Number : 65 Question Id : 1679436379 Question Type : MCQ Option Shuffling : Yes Display Question Number : Yes Single Line Question Option : No Option Orientation : Vertical

Correct : 1 Wrong : 0.25

Fill in the blank space with the appropriate word.

Aanya is a fun loving girl. She likes to _____ with her friends in the park.

Options :

✖ playing

Adda247 GET IT ON Google Play

✔ play

✖ plays

✖ played

Question Number : 66 Question Id : 1679436380 Question Type : MCQ Option Shuffling : Yes Display Question Number : Yes Single Line Question Option : No Option Orientation : Vertical

Correct : 1 Wrong : 0.25

Fill in the blank with the appropriate word.

We should _____ write to the chief minister giving our views on the unauthorised parking on busy roads of Delhi.

Options :

✖ usually

✔ definitely

✖ incidentally

✖ clearly

Question Number : 67 Question Id : 1679436381 Question Type : MCQ Option Shuffling : Yes Display Question Number : Yes Single Line Question Option : No Option Orientation : Vertical

Correct : 1 Wrong : 0.25

In the following sentence four words or phrases have been underlined.
One of them is incorrect. Choose the incorrect word or phrase from the given options.

Many small towns and communities all over the world had their own awards ceremonies, for local writers or artists, or just for people who have graduated from high school or got a university degree and brought fame to the community.

Options :

✔ had their own

✖ for people who

✖ or got a university degree

✖ brought fame

Question Number : 68 Question Id : 1679436382 Question Type : MCQ Option Shuffling : Yes Display Question Number : Yes Single Line Question Option : No Option Orientation : Vertical

Correct : 1 Wrong : 0.25

Adda247 GET IT ON Google Play

In the following sentence four words or phrases have been underlined. One of them is incorrect. Choose the incorrect word or phrase from the given options.

I don't think I want to contest the election unless I am surety of my victory, for I am in no mood to face defeat at the fag end of my political career.

Options :

✗ I don't think

✓ unless I am surety

✗ I am in no mood

✗ to face defeat

Question Number : 69 Question Id : 1679436383 Question Type : MCQ Option Shuffling : Yes Display Question Number : Yes Single Line Question Option : No Option Orientation : Vertical

Correct : 1 Wrong : 0.25

Choose the passive voice form of the given sentence.

As soon as the storm began, volunteers started evacuating children and the elderly from their homes.

Options :

✗ As soon as the storm begins children and the elderly start being evacuated by the volunteers.

✓ Children and the elderly started being evacuated by the volunteers as soon as the storm began.

✗ When the storm begins children and the elderly started being evacuated by the volunteers.

✗ Children and the elderly were being evacuated by the volunteers as soon as the storm began.

Adda247

Question Number : 70 Question Id : 1679436384 Question Type : MCQ Option Shuffling : Yes Display Question Number : Yes Single Line Question Option : No Option Orientation : Vertical

Correct : 1 Wrong : 0.25

Choose the most appropriate indirect speech form for the following sentence.

Mamta said, "Just my luck! I never thought I would miss the bus today."

Options :

✗ Mamta exclaimed, Just I am lucky. I never thought I would miss my bus today.

✓ Mamta exclaimed that she was unlucky as usual. She added that she had never thought she would miss her bus that day.

✗ Mamta was unlucky. She said she had never thought she will miss her bus that day.

Adda247 GET IT ON Google Play

✖ Mamta said she was just lucky but she added that she had never thought of missing her bus today.

Question Number : 71 Question Id : 1679436385 Question Type : MCQ Option Shuffling : Yes Display Question Number : Yes Single Line Question Option : No Option Orientation : Vertical

Correct : 1 Wrong : 0.25

Choose the option that best combines the two given sentences.

There was a sudden landslide. The driver noticed it in the nick of time, applied brakes and saved many lives.

Options :

✖ The driver, who noticed the sudden landslide in the nick of time, because he applied brakes and saved many lives.

✔ The driver, who noticed the sudden landslide in the nick of time, applied brakes and saved many lives.

✖ The driver, which noticed the sudden landslide in the nick of time, had applied brakes and saved many lives.

✖ The driver, who applied brakes and saved many lives, has noticed the sudden landslide in the nick of time.

Question Number : 72 Question Id : 1679436386 Question Type : MCQ Option Shuffling : Yes Display Question Number : Yes Single Line Question Option : No Option Orientation : Vertical

Correct : 1 Wrong : 0.25

Choose the passage that is correctly punctuated.

Options :

✖ Mother Teresa, who was honoured, with the Bharat Ratna, for her great social work, became a saint.

✖ Mother teresa who was honoured with the Bharat ratna for her great social work became a saint.

✖ mother teresa who was honoured with the Bharat Ratna for her great social work became a saint

✔ Mother Teresa, who was honoured with the Bharat Ratna for her great social work, became a saint.

Question Number : 73 Question Id : 1679436387 Question Type : MCQ Option Shuffling : Yes Display Question Number : Yes Single Line Question Option : No Option Orientation : Vertical

Correct : 1 Wrong : 0.25

Choose the word that is correctly spelt.

Options :

✖ assasination

✔ preparation

✖ tounge

Adda247 GET IT ON Google Play

✖ benevelent

Question Number : 74 Question Id : 1679436388 Question Type : MCQ Option Shuffling : Yes Display Question Number : Yes Single Line Question Option : No Option Orientation : Vertical

Correct : 1 Wrong : 0.25

Fill in the blank with the appropriate phrasal verb.

To be successful on the job front, you have to learn to _____ all kinds of people at the work place.

Options :

✖ get away with

✔ get on with

✖ get into

✖ get over

Question Number : 75 Question Id : 1679436389 Question Type : MCQ Option Shuffling : Yes Display Question Number : Yes Single Line Question Option : No Option Orientation : Vertical

Correct : 1 Wrong : 0.25

Fill in the blank with the appropriate idiomatic expression.

The smugglers tried to _____ the officials but could not do so. They were soon arrested.

Options :

✖ run through thick and thin

✖ turn a deaf ear to

✔ throw dust into the eyes of

✖ take stock of

Adda247

Sub-Section Number:	2
Sub-Section Id:	167943365
Question Shuffling Allowed :	Yes

Question Id : 1679436390 Question Type : COMPREHENSION Sub Question Shuffling Allowed : Yes Group Comprehension Questions : No

Question Numbers : (76 to 80)

Question Label : Comprehension

Adda247 GET IT ON Google Play

Read the following passage and answer the questions that follow.

The Yoga Vasishta by Valmiki recounts the teachings that Sage Vasishta imparted to Prince Rama of Ayodhya, when he was most anguished about the purpose of his life. Vasishta's teachings helped prepare Rama to face the ups and downs of life in a way that made him known as the ideal man. Young people, in responsible positions, are no different than the prince. They, too, are anxious to make something of their lives. Yoga Vasishta who offers important teachings to prepare for life says, "These days everyone is after goals, and in achieving goals, somewhere we lose ourselves." He says, "Look, have a goal, pursue it, but enjoy the path, too. Walk towards enlightenment and enjoy the path and you will get enlightened. Often, when we are seeking an external goal, all our attention is on it. The one who is pursuing the thing, gets lost somewhere. This can be avoided if pay attention to what is happening inside. Hence, when you get up in the morning, pray a little; that is, look within. When you start the process of looking within, you will notice there is a principle within which keeps guiding you."

Suppose we were to quieten the mind. Our activity would become more efficient. Consider Rama only as a human being and see how he was able to face whatever happened to him so graciously. On the day of the coronation, he was told that he had to go away and live in exile for 14 years. Yet, he was able to keep calm and come out victorious.

Sage Vasishta must have known what lay ahead and so prepared him to face future events. Scriptures teach us how to keep the harmony inside us to do our work.

Sub questions

Question Number : 76 Question Id : 1679436391 Question Type : MCQ Option Shuffling : Yes Display Question Number : Yes Single Line Question Option : No Option Orientation : Vertical

Correct : 1 Wrong : 0.25

According to the passage, what worries young people today?

Options :

✗ They do not want to take responsibilities

✗ They do not have a purpose in life

✓ Achieving success in life

✗ They want to be like Rama

Question Number : 77 Question Id : 1679436392 Question Type : MCQ Option Shuffling : Yes Display Question Number : Yes Single Line Question Option : No Option Orientation : Vertical

Correct : 1 Wrong : 0.25

Adda247 GET IT ON Google Play

According to the passage,

"Yoga Vasishta offers important teachings that can prepare one for the life ahead."

Here, 'life ahead' refers to _____.

Options :

✗ life after death.

✗ life's teachings.

✗ purpose of life.

✓ one's future.

Question Number : 78 Question Id : 1679436393 Question Type : MCQ Option Shuffling : Yes Display Question Number : Yes Single Line Question Option : No Option Orientation : Vertical

Correct : 1 Wrong : 0.25

Choose the most appropriate option to answer the question given below.

What is common between pursuing a goal and pursuing enlightenment?

Options :

✗ Getting anxious about success.

✗ Losing peace of mind over problem faced.

✓ Enjoying the journey to the chosen destination.

✗ Getting lost on the way.

Question Number : 79 Question Id : 1679436394 Question Type : MCQ Option Shuffling : Yes Display Question Number : Yes Single Line Question Option : No Option Orientation : Vertical

Correct : 1 Wrong : 0.25

According to the passage, which statement is NOT true?

Options :

✗ Face life's struggles without getting agitated.

✗ Carefully examine your own mental state.

Adda247 GET IT ON Google Play

✔ Lose yourself completely in your pursuit.

✖ Remain calm and sensible in times of trouble.

Question Number : 80 Question Id : 1679436395 Question Type : MCQ Option Shuffling : Yes Display Question Number : Yes Single Line Question Option : No Option Orientation : Vertical

Correct : 1 Wrong : 0.25

According to the passage, "When you start the process of looking within, you will notice there is a principle within, which keeps guiding…"

How does it act?

Options :

✖ It acts as a guiding force for others

✖ It makes one competent

✔ It makes one see a fundamental truth

✖ It guides one to be a winner

General Hindi

Group Number :	5
Group Id :	167943106
Group Maximum Duration :	0
Group Minimum Duration :	0
Revisit allowed for view? :	No
Revisit allowed for edit? :	No
Break time:	0
Group Marks:	20

General Hindi

Section Id :	167943165
Section Number :	1
Section type :	Online
Mandatory or Optional:	Mandatory
Number of Questions:	16
Number of Questions to be attempted:	16
Section Marks:	20
Display Number Panel:	Yes
Group All Questions:	No

Adda247 GET IT ON Google Play

Sub-Section Number:	1
Sub-Section Id:	167943366
Question Shuffling Allowed :	Yes

Question Id : 1679436396 Question Type : COMPREHENSION Sub Question Shuffling Allowed : Yes Group Comprehension Questions : No

Question Numbers : (81 to 85)

Question Label : Comprehension

Adda247

Adda247 GET IT ON Google Play

निम्नलिखित गद्यांश को पढ़कर पूछे गए प्रश्न का उत्तर दीजिये:

तरुण वर्ग का नव-नवीन परिधान और फैशन से प्रभावित होना स्वाभाविक है। अपने को सजाने-सँवारने और आकर्षक ढंग से प्रस्तुत करने की हर तरुण-तरुणी में एक स्वाभाविक इच्छा होती है। चलचित्र उनके सामने एक झिलमिलाता सौंदर्य-जगत प्रस्तुत करता है, जहाँ शानदार रहन-सहन नव-नवीन फैशनयुक्त परिधान, बातचीत और दूसरों को आकर्षित करने के नए-नए तरीके होते है। स्वाभाविक है कि तरुण वर्ग इस सौंदर्य-जगत की और आकर्षित हो और वैसा बनने, वैसे को पाने की दौड़ में अनावास शामिल हो जाए। इसका प्रभाव उसके अध्ययन-मनन और साधना पर पड़ता है उसके खर्च और समय पर पड़ता है। उसका ध्यान बट जाता है और वह अपने अध्ययन-मनन में वह सब नहीं प्राप्त कर पाता जो इस आयु में उससे अपेक्षित है। अपने को अत्यधिक आधुनिक दिखाने के लिए वह नायक-नायिकाओं जैसी वेश-भूषा और वैसा ही फैशन अपनाने की दौड़ में शामिल हो जाता है। चोरी करने, मार-धाड़, तस्करी तथा अन्य अपराध करने के नए-नए तरीके फिल्मों में जिस प्रकार प्रदर्शित किये जाते है; उससे आज का युवक अपराध-वृत्ती की और बढ़ जाता है। कैबरे, डिस्को तथा अर्द्धनग्न दृश्यों से भरपूर आज की फिल्में युवक युवतियों के चारित्रिक पतन का कारण बन रही है। बलात्कार, हिंसा तथा अश्लील दृश्यों के कारण नैतिकता विनष्ट हो गई है।

चलचित्र सामाजिक कुरीतियों, कुनीतियों और अंधविश्वासों के विरुद्ध एक शक्तिशाली जन-माध्यम बन सकता है, किंतु अब इसमें दर्शकों की रूचि नहीं रह गई है। उनको ये उज्जवल भारतीय जीवन-मूल्य पिछड़े और बासी लगने लगे है, क्योंकि पश्चिमी समाज के अनुकरण पर फिल्माए गए अश्लील दृश्यों और सवांदों से उनका तरुण मन एक अज्ञात कल्पना-लोक में उड़ने लगता है। वह इस झिलमिलाते स्वप्न-लोक में ही विचरण करना चाहता है, अतएब उच्च नैतिक सामाजिक आदर्शों प्रति उसके मन में अरुचि पैदा हो जाती है, तथा वह भारतीय संस्कृति के महान आदर्शों से कोसों दूर भागने लगता है।

सच तो यह है कि आज के चलचित्रों में अपने सामाजिक उत्तरदायित्व को भुला दिया है और केवल टिकट-खिड़की पर भीड़ इकट्ठी करना और धन बटोरना ही उसका एकमात्र उद्देश्य रह गया है। सरकार और सेंसर जब तक चलचित्रों के प्रति कठोर रुख नहीं अपनाएँगे, तब तक ये तरुण पीढ़ी की कोमल भावनओं के साथ यूँही खिलवाड़ करते रहेंगे। अत: चलचित्र निर्माताओ को स्वास्थ, सोद्देश्य फिल्मों का निर्माण करके देश की अनेक समस्यायों तथा कुरीतियों के विरुद्ध जन-जागरण का बीड़ा उठाना चाहिए।

Adda247 GET IT ON Google Play

Sub questions

Question Number : 81 Question Id : 1679436397 Question Type : MCQ Option Shuffling : Yes Display Question Number : Yes Single Line Question Option : No Option Orientation : Vertical

Correct : 1 Wrong : 0.25

सजने सँवरने की इच्छा होती है व्यक्ति के:

Options :

✗ आचरण में

✗ रुचियों में

✓ स्वाभाव में

✗ अनुकरण प्रवृत्तिमें

Question Number : 82 Question Id : 1679436398 Question Type : MCQ Option Shuffling : Yes Display Question Number : Yes Single Line Question Option : No Option Orientation : Vertical

Correct : 1 Wrong : 0.25

आज के चलचित्रों में क्या नहीं है?

Options :

✗ हिलगिलाता सौंदर्य

✗ वैभव प्रदर्शन

✗ फैशन-परिधान

✓ श्रम साधना

Question Number : 83 Question Id : 1679436399 Question Type : MCQ Option Shuffling : Yes Display Question Number : Yes Single Line Question Option : No Option Orientation : Vertical

Correct : 1 Wrong : 0.25

युवाओं में अपराध-वृत्ती के बढने का कारण है:

Options :

✗ सजने-सँवरने की इच्छा

✗ डिस्कोडांस आदि

✓ फ़िल्मी जगत

Adda247 GET IT ON Google Play

✖ धनाढ्य होने की इच्छा

Question Number : 84 Question Id : 1679436400 Question Type : MCQ Option Shuffling : Yes Display Question Number : Yes Single Line Question Option : No Option Orientation : Vertical

Correct : 1 Wrong : 0.25

चलचित्रों से प्रभावित युवा:

Options :

✔ स्वप्नलोक में रहते हैं

✖ नैतिकता का पालन करते हैं

✖ आदर्शों के प्रति मोह रखते हैं

✖ भारतीय संस्कृति के संवाहक होते हैं

Question Number : 85 Question Id : 1679436401 Question Type : MCQ Option Shuffling : Yes Display Question Number : Yes Single Line Question Option : No Option Orientation : Vertical

Correct : 1 Wrong : 0.25

गद्यांश शीर्षक होगा

Options :

✔ चलचित्र और युवापीढी

✖ चलचित्र और सामाजिकता

✖ चलचित्र और चहुँमुखीविकास

✖ चलचित्र और ऊँचा चरित्र

Sub-Section Number:	2
Sub-Section Id:	167943367
Question Shuffling Allowed :	Yes

Question Number : 86 Question Id : 1679436402 Question Type : MCQ Option Shuffling : Yes Display Question Number : Yes Single Line Question Option : No Option Orientation : Vertical

Correct : 1 Wrong : 0.25

अज्ञ शब्द का विलोम होता हैं:

Options :

✔ विज्ञ

✖ प्रज्ञ

✖ अवज्ञ

✖ संज्ञान

Question Number : 87 Question Id : 1679436403 Question Type : MCQ Option Shuffling : Yes Display Question Number : Yes Single Line Question Option : No Option Orientation : Vertical

Correct : 1 Wrong : 0.25

'सिंह' शब्द का पर्यायवाची नहीं है:

Options :

✖ शेर

✖ हरि

✖ केसरी

✔ व्याल

Question Number : 88 Question Id : 1679436404 Question Type : MCQ Option Shuffling : Yes Display Question Number : Yes Single Line Question Option : No Option Orientation : Vertical

Correct : 1 Wrong : 0.25

'जिसे कहा न जा सके' वाक्यांश के लिए एक शब्द है:

Options :

✔ कटित

✖ अकाटय

✖ चिरनो

✖ अटूट

Note: For this question, discrepancy is found in question/answer. So,this question is ignored for all candidates.

Question Number : 89 Question Id : 1679436405 Question Type : MCQ Option Shuffling : Yes Display Question Number : Yes Single Line Question Option : No Option Orientation : Vertical

Correct : 1 Wrong : 0.25

वह भरपेट खाता हैं वाक्य के रेखांकित पद में समास हैं:

Options :

✔ अव्ययीभाव

✖ बहुब्रीहि

✖ कर्मधारय

✖ तत्पुरुष

Question Number : 90 Question Id : 1679436406 Question Type : MCQ Option Shuffling : Yes Display Question Number : Yes Single Line Question Option : No Option Orientation : Vertical

Correct : 1 Wrong : 0.25

'उच्छ्वास' शब्द में कौन-सी संधि है?

Options :

✖ वृद्धिसंधि

✖ गुणसंधि

✔ व्यंजनसंधि

✖ विसर्गसंधि

Question Number : 91 Question Id : 1679436407 Question Type : MCQ Option Shuffling : Yes Display Question Number : Yes Single Line Question Option : No Option Orientation : Vertical

Correct : 1 Wrong : 0.25

निम्नलिखित में से तदभव शब्द छाँटिए:

Options :

✖ छत्र

✖ कर्म

✔ आधा

✖ अंध

Question Number : 92 Question Id : 1679436408 Question Type : MCQ Option Shuffling : Yes Display Question Number : Yes Single Line Question Option : No Option Orientation : Vertical

Correct : 1 Wrong : 0.25

'तत्सम' शब्द कौन-सा है?

Options :

✔ कृपा

✖ जामुन

✖ धरम

✖ धाम

Question Number : 93 Question Id : 1679436409 Question Type : MCQ Option Shuffling : Yes Display Question Number : Yes Single Line Question Option : No Option Orientation : Vertical

Correct : 1 Wrong : 0.25

निम्नलिखित में से कौन-सा शब्द पुल्लिंग है?

Options :

✔ फूल

✖ नाक

✖ ठंड

✖ डोर

Question Number : 94 Question Id : 1679436410 Question Type : MCQ Option Shuffling : Yes Display Question Number : Yes Single Line Question Option : No Option Orientation : Vertical

Correct : 1 Wrong : 0.25

निम्नलिखित में से भाववाचक संज्ञा शब्द छाँटिए:

Options :

✔ नम्रता

✖ भीतरी

✖ रमणीक

✖ ऊँचा

Question Number : 95 Question Id : 1679436411 Question Type : MCQ Option Shuffling : Yes Display Question Number : Yes Single Line Question Option : No Option Orientation : Vertical

Correct : 1 Wrong : 0.25

अशुद्ध वाक्य कौन-सा है?

Options :

Adda247 GET IT ON Google Play

✖ मैंने तुम्हें अनेक बार समझाया है

✖ क्या तुमने काम पूरा कर लिया

✔ तुम भी तुम्हारे घर जाओ

✖ उनका परिवार दिल्ली में रहता है

Question Number : 96 Question Id : 1679436412 Question Type : MCQ Option Shuffling : Yes Display Question Number : Yes Single Line Question Option : No Option Orientation : Vertical

Correct : 1 Wrong : 0.25

चोर और तेज भागा वाक्य में रेखांकित पद हैं:

Options :

✖ संज्ञा

✖ सर्वनाम

✖ विशेषण

✔ क्रियाविशेषण

Question Number : 97 Question Id : 1679436413 Question Type : MCQ Option Shuffling : Yes Display Question Number : Yes Single Line Question Option : No Option Orientation : Vertical

Correct : 1 Wrong : 0.25

निम्नलिखित में से सदा बहुवचन में प्रयुक्त होने वाला शब्द हैं:

Options :

✖ आदमी

✖ व्यक्ति

✔ लोग

✖ सज्जन

Question Number : 98 Question Id : 1679436414 Question Type : MCQ Option Shuffling : Yes Display Question Number : Yes Single Line Question Option : No Option Orientation : Vertical

Correct : 1 Wrong : 0.25

'मुनि' शब्द का बहुवचन होगा:

Adda247 GET IT ON Google Play

Options :

✗ मुनियों

✓ मुनि

✗ मुनिएँ

✗ मुनियो

Question Number : 99 Question Id : 1679436415 Question Type : MCQ Option Shuffling : Yes Display Question Number : Yes Single Line Question Option : No Option Orientation : Vertical

Correct : 1 Wrong : 0.25

"परिस्थिति को समझना" के लिए मुहावरा है:

Options :

✗ सर पर बैठना

✓ हवा का रुख पहचानना

✗ मुट्ठी में होना

✗ लेने के देने पड़ना

Question Number : 100 Question Id : 1679436416 Question Type : MCQ Option Shuffling : Yes Display Question Number : Yes Single Line Question Option : No Option Orientation : Vertical

Correct : 1 Wrong : 0.25

'संगठन में शक्ति होती है' इसके लिए लोकोक्ति हैं:

Options :

✗ एक हाथ से ताली नहीं बजती

✓ एक अकेला दो ग्यारह

✗ नौ दो ग्यारह होना

✗ कंगाली में आटागीला

Group Number :	6
Group Id :	167943107
Group Maximum Duration :	0
Group Minimum Duration :	0
Revisit allowed for view? :	No
Revisit allowed for edit? :	No
Break time:	0
Group Marks:	20

Subject Related

Section Id :	167943166
Section Number :	1
Section type :	Online
Mandatory or Optional:	Mandatory
Number of Questions:	20
Number of Questions to be attempted:	20
Section Marks:	20
Display Number Panel:	Yes
Group All Questions:	No

Sub-Section Number:	1
Sub-Section Id:	167943368
Question Shuffling Allowed :	Yes

Question Number : 101 Question Id : 1679436417 Question Type : MCQ Option Shuffling : Yes Display Question Number : Yes Single Line Question Option : No Option Orientation : Vertical

Correct : 1 Wrong : 0.25

हड़प्पन स्थलें कहाँ पाई जाती हैं?

Options :

✔ पंजाब, राजस्थान, गुजरात

✖ हरियाणा, पंजाब, दिल्ली

✖ राजस्थान, पंजाब, पश्चिम उत्तर प्रदेश

✖ हिमाचल, पंजाब और उत्तर प्रदेश

Question Number : 102 Question Id : 1679436418 Question Type : MCQ Option Shuffling : Yes Display Question Number : Yes Single Line Question Option : No Option Orientation : Vertical

Correct : 1 Wrong : 0.25

समुद्री गतिविधियाँ कहाँ पर **नहीं** मिलती हैं?

Options :

✖ लोथल

Adda247 GET IT ON Google Play

✖ बालाकोट

✖ सोक्ता कोब

✔ देसलपुर

Question Number : 103 Question Id : 1679436419 Question Type : MCQ Option Shuffling : Yes Display Question Number : Yes Single Line Question Option : No Option Orientation : Vertical

Correct : 1 Wrong : 0.25

विभिन्न हड़प्पा स्थलों में कौन सी समानता चिह्नित है?

Options :

✖ कृषि प्रथाऐं

✖ शिल्पकारी

✔ नगर नियोजन

✖ मुहरें

Question Number : 104 Question Id : 1679436420 Question Type : MCQ Option Shuffling : Yes Display Question Number : Yes Single Line Question Option : No Option Orientation : Vertical

Correct : 1 Wrong : 0.25

जेड हड़प्पा स्थलों में कहाँ से आया था?

Options :

✖ महाराष्ट्र

✔ मध्य एशिया

✖ अरब

✖ बदख्शान

Question Number : 105 Question Id : 1679436421 Question Type : MCQ Option Shuffling : Yes Display Question Number : Yes Single Line Question Option : No Option Orientation : Vertical

Correct : 1 Wrong : 0.25

मगध के किस राजा ने राजधानी को स्थायी रूप से राजगीर से पाटलीपुत्र स्थानांतरित कर दिया था?

Options :

✖ अजातशत्रु

Adda247 GET IT ON Google Play

✖ शिशुनाग

✔ कालअशोक

✖ बिम्बिसार

Question Number : 106 Question Id : 1679436422 Question Type : MCQ Option Shuffling : Yes Display Question Number : Yes Single Line Question Option : No Option Orientation : Vertical

Correct : 1 Wrong : 0.25

_____ अजिविका संप्रदाय का प्रवर्तक था।

Options :

✖ पुराण कसप

✖ पखुड़ा

✔ मक्खाली गोसाला

✖ अजिता

Question Number : 107 Question Id : 1679436423 Question Type : MCQ Option Shuffling : Yes Display Question Number : Yes Single Line Question Option : No Option Orientation : Vertical

Correct : 1 Wrong : 0.25

व्यापारी समुदाय जैन धर्म की ओर क्यों आकर्षित हुए थे?

Options :

✖ उन्हें मांस खाना पसंद नहीं था।

✖ उन्हें वैदिक अनुष्ठान पसंद नहीं थे।

✔ जैन धर्म की शांति और अहिंसा व्यापार और वाणिज्य के लिए अनुकूल था।

✖ कर्म का सिद्धांत उनके लिए आकर्षक था।

Question Number : 108 Question Id : 1679436424 Question Type : MCQ Option Shuffling : Yes Display Question Number : Yes Single Line Question Option : No Option Orientation : Vertical

Correct : 1 Wrong : 0.25

बौद्ध परिषदों को 4 बार क्यों बुलाया गया था?

Options :

Adda247 GET IT ON Google Play

✖ सिद्धांतों को संकलित करने के लिए

✖ धार्मिक विवादों को हल करने के लिए

✖ संघ में एकता बनाए रखने के लिए

✔ अन्य विकल्पों में से सभी

Question Number : 109 Question Id : 1679436425 Question Type : MCQ Option Shuffling : Yes Display Question Number : Yes Single Line Question Option : No Option Orientation : Vertical

Correct : 1 Wrong : 0.25

निम्नलिखित में से मौर्य इतिहास के स्रोत के रूप में सबसे कम महत्वपूर्ण कौन सा है?

Options :

✔ सिक्के

✖ साहित्यिक स्रोत

✖ पुरालेखिक स्रोत

✖ विदेशी वर्णन

Question Number : 110 Question Id : 1679436426 Question Type : MCQ Option Shuffling : Yes Display Question Number : Yes Single Line Question Option : No Option Orientation : Vertical

Correct : 1 Wrong : 0.25

इनमें से कौन सा आज्ञापत्र या शिलालेख अशोक द्वारा जारी **नहीं** किया गया था?

Options :

✔ जूनागढ़ चट्टान शिलालेख

✖ भाब्रू आज्ञापत्र

✖ कलिंग आज्ञापत्र

✖ दिल्ली-टॉपारा स्तंभ शिलालेख

Question Number : 111 Question Id : 1679436427 Question Type : MCQ Option Shuffling : Yes Display Question Number : Yes Single Line Question Option : No Option Orientation : Vertical

Correct : 1 Wrong : 0.25

मनशेरा और शबागढ़ी शिलालेखों में उपयोग की जाने वाली लिपि कौन सी है?

Adda247 GET IT ON Google Play

Options :

✗ इब्रानी

✗ यूनानी

✓ खरोष्ठी

✗ ब्राह्मी

Question Number : 112 Question Id : 1679436428 Question Type : MCQ Option Shuffling : Yes Display Question Number : Yes Single Line Question Option : No Option Orientation : Vertical

Correct : 1 Wrong : 0.25

निम्नलिखित में से कौन से मौर्य राजा सिंघासन त्याग कर जैन संत भद्रबाहू को अनुसरण करते हुए दक्षिण में चले गए?

Options :

✓ चंद्रगुप्त मौर्य

✗ बिन्दुसार

✗ दशरथ

✗ सम्प्रति

Question Number : 113 Question Id : 1679436429 Question Type : MCQ Option Shuffling : Yes Display Question Number : Yes Single Line Question Option : No Option Orientation : Vertical

Correct : 1 Wrong : 0.25

चंद्रगुप्त मौर्य ने अपनी शासन की शुरूआत किसे हरा कर की थी?

Options :

✓ उत्तर-पश्चिम सीमा से यूनानीयों को

✗ मगध से नंदों को

✗ दक्षिण से शुंगों को

✗ हिमालयी प्रमुख पर्वतक को

Question Number : 114 Question Id : 1679436430 Question Type : MCQ Option Shuffling : Yes Display Question Number : Yes Single Line Question Option : No Option Orientation : Vertical

Correct : 1 Wrong : 0.25

किस राजा को 'पाँच राज्यों का देवता' के रूप में वर्णित किया जाता है?

Options :

✖ समुद्रगुप्त

✖ अशोक

✖ चंद्रगुप्त द्वितीय

✔ हर्षवर्धन

Question Number : 115 Question Id : 1679436431 Question Type : MCQ Option Shuffling : Yes Display Question Number : Yes Single Line Question Option : No Option Orientation : Vertical

Correct : 1 Wrong : 0.25

गुप्त युग की विशेषता के लिए इतिहासकारों द्वारा किस अभिव्यक्ति का उपयोग **नहीं** किया जाता है?

Options :

✖ शास्त्रीय युग

✖ स्वर्ण युग

✔ सामंती युग

✖ ब्राह्मणवादी पुनरुद्धार का युग

Question Number : 116 Question Id : 1679436432 Question Type : MCQ Option Shuffling : Yes Display Question Number : Yes Single Line Question Option : No Option Orientation : Vertical

Correct : 1 Wrong : 0.25

कौन सा शहर कभी गुप्त राजधानी **नहीं** था?

Options :

✖ प्रयाग

✖ अयोध्या

✖ उज्जैन

✔ वाराणसी

Question Number : 117 Question Id : 1679436433 Question Type : MCQ Option Shuffling : Yes Display Question Number : Yes Single Line Question Option : No Option Orientation : Vertical

Correct : 1 Wrong : 0.25

चंद्रगुप्त द्वितीय पर कौन सा नाम लागू **नहीं** होता है?

Options :

✔ देवेंद्र

✖ देवगुप्त

✖ देवराज

✖ देवश्री

Question Number : 118 Question Id : 1679436434 Question Type : MCQ Option Shuffling : Yes Display Question Number : Yes Single Line Question Option : No Option Orientation : Vertical

Correct : 1 Wrong : 0.25

किस गुप्त राजा को प्रथम हुन आक्रमण का सामना करना पड़ा था?

Options :

✔ कुमारगुप्त प्रथम

✖ स्कन्दगुप्त

✖ बुद्धगुप्त

✖ पुरुगुप्त

Question Number : 119 Question Id : 1679436435 Question Type : MCQ Option Shuffling : Yes Display Question Number : Yes Single Line Question Option : No Option Orientation : Vertical

Correct : 1 Wrong : 0.25

प्राचीन भारतीय सामाजिक संरचना के मुख्य स्रोत कौन सा/से है/हैं?

Options :

✖ धर्मनिरपेक्ष और धार्मिक साहित्य

✖ विदेशी वर्णन

✔ दोनों धर्मनिरपेक्ष और धार्मिक साहित्य और विदेशी खाते

Adda247 GET IT ON Google Play

✖ पुरालेख

Question Number : 120 Question Id : 1679436436 Question Type : MCQ Option Shuffling : Yes Display Question Number : Yes Single Line Question Option : No Option Orientation : Vertical

Correct : 1 Wrong : 0.25

मंत्रियों और शाही सलाहकारों को किन में से नियुक्त किया जाता था?

Options :

✖ व्यापारी

✔ ब्राह्मण

✖ क्षत्रिय

✖ वैश्य

Subject Related

Group Number :	7
Group Id :	167943108
Group Maximum Duration :	0
Group Minimum Duration :	0
Revisit allowed for view? :	No
Revisit allowed for edit? :	No
Break time:	0
Group Marks:	20

Subject Related

Section Id :	167943167
Section Number :	1
Section type :	Online
Mandatory or Optional:	Mandatory
Number of Questions:	20
Number of Questions to be attempted:	20
Section Marks:	20
Display Number Panel:	Yes
Group All Questions:	No

Sub-Section Number:	1
Sub-Section Id:	167943369
Question Shuffling Allowed :	Yes

Question Number : 121 Question Id : 1679436437 Question Type : MCQ Option Shuffling : Yes Display Question Number : Yes Single Line Question Option : No Option Orientation : Vertical

Correct : 1 Wrong : 0.25

प्राचीन भारत में दासता कमजोर क्यों हो गई थी?

Options :

✖ बहुत सारे दास थे

✖ दासों की विभिन्न श्रेणियाँ थीं

✖ उनके साथ बहुत अच्छा व्यवहार किया जाता था

✔ वे उत्पादक गतिविधियों में शामिल नहीं थे

Question Number : 122 Question Id : 1679436438 Question Type : MCQ Option Shuffling : Yes Display Question Number : Yes Single Line Question Option : No Option Orientation : Vertical

Correct : 1 Wrong : 0.25

सूफी संत _____ को उनकी युग का दूसरा सबसे बड़ा संगीतकार माना जाता है।

Options :

✔ पीर बोधन

✖ मंसूर बिन हल्लाज

✖ अल-ग़ज़ाली

✖ राबिया

Question Number : 123 Question Id : 1679436439 Question Type : MCQ Option Shuffling : Yes Display Question Number : Yes Single Line Question Option : No Option Orientation : Vertical

Correct : 1 Wrong : 0.25

रामानंद और कबीर कौन थे?

Options :

✖ किसान नेता

✔ भक्ति संत

✖ दक्षिण भारतीय

✖ गिल्ड नेता

Adda247 GET IT ON Google Play

Question Number : 124 Question Id : 1679436440 Question Type : MCQ Option Shuffling : Yes Display Question Number : Yes Single Line Question Option : No Option Orientation : Vertical

Correct : 1 Wrong : 0.25

सूफी और भक्ति आंदोलन:

Options :

✗ मुस्लिम शासन के प्रति प्रतिक्रियाएं थी

✓ प्रकृति में सामजस्यपूर्ण थे

✗ के नेतृत्व विद्रोहियों ने दी थी

✗ देर मध्ययुगीन घटनायें थी

Question Number : 125 Question Id : 1679436441 Question Type : MCQ Option Shuffling : Yes Display Question Number : Yes Single Line Question Option : No Option Orientation : Vertical

Correct : 1 Wrong : 0.25

_____ दिल्ली का एक हिस्सा है जहां कुतुब उद-दीन एबक ने दिल्ली के पहले मध्ययुगीन शहर की नींव रखी थी।

Options :

✗ सीरी

✗ तुग़लकाबाद

✓ महरौली

✗ हौज़ ख़ास

Adda247

Question Number : 126 Question Id : 1679436442 Question Type : MCQ Option Shuffling : Yes Display Question Number : Yes Single Line Question Option : No Option Orientation : Vertical

Correct : 1 Wrong : 0.25

निम्नलिखित में से कौन सल्तनत कालीन इतिहास का इतिहासकार **नहीं** था?

Options :

✗ अमीर ख़ुसरो

✗ ज़ियाउद्दीन बरानी

✗ मिन्हाज-उस-सिराज

✔ अब्बास खान शेरवानी

Question Number : 127 Question Id : 1679436443 Question Type : MCQ Option Shuffling : Yes Display Question Number : Yes Single Line Question Option : No Option Orientation : Vertical

Correct : 1 Wrong : 0.25

किस विदेशी यात्री के दस्तावेज दिल्ली सल्तनत के इतिहास पर प्रकाश **नहीं** डालते हैं?

Options :

✖ मार्को पोलो

✔ अब्दुर रज़्ज़ाक

✖ इब्न बतुता

✖ अथनासियस निकितिन

Question Number : 128 Question Id : 1679436444 Question Type : MCQ Option Shuffling : Yes Display Question Number : Yes Single Line Question Option : No Option Orientation : Vertical

Correct : 1 Wrong : 0.25

खिलजियों के सत्ता में आने को किस रूप में जाना जाता है?

Options :

✖ खिलजी साम्राज्यवाद

✖ खिलजी तख्तापलट (कू)

✖ खिलजी बलापहार

✔ खिलजी क्रांति

Question Number : 129 Question Id : 1679436445 Question Type : MCQ Option Shuffling : Yes Display Question Number : Yes Single Line Question Option : No Option Orientation : Vertical

Correct : 1 Wrong : 0.25

दक्षिण भारत पर विजय किसके शासनकाल के दौरान पूरी हो गई थी?

Options :

✔ गियास उद-दीन तुग़लक

✖ अला उद-दीन खिलजी

Adda247 GET IT ON Google Play

✖ मुहम्मद बिन तुग़लक

✖ मुबारक शाह खिलजी

Question Number : 130 Question Id : 1679436446 Question Type : MCQ Option Shuffling : Yes Display Question Number : Yes Single Line Question Option : No Option Orientation : Vertical

Correct : 1 Wrong : 0.25

बाबर को मेवाड़ के राणा सांगा से लड़ने का दृढ़ संकल्प क्यों था?

Options :

✖ अफगानों ने बाबर को उखाड़ फेंकने के लिए राणा सांगा के साथ सहयोग किया था

✖ राणा सांगा ने लोधी का समर्थन किया

✔ अफगानों ने बाबर को उखाड़ फेंकने के लिए राणा सांगा के साथ सहयोग किया था और राणा सांगा ने लोधी का समर्थन किया, दोनों

✖ 1526 में इब्राहिम लोधी की हार के बाद, राणा सांगा दिल्ली पर कब्ज़ा करना चाहते थे

Question Number : 131 Question Id : 1679436447 Question Type : MCQ Option Shuffling : Yes Display Question Number : Yes Single Line Question Option : No Option Orientation : Vertical

Correct : 1 Wrong : 0.25

अम्बर राजकुमारी के साथ अकबर का विवाह अद्वितीय क्यों था?

Options :

✖ वह इस्लाम में परिवर्तित नहीं हुई थी

✖ मुगल शासक के साथ यह पहला राजपूत विवाह था

✔ यह एक स्वैच्छिक गठबंधन था, मजबूरी का विवाह नहीं

✖ इसने शत्रुतापूर्ण मुगल-राजपूत संबंधों के लिए मार्ग प्रशस्त किया

Question Number : 132 Question Id : 1679436448 Question Type : MCQ Option Shuffling : Yes Display Question Number : Yes Single Line Question Option : No Option Orientation : Vertical

Correct : 1 Wrong : 0.25

मेवाड़ मुगल विरोधी क्यों थे?

Options :

Adda247 GET IT ON Google Play

✖ राणा सांगा के दिनों से ही इनके संबंध शत्रुतापूर्ण था

✖ मेवाड़ की अम्बर से शत्रुता थी जो मुगलों के साथ संबद्ध रखता था

✖ मेवाड़ ने मुगलों के साथ सहयोग करना अपमानजनक माना

✔ अन्य विकल्पों में से सभी

Question Number : 133 Question Id : 1679436449 Question Type : MCQ Option Shuffling : Yes Display Question Number : Yes Single Line Question Option : No Option Orientation : Vertical

Correct : 1 Wrong : 0.25

हल्दीघाटी की लड़ाई मुगलों के लिए एक निष्फल प्रयास क्यों थी?

Options :

✖ मेवाड़ पूरी तरह से अधीन नहीं था

✖ राणा प्रताप चित्तौर और मंडलगढ़ को छोड़कर बाकि मेवाड़ पर शासन करते रहें

✖ केवल राणा प्रताप का गौरव घायल हुआ था

✔ मेवाड़ पूरी तरह से अधीन नहीं था और राणा प्रताप चित्तौर और मंडलगढ़ को छोड़कर बाकि मेवाड़ पर शासन करते रहें, दोनों

Question Number : 134 Question Id : 1679436450 Question Type : MCQ Option Shuffling : Yes Display Question Number : Yes Single Line Question Option : No Option Orientation : Vertical

Correct : 1 Wrong : 0.25

उड़ीसा में अफगान शक्ति को _____ द्वारा कुचल दिया गया था।

Options :

✖ राजा टोडर मल

✔ राजा मान सिंह

✖ मुनीम खान

✖ अधम खान

Question Number : 135 Question Id : 1679436451 Question Type : MCQ Option Shuffling : Yes Display Question Number : Yes Single Line Question Option : No Option Orientation : Vertical

Correct : 1 Wrong : 0.25

Adda247 GET IT ON Google Play

_____ के शासनकाल के दौरान मराठो को कुलीनता की श्रेणी में स्वीकृति मिली ।

Options :

✗ हुमायूं

✗ अकबर

✓ जहांगीर

✗ शाहजहाँ

Question Number : 136 Question Id : 1679436452 Question Type : MCQ Option Shuffling : Yes Display Question Number : Yes Single Line Question Option : No Option Orientation : Vertical

Correct : 1 Wrong : 0.25

मुगलों ने मंसबदारों पर मुगलों, पठानों, राजपूतों इत्यादि के मिश्रित दलों को बनाए रखने का ज़ोर क्यों दिया?

Options :

✗ सेना की ताकत को मजबूत करने के लिए

✓ आदिवासीवाद और संप्रदायवाद की शक्तियों को कमज़ोर करने के लिए

✗ भ्रष्टाचार को कम करने के लिए

✗ बलों की स्थिर आपूर्ति सुनिश्चित करने के लिए

Adda247

Question Number : 137 Question Id : 1679436453 Question Type : MCQ Option Shuffling : Yes Display Question Number : Yes Single Line Question Option : No Option Orientation : Vertical

Correct : 1 Wrong : 0.25

मुगल काल में, ज़मीनदार _____ होते थे।

Options :

✗ गांव प्रशासक

✗ गांव के मुखिया

✓ भूमि राजस्व एकत्र करने के लिए एजेंट

✗ जागीरदार प्रमुख

Question Number : 138 Question Id : 1679436454 Question Type : MCQ Option Shuffling : Yes Display Question Number : Yes Single Line Question Option : No Option Orientation : Vertical

Correct : 1 Wrong : 0.25

औरंगज़ेब के शासनकाल के दौरान किसान-कृषि पृष्ठभूमि के साथ _____ ने विद्रोह किया था।

Options :

✗ मराठों

✓ जाट और सतनामियों

✗ राजपूतों

✗ सिखों

Question Number : 139 Question Id : 1679436455 Question Type : MCQ Option Shuffling : Yes Display Question Number : Yes Single Line Question Option : No Option Orientation : Vertical

Correct : 1 Wrong : 0.25

सल्तनत-युग के गया के सूर्य मंदिर में किस सुल्तान का दो बार उल्लेख किया गया है?

Options :

✗ अला उद-दीन खिलजी

✗ कुतुब उद-दीन मुबारक खिलजी

✗ मुहम्मद तुग़लक

✓ फिरोज़ तुग़लक

Question Number : 140 Question Id : 1679436456 Question Type : MCQ Option Shuffling : Yes Display Question Number : Yes Single Line Question Option : No Option Orientation : Vertical

Correct : 1 Wrong : 0.25

किस शासक ने मध्ययुगीन आगरा की स्थापना की थी?

Options :

✗ फिरोज़ शाह तुग़लक

✓ सिकंदर लोधी

✗ शेर शाह सूरी

Adda247 GET IT ON Google Play

✖ बाबर

Subject Related

Group Number :	8
Group Id :	167943109
Group Maximum Duration :	0
Group Minimum Duration :	0
Revisit allowed for view? :	No
Revisit allowed for edit? :	No
Break time:	0
Group Marks:	20

Subject Related

Section Id :	167943168
Section Number :	1
Section type :	Online
Mandatory or Optional:	Mandatory
Number of Questions:	20
Number of Questions to be attempted:	20
Section Marks:	20
Display Number Panel:	Yes
Group All Questions:	No

Sub-Section Number:	1
Sub-Section Id:	167943370
Question Shuffling Allowed :	Yes

Question Number : 141 Question Id : 1679436457 Question Type : MCQ Option Shuffling : Yes Display Question Number : Yes Single Line Question Option : No Option Orientation : Vertical

Correct : 1 Wrong : 0.25

मुहम्मद बिन तुग़लक को निम्नलिखित में से किस बात का श्रेय दिया जाता है?

Options :

✔ दौलताबाद का संस्थापन

✖ चीनी वास्तुशिल्प के रूपों का उपयोग करना

✖ पेपर मुद्रा जारी करना

✖ दौलताबाद का संस्थापन और पेपर मुद्रा जारी करना

Adda247 GET IT ON Google Play

Question Number : 142 Question Id : 1679436458 Question Type : MCQ Option Shuffling : Yes Display Question Number : Yes Single Line Question Option : No Option Orientation : Vertical
Correct : 1 Wrong : 0.25

दौलताबाद को क्यों चुना गया?

Options :

✗ इसमें चीनी तोप थे

✗ यह भारत के केंद्र में पड़ता है

✗ यह एक शुष्क क्षेत्र में पड़ता है

✓ यह केंद्रीय रूप से स्थित था और इस प्रकार पूरे क्षेत्र को नियंत्रित करने के लिए उपयुक्त था

Question Number : 143 Question Id : 1679436459 Question Type : MCQ Option Shuffling : Yes Display Question Number : Yes Single Line Question Option : No Option Orientation : Vertical
Correct : 1 Wrong : 0.25

किस शासक ने हौज ख़ास को साफ किया और वहाँ एक मदरसा बनवाया?

Options :

✗ इल्तुतमिश

✗ अला उद-दीन खिलजी

✓ फिरोज़ शाह तुग़लक

✗ सिकंदर लोधी

Question Number : 144 Question Id : 1679436460 Question Type : MCQ Option Shuffling : Yes Display Question Number : Yes Single Line Question Option : No Option Orientation : Vertical
Correct : 1 Wrong : 0.25

सुल्तान घारी किसका मकबरा है?

Options :

✗ इल्तुतमिश

✗ रज़िया

✗ गियास उद-दीन बलबन

Adda247 GET IT ON Google Play

✔ नासीर उद-दीन महमूद

Question Number : 145 Question Id : 1679436461 Question Type : MCQ Option Shuffling : Yes Display Question Number : Yes Single Line Question Option : No Option Orientation : Vertical

Correct : 1 Wrong : 0.25

प्रारंभिक सल्तनत वास्तुकला के विषय में निम्नलिखित में से क्या सत्य **नहीं** है?

Options :

✖ लाल ईंटों का उपयोग

✖ भारतीय-फारसी शैली के निशान

✖ नीली टाइल्स और ग्लेज़ का उपयोग

✔ भारतीय-फारसी शैली के निशान और नीली टाइल्स और ग्लेज़ का उपयोग, दोनों

Question Number : 146 Question Id : 1679436462 Question Type : MCQ Option Shuffling : Yes Display Question Number : Yes Single Line Question Option : No Option Orientation : Vertical

Correct : 1 Wrong : 0.25

मुगल वास्तुशिल्प परिभाषा में इवान एक _____ है।

Options :

✖ अग्रभाग दरवाज़ा

✖ तहखाना

✖ उच्च दरवाज़ा

✔ स्तंभ निर्माण

Question Number : 147 Question Id : 1679436463 Question Type : MCQ Option Shuffling : Yes Display Question Number : Yes Single Line Question Option : No Option Orientation : Vertical

Correct : 1 Wrong : 0.25

किस शासक ने अपने शासनकाल के अंत में पिट्रा दुरा की तकनीक को लोकप्रिय बनाया?

Options :

✖ औरंगज़ेब

✖ मुहम्मद कुली कुतुब शाह

Adda247

✔ जहांगीर

✖ शाहजहाँ

Question Number : 148 Question Id : 1679436464 Question Type : MCQ Option Shuffling : Yes Display Question Number : Yes Single Line Question Option : No Option Orientation : Vertical

Correct : 1 Wrong : 0.25

मुगल सरायों को किसके लिए उपयोग किया जाता था?

Options :

✖ बंदूक पाउडर भंडारण

✔ यात्रियों के आवास

✖ शाही दल के आवास

✖ महान व्यक्तियों के आवास

Question Number : 149 Question Id : 1679436465 Question Type : MCQ Option Shuffling : Yes Display Question Number : Yes Single Line Question Option : No Option Orientation : Vertical

Correct : 1 Wrong : 0.25

जौनपुर शहर की स्थापना किसने की?

Options :

✖ अला उद-दीन खिलजी

✖ मुहम्मद तुग़लक

✔ फिरोज तुग़लक

✖ खिज़्र खान सय्यद

Question Number : 150 Question Id : 1679436466 Question Type : MCQ Option Shuffling : Yes Display Question Number : Yes Single Line Question Option : No Option Orientation : Vertical

Correct : 1 Wrong : 0.25

फतेहपुर सीकरी में निम्नलिखित में से क्या स्थित **नहीं** है?

Options :

✖ बुलंद दरवाज़ा

Adda247 GET IT ON Google Play

✖ अनुप तलाओ

✔ किला-ए-कुहना मस्जिद

✖ पंच महल

Question Number : 151 Question Id : 1679436467 Question Type : MCQ Option Shuffling : Yes Display Question Number : Yes Single Line Question Option : No Option Orientation : Vertical

Correct : 1 Wrong : 0.25

अकबर ने किसके लिए इबादत खाना का निर्माण किया था?

Options :

✖ शाही दरबार आयोजित करने के लिए

✖ शाही मेहमानों का स्वागत करने के लिए

✖ अपनी राजपूत पत्नियों के मनोरंजन के लिए

✔ धार्मिक चर्चाओं को आयोजित करने के लिए

Question Number : 152 Question Id : 1679436468 Question Type : MCQ Option Shuffling : Yes Display Question Number : Yes Single Line Question Option : No Option Orientation : Vertical

Correct : 1 Wrong : 0.25

वास्तुकला की भारत-फारसी शैली _____ के तहत विकसित हुई।

Options :

✔ अकबर

✖ जहांगीर

✖ शाहजहाँ

✖ बाबर

Question Number : 153 Question Id : 1679436469 Question Type : MCQ Option Shuffling : Yes Display Question Number : Yes Single Line Question Option : No Option Orientation : Vertical

Correct : 1 Wrong : 0.25

भारत आने वाले पहले यूरोपीय कौन थे?

Options :

Adda247 GET IT ON Google Play

✗ पुर्तगाली ताज व्यापारियाँ

✓ मध्यकालीन मिशनरी और दूत, जिनमें से कुछ मध्य एशिया या इथियोपिया के माध्यम से आए थे

✗ स्पेनिश कॉनक्वेस्टिडोर (आक्रमणकारी)

✗ अंग्रेज़ी व्यापारी

Question Number : 154 Question Id : 1679436470 Question Type : MCQ Option Shuffling : Yes Display Question Number : Yes Single Line Question Option : No Option Orientation : Vertical

Correct : 1 Wrong : 0.25

यूरोपियन भारत क्यों आए थे?

Options :

✗ वे पूर्वी वस्तुओं में व्यापार करना चाहते थे

✗ चीन को शुरुआत में बहुत दूर माना जाता था

✗ भारत के बंदरगाहों की संपत्ति पुरातनता से प्रसिद्ध थी

✓ अन्य विकल्पों में से सभी

Question Number : 155 Question Id : 1679436471 Question Type : MCQ Option Shuffling : Yes Display Question Number : Yes Single Line Question Option : No Option Orientation : Vertical

Correct : 1 Wrong : 0.25

विलियम हॉकिन्स (1608-11) कौन था?

Options :

✗ अंग्रेज़ी माता-पिता का फ्रांसीसी व्यापारी बेटा

✓ जहांगीर की अदालत में राजा जेम्स प्रथम के अंग्रेज़ी राजदूत

✗ एक प्रसिद्ध यात्री

✗ डच कंपनी का एक सहयोगी

Question Number : 156 Question Id : 1679436472 Question Type : MCQ Option Shuffling : Yes Display Question Number : Yes Single Line Question Option : No Option Orientation : Vertical

Correct : 1 Wrong : 0.25

फतेहपुर सीकरी और आगरा जाने वाले पहले अंग्रेज़ी व्यापारी कौन थे?

Options :

✖ सीज़र फ्रेड्रिक

✔ रॉल्फ फिच

✖ थॉमस रो

✖ चैपलैन टेरी

Question Number : 157 Question Id : 1679436473 Question Type : MCQ Option Shuffling : Yes Display Question Number : Yes Single Line Question Option : No Option Orientation : Vertical

Correct : 1 Wrong : 0.25

सर थॉमस रो कौन थे?

Options :

✖ एक प्रसिद्ध खोजकर्ता

✔ जहांगीर की अदालत में द्वितीय अंग्रेज़ी दूत के नेता

✖ कंपनी कानून का एक महत्वपूर्ण विधायक

✖ अंग्रेज़ी ईस्ट इंडिया कंपनी के निर्देशक

Question Number : 158 Question Id : 1679436474 Question Type : MCQ Option Shuffling : Yes Display Question Number : Yes Single Line Question Option : No Option Orientation : Vertical

Correct : 1 Wrong : 0.25

फ्रैंकॉएस बरनियर और निकोलो मानुकी _____ थे।

Options :

✖ जौहरी

✔ डॉक्टर

✖ संगीतकार

✖ मुगल दरबार में व्यापार प्रतिनिधिमंडलों के प्रमुख

Adda247 GET IT ON Google Play

Question Number : 159 Question Id : 1679436475 Question Type : MCQ Option Shuffling : Yes Display Question Number : Yes Single Line Question Option : No Option Orientation : Vertical

Correct : 1 Wrong : 0.25

निम्नलिखित में से कौन सा विचार अंग्रेज़ों के लिए बंगाल के वाणिज्यिक महत्व का एक कारण **नहीं** था?

Options :

✗ उपजाऊ और व्यापक आंतरिक इलाके

✗ उत्कृष्ट नदी-सा संचार

✗ ऐसे सस्ते सामान का उपलब्ध होना जिनकी यूरोप में बहुत मांग थी

✓ अच्छी तरह से विकसित स्थानीय वाणिज्यिक संस्थान

Question Number : 160 Question Id : 1679436476 Question Type : MCQ Option Shuffling : Yes Display Question Number : Yes Single Line Question Option : No Option Orientation : Vertical

Correct : 1 Wrong : 0.25

जगत सेठ क्या था?

Options :

✓ एक बैंकिंग परिवार के लिए एक शीर्षक जो नवाबी बंगाल के कोषाध्यक्ष-जनरल बन गए

✗ एक सैन्य शीर्षक

✗ एक पंजाबी खत्री परिवार के लिए एक शीर्षक

✗ सभी बैंकिंग परिवारों के लिए एक शीर्षक

Adda247

Subject Related

Group Number :	9
Group Id :	167943110
Group Maximum Duration :	0
Group Minimum Duration :	0
Revisit allowed for view? :	No
Revisit allowed for edit? :	No
Break time:	0
Group Marks:	20

Subject Related

Section Id :	167943169
Section Number :	1
Section type :	Online

Mandatory or Optional:	Mandatory
Number of Questions:	20
Number of Questions to be attempted:	20
Section Marks:	20
Display Number Panel:	Yes
Group All Questions:	No

Sub-Section Number:	1
Sub-Section Id:	167943371
Question Shuffling Allowed :	Yes

Question Number : 161 Question Id : 1679436477 Question Type : MCQ Option Shuffling : Yes Display Question Number : Yes Single Line Question Option : No Option Orientation : Vertical

Correct : 1 Wrong : 0.25

"क्लाइव की लोमड़ी" के रूप में कौन जाना जाता था?

Options :

✗ ओमीचंद

✗ माणिकचंद

✓ मीर जाफर

✗ मीर कासिम

Question Number : 162 Question Id : 1679436478 Question Type : MCQ Option Shuffling : Yes Display Question Number : Yes Single Line Question Option : No Option Orientation : Vertical

Correct : 1 Wrong : 0.25

प्लासी की लड़ाई के बाद बंगाल की अर्थव्यवस्था में गिरावट क्यों आई?

Options :

✗ भारतीय व्यापारियों को अब अंग्रेज़ी व्यापारियों से कड़ी प्रतिस्पर्धा का सामना करना पड़ा

✗ भारतीय व्यापारियों को शुल्क का भुगतान करना पड़ा, जबकि अंग्रेज़ी व्यापार शुल्क मुक्त था

✗ उत्पादकों को कम कीमत पर अपने सामान बेचने के लिए मजबूर किया जाता था

✓ अन्य विकल्पों में से सभी

Question Number : 163 Question Id : 1679436479 Question Type : MCQ Option Shuffling : Yes Display Question Number : Yes Single Line Question Option : No Option Orientation : Vertical

Correct : 1 Wrong : 0.25

ब्रिटिश शासन का भारत पर _____ प्रभाव पड़ा।

Adda247 GET IT ON Google Play

Options :

✖ नकारात्मक

✔ नकारात्मक रूप से लेकिन कुछ नवाचार थे

✖ सकारात्मक

✖ बहुत सकारात्मक

Question Number : 164 Question Id : 1679436480 Question Type : MCQ Option Shuffling : Yes Display Question Number : Yes Single Line Question Option : No Option Orientation : Vertical

Correct : 1 Wrong : 0.25

दक्षिण एशियाई कपड़ा उद्योग में गिरावट क्यों आई थी?

Options :

✖ चीनी सामान के लिए कम दाम

✔ ब्रिटिश मिलों से प्रतियोगिता

✖ भारत में उत्पादकता में गिरावट

✖ बुनकर संगठनों की कमजोरी

Question Number : 165 Question Id : 1679436481 Question Type : MCQ Option Shuffling : Yes Display Question Number : Yes Single Line Question Option : No Option Orientation : Vertical

Correct : 1 Wrong : 0.25

पारंपरिक भारतीय उद्योगों के लचीलेपन पर लेखक _____ ने लिखा।

Options :

✖ जियोर्जियो रिअलो

✖ आमीया बागची

✔ तीर्थंकर रॉय

✖ मॉरिस डी मॉरिस

Question Number : 166 Question Id : 1679436482 Question Type : MCQ Option Shuffling : Yes Display Question Number : Yes Single Line Question Option : No Option Orientation : Vertical

Correct : 1 Wrong : 0.25

_____ आधुनिक लेखक है/हैं जिन्होंने ब्रिटिश भारत में वि-औद्योगिकीकरण पर लिखा।

Adda247 GET IT ON Google Play

Options :

✗ आमीया बागची

✗ जे. कृष्णमूर्ति और मारिका विकज़ियानी

✓ आमीया बागची और जे. कृष्णमूर्ति और मारिका विकज़ियानी, दोनों

✗ अन्य विकल्पों में से कोई नहीं

Question Number : 167 Question Id : 1679436483 Question Type : MCQ Option Shuffling : Yes Display Question Number : Yes Single Line Question Option : No Option Orientation : Vertical

Correct : 1 Wrong : 0.25

अंग्रेजों ने पारंपरिक नौकायन जहाजों को _____ के साथ बदल दिया।

Options :

✗ डीज़ल संचालित जहाजों

✓ वाष्प-शक्ति से चलने वाले जहाज़ों

✗ हाइड्रोकार्बन संचालित जहाजों

✗ विद्युतीय नौकाएं

Question Number : 168 Question Id : 1679436484 Question Type : MCQ Option Shuffling : Yes Display Question Number : Yes Single Line Question Option : No Option Orientation : Vertical

Correct : 1 Wrong : 0.25

भारत में रेलवे ने किसको जोड़ा?

Options :

✗ सुदूर आंतरिक भागों को

✓ सुदूर आंतरिक भागों को बंदरगाहों के साथ

✗ पूरे भारत के गांवों को

✗ ब्रिटिश भारत और रियासतों को

Question Number : 169 Question Id : 1679436485 Question Type : MCQ Option Shuffling : Yes Display Question Number : Yes Single Line Question Option : No Option Orientation : Vertical

Correct : 1 Wrong : 0.25

ब्रिटिश भारत में पहली रेलवे लाइन _____ पर स्थापित हुई थी।

Options :

✖ 23 अगस्त, 1852

✔ 16 अप्रैल, 1853

✖ 17 अप्रैल, 1853

✖ 11 फरवरी, 1854

Question Number : 170 Question Id : 1679436486 Question Type : MCQ Option Shuffling : Yes Display Question Number : Yes Single Line Question Option : No Option Orientation : Vertical

Correct : 1 Wrong : 0.25

पहली रेलवे लाइन ने _____ को जोड़ा।

Options :

✖ हावड़ा से इलाहाबाद

✖ हावड़ा से मद्रास

✖ बॉम्बे से हावड़ा

✔ बॉम्बे से ठाणे

Question Number : 171 Question Id : 1679436487 Question Type : MCQ Option Shuffling : Yes Display Question Number : Yes Single Line Question Option : No Option Orientation : Vertical

Correct : 1 Wrong : 0.25

हावड़ा-इलाहाबाद-बॉम्बे लाइन आधिकारिक तौर पर _____ पर खोली गई थी।

Options :

✖ 11 फरवरी, 1871

✖ 11 मार्च, 1870

✔ 7 मार्च, 1870

✖ 7 फरवरी, 1870

Question Number : 172 Question Id : 1679436488 Question Type : MCQ Option Shuffling : Yes Display Question Number : Yes Single Line Question Option : No Option Orientation : Vertical

Correct : 1 Wrong : 0.25

सादा कपास शुरूआत में किस व्यापार में भुगतान का एक साधन था?

Options :

✗ अफ्रीकी व्यापार

✓ हिंद महासागर व्यापार

✗ चीन व्यापार

✗ श्रीलंकाई व्यापार

Question Number : 173 Question Id : 1679436489 Question Type : MCQ Option Shuffling : Yes Display Question Number : Yes Single Line Question Option : No Option Orientation : Vertical

Correct : 1 Wrong : 0.25

भारत का रंगीन कपास:

Options :

✓ फैशनेबल कपड़ों के लिए वांछित और यहां तक कि यूरोप में डिजाइन मानकों को परिभाषित करना शुरू किया था

✗ की दीवार पर लटकाने के लिए जरूरत थी

✗ यूरोप में कपड़े छोटे करने के लिए प्रयुक्त होता था

✗ पाल बनाने के लिए प्रयुक्त होता था

Question Number : 174 Question Id : 1679436490 Question Type : MCQ Option Shuffling : Yes Display Question Number : Yes Single Line Question Option : No Option Orientation : Vertical

Correct : 1 Wrong : 0.25

पुर्तगाली व्यापारी पेड्रो तवेरेस :

Options :

✗ नमक का व्यापार करता था

✗ हीरों का व्यापार था

✓ हुग्ली की स्थापना की थी

✗ अनाज का नौभार परेषक था

Adda247 GET IT ON Google Play

Question Number : 175 Question Id : 1679436491 Question Type : MCQ Option Shuffling : Yes Display Question Number : Yes Single Line Question Option : No Option Orientation : Vertical
Correct : 1 Wrong : 0.25

सुरमान दूतावास किसका मिशन था?

Options :

✗ मुगल सम्राट अकबर

✗ मुगल सम्राट जहांगीर

✓ मुगल सम्राट फारुखसियार

✗ मुगल सम्राट शाहजहाँ

Question Number : 176 Question Id : 1679436492 Question Type : MCQ Option Shuffling : Yes Display Question Number : Yes Single Line Question Option : No Option Orientation : Vertical
Correct : 1 Wrong : 0.25

बंगाल में _____ में एक भयानक अकाल पड़ा।

Options :

✗ 1765-66

✓ 1769-70

✗ 1781-82

✗ 1757-58

Adda247

Question Number : 177 Question Id : 1679436493 Question Type : MCQ Option Shuffling : Yes Display Question Number : Yes Single Line Question Option : No Option Orientation : Vertical
Correct : 1 Wrong : 0.25

ब्रिटिश भारत ने किस कारण कई अकाल देखे?

Options :

✗ अनाज का भंडारण

✗ उच्च भूमि राजस्व

✗ भूमि राजस्व अधिकारियों द्वारा विरूपण

✓ अन्य विकल्पों में से सभी

Adda247 GET IT ON Google Play

Question Number : 178 Question Id : 1679436494 Question Type : MCQ Option Shuffling : Yes Display Question Number : Yes Single Line Question Option : No Option Orientation : Vertical

Correct : 1 Wrong : 0.25

प्रारंभिक अकाल आयोग की तिथियां _____ हैं।

Options :

✔ 1880-1881

✖ 1901-1902

✖ 1903-1904

✖ 1884-1885

Question Number : 179 Question Id : 1679436495 Question Type : MCQ Option Shuffling : Yes Display Question Number : Yes Single Line Question Option : No Option Orientation : Vertical

Correct : 1 Wrong : 0.25

_____ में बंगाल में एक और कुख्यात अकाल पड़ा

Options :

✖ 1947

✔ 1943

✖ 1946

✖ 1932

Adda247

Question Number : 180 Question Id : 1679436496 Question Type : MCQ Option Shuffling : Yes Display Question Number : Yes Single Line Question Option : No Option Orientation : Vertical

Correct : 1 Wrong : 0.25

"इंग्लैंडस ट्रेज़र बाई फॉरेन ट्रेड" किसने लिखा था?

Options :

✖ रोजर कोक

✔ थॉमस मुन

✖ एफ्राइम स्मिथ

✖ जोशीया चाइल्ड

Subject Related

Group Number :	10
Group Id :	167943111
Group Maximum Duration :	0
Group Minimum Duration :	0
Revisit allowed for view? :	No
Revisit allowed for edit? :	No
Break time:	0
Group Marks:	20

Subject Related

Section Id :	167943170
Section Number :	1
Section type :	Online
Mandatory or Optional:	Mandatory
Number of Questions:	20
Number of Questions to be attempted:	20
Section Marks:	20
Display Number Panel:	Yes
Group All Questions:	No

Sub-Section Number:	1
Sub-Section Id:	167943372
Question Shuffling Allowed :	Yes

Question Number : 181 Question Id : 1679436497 Question Type : MCQ Option Shuffling : Yes Display Question Number : Yes Single Line Question Option : No Option Orientation : Vertical

Correct : 1 Wrong : 0.25

"विदेश व्यापार उत्पादित करता है सम्पत्ति, सम्पत्ति शक्ति, और शक्ति हमारे व्यापार और धर्म को बरकरार रखती है" किसने लिखा था?

Options :

✖ फाल्टा की घेराबंदी पर एडमिरल वॉटसन

✖ रॉबर्ट क्लाइव

✔ जोशीया चाइल्ड

✖ फ्रेंकोइस डुप्लेक्स

Question Number : 182 Question Id : 1679436498 Question Type : MCQ Option Shuffling : Yes Display Question Number : Yes Single Line Question Option : No Option Orientation : Vertical

Correct : 1 Wrong : 0.25

इंगलैंड के किंग जेम्स को किसने लिखा था: "मैं चाहता हूं, महाराज, कि आप अपने व्यापारियों को अपने जहाजों में मेरे महल के लिए उपयुक्त सभी प्रकार की दुर्लभ और समृद्ध वस्तुएं लाने का आदेश दें?"

Adda247 GET IT ON Google Play

Options :

✗ सिकंदर लोधी

✗ मुगल सम्राट अकबर

✗ सम्राट बाबर

✓ मुगल सम्राट जहांगीर

Question Number : 183 Question Id : 1679436499 Question Type : MCQ Option Shuffling : Yes Display Question Number : Yes Single Line Question Option : No Option Orientation : Vertical

Correct : 1 Wrong : 0.25

_____ एक प्रारंभिक यूरोपीय यात्री था जिसने वर्त्तमान उत्तरी बंगाल के बक्सर क्षेत्र का दौरा किया था।

Options :

✗ डुआर्ट बरबोसा

✓ रॉल्फ फिच

✗ सीज़र फ्रेडरिक

✗ लुडोविको डी वर्थेमा

Question Number : 184 Question Id : 1679436500 Question Type : MCQ Option Shuffling : Yes Display Question Number : Yes Single Line Question Option : No Option Orientation : Vertical

Correct : 1 Wrong : 0.25

ब्रिटिश इंडियन एसोसिएशन की स्थापना कलकत्ता में _____ में हुई थी।

Options :

✓ 1851

✗ 1876

✗ 1852

✗ 1866

Question Number : 185 Question Id : 1679436501 Question Type : MCQ Option Shuffling : Yes Display Question Number : Yes Single Line Question Option : No Option Orientation : Vertical

Correct : 1 Wrong : 0.25

लंदन और बॉम्बे में ईस्ट इंडिया एसोसिएशन की स्थापना _____ में हुई थी।

Adda247 GET IT ON Google Play

Options :

✗ 1870

✓ 1855

✗ 1885

✗ 1869

Question Number : 186 Question Id : 1679436502 Question Type : MCQ Option Shuffling : Yes Display Question Number : Yes Single Line Question Option : No Option Orientation : Vertical

Correct : 1 Wrong : 0.25

इंडियन नेशनल कांग्रेस की स्थापना _____ में हुई थी।

Options :

✗ 1882

✗ 1871

✓ 1885

✗ 1862

Question Number : 187 Question Id : 1679436503 Question Type : MCQ Option Shuffling : Yes Display Question Number : Yes Single Line Question Option : No Option Orientation : Vertical

Correct : 1 Wrong : 0.25

दादाभाई नौरोजी ने:

Options :

✗ "भारत में गरीबी और गैर ब्रिटिश शासन" लिखा था

✗ हाउस ऑफ कॉमन्स के एक बार लिबरल सदस्य थे

✗ एक प्रबल पारसी राष्ट्रवादी थे

✓ अन्य विकल्पों में से सभी

Question Number : 188 Question Id : 1679436504 Question Type : MCQ Option Shuffling : Yes Display Question Number : Yes Single Line Question Option : No Option Orientation : Vertical

Correct : 1 Wrong : 0.25

"भारतीय राष्ट्रवाद का उद्भव" (एमेर्जेंस ऑफ़ इंडियन नैशनलिस्म) _____ द्वारा लिखी गई थी।

Options :

Adda247 GET IT ON Google Play

✖ आर.सी. मेहरोत्रा

✔ अनिल सील

✖ जुडिथ ब्राउन

✖ नंदिनी गूप्तु

Question Number : 189 Question Id : 1679436505 Question Type : MCQ Option Shuffling : Yes Display Question Number : Yes Single Line Question Option : No Option Orientation : Vertical

Correct : 1 Wrong : 0.25

"भारतीय राष्ट्रवाद अभिजात वर्ग की आकांक्षाओं के आवास का सवाल था।" इस विचार के लिए _____ जिम्मेदार है।

Options :

✖ सबालटर्न स्कूल

✖ मार्क्सवादी स्कूल

✔ कैम्ब्रिज स्कूल

✖ नेहरू स्कूल

Question Number : 190 Question Id : 1679436506 Question Type : MCQ Option Shuffling : Yes Display Question Number : Yes Single Line Question Option : No Option Orientation : Vertical

Correct : 1 Wrong : 0.25

किस गांधीवादी आंदोलन को 'सहज क्रांति' (स्पोंटेनॉस रेवोलुशन) कहा गया है?

Options :

✖ चंपारण

✖ अ-सहयोग

✖ सविनय अवज्ञा

✔ भारत छोड़ो

Question Number : 191 Question Id : 1679436507 Question Type : MCQ Option Shuffling : Yes Display Question Number : Yes Single Line Question Option : No Option Orientation : Vertical

Correct : 1 Wrong : 0.25

भारत का संविधान _____ पर पेश किया गया था।

Options :

✗ 25 जनवरी, 1948

✓ 26 जनवरी, 1950

✗ 25 जनवरी, 1950

✗ 15 अगस्त ,1948

Question Number : 192 Question Id : 1679436508 Question Type : MCQ Option Shuffling : Yes Display Question Number : Yes Single Line Question Option : No Option Orientation : Vertical

Correct : 1 Wrong : 0.25

इनमें से कौन सा भारतीय संविधान के बुनियादी सिद्धांतों और मूल्यों का हिस्सा **नहीं** था?

Options :

✗ भारत एक धर्मनिरपेक्ष और लोकतांत्रिक गणराज्य होगा

✗ यह वयस्क फ्रेंचाइज़ी के आधार पर संसदीय मॉडल को अपनाएगा

✗ सभी नागरिक कानून के समक्ष बराबर हैं

✓ लड़कियों को मुफ्त शिक्षा मिलेगी

Question Number : 193 Question Id : 1679436509 Question Type : MCQ Option Shuffling : Yes Display Question Number : Yes Single Line Question Option : No Option Orientation : Vertical

Correct : 1 Wrong : 0.25

मेसोपोटामिया वह क्षेत्र है, जहां _____।

Options :

✗ धर्म उत्पन्न हुआ

✓ दुनिया की सबसे पुरानी सभ्यता विकसित हुई

✗ नदी परिवहन महत्वपूर्ण था

✗ मानव बस्तियों की उत्पत्ति पहली बार हुई

Question Number : 194 Question Id : 1679436510 Question Type : MCQ Option Shuffling : Yes Display Question Number : Yes Single Line Question Option : No Option Orientation : Vertical

Correct : 1 Wrong : 0.25

मेसोपोटामिया कहाँ पर स्थित है?

Options :

✔ दक्षिण-पश्चिमी एशिया

✖ उत्तर-पूर्व एशिया

✖ उत्तर-पश्चिम एशिया

✖ उत्तरी एशिया

Question Number : 195 Question Id : 1679436511 Question Type : MCQ Option Shuffling : Yes Display Question Number : Yes Single Line Question Option : No Option Orientation : Vertical

Correct : 1 Wrong : 0.25

'मेसोपोटामिया' एक _____ है।

Options :

✔ युनानी शब्द है जिसका अर्थ 'नदियों के बीच'

✖ अक्कडियन शब्द है जिसका अर्थ 'उपजाऊ मैदान'

✖ हिब्रू शब्द है जिसका अर्थ 'मानव सभ्यता'

✖ युनानी शब्द है जो पहाड़ों के लिए प्रयुक्त होता

Question Number : 196 Question Id : 1679436512 Question Type : MCQ Option Shuffling : Yes Display Question Number : Yes Single Line Question Option : No Option Orientation : Vertical

Correct : 1 Wrong : 0.25

वर्त्तमान में मेसोपोटामिया का क्षेत्र _____ हैं।

Options :

✖ ईरान और इराक

✖ इराक और लेबनान

✔ पूर्वी सीरिया, दक्षिण-पूर्वी तुर्की और इराक का अधिकांश भाग

Adda247 GET IT ON Google Play

✖ तुर्की और ग्रीस

Question Number : 197 Question Id : 1679436513 Question Type : MCQ Option Shuffling : Yes Display Question Number : Yes Single Line Question Option : No Option Orientation : Vertical

Correct : 1 Wrong : 0.25

मेसोपोटामिया में _____ नदियाँ हैं।

Options :

✖ सिंधु और सिर दरिया

✔ टिग्रीस और फरात

✖ अमू दरिया और सिंधु

✖ नाइल और टिग्रीस

Question Number : 198 Question Id : 1679436514 Question Type : MCQ Option Shuffling : Yes Display Question Number : Yes Single Line Question Option : No Option Orientation : Vertical

Correct : 1 Wrong : 0.25

प्रत्यक्ष रूप से, ग्रीस में _____ शामिल हैं।

Options :

✖ अंतर्देशीय क्षेत्र

✔ एक मुख्य भूमि और द्वीपों का एक द्वीपसमूह

✖ उपजाऊ नदी की घाटियाँ

✖ पहाड़ियाँ

Question Number : 199 Question Id : 1679436515 Question Type : MCQ Option Shuffling : Yes Display Question Number : Yes Single Line Question Option : No Option Orientation : Vertical

Correct : 1 Wrong : 0.25

प्राचीन ग्रीस _____ का जन्मस्थान है।

Options :

✖ पश्चिमी दर्शन (सोक्रेट्स, प्लेटो और एरिस्टोटल)

✖ साहित्य (होमर और हेसियोड),

Adda247 GET IT ON Google Play

✖ गणित (पायथागोरस और यूक्लिड)

✔ अन्य विकल्पों में से सभी

Question Number : 200 Question Id : 1679436516 Question Type : MCQ Option Shuffling : Yes Display Question Number : Yes Single Line Question Option : No Option Orientation : Vertical

Correct : 1 Wrong : 0.25

सोफोकल्स, यूरिपाईड्स और अरिस्टोफेन्स _____ थे।

Options :

✖ यूनानी प्रजातंत्रवादी और वक्ता

✔ नाटककार

✖ नाटककार और लेखक

✖ इतिहासकार

Subject Related

Group Number :	11
Group Id :	167943112
Group Maximum Duration :	0
Group Minimum Duration :	0
Revisit allowed for view? :	No
Revisit allowed for edit? :	No
Break time:	0
Group Marks:	20

Subject Related

Section Id :	167943171
Section Number :	1
Section type :	Online
Mandatory or Optional:	Mandatory
Number of Questions:	20
Number of Questions to be attempted:	20
Section Marks:	20
Display Number Panel:	Yes
Group All Questions:	No

Sub-Section Number:	1
Sub-Section Id:	167943373

Adda247 GET IT ON Google Play

Question Shuffling Allowed : Yes

Question Number : 201 Question Id : 1679436517 Question Type : MCQ Option Shuffling : Yes Display Question Number : Yes Single Line Question Option : No Option Orientation : Vertical

Correct : 1 Wrong : 0.25

हेरोडोट्स _____ थे।

Options :

✗ एक प्रसिद्ध योद्धा

✗ पहले वैज्ञानिक

✓ पहले इतिहासकार

✗ मिलेटस से एक प्रसिद्ध दार्शनिक

Question Number : 202 Question Id : 1679436518 Question Type : MCQ Option Shuffling : Yes Display Question Number : Yes Single Line Question Option : No Option Orientation : Vertical

Correct : 1 Wrong : 0.25

रोम किस नदी पर स्थित है?

Options :

✗ टिबरीनो

✗ रोमुलस

✗ पो

✓ टिबर

Adda247

Question Number : 203 Question Id : 1679436519 Question Type : MCQ Option Shuffling : Yes Display Question Number : Yes Single Line Question Option : No Option Orientation : Vertical

Correct : 1 Wrong : 0.25

पहला रोमन सम्राट _____ था।

Options :

✗ कॉन्स्टंटाइन

✗ सीज़र

✓ ऑगस्टस

Adda247 GET IT ON Google Play

✖ टिबरियस

Question Number : 204 Question Id : 1679436520 Question Type : MCQ Option Shuffling : Yes Display Question Number : Yes Single Line Question Option : No Option Orientation : Vertical

Correct : 1 Wrong : 0.25

रोमन साम्राज्य में _____ शामिल हैं।

Options :

✖ अनातोलिया, पश्चिमी यूरोप और तुर्की

✖ जर्मनी और फ्रांस

✖ यूरोप और मध्य एशिया

✔ अधिकांश महाद्वीपीय यूरोप, ब्रिटेन, पश्चिमी एशिया, उत्तरी अफ्रीका और भूमध्य द्वीप

Question Number : 205 Question Id : 1679436521 Question Type : MCQ Option Shuffling : Yes Display Question Number : Yes Single Line Question Option : No Option Orientation : Vertical

Correct : 1 Wrong : 0.25

निम्नलिखित में से किस स्थान पर जापान का राजत्वा फ़ैलाने की महत्वकांशा थी?

Options :

✖ मंचूरिया

✖ रूस

✔ मंचूरिया, फ़िलिपीन और कोरिया

✖ अन्य विकल्पों में से कोई नहीं

Question Number : 206 Question Id : 1679436522 Question Type : MCQ Option Shuffling : Yes Display Question Number : Yes Single Line Question Option : No Option Orientation : Vertical

Correct : 1 Wrong : 0.25

सम्राट _____ ने रोमन साम्राज्य में ईसाई धर्म की शुरुआत की।

Options :

✔ कॉन्स्टंटाइन

✖ थिओडोरिक

Adda247 GET IT ON Google Play

✖ थिओडोसियस

✖ नीरो

Question Number : 207 Question Id : 1679436523 Question Type : MCQ Option Shuffling : Yes Display Question Number : Yes Single Line Question Option : No Option Orientation : Vertical

Correct : 1 Wrong : 0.25

इस्लाम _____ में राजनीतिक ताकत के रूप में उभरा।

Options :

✖ नौवीं शताब्दी

✔ सातवीं शताब्दी

✖ 1173 सी.ई.

✖ 786 सी.ई.

Question Number : 208 Question Id : 1679436524 Question Type : MCQ Option Shuffling : Yes Display Question Number : Yes Single Line Question Option : No Option Orientation : Vertical

Correct : 1 Wrong : 0.25

इस्लाम पहली बार _____ में उभरा।

Options :

✔ अरब

✖ दक्षिणी स्पेन

✖ मोरक्को

✖ उत्तर अफ्रीका

Question Number : 209 Question Id : 1679436525 Question Type : MCQ Option Shuffling : Yes Display Question Number : Yes Single Line Question Option : No Option Orientation : Vertical

Correct : 1 Wrong : 0.25

मध्ययुगीन यूरोप में, मुसलमानों की एक भारी संख्या _____ में रहती थी।

Options :

✖ फ्रांस

✔ स्पेन

Adda247 GET IT ON Google Play

✖ पुर्तगाल

✖ माल्टा

Question Number : 210 Question Id : 1679436526 Question Type : MCQ Option Shuffling : Yes Display Question Number : Yes Single Line Question Option : No Option Orientation : Vertical

Correct : 1 Wrong : 0.25

क्रुसेड _____ थे।

Options :

✖ पवित्र युद्धों की एक श्रृंखला

✖ बड़े प्रवासी आंदोलन

✔ ईसाईयों द्वारा किए गए पवित्र युद्धों की एक श्रृंखला

✖ पूर्वी यूरोप तक ही सीमित

Question Number : 211 Question Id : 1679436527 Question Type : MCQ Option Shuffling : Yes Display Question Number : Yes Single Line Question Option : No Option Orientation : Vertical

Correct : 1 Wrong : 0.25

क्रुसेड्स के लिए किसने बुलावा दिया?

Options :

✖ आर्चबिशप

✔ पोप

✖ राजाओं

✖ बिशपओं

Question Number : 212 Question Id : 1679436528 Question Type : MCQ Option Shuffling : Yes Display Question Number : Yes Single Line Question Option : No Option Orientation : Vertical

Correct : 1 Wrong : 0.25

क्रुसेड _____ थे।

Options :

✖ संख्या में कम

Adda247

Adda247 GET IT ON Google Play

✗ संख्या में कुछ

✓ संख्या में कई लेकिन इतिहासकार वास्तविक संख्या से असहमत हैं

✗ शुरुआती आधुनिक यूरोप के इतिहास में संख्यात्मक रूप से एक प्रमुख कारक

Question Number : 213 Question Id : 1679436529 Question Type : MCQ Option Shuffling : Yes Display Question Number : Yes Single Line Question Option : No Option Orientation : Vertical

Correct : 1 Wrong : 0.25

चौथा क्रूसेड _____ में हुआ था।

Options :

✗ 1177

✗ 1074

✓ 1204

✗ 1323

Question Number : 214 Question Id : 1679436530 Question Type : MCQ Option Shuffling : Yes Display Question Number : Yes Single Line Question Option : No Option Orientation : Vertical

Correct : 1 Wrong : 0.25

क्रुसेड _____ थे।

Options :

✓ आखिरकार अनिर्णायक, क्यूंकि मुसलमानों को पूरी तरह से निष्कासित नहीं किया गया था

✗ निष्फल

✗ सफल

✗ महंगी विफलता

Question Number : 215 Question Id : 1679436531 Question Type : MCQ Option Shuffling : Yes Display Question Number : Yes Single Line Question Option : No Option Orientation : Vertical

Correct : 1 Wrong : 0.25

चार्लमैग्ने के समय खलीफा कौन था?

Options :

✗ रशीद उद-दीन

Adda247 GET IT ON Google Play

✖ अब्बास उद-दीन

✔ हरुन अल रशीद

✖ अबु बक़र

Question Number : 216 Question Id : 1679436532 Question Type : MCQ Option Shuffling : Yes Display Question Number : Yes Single Line Question Option : No Option Orientation : Vertical

Correct : 1 Wrong : 0.25

पश्चिम में इस्लामी सभ्यता और सामंती संस्कृति के बीच मुख्य अंतर क्या था?

Options :

✖ अंतर पवित्रता की मात्रा में था

✖ पहला मुख्य रूप से शहरी था जबकि बाद वाला मुख्य रूप से ग्रामीण था

✖ इस्लाम ने गतिशीलता दिखायी, जबकि सामंती यूरोप अधिक स्थिर था

✔ पहला मुख्य रूप से शहरी था जबकि बाद वाला मुख्य रूप से ग्रामीण था और इस्लाम ने गतिशीलता दिखायी, जबकि सामंती यूरोप अधिक स्थिर था, दोनों

Question Number : 217 Question Id : 1679436533 Question Type : MCQ Option Shuffling : Yes Display Question Number : Yes Single Line Question Option : No Option Orientation : Vertical

Correct : 1 Wrong : 0.25

खलीफा ने चार्लमैग्ने को _____ उपहार दिया ।

Options :

✖ एक चांदी की तलवार

✔ एक अर्द्ध-यांत्रिक घड़ी

✖ दो रजत फिलीग्री ट्रंकों

✖ एक सोने की मूर्ति

Question Number : 218 Question Id : 1679436534 Question Type : MCQ Option Shuffling : Yes Display Question Number : Yes Single Line Question Option : No Option Orientation : Vertical

Correct : 1 Wrong : 0.25

पश्चिमी यूरोप में इस्लाम एक प्रगतिशील बल क्यों था?

Options :

Adda247 GET IT ON Google Play

✔ इसने सामंती व्यवस्था का एक विकल्प दिखाया

✖ इसने लैटिन लिपि में सुधार किया

✖ इसने दलदल और कीच-कादा को साफ़ किया और खेती योग्य भूमि की मात्रा में वृद्धि की

✖ इसने कैनोनिकल ईसाई ग्रंथों में सुधार किया

Question Number : 219 Question Id : 1679436535 Question Type : MCQ Option Shuffling : Yes Display Question Number : Yes Single Line Question Option : No Option Orientation : Vertical

Correct : 1 Wrong : 0.25

इस्लामी विद्वानों ने _____ किया।

Options :

✖ लैटिन पश्चिम में अरस्तु का परिचय करवाया

✖ शास्त्रीय यूनानी ग्रंथों पर टिप्पणियां लिखीं

✖ शास्त्रीय युनानी ग्रंथों पर टिप्पणियां लिखीं और बारहवीं और पंद्रहवीं पुनर्जागरण को समृद्ध किया

✔ लैटिन वेस्ट में अरस्तु का परिचय करवाया और शास्त्रीय युनानी ग्रंथों पर टिप्पणियां लिखीं और बारहवीं और पंद्रहवीं पुनर्जागरण को समृद्ध किया, दोनों

Question Number : 220 Question Id : 1679436536 Question Type : MCQ Option Shuffling : Yes Display Question Number : Yes Single Line Question Option : No Option Orientation : Vertical

Correct : 1 Wrong : 0.25

इस्लाम ने पूर्व और पश्चिम को जोड़ा और _____।

Options :

✖ व्यापार में वृद्धि की

✖ यूरोप का चीन और भारत के पेपर, मध्ययुगीन हथियार प्रौद्योगिकी और अंक से परिचय कराया

✖ मध्ययुगीन मानचित्रकारी को सुधारा

✔ यूरोप का चीन और भारत के पेपर, मध्ययुगीन हथियार प्रौद्योगिकी और अंक से परिचय कराया और मध्ययुगीन मानचित्रकारी को सुधारा, दोनों

Group Number :	12
Group Id :	167943113
Group Maximum Duration :	0
Group Minimum Duration :	0
Revisit allowed for view? :	No
Revisit allowed for edit? :	No
Break time:	0
Group Marks:	20

Subject Related

Section Id :	167943172
Section Number :	1
Section type :	Online
Mandatory or Optional:	Mandatory
Number of Questions:	20
Number of Questions to be attempted:	20
Section Marks:	20
Display Number Panel:	Yes
Group All Questions:	No

Sub-Section Number:	1
Sub-Section Id:	167943374
Question Shuffling Allowed :	Yes

Question Number : 221 Question Id : 1679436537 Question Type : MCQ Option Shuffling : Yes Display Question Number : Yes Single Line Question Option : No Option Orientation : Vertical

Correct : 1 Wrong : 0.25

प्रारंभिक इस्लाम _____ के खिलाफ था।

Options :

✗ व्यापार

✓ सूदखोरी

✗ व्यापारी

✗ धर्म की रक्षा करने के लिए युद्ध

Question Number : 222 Question Id : 1679436538 Question Type : MCQ Option Shuffling : Yes Display Question Number : Yes Single Line Question Option : No Option Orientation : Vertical

Correct : 1 Wrong : 0.25

ग्यारहवीं शताब्दी में, मुस्लिमों ने:

Options :

Adda247 GET IT ON Google Play

✔ पूर्वी भूमध्यसागरीय पर नियंत्रण किया और महत्वपूर्ण व्यापार मार्गों तक पहुंचने से पश्चिमी रोम और बीजान्टियम के व्यापारियों को रोका

✖ सामंती भूमि को अपने स्वयं के कार्यक्षेत्र में परिवर्तित किया

✖ फ्रांस में लड़ाई की

✖ इंगलैंड के तट पर पहुंचे

Question Number : 223 Question Id : 1679436539 Question Type : MCQ Option Shuffling : Yes Display Question Number : Yes Single Line Question Option : No Option Orientation : Vertical

Correct : 1 Wrong : 0.25

कौन से विद्वान ने 1000 ई.वी से 1500 ई.वी तक आंतरिक एशियाई खानाबदोशों को विश्व इतिहास के केंद्र में रखा था?

Options :

✔ विलियम मैकनील

✖ ओवेन लट्टिमोर

✖ निकोला डी कॉस्मो

✖ स्वेन हेडिन

Question Number : 224 Question Id : 1679436540 Question Type : MCQ Option Shuffling : Yes Display Question Number : Yes Single Line Question Option : No Option Orientation : Vertical

Correct : 1 Wrong : 0.25

पशु-पालन निर्भर अर्थव्यवस्था _____ में महत्वपूर्ण थी।

Options :

✖ यायावर शक्ति बनाए रखने

✖ आंतरिक एशियाई शहर राज्यों की स्थापना

✔ खानाबदोशों और किसानों के बीच विनिमय और राजनीतिक बातचीत के कुछ प्रतिरूप निर्धारित करने

✖ मध्ययुगीन यूरोप के साथ मध्य एशियाई बातचीत

Question Number : 225 Question Id : 1679436541 Question Type : MCQ Option Shuffling : Yes Display Question Number : Yes Single Line Question Option : No Option Orientation : Vertical

Correct : 1 Wrong : 0.25

सामंतवाद ने खुद को _____ में समेकित किया।

Options :

✗ फ्रांस

✗ बाईजान्टियम

✗ मेरोविंगियन टाइम्स

✓ कैरोलिंगियन साम्राज्य

Question Number : 226 Question Id : 1679436542 Question Type : MCQ Option Shuffling : Yes Display Question Number : Yes Single Line Question Option : No Option Orientation : Vertical

Correct : 1 Wrong : 0.25

रोलैंड का गीत (सॉन्ग ऑफ़ रोनाल्ड) _____ है।

Options :

✗ एक मध्यकालीन फ्रेंच गीत

✗ चार्लमैग्ने के समय का एक महाकाव्य कविता

✗ 778 में रोन्सेवॉक्स पास की लड़ाई पर आधारित एक महाकाव्य कविता

✓ चार्लमैग्ने के समय का एक महाकाव्य कविता और 778 में रोन्सेवॉक्स पास की लड़ाई पर आधारित एक महाकाव्य कविता, दोनों

Question Number : 227 Question Id : 1679436543 Question Type : MCQ Option Shuffling : Yes Display Question Number : Yes Single Line Question Option : No Option Orientation : Vertical

Correct : 1 Wrong : 0.25

मध्ययुग की वाणिज्यिक क्रांति का सिद्धांत _____ द्वारा प्रस्तावित किया गया था।

Options :

✗ फर्नांड ब्रुडेल

✓ रॉबर्ट एस. लोपेज़

✗ हेनरी पिरेन

✗ एम.एम. पोस्टन

Adda247 GET IT ON Google Play

Question Number : 228 Question Id : 1679436544 Question Type : MCQ Option Shuffling : Yes Display Question Number : Yes Single Line Question Option : No Option Orientation : Vertical

Correct : 1 Wrong : 0.25

वाणिज्यिक क्रांति काफी हद तक _____ में हुई थी।

Options :

✗ इंगलैंड

✗ बाईजान्टियम

✓ इटली

✗ यूनान

Question Number : 229 Question Id : 1679436545 Question Type : MCQ Option Shuffling : Yes Display Question Number : Yes Single Line Question Option : No Option Orientation : Vertical

Correct : 1 Wrong : 0.25

'द कैंटरबरी टेल्स' किसने लिखी थी?

Options :

✗ फ्रांसेस्को पेट्रार्क

✓ जेफ्री चौसर

✗ पोजियो ब्रैसिओलिनी

✗ अलबर्टी

Adda247

Question Number : 230 Question Id : 1679436546 Question Type : MCQ Option Shuffling : Yes Display Question Number : Yes Single Line Question Option : No Option Orientation : Vertical

Correct : 1 Wrong : 0.25

रोमन डी ला रोज़ _____।

Options :

✗ 1230 और 1275 ई.वी के बीच में लिखी गई थी

✗ गुइलॉम डी लॉरीस और जीन डी मेन द्वारा लिखी गई थी

✗ में पच्चीस लाइनें थीं

✓ 1230 और 1275 ई.वी के बीच में लिखी गई थी और गुइलॉम डी लॉरीस और जीन डी मेन द्वारा लिखी गई थी, दोनों

Adda247 GET IT ON Google Play

Question Number : 231 Question Id : 1679436547 Question Type : MCQ Option Shuffling : Yes Display Question Number : Yes Single Line Question Option : No Option Orientation : Vertical

Correct : 1 Wrong : 0.25

_____ ने सामंतीवाद का आधार रखा।

Options :

✗ क्लोविस

✓ चार्लमैग्ने

✗ पेपिन

✗ अन्य विकल्पों में से कोई नहीं

Question Number : 232 Question Id : 1679436548 Question Type : MCQ Option Shuffling : Yes Display Question Number : Yes Single Line Question Option : No Option Orientation : Vertical

Correct : 1 Wrong : 0.25

कैरोलिंगियन पुनर्जागरण किस्से संबंध रखता है?

Options :

✗ संगीत में एक क्रांति

✗ मध्ययुगीन यूरोप में एक कला आंदोलन

✓ चार्लमैग्ने के नेतृत्व में एक सामंती पुनर्जागरण

✗ बारहवीं शताब्दी यूरोप में पत्रों में एक क्रांति

Question Number : 233 Question Id : 1679436549 Question Type : MCQ Option Shuffling : Yes Display Question Number : Yes Single Line Question Option : No Option Orientation : Vertical

Correct : 1 Wrong : 0.25

कैरोलिंगियन पुनर्जागरण के बारे में क्या सच **नहीं** है?

Options :

✗ इसने लैटिन लिपि में सुधार किया

✓ इसने अरिस्टोटेलियन ग्रंथों को पुनर्प्राप्त कर लिया

✗ इसने दलदल और कीच-कादा को साफ़ किया और खेती योग्य भूमि की मात्रा में वृद्धि की

Adda247 GET IT ON Google Play

✖ इसने मध्ययुगीन कला की शुरुआत देखी

Question Number : 234 Question Id : 1679436550 Question Type : MCQ Option Shuffling : Yes Display Question Number : Yes Single Line Question Option : No Option Orientation : Vertical

Correct : 1 Wrong : 0.25

सामंतवाद _____ में एक शिखर तक पहुंच गया था।

Options :

✖ बारहवीं शताब्दी

✔ बारहवीं और तेरहवीं शताब्दी

✖ तेरहवीं शताब्दी

✖ ग्यारहवीं शताब्दी

Question Number : 235 Question Id : 1679436551 Question Type : MCQ Option Shuffling : Yes Display Question Number : Yes Single Line Question Option : No Option Orientation : Vertical

Correct : 1 Wrong : 0.25

_____ लेखक थे, जिन्होंने सामंती युग के दौरान कृषि उत्पादकता पर लिखा था।

Options :

✖ इमानुअल ले रॉय लाडौरी और फर्नांड ब्रुडेल

✔ जॉर्जेस दुबे और लिन हंट

✖ फ्रेंकोइस फ्यूरेट और पियरे नोरा

✖ एम.एम. पोस्टन और मॉरीस लॉम्बार्ड

Question Number : 236 Question Id : 1679436552 Question Type : MCQ Option Shuffling : Yes Display Question Number : Yes Single Line Question Option : No Option Orientation : Vertical

Correct : 1 Wrong : 0.25

तथाकथित ब्लैक डेथ _____ में हुई।

Options :

✔ 1347-1350 ई.वी

✖ 1349 और 1350 ई.वी

Adda247 GET IT ON Google Play

✖ 1351 ई.वी

✖ 1457 ई.वी

Question Number : 237 Question Id : 1679436553 Question Type : MCQ Option Shuffling : Yes Display Question Number : Yes Single Line Question Option : No Option Orientation : Vertical

Correct : 1 Wrong : 0.25

बारहवीं शताब्दी पुनर्जागरण में क्या हुआ?

Options :

✖ अरस्तू की प्रारंभिक पुन:प्राप्ति, कस्बों का उदय और सामंती यूरोप में शहरी अर्थव्यवस्था की वापसी

✖ विश्वविद्यालयों का उदय

✖ चर्च की सर्वोच्चता

✔ अरस्तू की प्रारंभिक पुन:प्राप्ति, कस्बों का उदय और सामंती यूरोप में शहरी अर्थव्यवस्था की वापसी और विश्वविद्यालयों का उदय, दोनों

Question Number : 238 Question Id : 1679436554 Question Type : MCQ Option Shuffling : Yes Display Question Number : Yes Single Line Question Option : No Option Orientation : Vertical

Correct : 1 Wrong : 0.25

_____ बारहवीं शताब्दी यूरोपीय पुनर्जागरण के दो बुद्धिजीवी थे।

Options :

✖ सेंट ऑगस्टीन और अल्बर्टस मैग्नस

✔ थॉमस एक्विनास और विलियम ऑफ ओकहम

✖ थॉमस एक्विनास और सेंट ऑगस्टीन

✖ अल्बर्टस मैग्नस और सेंट जूड

Question Number : 239 Question Id : 1679436555 Question Type : MCQ Option Shuffling : Yes Display Question Number : Yes Single Line Question Option : No Option Orientation : Vertical

Correct : 1 Wrong : 0.25

निकोलो माचियावेली ने 'द प्रिंस' _____ के लिए लिखी थी।

Options :

✖ सेंट बेडे

Adda247 GET IT ON Google Play

✔ मेडिसी

✖ बोर्जियास

✖ एन्सेल्म

Question Number : 240 Question Id : 1679436556 Question Type : MCQ Option Shuffling : Yes Display Question Number : Yes Single Line Question Option : No Option Orientation : Vertical

Correct : 1 Wrong : 0.25

पंद्रहवीं शताब्दी यूरोपीय पुनर्जागरण के संबंध में इनमें से क्या सच **नहीं** है?

Options :

✖ पेट्रार्क पहले मानवतावादी थे

✖ पोजियो ब्रैसिओलिनी एक प्रसिद्ध विद्वान थे

✖ यूरोप में 'अंधेरे युग' के बाद पुनर्जागरण आया था

✔ पुनर्जागरण विरोधी श्रेण्यवाद द्वारा चिह्नित किया गया था

Subject Related

Group Number :	13
Group Id :	167943114
Group Maximum Duration :	0
Group Minimum Duration :	0
Revisit allowed for view? :	No
Revisit allowed for edit? :	No
Break time:	0
Group Marks:	20

Subject Related

Section Id :	167943173
Section Number :	1
Section type :	Online
Mandatory or Optional:	Mandatory
Number of Questions:	20
Number of Questions to be attempted:	20
Section Marks:	20
Display Number Panel:	Yes
Group All Questions:	No

Adda247 GET IT ON Google Play

Sub-Section Number: 1
Sub-Section Id: 167943375
Question Shuffling Allowed : Yes

Question Number : 241 Question Id : 1679436557 Question Type : MCQ Option Shuffling : Yes Display Question Number : Yes Single Line Question Option : No Option Orientation : Vertical
Correct : 1 Wrong : 0.25

इतालवी पुनर्जागरण के लिए इनमें से क्या सच **नहीं** है?

Options :

✗ यह शास्त्रीय कला की पसंद के द्वारा चिह्नित किया गया था

✗ यूनान क्लासिक्स को वापस पाने के लिए इसे एक उग्र प्यास से चिह्नित करता है

✗ यह अरिस्टोटेलियन ग्रंथों को पुनर्प्राप्त करना चाहता था

✓ इसने मध्ययुगीन भित्तिचित्रों का आनंद लिया

Question Number : 242 Question Id : 1679436558 Question Type : MCQ Option Shuffling : Yes Display Question Number : Yes Single Line Question Option : No Option Orientation : Vertical
Correct : 1 Wrong : 0.25

पेट्रार्क ने _____ को पत्र लिखे।

Options :

✗ एलिसन

✓ लौरा

✗ सेवॉय के मार्गरीटा

✗ स्वीडन की रानी क्रिस्टीना

Question Number : 243 Question Id : 1679436559 Question Type : MCQ Option Shuffling : Yes Display Question Number : Yes Single Line Question Option : No Option Orientation : Vertical
Correct : 1 Wrong : 0.25

दांते ने _____ लिखा था।

Options :

✗ कॉमेडिया डेल आर्ट

✓ दिवाइन कॉमेडी

Adda247 GET IT ON Google Play

✖ हार्लेक्विनेड

✖ क्रॉनिकल्स ऑफ फ्लोरेंस

Question Number : 244 Question Id : 1679436560 Question Type : MCQ Option Shuffling : Yes Display Question Number : Yes Single Line Question Option : No Option Orientation : Vertical

Correct : 1 Wrong : 0.25

दांते की प्रेरक शक्ति _____ थी।

Options :

✔ बियाट्रिस

✖ आइसिस

✖ आर्टेमिस

✖ सारा

Question Number : 245 Question Id : 1679436561 Question Type : MCQ Option Shuffling : Yes Display Question Number : Yes Single Line Question Option : No Option Orientation : Vertical

Correct : 1 Wrong : 0.25

किसे 'ईसाई मानववादी' कहा जाता था?

Options :

✔ इरास्मस

✖ रूसो

✖ दांते

✖ वॉल्टेयर

Question Number : 246 Question Id : 1679436562 Question Type : MCQ Option Shuffling : Yes Display Question Number : Yes Single Line Question Option : No Option Orientation : Vertical

Correct : 1 Wrong : 0.25

दूसरा दासत्व _____ में हुआ।

Options :

✖ फ्रांस

✖ लिथुआनिया

Adda247

Adda247 GET IT ON Google Play

✔ पॉलैंड

✖ जर्मनी

Question Number : 247 Question Id : 1679436563 Question Type : MCQ Option Shuffling : Yes Display Question Number : Yes Single Line Question Option : No Option Orientation : Vertical

Correct : 1 Wrong : 0.25

शुरुआती आधुनिक यूरोप में इतिहास के इंजन के रूप में शहरों का सिद्धांत _____ द्वारा प्रस्तावित किया गया था।

Options :

✔ फर्नांड ब्रुडेल

✖ मॉरीस लॉम्बार्ड

✖ टी.एच. एश्टन

✖ एम.एम. पोस्टन

Question Number : 248 Question Id : 1679436564 Question Type : MCQ Option Shuffling : Yes Display Question Number : Yes Single Line Question Option : No Option Orientation : Vertical

Correct : 1 Wrong : 0.25

शहरी क्रांति बड़े पैमाने पर _____ में हुई थी।

Options :

✖ उत्तर-पश्चिम यूरोप

✔ भूमध्य यूरोप

✖ इंगलैंड

✖ फ्रांस

Question Number : 249 Question Id : 1679436565 Question Type : MCQ Option Shuffling : Yes Display Question Number : Yes Single Line Question Option : No Option Orientation : Vertical

Correct : 1 Wrong : 0.25

रोसीक्रुशियन प्रबोधन_____ में हुआ था।

Options :

✖ नीदरलैंड्स

Adda247 GET IT ON Google Play

✔ मध्य यूरोप

✖ दक्षिणी यूरोप

✖ इंगलैंड

Question Number : 250 Question Id : 1679436566 Question Type : MCQ Option Shuffling : Yes Display Question Number : Yes Single Line Question Option : No Option Orientation : Vertical

Correct : 1 Wrong : 0.25

_____ एक लेखक है, जिसने यूरोपीय पुनर्जागरण पर बड़े पैमाने पर लिखा है।

Options :

✖ ई.पी. थॉम्पसन

✖ ई.जे. हॉब्सबाम

✔ पीटर बर्क

✖ माईकल बर्क

Question Number : 251 Question Id : 1679436567 Question Type : MCQ Option Shuffling : Yes Display Question Number : Yes Single Line Question Option : No Option Orientation : Vertical

Correct : 1 Wrong : 0.25

टाइको ब्राहे और कॉपर्निकस _____ के अग्रदूत थे।

Options :

✔ गैलीलियो

✖ फ़्रांसिस बेकन

✖ सर आइज़ैक न्यूटन

✖ डेसकार्टेस

Question Number : 252 Question Id : 1679436568 Question Type : MCQ Option Shuffling : Yes Display Question Number : Yes Single Line Question Option : No Option Orientation : Vertical

Correct : 1 Wrong : 0.25

फ्रांसिस बेकन ने किसके अंत का प्रतिनिधित्व किया?

Options :

Adda247 GET IT ON Google Play

✖ जांच वैज्ञानिक मॉडल

✖ निगमनात्मक सिद्धांतवादी

✔ शिल्प परंपरा

✖ प्रेरक विचारक

Question Number : 253 Question Id : 1679436569 Question Type : MCQ Option Shuffling : Yes Display Question Number : Yes Single Line Question Option : No Option Orientation : Vertical

Correct : 1 Wrong : 0.25

_____ ने 'द आर्ट ऑफ द कोर्टियर' लिखी।

Options :

✔ बाल्डैसरे कैस्टीग्लिओनी

✖ अरस्तू

✖ विट्रूवियस

✖ फ्रांसेस्को पेट्रार्क

Question Number : 254 Question Id : 1679436570 Question Type : MCQ Option Shuffling : Yes Display Question Number : Yes Single Line Question Option : No Option Orientation : Vertical

Correct : 1 Wrong : 0.25

जॉन सेल्डेन ने _____ की वकालत की।

Options :

✖ समुद्री खुलापन

✔ समुद्री बंद

✖ मुक्त मार्ग

✖ मुक्त व्यापार

Question Number : 255 Question Id : 1679436571 Question Type : MCQ Option Shuffling : Yes Display Question Number : Yes Single Line Question Option : No Option Orientation : Vertical

Correct : 1 Wrong : 0.25

ह्यूगो ग्रोटियस ने:

Adda247 GET IT ON Google Play

Options :

✖ वेस्टफेलियन राजनीतिक मॉडल को पहले से देखा

✖ आधुनिक राज्य प्रणाली के सिद्धांत को स्थापित किया

✖ समुद्र की स्वतंत्रता की वकालत की

✔ अन्य विकल्पों में से सभी

Question Number : 256 Question Id : 1679436572 Question Type : MCQ Option Shuffling : Yes Display Question Number : Yes Single Line Question Option : No Option Orientation : Vertical

Correct : 1 Wrong : 0.25

यूरोपीय राज्यों द्वारा संरक्षणवाद का अभ्यास क्यों किया जाता था?

Options :

✔ घरेलू विनिर्माण उद्योगों की रक्षा और प्रचार करने के लिए

✖ शिपिंग की रक्षा करने के लिए

✖ अंतरराष्ट्रीय कानून की सुविधा के लिए

✖ उपयोगी अंतरराष्ट्रीय संबंध के लिए

Question Number : 257 Question Id : 1679436573 Question Type : MCQ Option Shuffling : Yes Display Question Number : Yes Single Line Question Option : No Option Orientation : Vertical

Correct : 1 Wrong : 0.25

'राष्ट्रीय व्यापारियों' की धारणा को बढ़ावा किसने दिया?

Options :

✖ समुद्री साम्राज्य

✖ पुर्तगाल की शाही प्रणाली

✔ व्यापारिक सिद्धांत

✖ स्पेनिश साम्राज्यवाद

Question Number : 258 Question Id : 1679436574 Question Type : MCQ Option Shuffling : Yes Display Question Number : Yes Single Line Question Option : No Option Orientation : Vertical

Correct : 1 Wrong : 0.25

बुलियनवाद _____ था?

Options :

✗ चांदी का निर्यात करने के लिए समर्पित

✓ प्रारंभिक व्यापारिकता का एक हिस्सा

✗ मुक्त व्यापार का एक हिस्सा

✗ एडम स्मिथ द्वारा समर्थित

Question Number : 259 Question Id : 1679436575 Question Type : MCQ Option Shuffling : Yes Display Question Number : Yes Single Line Question Option : No Option Orientation : Vertical

Correct : 1 Wrong : 0.25

व्यापारिकता ने क्या पदोन्नत किया?

Options :

✗ समुद्र की स्वतंत्रता

✗ आर्थिक राष्ट्रवाद

✗ एक राष्ट्र की अर्थव्यवस्था का सरकारी विनियमन

✓ आर्थिक राष्ट्रवाद और एक राष्ट्र की अर्थव्यवस्था का सरकारी विनियमन, दोनों

Question Number : 260 Question Id : 1679436576 Question Type : MCQ Option Shuffling : Yes Display Question Number : Yes Single Line Question Option : No Option Orientation : Vertical

Correct : 1 Wrong : 0.25

व्यापारिकता _____ के पक्ष में एक सिद्धांत था।

Options :

✗ संरक्षणवाद

✗ युद्ध के समान स्थिति

✗ राष्ट्रों के बीच धन के लिए संघर्ष

✓ अन्य विकल्पों में से सभी

Subject Related

Group Number :	14
Group Id :	167943115
Group Maximum Duration :	0
Group Minimum Duration :	0
Revisit allowed for view? :	No
Revisit allowed for edit? :	No
Break time:	0
Group Marks:	20

Subject Related

Section Id :	167943174
Section Number :	1
Section type :	Online
Mandatory or Optional:	Mandatory
Number of Questions:	20
Number of Questions to be attempted:	20
Section Marks:	20
Display Number Panel:	Yes
Group All Questions:	No

Sub-Section Number:	1
Sub-Section Id:	167943376
Question Shuffling Allowed :	Yes

Question Number : 261 Question Id : 1679436577 Question Type : MCQ Option Shuffling : Yes Display Question Number : Yes Single Line Question Option : No Option Orientation : Vertical

Correct : 1 Wrong : 0.25

अहस्तक्षेप-नीति अर्थशास्त्र की वकालत किसने की?

Options :

✖ थॉमस माल्थस

✔ एडम स्मिथ

✖ टी.एच. एश्टन

✖ कार्ल मार्क्स

Question Number : 262 Question Id : 1679436578 Question Type : MCQ Option Shuffling : Yes Display Question Number : Yes Single Line Question Option : No Option Orientation : Vertical

Correct : 1 Wrong : 0.25

1830 की जुलाई क्रांति _____ में हुई।

Options :

Adda247 GET IT ON Google Play

✖ इटली

✔ फ्रांस

✖ ऑस्ट्रिया

✖ रूस

Question Number : 263 Question Id : 1679436579 Question Type : MCQ Option Shuffling : Yes Display Question Number : Yes Single Line Question Option : No Option Orientation : Vertical

Correct : 1 Wrong : 0.25

इंगलैंड में औद्योगिक क्रांति से पहले क्या हुआ था?

Options :

✔ वाणिज्यिक क्रांति

✖ कृषि क्रांति

✖ पूंजीवादी कृषि का उदय

✖ बहुत सारे युद्ध और गड़बड़ी

Question Number : 264 Question Id : 1679436580 Question Type : MCQ Option Shuffling : Yes Display Question Number : Yes Single Line Question Option : No Option Orientation : Vertical

Correct : 1 Wrong : 0.25

औद्योगिक क्रांति के साथ क्या हुआ था?

Options :

✔ एक परिवहन क्रांति

✖ एक चिकित्सा क्रांति

✖ एक इमारत क्रांति

✖ प्रबुद्ध सोच

Question Number : 265 Question Id : 1679436581 Question Type : MCQ Option Shuffling : Yes Display Question Number : Yes Single Line Question Option : No Option Orientation : Vertical

Correct : 1 Wrong : 0.25

सत्रहवीं शताब्दी में सबसे बड़ी शाही शक्ति _____ की थी।

Options :

✗ स्पेनिश विजेताओं

✗ पुर्तगाली

✓ डच

✗ अंग्रेज़

Question Number : 266 Question Id : 1679436582 Question Type : MCQ Option Shuffling : Yes Display Question Number : Yes Single Line Question Option : No Option Orientation : Vertical

Correct : 1 Wrong : 0.25

सत्रहवीं शताब्दी में _____ विश्व अर्थव्यवस्था का केंद्र था।

Options :

✗ लिस्बॉन

✗ एंटवर्प

✗ जेनोआ

✓ एम्स्टर्डम

Question Number : 267 Question Id : 1679436583 Question Type : MCQ Option Shuffling : Yes Display Question Number : Yes Single Line Question Option : No Option Orientation : Vertical

Correct : 1 Wrong : 0.25

अठारहवीं शताब्दी में _____ में रॉयल एक्सचेंज का समेकन देखा गया।

Options :

✗ ब्रुग

✓ लंडन

✗ वेनिस

✗ पेरिस

Question Number : 268 Question Id : 1679436584 Question Type : MCQ Option Shuffling : Yes Display Question Number : Yes Single Line Question Option : No Option Orientation : Vertical

Correct : 1 Wrong : 0.25

Adda247 GET IT ON Google Play

_____ अठारहवीं शताब्दी में सबसे मजबूत शाही शक्ति थी।

Options :

✗ फ्रांस

✓ इंगलैंड

✗ जर्मनी

✗ रूस

Question Number : 269 Question Id : 1679436585 Question Type : MCQ Option Shuffling : Yes Display Question Number : Yes Single Line Question Option : No Option Orientation : Vertical

Correct : 1 Wrong : 0.25

फ्रांसीसी क्रांति _____ में हुआ।

Options :

✗ 1792

✗ 1793

✓ 1789

✗ 1776

Question Number : 270 Question Id : 1679436586 Question Type : MCQ Option Shuffling : Yes Display Question Number : Yes Single Line Question Option : No Option Orientation : Vertical

Correct : 1 Wrong : 0.25

रूसी दासत्व को किसने समाप्त किया?

Options :

✗ फ्रेडरिक एंगेल्स

✗ ज़ार निकोलस प्रथम

✓ ज़ार अलेक्जेंडर द्वितीय

✗ कार्ल मार्क्स

Question Number : 271 Question Id : 1679436587 Question Type : MCQ Option Shuffling : Yes Display Question Number : Yes Single Line Question Option : No Option Orientation : Vertical

Correct : 1 Wrong : 0.25

उन्नीसवीं शताब्दी में क्या देखा गया?

Options :

✔ एशिया और अफ्रीका में उपनिवेशवाद और यूरोप में लोकतंत्र और उदारवाद की वृद्धि

✖ दासों के मुक्ति के साथ औपनिवेशिक नियंत्रण

✖ बाल्कन में वि-उपनिवेशवाद और स्वतंत्रता

✖ शाहीवाद और वि-उपनिवेशवाद

Question Number : 272 Question Id : 1679436588 Question Type : MCQ Option Shuffling : Yes Display Question Number : Yes Single Line Question Option : No Option Orientation : Vertical

Correct : 1 Wrong : 0.25

जेम्स मिल _____ था।

Options :

✔ स्कॉटिश इतिहासकार

✖ संसद के लिबरल सदस्य

✖ मंत्री

✖ ईस्ट इंडिया कंपनी के लिए रूढ़िवादी एम.पी. और क्षमाकर्ता

Question Number : 273 Question Id : 1679436589 Question Type : MCQ Option Shuffling : Yes Display Question Number : Yes Single Line Question Option : No Option Orientation : Vertical

Correct : 1 Wrong : 0.25

अफ्रीका के उपनिवेशीकरण की प्रमुख यूरोपीय शक्तियां _____ थीं।

Options :

✔ इंगलैंड, फ्रांस, इटली और जर्मनी

✖ इंगलैंड और फ्रांस

✖ रूस और जर्मनी

✖ इटली और ऑस्ट्रिया

Adda247 GET IT ON Google Play

Question Number : 274 Question Id : 1679436590 Question Type : MCQ Option Shuffling : Yes Display Question Number : Yes Single Line Question Option : No Option Orientation : Vertical

Correct : 1 Wrong : 0.25

औद्योगिक क्रांति _____ के साथ शुरू हुई।

Options :

✗ पशु शक्ति

✓ भाप की शक्ति

✗ चिकित्सा उपचार

✗ हल में सुधार

Question Number : 275 Question Id : 1679436591 Question Type : MCQ Option Shuffling : Yes Display Question Number : Yes Single Line Question Option : No Option Orientation : Vertical

Correct : 1 Wrong : 0.25

ओपियम युद्धों से पहले, चीन _____ था।

Options :

✗ एक बंद अर्थव्यवस्था

✗ इसकी धारणा में दुनिया का केंद्र

✗ एक महंगी विफलता

✓ एक बंद अर्थव्यवस्था और इसकी धारणा में दुनिया का केंद्र, दोनों

Question Number : 276 Question Id : 1679436592 Question Type : MCQ Option Shuffling : Yes Display Question Number : Yes Single Line Question Option : No Option Orientation : Vertical

Correct : 1 Wrong : 0.25

चीन-जापान को _____ में समाप्त किया गया था।

Options :

✗ 1876

✗ 1894

✓ 1895

✗ 1900

Adda247 GET IT ON Google Play

Question Number : 277 Question Id : 1679436593 Question Type : MCQ Option Shuffling : Yes Display Question Number : Yes Single Line Question Option : No Option Orientation : Vertical

Correct : 1 Wrong : 0.25

राष्ट्रवादी चीन ने क्या देखा?

Options :

✗ चीन में केंद्रीय शासन का विखंडन

✗ सरदारों का उदय

✗ एक मौद्रिक क्रांति

✓ केवल चीन में केंद्रीय शासन का विखंडन और सरदारों का उदय

Question Number : 278 Question Id : 1679436594 Question Type : MCQ Option Shuffling : Yes Display Question Number : Yes Single Line Question Option : No Option Orientation : Vertical

Correct : 1 Wrong : 0.25

एक बार सत्ता में आने के बाद, माओ ने कौन से दो महत्वपूर्ण आंदोलन किए थे?

Options :

✗ सौ दिन का सुधार

✗ चार मई आंदोलन

✗ येनान वे

✓ महान छलांग और सांस्कृतिक क्रांति

Question Number : 279 Question Id : 1679436595 Question Type : MCQ Option Shuffling : Yes Display Question Number : Yes Single Line Question Option : No Option Orientation : Vertical

Correct : 1 Wrong : 0.25

जापान के निकटतम पड़ोसी कौन हैं?

Options :

✓ रूस, चीन, कोरिया और फिलीपींस

✗ चीन और अमेरिका

✗ कोरिया

Adda247 GET IT ON Google Play

✖ अन्य विकल्पों में से कोई नहीं

Question Number : 280 Question Id : 1679436596 Question Type : MCQ Option Shuffling : Yes Display Question Number : Yes Single Line Question Option : No Option Orientation : Vertical

Correct : 1 Wrong : 0.25

टोकुगावा काल किससे पहले आया था?

Options :

✖ सौ दिन का सुधार आंदोलन

✔ मेजी बहाली

✖ हेन अवधि

✖ कामकुरा अवधि

Subject Related

Group Number :	15
Group Id :	167943116
Group Maximum Duration :	0
Group Minimum Duration :	180
Revisit allowed for view? :	No
Revisit allowed for edit? :	No
Break time:	0
Group Marks:	20

Adda247

Subject Related

Section Id :	167943175
Section Number :	1
Section type :	Online
Mandatory or Optional:	Mandatory
Number of Questions:	20
Number of Questions to be attempted:	20
Section Marks:	20
Display Number Panel:	Yes
Group All Questions:	No

Sub-Section Number:	1
Sub-Section Id:	167943377
Question Shuffling Allowed :	Yes

Adda247 GET IT ON Google Play

Question Number : 281 Question Id : 1679436597 Question Type : MCQ Option Shuffling : Yes Display Question Number : Yes Single Line Question Option : No Option Orientation : Vertical

Correct : 1 Wrong : 0.25

सही विकल्प का चयन करके वाक्य पूरा करें।

यदि एक शिशु अत्यधिक चिडचिड़ाने लगता है या बहुत रोने लगता है, तो इसका निम्नलिखित में से एक कारण क्या हो सकता है?

Options :

✗ गर्भावस्था के दौरान अनुपयुक्त पोषण

✗ गर्भावस्था के दौरान अत्यधिक श्रम

✓ गर्भावस्था के दौरान भावनात्मक तनाव

✗ शल्य क्रिया (सीज़ेरियन सेक्शन) द्वारा प्रसव

Question Number : 282 Question Id : 1679436598 Question Type : MCQ Option Shuffling : Yes Display Question Number : Yes Single Line Question Option : No Option Orientation : Vertical

Correct : 1 Wrong : 0.25

सही विकल्प का चयन करके वाक्य पूरा करें।

NPE (National Policy On Education/ राष्ट्रीय शिक्षा नीति) द्वारा सुझाव देना कि रेडियो, टी.वी. और फ़िल्मों का उपयोग करना _____ का एक माध्यम है।

Options :

✗ सबके लिए शिक्षा

✗ प्राथमिक शिक्षा

✓ वयस्कों की शिक्षा

✗ व्यावसायिक प्रशिक्षण

Question Number : 283 Question Id : 1679436599 Question Type : MCQ Option Shuffling : Yes Display Question Number : Yes Single Line Question Option : No Option Orientation : Vertical

Correct : 1 Wrong : 0.25

सही विकल्प का चयन करके वाक्य पूरा करें।

यदि शिक्षक एक _____ हो, तो शिक्षा-प्राप्ति के लिए प्रायोगिक विधि का प्रयोग प्रभावकारी हो सकता है।

Options :

Adda247 GET IT ON Google Play

✖ प्रदर्शक

✖ अनुदेशक

✔ समन्वयक

✖ संसाधन प्रदाता

Question Number : 284 Question Id : 1679436600 Question Type : MCQ Option Shuffling : Yes Display Question Number : Yes Single Line Question Option : No Option Orientation : Vertical

Correct : 1 Wrong : 0.25

सही विकल्प का चयन करके वाक्य पूरा करें।

ध्वनिक उपागम (फ़ोनेटिक अप्रोच) _____ के विकास में सहायक होता है।

Options :

✖ लेखन कौशल

✔ पाठन क्षमता

✖ सामाजिक कौशल

✖ कथाकथन कौशल

Question Number : 285 Question Id : 1679436601 Question Type : MCQ Option Shuffling : Yes Display Question Number : Yes Single Line Question Option : No Option Orientation : Vertical

Correct : 1 Wrong : 0.25

सही विकल्प का चयन करके वाक्य पूरा करें।

आरेख (ग्राफ़) और रेखाचित्र _____ के प्रकार हैं।

Options :

✖ चित्रात्मक संचार

✔ अ-मौखिक प्रस्तुतिकरण

✖ संकेतों

✖ प्रतीकात्मक प्रस्तुतिकरण

Adda247 GET IT ON Google Play

Question Number : 286 Question Id : 1679436602 Question Type : MCQ Option Shuffling : Yes Display Question Number : Yes Single Line Question Option : No Option Orientation : Vertical

Correct : 1 Wrong : 0.25

सही विकल्प का चयन करके वाक्य पूरा करें।

सामाजिक विज्ञान पढ़ाने के लिए निम्नलिखित में से कौन सी विधि उपयुक्त है?

Options :

✗ प्रयोगशाला गतिविधियाँ

✓ ऐतिहासिक स्थल का भ्रमण

✗ पॉवर प्वाइंट प्रस्तुतिकरण का प्रयोग

✗ प्रश्न-उत्तर विधि

Question Number : 287 Question Id : 1679436603 Question Type : MCQ Option Shuffling : Yes Display Question Number : Yes Single Line Question Option : No Option Orientation : Vertical

Correct : 1 Wrong : 0.25

सही विकल्प का चयन करके वाक्य पूरा करें।

'सशक्तिकरण' का निहितार्थ _____ है।

Options :

✗ दूसरों के निर्णय स्वीकार करना

✓ सूचित रुचियों का सृजन

✗ सुरक्षा

✗ उदंड होना

Question Number : 288 Question Id : 1679436604 Question Type : MCQ Option Shuffling : Yes Display Question Number : Yes Single Line Question Option : No Option Orientation : Vertical

Correct : 1 Wrong : 0.25

सही विकल्प का चयन करके वाक्य पूरा करें।

ब्लूम के वर्गीकरण के सूत्र में दिये गए सूत्र में संख्याओं को स्थानापन्न करना _____ स्तर के अंतर्गत् आता है।

Options :

Adda247 GET IT ON Google Play

✖ संश्लेषण

✖ अनुप्रयोग

✖ ज्ञान

✔ समझ

Question Number : 289 Question Id : 1679436605 Question Type : MCQ Option Shuffling : Yes Display Question Number : Yes Single Line Question Option : No Option Orientation : Vertical

Correct : 1 Wrong : 0.25

माध्यमिक विद्यालय में शिक्षार्थियों के लिए विज्ञान में सूखी वनस्पतियों की संग्रहण गतिविधि (हर्बेरियम एक्टिविटी) _____ उनकी सहायता करती है।

Options :

✖ भाषा कौशल के विकास में

✖ गणनाएं सीखने में

✖ म्नोप्रेरणा (साइकोमोटर) कौशल के विकास में

✔ अवलोकन और अभिज्ञान कौशल के विकास में

Question Number : 290 Question Id : 1679436606 Question Type : MCQ Option Shuffling : Yes Display Question Number : Yes Single Line Question Option : No Option Orientation : Vertical

Correct : 1 Wrong : 0.25

सही विकल्प का चयन करके वाक्य पूरा करें।

कार्टूनों का प्रयोग _____ के विकास में सहायता करता है।

Options :

✖ प्रेरक कौशल

✔ आत्माभिव्यक्ति

✖ भाषण (बोलने)

✖ वैज्ञानिक कौशल

Question Number : 291 Question Id : 1679436607 Question Type : MCQ Option Shuffling : Yes Display Question Number : Yes Single Line Question Option : No Option Orientation : Vertical

Adda247 GET IT ON Google Play

Correct : 1 Wrong : 0.25

सही विकल्प का चयन करके वाक्य पूरा करें।

संगीत आधारित शिक्षा-प्राप्ति _____ सहायता करती है।

Options :

✔ शिक्षा-प्राप्ति के प्रतिधरण में

✖ अवधारणाओं को समझने में

✖ शिक्षण अवधारणाओं में

✖ सामूहिक गतिविधियों में

Question Number : 292 Question Id : 1679436608 Question Type : MCQ Option Shuffling : Yes Display Question Number : Yes Single Line Question Option : No Option Orientation : Vertical

Correct : 1 Wrong : 0.25

रीना वातावरण के प्रति एक छात्र की संवेदनशीलता को जाँचना चाहती है। इसके लिए निम्नलिखित में से सर्वाधिक उपयुक्त विधि क्या होगी?

Options :

✖ नाटक

✖ गीतों के लिए संगीत संयोजन करना

✔ अनुकरण

✖ परिचर्चा

Question Number : 293 Question Id : 1679436609 Question Type : MCQ Option Shuffling : Yes Display Question Number : Yes Single Line Question Option : No Option Orientation : Vertical

Correct : 1 Wrong : 0.25

सही विकल्प का चयन करके वाक्य पूरा करें।

संबंधित वेब पेजेज़ का संग्रह _____ कहलाता है।

Options :

✖ वेब मास्टर

✔ वेब साइट

Adda247 GET IT ON Google Play

✖ होम पेज

✖ यूनीफ़ॉर्म रिसोर्स लोकेटर

Question Number : 294 Question Id : 1679436610 Question Type : MCQ Option Shuffling : Yes Display Question Number : Yes Single Line Question Option : No Option Orientation : Vertical

Correct : 1 Wrong : 0.25

सही विकल्प का चयन करके वाक्य पूरा करें।

एक्सेल शीट में डेटा को आरेख (ग्राफ़) के रूप में प्रस्तुत करना निम्नलिखित में से किस अनुक्रम का अनुसरण करता है?

Options :

✖ Select sheet 1 (शीट 1 चुनें) - design (अभिकल्प) - custom graphs (विशिष्ट आरेख) - insert (निवेश)

✔ Select rows and columns (पंक्तियाँ और स्तंभ चुनें) - insert (निवेश) - columns (स्तंभ) - cone (शंकु)

✖ Select table (तालिका चुनें) - insert (निवेश) - clip art (क्लिपआर्ट)

✖ Select data (डेटा चुनें) - layout (अभिन्यास) - charts (लेखा-चित्र) - pie(पाई)

Question Number : 295 Question Id : 1679436611 Question Type : MCQ Option Shuffling : Yes Display Question Number : Yes Single Line Question Option : No Option Orientation : Vertical

Correct : 1 Wrong : 0.25

सही विकल्प का चयन करके वाक्य पूरा करें।

बहुसांस्कृतिक विद्यालयों के विन्यास को _____ से लाभ होता है।

Options :

✖ सीमित पाठ्यक्रम

✖ मुक्त पाठ्यक्रम

✔ परिवर्तनीय पाठ्यक्रम

✖ बहु-स्तरीय पाठ्यक्रम

Question Number : 296 Question Id : 1679436612 Question Type : MCQ Option Shuffling : Yes Display Question Number : Yes Single Line Question Option : No Option Orientation : Vertical

Correct : 1 Wrong : 0.25

सही विकल्प का चयन करके वाक्य पूरा करें।

मूल्यांकन की श्रेणीकरण प्रणाली _____ पर आधारित है।

Options :

✗ प्रतिमान संदर्भित

✓ मापदंड संदर्भित

✗ परियोजना विधि

✗ साक्षात्कार विधि

Question Number : 297 Question Id : 1679436613 Question Type : MCQ Option Shuffling : Yes Display Question Number : Yes Single Line Question Option : No Option Orientation : Vertical

Correct : 1 Wrong : 0.25

सही विकल्प का चयन करके वाक्य पूरा करें।

वाद-विवाद और परिचर्चा में प्रगति को _____ का प्रयोग करके सर्वोत्तम ढंग से मापा जा सकता है।

Options :

✗ प्रश्नावली

✗ जाँच-सूची

✓ श्रेणी मापक और रूब्रिक्स

✗ रचनात्मक मूल्याँकन

Question Number : 298 Question Id : 1679436614 Question Type : MCQ Option Shuffling : Yes Display Question Number : Yes Single Line Question Option : No Option Orientation : Vertical

Correct : 1 Wrong : 0.25

सही विकल्प का चयन करके वाक्य पूरा करें।

उपख्यानात्मक अभिलेख _____ हैं।

Options :

✗ परीक्षा में विद्यार्थी के प्रदर्शन का विवरण (रिपोर्ट)

Adda247 GET IT ON Google Play

✖ शिक्षक का प्रतिवर्तन

✔ विद्यार्थी के व्यवहार के विशेष उदाहरणों का अभिलेख

✖ प्रसाशनिक प्रलेख

Question Number : 299 Question Id : 1679436615 Question Type : MCQ Option Shuffling : Yes Display Question Number : Yes Single Line Question Option : No Option Orientation : Vertical

Correct : 1 Wrong : 0.25

सही विकल्प का चयन करके वाक्य पूरा करें।

समावेश का तात्पर्य _____ समायोजित करना है।

Options :

✖ विशेष शिक्षा की आवश्यकताओं वाले बच्चों को

✖ अनुसूचित जनजाति के बच्चों को

✖ ग़रीब बच्चों को

✔ सभी प्रकार के बच्चों को

Question Number : 300 Question Id : 1679436616 Question Type : MCQ Option Shuffling : Yes Display Question Number : Yes Single Line Question Option : No Option Orientation : Vertical

Correct : 1 Wrong : 0.25

सही विकल्प का चयन करके वाक्य पूरा करें।

विशेष शिक्षाविद् _____ के माध्यम से लक्ष्य निर्धारित करने में शिक्षकों की सहायता करते हैं।

Options :

✖ पाठ योजनाएँ

✔ वैयक्तिक शिक्षा योजनाएँ

✖ प्रश्न-पत्र

✖ विवरण (रिपोर्ट) पत्र