Adda247 GET IT ON Google Play

Question Paper Preview

Notations :

1.Options shown in green color and with ✔ icon are correct.

2.Options shown in red color and with ✖ icon are incorrect.

Question Paper Name:	PGT HISTORY MALE 5th July 2018 Shift1
Subject Name:	PGT HISTORY MALE
Creation Date:	2018-07-05 13:19:32
Duration:	180
Total Marks:	300
Display Marks:	Yes
Share Answer Key With Delivery Engine:	Yes
Actual Answer Key:	Yes
Calculator:	None
Magnifying Glass Required?:	No
Ruler Required?:	No
Eraser Required?:	No
Scratch Pad Required?:	No
Rough Sketch/Notepad Required?:	No
Protractor Required?:	No

Mental Ability

Group Number :	1
Group Id :	16794372
Group Maximum Duration :	0
Group Minimum Duration :	0
Revisit allowed for view? :	No
Revisit allowed for edit? :	No
Break time:	0
Group Marks:	20

Mental Ability

Section Id :	167943131
Section Number :	1
Section type :	Online
Mandatory or Optional:	Mandatory
Number of Questions:	20
Number of Questions to be attempted:	20
Section Marks:	20
Display Number Panel:	Yes
Group All Questions:	No

Sub-Section Number:	1

Test Prime

ALL EXAMS, ONE SUBSCRIPTION

70,000+ Mock Tests

Personalised Report Card

Unlimited Re-Attempt

600+ Exam Covered

Previous Year Papers

500% Refund

IBPS

NABARD

INDIAN RAILWAYS

ATTEMPT FREE MOCK NOW

Adda247 GET IT ON Google Play

Sub-Section Id: 167943318
Question Shuffling Allowed : Yes

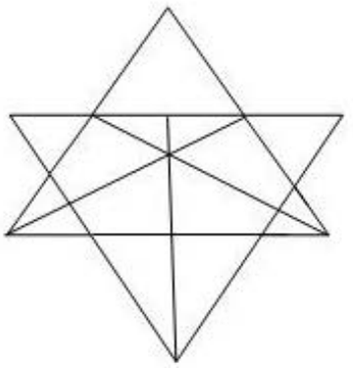

Question Number : 1 Question Id : 1679435702 Question Type : MCQ Option Shuffling : Yes Display Question Number : Yes Single Line Question Option : No Option Orientation : Vertical
Correct : 1 Wrong : 0.25

निम्नांकित आकृति में कितने त्रिभुज हैं?

Options :

✖ 16

✔ 27

✖ 29

✖ 32

Question Number : 2 Question Id : 1679435703 Question Type : MCQ Option Shuffling : Yes Display Question Number : Yes Single Line Question Option : No Option Orientation : Vertical
Correct : 1 Wrong : 0.25

निम्नलिखित जानकारी को ध्यान से पढ़िए और दिए गए प्रश्न का उत्तर दीजिए।

नौ दोस्त किसी स्टेडियम में एक क्रिकेट मैच देख रहे हैं। वे A, B, C, D, E, F, G, H और I हैं जो एक पंक्ति में बैठे हैं। D के ठीक दाईं तरफ और E के दाईं तरफ से तीसरे स्थान पर C बैठा है। पंक्ति के एक सिरे पर B बैठा है। F और G दोनों के बगल में H बैठा है। B के बाईं तरफ तीसरे स्थान पर F बैठा है। F के ठीक दाईं तरफ A बैठा है। पंक्ति के ठीक बीच में कौन बैठा है?

Options :

✖ E

✖ F

✖ H

✔ A

Question Number : 3 Question Id : 1679435704 Question Type : MCQ Option Shuffling : Yes Display Question Number : Yes Single Line Question Option : No Option Orientation : Vertical

Correct : 1 Wrong : 0.25

निम्नलिखित कथनों पर विचार करें जिन्हें **अभिकथन (A)** और **कारण (R)** कहा गया है, और यह निर्णय लें क्या वे सत्य हैं और एक दूसरे की सही व्याख्या करते हैं?

अभिकथन (A):

नाव में सफर करने वाले यात्रियों को मार्गदर्शक यह निर्देश देता है कि उन्हें खड़े रहने की अनुमति नहीं है।

कारण (R):

इससे नाव के गुरुत्वाकर्षण का केंद्र बढ़ सकता है, जिसके कारण संतुलन अस्थिर होने से वह पलट सकती है।

Options :

✗ A सत्य है लेकिन R असत्य है।

✗ A असत्य है लेकिन R सत्य है।

✓ A और R दोनों सत्य हैं और R, A का योग्य स्पष्टीकरण है।

✗ A और R दोनों सत्य हैं और R, A का योग्य स्पष्टीकरण नहीं है।

Question Number : 4 Question Id : 1679435705 Question Type : MCQ Option Shuffling : Yes Display Question Number : Yes Single Line Question Option : No Option Orientation : Vertical

Correct : 1 Wrong : 0.25

उस शब्द का चयन करें जो तीसरे शब्द से उसी तरह संबंधित है जिस तरह से दूसरा शब्द पहले शब्द से संबंधित है।

स्पेन : मद्रिद : : चीन : _____

Options :

✗ हॉंगकॉंग

✓ बीज़िंग

✗ शंघाई

✗ बैंकॉक

Question Number : 5 Question Id : 1679435706 Question Type : MCQ Option Shuffling : Yes Display Question Number : Yes Single Line Question Option : No Option Orientation : Vertical

Correct : 1 Wrong : 0.25

दिए गए प्रश्न में एक मैट्रिक्स है जिसके एक खंड में प्रश्न चिन्ह है। दिए गए विकल्पों में से सही विकल्प का चयन करके उसे प्रश्न चिन्ह के साथ बदलें।

10	10	110
12	5	149
16	?	272

Options :

✖ 15

✔ 16

✖ 18

✖ 20

Question Number : 6 Question Id : 1679435707 Question Type : MCQ Option Shuffling : Yes Display Question Number : Yes Single Line Question Option : No Option Orientation : Vertical

Correct : 1 Wrong : 0.25

यदि 'M' का अर्थ है 'गुणन', 'S' का अर्थ है 'घटाना', 'A' का अर्थ है 'योग' और 'D' का अर्थ है 'विभाजन', तो नीचे दिए गए व्यंजक का मान क्या होगा?

35 D 7 M 8 S 6 A 4 = ?

Options :

✔ 38

✖ 35

✖ 30

✖ 29

Question Number : 7 Question Id : 1679435708 Question Type : MCQ Option Shuffling : Yes Display Question Number : Yes Single Line Question Option : No Option Orientation : Vertical

Correct : 1 Wrong : 0.25

आकाश को याद है कि उसके दोस्त संजय का जन्मदिन 15 फरवरी के बाद लेकिन 18 फरवरी से पहले है, जबकि उसके भाई विजय को याद है कि उसके भाई संजय का जन्म दिन 16 फरवरी के बाद लेकिन 19 फरवरी से पहले है। संजय का जन्मदिन फरवरी में किस दिन आता है?

Options :

✖ 15

Adda247 GET IT ON Google Play

✗ 16

✓ 17

✗ 19

Question Number : 8 Question Id : 1679435709 Question Type : MCQ Option Shuffling : Yes Display Question Number : Yes Single Line Question Option : No Option Orientation : Vertical

Correct : 1 Wrong : 0.25

दिए गए प्रश्न और उसके बाद के चार तर्कों पर विचार करें और यह निर्णय लें कि यह तर्क सही हैं या नहीं।

प्रश्न:

क्या देश के सभी गैर-सरकारी शैक्षिक संस्थानों को सरकार के नियंत्रण में लाना चाहिए?

तर्क:

I. हाँ। इसके बाद ही शिक्षा की गुणवत्ता में सुधार आ सकता है।

II. हाँ। इससे सभी बच्चे एक समान शिक्षा प्राप्त कर सकेंगे।

III. नहीं। सरकार के पास इन संस्थानों को प्रभावी रूप से चलाने के लिए पर्याप्त संसाधन नहीं हैं।

IV. नहीं। सभी संस्थान को अपने तरीके से कार्य करने की स्वतंत्रता होनी चाहिए।

Options :

✗ केवल तर्क I सही है

✗ केवल तर्क I, II और III सही हैं

✗ सभी तर्क सही हैं

✓ कोई भी तर्क सही नहीं है

Question Number : 9 Question Id : 1679435710 Question Type : MCQ Option Shuffling : Yes Display Question Number : Yes Single Line Question Option : No Option Orientation : Vertical

Correct : 1 Wrong : 0.25

नीचे दी गई श्रृंखला में रिक्त जगह पर आने वाले अंक को पहचानें।

1, 8, 9, 64, 25, 216, 49, 512, 81, _____

Options :

✗ 100

✗ 121

✔ 1000

✖ 1100

Question Number : 10 Question Id : 1679435711 Question Type : MCQ Option Shuffling : Yes Display Question Number : Yes Single Line Question Option : No Option Orientation : Vertical

Correct : 1 Wrong : 0.25

प्रिया 10 km उत्तर की दिशा में चलती है। वहाँ से वह 7 km दक्षिण की दिशा में चलती है। फिर वह पूर्व की ओर 4 km चलती है। वह अपने शुरुआती स्थान से कितनी दूर है?

Options :

✔ 5 km

✖ 3 km

✖ 6 km

✖ 2 km

Question Number : 11 Question Id : 1679435712 Question Type : MCQ Option Shuffling : Yes Display Question Number : Yes Single Line Question Option : No Option Orientation : Vertical

Correct : 1 Wrong : 0.25

किसी विशिष्ट कोड भाषा में, अगर BAND को YZMW लिखा जाता है, तो MILK के लिए क्या कोड लिखा जाएगा?

Options :

✖ NRPO

✔ NROP

✖ KROP

✖ ORPQ

Question Number : 12 Question Id : 1679435713 Question Type : MCQ Option Shuffling : Yes Display Question Number : Yes Single Line Question Option : No Option Orientation : Vertical

Correct : 1 Wrong : 0.25

निम्नलिखित के लिए सही विकल्प का चयन करें:

जिस तरह 'श्रेणीकरण' से 'वर्गीकरण' संबंधित है, उसी तरह _____ से 'विकृति विज्ञान' संबंधित है।

Options :

✖ शरीर

✖ मन

✔ रोग

✖ शैवाल

Question Number : 13 Question Id : 1679435714 Question Type : MCQ Option Shuffling : Yes Display Question Number : Yes Single Line Question Option : No Option Orientation : Vertical

Correct : 1 Wrong : 0.25

अगर नीचे दिए गए कथन आम तौर पर ज्ञात तथ्यों की तुलना में सत्य नहीं हैं, तो भी इन्हें सत्य मानकर, यह निर्णय लीजिए कि कौन सा निष्कर्ष दिए गए कथनों का तर्कसंगत रूप से अनुसरण करता है।

कथन:

A. कुछ नदियाँ तालाब हैं।

B. कुछ तालाब समुद्र हैं।

निष्कर्ष:

I. कुछ समुद्र तालाब हैं।

II. कुछ नदियाँ समुद्र हैं।

Options :

✔ केवल निष्कर्ष I तर्कसंगत है।

✖ केवल निष्कर्ष II तर्कसंगत है।

✖ या तो निष्कर्ष I या फिर निष्कर्ष II तर्कसंगत है।

✖ न तो निष्कर्ष I और न ही निष्कर्ष II तर्कसंगत है।

Question Number : 14 Question Id : 1679435715 Question Type : MCQ Option Shuffling : Yes Display Question Number : Yes Single Line Question Option : No Option Orientation : Vertical

Correct : 1 Wrong : 0.25

नीचे दी गई जानकारी को ध्यानपूर्वक पढ़कर पूछे गए प्रश्न का उत्तर दें:

(i) U, V, W, X, Y और Z एक परिवार के छः सदस्य हैं।

(ii) W का बेटा U है और U की बेटी Y है।

(iii) Z, जो Y की माता है, उसकी बेटी X है।

(iv) परिवार में दम्पति के माता-पिता और बच्चे हैं।

X और Y एक दूसरे से किस तरह संबंधित हैं?

Options :

✔ बहन

✖ भाई

✖ बहन और भाई

✖ पिता और बेटी

Question Number : 15 Question Id : 1679435716 Question Type : MCQ Option Shuffling : Yes Display Question Number : Yes Single Line Question Option : No Option Orientation : Vertical

Correct : 1 Wrong : 0.25

आप भोजन पर आए हुए मेहमान हैं। आपका पेट भर जाने के बाद भी मेजबान आपसे कुछ और चावल खाने के लिए कहता है। आप:

Options :

✖ उसकी ओर मुँह बिगाड़कर देखेंगे।

✔ विनम्रता से कहेंगे कि भोजन अच्छा था और आप पर्याप्त भोजन कर चुके हैं।

✖ चावल ले लेंगे।

✖ सीधे मना कर देंगे।

Question Number : 16 Question Id : 1679435717 Question Type : MCQ Option Shuffling : Yes Display Question Number : Yes Single Line Question Option : No Option Orientation : Vertical

Correct : 1 Wrong : 0.25

30 विद्यार्थियों की कक्षा में, 14 विद्यार्थी क्रिकेट खेलते हैं और 16 विद्यार्थी हॉकी खेलते हैं, जबकि 8 विद्यार्थी दोनों में से कोई भी खेल नहीं खेलते हैं। कितने विद्यार्थी क्रिकेट और हॉकी दोनों खेलते हैं?

Options :

✖ 2

✖ 4

✖ 5

✔ 8

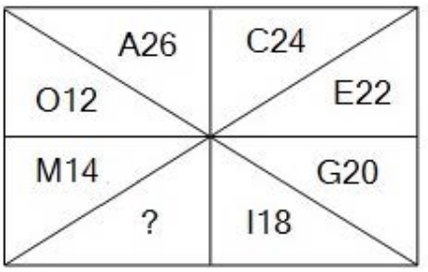

Question Number : 17 Question Id : 1679435718 Question Type : MCQ Option Shuffling : Yes Display Question Number : Yes Single Line Question Option : No Option Orientation : Vertical

Correct : 1 Wrong : 0.25

दिए गए विकल्पों में से सही विकल्प का चयन करके, उसे मैट्रिक्स में दिए गए प्रश्न चिन्ह के साथ बदलें।

Options :

✖ J16

✔ K16

✖ L16

✖ 16J

Question Number : 18 Question Id : 1679435719 Question Type : MCQ Option Shuffling : Yes Display Question Number : Yes Single Line Question Option : No Option Orientation : Vertical

Correct : 1 Wrong : 0.25

J, K, L, M, N और O एक पंक्ति में बैठे हैं। N और O बीच में बैठे हैं तथा J और K अंत में बैठे हैं। J के बाईं ओर L बैठा है। तो K के दाईं ओर कौन बैठा है?

Options :

✖ N

✖ O

✔ M

✖ L

Question Number : 19 Question Id : 1679435720 Question Type : MCQ Option Shuffling : Yes Display Question Number : Yes Single Line Question Option : No Option Orientation : Vertical

Correct : 1 Wrong : 0.25

शीला और बीना ने दो स्थानों से एक दूसरे की ओर चलना शुरु किया जो एक दूसरे से 100 m दूर थीं। 30 m चलने के बाद शीला बाएं मुड़कर 10 m चलती है। फिर, वह दाएं मुड़कर 20 m चलती है। उसके बाद वह फिर से दाएं मुड़कर उसी रास्ते पर आती है जहाँ से उसने चलना शुरू किया था। अगर शीला और बीना के चलने की गति बराबर है, तो इस समय उन दोनों के बीच की दूरी कितनी होगी?

Options :

✔ 20 m

Adda247 GET IT ON Google Play

✖ 25 m

✖ 35 m

✖ 50 m

Question Number : 20 Question Id : 1679435721 Question Type : MCQ Option Shuffling : Yes Display Question Number : Yes Single Line Question Option : No Option Orientation : Vertical

Correct : 1 Wrong : 0.25

उस शब्द का चयन करें जो तीसरे शब्द से उसी तरह संबंधित है जिस तरह से दूसरा शब्द पहले शब्द से संबंधित है।

6 : 222 : : 10 : _____

Options :

✖ 100

✖ 110

✖ 1001

✔ 1010

General Awareness

Group Number :	2
Group Id :	16794373
Group Maximum Duration :	0
Group Minimum Duration :	0
Revisit allowed for view? :	No
Revisit allowed for edit? :	No
Break time:	0
Group Marks:	20

General Awareness

Section Id :	167943132
Section Number :	1
Section type :	Online
Mandatory or Optional:	Mandatory
Number of Questions:	20
Number of Questions to be attempted:	20
Section Marks:	20
Display Number Panel:	Yes
Group All Questions:	No

Adda247 GET IT ON Google Play

Sub-Section Number: 1
Sub-Section Id: 167943319
Question Shuffling Allowed : Yes

Question Number : 21 Question Id : 1679435722 Question Type : MCQ Option Shuffling : Yes Display Question Number : Yes Single Line Question Option : No Option Orientation : Vertical
Correct : 1 Wrong : 0.25

स्वामी विवेकानंद ने रामकृष्ण मिशन कि स्थापना किस वर्ष में की थी?

Options :

✔ 1897

✖ 1907

✖ 1887

✖ 1901

Question Number : 22 Question Id : 1679435723 Question Type : MCQ Option Shuffling : Yes Display Question Number : Yes Single Line Question Option : No Option Orientation : Vertical
Correct : 1 Wrong : 0.25

निम्नलिखित में से कौन पाला राजवंश का पहला शासक था?

Options :

✔ गोपाल

✖ सिशु पाला

✖ देव पाला

✖ महेंद्र पाला

Question Number : 23 Question Id : 1679435724 Question Type : MCQ Option Shuffling : Yes Display Question Number : Yes Single Line Question Option : No Option Orientation : Vertical
Correct : 1 Wrong : 0.25

महात्मा गाँधी किस वर्ष दक्षिण अफ्रीका से लौटकर भारत आ गए?

Options :

✖ 1905

✖ 1925

✖ 1912

✔ 1915

Question Number : 24 Question Id : 1679435725 Question Type : MCQ Option Shuffling : Yes Display Question Number : Yes Single Line Question Option : No Option Orientation : Vertical

Correct : 1 Wrong : 0.25

भारत के जल और भूमि का संपूर्ण क्षेत्रफल क्या है?

Options :

✔ 3.28 मिलियन वर्ग कि.मी.

✖ 4.28 मिलियन वर्ग कि.मी.

✖ 5.28 मिलियन वर्ग कि.मी.

✖ 6.28 मिलियन वर्ग कि.मी.

Question Number : 25 Question Id : 1679435726 Question Type : MCQ Option Shuffling : Yes Display Question Number : Yes Single Line Question Option : No Option Orientation : Vertical

Correct : 1 Wrong : 0.25

निम्नलिखित में से कौन सी नदी गंगा की सहायक नदी **नहीं** है?

Options :

✖ गोमती

✖ कोसी

✔ इन्द्रावती

✖ घाघरा

Question Number : 26 Question Id : 1679435727 Question Type : MCQ Option Shuffling : Yes Display Question Number : Yes Single Line Question Option : No Option Orientation : Vertical

Correct : 1 Wrong : 0.25

मंत्रिपरिषद में प्रधानमंत्री समेत मंत्रियों की कुल संख्या लोकसभा के सदस्यों की कुल संख्या के _____ से अधिक नहीं हो सकती है।

Options :

✔ 15%

✖ 25%

✖ 18%

Adda247 GET IT ON Google Play

✖ 21%

Question Number : 27 Question Id : 1679435728 Question Type : MCQ Option Shuffling : Yes Display Question Number : Yes Single Line Question Option : No Option Orientation : Vertical

Correct : 1 Wrong : 0.25

राज्य सरकार के मंत्री परिषद का प्रमुख कौन होता है?

Options :

✖ राज्यपाल

✔ मुख्यमंत्री

✖ विधान सभा के अध्यक्ष

✖ उपराष्ट्रपति

Question Number : 28 Question Id : 1679435729 Question Type : MCQ Option Shuffling : Yes Display Question Number : Yes Single Line Question Option : No Option Orientation : Vertical

Correct : 1 Wrong : 0.25

निम्नलिखित में से कौन विधानसभा में एंग्लो-इंडियन कम्युनिटी के एक सदस्य को मनोनीत करता है?

Options :

✖ मुख्यमंत्री

✖ विधान सभा के अध्यक्ष

✔ राज्यपाल

✖ राष्ट्रपति

Question Number : 29 Question Id : 1679435730 Question Type : MCQ Option Shuffling : Yes Display Question Number : Yes Single Line Question Option : No Option Orientation : Vertical

Correct : 1 Wrong : 0.25

2016-17 के लिए सालाना कॉल / नोटिस धनराशि दरें क्या थीं?

Options :

✔ 6.25

✖ 4.75

✖ 7.57

✖ 5.35

Question Number : 30 Question Id : 1679435731 Question Type : MCQ Option Shuffling : Yes Display Question Number : Yes Single Line Question Option : No Option Orientation : Vertical

Correct : 1 Wrong : 0.25

इसकी प्रस्तावना के अनुसार, आरबीआई के पास _____ से अधिक डिप्टी गवर्नर नहीं हो सकते हैं।

Options :

✖ एक

✖ दो

✖ तीन

✔ चार

Question Number : 31 Question Id : 1679435732 Question Type : MCQ Option Shuffling : Yes Display Question Number : Yes Single Line Question Option : No Option Orientation : Vertical

Correct : 1 Wrong : 0.25

निम्नलिखित में से कौन सी प्रसिद्ध पेंटिंग चित्रकार राजा रवि वर्मा की है?

Options :

✖ भारत माता

✖ महिसासुर

✖ तीन पुजारिन

✔ शकुन्तला

Question Number : 32 Question Id : 1679435733 Question Type : MCQ Option Shuffling : Yes Display Question Number : Yes Single Line Question Option : No Option Orientation : Vertical

Correct : 1 Wrong : 0.25

प्रसिद्ध नृत्यांगना शोवना नारायण निम्न में से किस नृत्य शैली के लिए जानी जाती है?

Options :

✖ मोहिनीअट्टम

✔ कत्थक

✖ ओडिसी

Adda247 GET IT ON Google Play

✖ कथकली

Question Number : 33 Question Id : 1679435734 Question Type : MCQ Option Shuffling : Yes Display Question Number : Yes Single Line Question Option : No Option Orientation : Vertical

Correct : 1 Wrong : 0.25

प्रसिद्ध संगीतकार पंडित शिवकुमार शर्मा किस संगीत वाद्ययंत्र से संबंधित है?

Options :

✔ संतूर

✖ बांसुरी

✖ सरोद

✖ मैन्डोलिन

Question Number : 34 Question Id : 1679435735 Question Type : MCQ Option Shuffling : Yes Display Question Number : Yes Single Line Question Option : No Option Orientation : Vertical

Correct : 1 Wrong : 0.25

"फ्लाइंग सिख" निम्नलिखित में से किस खिलाड़ी का प्रचलित उपनाम है?

Options :

✔ मिल्खा सिंह

✖ संदीप सिंह

✖ दारा सिंह

✖ मंजीत सिंह

Question Number : 35 Question Id : 1679435736 Question Type : MCQ Option Shuffling : Yes Display Question Number : Yes Single Line Question Option : No Option Orientation : Vertical

Correct : 1 Wrong : 0.25

1 मई 2018 तक केंद्रीय खेल मंत्री कौन हैं?

Options :

✖ विजय गोएल

✔ राज्यवर्धन सिंह राठौड़

Adda247 GET IT ON Google Play

✖ स्मृति ईरानी

✖ पियुष गोयल

Question Number : 36 Question Id : 1679435737 Question Type : MCQ Option Shuffling : Yes Display Question Number : Yes Single Line Question Option : No Option Orientation : Vertical

Correct : 1 Wrong : 0.25

वाहन के साइड रीयर व्यू के रूप में किस 'मिरर' (दर्पण) का उपयोग किया जाता है?

Options :

✖ अवतल दर्पण

✔ उत्तल दर्पण

✖ समतल दर्पण

✖ आयताकार दर्पण

Question Number : 37 Question Id : 1679435738 Question Type : MCQ Option Shuffling : Yes Display Question Number : Yes Single Line Question Option : No Option Orientation : Vertical

Correct : 1 Wrong : 0.25

सेबी बोर्ड के सदस्यों के संबंध में, विनियम SEBI अधिनियम, 1992 की धारा _____ में निर्दिष्ट है।

Options :

✔ 4 (1) (d)

✖ 14 (2) (d)

✖ 9 (2) (d)

✖ 8 (2) (c)

Question Number : 38 Question Id : 1679435739 Question Type : MCQ Option Shuffling : Yes Display Question Number : Yes Single Line Question Option : No Option Orientation : Vertical

Correct : 1 Wrong : 0.25

विश्व प्रेस स्वतंत्रता दिवस 2018 का विषयवस्तु (थीम) क्या था?

Options :

✖ भ्रष्टाचार पर अंकुश लगाना

Adda247 GET IT ON Google Play

✖ राजशाही व्यवस्था पर अंकुश लगाना

✖ लोकतंत्र पर अंकुश लगाना

✔ शक्तियों पर अंकुश लगाना

Question Number : 39 Question Id : 1679435740 Question Type : MCQ Option Shuffling : Yes Display Question Number : Yes Single Line Question Option : No Option Orientation : Vertical

Correct : 1 Wrong : 0.25

किस देश में 11.15 सेंटीमीटर के पंख विस्तार वाला एक विशाल मच्छर पाया गया?

Options :

✔ चीन

✖ जापान

✖ भारत

✖ कीनिया

Question Number : 40 Question Id : 1679435741 Question Type : MCQ Option Shuffling : Yes Display Question Number : Yes Single Line Question Option : No Option Orientation : Vertical

Correct : 1 Wrong : 0.25

2017 में सर्वोच्च सैन्य व्यय करने वालों की सूची में विश्व में कौन सा देश पहले स्थान पर था?

Options :

✖ भारत

✖ चीन

✔ अमेरिका

✖ रूस

Arithmetic Ability

Group Number :	3
Group Id :	16794374
Group Maximum Duration :	0
Group Minimum Duration :	0
Revisit allowed for view? :	No
Revisit allowed for edit? :	No

Break time:	0
Group Marks:	20

Arithmetic Ability

Section Id :	167943133
Section Number :	1
Section type :	Online
Mandatory or Optional:	Mandatory
Number of Questions:	17
Number of Questions to be attempted:	17
Section Marks:	20
Display Number Panel:	Yes
Group All Questions:	No

Sub-Section Number:	1
Sub-Section Id:	167943320
Question Shuffling Allowed :	Yes

Question Number : 41 Question Id : 1679435742 Question Type : MCQ Option Shuffling : Yes Display Question Number : Yes Single Line Question Option : No Option Orientation : Vertical

Correct : 1 Wrong : 0.25

3 अंकों की एक संख्या में, इकाई के स्थान का अंक क्रमश: दहाई के स्थान के अंक से 4 गुणा है और सैकड़ा के स्थान के अंक का 2 गुणा है। यदि इकाई और दहाई के स्थान के अंकों को आपस में बदल दिया जाए, तो इस प्रकार प्राप्त संख्या मूल संख्या से 36 बढ़ जाती है। यदि मूल संख्या को 13 से विभाजित किया जाए तो कितना शेष बचेगा?

Options :

✖ 10

✖ 8

✖ 5

✔ 1

Question Number : 42 Question Id : 1679435743 Question Type : MCQ Option Shuffling : Yes Display Question Number : Yes Single Line Question Option : No Option Orientation : Vertical

Correct : 1 Wrong : 0.25

$$\frac{(2.44)^2-(1.23)^2-(2.46)(1.01)-(1.01)^2}{(2.44)^2+(1.23)^2+4(1.22)(1.23)-(1.01)^2}$$ का मान है:

Options :

✖ $\frac{5}{266}$

Adda247 GET IT ON Google Play

✖ $\frac{7}{266}$

✔ $\frac{10}{133}$

✖ $\frac{20}{133}$

Question Number : 43 Question Id : 1679435744 Question Type : MCQ Option Shuffling : Yes Display Question Number : Yes Single Line Question Option : No Option Orientation : Vertical

Correct : 1 Wrong : 0.25

$\frac{0.896 \times 0.752 + 0.896 \times 0.248}{0.7 \times 0.034 + 0.7 \times 0.966} \div (6.25 \times 0.25 + 0.75 - 0.3125)$ का मान किसके बीच में है:

Options :

✖ 0.4 और 0.5

✖ 0.5 और 0.6

✔ 0.6 और 0.7

✖ 0.7 और 0.8

Question Number : 44 Question Id : 1679435745 Question Type : MCQ Option Shuffling : Yes Display Question Number : Yes Single Line Question Option : No Option Orientation : Vertical

Correct : 1 Wrong : 0.25

सरल करने पर, $\frac{\frac{5}{6}+\frac{3}{10}}{\frac{1}{3}\text{of } 2\frac{1}{8}} \times \frac{5-3\frac{3}{4}}{1\frac{2}{3}-\frac{3}{5}} \times 2\frac{2}{3} \times \frac{2}{5} + \left(\frac{2\frac{2}{5}}{1\frac{23}{25}} \div \left(\frac{1}{8}-\frac{5}{6}+1\frac{23}{24}\right)\right)$ कम होकर कितना हो जाएगा?

Options :

✖ $2\frac{2}{5}$

✖ $2\frac{1}{2}$

✔ 3

✖ 4

Adda247 GET IT ON Google Play

Question Number : 45 Question Id : 1679435746 Question Type : MCQ Option Shuffling : Yes Display Question Number : Yes Single Line Question Option : No Option Orientation : Vertical

Correct : 1 Wrong : 0.25

तीन भिन्नों का योग $2\frac{3}{10}$ है। यदि सबसे बड़े भिन्न को सबसे छोटे भिन्न से विभाजित किया जाता है, तो परिणाम $\frac{5}{4}$ आता है, जो मध्यम भिन्न (सबसे बड़े और सबसे छोटे के अलावा) $\frac{9}{20}$ बड़ा है। सबसे छोटा भिन्न है:

Options :

✔ $\frac{2}{3}$

✖ $\frac{1}{3}$

✖ $\frac{3}{5}$

✖ $\frac{4}{5}$

Question Number : 46 Question Id : 1679435747 Question Type : MCQ Option Shuffling : Yes Display Question Number : Yes Single Line Question Option : No Option Orientation : Vertical

Correct : 1 Wrong : 0.25

₹ 8,400 की राशि को A, B और C में $\frac{1}{5}:\frac{1}{6}:\frac{1}{10}$ के अनुपात में वितरित किया जाना था, लेकिन इसे गलती से 5 : 6 : 10 के अनुपात में वितरित कर दिया गया। परिणामस्वरूप:

Options :

✖ A को ₹ 1,600 का हानि और B को ₹ 600 का लाभ हुआ

✖ B को ₹ 600 का हानि और C को ₹ 1,200 का लाभ हुआ

✖ A को ₹ 1,800 का हानि और C को ₹ 2,200 का लाभ हुआ

✔ B को ₹ 600 का हानि और C को ₹ 2,200 का लाभ हुआ

Question Number : 47 Question Id : 1679435748 Question Type : MCQ Option Shuffling : Yes Display Question Number : Yes Single Line Question Option : No Option Orientation : Vertical

Correct : 1 Wrong : 0.25

एक कक्षा में 42 छात्रों के अंकों का औसत 69 है। लड़कियों की संख्या लड़कों की संख्या से 10% अधिक है। लड़कों के औसत अंक लड़कियों की अपेक्षा से 20% अधिक हैं। लड़कियों के औसत अंक कितने हैं?

Options :

Adda247 GET IT ON Google Play

✔ 63

✖ 64

✖ 65

✖ 66

Question Number : 48 Question Id : 1679435749 Question Type : MCQ Option Shuffling : Yes Display Question Number : Yes Single Line Question Option : No Option Orientation : Vertical

Correct : 1 Wrong : 0.25

किसी वस्तु पर एक मूल्य अंकित किया जाता है जिससे दुकानदार को 40% लाभ होता है। अंकित मूल्य पर कुछ छूट देने के बाद, लाभ घटकर 20% रह जाता है। छूट का प्रतिशत कितना है?

Options :

✖ $12\frac{3}{7}$

✔ $14\frac{2}{7}$

✖ 25

✖ 20

Question Number : 49 Question Id : 1679435750 Question Type : MCQ Option Shuffling : Yes Display Question Number : Yes Single Line Question Option : No Option Orientation : Vertical

Correct : 1 Wrong : 0.25

किसी राशि पर 5% सालाना की दर पर 2 साल के लिए चक्रवृद्धि ब्याज ₹ 820 है। यदि उस राशि से दो गुणा राशि $2\frac{1}{2}$ साल के लिए 10% सालाना की दर से उधार ली जाती है तो चक्रवृद्धि ब्याज कितना होगा?

Options :

✖ ₹ 4,426

✖ ₹ 4,382

✖ ₹ 4,366

✔ ₹ 4,328

Question Number : 50 Question Id : 1679435751 Question Type : MCQ Option Shuffling : Yes Display Question Number : Yes Single Line Question Option : No Option Orientation : Vertical

Correct : 1 Wrong : 0.25

एक शंक्वाकार बर्तन की ऊंचाई 48 cm है, और इसके शीर्ष की त्रिज्या 15 cm है जो खुला हुआ है। यह किनारे तक पूरी तरह पानी से भरा हुआ है। पानी को एकदम वृत्ताकार बेलनाकार बर्तन में डाला जाता है जिसकी त्रिज्या शंकु की त्रिज्या की $\frac{1}{3}$ है। बेलनाकार बर्तन में कितनी ऊंचाई तक पानी भरा है?

Options :

✖ 72 cm

✖ 96 cm

✔ 144 cm

✖ 148 cm

Question Number : 51 Question Id : 1679435752 Question Type : MCQ Option Shuffling : Yes Display Question Number : Yes Single Line Question Option : No Option Orientation : Vertical

Correct : 1 Wrong : 0.25

दो संख्याओं का योग 1215 है और उनका महत्तम समापवर्तक 81 है। यदि प्रत्येक संख्या 550 और 650 के बीच में आती है, तो उन दोनों संख्याओं का लघुत्तम समापवर्तक कितना होगा?

Options :

✖ 1134

✖ 2106

✖ 3564

✔ 4536

Question Number : 52 Question Id : 1679435753 Question Type : MCQ Option Shuffling : Yes Display Question Number : Yes Single Line Question Option : No Option Orientation : Vertical

Correct : 1 Wrong : 0.25

मान लीजिए x वो न्यूनतम संख्या है जिसे 36, 48, 21 और 28 से विभाजित करने पर प्रत्येक दशा में 20 शेष बचता है। इसके अलावा, x संख्या 37 से विभाज्य है। x के अंकों का योग कितना है?

Options :

✖ 22

✖ 21

✔ 20

✖ 18

Adda247 GET IT ON Google Play

Question Number : 53 Question Id : 1679435754 Question Type : MCQ Option Shuffling : Yes Display Question Number : Yes Single Line Question Option : No Option Orientation : Vertical

Correct : 1 Wrong : 0.25

एक व्यक्ति जल-धारा के विपरीत 72 km नौका चलाता है और 8 घंटे बाद प्रारंभ बिंदु पर लौट आता है। यदि जल- धारा की गति 12 km/h है, तो स्थिर पानी में नौका से 180 km की दूरी तय करने में कितने घंटे का समय लगेगा?

Options :

✗ $7\frac{1}{4}$

✓ $7\frac{1}{2}$

✗ $6\frac{1}{2}$

✗ $6\frac{1}{4}$

Question Number : 54 Question Id : 1679435755 Question Type : MCQ Option Shuffling : Yes Display Question Number : Yes Single Line Question Option : No Option Orientation : Vertical

Correct : 1 Wrong : 0.25

रेमू किसी काम को 20 दिन में समाप्त कर सकती है। आभा रेमू के मुकाबले 25% अधिक दक्ष है और अनू आभा के मुकाबले 28% अधिक दक्ष है। वे एकसाथ 5 दिन काम करती हैं। शेष काम के 10 गुणा को समाप्त करने के लिए आभा को अकेले कितना समय लगेगा?

Options :

✗ 5 दिन

✓ 6 दिन

✗ 8 दिन

✗ 9 दिन

Adda247

Sub-Section Number:	2
Sub-Section Id:	167943321
Question Shuffling Allowed :	Yes

Question Id : 1679435756 Question Type : COMPREHENSION Sub Question Shuffling Allowed : Yes Group Comprehension Questions : No

Question Numbers : (55 to 56)

Question Label : Comprehension

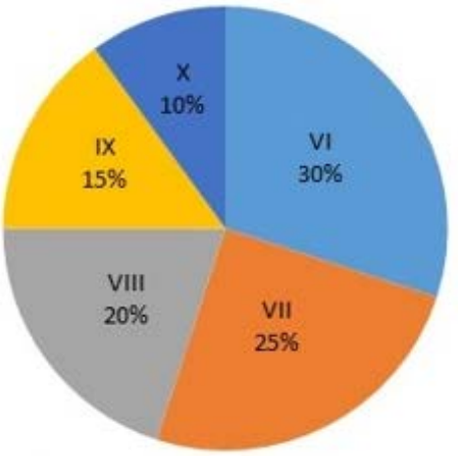

निम्नलिखित पाई-चार्ट और तालिका का अध्ययन करें और दिए गए प्रश्नों के उत्तर दें:

विद्यालय की विभिन्न कक्षाओं में विद्यार्थियों का प्रतिशत के अनुसार वितरण।

विद्यार्थियों की कुल संख्या = 1520

लड़कों और लड़कियों की संख्याओं का अनुपात

वर्ग	लड़के : लड़कियां
VI	10 : 9
VII	3 : 2
VIII	9 : 7
IX	7 : 5
X	5 : 3

Sub questions

Question Number : 55 Question Id : 1679435757 Question Type : MCQ Option Shuffling : Yes Display Question Number : Yes Single Line Question Option : No Option Orientation : Vertical

Correct : 1 Wrong : 0.25

यदि लड़कों की कुल संख्या स्कूल में लड़कियों की कुल संख्या से $x\%$ अधिक है, तो x का मान किसके सर्वाधिक करीब है?

Options :

✗ 30.5

✗ 30.6

✓ 32.8

✗ 35.4

Question Number : 56 Question Id : 1679435758 Question Type : MCQ Option Shuffling : Yes Display Question Number : Yes Single Line Question Option : No Option Orientation : Vertical

Correct : 1 Wrong : 0.25

कक्षा VII और VIII में लड़कों की कुल संख्या और कक्षा VIII से X में लड़कियों की कुल संख्या का अनुपात कितना है?

Options :

✗ 5 : 7

✓ 7 : 5

✗ 3 : 5

✗ 5 : 3

Sub-Section Number:	3
Sub-Section Id:	167943322
Question Shuffling Allowed :	Yes

Question Id : 1679435759 Question Type : COMPREHENSION Sub Question Shuffling Allowed : Yes Group Comprehension Questions : No

Question Numbers : (57 to 58)

Question Label : Comprehension

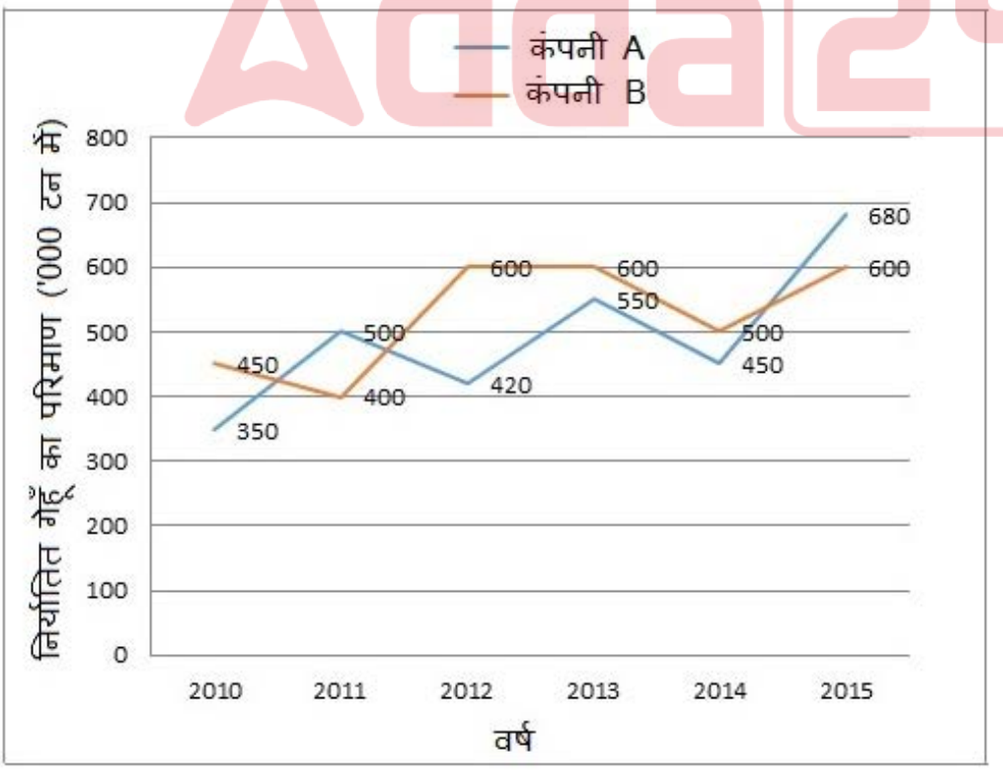

भिन्न वर्षों में दो कंपनियों A और B द्वारा किए गए गेंहू के निर्यात ('000 टन में) को दर्शाने वाले निम्नलिखित ग्राफ का अध्ययन करें और दिए गए प्रश्नों के उत्तर दें:

Sub questions

Adda247 GET IT ON Google Play

Question Number : 57 Question Id : 1679435760 Question Type : MCQ Option Shuffling : Yes Display Question Number : Yes Single Line Question Option : No Option Orientation : Vertical

Correct : 1 Wrong : 0.25

2011, 2013 और 2014 के दौरान कंपनी A का कुल निर्यात (गेंहू का) 2010, 2012 और 2015 के दौरान कंपनी B द्वारा किए गए कुल निर्यात से कितने प्रतिशत कम है? (एक दशमलव बिंदु तक सही करें)।

Options :

✖ 8.7

✖ 8.9

✔ 9.1

✖ 9.3

Question Number : 58 Question Id : 1679435761 Question Type : MCQ Option Shuffling : Yes Display Question Number : Yes Single Line Question Option : No Option Orientation : Vertical

Correct : 1 Wrong : 0.25

2012 से 2015 के दौरान कंपनी A का औसत निर्यात 2010 से 2014 के दौरान कंपनी B के औसत निर्यात से $x\%$ अधिक है। x का मान (निकटतम पूर्णांक तक) है?

Options :

✖ 1%

✔ 3%

✖ 4%

✖ 5%

Sub-Section Number:	4
Sub-Section Id:	167943323
Question Shuffling Allowed :	Yes

Question Id : 1679435762 Question Type : COMPREHENSION Sub Question Shuffling Allowed : Yes Group Comprehension Questions : No

Question Numbers : (59 to 60)

Question Label : Comprehension

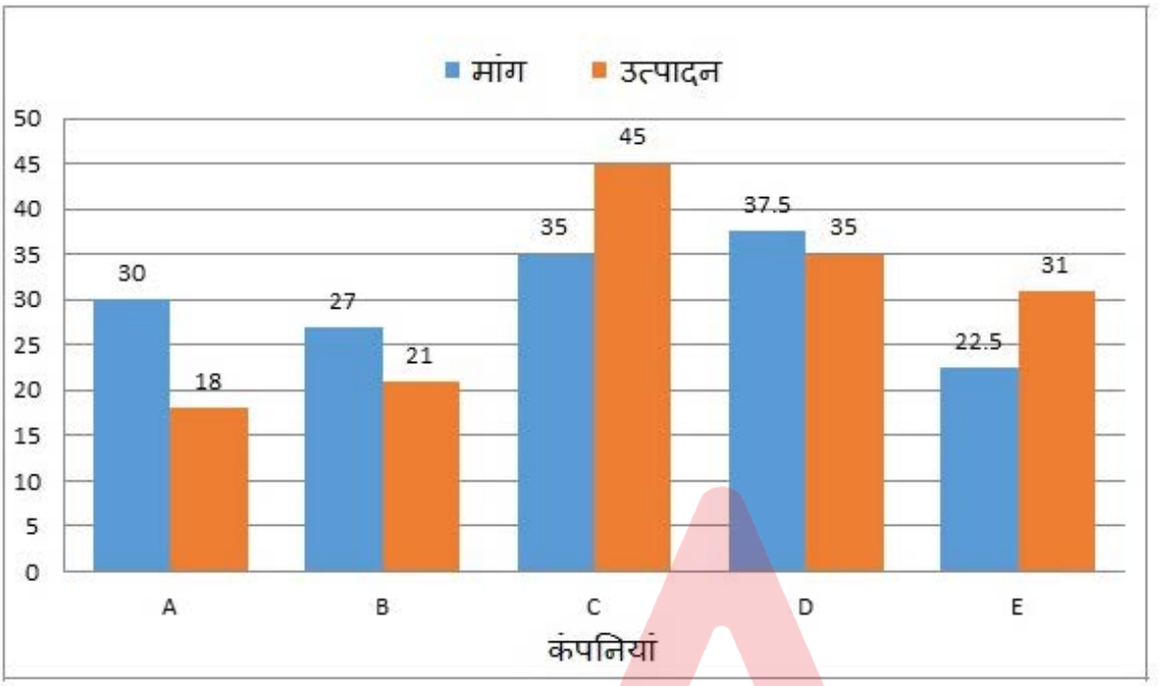

निम्नलिखित बार ग्राफ का अध्ययन करें और दिए गए प्रश्नों के उत्तर दें:

2016 में पांच कंपनियों के दो पहिया वाहनों की मांग और उत्पादन (लाख में)।

Sub questions

Question Number : 59 Question Id : 1679435763 Question Type : MCQ Option Shuffling : Yes Display Question Number : Yes Single Line Question Option : No Option Orientation : Vertical

Correct : 1 Wrong : 0.25

सभी कंपनियों की एकसाथ दो पहिया वाहनों की औसत मांग और औसत उत्पादन के बीच अंतर (लाख में) कितना है?

Options :

✖ 0.1

✖ 0.3

✔ 0.4

✖ 0.8

Question Number : 60 Question Id : 1679435764 Question Type : MCQ Option Shuffling : Yes Display Question Number : Yes Single Line Question Option : No Option Orientation : Vertical

Correct : 1 Wrong : 0.25

कंपनी A, C और E के दो पहिया वाहनों की कुल मांग कंपनी E और D के दो पहिया वाहनों की मांग से कितने प्रतिशत अधिक है? (एक दशमलव बिंदु तक सही करें)।

Options :

✗ 24.6

✗ 27.2

✗ 30.8

✓ 32.6

General English

Group Number :	4
Group Id :	16794375
Group Maximum Duration :	0
Group Minimum Duration :	0
Revisit allowed for view? :	No
Revisit allowed for edit? :	No
Break time:	0
Group Marks:	20

General English

Section Id :	167943134
Section Number :	1
Section type :	Online
Mandatory or Optional:	Mandatory
Number of Questions:	16
Number of Questions to be attempted:	16
Section Marks:	20
Display Number Panel:	Yes
Group All Questions:	No

Sub-Section Number:	1
Sub-Section Id:	167943324
Question Shuffling Allowed :	Yes

Question Number : 61 Question Id : 1679435765 Question Type : MCQ Option Shuffling : Yes Display Question Number : Yes Single Line Question Option : No Option Orientation : Vertical

Correct : 1 Wrong : 0.25

Choose the correct synonym of:

valiant

Options :

✔ brave

✖ honest

✖ kind

✖ grateful

Question Number : 62 Question Id : 1679435766 Question Type : MCQ Option Shuffling : Yes Display Question Number : Yes Single Line Question Option : No Option Orientation : Vertical

Correct : 1 Wrong : 0.25

Choose the correct antonym of:

extravagant

Options :

✖ protective

✖ overwhelming

✔ miserly

✖ spendthrift

Question Number : 63 Question Id : 1679435767 Question Type : MCQ Option Shuffling : Yes Display Question Number : Yes Single Line Question Option : No Option Orientation : Vertical

Correct : 1 Wrong : 0.25

Choose the correct antonym of the underlined word to fill in the blank.

Having read so much about the old palace, we expected it to be magnificent but we found it in quite a _____ state.

Options :

✖ dull

✖ marvellous

✔ dreadful

✖ fine

Adda247 GET IT ON Google Play

Question Number : 64 Question Id : 1679435768 Question Type : MCQ Option Shuffling : Yes Display Question Number : Yes Single Line Question Option : No Option Orientation : Vertical

Correct : 1 Wrong : 0.25

Choose the correct word to fill in the blank.

I like to listen to spiritual music in _____ morning, since I find it soothing.

Options :

✔ the

✖ a

✖ some

✖ any

Question Number : 65 Question Id : 1679435769 Question Type : MCQ Option Shuffling : Yes Display Question Number : Yes Single Line Question Option : No Option Orientation : Vertical

Correct : 1 Wrong : 0.25

Fill in the blank with the appropriate word.

Shuchita draws freehand. She _____ not use a ruler.

Options :

✖ do

✖ is

✔ does

✖ were

Adda247

Question Number : 66 Question Id : 1679435770 Question Type : MCQ Option Shuffling : Yes Display Question Number : Yes Single Line Question Option : No Option Orientation : Vertical

Correct : 1 Wrong : 0.25

Fill in the blank with the appropriate word.

He read the agreement _____ as he did not want to miss any detail.

Options :

✖ clearly

✖ carelessly

✖ quickly

Adda247 GET IT ON Google Play

✔ carefully

Question Number : 67 Question Id : 1679435771 Question Type : MCQ Option Shuffling : Yes Display Question Number : Yes Single Line Question Option : No Option Orientation : Vertical

Correct : 1 Wrong : 0.25

In the following sentence four words or phrases have been underlined. One of them is incorrect. Choose the incorrect word or phrase from the given options.

Most countries have a system for recognising, honouring and rewarding people which have done something good in their countries and there are now hundreds of awards, and awards ceremonies, for all kinds of things.

Options :

✖ for recognising, honouring and rewarding

✔ which have done

✖ hundreds of awards

✖ all kinds of things

Question Number : 68 Question Id : 1679435772 Question Type : MCQ Option Shuffling : Yes Display Question Number : Yes Single Line Question Option : No Option Orientation : Vertical

Correct : 1 Wrong : 0.25

In the following sentence four words or phrases have been underlined. One of them is incorrect. Choose the incorrect word or phrase from the given options.

If I had seen the film preview, I will not have bought the DVD. The film has no message for us and is quite disappointing.

Options :

✖ had seen

✔ will not have

✖ no message

✖ is quite disappointing

Question Number : 69 Question Id : 1679435773 Question Type : MCQ Option Shuffling : Yes Display Question Number : Yes Single Line Question Option : No Option Orientation : Vertical

Correct : 1 Wrong : 0.25

Choose the passive voice form of the given sentence.

The organisation asked all its employees if they were willing to travel abroad for projects.

Options :

Adda247 GET IT ON Google Play

✔ All the employees of the organisation were asked if they were willing to travel abroad for projects.

✖ All the employees of the organisation are asking if they are willing to travel abroad for projects.

✖ All the employees of the organisation were being asked if they are willing to travel abroad for projects.

✖ The organisation was asking all the employees if they were willing to travel abroad for projects.

Question Number : 70 Question Id : 1679435774 Question Type : MCQ Option Shuffling : Yes Display Question Number : Yes Single Line Question Option : No Option Orientation : Vertical

Correct : 1 Wrong : 0.25

Choose the most appropriate indirect speech form for the following.

Mother said to Anita, "It will be quite late by the time you finish your shopping. Book a cab on the way back and share the cab details with me."

Options :

✖ Mother said to Anita it will be quite late by the time you finish your shopping. Book a cab on the way back and share the cab details with me.

✖ Mother told Anita, "It will be quite late by the time you finished your shopping. Please she must book a cab on the way back and share the cab details with her.

✖ Mother said to Anita it would be quite late by the time she finishes her shopping. She said to book a cab on the way back and share the cab details with her.

✔ Mother told Anita that it would be quite late by the time she finished her shopping. She advised her daughter to book a cab on the way back and share the cab details with her.

Adda247

Question Number : 71 Question Id : 1679435775 Question Type : MCQ Option Shuffling : Yes Display Question Number : Yes Single Line Question Option : No Option Orientation : Vertical

Correct : 1 Wrong : 0.25

Choose the option that best combines the two given sentences.

You must walk very fast. That way, you will not miss the train.

Options :

✖ Because you walk very far you will not miss the train.

✔ If you walk very fast, you will not miss the train.

✖ You are walking so fast and you will not miss the train.

✖ You must walk very fast when you will not miss the train.

Question Number : 72 Question Id : 1679435776 Question Type : MCQ Option Shuffling : Yes Display Question Number : Yes Single Line Question Option : No Option Orientation : Vertical

Adda247 GET IT ON Google Play

Correct : 1 Wrong : 0.25

Choose the passage that is correctly punctuated.

Options :

✖ Amit said could you please give me some time in the evening, sir? I have some difficulties in trigonometry. "Sure," smiled mr. anand.

✔ Amit said, "Could you please give me some time in the evening, Sir? I have some difficulties in Trigonometry." "Sure," smiled Mr. Anand.

✖ amit said, "Could you please give me some time in the evening? Sir, I have some difficulties in trigonometry," Sure, smiled Mr. Anand.

✖ Amit said, "Could you please give me some time in the evening, sir? I have some difficulties in trigonometry." "Sure." smiled Mr. Anand

Question Number : 73 Question Id : 1679435777 Question Type : MCQ Option Shuffling : Yes Display Question Number : Yes Single Line Question Option : No Option Orientation : Vertical

Correct : 1 Wrong : 0.25

Choose the word that is correctly spelt.

Options :

✖ triviel

✖ parsial

✔ special

✖ servival

Adda247

Question Number : 74 Question Id : 1679435778 Question Type : MCQ Option Shuffling : Yes Display Question Number : Yes Single Line Question Option : No Option Orientation : Vertical

Correct : 1 Wrong : 0.25

Fill in the blank with the appropriate phrasal verb.

Whenever she gets time, my friend _____ to meet my mother who is not keeping good health.

Options :

✖ calls in

✖ calls off

✖ drops out

✔ drops in

Adda247 GET IT ON Google Play

Question Number : 75 Question Id : 1679435779 Question Type : MCQ Option Shuffling : Yes Display Question Number : Yes Single Line Question Option : No Option Orientation : Vertical

Correct : 1 Wrong : 0.25

Fill in the blank with the appropriate idiomatic expression.

As far as marketing skills are concerned, Anubhav is highly efficient. He is _____ his team members.

Options :

✔ head and shoulders above

✖ moving heaven and earth

✖ making a clean sweep of

✖ straining every nerve of

Sub-Section Number:	2
Sub-Section Id:	167943325
Question Shuffling Allowed :	Yes

Question Id : 1679435780 Question Type : COMPREHENSION Sub Question Shuffling Allowed : Yes Group Comprehension Questions : No

Question Numbers : (76 to 80)

Question Label : Comprehension

Adda247

On the basis of your reading of the following passage answer the questions given below.

At some point in our life, we have all lived through a phase where our 'self' became weaker than a leaf, and our faith stumped to the lowest point, yet most of us managed to pull through. How did this happen? The toughest part of this journey of 'coming out of a bad phase' is to convince our inner core that we can do it. The next big thing is to wait for help to come, but seldom notice the medium; would it be our prayer or someone's love?

There are endless inspiring stories over the internet that describe the journey of someone coming out of their darkest phase and facing the world with even more grit. These journeys have one thing in common: in all of them, the people turned to seek support through either prayer or love.

While prayer takes us beyond our biological self, love, on the other hand, forays beyond the boundaries of ego. For me, both work toward ensuring the calmness of our anxious soul; with prayer comes hope and with love comes faith.

They individually and together, bring about a sense of understanding the factual world in difficult times.

Through prayer, we feel deeply connected with an intangible energy that lets us have a clear view of the abundance of love around us, which we can use to heal our broken soul. Even though they both co-exist, yet we are unable to measure the power of either.

A group of researchers tried to find which one of these affects our brain first and how, by using an imaging technology called SPECT scanning to map the brains of Tibetan Buddhists meditating and Franciscan nuns engaged in deep, contemplative prayer. Their research suggested that intuitive feelings are actually generated by the genetically arranged wiring of the brain itself.

Sub questions

Question Number : 76 Question Id : 1679435781 Question Type : MCQ Option Shuffling : Yes Display Question Number : Yes Single Line Question Option : No Option Orientation : Vertical

Correct : 1 Wrong : 0.25

Choose the most appropriate option to explain what the writer means by the following sentence.

"…. We have all lived through a phase where our 'self' became weaker than a leaf and our faith stumped to the lowest point…"

Options :

- We fell down and hurt ourselves.
- We fell down like leaves.

Adda247 GET IT ON Google Play

✔ We lost hope and were demoralized.

✖ We climbed down a steep hill.

Question Number : 77 Question Id : 1679435782 Question Type : MCQ Option Shuffling : Yes Display Question Number : Yes Single Line Question Option : No Option Orientation : Vertical

Correct : 1 Wrong : 0.25

Name two things we depend upon in times of trouble.

Options :

✔ Prayer and love

✖ Ego and hope

✖ Healing and debating

✖ Power and energy

Question Number : 78 Question Id : 1679435783 Question Type : MCQ Option Shuffling : Yes Display Question Number : Yes Single Line Question Option : No Option Orientation : Vertical

Correct : 1 Wrong : 0.25

"These journeys have one thing in common."
Which journeys are being referred to here?

Options :

✖ Journeys that people undertake to search the internet.

✖ Arduous journeys to places of worship.

✔ Efforts that people make to come out of a difficult phase of life.

✖ Journeys that take people to scary places.

Question Number : 79 Question Id : 1679435784 Question Type : MCQ Option Shuffling : Yes Display Question Number : Yes Single Line Question Option : No Option Orientation : Vertical

Correct : 1 Wrong : 0.25

Choose the most appropriate option to complete the statement.

In difficult times, prayer and love _____

Options :

Adda247 GET IT ON Google Play

✖ make us anxious to succeed.

✖ bring us face-to-face with our feeling of self.

✔ enable us to face the real world around us.

✖ help our brains to win love.

Question Number : 80 Question Id : 1679435785 Question Type : MCQ Option Shuffling : Yes Display Question Number : Yes Single Line Question Option : No Option Orientation : Vertical

Correct : 1 Wrong : 0.25

Choose the most appropriate option to complete the statement.

The imaging technology called SPECT revealed to researchers that _____

Options :

✖ the Tibetan Buddhists and Franciscan nuns were always in deep prayer.

✔ the instinctive feelings of prayer and love originate in the brain.

✖ the Franciscan nuns engaged in deep, contemplative prayer are far superior to the Tibetan Buddhists in their prayer.

✖ prayer and love are not present together in both the Buddhist monks and the Franciscan nuns.

Adda247

General Hindi

Group Number :	5
Group Id :	16794376
Group Maximum Duration :	0
Group Minimum Duration :	0
Revisit allowed for view? :	No
Revisit allowed for edit? :	No
Break time:	0
Group Marks:	20

General Hindi

Section Id :	167943135
Section Number :	1
Section type :	Online
Mandatory or Optional:	Mandatory
Number of Questions:	16
Number of Questions to be attempted:	16
Section Marks:	20
Display Number Panel:	Yes
Group All Questions:	No

Sub-Section Number:	1
Sub-Section Id:	167943326
Question Shuffling Allowed :	Yes

Question Id : 1679435786 Question Type : COMPREHENSION Sub Question Shuffling Allowed : Yes Group Comprehension Questions : No

Question Numbers : (81 to 85)

Question Label : Comprehension

Adda247 GET IT ON Google Play

रेल के एक डिब्बे में किसी को गाते सुना था-

.....,

..... !

आज भी सोचता हूँ कि उस व्यक्ति ने कितना बड़ा सच उस दिन हमारे सामने रख दिया था। शताब्दियों से भारत को..... कुचलते रहे हैं, हमारे स्वाभिमान को, वीरता और शौर्य को अपने पैरों तले रौंदते रहे हैं, हमें टूटते-घसीटते रहे हैं, हमारी माँ-बहनों के सन्मान को ठोकर मारते रहे हैं और हम सिर झुकाए पर-कटे पक्षी की तरह केवल तड़फड़ाकर रह गए हैं। क्यों? क्यों होता रहा हा यह सब-कुछ?

इसलिए कि सभी कुश-ज्ञान-विज्ञान, बल-शौर्य और साधन-सम्पन्नता के होते हुए भी हम में एकता न थी। स्वार्थ, ईर्ष्या-द्वेष, झूठे अहंकार, धोखेदर्प, सीमित क्षेत्रीपता, धार्मिक मदांधता और जातीय घृणा ने हमें वंसु बना डाला था, हमसे हमारा विवेक और दृष्टि छीन लिए थे, हमें केवल हम दिखाई दे रहे थे, इसीलिए हर मोर्चे पर हम पराजित हुए; हर विरोधी-विपक्षी ने हमें बात की बात में धूलचटा दी। बाबर आया तो लाखों की संख्या में मौजूद इब्राहीम सोदी की सेना के पैर उखड़ गए, राणा साँगा की विशाल राजपूत सेना पीठ दिखाकर भागी; अहमदशाह अब्दाली और अहमदशाह दुर्रानी जैसे नादिरशाह ने खून की नदियाँ बहाई और स्वार्थों में बँटायह देश पिसता रहा, कराहता रहा, टूटता रहा, लुटता रहा। अंत में अंग्रेज़ आए और उन्होंने देखा कि उप महाद्वीप-जैसे इस विशाल देश की भूमि, जो सोना-चाँदी उगलती है, स्वार्थी और अहंकारी राव-राजाओं, नवाबों और सामंतों में बुरी तरह बँटी है। सबके अपने-अपने सीमित-संकुचित हित हैं। सबको खरीदा और बेचा जा सकता है; सबकी थोड़े-बहुत हेर-फेर के साथ कीमत है, लेकिन बिकाऊ सब हैं। हमारा राष्ट्रीय स्वाभिमान और जातीय गौरव खो गया है। लोग अपने अतीत को, अपने प्राचीन गौरव को भूल बैठे हैं; अतएव बड़ी सरलता से उन्होंने एक-एक करके सबको पराजित कर दिया। देखते ही देखते वे सारे महादेश को निगल गए और हम लगभग दो सौ साल तक गुलामी की जंज़ीरों में जकड़े रहे।

Sub questions

Adda247 GET IT ON Google Play

Question Number : 81 Question Id : 1679435787 Question Type : MCQ Option Shuffling : Yes Display Question Number : Yes Single Line Question Option : No Option Orientation : Vertical

Correct : 1 Wrong : 0.25

शत्रुओं द्वारा भारतीयों को रौंदने का कारण था:

Options :

✗ भारतीयों में मुझ कौशल नहीं था।

✗ वेधीर-भीर नहीं थे।

✓ एकता का अभाव था।

✗ वे खुदगर्जी के शिकार नहीं थे।

Question Number : 82 Question Id : 1679435788 Question Type : MCQ Option Shuffling : Yes Display Question Number : Yes Single Line Question Option : No Option Orientation : Vertical

Correct : 1 Wrong : 0.25

किस चीज़ के आभाव में हम विरोधियों से हार गए?

Options :

✓ विवेक शीलता के अभाव में

✗ धर्मांधता के अभाव में

✗ जातीयघृणा के अभाव में

✗ मिथ्या अहंकार के अभाव में

Question Number : 83 Question Id : 1679435789 Question Type : MCQ Option Shuffling : Yes Display Question Number : Yes Single Line Question Option : No Option Orientation : Vertical

Correct : 1 Wrong : 0.25

"हमारे सिंहों को धूल चटा गए।" वाक्य में सिंह कहा है:

Options :

✓ भारतीय वीरों को

✗ वानर की सेना को

✗ अहमदशाह अब्दाली को

Adda247 GET IT ON Google Play

✖ अहमदशाह दुर्रानी को

Question Number : 84 Question Id : 1679435790 Question Type : MCQ Option Shuffling : Yes Display Question Number : Yes Single Line Question Option : No Option Orientation : Vertical

Correct : 1 Wrong : 0.25

'खून की नदियाँ बहाना' का अर्थ है:

Options :

✖ नदियों में खून डालना

✖ रुग्णों को खून देना

✖ युवाओं का खून खौलना

✔ क़त्ल-ए आम करना

Question Number : 85 Question Id : 1679435791 Question Type : MCQ Option Shuffling : Yes Display Question Number : Yes Single Line Question Option : No Option Orientation : Vertical

Correct : 1 Wrong : 0.25

अंग्रेजों ने हममें क्या **नहीं** पाया?

Options :

✖ संपदा

✔ आपसी सहयोग

✖ आपसी फूट

✖ स्वार्थ साधकता

Adda247

Sub-Section Number:	2
Sub-Section Id:	167943327
Question Shuffling Allowed :	Yes

Question Number : 86 Question Id : 1679435792 Question Type : MCQ Option Shuffling : Yes Display Question Number : Yes Single Line Question Option : No Option Orientation : Vertical

Correct : 1 Wrong : 0.25

'नमस्ते' शब्द में संधि है:

Options :

Adda247 GET IT ON Google Play

✖ वृद्धी संधि

✔ विसर्ग संधि

✖ व्यंजक संधि

✖ दीर्घ संधि

Question Number : 87 Question Id : 1679435793 Question Type : MCQ Option Shuffling : Yes Display Question Number : Yes Single Line Question Option : No Option Orientation : Vertical

Correct : 1 Wrong : 0.25

निम्नलिखित में से तद्भव शब्द चुनिए:

Options :

✔ महीना

✖ चैत्र

✖ सूत्र

✖ मंत्र

Question Number : 88 Question Id : 1679435794 Question Type : MCQ Option Shuffling : Yes Display Question Number : Yes Single Line Question Option : No Option Orientation : Vertical

Correct : 1 Wrong : 0.25

'तत्सम' शब्द कौन-सा है?

Options :

✖ काम

✔ अग्नि

✖ गाहक

✖ बहू

Question Number : 89 Question Id : 1679435795 Question Type : MCQ Option Shuffling : Yes Display Question Number : Yes Single Line Question Option : No Option Orientation : Vertical

Correct : 1 Wrong : 0.25

'अंधकूप' शब्द में कौन-सा समास है?

Options :

Adda247 GET IT ON Google Play

✖ अव्ययीभाव

✖ तत्पुरूष

✖ बहुब्रीहि

✔ कर्मधारय

Question Number : 90 Question Id : 1679435796 Question Type : MCQ Option Shuffling : Yes Display Question Number : Yes Single Line Question Option : No Option Orientation : Vertical

Correct : 1 Wrong : 0.25

'शोभा' शब्द का पर्यायवाची **नहीं** है:

Options :

✖ कांति

✖ द्युति

✔ श्वेत

✖ प्रभा

Question Number : 91 Question Id : 1679435797 Question Type : MCQ Option Shuffling : Yes Display Question Number : Yes Single Line Question Option : No Option Orientation : Vertical

Correct : 1 Wrong : 0.25

'मौखिक' शब्द का विलोम होता है:

Options :

✖ श्रुत

✖ पठित

✔ लिखित

✖ खचित

Question Number : 92 Question Id : 1679435798 Question Type : MCQ Option Shuffling : Yes Display Question Number : Yes Single Line Question Option : No Option Orientation : Vertical

Correct : 1 Wrong : 0.25

'किसी वस्तु का बढ़-चढ़ कर वर्णन करना' के लिए एक शब्द है:

Options :

✔ अतिश्योक्ति

✖ पूर्णोक्ति

✖ सूक्ति

✖ प्रयुक्ति

Question Number : 93 Question Id : 1679435799 Question Type : MCQ Option Shuffling : Yes Display Question Number : Yes Single Line Question Option : No Option Orientation : Vertical

Correct : 1 Wrong : 0.25

निम्नलिखितमें से कौन-सा शब्द पुल्लिंग है?

Options :

✖ दौलत

✖ कसरत

✔ शरबत

✖ अदालत

Question Number : 94 Question Id : 1679435800 Question Type : MCQ Option Shuffling : Yes Display Question Number : Yes Single Line Question Option : No Option Orientation : Vertical

Correct : 1 Wrong : 0.25

कौन-सा शब्द भाववाचक संज्ञा शब्द है?

Options :

✖ प्रवीण

✖ चतुर्थ

✖ कुशल

✔ पारंगत

Question Number : 95 Question Id : 1679435801 Question Type : MCQ Option Shuffling : Yes Display Question Number : Yes Single Line Question Option : No Option Orientation : Vertical

Correct : 1 Wrong : 0.25

कौन-सा वाक्य अशुद्ध है?

Options :

Adda247 GET IT ON Google Play

✗ मैंने सभी से पूछ लिया।

✗ हम सब आज.....।

✓ मैं तुमको किताब देनी है।

✗ मैंने भी वही ख़रीदा है।

Question Number : 96 Question Id : 1679435802 Question Type : MCQ Option Shuffling : Yes Display Question Number : Yes Single Line Question Option : No Option Orientation : Vertical

Correct : 1 Wrong : 0.25

सकर्मक क्रिया वाला वाक्य छाँटिए:

Options :

✗ जल्दी जाओ।

✗ वह आया ही नहीं।

✗ क्यों दौड़ रहे हो।

✓ पढो; ज्ञान बढेगा।

Question Number : 97 Question Id : 1679435803 Question Type : MCQ Option Shuffling : Yes Display Question Number : Yes Single Line Question Option : No Option Orientation : Vertical

Correct : 1 Wrong : 0.25

बहुवचन में ही प्रयुक्त होने वाला शब्द है:

Options :

✗ नाम

✓ दाम

✗ काम

✗ शाम

Question Number : 98 Question Id : 1679435804 Question Type : MCQ Option Shuffling : Yes Display Question Number : Yes Single Line Question Option : No Option Orientation : Vertical

Correct : 1 Wrong : 0.25

वृक्ष शब्द का बहुवचन (अविभक्तिक) होता है:

Options :

Adda247 GET IT ON Google Play

✔ वृक्ष

✖ वृक्षों

✖ वृक्षें

✖ वृक्षो

Question Number : 99 Question Id : 1679435805 Question Type : MCQ Option Shuffling : Yes Display Question Number : Yes Single Line Question Option : No Option Orientation : Vertical

Correct : 1 Wrong : 0.25

'पीछा न छोड़ना' अर्थ को व्यक्त करने वाला मुहावरा है:

Options :

✖ हवेली पर सरसों उगाना

✖ सिर पर चढ़ना

✖ हाथों हाथ बिक जाना

✔ हाथ धोकर पीछे पड़ना

Question Number : 100 Question Id : 1679435806 Question Type : MCQ Option Shuffling : Yes Display Question Number : Yes Single Line Question Option : No Option Orientation : Vertical

Correct : 1 Wrong : 0.25

'एक दुष्ट आदमी सभी को बिगाड़ता है' इस अर्थ को बताने वाली लोकोक्ति है:

Options :

✖ अशर्फियाँ लूटें कोयलों पर मोहर

✖ आधी छोड़ सारी को धावै, आधी मिले न सारी पावे

✖ आम के आम गुठलियों के दाम

✔ अकेली मछली सारे तालाब को गंदा कर देती है

Group Number :	6
Group Id :	16794377
Group Maximum Duration :	0
Group Minimum Duration :	0
Revisit allowed for view? :	No
Revisit allowed for edit? :	No
Break time:	0
Group Marks:	20

Subject Related

Section Id :	167943136
Section Number :	1
Section type :	Online
Mandatory or Optional:	Mandatory
Number of Questions:	20
Number of Questions to be attempted:	20
Section Marks:	20
Display Number Panel:	Yes
Group All Questions:	No

Sub-Section Number:	1
Sub-Section Id:	167943328
Question Shuffling Allowed :	Yes

Question Number : 101 Question Id : 1679435807 Question Type : MCQ Option Shuffling : Yes Display Question Number : Yes Single Line Question Option : No Option Orientation : Vertical

Correct : 1 Wrong : 0.25

निम्नलिखित में से कौन सा विकल्प दो महत्वपूर्ण हड़प्पा फसलों को दर्शाता है?

Options :

✔ गेहूं और जौ

✖ तिल और सरसों

✖ चावल और मसूर

✖ कपास और गन्ना

Question Number : 102 Question Id : 1679435808 Question Type : MCQ Option Shuffling : Yes Display Question Number : Yes Single Line Question Option : No Option Orientation : Vertical

Correct : 1 Wrong : 0.25

हड़प्पा के निवासियों द्वारा शहरी स्थलों को छोड़ने का प्रमुख कारण निम्नलिखित में से कौन सा था?

Options :

Adda247 GET IT ON Google Play

✖ विदेशी आक्रमण

✔ जलीय-चक्र में परिवर्तन

✖ पर्यावरणीय परिवर्तन

✖ जनसांख्यिकीय परिवर्तन

Question Number : 103 Question Id : 1679435809 Question Type : MCQ Option Shuffling : Yes Display Question Number : Yes Single Line Question Option : No Option Orientation : Vertical

Correct : 1 Wrong : 0.25

हड़प्पावासियों द्वारा निर्यात की जाने वाली सबसे महत्वपूर्ण वस्तु कौन सी थी?

Options :

✔ धातुएं और कीमती पत्थर

✖ खाद्य अनाज

✖ कपड़ा

✖ मिट्टी के बर्तन

Question Number : 104 Question Id : 1679435810 Question Type : MCQ Option Shuffling : Yes Display Question Number : Yes Single Line Question Option : No Option Orientation : Vertical

Correct : 1 Wrong : 0.25

हड़प्पा काल में तांबा कहाँ से प्राप्त किया जाता था?

Options :

✖ बलूचिस्तान

✖ मेसोपोटामिया

✔ खेतड़ी की खानें

✖ बार्बरिकोन

Question Number : 105 Question Id : 1679435811 Question Type : MCQ Option Shuffling : Yes Display Question Number : Yes Single Line Question Option : No Option Orientation : Vertical

Correct : 1 Wrong : 0.25

लोथल और चन्हुदड़ो में सबसे महत्वपूर्ण उद्योग _____ था।

Adda247 GET IT ON Google Play

Options :

✗ जहाज निर्माण

✓ मोती बनाना

✗ हथकरघा

✗ धातुकर्म उत्पाद

Question Number : 106 Question Id : 1679435812 Question Type : MCQ Option Shuffling : Yes Display Question Number : Yes Single Line Question Option : No Option Orientation : Vertical

Correct : 1 Wrong : 0.25

हड़प्पा कस्बों को बड़े _____ ब्लॉकों में विभाजित किया गया था।

Options :

✗ वर्गकार

✓ आयताकार

✗ वृत्तीय

✗ अर्ध-वृत्तीय

Question Number : 107 Question Id : 1679435813 Question Type : MCQ Option Shuffling : Yes Display Question Number : Yes Single Line Question Option : No Option Orientation : Vertical

Correct : 1 Wrong : 0.25

हड़प्पा वासियों के हथियार किससे बने थे?

Options :

✗ पत्थर

✗ तांबे

✗ कांसा

✓ अन्य विकल्पों में से सभी

Question Number : 108 Question Id : 1679435814 Question Type : MCQ Option Shuffling : Yes Display Question Number : Yes Single Line Question Option : No Option Orientation : Vertical

Correct : 1 Wrong : 0.25

अधिकांश हड़प्पा मुहरों पर किस जानवर को उत्कीर्ण किया गया था?

Adda247 GET IT ON Google Play

Options :

✔ बिना कूबड के बैल / यूनिकॉर्न

✖ हाथी

✖ जंगली भैसा

✖ बाघ

Question Number : 109 Question Id : 1679435815 Question Type : MCQ Option Shuffling : Yes Display Question Number : Yes Single Line Question Option : No Option Orientation : Vertical

Correct : 1 Wrong : 0.25

सिंधु व्यापार केंद्रों और मेसोपोटामिया के बीच व्यापार के लिए प्रवेश बंदरगाह कौन सी थी?

Options :

✖ एलाम

✖ ओमान

✔ बहरीन

✖ अफ़ग़ानिस्तान

Question Number : 110 Question Id : 1679435816 Question Type : MCQ Option Shuffling : Yes Display Question Number : Yes Single Line Question Option : No Option Orientation : Vertical

Correct : 1 Wrong : 0.25

गंगा सभ्यता का पहला महानगर शहर कौन सा था?

Options :

✖ वैशाली

✖ पाटलिपुत्र

✖ कौशाम्बी

✔ राजगृह

Question Number : 111 Question Id : 1679435817 Question Type : MCQ Option Shuffling : Yes Display Question Number : Yes Single Line Question Option : No Option Orientation : Vertical

Correct : 1 Wrong : 0.25

संदर्भित किए गए सोलह महाजनपदों में से कितने गंगा घाटी में स्थित थे?

Adda247 GET IT ON Google Play

Options :

✔ 10

✖ 15

✖ 7

✖ 4

Question Number : 112 Question Id : 1679435818 Question Type : MCQ Option Shuffling : Yes Display Question Number : Yes Single Line Question Option : No Option Orientation : Vertical

Correct : 1 Wrong : 0.25

अंग और मगध जनपदों के निवासियों का तिरस्कार किया जाता था, क्योंकि _____

Options :

✖ उनकी त्वचा का रंग काला था।

✔ उन्होंने कुछ ऐसी वस्तुओं का व्यापार किया था जो ब्राह्मणिक कानून बनाने वालों द्वारा समर्थित नहीं था।

✖ उन्होंने बुद्ध का समर्थन किया था।

✖ वे विधर्मी थे।

Question Number : 113 Question Id : 1679435819 Question Type : MCQ Option Shuffling : Yes Display Question Number : Yes Single Line Question Option : No Option Orientation : Vertical

Correct : 1 Wrong : 0.25

मौर्य कालक्रम की तिथि किसके आसपास बताई जाती है?

Options :

✖ सिकंदर का आक्रमण

✖ महावीर की मृत्यु

✔ बुद्ध की मृत्यु

✖ अशोक के राज्याभिषेक का वर्ष

Question Number : 114 Question Id : 1679435820 Question Type : MCQ Option Shuffling : Yes Display Question Number : Yes Single Line Question Option : No Option Orientation : Vertical

Correct : 1 Wrong : 0.25

राजस्व संग्रहण के प्रभारी एक केंद्रीय सरकार के मौर्य अधिकारी को _____ कहा जाता था।

Adda247 GET IT ON Google Play

Options :

✖ अध्यक्ष

✖ सन्निधाता

✔ समाहर्ता

✖ कार्मिक

Question Number : 115 Question Id : 1679435821 Question Type : MCQ Option Shuffling : Yes Display Question Number : Yes Single Line Question Option : No Option Orientation : Vertical

Correct : 1 Wrong : 0.25

मौर्य अधिकारी दण्डपाल वास्तव में _____ होता था।

Options :

✖ राजकीय द्वारपाल

✔ प्रमुख सेनानायक

✖ प्रमुख दंड अधिकारी

✖ गुप्तचर

Question Number : 116 Question Id : 1679435822 Question Type : MCQ Option Shuffling : Yes Display Question Number : Yes Single Line Question Option : No Option Orientation : Vertical

Correct : 1 Wrong : 0.25

गुप्त साम्राज्य से संबंधित कोई भी रिकॉर्ड निम्नलिखित तिथियों में से किसके बाद उपलब्ध **नहीं** है?

Options :

✖ 535 CE

✖ 500 CE

✔ 543 CE

✖ 533 CE

Question Number : 117 Question Id : 1679435823 Question Type : MCQ Option Shuffling : Yes Display Question Number : Yes Single Line Question Option : No Option Orientation : Vertical

Correct : 1 Wrong : 0.25

किस समूह ने सबसे पहले समुद्रगुप्त की साम्राज्यवादी नीतियों का सामना किया था?

Adda247 GET IT ON Google Play

Options :

✖ सातवाहन

✔ नागा

✖ शक

✖ मघ

Question Number : 118 Question Id : 1679435824 Question Type : MCQ Option Shuffling : Yes Display Question Number : Yes Single Line Question Option : No Option Orientation : Vertical

Correct : 1 Wrong : 0.25

उत्तरकालीन गुप्त, गुप्त साम्राज्य से कैसे जुड़े थे?

Options :

✖ विवाह के माध्यम से

✔ जागीरदार के तौर पर

✖ शाही परिवार के एक कनिष्ठ शाखा के रूप में

✖ एक ही वंश के सदस्यों के रूप में

Question Number : 119 Question Id : 1679435825 Question Type : MCQ Option Shuffling : Yes Display Question Number : Yes Single Line Question Option : No Option Orientation : Vertical

Correct : 1 Wrong : 0.25

प्राचीन भारत में राज्य, व्यापार को बढ़ावा किसके माध्यम से देता था?

Options :

✖ बाजार वाले कस्बों की स्थापना

✖ सड़कों की रखरखाव

✖ व्यापारिक मार्गों पर सुरक्षा सुनिश्चित करना

✔ अन्य विकल्पों में से सभी

Question Number : 120 Question Id : 1679435826 Question Type : MCQ Option Shuffling : Yes Display Question Number : Yes Single Line Question Option : No Option Orientation : Vertical

Correct : 1 Wrong : 0.25

प्रचीन भारत में सबसे बड़ा शहरी केंद्र निम्नलिखित में से कौन सा शहर था?

Options :

Adda247 GET IT ON Google Play

✖ कौशाम्बी

✖ चंपा

✔ पाटलिपुत्र

✖ तक्षशिला

Subject Related

Group Number :	7
Group Id :	16794378
Group Maximum Duration :	0
Group Minimum Duration :	0
Revisit allowed for view? :	No
Revisit allowed for edit? :	No
Break time:	0
Group Marks:	20

Subject Related

Section Id :	167943137
Section Number :	1
Section type :	Online
Mandatory or Optional:	Mandatory
Number of Questions:	20
Number of Questions to be attempted:	20
Section Marks:	20
Display Number Panel:	Yes
Group All Questions:	No

Sub-Section Number:	1
Sub-Section Id:	167943329
Question Shuffling Allowed :	Yes

Question Number : 121 Question Id : 1679435827 Question Type : MCQ Option Shuffling : Yes Display Question Number : Yes Single Line Question Option : No Option Orientation : Vertical

Correct : 1 Wrong : 0.25

दीनार क्या था?

Options :

✔ सोने का सिक्का

✖ दरवाजे का एक प्रकार

Adda247 GET IT ON Google Play

✖ चाँदी का सिक्का

✖ दिनारियस सिक्का

Question Number : 122 Question Id : 1679435828 Question Type : MCQ Option Shuffling : Yes Display Question Number : Yes Single Line Question Option : No Option Orientation : Vertical

Correct : 1 Wrong : 0.25

व्यापार और शिल्प समाज का सामाजिक-आर्थिक महत्व उनके _____ में था।

Options :

✔ व्यापार के रखरखाव और प्रत्येक वर्ण के व्यावसायिक एकाधिकार

✖ सामाजिक अनुशासन को लागू करने

✖ व्यापार और शिल्प के लिए आर्थिक सहायता और संगठन प्रदान करने

✖ जातियों में विकसित होने

Question Number : 123 Question Id : 1679435829 Question Type : MCQ Option Shuffling : Yes Display Question Number : Yes Single Line Question Option : No Option Orientation : Vertical

Correct : 1 Wrong : 0.25

अरिकमेडु और बारबैरिकम _____ थे।

Options :

✔ प्रसिद्ध प्राचीन बंदरगाह-कस्बे

✖ कृषि केंद्र

✖ औद्योगिक अड्डे

✖ मध्यवर्ती शहरी केंद्र

Question Number : 124 Question Id : 1679435830 Question Type : MCQ Option Shuffling : Yes Display Question Number : Yes Single Line Question Option : No Option Orientation : Vertical

Correct : 1 Wrong : 0.25

मुजिरिस का प्राचीन शहर कहाँ स्थित था?

Options :

✖ महाराष्ट्र

Adda247 GET IT ON Google Play

✔ केरल

✖ खैबर पास

✖ काबुल घाटी

Question Number : 125 Question Id : 1679435831 Question Type : MCQ Option Shuffling : Yes Display Question Number : Yes Single Line Question Option : No Option Orientation : Vertical

Correct : 1 Wrong : 0.25

वात्स्यायन द्वारा वर्णित कुलीन शहरी वर्ग लोगों की परिष्कृत जीवन शैली क्या दर्शाती है?

Options :

✔ एक समृद्ध शहरी वर्ग का उदय

✖ व्यापार की वृद्धि

✖ बंदरगाह शहरों का प्रसार

✖ फैशन चेतना का उदय

Question Number : 126 Question Id : 1679435832 Question Type : MCQ Option Shuffling : Yes Display Question Number : Yes Single Line Question Option : No Option Orientation : Vertical

Correct : 1 Wrong : 0.25

किस प्राचीन संप्रदाय ने महिलाओं को एक महत्वपूर्ण स्थान दिया और महिला तपस्वी की नियुक्ति के आदेश स्थापित किए थे?

Options :

✖ अजीविकास

✖ लोकायत

✔ तांत्रिक

✖ विरासवती

Question Number : 127 Question Id : 1679435833 Question Type : MCQ Option Shuffling : Yes Display Question Number : Yes Single Line Question Option : No Option Orientation : Vertical

Correct : 1 Wrong : 0.25

भक्ति आंदोलन का नेतृत्व किन नेताओं ने किया था?

Options :

Adda247 GET IT ON Google Play

✔ रामानुज और कबीर

✖ बिंदुसार

✖ महात्मा फुले

✖ मकांडा घोसाले

Question Number : 128 Question Id : 1679435834 Question Type : MCQ Option Shuffling : Yes Display Question Number : Yes Single Line Question Option : No Option Orientation : Vertical

Correct : 1 Wrong : 0.25

सूफीवाद के बारे में निम्नलिखित में से कौन सा कथन सही है?

Options :

✔ सूफीवाद ने पंथ और धर्मों के बीच कोई भेद नहीं किया था।

✖ सूफीवाद ने स्वयं को विशिष्ट व्यावसायिक समूहों के रूप में संबोधित किया था।

✖ सूफीवाद हिंदू और मुस्लिम संस्कृति की मिलावट के विरूद्ध था।

✖ सूफीवाद ने सक्रिय रूप से जाति व्यवस्था का समर्थन किया था।

Adda247

Question Number : 129 Question Id : 1679435835 Question Type : MCQ Option Shuffling : Yes Display Question Number : Yes Single Line Question Option : No Option Orientation : Vertical

Correct : 1 Wrong : 0.25

दिल्ली सल्तनत का पहला संप्रभु शासक कौन था?

Options :

✖ कुतुब-उद-दीन ऐबक

✔ इल्तुतमिश

✖ आराम शाह

✖ नासिरूद्दीन महमूद

Question Number : 130 Question Id : 1679435836 Question Type : MCQ Option Shuffling : Yes Display Question Number : Yes Single Line Question Option : No Option Orientation : Vertical

Correct : 1 Wrong : 0.25

इल्तुतमिश की मृत्यु से लेकर बलबन के राज्याभिषेक तक वास्तविक रूप से शक्ति को किसके द्वारा नियंत्रित किया गया था?

Options :

✗ सेना

✓ अभिजात्य वर्ग

✗ धर्मशास्त्रि

✗ अन्य विकल्पों में से सभी

Question Number : 131 Question Id : 1679435837 Question Type : MCQ Option Shuffling : Yes Display Question Number : Yes Single Line Question Option : No Option Orientation : Vertical

Correct : 1 Wrong : 0.25

दिल्ली सल्तनत में कौन से सुल्तान का क्षेत्र सबसे अधिक विस्तृत था?

Options :

✗ अलाउद्दीन खिलजी

✓ मुहम्मद बिन तुग़लक़

✗ फ़िरोज़ तुग़लक़

✗ सिकंदर लोदी

Question Number : 132 Question Id : 1679435838 Question Type : MCQ Option Shuffling : Yes Display Question Number : Yes Single Line Question Option : No Option Orientation : Vertical

Correct : 1 Wrong : 0.25

तैमुर के मनोनीत व्यक्ति ख़िज़्र ख़ान द्वारा स्थापित राजवंश को सैयद वंश के रूप में जाना जाता है, क्योंकि _____

Options :

✗ उन्होंने सैयद के नाम से शासन किया था।

✓ ख़िज़्र ख़ान पैगंबर के वंशज थे।

✗ ख़िज़्र ख़ान पूर्वी तुर्किस्तान के सैयद जनजाति से संबंधित थे।

✗ ख़िज़्र ख़ान धर्मशास्त्र के एक प्रतिष्ठित विद्वान थे।

Adda247 GET IT ON Google Play

Question Number : 133 Question Id : 1679435839 Question Type : MCQ Option Shuffling : Yes Display Question Number : Yes Single Line Question Option : No Option Orientation : Vertical

Correct : 1 Wrong : 0.25

लोदी के बारे में निम्नलिखित में से कौन सा कथन सही है?

Options :

✗ लोदी शुद्ध तुर्क मूल के थे।

✗ वह तैमूरी तुर्क थे।

✗ वह ऑटोमन तुर्क थे।

✓ वह शुद्ध अफगान मूल के थे।

Question Number : 134 Question Id : 1679435840 Question Type : MCQ Option Shuffling : Yes Display Question Number : Yes Single Line Question Option : No Option Orientation : Vertical

Correct : 1 Wrong : 0.25

बाबर ने अपनी आत्मकथा बाबरनामा कौन सी भाषा में लिखी थी?

Options :

✗ फ़ारसी

✗ अरबी

✗ पश्तो

✓ तुर्की

Adda247

Question Number : 135 Question Id : 1679435841 Question Type : MCQ Option Shuffling : Yes Display Question Number : Yes Single Line Question Option : No Option Orientation : Vertical

Correct : 1 Wrong : 0.25

दिल्ली को पुनः प्राप्त करने और दूसरी बार राज्याभिषेक होने के बाद, हुमायूं केवल _____ तक शासन कर सका था।

Options :

✓ छः महीने

✗ दो वर्ष

✗ चौदह महीने

✗ दो वर्ष और छह महीने

Adda247 GET IT ON Google Play

Question Number : 136 Question Id : 1679435842 Question Type : MCQ Option Shuffling : Yes Display Question Number : Yes Single Line Question Option : No Option Orientation : Vertical

Correct : 1 Wrong : 0.25

कलानौर में राज्याभिषेक के समय अकबर की उम्र _____ थी।

Options :

✔ तेरह वर्ष और छह महीने

✖ पंद्रह वर्ष

✖ बीस वर्ष

✖ अठारह वर्ष

Question Number : 137 Question Id : 1679435843 Question Type : MCQ Option Shuffling : Yes Display Question Number : Yes Single Line Question Option : No Option Orientation : Vertical

Correct : 1 Wrong : 0.25

निम्नलिखित में से अकबर की राजपूत नीति का मुख्य सिद्धांत क्या था?

Options :

✖ वैवाहिक संबंध स्थापित करना

✖ राजपूत राजनीति को पूर्ण स्वायत्तता और राजपूतों के संरक्षण के लिए अनुदान देना

✖ मुगल सरकार के उच्च अधिकारियों के रूप में राजपूत प्रमुखों की नियुक्ति करना

✔ अन्य विकल्पों में से सभी

Question Number : 138 Question Id : 1679435844 Question Type : MCQ Option Shuffling : Yes Display Question Number : Yes Single Line Question Option : No Option Orientation : Vertical

Correct : 1 Wrong : 0.25

1568 में मुगलों ने किसे पराजित करके चित्तौड़ पर कब्जा कर लिया था?

Options :

✔ राणा उदय सिंह

✖ राणा प्रताप सिंह

✖ राणा अमर सिंह

Adda247 GET IT ON Google Play

✖ राणा राम सिंह

Question Number : 139 Question Id : 1679435845 Question Type : MCQ Option Shuffling : Yes Display Question Number : Yes Single Line Question Option : No Option Orientation : Vertical

Correct : 1 Wrong : 0.25

जेसुइट पादरी जिन्होंने अकबर के साथ चर्चा की और उनके बारे में लिखा था, वे कौन थे?

Options :

✖ थॉमस रो

✔ एंटनी मोनसराटे

✖ विलियम रूब्रुक

✖ जॉन डी प्लान कार्पीनी

Question Number : 140 Question Id : 1679435846 Question Type : MCQ Option Shuffling : Yes Display Question Number : Yes Single Line Question Option : No Option Orientation : Vertical

Correct : 1 Wrong : 0.25

मुगल शासन की एक महत्वपूर्ण भाषा कौन सी **नहीं** थी?

Options :

✔ अरबी

✖ फ़ारसी

✖ तुर्की

✖ भारतीय

Adda247

Subject Related

Group Number :	8
Group Id :	16794379
Group Maximum Duration :	0
Group Minimum Duration :	0
Revisit allowed for view? :	No
Revisit allowed for edit? :	No
Break time:	0
Group Marks:	20

Subject Related

Section Id :	167943138
Section Number :	1
Section type :	Online
Mandatory or Optional:	Mandatory
Number of Questions:	20
Number of Questions to be attempted:	20
Section Marks:	20
Display Number Panel:	Yes
Group All Questions:	No

Sub-Section Number:	1
Sub-Section Id:	167943330
Question Shuffling Allowed :	Yes

Question Number : 141 Question Id : 1679435847 Question Type : MCQ Option Shuffling : Yes Display Question Number : Yes Single Line Question Option : No Option Orientation : Vertical

Correct : 1 Wrong : 0.25

पहली बार मुगल साम्राज्य को प्रांतों में किसने विभाजित किया था?

Options :

✗ बाबर

✗ हुमायूं

✗ जहाँगीर

✓ अकबर

Question Number : 142 Question Id : 1679435848 Question Type : MCQ Option Shuffling : Yes Display Question Number : Yes Single Line Question Option : No Option Orientation : Vertical

Correct : 1 Wrong : 0.25

अकबर ने मनसबदारी व्यवस्था क्यों लागू की थी?

Options :

✗ राजभक्ति का निर्माण करने

✗ सहायता वितरित करने

✓ श्रेष्ठता और सेना को व्यवस्थित करने

✗ अधिकारियों के अहंकार को संतुष्ट करने

Adda247 GET IT ON Google Play

Question Number : 143 Question Id : 1679435849 Question Type : MCQ Option Shuffling : Yes Display Question Number : Yes Single Line Question Option : No Option Orientation : Vertical

Correct : 1 Wrong : 0.25

जहाँगीर के शासनकाल में आने वाला विदेशी यात्री कौन था/ थे?

Options :

✗ विलियम फिंच

✗ फ्रांसिस्को पेल्सएर्ट

✗ राल्फ फिच

✓ विलियम फिंच और फ्रांसिस्को पेल्सएर्ट

Question Number : 144 Question Id : 1679435850 Question Type : MCQ Option Shuffling : Yes Display Question Number : Yes Single Line Question Option : No Option Orientation : Vertical

Correct : 1 Wrong : 0.25

_____ से, भक्ति या धार्मिक आंदोलनों में कई रहस्यमय और प्रतिवादी सिद्धांतों को पुन: संयोजित किया गया है।

Options :

✗ तेरहवीं शताब्दी के अंतिम समय

✓ चौदहवीं शताब्दी

✗ पंद्रहवी शताब्दी

✗ प्रारंभिक चौदहवीं शताब्दी

Question Number : 145 Question Id : 1679435851 Question Type : MCQ Option Shuffling : Yes Display Question Number : Yes Single Line Question Option : No Option Orientation : Vertical

Correct : 1 Wrong : 0.25

निम्नलिखित भक्ति प्रचारकों का सही कालानुक्रमिक क्रम कौन सा है?

Options :

✗ चैतन्य, कबीर, नानक

✗ नानक, चैतन्य, कबीर

✓ कबीर, नानक, चैतन्य

✗ कबीर, रामदास, रामजस

Adda247 GET IT ON Google Play

Question Number : 146 Question Id : 1679435852 Question Type : MCQ Option Shuffling : Yes Display Question Number : Yes Single Line Question Option : No Option Orientation : Vertical

Correct : 1 Wrong : 0.25

शिया सूफी शिक्षाएं _____ शताब्दी से उत्तर और मध्य भारत से होती हुई सिंध और पंजाब तक फैल गयी थीं।

Options :

✔ ग्यारवीं

✖ बारहवीं

✖ तेरहवीं

✖ चौदहवीं

Question Number : 147 Question Id : 1679435853 Question Type : MCQ Option Shuffling : Yes Display Question Number : Yes Single Line Question Option : No Option Orientation : Vertical

Correct : 1 Wrong : 0.25

चिश्तिया का सूफी संप्रदाय _____ भारत में सक्रिय था।

Options :

✖ दक्षिणी

✔ उत्तरी

✖ पूर्वी

✖ उत्तर पश्चिमी

Question Number : 148 Question Id : 1679435854 Question Type : MCQ Option Shuffling : Yes Display Question Number : Yes Single Line Question Option : No Option Orientation : Vertical

Correct : 1 Wrong : 0.25

सुहरावर्दी की मध्ययुगीन सूफी संप्रदाय _____ में सक्रिय थे और फिरौदी _____ में सक्रिय थे।

Options :

✖ पूर्वी बंगाल; उड़ीसा

✖ पंजाब; बिहार

✔ सिंध; बिहार

Adda247 GET IT ON Google Play

✖ पंजाब; सिंध

Question Number : 149 Question Id : 1679435855 Question Type : MCQ Option Shuffling : Yes Display Question Number : Yes Single Line Question Option : No Option Orientation : Vertical

Correct : 1 Wrong : 0.25

किसने पहली बार तोता मैना का अनुवाद फारसी में किया था?

Options :

✖ अमीर खुसरो

✖ फ़ैज़ी

✔ जिया नकशवी

✖ बदायूँनी

Question Number : 150 Question Id : 1679435856 Question Type : MCQ Option Shuffling : Yes Display Question Number : Yes Single Line Question Option : No Option Orientation : Vertical

Correct : 1 Wrong : 0.25

दिल्ली की कुव्वत-उल-इस्लाम मस्जिद के भीतर बनी विशाल कुतुब मीनार में मुकरनास कॉर्बल पर बाल्कनियों के साथ _____ लंबे और पतले शाफ्ट हैं।

Options :

✔ पांच

✖ चार

✖ छः

✖ सात

Question Number : 151 Question Id : 1679435857 Question Type : MCQ Option Shuffling : Yes Display Question Number : Yes Single Line Question Option : No Option Orientation : Vertical

Correct : 1 Wrong : 0.25

सल्तनत के अधिकार क्षेत्र में शिलालेख उत्कीर्णन के लिए किसका इस्तेमाल किया जाता था?

Options :

✔ तांबे की प्लेट और पत्थर

✖ तांबा और लोहे की प्लेटें

Adda247 GET IT ON Google Play

✖ पत्थर और लोहे की प्लेटें

✖ काँसे की प्लेटें और पत्थर

Question Number : 152 Question Id : 1679435858 Question Type : MCQ Option Shuffling : Yes Display Question Number : Yes Single Line Question Option : No Option Orientation : Vertical

Correct : 1 Wrong : 0.25

अकबर के समय में सबसे बड़ा पुल _____ में बनाया गया था।

Options :

✔ दिल्ली (बारापुला)

✖ जौनपुर

✖ जाजऊ

✖ नूरपुर

Question Number : 153 Question Id : 1679435859 Question Type : MCQ Option Shuffling : Yes Display Question Number : Yes Single Line Question Option : No Option Orientation : Vertical

Correct : 1 Wrong : 0.25

बुलंद दरवाजे का निर्माण अकबर द्वारा फतेहपुर सीकरी में किस लिए किया गया था?

Options :

✔ गुजरात पर अपनी जीत का स्मरणोत्सव मनाने के लिए

✖ सलीम के जन्म का जश्न मनाने के लिए

✖ अम्बर के साथ अपने गठबंधन और अम्बर राजकुमारी के साथ उसके विवाह का जश्न मनाने के लिए

✖ शासन के पच्चीस वर्ष पूरा होने का स्मरणोत्सव मनाने के लिए

Question Number : 154 Question Id : 1679435860 Question Type : MCQ Option Shuffling : Yes Display Question Number : Yes Single Line Question Option : No Option Orientation : Vertical

Correct : 1 Wrong : 0.25

दिल्ली सल्तनत के तहत दिल्ली में निर्मित खान-ए-जहान तेलंगानी के मकबरे में साहित्यिक शैली संबंधी अनूठापन क्या मिला है?

Options :

✖ लाल बलुआ पत्थर की जगह सफेद संगमरमर का उपयोग

Adda247 GET IT ON Google Play

✖ सही आर्क

✖ दोहरा गुंबद

✔ अष्टकोणीय आकार

Question Number : 155 Question Id : 1679435861 Question Type : MCQ Option Shuffling : Yes Display Question Number : Yes Single Line Question Option : No Option Orientation : Vertical

Correct : 1 Wrong : 0.25

यूरोपीय देश जिसने पहली बार भारत के समुद्री मार्ग की खोज की थी:

Options :

✖ ट्यूडर के शासन में इंग्लैंड

✔ अवीज़ राजवंश के शासन में पुर्तगाल

✖ स्पैनिश हैप्सबर्ग के शासन में नीदरलैंड

✖ मनीला के माध्यम से स्पेन

Question Number : 156 Question Id : 1679435862 Question Type : MCQ Option Shuffling : Yes Display Question Number : Yes Single Line Question Option : No Option Orientation : Vertical

Correct : 1 Wrong : 0.25

केप ऑफ गुड होप द्वारा भारत पहुँचने के लिए रास्ते की खोज किसने की थी?

Options :

✖ निकोलो कोंटी

✖ वास्को द गामा

✖ मार्को पोलो

✔ बारटोलोमीयु डियास

Question Number : 157 Question Id : 1679435863 Question Type : MCQ Option Shuffling : Yes Display Question Number : Yes Single Line Question Option : No Option Orientation : Vertical

Correct : 1 Wrong : 0.25

यूरोपीय खोजों को प्रेरित करने वाले तीन जी (Gs) क्या हैं?

Options :

Adda247 GET IT ON Google Play

✖ लालच, भोजन और प्रतिष्ठा (ग्रीड, गोरमंडीज और ग्लोरी)

✖ लालच, भगवान और प्रतिष्ठा (ग्रीड, गॉड और ग्लोरी)

✔ भगवान, सोना और प्रतिष्ठा (गॉड, गोल्ड और ग्लोरी)

✖ भगवान, लोलुपता और सोना (गॉड, ग्लूटनी और गोल्ड)

Question Number : 158 Question Id : 1679435864 Question Type : MCQ Option Shuffling : Yes Display Question Number : Yes Single Line Question Option : No Option Orientation : Vertical

Correct : 1 Wrong : 0.25

मलाबार तट तक पहुंचने के लिए वास्को द गामा को _____ से मदद मिली थी।

Options :

✖ इब्न सऊद

✔ इब्न मजीद

✖ सुलैमान अल-ताजिर नामक व्यापारी

✖ इब्न खुर्दादहभी

Question Number : 159 Question Id : 1679435865 Question Type : MCQ Option Shuffling : Yes Display Question Number : Yes Single Line Question Option : No Option Orientation : Vertical

Correct : 1 Wrong : 0.25

पुर्तगाली सबसे पहले भारत में कहाँ पहुंचे थे?

Options :

✔ कालीकट

✖ कप्पाड़

✖ मंगलौर

✖ कोच्चि

Question Number : 160 Question Id : 1679435866 Question Type : MCQ Option Shuffling : Yes Display Question Number : Yes Single Line Question Option : No Option Orientation : Vertical

Correct : 1 Wrong : 0.25

बंगाल में पहला पुर्तगाली उपनिवेश _____ था।

Options :

✔ हुगली

✖ बंदेल

✖ बारानगर

✖ चंद्रनगर

Subject Related

Group Number :	9
Group Id :	16794380
Group Maximum Duration :	0
Group Minimum Duration :	0
Revisit allowed for view? :	No
Revisit allowed for edit? :	No
Break time:	0
Group Marks:	20

Subject Related

Section Id :	167943139
Section Number :	1
Section type :	Online
Mandatory or Optional:	Mandatory
Number of Questions:	20
Number of Questions to be attempted:	20
Section Marks:	20
Display Number Panel:	Yes
Group All Questions:	No

Sub-Section Number:	1
Sub-Section Id:	167943331
Question Shuffling Allowed :	Yes

Question Number : 161 Question Id : 1679435867 Question Type : MCQ Option Shuffling : Yes Display Question Number : Yes Single Line Question Option : No Option Orientation : Vertical

Correct : 1 Wrong : 0.25

डच ने स्वयं को बंगाल में कहाँ स्थापित किया था?

Options :

✖ सेरामपोर

Adda247 GET IT ON Google Play

✔ चिनसुराह

✖ बांकीबाजार

✖ मुर्शिदाबाद

Question Number : 162 Question Id : 1679435868 Question Type : MCQ Option Shuffling : Yes Display Question Number : Yes Single Line Question Option : No Option Orientation : Vertical

Correct : 1 Wrong : 0.25

दक्षिण भारत में फ्रेंच मुख्यालय कहाँ था?

Options :

✖ आर्कोट

✖ तंजौर

✖ आरिकामेडू

✔ पुदुच्चेरी

Question Number : 163 Question Id : 1679435869 Question Type : MCQ Option Shuffling : Yes Display Question Number : Yes Single Line Question Option : No Option Orientation : Vertical

Correct : 1 Wrong : 0.25

सभी यूरोपीय कंपनियों ने स्वयं को सूरत में स्थापित किया था, क्योंकि _____

Options :

✖ यहां तटवर्ती भागों के साथ अच्छी परिवहन व्यवस्था थी।

✖ यह व्यापार का एक बड़ा विक्रय केंद्र था।

✖ यहां एक बहुत बड़ा बाजार था।

✔ यह व्यापार का एक बड़ा विक्रय केंद्र था तथा एक बड़ा बाजार था।

Question Number : 164 Question Id : 1679435870 Question Type : MCQ Option Shuffling : Yes Display Question Number : Yes Single Line Question Option : No Option Orientation : Vertical

Correct : 1 Wrong : 0.25

डच अंग्रेज़ों से कौन से युद्ध में हार गए थे?

Options :

Adda247 GET IT ON Google Play

✔ चिनसुराह के युद्ध या बिदर्रेन के युद्ध 1759

✖ 1752 में जुगालकॉट के युद्ध

✖ 1758 में हुगली के युद्ध

✖ 1757 में प्लासी के युद्ध

Question Number : 165 Question Id : 1679435871 Question Type : MCQ Option Shuffling : Yes Display Question Number : Yes Single Line Question Option : No Option Orientation : Vertical

Correct : 1 Wrong : 0.25

डेनस बंगाल में क्या शुरू करने के लिए प्रसिद्ध है?

Options :

✔ मिशनरी गतिविधियां

✖ प्रिंटिंग प्रेस

✖ ईसाई मत के प्रचारक

✖ दान के काम

Question Number : 166 Question Id : 1679435872 Question Type : MCQ Option Shuffling : Yes Display Question Number : Yes Single Line Question Option : No Option Orientation : Vertical

Correct : 1 Wrong : 0.25

बंगाल में यूरोपीय कंपनियों की स्थापने के लिए निम्नलिखित में से किस पर विचार **नहीं** किया गया था?

Options :

✖ व्यापार वस्तुओं की विविधता और सस्तापन

✖ नदियों के माध्यम से अच्छा परिवहन मार्ग

✖ दैनिक उपयोग वाली वस्तुओं का सस्तापन

✔ स्थानीय अदालत की शक्ति

Question Number : 167 Question Id : 1679435873 Question Type : MCQ Option Shuffling : Yes Display Question Number : Yes Single Line Question Option : No Option Orientation : Vertical

Correct : 1 Wrong : 0.25

बंगाल में सबसे बड़े बैंकर कौन थे?

Options :

✖ हजूरीमल

✔ जगत सेठ

✖ आलमचंद

✖ ज्ञानचंद

Question Number : 168 Question Id : 1679435874 Question Type : MCQ Option Shuffling : Yes Display Question Number : Yes Single Line Question Option : No Option Orientation : Vertical

Correct : 1 Wrong : 0.25

बंगाल में फ्रांसिसियों का भाग्य किसके नेतृत्व में सबसे अधिक ऊंचाई पर पहुंच गया था?

Options :

✖ फ्रांसिस हार्डनकोर्ट

✔ फ्रेंकोइस डुप्लेक्स

✖ रॉबर्ट लेसिअर

✖ फिलिप कैरॉन

Question Number : 169 Question Id : 1679435875 Question Type : MCQ Option Shuffling : Yes Display Question Number : Yes Single Line Question Option : No Option Orientation : Vertical

Correct : 1 Wrong : 0.25

सत्रहवीं शताब्दी के उत्तरार्ध में चिनसुराह का दौरा करने वाला प्रसिद्ध फ्रांसीसी यात्री कौन था?

Options :

✖ फ्रेंकोइस बिआयूलियू

✖ रॉबर्ट चाल्लैस

✖ फ्रेंकोइस बर्नियर

✔ जीन बैपटिस्ट टावेर्नियर

Adda247 GET IT ON Google Play

Question Number : 170 Question Id : 1679435876 Question Type : MCQ Option Shuffling : Yes Display Question Number : Yes Single Line Question Option : No Option Orientation : Vertical

Correct : 1 Wrong : 0.25

किस इतिहासकार ने दावा किया कि 1757 ने भारतीय अर्थव्यवस्था को प्रभावित **नहीं** किया और उन्नीसवीं शताब्दी तक यह तेजी जारी रही थी?

Options :

✗ मॉरिस डी मॉरिस

✗ एंगस मैडिसन

✓ सी.ए. बेली

✗ बी.आर. टॉमलिन्सन

Question Number : 171 Question Id : 1679435877 Question Type : MCQ Option Shuffling : Yes Display Question Number : Yes Single Line Question Option : No Option Orientation : Vertical

Correct : 1 Wrong : 0.25

बंगाल में ब्रिटिश शासन का पहला नकारात्मक प्रभाव किस रूप में देखा गया था?

Options :

✗ ब्रिटिशों द्वारा स्थापित नए बाजारीय कस्बे

✓ 1769-70 का अकाल

✗ राजस्व कृषि

✗ अन्य विकल्पों में से कोई नहीं

Question Number : 172 Question Id : 1679435878 Question Type : MCQ Option Shuffling : Yes Display Question Number : Yes Single Line Question Option : No Option Orientation : Vertical

Correct : 1 Wrong : 0.25

वि-औद्योगीकरण किसको संदर्भित करता है?

Options :

✗ रेगिस्तानी गांव

✗ पारंपरिक शहरी केंद्रों का क्षय

✗ स्वदेशी शिल्प की कमी

✓ अन्य विकल्पों में से सभी

Adda247 GET IT ON Google Play

Question Number : 173 Question Id : 1679435879 Question Type : MCQ Option Shuffling : Yes Display Question Number : Yes Single Line Question Option : No Option Orientation : Vertical

Correct : 1 Wrong : 0.25

अठारहवीं शताब्दी के भारत के संबंध में निम्नलिखित में से कौन सा कथन सही **नहीं** है?

Options :

✖ बनारस, पुणे, लखनऊ, हैदराबाद, मैसूर या जयपुर जैसे शहर अठारहवीं शताब्दी में दिल्ली, आगरा और लाहौर के खर्च पर विकासित हुए थे।

✔ स्वदेशी व्यापार और शिपिंग में वृद्धि हुई थी।

✖ 1800 तक, वाणिज्यिक रूप से देखें तो, अधिकांश उत्तराधिकारी राज्यों की राजधानियां बिना किसी सुरक्षित भविष्य से बने कस्बे थें।

✖ कलकत्ता, मद्रास और बॉम्बे की गतिशीलता ने भारत में पारंपरिक शहरों को ग्रहणग्रस्त कर दिया था।

Question Number : 174 Question Id : 1679435880 Question Type : MCQ Option Shuffling : Yes Display Question Number : Yes Single Line Question Option : No Option Orientation : Vertical

Correct : 1 Wrong : 0.25

कपास से धागे का उत्पादन करने वाला पहला यूरोपीय भाप संचालित कारखाना कहाँ पर स्थापित किया गया था?

Options :

✔ 1817 या 1818 में कलकत्ता के निकट

✖ 1854 में बॉम्बे में

✖ 1853 में अहमदाबाद में

✖ 1856 में बॉम्बे में

Question Number : 175 Question Id : 1679435881 Question Type : MCQ Option Shuffling : Yes Display Question Number : Yes Single Line Question Option : No Option Orientation : Vertical

Correct : 1 Wrong : 0.25

गवर्नर-जनरलों का कौन सा सही क्रमागत क्रम है?

Options :

✔ वॉरेन हेस्टिंग्स, कॉर्नवालिस, सर जॉन शोर, वेलेस्ले (मॉर्निंगटन)

✖ हेस्टिंग्स, कॉर्नवालिस, बारलो, एम्हेर्स्ट

✖ हेस्टिंग्स, शोर, कॉर्नवालिस, वेलेस्ले (मॉर्निंगटन)

Adda247 GET IT ON Google Play

✖ कॉर्नवालिस, बेंटिनक, ऑकलैंड, एलनबरो

Question Number : 176 Question Id : 1679435882 Question Type : MCQ Option Shuffling : Yes Display Question Number : Yes Single Line Question Option : No Option Orientation : Vertical

Correct : 1 Wrong : 0.25

भारतीय अर्थव्यवस्था पर ब्रिटिश प्रभावों के संबंध में निम्नलिखित में से कौन सा सही **नहीं** है?

Options :

✖ अंतरराष्ट्रीय व्यापार की शर्तें, भारत में उत्पादन की परिस्थितियां, और इसकी यूरोपीय सरकार द्वारा लगाए गए नियम भारतीय उद्यमियों और व्यापारियों के लिए नुकसानदायक रहे।

✖ 1900 के दशक में, जे.एन. टाटा, ने काफी बड़े खर्च के बाद, जमशेदपुर में एक प्रस्तावित इस्पात संयंत्र के लिए लंदन से पूंजी जुटाने का प्रयास किया था। उन्होंने पाया कि लंदन के फाइनेंसर भारतीय प्रबंधन के तहत ऋम देने पर विचार करने के इच्छुक नहीं थे।

✖ प्रमुख रेलवे मार्गों और नहरों के लिए सुरक्षित, लाभप्रद और महंगे राज्य समर्थित ऋण अंतरराष्ट्रीय स्तर पर उठाए गए थे।

✔ उन्नीसवीं शताब्दी की औपनिवेशिक नीति ने भारतीय स्वामित्व वाली और भारत-आधारित उद्यमों को सुरक्षा प्रदान की थी।

Question Number : 177 Question Id : 1679435883 Question Type : MCQ Option Shuffling : Yes Display Question Number : Yes Single Line Question Option : No Option Orientation : Vertical

Correct : 1 Wrong : 0.25

1857 के विद्रोह के बारे में निम्नलिखित में से कौन सा सही **नहीं** है?

Options :

✖ यह उत्तर और मध्य भारत के काफी भागों में फैल गया था।

✖ विद्रोह में भाग लेने वाले नेताओं ने मुगल शासन के प्रारूप का आह्वान किया था।

✖ विद्रोह में भाग लेने वाले नेताओं ने कंपनी की सेना और प्रशासन के तंत्र पर नियंत्रण स्थापित कर लिया था।

✔ विद्रोह में भाग लेने वाले नेताओं ने पूरे-भारत में गठबंधन स्थापित किया था।

Question Number : 178 Question Id : 1679435884 Question Type : MCQ Option Shuffling : Yes Display Question Number : Yes Single Line Question Option : No Option Orientation : Vertical

Correct : 1 Wrong : 0.25

ब्रिटिश ईस्ट इंडिया कंपनी ने आखिरकार 1857 के विद्रोह को पूरी तरह से दबा दिया था, क्योंकि _____

Options :

✔ विद्रोह कुछ प्रमुख केंद्रों जैसे दिल्ली या लखनऊ तक ही केंद्रित था और नेता व्यापक क्षेत्रों को एकजुट होने में असफल रहे, वे केवल कुछ क्षेत्रों और कम शक्तिशाली शासकों के साथ ही गठबंधन बना पाये थे।

Adda247 GET IT ON Google Play

✖ कंपनी के पास बड़ी संख्या ब्रिटिश सैनिक थे।

✖ कंपनी के जहाजों ने भारतीयों पर तोपों से हमला कर दिया था।

✖ कंपनी का सभी भू-मार्गों पर नियंत्रण था।

Question Number : 179 Question Id : 1679435885 Question Type : MCQ Option Shuffling : Yes Display Question Number : Yes Single Line Question Option : No Option Orientation : Vertical

Correct : 1 Wrong : 0.25

द इंडियन मुसलमान पुस्तक किसने लिखी थी?

Options :

✔ डब्ल्यू.डब्ल्यू. हंटर

✖ केविन मैकडोनाल्ड

✖ एस.एस. थोरबर्न

✖ जेम्स मिल

Question Number : 180 Question Id : 1679435886 Question Type : MCQ Option Shuffling : Yes Display Question Number : Yes Single Line Question Option : No Option Orientation : Vertical

Correct : 1 Wrong : 0.25

एक पूर्व-ब्रह्मो, शिव नारायण अग्निहोत्री (1850-1929) ने पंजाब में देव समाज की स्थापना कब की थी?

Options :

✖ 1885

✔ 1887

✖ 1897

✖ 1859

Subject Related

Group Number :	10
Group Id :	16794381
Group Maximum Duration :	0
Group Minimum Duration :	0
Revisit allowed for view? :	No
Revisit allowed for edit? :	No

Break time:	0
Group Marks:	20

Subject Related

Section Id :	167943140
Section Number :	1
Section type :	Online
Mandatory or Optional:	Mandatory
Number of Questions:	20
Number of Questions to be attempted:	20
Section Marks:	20
Display Number Panel:	Yes
Group All Questions:	No

Sub-Section Number:	1
Sub-Section Id:	167943332
Question Shuffling Allowed :	Yes

Question Number : 181 Question Id : 1679435887 Question Type : MCQ Option Shuffling : Yes Display Question Number : Yes Single Line Question Option : No Option Orientation : Vertical

Correct : 1 Wrong : 0.25

आर्य समाज, जिसे 1875 में पूर्ववर्ती बॉम्बे और 1877 में लाहौर में दयानंद सरस्वती द्वारा शुरू किया गया था, को किस अन्य नाम से भी जाना जाता है?

Options :

✔ नोबल सोसाइटी

✖ सम्मानित समाज

✖ महान समाज

✖ प्रतिष्ठित समाज

Question Number : 182 Question Id : 1679435888 Question Type : MCQ Option Shuffling : Yes Display Question Number : Yes Single Line Question Option : No Option Orientation : Vertical

Correct : 1 Wrong : 0.25

दयानंद की मृत्यु के बाद, लाहौर समाज और अन्य समाज जिनकी स्थापना उन्होंने उत्तरी भारत में की थी, उनकी स्मृति में _____ में एक विद्यालय की स्थापना के लिए एकत्रित हुए थे, जिसे _____ कहा जाता था और जिनकी स्थापना की तिथि _____ थी।

Options :

✔ लाहौर; दी दयानंद एंग्लो-वेदिक कॉलेज; 1886

✖ बॉम्बे; दी दयानंद शाका; 1887

Adda247 GET IT ON Google Play

✖ लाहौर; दयानंद वैदिक एसोसिएशन; 1890

✖ लाहौर; दी दयानंद वैदिक कॉलेज; 1887

Question Number : 183 Question Id : 1679435889 Question Type : MCQ Option Shuffling : Yes Display Question Number : Yes Single Line Question Option : No Option Orientation : Vertical

Correct : 1 Wrong : 0.25

ज्योतिराव फुले ने _____ समाज (सत्य-खोजक समाज) की स्थापना की थी।

Options :

✖ सत्यपथ

✔ सत्यशोधक

✖ सत्याग्रह

✖ सत्यभामा

Question Number : 184 Question Id : 1679435890 Question Type : MCQ Option Shuffling : Yes Display Question Number : Yes Single Line Question Option : No Option Orientation : Vertical

Correct : 1 Wrong : 0.25

ब्रह्मा सभा (1828), धर्म सभा (1830) और लैंडहोल्डर्स सोसाइटी (1838) _____ में स्थित समाज थे।

Options :

✖ पटना

✖ दिल्ली

✖ बॉम्बे

✔ कलकत्ता

Question Number : 185 Question Id : 1679435891 Question Type : MCQ Option Shuffling : Yes Display Question Number : Yes Single Line Question Option : No Option Orientation : Vertical

Correct : 1 Wrong : 0.25

कविता वंदे मातरम् किसने लिखी थी?

Options :

✔ बंकिम चंद्र चटर्जी

✖ अरविंद घोष

Adda247

Adda247 GET IT ON Google Play

✖ रबीन्द्रनाथ टैगोर

✖ बिपिन चंद्र पाल

Question Number : 186 Question Id : 1679435892 Question Type : MCQ Option Shuffling : Yes Display Question Number : Yes Single Line Question Option : No Option Orientation : Vertical

Correct : 1 Wrong : 0.25

किस राजनीतिक नेता ने अपनी राजनीतिक आत्मकथा, ए नेशन इन मेकिंग (1925) के शीर्षक के साथ लिखी थी?

Options :

✖ दादाभाई नौरोजी

✔ सुरेंद्रनाथ बैनर्जी

✖ एम.के. गांधी

✖ मोतीलाल नेहरू

Question Number : 187 Question Id : 1679435893 Question Type : MCQ Option Shuffling : Yes Display Question Number : Yes Single Line Question Option : No Option Orientation : Vertical

Correct : 1 Wrong : 0.25

ईस्ट इंडिया एसोसिएशन (1855) में कहाँ स्थापित किया गया था?

Options :

✔ लंदन और बॉम्बे

✖ कलकत्ता और नागपुर

✖ कलकत्ता और बॉम्बे

✖ मद्रास और बॉम्बे

Question Number : 188 Question Id : 1679435894 Question Type : MCQ Option Shuffling : Yes Display Question Number : Yes Single Line Question Option : No Option Orientation : Vertical

Correct : 1 Wrong : 0.25

1919 में रॉलेट, 1920-22 में असहयोग, 1930-34 में नागरिक अवज्ञा क्या थे?

Options :

✖ शहरी विरोध प्रदर्शन

Adda247 GET IT ON Google Play

✖ 'सत्य बल' (सत्याग्रह) और जैन-प्रभावित अहिंसा के आधार पर गांधी द्वारा शुरू किए गए जन आंदोलन

✖ गांधी की सक्रियता और आदर्शवाद पर आधारित आंदोलन, जिसके तहत युवा स्वयं सेवकों, स्थानीय नेताओं और कई अखिल भारतीय राजनेताओं से अपील की गयी थी कि हिंसा या हिंसक गतिविधियों के बिना अंग्रेज़ों का विरोध किया जाये

✔ 'सत्य बल' (सत्याग्रह) और जैन-प्रभावित अहिंसा के आधार पर गांधी द्वारा शुरू किए गए जन आंदोलन; और गांधी की सक्रियता और आदर्शवाद पर आधारित आंदोलन, जिसके तहत युवा स्वयं सेवकों, स्थानीय नेताओं और कई अखिल भारतीय राजनेताओं से अपील की गयी थी कि हिंसा या हिंसक गतिविधियों के बिना अंग्रेज़ों का विरोध किया जाये, दोनों

Question Number : 189 Question Id : 1679435895 Question Type : MCQ Option Shuffling : Yes Display Question Number : Yes Single Line Question Option : No Option Orientation : Vertical
Correct : 1 Wrong : 0.25

भारतीय संविधान कब लागू हुआ था?

Options :

✖ 25 जनवरी, 1950

✖ 26 जनवरी, 1948

✖ 25 जनवरी, 1949

✔ 26 जनवरी, 1950

Question Number : 190 Question Id : 1679435896 Question Type : MCQ Option Shuffling : Yes Display Question Number : Yes Single Line Question Option : No Option Orientation : Vertical
Correct : 1 Wrong : 0.25

निम्नलिखित में से कौन सा कथन सही है?

Options :

✔ अस्पृश्यता को आधिकारिक तौर पर समाप्त कर दिया गया था, हालांकि हटाया नहीं गया था, संविधान के अनुसूची के तहत, जिसे 1955 के एक अधिनियम द्वारा प्रबलित किया गया।

✖ संविधान की अनुसूचियों के तहत अस्पृश्यता को समाप्त कर दिया गया था।

✖ संविधान की अनुसूचियों के तहत अस्पृश्यता का न ही उन्मूलन किया गया था और न ही इसे समाप्त किया गया था।

✖ संविधान की अनुसूचियों के तहत अस्पृश्यता को कानून द्वारा दंडनीय अपराध घोषित किया गया था, जिसके लिए कारावास की सजा भी हो सकती है।

Adda247 GET IT ON Google Play

Question Number : 191 Question Id : 1679435897 Question Type : MCQ Option Shuffling : Yes Display Question Number : Yes Single Line Question Option : No Option Orientation : Vertical

Correct : 1 Wrong : 0.25

1929 में अखिल भारतीय मुस्लिम सभा ने मोतीलाल नेहरू की संवैधानिक सलाहकार समिति की रिपोर्ट (1928) को खारिज कर दिया गया क्योंकि सभा ने सोचा था, कि _____

Options :

✗ इसके तहत हिंदुओं का पक्ष लिया है और एक हिंदू राज्य का निर्माण होगा।

✗ इसने मुसलमानों को निर्णय लेने के अधिकार समाप्त कर दिये थे।

✗ यह ब्रिटिश के समर्थन में अधिक था।

✓ नेहरू रिपोर्ट ने भारतीयों के बीच व्यापक संभव सहमति उत्पन्न की और पूरे-भारतीय अधिकारों और संरचनाओं पर विचार किया था, जबकि मुस्लिम सम्मेलन ने महसूस किया कि भारत की विशाल सीमा और प्रभागों को ध्यान में रखते हुए, भारतीय परिस्थितियों के लिए उपयुक्त सरकार का एकमात्र रूप संघीय प्रणाली था जिसमें संघीय राज्यों को निहित पूर्ण स्वायत्तता और अवशिष्ट शक्तियां प्राप्त हों।

Question Number : 192 Question Id : 1679435898 Question Type : MCQ Option Shuffling : Yes Display Question Number : Yes Single Line Question Option : No Option Orientation : Vertical

Correct : 1 Wrong : 0.25

मेसोपोटेमियन सभ्यता का प्रतीक कौन सी कच्ची सामग्री है?

Options :

✗ पत्थर

✓ चिकनी मिट्टी

✗ ताड़ का पत्ता

✗ लकड़ी

Question Number : 193 Question Id : 1679435899 Question Type : MCQ Option Shuffling : Yes Display Question Number : Yes Single Line Question Option : No Option Orientation : Vertical

Correct : 1 Wrong : 0.25

मेसोपोटेमिया के प्राचीन सुमेरियन द्वारा विकसित पहले लेखन की एक प्रणाली को _____ कहा जाता है।

Options :

✓ क्यूनेइफ़ॉर्म

✗ क्यूनेइफ़ॉर्मल

Adda247 GET IT ON Google Play

✖ एप्सिडल

✖ क्यूनिफ़ॉर्म

Question Number : 194 Question Id : 1679435900 Question Type : MCQ Option Shuffling : Yes Display Question Number : Yes Single Line Question Option : No Option Orientation : Vertical

Correct : 1 Wrong : 0.25

दक्षिणी मेसोपोटामिया के शुरुआती शहर _____ थे।

Options :

✖ उरुक और किश

✖ इरिडु और बेबीलोनिया

✔ इरिडु, उरुक, बैड-तिबिरा, निप्पुर और किश

✖ निप्पुर और किश

Question Number : 195 Question Id : 1679435901 Question Type : MCQ Option Shuffling : Yes Display Question Number : Yes Single Line Question Option : No Option Orientation : Vertical

Correct : 1 Wrong : 0.25

रॉबर्ट मैककॉर्मिक एडम्स और हंस निसन के सर्वेक्षणों से पता चला है, कि _____

Options :

✖ मेसोपोटामियन बस्तियां धीरे-धीरे शहरी समूह में स्थानांतरित हो गईं थीं।

✔ कैसे मेसोपोटामियन बस्तियों के सापेक्ष आकार और संख्या धीरे-धीरे बदल गई: छोटी या बहुत छोटी बस्तियों की संख्या व्यापक से कम होती गई, जबकि बड़ी जगहों की संख्या में वृद्धि होती गयी।

✖ छोटी या बहुत छोटी बस्तियों की संख्या बहुत तेजी से बढ़ी।

✖ छोटी बस्तियां अचानक समाप्त हो गयीं।

Question Number : 196 Question Id : 1679435902 Question Type : MCQ Option Shuffling : Yes Display Question Number : Yes Single Line Question Option : No Option Orientation : Vertical

Correct : 1 Wrong : 0.25

मेसोपोटेमियन शहरीकरण का स्पष्ट संकेत _____ पर देखा जा सकता है।

Options :

निप्पुर

इरिडु

उरुक और किश

✔ उरुक VI से IV स्तर

Question Number : 197 Question Id : 1679435903 Question Type : MCQ Option Shuffling : Yes Display Question Number : Yes Single Line Question Option : No Option Orientation : Vertical

Correct : 1 Wrong : 0.25

उत्तर-काल के मेसोपोटामियन शहरीकरण में _____ को देखा जा सकता है।

Options :

ऊंटों की उपस्थिति

जलनिकास नहर

छोटी बस्तियां

✔ इमारतों के आकार में बहुत तीव्र वृद्धि

Question Number : 198 Question Id : 1679435904 Question Type : MCQ Option Shuffling : Yes Display Question Number : Yes Single Line Question Option : No Option Orientation : Vertical

Correct : 1 Wrong : 0.25

मेसोपोटामियन मंदिर:

Options :

✔ आयताकार भवन थे, जो 275 से 175 फीट का क्षेत्रफल कवर करते थे।

आकार में गोल थे

आकार में षट्कोणीय थे

आकार में वर्गाकार थे

Question Number : 199 Question Id : 1679435905 Question Type : MCQ Option Shuffling : Yes Display Question Number : Yes Single Line Question Option : No Option Orientation : Vertical

Correct : 1 Wrong : 0.25

ओमान तट और सिंधु क्षेत्र के साथ मेसोपोटामियन व्यापार के लिए एक सैंधव व्यापारिक केन्द्र _____ था।

Adda247 GET IT ON Google Play

Options :

✔ दिलमुन का अजीरा

✖ बार्बरिकोन

✖ निशापुर

✖ बैरीगाज़ा

Question Number : 200 Question Id : 1679435906 Question Type : MCQ Option Shuffling : Yes Display Question Number : Yes Single Line Question Option : No Option Orientation : Vertical

Correct : 1 Wrong : 0.25

हाल के ग्रंथों में, ओमान और सिंधु क्षेत्र को किस नाम से जाना जाता है?

Options :

✔ मगन और मेलुहा

✖ ओम किप्पुर और तिलग्रथ

✖ बैड किम्बेश और मेलुहा

✖ लूगलजागेसी और लागाश

Adda247

Subject Related

Group Number :	11
Group Id :	16794382
Group Maximum Duration :	0
Group Minimum Duration :	0
Revisit allowed for view? :	No
Revisit allowed for edit? :	No
Break time:	0
Group Marks:	20

Subject Related

Section Id :	167943141
Section Number :	1
Section type :	Online
Mandatory or Optional:	Mandatory
Number of Questions:	20
Number of Questions to be attempted:	20

Section Marks:	20
Display Number Panel:	Yes
Group All Questions:	No

Sub-Section Number:	1
Sub-Section Id:	167943333
Question Shuffling Allowed :	Yes

Question Number : 201 Question Id : 1679435907 Question Type : MCQ Option Shuffling : Yes Display Question Number : Yes Single Line Question Option : No Option Orientation : Vertical

Correct : 1 Wrong : 0.25

मेसोपोटामिया के इतिहास में वर्ष 2350 B.C. एक महत्वपूर्ण क्षण था, क्योंकि _____

Options :

✗ नदियां सूख गईं थी और व्यापार पहली बार प्रभावित हुआ था।

✓ पहली बार, मेसोपोटामियन मिट्टी पर एक साम्राज्य का उत्थान हुआ। उस साम्राज्य की संचालक शक्ति अक्काडियन्स थे।

✗ मेसोपोटामियन सभ्यता को निरंतर आक्रमण का सामना करना पड़ा।

✗ बाढ़ ने इसके सभी शहरों को नष्ट कर दिया था।

Question Number : 202 Question Id : 1679435908 Question Type : MCQ Option Shuffling : Yes Display Question Number : Yes Single Line Question Option : No Option Orientation : Vertical

Correct : 1 Wrong : 0.25

अक्कडियन के पहले शासक का नाम क्या था?

Options :

✗ टिलग्राथ पिल्सर

✗ हेराक्लीटस

✗ युस्बियस

✓ सारगोन

Question Number : 203 Question Id : 1679435909 Question Type : MCQ Option Shuffling : Yes Display Question Number : Yes Single Line Question Option : No Option Orientation : Vertical

Correct : 1 Wrong : 0.25

अक्कडियन किसके समकालीन थे?

Options :

Adda247 GET IT ON Google Play

✔ सुमेर निवासियों

✖ बेबीलोन निवासियों

✖ प्रारंभिक मेसापोटेमियनों

✖ बहुत प्रारंभिक हड़प्पावासियों

Question Number : 204 Question Id : 1679435910 Question Type : MCQ Option Shuffling : Yes Display Question Number : Yes Single Line Question Option : No Option Orientation : Vertical

Correct : 1 Wrong : 0.25

अपने स्वरूप में, मेसोपोटामिया निम्नलिखित में से क्या था?

Options :

✖ मिश्रित सभ्यता

✔ बहुजातीय सभ्यता, जिसमें कई विविध तत्व और लोग शामिल हैं

✖ केंद्रीकृत साम्राज्य

✖ सजातीय

Question Number : 205 Question Id : 1679435911 Question Type : MCQ Option Shuffling : Yes Display Question Number : Yes Single Line Question Option : No Option Orientation : Vertical

Correct : 1 Wrong : 0.25

एक परमाणु ब्रह्मांड की अवधारणा पहली बार ग्रीस में किसके काम के माध्यम से प्रस्तुत की गई थी?

Options :

✔ डेमोक्रिटस और लियूस्पिस

✖ हेराक्लीटस

✖ आर्गन

✖ थेल्स

Question Number : 206 Question Id : 1679435912 Question Type : MCQ Option Shuffling : Yes Display Question Number : Yes Single Line Question Option : No Option Orientation : Vertical

Correct : 1 Wrong : 0.25

भौतिकी और अभियांत्रिकी में प्रारंभिक काम में कौन अग्रणी था?

Options :

✔ सायराक्यूज़ की ग्रीक कॉलोनी के आर्किमिडीज़ द्वारा अन्यों के साथ संचालित था

✖ डेमोक्रिटस

✖ थेमिस्टोकल्स

✖ यूक्लिड

Question Number : 207 Question Id : 1679435913 Question Type : MCQ Option Shuffling : Yes Display Question Number : Yes Single Line Question Option : No Option Orientation : Vertical

Correct : 1 Wrong : 0.25

कौन सा सागर ग्रीस के चारों ओर **नहीं** है?

Options :

✖ एजियन सागर

✖ भूमध्य सागर

✔ अक्कडियन सागर

✖ आयोनियन सागर

Question Number : 208 Question Id : 1679435914 Question Type : MCQ Option Shuffling : Yes Display Question Number : Yes Single Line Question Option : No Option Orientation : Vertical

Correct : 1 Wrong : 0.25

पदनाम हेलास किससे लिया गया है?

Options :

✖ हेलेनिक, मध्य ग्रीस में एक पर्वत

✔ हेलन, इयूकेलियन और पाइरहा का पुत्र, जो ओविड की कहानी दी ग्रेट फ्लड इन हिज मेटामोर्फोस में शामिल हैं।

✖ हेलीओस, सूर्य भगवान

✖ हेला, समृद्धि की यूनानी देवी

Question Number : 209 Question Id : 1679435915 Question Type : MCQ Option Shuffling : Yes Display Question Number : Yes Single Line Question Option : No Option Orientation : Vertical

Adda247 GET IT ON Google Play

Correct : 1 Wrong : 0.25

कौन सी सभ्यता प्राचीन ग्रीस का हिस्सा **नहीं** थी?

Options :

✗ मीनोअन सभ्यता

✗ साइक्लेडिक सभ्यता

✓ एजियन सभ्यता

✗ माइसेनियोन सभ्यता

Question Number : 210 Question Id : 1679435916 Question Type : MCQ Option Shuffling : Yes Display Question Number : Yes Single Line Question Option : No Option Orientation : Vertical

Correct : 1 Wrong : 0.25

ग्रीस में पुरातन काल (800-500 BCE) की विशेषता _____ है।

Options :

✓ एक शहरी-राज्य या पोलिस के रूप में स्थापित राजतंत्रों के अपेक्षा गणराज्यों (जो, एथेंस में, लोकतंत्रीय शासन की शुरूआत थी) की शुरूआत

✗ एक उच्च सांख्यिकी नियम

✗ वैधानिक तंत्र की संस्था

✗ एक शहरी-राज्य या पोलिस के साथ-साथ वैधानिक तंत्र की संस्था रूप में स्थापित राजतंत्रों के अपेक्षा गणराज्यों (जो, एथेंस में, लोकतंत्रीय शासन की शुरूआत थी) की शुरूआत; और वैधानिक तंत्र की संस्था

Question Number : 211 Question Id : 1679435917 Question Type : MCQ Option Shuffling : Yes Display Question Number : Yes Single Line Question Option : No Option Orientation : Vertical

Correct : 1 Wrong : 0.25

निम्नलिखित में से कौन सा शहर एथेंस का विरोधी था?

Options :

✗ नोसोस

✗ रोड्स

✗ नैक्सॉस

✓ स्पार्टा

Adda247 GET IT ON Google Play

Question Number : 212 Question Id : 1679435918 Question Type : MCQ Option Shuffling : Yes Display Question Number : Yes Single Line Question Option : No Option Orientation : Vertical

Correct : 1 Wrong : 0.25

पेलोपोनैसियन लीग _____ थी।

Options :

✗ ग्रीक शहरी शासन का फारसियों के विरूद्ध एक आक्रामक गठबंधन

✓ डेलियन लीग के विरूद्ध एक रक्षात्मक गठबंधन

✗ ग्रीस के मुख्य भू-भाग के विरूद्ध ग्रीक द्वीपों का गठबंधन

✗ ग्रीक वाणिज्यिक हितों को बढ़ावा देने के लिए गठित एक लीग

Question Number : 213 Question Id : 1679435919 Question Type : MCQ Option Shuffling : Yes Display Question Number : Yes Single Line Question Option : No Option Orientation : Vertical

Correct : 1 Wrong : 0.25

एथेंस और स्पार्टा के पतन के बाद शक्ति शून्यता (वेक्यूम) को किसने भरा था?

Options :

✗ एक विनाशकारी बाढ़ के बाद कमजोर हो चुके ग्रीस पर मैसेडोनिया के अलेक्जेंडर I ने

✗ मैसेडोनिया के अनैक्सीमैंडर ने

✓ 338 BCE चायरोनिया की लड़ाई में एथेनियन शक्तियों और उनके सहयोगियों पर जीत के बाद मैसेडोन के फिलिप II (382-336 BCE) ने

✗ मैसेडोन के फिलिप I ने

Question Number : 214 Question Id : 1679435920 Question Type : MCQ Option Shuffling : Yes Display Question Number : Yes Single Line Question Option : No Option Orientation : Vertical

Correct : 1 Wrong : 0.25

हेलेनिस्टिक युग वह अवधि है जिसके दौरान _____

Options :

✗ उत्तर-काल के ग्रीक फारसियों के साथ लड़े थे।

✓ अलेक्जेंडर के साम्राज्य को चार जनरलों के बीच बांटा गया था और उन चारों के अधीन आने वाले क्षेत्रों में ग्रीक विचार और संस्कृति प्रभावी हो गयी थी।

Adda247 GET IT ON Google Play

✖ शुरुआती ग्रीकों ने ससानियों से युद्ध लड़ा।

✖ एथेनियन साम्राज्य ने ससानिद साम्राज्य से युद्ध लड़ा।

Question Number : 215 Question Id : 1679435921 Question Type : MCQ Option Shuffling : Yes Display Question Number : Yes Single Line Question Option : No Option Orientation : Vertical

Correct : 1 Wrong : 0.25

रोमन साम्राज्य द्वारा निम्नलिखित में से कौन सा कार्य **नहीं** किया गया था?

Options :

✖ अधिकांश महाद्वीपीय यूरोप, ब्रिटेन, पश्चिमी एशिया के काफी भाग, उत्तरी अफ्रीका और मेडिटेरेनियन द्वीपों में से अधिकांश को समेटना

✖ मूर्तिपूजा, दार्शनिक मान्यताओं और प्रारंभिक ईसाई धर्म के मिश्रण का अनुसरण

✖ पश्चिमी कैलेंडर जारी करना

✔ अन्य विकल्पों में से कोई नहीं

Question Number : 216 Question Id : 1679435922 Question Type : MCQ Option Shuffling : Yes Display Question Number : Yes Single Line Question Option : No Option Orientation : Vertical

Correct : 1 Wrong : 0.25

ग्रीस को रोम के संरक्षित राज्य का दर्जा कब दिया गया था?

Options :

✔ 146 BCE

✖ 168 BCE

✖ 141 BCE

✖ 167 BCE

Question Number : 217 Question Id : 1679435923 Question Type : MCQ Option Shuffling : Yes Display Question Number : Yes Single Line Question Option : No Option Orientation : Vertical

Correct : 1 Wrong : 0.25

31 BCE में, ओक्टेवियन सीज़र ने एक्टियम की लड़ाई में मार्क एंटनी और क्लियोपेट्रा पर अपनी जीत के बाद रोम के प्रांत के रूप में _____ पर कब्जा कर लिया था।

Options :

✖ गॉल

✖ इंग्लैंड

✖ जर्मेनिआ

✔ ग्रीस

Question Number : 218 Question Id : 1679435924 Question Type : MCQ Option Shuffling : Yes Display Question Number : Yes Single Line Question Option : No Option Orientation : Vertical

Correct : 1 Wrong : 0.25

ऑगस्टस सीज़र का मूल नाम _____ था।

Options :

✖ जूलियस

✔ ओक्टेवियन सीज़र

✖ मार्कस

✖ एंटोनियस सीज़र

Question Number : 219 Question Id : 1679435925 Question Type : MCQ Option Shuffling : Yes Display Question Number : Yes Single Line Question Option : No Option Orientation : Vertical

Correct : 1 Wrong : 0.25

पहला रोमन सम्राट _____ था।

Options :

✖ टिबेरियस

✖ जूलियस

✖ नीरो

✔ ऑगस्टस

Question Number : 220 Question Id : 1679435926 Question Type : MCQ Option Shuffling : Yes Display Question Number : Yes Single Line Question Option : No Option Orientation : Vertical

Correct : 1 Wrong : 0.25

रोमन प्रभुत्व की कई विरासतों में निम्नलिखित में से कौन सा शामिल था?

Options :

✖ लाल सागर व्यापार पर कब्जा

Adda247 GET IT ON Google Play

✖ रोमांस भाषा (इतालवी, फ्रांसीसी, स्पेनिश, पुर्तगाली और रोमानियाई), जो लैटिन से लिए गए थे, का व्यापक उपयोग, आधुनिक पश्चिमी वर्णमाला, कैलेंडर और ईसाई धर्म का विश्व के एक प्रमुख धर्म के रूप में उदय

✖ रोम-भारत व्यापार

✔ अन्य विकल्पों में से सभी

Subject Related

Group Number :	12
Group Id :	16794383
Group Maximum Duration :	0
Group Minimum Duration :	0
Revisit allowed for view? :	No
Revisit allowed for edit? :	No
Break time:	0
Group Marks:	20

Subject Related

Section Id :	167943142
Section Number :	1
Section type :	Online
Mandatory or Optional:	Mandatory
Number of Questions:	20
Number of Questions to be attempted:	20
Section Marks:	20
Display Number Panel:	Yes
Group All Questions:	No

Sub-Section Number:	1
Sub-Section Id:	167943334
Question Shuffling Allowed :	Yes

Question Number : 221 Question Id : 1679435927 Question Type : MCQ Option Shuffling : Yes Display Question Number : Yes Single Line Question Option : No Option Orientation : Vertical

Correct : 1 Wrong : 0.25

पैगंबर मुहम्मद (570-632 CE) को क्या कार्य सौंपा गया था?

Options :

✖ ईश्वरोक्ति का संदेश देना

✖ व्यापार और शिल्प के लिए आर्थिक सहायता और संगठन प्रदान करना

Adda247 GET IT ON Google Play

✖ इस्लाम के नैतिक नियमों को स्थापित करना

✔ ईश्वरोक्ति का संदेश देना और इस्लाम के नैतिक नियमों को स्थापित करना

Question Number : 222 Question Id : 1679435928 Question Type : MCQ Option Shuffling : Yes Display Question Number : Yes Single Line Question Option : No Option Orientation : Vertical

Correct : 1 Wrong : 0.25

व्यापक स्तर पर पैगंबर मुहम्मद के परिभाषित पहलू निम्न में से कौनसा/से था/थे?

Options :

✖ जिहाद

✖ व्यापार और वाणिज्य एक पवित्र कर्तव्य के रूप में देखना

✖ न्यायोचित शासक का शासन

✔ विश्वास के 'स्तंभ': ईश्वर और उसके पैगंबर से मिलना, अनुष्ठान प्रार्थना, भेंट चढ़ाना, उपवास और तीर्थयात्रा करना

Question Number : 223 Question Id : 1679435929 Question Type : MCQ Option Shuffling : Yes Display Question Number : Yes Single Line Question Option : No Option Orientation : Vertical

Correct : 1 Wrong : 0.25

शरिया (शर या 'दी वे' से) _____ है।

Options :

✔ पैगंबर मुहम्मद के समय के दौरान और उसके बाद, मूल रूपरेखा से उत्पन्न मानक मार्गदर्शन का निकाय

✖ नियमों का एक सेट

✖ स्थायी रूप से अंकित नियम

✖ धार्मिक निष्ठा की एक प्रणाली

Question Number : 224 Question Id : 1679435930 Question Type : MCQ Option Shuffling : Yes Display Question Number : Yes Single Line Question Option : No Option Orientation : Vertical

Correct : 1 Wrong : 0.25

_____ पर अरब के कब्जे ने धर्मयुद्ध प्रारंभ कर दिया था।

Options :

✖ लेबनान

✔ जेरूसलम

Adda247 GET IT ON Google Play

✖ सीरिया

✖ बीजान्टियम

Question Number : 225 Question Id : 1679435931 Question Type : MCQ Option Shuffling : Yes Display Question Number : Yes Single Line Question Option : No Option Orientation : Vertical

Correct : 1 Wrong : 0.25

ओटोमन तुर्क से कॉन्स्टेंटिनोपल कब पराजित हुए थे?

Options :

✖ 29 मई, 1456

✔ 29 मई, 1453

✖ 2 जून, 1204

✖ 3 नवंबर, 1492

Question Number : 226 Question Id : 1679435932 Question Type : MCQ Option Shuffling : Yes Display Question Number : Yes Single Line Question Option : No Option Orientation : Vertical

Correct : 1 Wrong : 0.25

मध्य एशियाई की खानाबदोश संस्कृति पर किस लेखक ने लिखा है?

Options :

✖ फिलिप एश्टौन

✖ कार्लो निकोलो

✖ मारियो प्रेटो

✔ ओवेन लट्टिमोर

Question Number : 227 Question Id : 1679435933 Question Type : MCQ Option Shuffling : Yes Display Question Number : Yes Single Line Question Option : No Option Orientation : Vertical

Correct : 1 Wrong : 0.25

मंगोल कौन थे?

Options :

✖ कृषिविशेषज्ञ

Adda247 GET IT ON Google Play

✖ प्रारंभ में घोड़ों का पालन-पोषण करने वाले खानाबदोश लोग

✖ चरवाहे

✔ प्रारंभ में घोड़ों का पालन-पोषण करने वाले खानाबदोश लोग और चरवाहे

Question Number : 228 Question Id : 1679435934 Question Type : MCQ Option Shuffling : Yes Display Question Number : Yes Single Line Question Option : No Option Orientation : Vertical

Correct : 1 Wrong : 0.25

सामंतवाद के बारे में निम्न में से क्या सही है?

Options :

✔ यह एक भूमि आधारित सामाजिक, आर्थिक और राजनीतिक व्यवस्था है।

✖ यह वणिकवाद के लिए प्रतिरोधी नहीं है।

✖ यह एक ऐसी प्रणाली है जिसमें सभी नियंत्रण राजा के पास होता है।

✖ यह एक पितृत्व प्रणाली है।

Question Number : 229 Question Id : 1679435935 Question Type : MCQ Option Shuffling : Yes Display Question Number : Yes Single Line Question Option : No Option Orientation : Vertical

Correct : 1 Wrong : 0.25

सामंती संबंध में क्या शामिल होता है?

Options :

✖ गणतंत्रवादी भावना

✖ आर्थिक संबंध

✖ सामाजिक, राजनीतिक, धार्मिक, कानूनी और नैतिक क्षेत्र

✔ आर्थिक संबंध; और सामाजिक, राजनीतिक, धार्मिक, कानूनी और नैतिक क्षेत्र

Question Number : 230 Question Id : 1679435936 Question Type : MCQ Option Shuffling : Yes Display Question Number : Yes Single Line Question Option : No Option Orientation : Vertical

Correct : 1 Wrong : 0.25

सामंतवाद के संबंध में क्या सही **नहीं** है?

Options :

Adda247 GET IT ON Google Play

✔ इसने राजभक्ति के पश्चिमी तत्त्वज्ञान को अपनाया

✖ इसने भूमि को सभी संबंधों का आधार बनाया

✖ इसने कृषि को मुख्य कार्य बना दिया

✖ इसमें कस्बों की तुलना में अधिक गांव थे

Question Number : 231 Question Id : 1679435937 Question Type : MCQ Option Shuffling : Yes Display Question Number : Yes Single Line Question Option : No Option Orientation : Vertical

Correct : 1 Wrong : 0.25

परिवर्तन वाद-विवाद किसे संदर्भित करता है?

Options :

✖ कृषि पूंजीवाद से वाणिज्यिक पूंजीवाद में परिवर्तन

✔ सामंतवाद से पूंजीवाद में परिवर्तन

✖ कृषि से व्यापार में परिवर्तन

✖ गणतंत्रवाद से एक राजतन्त्र में परिवर्तन

Question Number : 232 Question Id : 1679435938 Question Type : MCQ Option Shuffling : Yes Display Question Number : Yes Single Line Question Option : No Option Orientation : Vertical

Correct : 1 Wrong : 0.25

सामंतवाद से पूंजीवाद में परिवर्तन पर निम्नलिखित में से कौन से लेखक ने लिखा था?

Options :

✖ फर्नांड ब्रुडेल

✖ गेब्रियल फेरेंड

✔ पॉल एम. स्वीज़ी

✖ रोनाल्ड ला हाये

Question Number : 233 Question Id : 1679435939 Question Type : MCQ Option Shuffling : Yes Display Question Number : Yes Single Line Question Option : No Option Orientation : Vertical

Correct : 1 Wrong : 0.25

मॉरीस डोब द्वारा निम्नलिखित में से कौन सी पुस्तक लिखी गई थी?

Options :

✗ इंडिया इन दी वर्ल्ड इकॉनमी

✗ दी राइज़ ऑफ़ कैपिटलिस्ट एग्रीकल्चर

✗ कमर्शियल कैपिटलिज्म इन इंग्लैंड

✓ स्टडीज इन दी डेवलपमेंट ऑफ़ कैपिटलिज्म

Question Number : 234 Question Id : 1679435940 Question Type : MCQ Option Shuffling : Yes Display Question Number : Yes Single Line Question Option : No Option Orientation : Vertical

Correct : 1 Wrong : 0.25

निम्नलिखित में से कौन सा राजा प्रारंभिक सामंत व्यवस्था से घनिष्ठ रूप से जुड़ा हुआ था?

Options :

✗ बर्बरोस्सा

✓ चार्लमैग्ने

✗ चार्ल्स V

✗ हेनरी ट्यूडर

Question Number : 235 Question Id : 1679435941 Question Type : MCQ Option Shuffling : Yes Display Question Number : Yes Single Line Question Option : No Option Orientation : Vertical

Correct : 1 Wrong : 0.25

सामंतवाद की मध्यावधि में क्या देखा गया था?

Options :

✓ प्रौद्योगिकी में क्रांति

✗ परिवहन में क्रांति

✗ एक राजशाही क्रांति जिसने शक्ति के संकेंद्रण की ओर अग्रसर किया

✗ यूरोप में बड़े स्तर के शहरों की उपस्थिति

Adda247 GET IT ON Google Play

Question Number : 236 Question Id : 1679435942 Question Type : MCQ Option Shuffling : Yes Display Question Number : Yes Single Line Question Option : No Option Orientation : Vertical
Correct : 1 Wrong : 0.25

मध्यकालीन चर्च द्वारा लगाए गए कर को _____ कहा जाता था।

Options :

✗ गैबेल

✓ टिथे

✗ रेलिजिओसा

✗ इम्पेरियम

Question Number : 237 Question Id : 1679435943 Question Type : MCQ Option Shuffling : Yes Display Question Number : Yes Single Line Question Option : No Option Orientation : Vertical
Correct : 1 Wrong : 0.25

चुड़ैलों का शिकार और उन्हें जलाने की गतिविधियां इसके उच्चतम स्तर तक कब पहुँच गयी थी?

Options :

✗ पंद्रहवीं शताब्दी

✓ सत्रहवीं शताब्दी

✗ परवर्ती मध्यकालीन अवधि

✗ सोलहवीं शताब्दी

Adda247

Question Number : 238 Question Id : 1679435944 Question Type : MCQ Option Shuffling : Yes Display Question Number : Yes Single Line Question Option : No Option Orientation : Vertical
Correct : 1 Wrong : 0.25

गांसहोफ ने किस विषय पर लिखा था?

Options :

✗ सामंती आर्थिक संरचना

✓ सामंतीवाद के कानूनी पहलू

✗ सामंती धर्म और नैतिकता

✗ सामंती नीति

Adda247 GET IT ON Google Play

Question Number : 239 Question Id : 1679435945 Question Type : MCQ Option Shuffling : Yes Display Question Number : Yes Single Line Question Option : No Option Orientation : Vertical

Correct : 1 Wrong : 0.25

पुनर्जागरण का जन्मस्थान _____ है।

Options :

✖ फ़्राँस

✔ इटली

✖ स्पेन

✖ जर्मनी

Question Number : 240 Question Id : 1679435946 Question Type : MCQ Option Shuffling : Yes Display Question Number : Yes Single Line Question Option : No Option Orientation : Vertical

Correct : 1 Wrong : 0.25

पुनर्जागरण ने विश्व के केंद्र में _____ को रखा था।

Options :

✔ व्यक्ति के विचारों

✖ प्रकृति

✖ शहरों

✖ आविष्कारों

Adda247

Subject Related

Group Number :	13
Group Id :	16794384
Group Maximum Duration :	0
Group Minimum Duration :	0
Revisit allowed for view? :	No
Revisit allowed for edit? :	No
Break time:	0
Group Marks:	20

Subject Related

Section Id :	167943143

Section Number :	1
Section type :	Online
Mandatory or Optional:	Mandatory
Number of Questions:	20
Number of Questions to be attempted:	20
Section Marks:	20
Display Number Panel:	Yes
Group All Questions:	No

Sub-Section Number:	1
Sub-Section Id:	167943335
Question Shuffling Allowed :	Yes

Question Number : 241 Question Id : 1679435947 Question Type : MCQ Option Shuffling : Yes Display Question Number : Yes Single Line Question Option : No Option Orientation : Vertical

Correct : 1 Wrong : 0.25

निम्नलिखित में से कौन सा पुनर्जागरण के संबंध में सही है?

Options :

✖ पुनर्जागरण के दौरान चित्रकला एक कला शैली के रूप में उभरी।

✖ अधिकांश पुनर्जागरण कला का विषय धार्मिक था।

✖ यह धर्म के लिए प्रतिरोधी नहीं था लेकिन धर्म को व्यक्तिगत मामले के रूप में छोड़ दिया गया था।

✔ अन्य विकल्पों में से सभी

Question Number : 242 Question Id : 1679435948 Question Type : MCQ Option Shuffling : Yes Display Question Number : Yes Single Line Question Option : No Option Orientation : Vertical

Correct : 1 Wrong : 0.25

कलाकार मेंटेग्ना ने कहाँ चित्रकारी की थी?

Options :

✖ पडुआ का चर्च

✔ मंटुआ में गोंजागास की अदालत

✖ रोम का वेटिकन चर्च

✖ सिस्टाइन चैपल (छोटा गिरजा घर)

Question Number : 243 Question Id : 1679435949 Question Type : MCQ Option Shuffling : Yes Display Question Number : Yes Single Line Question Option : No Option Orientation : Vertical

Correct : 1 Wrong : 0.25

यूरोप से दूर विश्व की 'खोज' पंद्रहवीं शताब्दी में किसके द्वारा की गयी थी?

Options :

✔ पुर्तगाल और स्पेन

✖ पुर्तगाल

✖ स्पेन

✖ कैटलन

Question Number : 244 Question Id : 1679435950 Question Type : MCQ Option Shuffling : Yes Display Question Number : Yes Single Line Question Option : No Option Orientation : Vertical

Correct : 1 Wrong : 0.25

पुर्तगाल को मानचित्र और मानचित्रों की पुस्तक बनाने की परंपरा विरासत में किससे मिली थी?

Options :

✖ स्पेन से

✔ अरबों के रास्ते होते हुए मालोर्का के कैटलन से

✖ गणितज्ञों से

✖ साग्रेस के वैज्ञानिकों से

Question Number : 245 Question Id : 1679435951 Question Type : MCQ Option Shuffling : Yes Display Question Number : Yes Single Line Question Option : No Option Orientation : Vertical

Correct : 1 Wrong : 0.25

पुर्तगाल के प्रिंस हेनरी ने आविष्कार परियोजना के लिए एक प्रयोगशाला की स्थापना कहाँ की थी?

Options :

✖ लागोस

✔ साग्रेस

✖ लिस्बन

✖ टैगस

Adda247 GET IT ON Google Play

Question Number : 246 Question Id : 1679435952 Question Type : MCQ Option Shuffling : Yes Display Question Number : Yes Single Line Question Option : No Option Orientation : Vertical

Correct : 1 Wrong : 0.25

क्रिस्टोफर कोलंबस की समुद्र-यात्रा को किसने वित्त पोषित किया था?

Options :

✗ जेनोवा गणराज्य

✓ रानी इसाबेला और स्पेन के राजा फर्डिनेंड

✗ ऐरागॉन के राजा फर्डिनेंड

✗ कॉर्सिका में काल्वी

Question Number : 247 Question Id : 1679435953 Question Type : MCQ Option Shuffling : Yes Display Question Number : Yes Single Line Question Option : No Option Orientation : Vertical

Correct : 1 Wrong : 0.25

प्रोटेस्टेंट सुधार का प्रारंभिक प्रचारक _____ था।

Options :

✗ अगस्टे कैल्विन

✗ जॉन ऑफ प्रेस्बिटर

✓ मार्टिन लूथर

✗ जॉन नॉक्स

Adda247

Question Number : 248 Question Id : 1679435954 Question Type : MCQ Option Shuffling : Yes Display Question Number : Yes Single Line Question Option : No Option Orientation : Vertical

Correct : 1 Wrong : 0.25

जर्मनी में किसानों का युद्ध कितनी अवधि के लिए चला था?

Options :

✓ 1524-1525

✗ 1525-1530

✗ 1526-1530

✗ 1528-1530

Question Number : 249 Question Id : 1679435955 Question Type : MCQ Option Shuffling : Yes Display Question Number : Yes Single Line Question Option : No Option Orientation : Vertical
Correct : 1 Wrong : 0.25

प्रोटेस्टेंट सुधार के बारे में निम्नलिखित में से कौन सा सही **नहीं** है?

Options :

✗ इसमें भगवान के साथ प्रत्यक्ष और व्यक्तिगत सहभागिता में विश्वास था।

✗ यह कैथोलिक चर्च के वैभव और आडम्बर के साथ बँटे हुए थे।

✗ इसने बिशप और कार्डिनल के भ्रष्टाचार का विरोध किया था।

✓ इसने विशाल वेदी सजावट में विश्वास किया था।

Question Number : 250 Question Id : 1679435956 Question Type : MCQ Option Shuffling : Yes Display Question Number : Yes Single Line Question Option : No Option Orientation : Vertical
Correct : 1 Wrong : 0.25

केल्विन एक _____ सुधारक था।

Options :

✓ स्विस

✗ फ्रांसीसी

✗ बेल्जियाई

✗ अंग्रेज़ी

Question Number : 251 Question Id : 1679435957 Question Type : MCQ Option Shuffling : Yes Display Question Number : Yes Single Line Question Option : No Option Orientation : Vertical
Correct : 1 Wrong : 0.25

सुधारों के बारे में निम्नलिखित में से कौन सा सही है?

Options :

✗ इसने तंत्र-मंत्र की प्रसिद्ध समझ का बढ़ा-चढ़ाकर बयान किया।

✗ इसने चुड़ैल शिकार को लोकप्रिय बनाया।

✓ इसने लोगों के एक, एकात्मक क्रिस्चियन चर्च में रहे आस्था को हिलाया।

Adda247 GET IT ON Google Play

✖ इसने कई किसान नेताओं का उदय किया।

Question Number : 252 Question Id : 1679435958 Question Type : MCQ Option Shuffling : Yes Display Question Number : Yes Single Line Question Option : No Option Orientation : Vertical

Correct : 1 Wrong : 0.25

पूंजीवाद पहली बार कहाँ देखा गया था?

Options :

✔ पूंजीवादी कृषि के उदय के साथ इंग्लैंड में

✖ नौकरशाही पूंजीवाद के साथ स्पेन में

✖ फ्रांस में सामंती व्यवस्था में गिरावट आने में से

✖ पुर्तगाली शाही व्यवस्था में

Question Number : 253 Question Id : 1679435959 Question Type : MCQ Option Shuffling : Yes Display Question Number : Yes Single Line Question Option : No Option Orientation : Vertical

Correct : 1 Wrong : 0.25

कृषि पूंजीवाद किसका पर्याय था?

Options :

✖ एक बड़ी परिवहन क्रांति

✔ ग्रामीण इलाकों में घेराव आंदोलन

✖ नदी के यातायात में सुधार

✖ भाप का उपयोग

Question Number : 254 Question Id : 1679435960 Question Type : MCQ Option Shuffling : Yes Display Question Number : Yes Single Line Question Option : No Option Orientation : Vertical

Correct : 1 Wrong : 0.25

निम्नलिखित में से कौन सा पूंजीवाद का एक चरण **नहीं** है?

Options :

✖ व्यापारी पूंजीवाद

✔ शाही पूंजीवाद

औद्योगिक पूंजीवाद

वित्तीय पूंजीवाद

Question Number : 255 Question Id : 1679435961 Question Type : MCQ Option Shuffling : Yes Display Question Number : Yes Single Line Question Option : No Option Orientation : Vertical

Correct : 1 Wrong : 0.25

प्रोटो-औद्योगिकीकरण को किस नाम से भी जाना जाता है?

Options :

पुटिंग आउट सिस्टम

वर्लैग सिस्टम

काउफ सिस्टम

औद्योगिकीकरण से पहले औद्योगिकीकरण

Question Number : 256 Question Id : 1679435962 Question Type : MCQ Option Shuffling : Yes Display Question Number : Yes Single Line Question Option : No Option Orientation : Vertical

Correct : 1 Wrong : 0.25

निम्नलिखित में से किन लेखकों ने 'प्रोटो-औद्योगिकीकरण' शब्द दिया था?

Options :

हंस मेडिक, पीटर क्राइडटे, जुर्गन स्कलम्बोम

पीटर मेटकाल्फ और हंस हम्परडिंक

आमोस वेंडरबिल्ट और माइकल वुड

पीटर बर्क और सी.एच. फिलिप्स

Question Number : 257 Question Id : 1679435963 Question Type : MCQ Option Shuffling : Yes Display Question Number : Yes Single Line Question Option : No Option Orientation : Vertical

Correct : 1 Wrong : 0.25

व्यापारी पूंजीवाद किस पर आधारित था?

Options :

व्यापार, लूट और दासता

Adda247 GET IT ON Google Play

✖ कर्तव्य के रूप में व्यापार और वाणिज्य

✖ विदेशी व्यापार

✖ समुद्र से जनित वाणिज्य

Question Number : 258 Question Id : 1679435964 Question Type : MCQ Option Shuffling : Yes Display Question Number : Yes Single Line Question Option : No Option Orientation : Vertical

Correct : 1 Wrong : 0.25

औद्योगिक पूंजीवाद किस पर आधारित था?

Options :

✖ उच्च और सुरक्षात्मक शुल्क

✖ फैक्ट्री सिस्टम की भांति केंद्रीकृत उत्पादन

✖ कर मुक्त भूमि

✔ उच्च और सुरक्षात्मक शुल्क; और फैक्ट्री सिस्टम की भांति केंद्रीकृत उत्पादन

Question Number : 259 Question Id : 1679435965 Question Type : MCQ Option Shuffling : Yes Display Question Number : Yes Single Line Question Option : No Option Orientation : Vertical

Correct : 1 Wrong : 0.25

पूंजी धन से कैसे अलग है?

Options :

✖ धन खर्च करने के लिए होता है जबकि पूंजी अधिक धन बनाती है।

✖ धन जमा करने के लिए है, जबकि पूंजी खर्च करने के लिए है।

✖ धन प्रत्येक दिन उपयोग के लिए होता है, जबकि पूंजी केवल निवेश के लिए होती है।

✔ धन खर्च करने के लिए होता है जबकि पूंजी अधिक धन बनाती है; और धन प्रत्येक दिन उपयोग के लिए होती है, जबकि पूंजी केवल निवेश के लिए होती है।

Question Number : 260 Question Id : 1679435966 Question Type : MCQ Option Shuffling : Yes Display Question Number : Yes Single Line Question Option : No Option Orientation : Vertical

Correct : 1 Wrong : 0.25

वाणिज्यवाद _____ था।

Adda247 GET IT ON Google Play

Options :

✔ व्यापारी पूंजीवाद में एक प्रारंभिक चरण

✖ राष्ट्रीय आर्थिक रणनीतियों का एक हिस्सा

✖ लूट और संरक्षणवाद पे आधारित

✖ अन्य विकल्पों में से सभी

Subject Related

Group Number :	14
Group Id :	16794385
Group Maximum Duration :	0
Group Minimum Duration :	0
Revisit allowed for view? :	No
Revisit allowed for edit? :	No
Break time:	0
Group Marks:	20

Subject Related

Section Id :	167943144
Section Number :	1
Section type :	Online
Mandatory or Optional:	Mandatory
Number of Questions:	20
Number of Questions to be attempted:	20
Section Marks:	20
Display Number Panel:	Yes
Group All Questions:	No

Sub-Section Number:	1
Sub-Section Id:	167943336
Question Shuffling Allowed :	Yes

Question Number : 261 Question Id : 1679435967 Question Type : MCQ Option Shuffling : Yes Display Question Number : Yes Single Line Question Option : No Option Orientation : Vertical

Correct : 1 Wrong : 0.25

चीन को _____ अफीम युद्ध / युद्धों का सामना करना पड़ा है।

Options :

✖ तीन

Adda247 GET IT ON Google Play

✔ दो

✖ एक

✖ अन्य विकल्पों में से कोई नहीं

Question Number : 262 Question Id : 1679435968 Question Type : MCQ Option Shuffling : Yes Display Question Number : Yes Single Line Question Option : No Option Orientation : Vertical

Correct : 1 Wrong : 0.25

निम्नलिखित में से कौन सा एंग्लो-चीनी अफीम युद्धों के बारे में सही है?

Options :

✖ उन्होनें चीन को खोल दिया था।

✖ उन्होंने चीन की अभेद्यता की मिथक तोड़ दी थी।

✖ उन्होनें चीन को खोल दिया था, और मुद्रास्फीति देखि गई और उसके साथ धर्म प्रचारकों को संरक्षण मिलता भी देखा गया।

✔ उन्होंने चीन की अभेद्यता की मिथक तोड़ दी थी; और मुद्रास्फीति देखि गई और उसके साथ धर्म प्रचारकों को संरक्षण मिलता भी देखा गया।

Question Number : 263 Question Id : 1679435969 Question Type : MCQ Option Shuffling : Yes Display Question Number : Yes Single Line Question Option : No Option Orientation : Vertical

Correct : 1 Wrong : 0.25

अफीम युद्ध के बाद _____ हुआ था।

Options :

✖ बॉक्सर आंदोलन

✔ ताइपिंग विद्रोह

✖ झिंजियांग में मुस्लिम विद्रोह

✖ सौ फूल सुधार आंदोलन

Question Number : 264 Question Id : 1679435970 Question Type : MCQ Option Shuffling : Yes Display Question Number : Yes Single Line Question Option : No Option Orientation : Vertical

Correct : 1 Wrong : 0.25

ताइपिंग विद्रोह के नेता थे:

Adda247 GET IT ON Google Play

Options :

✗ ली टोंग और धार्मिक फिस्ट की सोसाइटी

✓ हंग हसू च्यूआन और ईश्वर की पूजा करने वाली उनकी सोसायटी

✗ ली हुआंग चो और हार्मोनियस हैंड की सोसायटी

✗ अन्य विकल्पों में से कोई नहीं

Question Number : 265 Question Id : 1679435971 Question Type : MCQ Option Shuffling : Yes Display Question Number : Yes Single Line Question Option : No Option Orientation : Vertical

Correct : 1 Wrong : 0.25

ताइपिंग आंदोलन कहाँ प्रारंभ हुआ था?

Options :

✗ गांसू प्रांत

✗ शेज़वान प्रांत

✗ दी हार्ट ऑफ चाइना

✓ क्वांगटन प्रांत, चीन का एक दूरस्थ दक्षिणपश्चिम कोना

Question Number : 266 Question Id : 1679435972 Question Type : MCQ Option Shuffling : Yes Display Question Number : Yes Single Line Question Option : No Option Orientation : Vertical

Correct : 1 Wrong : 0.25

ताइपिंग के बारे में निम्नलिखित में से क्या सही है?

Options :

✗ वह नानकिंग को वापस लेने के लिए अभिलाषी थे क्यों की नानकिंग की 1842 की संधि चीन के अवमान का प्रतिक थी।

✗ वह कन्फ्यूशियस और ईसाई सिद्धांतों से प्रभावित थे

✗ वह द ट्रायड जैसे गुप्त समाजों से जुड़े हुए थे

✓ अन्य विकल्पों में से सभी

Question Number : 267 Question Id : 1679435973 Question Type : MCQ Option Shuffling : Yes Display Question Number : Yes Single Line Question Option : No Option Orientation : Vertical

Correct : 1 Wrong : 0.25

क्विंग्स ने ताइपिंग विद्रोह को कब कुचल दिया था?

Options :

✔ 19 जुलाई, 1864

✖ 18 फरवरी, 1865

✖ 27 जुलाई, 1863

✖ 20 जुलाई, 1864

Question Number : 268 Question Id : 1679435974 Question Type : MCQ Option Shuffling : Yes Display Question Number : Yes Single Line Question Option : No Option Orientation : Vertical

Correct : 1 Wrong : 0.25

ताइपिंग विद्रोह के संबंध में क्या सही **नहीं** है?

Options :

✖ इसने कम्युनिस्ट भूचाल के शुरुआती झटकों को देखा था जो 1940 के दशक में चीन को निगलेगा।

✔ इसने चीन में सभी तटीय किलों पर कब्जा कर लिया था।

✖ विद्रोह के बाद शायद ही कभी क्विंग को किसी भी प्रकार के भूमि कर का भुगतान किया गया था।

✖ यह एक साम्राज्यवाद विरोधी आंदोलन था।

Question Number : 269 Question Id : 1679435975 Question Type : MCQ Option Shuffling : Yes Display Question Number : Yes Single Line Question Option : No Option Orientation : Vertical

Correct : 1 Wrong : 0.25

चीन-जापान युद्ध _____ था।

Options :

✖ हुनान में जापान द्वारा स्थापित की गई अवैध रेलवे लाइन का परिणाम

✖ कोरिया और मंचुरिया के नियंत्रण के लिए चीन और जापान के बीच संघर्ष

✖ मंचुरिया में संघर्ष के परिणाम

Adda247 GET IT ON Google Play

✔ कोरिया के नियंत्रण के लिए चीन और जापान के बीच संघर्ष

Question Number : 270 Question Id : 1679435976 Question Type : MCQ Option Shuffling : Yes Display Question Number : Yes Single Line Question Option : No Option Orientation : Vertical

Correct : 1 Wrong : 0.25

बॉक्सर विद्रोह किस अवधि के बीच हुआ था?

Options :

✖ 1898-1900

✖ 1898-1899

✔ 1899-1901

✖ 1900-1901

Question Number : 271 Question Id : 1679435977 Question Type : MCQ Option Shuffling : Yes Display Question Number : Yes Single Line Question Option : No Option Orientation : Vertical

Correct : 1 Wrong : 0.25

बॉक्सर विद्रोह के पीछे क्या कारण था/ थे?

Options :

✖ ब्रिटेन और रूस के इंपीरियल डिज़ाइन (शाही मनसूबे)

✖ प्रभावित करने वाले विदेशी क्षेत्रों के विकास के कारण गंभीर सूखा और अकाल

✔ ब्रिटेन और रूस के इंपीरियल डिज़ाइन (शाही मनसूबे); और प्रभावित करने वाले विदेशी क्षेत्रों के विकास के कारण गंभीर सूखा और अकाल

✖ अन्य विकल्पों में से कोई नहीं

Question Number : 272 Question Id : 1679435978 Question Type : MCQ Option Shuffling : Yes Display Question Number : Yes Single Line Question Option : No Option Orientation : Vertical

Correct : 1 Wrong : 0.25

अष्ठ-राष्ट्र गठबंधन –1900 के ग्रीष्मकाल में बॉक्सर विद्रोह को दबाने के लिए स्थापित एक अंतरराष्ट्रीय सैन्य गठबंधन – में निम्नलिखित में से कौन - कौन शामिल थे?

Options :

✖ जापान, रूस, ब्रिटेन, फ्रांस, संयुक्त राज्य अमेरिका, जर्मनी, इटली और ऑस्ट्रिया

✔ जापान, रूस, ब्रिटेन, फ्रांस, संयुक्त राज्य अमेरिका, जर्मनी, इटली और ऑस्ट्रो-हंगरी साम्राज्य

Adda247 GET IT ON Google Play

✖ जापान, रूस, ब्रिटेन, फ्रांस, संयुक्त राज्य अमेरिका, जर्मनी, इटली और पुर्तगाली साम्राज्य

✖ जापान, रूस, ब्रिटेन, फ्रांस, संयुक्त राज्य अमेरिका, जर्मनी, इटली और स्पेन

Question Number : 273 Question Id : 1679435979 Question Type : MCQ Option Shuffling : Yes Display Question Number : Yes Single Line Question Option : No Option Orientation : Vertical

Correct : 1 Wrong : 0.25

राष्ट्रवादी चीन की स्थापना के लिए तत्काल पृष्ठभूमि क्या थी?

Options :

✖ 1901-11 के बीच होने वाले सैन्य सुधार

✔ अक्टूबर 1911 में नयी सेना (नई आर्मी), जिसके अफसर क्विंगस के समर्थन में नहीं थे, द्वारा वुहान में किया गया विद्रोह

✖ सून यत-सेन द्वारा 1905 में स्थापित क्रांतिकारी गठबंधन

✖ शहर में क्विंग विरोधी भावना

Question Number : 274 Question Id : 1679435980 Question Type : MCQ Option Shuffling : Yes Display Question Number : Yes Single Line Question Option : No Option Orientation : Vertical

Correct : 1 Wrong : 0.25

1917-23 के मई फॉर्थ आंदोलन के संबंध में कौन सा सही **नहीं** है?

Options :

✖ यह वर्साय की संधि और गठबंधन द्वारा जापान के साथ किए गए अनुकूल व्यहवार के लिए एक प्रतिक्रिया थी।

✔ यह मुख्य रूप से ग्रामीण इलाकों में देखा जाने वाला एक किसान आंदोलन था।

✖ इसमें क्विंग विरोधी भावनाओं का साम्राज्यवाद विरोधी भावनाओं में संचालित होना देखा गया था।

✖ यह युद्ध-विरोधी गतिविधियों के साथ साम्यवाद का अग्रदूत था।

Question Number : 275 Question Id : 1679435981 Question Type : MCQ Option Shuffling : Yes Display Question Number : Yes Single Line Question Option : No Option Orientation : Vertical

Correct : 1 Wrong : 0.25

निम्नलिखित में से कौन सा जापान के संबंध में सही **नहीं** है?

Options :

Adda247 GET IT ON Google Play

✖ इसने एक सामंती कृषि समाज को 100 वर्षों की अवधि के भीतर एक औद्योगिक समाज में बदल दिया था।

✖ इसके पास प्राकृतिक संसाधनों की कमी थी, फिर भी इसका द्वितीय विश्व युद्ध में हार के बाद भी आर्थिक विकास के माध्यम से तेजी से उत्थान हुआ था।

✔ इसने उदारवाद के पश्चिमी दर्शन को अपनाया था।

✖ इसने पश्चिमी पद्धतियों के अनुसार विज्ञान, प्रौद्योगिकी, संवैधानिक राजशाही और सेना को अपनाया था।

Question Number : 276 Question Id : 1679435982 Question Type : MCQ Option Shuffling : Yes Display Question Number : Yes Single Line Question Option : No Option Orientation : Vertical

Correct : 1 Wrong : 0.25

जापान में 4 बड़े द्वीप हैं: होन्शू, होक्काइडो, शिकोकू और क्यूशू। इनमें से किसमें मुख्य जापानी संस्कृति पायी जाती है और इसके मुख्य शहर स्थापित हैं?

Options :

✖ होक्काइडो

✖ क्यूशू

✔ होन्शू

✖ शिकोकू

Adda247

Question Number : 277 Question Id : 1679435983 Question Type : MCQ Option Shuffling : Yes Display Question Number : Yes Single Line Question Option : No Option Orientation : Vertical

Correct : 1 Wrong : 0.25

जापान की अर्थव्यवस्था के बारे में निम्नलिखित में से कौन सा सही **नहीं** है?

Options :

✖ इसकी मुख्य फसल चावल

✖ यह विश्व का शीर्ष मछली पकड़ने वाला देश है

✔ जापान में भूकंप आते रहते हैं लेकिन बारिश बहुत कम होती है

✖ यहां एक छोटी सी जगह पर केंद्रित कंटेनर और समुद्री शिपिंग के लिए बंदरगाहों की सबसे बड़ी संख्या मौजूद है

Question Number : 278 Question Id : 1679435984 Question Type : MCQ Option Shuffling : Yes Display Question Number : Yes Single Line Question Option : No Option Orientation : Vertical

Correct : 1 Wrong : 0.25

कमोडोर पेरी सबसे पहले येडो खाड़ी में _____ में उतरी थी।

Options :

✗ 4 फरवरी, 1854

✗ 21 अगस्त, 1853

✓ 8 जुलाई, 1853

✗ 3 जुलाई, 1853

Question Number : 279 Question Id : 1679435985 Question Type : MCQ Option Shuffling : Yes Display Question Number : Yes Single Line Question Option : No Option Orientation : Vertical

Correct : 1 Wrong : 0.25

कानागावा की संधि, जिसने जापान के 'उद्घाटन' कोचिन्हांकित किया, पर कब हस्ताक्षर किए गए थे?

Options :

✗ 28 मार्च, 1854

✗ 2 अप्रैल, 1854

✗ 30 मार्च, 1854

✓ 31 मार्च, 1854

Question Number : 280 Question Id : 1679435986 Question Type : MCQ Option Shuffling : Yes Display Question Number : Yes Single Line Question Option : No Option Orientation : Vertical

Correct : 1 Wrong : 0.25

जापानी सम्राट जिन्होंने मेजी, या प्रबुद्ध शासक, का खिताब स्वीकृत किया था,उनका नाम ___ था।

Options :

✗ मासाहिरो

✓ मुतसूहितो

✗ हीरोहितो

✗ शीगेरू ऑकिनावा

Subject Related

Group Number :	15
Group Id :	16794386
Group Maximum Duration :	0
Group Minimum Duration :	180
Revisit allowed for view? :	No
Revisit allowed for edit? :	No
Break time:	0
Group Marks:	20

Subject Related

Section Id :	167943145
Section Number :	1
Section type :	Online
Mandatory or Optional:	Mandatory
Number of Questions:	20
Number of Questions to be attempted:	20
Section Marks:	20
Display Number Panel:	Yes
Group All Questions:	No

Sub-Section Number:	1
Sub-Section Id:	167943337
Question Shuffling Allowed :	Yes

Question Number : 281 Question Id : 1679435987 Question Type : MCQ Option Shuffling : Yes Display Question Number : Yes Single Line Question Option : No Option Orientation : Vertical

Correct : 1 Wrong : 0.25

भाषा का विकास _____ आरंभ होता है:

Options :

✗ तुतलाने की अवस्था से

✓ ध्वनि विभेदन की क्षमता आ जाने पर

✗ अनुकरण की क्षमता आ जाने से

✗ पढ़ने की क्षमता आ जाने से

Question Number : 282 Question Id : 1679435988 Question Type : MCQ Option Shuffling : Yes Display Question Number : Yes Single Line Question Option : No Option Orientation : Vertical

Correct : 1 Wrong : 0.25

प्री-मैट्रिक स्कॉलरशिप का आरंभ 'स्त्रियों की समानता के लिए शिक्षा' के लिए एक पहल है जो _____ प्रस्तावित की गई है।

Options :

Adda247 GET IT ON Google Play

✗ UNESCO (संयुक्त राष्ट्र शैक्षिक, वैज्ञानिक एवं सांस्कृतिक संगठन) द्वारा

✓ NPE (राष्ट्रीय शिक्षा नीति) द्वारा

✗ ICDS (समन्वित बाल विकास योजना) द्वारा

✗ UGC (विश्वविद्यालय अनुदान आयोग) द्वारा

Question Number : 283 Question Id : 1679435989 Question Type : MCQ Option Shuffling : Yes Display Question Number : Yes Single Line Question Option : No Option Orientation : Vertical

Correct : 1 Wrong : 0.25

ब्रॉनफ़ेनब्रेनर (Bronfenbrenner) के अनुसार, सरकार और शिक्षा परिषद बच्चों के पारिस्थितिक तंत्र के इस स्तर _____ में एक महत्वपूर्ण तत्व का का निर्माण करते हैं।

Options :

✗ क्रोनोसिस्टम (कालक्रम प्रणाली)

✗ मीज़ोसिस्टम (मध्यक्रम प्रणाली)

✗ एंडोसिस्टम (अंत:क्रम प्रणाली)

✓ एक्ज़ोसिस्टम (वाह्यक्रम प्रणाली)

Question Number : 284 Question Id : 1679435990 Question Type : MCQ Option Shuffling : Yes Display Question Number : Yes Single Line Question Option : No Option Orientation : Vertical

Correct : 1 Wrong : 0.25

शिक्षा-प्राप्ति में सुधार का स्थानांतरणीयता वैशिष्ट्य क्या है?

Options :

✗ शिक्षा-प्राप्ति के क्षैतिज प्रसार में वृद्धि करती है

✗ शिक्षा-प्राप्ति की ऊर्ध्व संरचना में वृद्धि करती है

✓ शिक्षा-प्राप्ति की कुंडलित संरचना को विस्तार देता है

✗ शिक्षा-प्राप्ति को कठिन बनाता है

Question Number : 285 Question Id : 1679435991 Question Type : MCQ Option Shuffling : Yes Display Question Number : Yes Single Line Question Option : No Option Orientation : Vertical

Correct : 1 Wrong : 0.25

परिपत्र द्वारा संदेश देना किस प्रकार का संचार है?

Options :

✔ जन संचार

✖ अ-वाचिक संचार

✖ मौखिक संचार

✖ वैयक्तिक संचार

Question Number : 286 Question Id : 1679435992 Question Type : MCQ Option Shuffling : Yes Display Question Number : Yes Single Line Question Option : No Option Orientation : Vertical

Correct : 1 Wrong : 0.25

आधारभूत वैज्ञानिक कौशल में से एक है।

Options :

✔ अवलोकन

✖ श्रवण

✖ वर्णन

✖ शिक्षण

Question Number : 287 Question Id : 1679435993 Question Type : MCQ Option Shuffling : Yes Display Question Number : Yes Single Line Question Option : No Option Orientation : Vertical

Correct : 1 Wrong : 0.25

लड़कों के सक्रिय और लड़कियों के निष्क्रिय होने की व्याख्या _____ की जाती थी ।

Options :

✔ 80 और 90 के दशक की पाठ्य-पुस्तकों में

✖ 70 के दशक के पॉलिसी प्रलेखों में

✖ 80 के दशक की सरकारी पहलों में

✖ ग्रामीण व्यवस्थाओं में

Question Number : 288 Question Id : 1679435994 Question Type : MCQ Option Shuffling : Yes Display Question Number : Yes Single Line Question Option : No Option Orientation : Vertical

Adda247 GET IT ON Google Play

Correct : 1 Wrong : 0.25

जिन छात्रों ने विज्ञान में 50% से कम अंक प्राप्त किए हैं उनके लिए शीला अतिरिक्त कक्षाओं का प्रबंध करना चाहती है। यह पता करने के लिए कि वे कौन से विद्यार्थी हैं, वह उनके बारे में एक सूची का निर्माण करेगी और _____ एक्सेल कमांड का प्रयोग करेगी

Options :

✗ एवरेज

✗ सम

✓ सॉर्ट

✗ फ़ॉर्मैट

Question Number : 289 Question Id : 1679435995 Question Type : MCQ Option Shuffling : Yes Display Question Number : Yes Single Line Question Option : No Option Orientation : Vertical

Correct : 1 Wrong : 0.25

सातवीं कक्षा का एक शिक्षक ब्लूम के वर्गीकरण के विश्लेषण के स्तर पर निर्देशात्मक उद्देश्य बताना चाहता है। वह कौन सा सही क्रियाशील शब्द है जिसे वह प्रयोग करना चाहता/चाहती है?

Options :

✗ वर्णन करना

✗ संबंधित होना

✓ न्यायसंगत बनाना

✗ पहचान करना

Adda247

Question Number : 290 Question Id : 1679435996 Question Type : MCQ Option Shuffling : Yes Display Question Number : Yes Single Line Question Option : No Option Orientation : Vertical

Correct : 1 Wrong : 0.25

समसामयिक गतिविधियों की जानकारी से अद्यतनित रहना _____ संभव है।

Options :

✗ फ़ोन पर बातचीत द्वारा

✗ टी.वी., इंटरनेट और समाचार पत्र द्वारा

✗ बातचीत द्वारा

Adda247 GET IT ON Google Play

✔ टी.वी. और समाचार पत्र द्वारा

Question Number : 291 Question Id : 1679435997 Question Type : MCQ Option Shuffling : Yes Display Question Number : Yes Single Line Question Option : No Option Orientation : Vertical

Correct : 1 Wrong : 0.25

सही विकल्प का चयन करके वाक्य पूरा करें ।

शिक्षण विधि के रूप में अनुकरण (सिमुलेशन्स) _____ स्वीकृति देता है।

Options :

✖ भूमिका अदा करने की

✖ कल्पना करने की

✔ किसी दी हुई स्थिति का अनुभव करने की

✖ कहानी पढ़ने की

Question Number : 292 Question Id : 1679435998 Question Type : MCQ Option Shuffling : Yes Display Question Number : Yes Single Line Question Option : No Option Orientation : Vertical

Correct : 1 Wrong : 0.25

राधा चाहती है कि बच्चों में वाक् ध्वनि (टोन) और भाषा के आरोह-अवरोह का यथोचित विकास हो। उसे किस विधि का प्रयोग करना चाहिए?

Options :

✖ गायन

✖ श्रवण

✔ नाटक में भागीदारी

✖ अनुकरण

Question Number : 293 Question Id : 1679435999 Question Type : MCQ Option Shuffling : Yes Display Question Number : Yes Single Line Question Option : No Option Orientation : Vertical

Correct : 1 Wrong : 0.25

सर्च इंजन में निम्नलिखित में से कौन सा URL का एक उदाहरण है?

Options :

✔ www.yahoo.com

✖ http.rediff.com

Adda247 GET IT ON Google Play

✖ Html.google.com

✖ Index.html

Question Number : 294 Question Id : 1679436000 Question Type : MCQ Option Shuffling : Yes Display Question Number : Yes Single Line Question Option : No Option Orientation : Vertical

Correct : 1 Wrong : 0.25

यदि रोहन अपनी पॉवर प्वाइंट प्रस्तुति में ध्वनि प्रभाव सम्मिलित करना चाहता है, तो उसके लिए सही क्रम क्या होगा?

Options :

✔ Open the slide (स्लाइड खोलें) - animation (एनीमेशन) - transition sound (ध्वनि का संक्रमण) - applause (करतल ध्वनि)

✖ Open the slide (स्लाइड खोलें) - animation (एनीमेशन) - custom animation (विशिष्ट एनीमेशन)- sound effects (ध्वनि प्रभाव)

✖ Place the cursor on the content (विषय-वस्तु पर कर्सर रखना) - review (पुनरावलोकन) - track changes (ट्रैक परिवर्तन)

✖ Select picture (चित्र चयन) - insert (निवेशन) - clipart (क्लिपआर्ट निवेशन)

Question Number : 295 Question Id : 1679436001 Question Type : MCQ Option Shuffling : Yes Display Question Number : Yes Single Line Question Option : No Option Orientation : Vertical

Correct : 1 Wrong : 0.25

पाठ्यक्रम का प्रभाव _____ पड़ता है।

Options :

✖ पढ़ाए जाने वाले विषय पर

✖ अपनाई गई प्रक्रिया पर

✔ विकसित की जाने वाली प्रक्रिया और कौशल पर

✖ दी गई सामग्री पर

Question Number : 296 Question Id : 1679436002 Question Type : MCQ Option Shuffling : Yes Display Question Number : Yes Single Line Question Option : No Option Orientation : Vertical

Correct : 1 Wrong : 0.25

हरीश पाठन कौशल के मूल्याँकन के के लिए रूब्रिक्स के प्रयोग करके निम्नलिखित में से क्या सुनिश्चित करेगा?

Options :

Adda247 GET IT ON Google Play

✗ मान्यता

✓ विश्वसनीयता

✗ शिक्षण संबंधी सहयोग

✗ समरूपता

Question Number : 297 Question Id : 1679436003 Question Type : MCQ Option Shuffling : Yes Display Question Number : Yes Single Line Question Option : No Option Orientation : Vertical

Correct : 1 Wrong : 0.25

ऑनलाइन परीक्षाओं को वरीयता दी जाती है, क्योंकि _____।

Options :

✗ इनसे समय बचता है

✗ इनका प्रबंधन सरल है

✓ अनाचार पर रोक लगती है

✗ वस्तुनिष्ठ परीक्षाएँ

Question Number : 298 Question Id : 1679436004 Question Type : MCQ Option Shuffling : Yes Display Question Number : Yes Single Line Question Option : No Option Orientation : Vertical

Correct : 1 Wrong : 0.25

एक विचारात्मक डायरी बनाने से शिक्षक की _____ सहायता होती है।

Options :

✓ व्यावसायिक विकास में

✗ पाठों की योजना बनाने में

✗ माता-पिता से बात-चीत करने में

✗ प्रबंधन को जानकारी करने में

Question Number : 299 Question Id : 1679436005 Question Type : MCQ Option Shuffling : Yes Display Question Number : Yes Single Line Question Option : No Option Orientation : Vertical

Correct : 1 Wrong : 0.25

निम्नलिखित में से कौन समावेशन को एकीकरण से अलग करता है?

Options :

Adda247 GET IT ON Google Play

✗ बच्चे को प्रणाली में समायोजित करना

✓ पाठ्यक्रम में बदलाव करना और बच्चे की आवश्यकताओं के अनुरूप व्यवस्थित करना

✗ सामग्री उपलब्ध करवाना

✗ अतिरिक्त सूचनाएँ प्रदान करना

Question Number : 300 Question Id : 1679436006 Question Type : MCQ Option Shuffling : Yes Display Question Number : Yes Single Line Question Option : No Option Orientation : Vertical

Correct : 1 Wrong : 0.25

विशिष्ट शिक्षाविद् _____ उनका समावेशन लागू करने में विद्यालय की सहायता करते हैं।

Options :

✓ विभिन्न विशेष आवश्यकताओं के बारे में जागरूकता फैलाकर

✗ नये प्रवेश करवाकर

✗ खेलने के लिए सामग्री उपलब्ध करवाकर

✗ पाठन गतिविधियाँ उपलब्ध करवाकर

Adda247