Adda247 GET IT ON Google Play

Question Paper Preview

Notations :

1.Options shown in green color and with ✔ icon are correct.

2.Options shown in red color and with ✖ icon are incorrect.

Question Paper Name:	PGT ECONOMICS MALE 3rd July 2018
Subject Name:	PGT ECONOMICS MALE
Creation Date:	2018-07-03 13:33:03
Duration:	180
Total Marks:	300
Display Marks:	Yes
Share Answer Key With Delivery Engine:	Yes
Actual Answer Key:	Yes
Calculator:	None
Magnifying Glass Required?:	No
Ruler Required?:	No
Eraser Required?:	No
Scratch Pad Required?:	No
Rough Sketch/Notepad Required?:	No
Protractor Required?:	No

Mental Ability

Group Number :	1
Group Id :	72305361
Group Maximum Duration :	0
Group Minimum Duration :	0
Revisit allowed for view? :	No
Revisit allowed for edit? :	No
Break time:	0
Group Marks:	20

Mental Ability

Section Id :	72305361
Section Number :	1
Section type :	Online
Mandatory or Optional:	Mandatory
Number of Questions:	20
Number of Questions to be attempted:	20
Section Marks:	20
Display Number Panel:	Yes
Group All Questions:	No

Sub-Section Number:	1

Test Prime

ALL EXAMS, ONE SUBSCRIPTION

70,000+ Mock Tests

Personalised Report Card

Unlimited Re-Attempt

600+ Exam Covered

Previous Year Papers

500% Refund

IBPS

NABARD

INDIAN RAILWAYS

ATTEMPT FREE MOCK NOW

Adda247 GET IT ON Google Play

Sub-Section Id: 72305387
Question Shuffling Allowed : Yes

Question Number : 1 Question Id : 7230531233 Question Type : MCQ Option Shuffling : Yes Display Question Number : Yes Single Line Question Option : No Option Orientation : Vertical
Correct : 1 Wrong : 0.25

दिए गए विकल्पों में से अनुपस्थित अक्षर का चयन करें।

$AD_{2.5}$	$BE_{3.5}$	$CF_{4.5}$
$DG_{5.5}$	$EH_{6.5}$	$FI_{7.5}$
$GJ_{8.5}$	?	$IL_{10.5}$

Options :

✔ $HK_{9.5}$

✖ $HI_{9.5}$

✖ $KH_{9.5}$

✖ $KL_{9.5}$

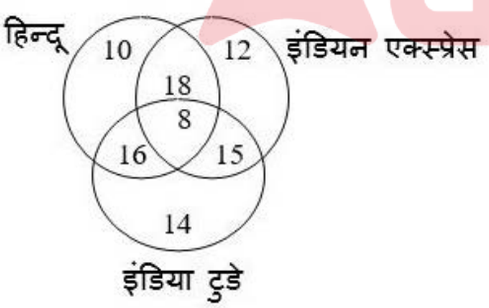

Question Number : 2 Question Id : 7230531234 Question Type : MCQ Option Shuffling : Yes Display Question Number : Yes Single Line Question Option : No Option Orientation : Vertical
Correct : 1 Wrong : 0.25

निम्नलिखित वेन आरेख पर विचार करें।

वेन आरेख में दिए गए अंक लोगों की संख्या को दर्शाते हैं जो अलग-अलग समाचार पत्र पढ़ते हैं। ये आरेख 100 लोगों पर सर्वेक्षण करने के बाद बनाया गया है। 5,000 की जनसंख्या में कितने लोगों से अपेक्षा की जा सकती है कि वे कम से कम दो समाचार पत्र पढ़ते होंगे?

Options :

✖ 2,750

✔ 2,850

Adda247 GET IT ON Google Play

✖ 2,875

✖ 2,900

Question Number : 3 Question Id : 7230531235 Question Type : MCQ Option Shuffling : Yes Display Question Number : Yes Single Line Question Option : No Option Orientation : Vertical

Correct : 1 Wrong : 0.25

आपको दो वाक्य और दो निष्कर्ष दिए गए हैं। उन्हें ध्यानपूर्वन पढ़ें और निर्णय लें कि कौन सा/से निष्कर्ष बयान का तर्कसंगत रूप से अनुसरण करता है/ करते हैं।

वाक्य:

सारे बल्ब फूल हैं।

कुछ फूल पत्ते हैं।

निष्कर्ष:

I. सारे बल्ब पत्ते हैं।

II. सारे पत्ते फूल हैं।

Options :

✖ केवल निष्कर्ष I तर्कसंगत है

✖ केवल निष्कर्ष II तर्कसंगत है

✖ या तो I या फिर II तर्कसंगत है

✔ ना तो I और ना ही II तर्कसंगत है

Adda247

Question Number : 4 Question Id : 7230531236 Question Type : MCQ Option Shuffling : Yes Display Question Number : Yes Single Line Question Option : No Option Orientation : Vertical

Correct : 1 Wrong : 0.25

किसी कोड में, PAPER को QCSIW लिखा जाता है। उसी कोड में HOSTEL को क्या लिखा जाएगा?

Options :

✖ IQUXJQ

✖ IQVXIR

✔ IQVXJR

✖ IQUXIR

Adda247 GET IT ON Google Play

Question Number : 5 Question Id : 7230531237 Question Type : MCQ Option Shuffling : Yes Display Question Number : Yes Single Line Question Option : No Option Orientation : Vertical

Correct : 1 Wrong : 0.25

अंग्रेजी वर्णमाला की श्रृंखला में, दाएं छोर से 18वें अक्षर की दाईं तरफ 10वें क्रम पर कौनसा अक्षर आएगा?

Options :

✗ P

✗ R

✓ S

✗ T

Question Number : 6 Question Id : 7230531238 Question Type : MCQ Option Shuffling : Yes Display Question Number : Yes Single Line Question Option : No Option Orientation : Vertical

Correct : 1 Wrong : 0.25

कुमार 6 km पूर्व की ओर चलकर दक्षिण की ओर मुड़ता है और 2 km चलता है। वह फिर से पूर्व की ओर मुड़कर 2 km चलता है। फिर, वह उत्तर की ओर मुड़कर 8 km चलता है। वह अपने शुरुवाती स्थान से कितना दूर है?

Options :

✗ 8 km

✓ 10 km

✗ 10.5 km

✗ 12 km

Adda247

Question Number : 7 Question Id : 7230531239 Question Type : MCQ Option Shuffling : Yes Display Question Number : Yes Single Line Question Option : No Option Orientation : Vertical

Correct : 1 Wrong : 0.25

'C $ D' का अर्थ है 'D की माता C है';

'C # D' का अर्थ है 'D का पिता C है';

'C @ D' का अर्थ है 'D की बेटी C है';

अब, अगर P $ Q # R @ S है, तो निम्नलिखित में से कौनसा सही नहीं है?

Options :

✗ Q की पत्नी S है

✓ S की पत्नी Q है

✗ Q की बेटी R है

Adda247 GET IT ON Google Play

✖ S की सास P है

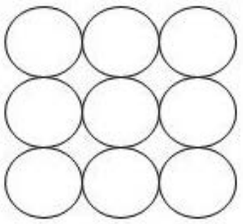

Question Number : 8 Question Id : 7230531240 Question Type : MCQ Option Shuffling : Yes Display Question Number : Yes Single Line Question Option : No Option Orientation : Vertical

Correct : 1 Wrong : 0.25

नीचे दी गई आकृति में, अगर सारे वृत्त के मध्यबिंदुओं को क्षैतिज और लंबवत रेखाओं से जोड़ा जाए, तो उनसे बनने वाले वर्गों के संख्या की गणना करें।

Options :

✖ 3

✖ 4

✔ 5

✖ 8

Question Number : 9 Question Id : 7230531241 Question Type : MCQ Option Shuffling : Yes Display Question Number : Yes Single Line Question Option : No Option Orientation : Vertical

Correct : 1 Wrong : 0.25

नीचे दी गई संख्या श्रृंखला में अनुपस्थित संख्या को पहचानें।

22, 23, 27, 36, 52, 77, 113, _____, 226

Options :

✖ 161

✔ 162

✖ 167

✖ 176

Question Number : 10 Question Id : 7230531242 Question Type : MCQ Option Shuffling : Yes Display Question Number : Yes Single Line Question Option : No Option Orientation : Vertical

Correct : 1 Wrong : 0.25

पांच दोस्त – गीता, सीता, प्रीता, वनिता और रानी – एक वृत्त में बैठे हैं। गीता और वनिता के बीच में सीता बैठी है, जबकि रानी के दाईं ओर वनिता बैठी है। तो, प्रीता के बाईं ओर कौन बैठी है?

Adda247 GET IT ON Google Play

Options :

✔ गीता

✖ सीता

✖ रानी

✖ वनिता

Question Number : 11 Question Id : 7230531243 Question Type : MCQ Option Shuffling : Yes Display Question Number : Yes Single Line Question Option : No Option Orientation : Vertical

Correct : 1 Wrong : 0.25

उस विकल्प का चयन करें जो तीसरे पद से ठीक उसी तरह संबंधित है जिस तरह दूसरा पद पहले पद से सम्बंधित है।

सौंपना : बाँटना : : मिश्रण : _____

Options :

✖ रस

✖ अलग करना

✖ झुकना

✔ मिलाना

Question Number : 12 Question Id : 7230531244 Question Type : MCQ Option Shuffling : Yes Display Question Number : Yes Single Line Question Option : No Option Orientation : Vertical

Correct : 1 Wrong : 0.25

अगर BIRLA को 92513 कोडित किया जाता है और UMPIRE को 487256 कोडित किया जाता है, तो UMBRELLA का कोड क्या होगा?

Options :

✖ 48659113

✔ 48956113

✖ 48695113

✖ 48959113

Question Number : 13 Question Id : 7230531245 Question Type : MCQ Option Shuffling : Yes Display Question Number : Yes Single Line Question Option : No Option Orientation : Vertical

Correct : 1 Wrong : 0.25

दिए गए विकल्पों में से अनुपस्थित अंक का चयन करें।

3	3	216
4	3	?
5	3	512

Options :

✖ 256

✔ 343

✖ 356

✖ 396

Question Number : 14 Question Id : 7230531246 Question Type : MCQ Option Shuffling : Yes Display Question Number : Yes Single Line Question Option : No Option Orientation : Vertical

Correct : 1 Wrong : 0.25

विकल्प में से उस जोड़े का चयन करें जिनकी संख्याओं के बीच का संबंध नीचे दिए गए जोड़े की संख्याओं के संबंध की तरह है।

4 : 36 : : _____ : _____

Options :

✖ 2 : 8

✖ 3 : 81

✔ 5 : 49

✖ 6 : 50

Question Number : 15 Question Id : 7230531247 Question Type : MCQ Option Shuffling : Yes Display Question Number : Yes Single Line Question Option : No Option Orientation : Vertical

Correct : 1 Wrong : 0.25

निम्नलिखित जानकारी को ध्यानपूर्वक पढ़ें और नीचे दिए गए प्रश्न का उत्तर दें।

α का अर्थ है 'से ज्यादा है';
β का अर्थ है 'से कम है';
γ का अर्थ है 'से ज्यादा नहीं है';
δ का अर्थ है 'के बराबर है';
μ का अर्थ है 'से कम नहीं है';

यदि Y δ 2Z और 3Z γ X, तो निम्नलिखित में से कौनसा सही है?

Options :

✔ Y β X

✖ Y δ X

✖ 3Y α 2X

✖ Y μ 2X

Question Number : 16 Question Id : 7230531248 Question Type : MCQ Option Shuffling : Yes Display Question Number : Yes Single Line Question Option : No Option Orientation : Vertical

Correct : 1 Wrong : 0.25

नीचे दी गई परिस्थिती को पढ़ें और आपके द्वारा लिए जानेवाले सबसे तार्किक कदम का चयन करें।

आपके पड़ोसी का हाथ भोजन बनाते समय जल गया है। आपको:

Options :

✖ जले हुए हिस्से पर मरहम लगाना चाहिए।

✖ अपने पड़ोसी से कहना चाहिए कि उसे ज्यादा सावधान रहना चाहिए था।

✔ उसके हाथों को पानी में डुबाए रखना चाहिए जब तक जलन का एहसास कम ना हो जाए।

✖ परिस्थिती को नज़रंदाज़ करना चाहिए।

Question Number : 17 Question Id : 7230531249 Question Type : MCQ Option Shuffling : Yes Display Question Number : Yes Single Line Question Option : No Option Orientation : Vertical

Correct : 1 Wrong : 0.25

नीचे दी गई श्रृंखला में अनुपस्थित शब्द को पहचानें।

ZabY, XcdW, VefU, _____, RjiQ

Options :

✗ SghT

✗ ThgS

✗ ShgT

✓ TghS

Question Number : 18 Question Id : 7230531250 Question Type : MCQ Option Shuffling : Yes Display Question Number : Yes Single Line Question Option : No Option Orientation : Vertical

Correct : 1 Wrong : 0.25

दिए गए चार विकल्पों में से, नीचे दिए गए तीन शब्दों के सबसे उपयुक्त विवरण का चयन करें।

बाइबल : गीता : कुरान

Options :

✗ सभी उर्दू भाषा में लिखे गए हैं।

✓ ये सभी पवित्र पुस्तक हैं।

✗ ये सिखाते हैं कि हिंदु, मुस्लिम और ईसाई अलग अलग हैं।

✗ ये कुछ भारतीयों की पवित्र किताबें हैं।

Question Number : 19 Question Id : 7230531251 Question Type : MCQ Option Shuffling : Yes Display Question Number : Yes Single Line Question Option : No Option Orientation : Vertical

Correct : 1 Wrong : 0.25

आपको एक वाक्य और दो निष्कर्ष दिए गए हैं। उन्हें ध्यानपूर्वन पढ़ें और निर्णय लें कि कौन सा/से निष्कर्ष बयान का तर्कसंगत रूप से अनुसरण करता है/ करते हैं।

वाक्य:
'हमारे 'X' ब्रांड के मोबाइल फोन, तस्वीर की स्पष्टता और कार्यों की बहुतायत में सबसे उत्तम हैं' - टी.वी. पर एक विज्ञापन।

निष्कर्ष:
I. टी.वी. देखनेवाले दर्शकों की विस्तृत श्रृंखला है।
II. लोग मोबाइल फोन में तस्वीर की स्पष्टता और कार्यों की बहुतायत को खोजते हैं।

Options :

✖ केवल निष्कर्ष I तर्कसंगत है

✖ केवल निष्कर्ष II तर्कसंगत है

✖ या तो I या फिर II तर्कसंगत है

✔ दोनों निष्कर्ष I और II तर्कसंगत हैं

Question Number : 20 Question Id : 7230531252 Question Type : MCQ Option Shuffling : Yes Display Question Number : Yes Single Line Question Option : No Option Orientation : Vertical
Correct : 1 Wrong : 0.25

राजा और संजय ने किन्ही स्थानों से एक दूसरे की तरफ चलना शुरु किया। राजा 20 km चला और संजय 30 km चला। फिर राजा अपनी बाईं ओर मुड़ा और संजय अपनी दाईं ओर मुड़ा, और फिर वे दोनों 25 km चले। अगर राजा अभी उत्तर दिशा की ओर देख रहा है, तो संजय अभी किस दिशा में देख रहा है?

Options :

✖ पूर्व

✖ पश्चिम

✔ उत्तर

✖ दक्षिण

General Awareness

Group Number :	2
Group Id :	72305362
Group Maximum Duration :	0
Group Minimum Duration :	0

Revisit allowed for view? :	No
Revisit allowed for edit? :	No
Break time:	0
Group Marks:	20

General Awareness

Section Id :	72305362
Section Number :	1
Section type :	Online
Mandatory or Optional:	Mandatory
Number of Questions:	20
Number of Questions to be attempted:	20
Section Marks:	20
Display Number Panel:	Yes
Group All Questions:	No

Sub-Section Number:	1
Sub-Section Id:	72305388
Question Shuffling Allowed :	Yes

Question Number : 21 Question Id : 7230531253 Question Type : MCQ Option Shuffling : Yes Display Question Number : Yes Single Line Question Option : No Option Orientation : Vertical

Correct : 1 Wrong : 0.25

मशहूर किताब "पावर्टी एंड अन-ब्रिटिश रूल इन इंडिया" के लेखक कौन थे?

Options :

✔ दादाभाई नौरोजी

✖ सुभाष चन्द्र बोस

✖ मोहम्मद अली जिन्ना

✖ मदन मोहन मालवीय

Question Number : 22 Question Id : 7230531254 Question Type : MCQ Option Shuffling : Yes Display Question Number : Yes Single Line Question Option : No Option Orientation : Vertical

Correct : 1 Wrong : 0.25

किस पुलिस स्टेशन में प्रदर्शनकारी की एक भीड़ द्वारा आग लगाये जाने के उपरान्त 1922 में महात्मा गांधी द्वारा असहयोग आंदोलन बंद कर दिया गया था?

Options :

✔ चौरी चौरा

Adda247 GET IT ON Google Play

✖ वर्धा

✖ वैशाली

✖ साबरमती

Question Number : 23 Question Id : 7230531255 Question Type : MCQ Option Shuffling : Yes Display Question Number : Yes Single Line Question Option : No Option Orientation : Vertical

Correct : 1 Wrong : 0.25

निम्नलिखित में से कौन सी विशेषता बौद्ध धर्म को जैन धर्म से अलग करती हैं?

Options :

✖ वेदों के प्रभुत्व की अस्वीकृति

✖ सजीव प्राणियों को नुकसान नहीं पहुंचाना

✔ आचरण और आत्मनिग्रह का चरम रूप

✖ अच्छे कर्मों में विश्वास

Question Number : 24 Question Id : 7230531256 Question Type : MCQ Option Shuffling : Yes Display Question Number : Yes Single Line Question Option : No Option Orientation : Vertical

Correct : 1 Wrong : 0.25

कान्हा राष्ट्रीय उद्यान किस राज्य में स्थित है?

Options :

✖ उत्तर प्रदेश

✔ मध्य प्रदेश

✖ छत्तीसगढ़

✖ पश्चिम बंगाल

Question Number : 25 Question Id : 7230531257 Question Type : MCQ Option Shuffling : Yes Display Question Number : Yes Single Line Question Option : No Option Orientation : Vertical

Correct : 1 Wrong : 0.25

अनंतगिरि पहाड़ियां किस राज्य में स्थित है?

Options :

Adda247 GET IT ON Google Play

✖ आन्ध्र प्रदेश

✖ कर्णाटक

✖ केरल

✔ तेलंगाना

Question Number : 26 Question Id : 7230531258 Question Type : MCQ Option Shuffling : Yes Display Question Number : Yes Single Line Question Option : No Option Orientation : Vertical

Correct : 1 Wrong : 0.25

भारत के नियंत्रक और महालेखा परीक्षक की नियुक्ति कौन करता हैं?

Options :

✖ भारत के प्रधानमंत्री

✔ भारत के राष्ट्रपति

✖ भारत के मुख्य न्यायाधीश

✖ भारत के उप राष्ट्रपति

Question Number : 27 Question Id : 7230531259 Question Type : MCQ Option Shuffling : Yes Display Question Number : Yes Single Line Question Option : No Option Orientation : Vertical

Correct : 1 Wrong : 0.25

निम्न में से कौन सा सही है?

Options :

✖ राज्यपाल एक राज्य की विधान परिषद को भंग करता है।

✖ एक राज्य की विधान परिषद पांच साल बाद भंग हो जाती है।

✔ एक राज्य की विधान परिषद का विघटन नहीं किया जा सकता है।

✖ एक राज्य की विधान परिषद छः साल बाद भंग हो जाती है।

Question Number : 28 Question Id : 7230531260 Question Type : MCQ Option Shuffling : Yes Display Question Number : Yes Single Line Question Option : No Option Orientation : Vertical

Correct : 1 Wrong : 0.25

किसी राज्य के राज्यपाल किसके प्रसाद पर्यन्त अधिकार में रह सकते है?

Adda247 GET IT ON Google Play

Options :

✗ भारत के गृह मंत्री

✓ भारत के राष्ट्रपति

✗ संबंधित राज्य के मुख्यमंत्री

✗ भारत के अटॉर्नी जनरल

Question Number : 29 Question Id : 7230531261 Question Type : MCQ Option Shuffling : Yes Display Question Number : Yes Single Line Question Option : No Option Orientation : Vertical

Correct : 1 Wrong : 0.25

आरबीआई को विनिमय नियंत्रण के लिए वैधानिक शक्ति कौन से विदेशी मुद्रा विनियमन अधिनियम (एफईआरए) द्वारा प्रदान की गई थी?

Options :

✗ 1923

✗ 1981

✗ 1963

✓ 1947

Question Number : 30 Question Id : 7230531262 Question Type : MCQ Option Shuffling : Yes Display Question Number : Yes Single Line Question Option : No Option Orientation : Vertical

Correct : 1 Wrong : 0.25

2018 की पहली तिमाही में ग्रांट थॉर्नटन की अंतर्राष्ट्रीय व्यापार रिपोर्ट (आईबीआर) के हिस्से के रूप में जारी वैश्विक आशावाद सूचकांक में भारत ने किस रैंक पर कब्जा कर लिया?

Options :

✓ 6

✗ 3

✗ 9

✗ 2

Question Number : 31 Question Id : 7230531263 Question Type : MCQ Option Shuffling : Yes Display Question Number : Yes Single Line Question Option : No Option Orientation : Vertical

Correct : 1 Wrong : 0.25

चपचर कुट उत्सव किस राज्य में मनाया जाता है?

Options :

✗ मणिपुर

✗ असम

✓ मिजोरम

✗ नागालैंड

Question Number : 32 Question Id : 7230531264 Question Type : MCQ Option Shuffling : Yes Display Question Number : Yes Single Line Question Option : No Option Orientation : Vertical

Correct : 1 Wrong : 0.25

प्रसिद्ध संगीतकार अरविंद परीख निम्नलिखित संगीत वाद्ययंत्रों में से किससे जुड़े हैं?

Options :

✗ सरोद

✓ सितार

✗ शहनाई

✗ मृदंगम

Question Number : 33 Question Id : 7230531265 Question Type : MCQ Option Shuffling : Yes Display Question Number : Yes Single Line Question Option : No Option Orientation : Vertical

Correct : 1 Wrong : 0.25

अहमदाबाद में दर्पण अकादमी ऑफ परफॉर्मिंग आर्ट्स की स्थापना किसने की?

Options :

✗ रुक्मिणी देवी अरुंडले

✓ मृणालिनी साराभाई

✗ सोनल मानसिंह

✗ यामिनी कृष्णमूर्ति

Question Number : 34 Question Id : 7230531266 Question Type : MCQ Option Shuffling : Yes Display Question Number : Yes Single Line Question Option : No Option Orientation : Vertical

Correct : 1 Wrong : 0.25

भारत ने कुश्ती में अब तक कितने ओलिंपिक पदक जीते हैं?

Options :

✔ 5

✖ 7

✖ 3

✖ 2

Question Number : 35 Question Id : 7230531267 Question Type : MCQ Option Shuffling : Yes Display Question Number : Yes Single Line Question Option : No Option Orientation : Vertical

Correct : 1 Wrong : 0.25

अप्रैल 2018 तक आईपीएल के सभी सत्रों में "सबसे ज्यादा विकेट" का रिकॉर्ड किसके पास है?

Options :

✖ हरभजन सिंह

✖ रविचंद्रन अश्विन

✖ उमेश यादव

✔ लसिथ मलिंगा

Question Number : 36 Question Id : 7230531268 Question Type : MCQ Option Shuffling : Yes Display Question Number : Yes Single Line Question Option : No Option Orientation : Vertical

Correct : 1 Wrong : 0.25

कार के हेडलाइट में किस दर्पण का उपयोग किया जाता है?

Options :

✖ उत्तल दर्पण

✔ अवतल दर्पण

✖ समतल दर्पण

✖ आयताकार दर्पण

Question Number : 37 Question Id : 7230531269 Question Type : MCQ Option Shuffling : Yes Display Question Number : Yes Single Line Question Option : No Option Orientation : Vertical

Correct : 1 Wrong : 0.25

यूनिसेफ का मुख्यालय कहां स्थित है?

Options :

✔ न्यूयार्क

✖ पेरिस

✖ शंघाई

✖ लंदन

Question Number : 38 Question Id : 7230531270 Question Type : MCQ Option Shuffling : Yes Display Question Number : Yes Single Line Question Option : No Option Orientation : Vertical

Correct : 1 Wrong : 0.25

गोबर-धन योजना कि शुरुआत _____ राष्ट्रीय डेयरी रिसर्च इंस्टीट्यूट में की गई थी।

Options :

✔ करनाल

✖ हिसार

✖ अम्बाला

✖ रोहतक

Question Number : 39 Question Id : 7230531271 Question Type : MCQ Option Shuffling : Yes Display Question Number : Yes Single Line Question Option : No Option Orientation : Vertical

Correct : 1 Wrong : 0.25

नेशनल बायोफार्मा मिशन के तहत शुरुआती जैव-औषधीय विकास की दिशा में अनुसंधान को तेज करने के लिए भारत सरकार ने लचीले वित्तियन व्यवस्था के लिए किसके साथ समझौता किया है?

Options :

✖ यूनिसेफ (UNICEF)

✖ विश्व स्वस्थ्य संघटन (WHO)

✖ अंतर्राष्ट्रीय मुद्रा कोष (IMF)

✔ विश्व बैंक (World Bank)

Adda247 GET IT ON Google Play

Question Number : 40 Question Id : 7230531272 Question Type : MCQ Option Shuffling : Yes Display Question Number : Yes Single Line Question Option : No Option Orientation : Vertical

Correct : 1 Wrong : 0.25

वर्ष 2018-19 के लिए जूट के लिए प्रति क्विंटल का अधिकतम बिक्री मूल्य क्या तय किया गया है?

Options :

✗ ₹ 3,500

✓ ₹ 3,700

✗ ₹ 4,200

✗ ₹ 3,100

Arithmetic Ability

Group Number :	3
Group Id :	72305363
Group Maximum Duration :	0
Group Minimum Duration :	0
Revisit allowed for view? :	No
Revisit allowed for edit? :	No
Break time:	0
Group Marks:	20

Arithmetic Ability

Section Id :	72305363
Section Number :	1
Section type :	Online
Mandatory or Optional:	Mandatory
Number of Questions:	17
Number of Questions to be attempted:	17
Section Marks:	20
Display Number Panel:	Yes
Group All Questions:	No

Sub-Section Number:	1
Sub-Section Id:	72305389
Question Shuffling Allowed :	Yes

Question Number : 41 Question Id : 7230531273 Question Type : MCQ Option Shuffling : Yes Display Question Number : Yes Single Line Question Option : No Option Orientation : Vertical

Correct : 1 Wrong : 0.25

यदि अठारह लगातार धनात्मक पूर्णांकों का योग एक पूर्ण वर्ग है, तो योग का सबसे छोटा संभव मूल्य है:

Options :

✖ 169

✔ 225

✖ 289

✖ 324

Question Number : 42 Question Id : 7230531274 Question Type : MCQ Option Shuffling : Yes Display Question Number : Yes Single Line Question Option : No Option Orientation : Vertical

Correct : 1 Wrong : 0.25

$\frac{(12.12)^2-(8.12)^2}{(0.25)^2+(0.25)(19.99)} \div \left(\frac{17.28\div12}{3.6\times0.02}\right)$ का मान है:

Options :

✖ 0.4

✖ 0.6

✔ 0.8

✖ 1.2

Question Number : 43 Question Id : 7230531275 Question Type : MCQ Option Shuffling : Yes Display Question Number : Yes Single Line Question Option : No Option Orientation : Vertical

Correct : 1 Wrong : 0.25

$\frac{5+[2+\{2-2(5-3)+5\}-10]\div5}{3+\frac{1}{6}\left\{29-(20+3)+\frac{1}{2}of48\right\}+4}$ का मान किनके बीच होगा?

Options :

✖ 0.1 और 0.2

✖ 0.2 और 0.3

✔ 0.3 और 0.4

✖ 0.4 और 0.5

Question Number : 44 Question Id : 7230531276 Question Type : MCQ Option Shuffling : Yes Display Question Number : Yes Single Line Question Option : No Option Orientation : Vertical

Correct : 1 Wrong : 0.25

$\frac{1}{2}+\frac{1}{5}+\frac{1}{8}+\frac{1}{11}+\frac{1}{20}+\frac{1}{41}+\frac{1}{110}+\frac{1}{1640}$ किसके बराबर है?

Options :

✖ 2

✖ 1.6

✖ 1.8

✔ 1

Question Number : 45 Question Id : 7230531277 Question Type : MCQ Option Shuffling : Yes Display Question Number : Yes Single Line Question Option : No Option Orientation : Vertical

Correct : 1 Wrong : 0.25

$\dfrac{\frac{1}{5}}{\frac{1}{5}\div\dfrac{7}{3\frac{7}{9}-\dfrac{5}{1+\frac{2}{3}}}}$ के सरलीकरण पर इसका मान होगा:

Options :

✔ 9

✖ $\frac{1}{45}$

✖ $\frac{1}{9}$

✖ 45

Question Number : 46 Question Id : 7230531278 Question Type : MCQ Option Shuffling : Yes Display Question Number : Yes Single Line Question Option : No Option Orientation : Vertical

Correct : 1 Wrong : 0.25

दो संख्याओं के लघुत्तम समापवर्त्य तथा महत्तम समापवर्तक का योग और अंतर 592 तथा 518 है। अगर दोनों संख्याओं के बीच का अंतर x है और उनका योग 296 है, तो x का मान होगा:

Options :

✖ 37

✔ 74

✖ 111

✖ 148

Question Number : 47 Question Id : 7230531279 Question Type : MCQ Option Shuffling : Yes Display Question Number : Yes Single Line Question Option : No Option Orientation : Vertical

Correct : 1 Wrong : 0.25

एक व्यक्ति के पास 1323 आम, 2457 सेव तथा 2835 संतरे हैं। वह इन्हें बॉक्स में इस तरह से पैक करना चाहता है की प्रत्येक बॉक्स में एक ही प्रकार के फल हों और उनकी संख्या बराबर हों। सबसे कम बॉक्स की संख्या होगी:

Options :

✖ 20

✖ 28

✔ 35

✖ 54

Question Number : 48 Question Id : 7230531280 Question Type : MCQ Option Shuffling : Yes Display Question Number : Yes Single Line Question Option : No Option Orientation : Vertical

Correct : 1 Wrong : 0.25

दो मिश्र धातुओं A और B में तांबा और ज़स्ता क्रमशः 4 : 1 तथा 3 : 5 अनुपात में मिले हैं। दोनों को 9 : 4 अनुपात में मिला कर एक नया मिश्र धातु C तैयार किया जाता है। मिश्र धातु C में तांबे और ज़स्ते का अनुपात क्या है?

Options :

✖ 13 : 12

✖ 16 : 17

✖ 17 : 18

✔ 87 : 43

Question Number : 49 Question Id : 7230531281 Question Type : MCQ Option Shuffling : Yes Display Question Number : Yes Single Line Question Option : No Option Orientation : Vertical

Correct : 1 Wrong : 0.25

अनिल अपने वेतन का 90% खर्च करता है। यदि उसका वेतन 32% बढ़ जाता है और उसके बचत में 50% की बढ़त होती है तो उसके खर्च में कितने प्रतिशत की बढ़ोत्तरी होती है?

Options :

✖ 25

✔ 30

✖ 32

✖ 36

Question Number : 50 Question Id : 7230531282 Question Type : MCQ Option Shuffling : Yes Display Question Number : Yes Single Line Question Option : No Option Orientation : Vertical

Correct : 1 Wrong : 0.25

अंकित मूल्य में 20% छूट के साथ एक वस्तु को बेचने पर $x\%$ की हानि होती है। अगर यह अंकित मूल्य पर बेचा जाता है तो 15% का लाभ होता है। x का मान क्या है?

Options :

✔ 8%

✖ 9%

✖ 10%

✖ 12%

Question Number : 51 Question Id : 7230531283 Question Type : MCQ Option Shuffling : Yes Display Question Number : Yes Single Line Question Option : No Option Orientation : Vertical

Correct : 1 Wrong : 0.25

₹ 13,600 का मूलधन चक्रवृद्धि ब्याज के किसी खास वार्षिक दर पर किसी खास समयावधि में बढ़ कर ₹ 16,456 हो जाता हैं। वह मूलधन उसी वार्षिक दर पर उससे आधे समय में कितना होगा?

Options :

✖ ₹ 14,840

✖ ₹ 14,980

✔ ₹ 14,960

✖ ₹ 15,840

Question Number : 52 Question Id : 7230531284 Question Type : MCQ Option Shuffling : Yes Display Question Number : Yes Single Line Question Option : No Option Orientation : Vertical

Correct : 1 Wrong : 0.25

तीन संकेन्द्रित वृत्तों की त्रिज्याएँ (सेमी में) a, b और c हैं जहाँ $a < b < c$ हैं। यदि $a = 8, b = 9$ और मध्य वृत्त अन्य दोनों वृत्तों के क्षेत्रफल को बराबर रूप से विभाजित करता है तो c का मान होगा:

Options :

✖ 7

✔ $7\sqrt{2}$

✖ 8

✖ $8\sqrt{2}$

Adda247 GET IT ON Google Play

Question Number : 53 Question Id : 7230531285 Question Type : MCQ Option Shuffling : Yes Display Question Number : Yes Single Line Question Option : No Option Orientation : Vertical

Correct : 1 Wrong : 0.25

एक व्यक्ति 21 km की दूरी के लिए धारा के विपरीत नौका चलाता है और फिर शुरुआती बिंदु पर लौटता है। वह इस यात्रा को 10 घंटों में पूरा करता है। यदि 7 km धारा के अनुकूल जाने में उसके द्वारा लिया गया समय 3 km धारा के विपरीत जाने में लिए गए समय के बराबर है, तो धारा की गति क्या है?

Options :

✖ $3\frac{1}{2}$ km/h

✖ 3 km/h

✔ 2 km/h

✖ $1\frac{1}{2}$ km/h

Question Number : 54 Question Id : 7230531286 Question Type : MCQ Option Shuffling : Yes Display Question Number : Yes Single Line Question Option : No Option Orientation : Vertical

Correct : 1 Wrong : 0.25

A, B और C एक साथ काम कर एक कार्य 18 दिनों में पूरा कर सकते हैं। B उसी काम के लिए A से दोगुना समय लेता है और C उसी काम के लिये B से दोगुना समय लेता है। वे 4 दिनों के लिए मिलकर काम करते हैं। A अकेला शेष कार्य कितने दिनों में पूरा करेगा?

Options :

✖ 20 दिन

✖ $20\frac{1}{2}$ दिन

✖ 24 दिन

✔ $24\frac{1}{2}$ दिन

Sub-Section Number:	2
Sub-Section Id:	72305390
Question Shuffling Allowed :	Yes

Question Id : 7230531287 Question Type : COMPREHENSION Sub Question Shuffling Allowed : Yes Group Comprehension Questions : No

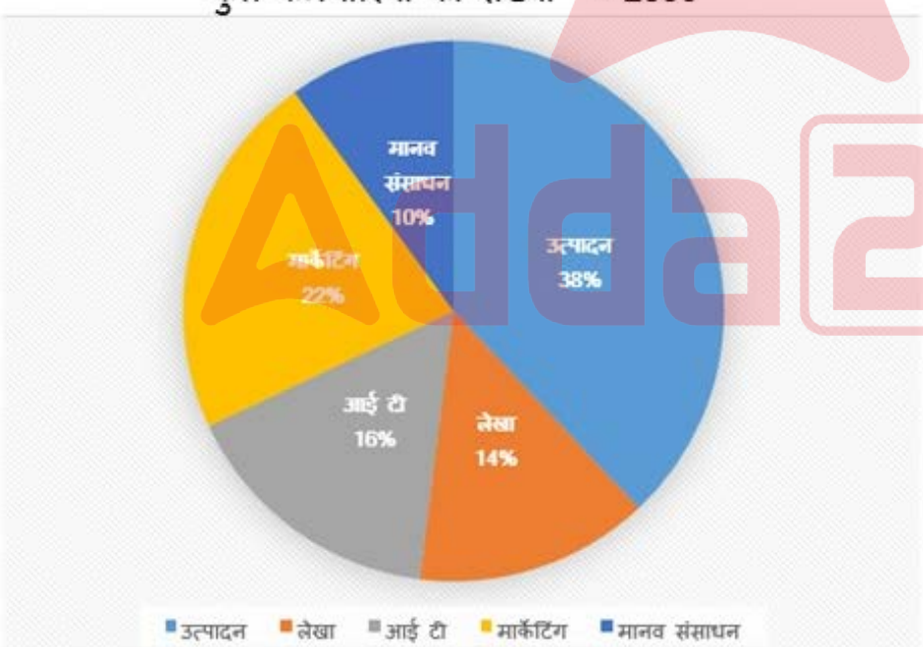

Question Numbers : (55 to 56)

Question Label : Comprehension

निम्नलिखित पाई चार्ट और तालिका का अध्ययन करें और अनुसरण करने वाले प्रश्नों का उत्तर दें।

निम्नलिखित तालिका किसी कंपनी के प्रत्येक विभाग में पुरुषों के संबंधित अनुपात को महिलाओं के संबंधित अनुपात दिखाती है।

विभाग	पुरुष : महिला
उत्पादन	11 : 8
मानव संसाधन	8 : 7
आईटी	3 : 5
मार्केटिंग	7 : 4
लेखा	2 : 5

विभिन्न विभागों में कर्मचारियों के प्रतिशत के आधार पर विभाजन

कुल कर्मचारियों की संख्या = 2850

Sub questions

Question Number : 55 Question Id : 7230531288 Question Type : MCQ Option Shuffling : Yes Display Question Number : Yes Single Line Question Option : No Option Orientation : Vertical

Correct : 1 Wrong : 0.25

उत्पादन विभाग में काम कर रही महिलाओं की संख्या से आईटी और मार्केटिंग विभागों में काम कर रहे पुरुषों की कुल संख्या का अनुपात क्या है?

Options :

✗ 2 : 1

✗ 5 : 2

✓ 5 : 4

✗ 10 : 9

Question Number : 56 Question Id : 7230531289 Question Type : MCQ Option Shuffling : Yes Display Question Number : Yes Single Line Question Option : No Option Orientation : Vertical

Correct : 1 Wrong : 0.25

मानव संसाधन विभाग में काम कर रही महिलाओं की कुल संख्या और लेखा विभाग में काम कर रहे पुरुषों की कुल संख्या कंपनी में महिला कर्मचारियों की कुल संख्या का कितना प्रतिशत है?

Options :

✗ 15.8%

✗ 16.2%

✗ 16.4%

✓ 17.8%

Sub-Section Number:	3
Sub-Section Id:	72305391
Question Shuffling Allowed :	Yes

Question Id : 7230531290 Question Type : COMPREHENSION Sub Question Shuffling Allowed : Yes Group Comprehension Questions : No

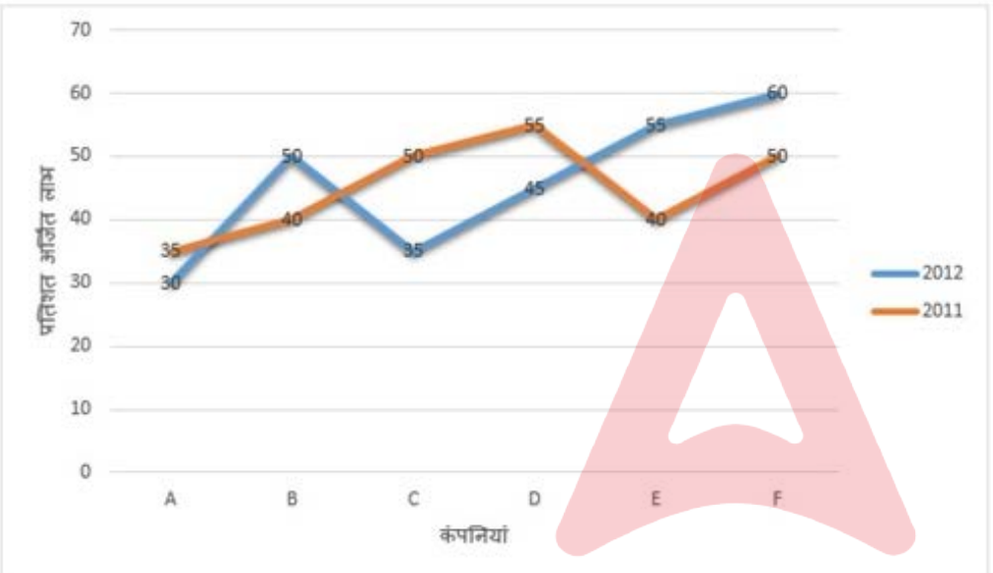

Question Numbers : (57 to 58)

Question Label : Comprehension

निम्नलिखित ग्राफ का अध्ययन करें जो 2011 और 2012 के दौरान छह कंपनियों द्वारा अर्जित प्रतिशत लाभ दिखाता है, और निम्न प्रश्नों का उत्तर दें।

लाभ = आय - व्यय

$$\% \text{ लाभ} = \frac{\text{आय} - \text{व्यय}}{\text{व्यय}} \times 100$$

Sub questions

Question Number : 57 Question Id : 7230531291 Question Type : MCQ Option Shuffling : Yes Display Question Number : Yes Single Line Question Option : No Option Orientation : Vertical

Correct : 1 Wrong : 0.25

यदि 2011 और 2012 में कंपनी E का व्यय समान था, तो क्रमशः उसी वर्षों में कंपनी की आय का अनुपात क्या था?

Options :

✗ 8 : 11

✗ 9 : 10

✗ 29 : 31

✓ 28 : 31

Question Number : 58 Question Id : 7230531292 Question Type : MCQ Option Shuffling : Yes Display Question Number : Yes Single Line Question Option : No Option Orientation : Vertical

Correct : 1 Wrong : 0.25

2011 और 2012 में कंपनी A के व्यय क्रमशः ₹ 21 करोड़ और ₹ 25 करोड़ थे। इन दो वर्षों में कंपनी की कुल आय क्या थी?

Options :

✗ ₹ 60.55 करोड़

✓ ₹ 60.85 करोड़

✗ ₹ 70.82 करोड़

✗ ₹ 70.52 करोड़

Sub-Section Number: 4
Sub-Section Id: 72305392
Question Shuffling Allowed : Yes

Question Id : 7230531293 Question Type : COMPREHENSION Sub Question Shuffling Allowed : Yes Group Comprehension Questions : No

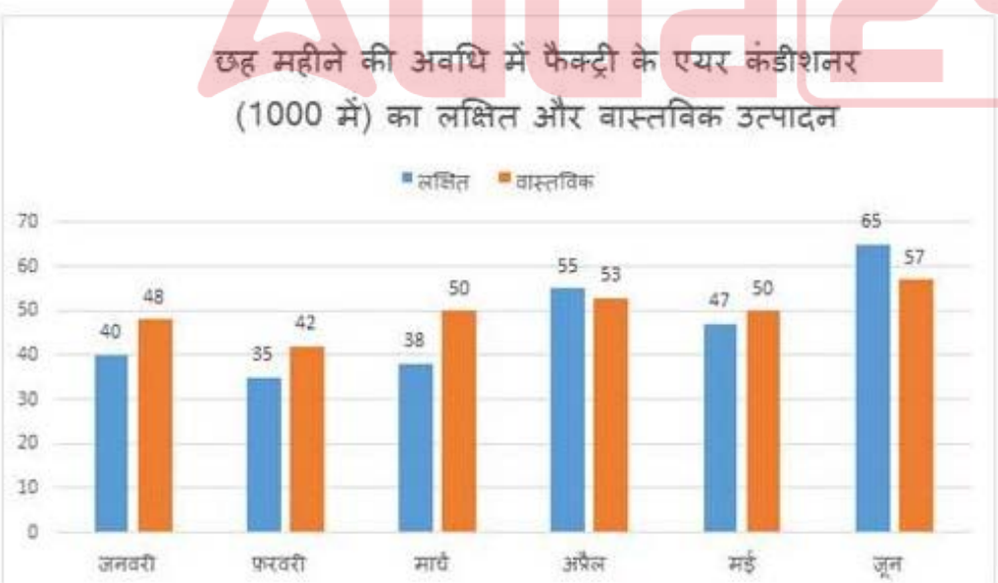

Question Numbers : (59 to 60)

Question Label : Comprehension

निम्नलिखित ग्राफ का अध्ययन करें और निम्न प्रश्न का उत्तर दें।

Sub questions

Question Number : 59 Question Id : 7230531294 Question Type : MCQ Option Shuffling : Yes Display Question Number : Yes Single Line Question Option : No Option Orientation : Vertical

Correct : 1 Wrong : 0.25

फरवरी और जून में एयर कंडीशनर का संयुक्त वास्तविक उत्पादन जनवरी, मार्च और मई में संयुक्त लक्षित उत्पादन से कितना प्रतिशत कम है?

Options :

✗ 19.8%

✗ 20.4%

✓ 20.8%

✗ 21.2%

Question Number : 60 Question Id : 7230531295 Question Type : MCQ Option Shuffling : Yes Display Question Number : Yes Single Line Question Option : No Option Orientation : Vertical

Correct : 1 Wrong : 0.25

फरवरी, अप्रैल और मई के लिए कुल लक्षित उत्पादन और जनवरी, मार्च और जून के वास्तविक उत्पादन के बीच क्या अंतर है?

Options :

✓ 18

✗ 22

✗ 24

✗ 29

General English

Group Number :	4
Group Id :	72305364
Group Maximum Duration :	0
Group Minimum Duration :	0
Revisit allowed for view? :	No
Revisit allowed for edit? :	No
Break time:	0
Group Marks:	20

Section Id :	72305364
Section Number :	1
Section type :	Online
Mandatory or Optional:	Mandatory
Number of Questions:	16
Number of Questions to be attempted:	16
Section Marks:	20
Display Number Panel:	Yes
Group All Questions:	No

Sub-Section Number:	1
Sub-Section Id:	72305393
Question Shuffling Allowed :	Yes

Question Number : 61 Question Id : 7230531296 Question Type : MCQ Option Shuffling : Yes Display Question Number : Yes Single Line Question Option : No Option Orientation : Vertical

Correct : 1 Wrong : 0.25

Choose the correct synonym of:

oration

Options :

✖ attraction

✖ dialogue

✔ speech

✖ silence

Question Number : 62 Question Id : 7230531297 Question Type : MCQ Option Shuffling : Yes Display Question Number : Yes Single Line Question Option : No Option Orientation : Vertical

Correct : 1 Wrong : 0.25

Choose the appropriate antonym of:

avoid

Options :

✔ seek

✖ dodge

✖ kill

✖ discover

Adda247 GET IT ON Google Play

Question Number : 63 Question Id : 7230531298 Question Type : MCQ Option Shuffling : Yes Display Question Number : Yes Single Line Question Option : No Option Orientation : Vertical

Correct : 1 Wrong : 0.25

Choose the correct antonym of the underlined word to fill in the blank.

It looked as if the answer to the quiz question was obvious but it turned out to be _____.

Options :

✖ persuasion

✔ ambiguous

✖ predictable

✖ transparent

Question Number : 64 Question Id : 7230531299 Question Type : MCQ Option Shuffling : Yes Display Question Number : Yes Single Line Question Option : No Option Orientation : Vertical

Correct : 1 Wrong : 0.25

Fill in the blank with the correct word.

The match was quite boring as we could easily predict who would be _____ winner.

Options :

✖ an

✖ some

✔ the

✖ a

Adda247

Question Number : 65 Question Id : 7230531300 Question Type : MCQ Option Shuffling : Yes Display Question Number : Yes Single Line Question Option : No Option Orientation : Vertical

Correct : 1 Wrong : 0.25

Fill in the blank with the appropriate word/s.

Did your college _____ in the university tournament?

Options :

✖ are participating

✖ participated

✖ participating

Adda247 GET IT ON Google Play

✔ participate

Question Number : 66 Question Id : 7230531301 Question Type : MCQ Option Shuffling : Yes Display Question Number : Yes Single Line Question Option : No Option Orientation : Vertical

Correct : 1 Wrong : 0.25

Fill in the blank with the appropriate word.

On Sundays I _____ have my breakfast in bed and spend the morning relaxing with a book.

Options :

✖ frequently

✔ usually

✖ gradually

✖ rapidly

Question Number : 67 Question Id : 7230531302 Question Type : MCQ Option Shuffling : Yes Display Question Number : Yes Single Line Question Option : No Option Orientation : Vertical

Correct : 1 Wrong : 0.25

In the following sentence four words or phrases have been underlined. One of them is incorrect. Choose the incorrect word or phrase from the given options.

One who desires wealth and property from God is not a devotee but a slavery of wealth and property because, to him, God is only a means to an end.

Options :

✖ One who desires

✖ not a devotee

✔ slavery of wealth

✖ means to an end

Question Number : 68 Question Id : 7230531303 Question Type : MCQ Option Shuffling : Yes Display Question Number : Yes Single Line Question Option : No Option Orientation : Vertical

Correct : 1 Wrong : 0.25

In the following sentence four words or phrases have been underlined. One of them is incorrect. Choose the incorrect word or phrase from the given options.

It was a near-impossible mission, and once more fate handed me a failure when I could see the finish line and expect to win.

Options :

Adda247 GET IT ON Google Play

✖ once more

✖ handed me

✖ I could see

✔ expect to win

Question Number : 69 Question Id : 7230531304 Question Type : MCQ Option Shuffling : Yes Display Question Number : Yes Single Line Question Option : No Option Orientation : Vertical

Correct : 1 Wrong : 0.25

Choose the passive voice form of the given sentence.

My colleague and I decided we would continue our efforts to conquer the seas.

Options :

✖ My colleague and I decided we would be continuing our efforts to conquer the seas.

✖ My colleague and I decided we will continue our efforts to conquer the seas.

✔ It was decided by my colleague and me that we would continue our efforts to conquer the seas.

✖ It is decided by my colleague and me to continue our efforts to conquer the seas.

Adda247

Question Number : 70 Question Id : 7230531305 Question Type : MCQ Option Shuffling : Yes Display Question Number : Yes Single Line Question Option : No Option Orientation : Vertical

Correct : 1 Wrong : 0.25

Choose the most appropriate indirect narration for the following sentence.

Ravi said, "Do you understand how difficult this job is? I need at least four team members to complete it within five days."

Options :

✖ Ravi said if he understands how difficult this job is? He said he needs at least four team members to complete it within five days.

✔ Ravi asked if he understood how difficult that job was and further said he needed at least four team members to complete it within five days.

✖ Ravi asked do you understand how difficult this job is? I need at least four team members to complete it within five days.

✖ Ravi says, "Do you understand how difficult this job is? I needed at least four team members to complete it within five days."

Question Number : 71 Question Id : 7230531306 Question Type : MCQ Option Shuffling : Yes Display Question Number : Yes Single Line Question Option : No Option Orientation : Vertical

Correct : 1 Wrong : 0.25

Choose the best option to combine the given sentences.

Ritu felt very offended. She stopped talking to her friend.

Options :

✔ Ritu felt so offended that she stopped talking to her friend.

✖ Ritu felt very offended that she stopped talking to her friend.

✖ Ritu felt too offended she that stopped talking to her friend.

✖ Ritu felt very offended because she stopped talking to her friend.

Question Number : 72 Question Id : 7230531307 Question Type : MCQ Option Shuffling : Yes Display Question Number : Yes Single Line Question Option : No Option Orientation : Vertical

Correct : 1 Wrong : 0.25

Choose the passage that is correctly punctuated.

Options :

✖ It was very dark and windy. Aastha saw the dark clouds and shouted Mother! It's going to rain. Let's run indoors quickly.

✖ It was very dark and windy, Aastha saw the dark clouds and shouted, "mother it's going to rain. Let's run indoors quickly."

✔ It was very dark and windy. Aastha saw the dark clouds and shouted, "Mother! It's going to rain. Let's run indoors quickly."

✖ It was very dark and windy. Aastha saw the dark clouds and shouted, "Mother! Its going to rain. Let's run indoors quickly."

Question Number : 73 Question Id : 7230531308 Question Type : MCQ Option Shuffling : Yes Display Question Number : Yes Single Line Question Option : No Option Orientation : Vertical

Correct : 1 Wrong : 0.25

Choose the word that is correctly spelt.

Options :

✖ imediate

✖ grammer

✖ recieve

✔ irrelevant

Adda247 GET IT ON Google Play

Question Number : 74 Question Id : 7230531309 Question Type : MCQ Option Shuffling : Yes Display Question Number : Yes Single Line Question Option : No Option Orientation : Vertical

Correct : 1 Wrong : 0.25

Fill in the blank with the appropriate idiomatic expression.

Why are you _____? You paid no heed when you were warned so many times.

Options :

✗ chicken- hearted

✗ beating about the bush

✓ crying over spilt milk

✗ giving yourself airs

Question Number : 75 Question Id : 7230531310 Question Type : MCQ Option Shuffling : Yes Display Question Number : Yes Single Line Question Option : No Option Orientation : Vertical

Correct : 1 Wrong : 0.25

Fill in the blank with the appropriate idiomatic expression.

Virat Kohli is _____ most batsmen in the world.

Options :

✗ hard and fast

✓ head and shoulders above

✗ keeping an eye on

✗ leaving no stone unturned

Adda247

Sub-Section Number:	2
Sub-Section Id:	72305394
Question Shuffling Allowed :	Yes

Question Id : 7230531311 Question Type : COMPREHENSION Sub Question Shuffling Allowed : Yes Group Comprehension Questions : No

Question Numbers : (76 to 80)

Question Label : Comprehension

Read the following passage and answer the questions based on it.

My only work is to give you a clear-cut idea how you can become more conscious; I call it meditation. Working, walking, sitting. . . . I don't believe what others call meditation; that for ten minutes or 20 minutes you do it and then just be your ordinary self for 24 hours and again meditate for 20 minutes. It is like asking a person to breathe every day for 20 minutes and then forget all about it, because the person has to do many other things! And then next day she/he can breathe again in the morning! To me meditation is exactly like breathing. So whatsoever you are doing and wherever you are, do it more consciously.
Just try for few minutes to walk consciously; be alert at each step and you will be surprised that the quality of your walk is totally different. It is relaxed. There is no tension and there is a subtle joy that is arising out of your relaxed walking. And the more you become aware of this joy, the more you would like to be awake.
Eat with awareness. Thirty million people in America are suffering from overeating. Strange world we are living in; men are dying every day in Ethiopia because they don't have food, and millions are dying in America because they have too much food. These people who are suffering from obesity cannot resist eating. No doctor is going to help them, unless they become aware, while they are eating. They have to be aware that a man of awareness eats only as much as his body needs. He immediately feels that now there is no need, the hunger is gone, he is content.

Sub questions

Question Number : 76 Question Id : 7230531312 Question Type : MCQ Option Shuffling : Yes Display Question Number : Yes Single Line Question Option : No Option Orientation : Vertical
Correct : 1 Wrong : 0.25

Complete the sentence by choosing a suitable option.

The writer believes that meditation _____.

Options :

✔ is a process that requires consciousness

✖ can be done only when you are walking

✖ needs to be done for only 20 minutes a day

✖ must be done many times during the day

Question Number : 77 Question Id : 7230531313 Question Type : MCQ Option Shuffling : Yes Display Question Number : Yes Single Line Question Option : No Option Orientation : Vertical
Correct : 1 Wrong : 0.25

Adda247 GET IT ON Google Play

Choose the most suitable option to complete the sentence given below.

When meditation is done with awareness, it:

Options :

✖ makes you a forgetful person.

✖ is painful and tedious.

✖ is quite time consuming.

✔ gives a great deal of satisfaction.

Question Number : 78 Question Id : 7230531314 Question Type : MCQ Option Shuffling : Yes Display Question Number : Yes Single Line Question Option : No Option Orientation : Vertical

Correct : 1 Wrong : 0.25

Choose the most suitable option to answer the question given below.

What is the irony of life mentioned by the writer?

Options :

✖ Many Americans are dying due to overeating

✔ While some people die of hunger, others die of overeating

✖ Many people are dying in Ethiopia

✖ Awareness is essential but it has no effect

Question Number : 79 Question Id : 7230531315 Question Type : MCQ Option Shuffling : Yes Display Question Number : Yes Single Line Question Option : No Option Orientation : Vertical

Correct : 1 Wrong : 0.25

Choose the most suitable option to answer the question given below.

What should you NOT do if you are obese?

Options :

✖ Consult a doctor

✔ Be led by your love for food

Adda247 GET IT ON Google Play

- Eat only what your body needs
- Resist eating too much

Question Number : 80 Question Id : 7230531316 Question Type : MCQ Option Shuffling : Yes Display Question Number : Yes Single Line Question Option : No Option Orientation : Vertical

Correct : 1 Wrong : 0.25

One who is _____ is an aware person.

Options :

- terribly overweight
- ✔ always alert
- always tense
- eats unconsciously

General Hindi

Group Number :	5
Group Id :	72305365
Group Maximum Duration :	0
Group Minimum Duration :	0
Revisit allowed for view? :	No
Revisit allowed for edit? :	No
Break time:	0
Group Marks:	20

General Hindi

Section Id :	72305365
Section Number :	1
Section type :	Online
Mandatory or Optional:	Mandatory
Number of Questions:	16
Number of Questions to be attempted:	16
Section Marks:	20
Display Number Panel:	Yes
Group All Questions:	No

Sub-Section Number:	1
Sub-Section Id:	72305395
Question Shuffling Allowed :	Yes

Adda247 GET IT ON Google Play

Question Id : 7230531317 Question Type : COMPREHENSION Sub Question Shuffling Allowed : Yes Group Comprehension Questions : No

Question Numbers : (81 to 85)

Question Label : Comprehension

निम्नलिखित गद्यांश को ध्यानपूर्वक पढ़कर पूछे गए प्रश्नों के उत्तर दीजिये।

हम एक ऐसे युग में जी रहे है, जहाँ एक तरफ भौतिक समृद्धि अपनी ऊंचाई पर है, तो दूसरी तरफ चारित्रिक पतन की गहराई है। आधुनिकीकरण में उलझा मानव सफलता की नित नई परिभाषाएँ खोजता रहता है अपनी अंतहीन इच्छाओं के रेगिस्तान में भटकता रहता है। ऐसे समय में सच्ची सफलता और सुख-शांति की प्यास से व्याकुल व्यक्ति अनेक मानसिक रोगों का शिकार बनता जा रहा है। हममे से कितने लोगों को इस बात का ज्ञान है की जीवन में सफलता प्राप्त करना और सफल जीवन जीना, यह दोनों अलग-अलग बातें हैं! यह ज़रूरी नहीं कि जिसने अपने जीवन में साधारण कामनाओं को हासिल कर लिया हो, वह पूर्णतः संतुष्ट और प्रसन्न भी हो। अतः हमें गंभीरतापूर्वक इस बात को समझना चाहिए कि इच्छित फल को प्राप्त कर लेना ही सफलता नहीं है। जब तक हम अपने जीवन में नैतिक व आध्यात्मिक मूल्यों का सिंचन नहीं करेंगे, तब तक यथार्थ सफलता पाना हमारे लिए मुश्किल ही नहीं, अपितु असंभव कार्य हो जाएगा, क्योंकि बिना मूल्यों के प्राप्त सफलता केवल क्षणभंगुर सुख के समान रहती है। कुछ निराशावादी लोगों का कहना है कि हम सफल नहीं हो सकते, क्योंकि हमारी तक़दीर या परिस्थितियाँ ही ऐसी हैं। परंतु यदि हम अपना ध्येय निश्चित करके उसे अपने मन में बिठा लें, तो फिर सफलता स्वयं हमारी ओर चलकर आएगी। सफल होना हर मनुष्य का जन्मसिद्ध अधिकार है, परंतु यदि हम अपनी विफलताओं के बारे में ही सोचते रहेंगे, तो सफलता को कभी हासिल नहीं कर पाएँगे। अतः विफलताओं की चिंता न करें, क्योंकि वे तो हमारे जीवन का सौंदर्य है और संघर्ष जीवन का काव्य है, कई बार प्रथम आघात में पत्थर नहीं टूट पाता, उसे तोड़ने के लिए आघात करने पड़ते हैं, इसलिए सदैव अपने लक्ष्य को सामने रख आगे बढ़ने की जरुरत है। कहा भी गया है कि जीवन में सकारात्मक कोशिश करने वालों की कभी हार नहीं होती।

Sub questions

Question Number : 81 Question Id : 7230531318 Question Type : MCQ Option Shuffling : Yes Display Question Number : Yes Single Line Question Option : No Option Orientation : Vertical

Correct : 1 Wrong : 0.25

यथार्थ सफलता मिलती है:

Options :

✖ इच्छाओं की पूर्ति से

✖ आधुनिकीकरण की प्रवृत्ति से

✖ भौतिक समृद्धि से

✔ नैतिक मूल्यों को अपनाने से

Question Number : 82 Question Id : 7230531319 Question Type : MCQ Option Shuffling : Yes Display Question Number : Yes Single Line Question Option : No Option Orientation : Vertical

Correct : 1 Wrong : 0.25

चारित्रिक पतन का कारण है:

Options :

✔ अंतहीन इच्छाएँ

✖ नैतिक मूल्यों को महत्व देना

✖ आध्यात्मिक चिंतन

✖ प्रगतशील विचार

Question Number : 83 Question Id : 7230531320 Question Type : MCQ Option Shuffling : Yes Display Question Number : Yes Single Line Question Option : No Option Orientation : Vertical

Correct : 1 Wrong : 0.25

परस्थितियों को असफलता का कारण मानते हैं:

Options :

✖ श्रमशील लोग

✖ ध्येयनिष्ठ व्यक्ति

✔ निराश लोग

✖ कर्मरत लोग

Adda247 GET IT ON Google Play

Question Number : 84 Question Id : 7230531321 Question Type : MCQ Option Shuffling : Yes Display Question Number : Yes Single Line Question Option : No Option Orientation : Vertical

Correct : 1 Wrong : 0.25

दृढनिश्चय वाले लोग पा लेते हैं:

Options :

✔ सफलता

✖ हताशा

✖ निराशा

✖ विफलता

Question Number : 85 Question Id : 7230531322 Question Type : MCQ Option Shuffling : Yes Display Question Number : Yes Single Line Question Option : No Option Orientation : Vertical

Correct : 1 Wrong : 0.25

'पत्थर तोड़ने के लिए कई आघात करने पड़ते हैं'
का आशय है:

Options :

✖ निरंतर चोट खाते रहना।

✔ निरंतर श्रम करते रहना।

✖ निरंतर सहायतार्थ पुकारना।

✖ निरंतर पत्थर तोड़ते रहना।

Sub-Section Number:	2
Sub-Section Id:	72305396
Question Shuffling Allowed :	Yes

Question Number : 86 Question Id : 7230531323 Question Type : MCQ Option Shuffling : Yes Display Question Number : Yes Single Line Question Option : No Option Orientation : Vertical

Correct : 1 Wrong : 0.25

निम्नलिखित में से 'तत्सम' शब्द की पहचान करें।

Options :

✖ ब्याह

✖ साँस

Adda247 GET IT ON Google Play

✔ मनुष्य

✖ सात

Question Number : 87 Question Id : 7230531324 Question Type : MCQ Option Shuffling : Yes Display Question Number : Yes Single Line Question Option : No Option Orientation : Vertical

Correct : 1 Wrong : 0.25

निम्नलिखित में से कौन सा शब्द तद्भव है?

Options :

✖ मित्र

✖ शाक

✖ सूत्र

✔ मुँह

Question Number : 88 Question Id : 7230531325 Question Type : MCQ Option Shuffling : Yes Display Question Number : Yes Single Line Question Option : No Option Orientation : Vertical

Correct : 1 Wrong : 0.25

'सदधर्म' शब्द में कौन-सा समास है?

Options :

✔ कर्मधारय

✖ तत्पुरुष

✖ बहुव्रीहि

✖ द्वन्द्व

Question Number : 89 Question Id : 7230531326 Question Type : MCQ Option Shuffling : Yes Display Question Number : Yes Single Line Question Option : No Option Orientation : Vertical

Correct : 1 Wrong : 0.25

'उज्ज्वल' का संधि विच्छेद होगा:

Options :

✖ उज्+ज्वल

✔ उत्+ज्वल

Adda247 GET IT ON Google Play

✖ उद+ज्वल

✖ उत्+जवल

Question Number : 90 Question Id : 7230531327 Question Type : MCQ Option Shuffling : Yes Display Question Number : Yes Single Line Question Option : No Option Orientation : Vertical

Correct : 1 Wrong : 0.25

'माली' शब्द का बहुवचन (अभिभक्ति) होगा:

Options :

✔ माली

✖ मालिया

✖ मालिएँ

✖ मालियों

Question Number : 91 Question Id : 7230531328 Question Type : MCQ Option Shuffling : Yes Display Question Number : Yes Single Line Question Option : No Option Orientation : Vertical

Correct : 1 Wrong : 0.25

सदा बहुवचन में प्रयुक्त होने वाला शब्द है:

Options :

✖ गीत

✖ सब्जी

✔ दर्शन

✖ वेद

Question Number : 92 Question Id : 7230531329 Question Type : MCQ Option Shuffling : Yes Display Question Number : Yes Single Line Question Option : No Option Orientation : Vertical

Correct : 1 Wrong : 0.25

निम्नलिखित में से भाववाचक संज्ञा शब्द की पहचान करें।

Options :

✖ नुकीला

✔ क्रोध

Adda247

Adda247 GET IT ON Google Play

✖ शूर

✖ घर

Question Number : 93 Question Id : 7230531330 Question Type : MCQ Option Shuffling : Yes Display Question Number : Yes Single Line Question Option : No Option Orientation : Vertical

Correct : 1 Wrong : 0.25

'मित्र' शब्द का पर्यायवाची शब्द नहीं है:

Options :

✔ सखा

✖ गीत

✖ सहपाठी

✖ दोस्त

Note: For this question, discrepancy is found in question/answer. So,this question is ignored for all candidates.

Question Number : 94 Question Id : 7230531331 Question Type : MCQ Option Shuffling : Yes Display Question Number : Yes Single Line Question Option : No Option Orientation : Vertical

Correct : 1 Wrong : 0.25

'दुराचार' शब्द का विलोम है:

Options :

✖ कदाचार

✔ सदाचार

✖ अपचार

✖ अविचार

Question Number : 95 Question Id : 7230531332 Question Type : MCQ Option Shuffling : Yes Display Question Number : Yes Single Line Question Option : No Option Orientation : Vertical

Correct : 1 Wrong : 0.25

'जिसमे संदेह न हो' उसे कहते हैं:

Options :

✖ संदिग्ध

✔ असंदिग्ध

Adda247 GET IT ON Google Play

✖ आंत

✖ अनिर्णीत

Question Number : 96 Question Id : 7230531333 Question Type : MCQ Option Shuffling : Yes Display Question Number : Yes Single Line Question Option : No Option Orientation : Vertical

Correct : 1 Wrong : 0.25

निम्नलिखित में से कौन-सा शब्द स्त्रीलिंग है?

Options :

✖ मात

✔ बात

✖ गात

✖ दांत

Question Number : 97 Question Id : 7230531334 Question Type : MCQ Option Shuffling : Yes Display Question Number : Yes Single Line Question Option : No Option Orientation : Vertical

Correct : 1 Wrong : 0.25

निम्नलिखित में से कौन-सा शब्द पुंलिंग है?

Options :

✔ बहाव

✖ भौंह

✖ उलझन

✖ चमक

Question Number : 98 Question Id : 7230531335 Question Type : MCQ Option Shuffling : Yes Display Question Number : Yes Single Line Question Option : No Option Orientation : Vertical

Correct : 1 Wrong : 0.25

निम्लिखित वाक्यों मेंसे शुद्धवाक्य को छांटिए:

Options :

✖ फलों का रस मेरे को नहीं पीना।

✔ आज हमारे घर बहुत मेहमान आएँगे।

Adda247

Adda247 GET IT ON Google Play

✖ उसे पैसे निकालने चाहिएँ।

✖ मेरे को इसका उत्तर नहीं आता।

Question Number : 99 Question Id : 7230531336 Question Type : MCQ Option Shuffling : Yes Display Question Number : Yes Single Line Question Option : No Option Orientation : Vertical

Correct : 1 Wrong : 0.25

'बांसों उछालना' मुहावरे का अर्थ होता है:

Options :

✖ उछल कर चढ़ना

✖ पागल हो जाना

✔ प्रसन्न होना

✖ बांस की सहायता से ऊपर उठना

Question Number : 100 Question Id : 7230531337 Question Type : MCQ Option Shuffling : Yes Display Question Number : Yes Single Line Question Option : No Option Orientation : Vertical

Correct : 1 Wrong : 0.25

'इस हाथ दे उस हाथ ले' लोकोक्ति का अर्थ है:

Options :

✔ लेने का देना

✖ लाभ कमाना

✖ हैरान रह जाना

✖ चालाकी से काम निकालना

Subject Related

Group Number :	6
Group Id :	72305366
Group Maximum Duration :	0
Group Minimum Duration :	0
Revisit allowed for view? :	No
Revisit allowed for edit? :	No
Break time:	0
Group Marks:	20

Subject Related

Section Id :	72305366
Section Number :	1
Section type :	Online
Mandatory or Optional:	Mandatory
Number of Questions:	20
Number of Questions to be attempted:	20
Section Marks:	20
Display Number Panel:	Yes
Group All Questions:	No

Sub-Section Number:	1
Sub-Section Id:	72305397
Question Shuffling Allowed :	Yes

Question Number : 101 Question Id : 7230531338 Question Type : MCQ Option Shuffling : Yes Display Question Number : Yes Single Line Question Option : No Option Orientation : Vertical

Correct : 1 Wrong : 0.25

अपने उपलब्ध संसाधनों के पूर्णतः और सर्वाधिक प्रभावी ढंग से किए जाने वाले उस उपयोग को _____ के रूप में जाना जाता है जिससे ऐसे माल और सेवाओं के अधिकतम संभव आउटपुट के उत्पादन में किसी फर्म, उद्योग या एक संपूर्ण अर्थव्यवस्था द्वारा उपलब्ध संसाधनों का पूर्ण उपयोग हो पाता है।

Options :

✗ आर्थिक क्षमता

✓ तकनीकी दक्षता

✗ बाजार क्षमता

✗ आवंटन क्षमता

Question Number : 102 Question Id : 7230531339 Question Type : MCQ Option Shuffling : Yes Display Question Number : Yes Single Line Question Option : No Option Orientation : Vertical

Correct : 1 Wrong : 0.25

किसी अर्थव्यवस्था का सामना करने वाली वैकल्पिक उत्पादन संभावनाओं का ग्राफ बनाकर की जाने वाली प्रस्तुति को _____ कहा जाता है।

Options :

✓ उत्पादन संभाव्यता वक्र

✗ सीमांत लागत वक्र

Adda247 GET IT ON Google Play

✖ औसत लागत वक्र

✖ लॉरेन्ज कर्व

Question Number : 103 Question Id : 7230531340 Question Type : MCQ Option Shuffling : Yes Display Question Number : Yes Single Line Question Option : No Option Orientation : Vertical

Correct : 1 Wrong : 0.25

किसी एक उत्पादन संभाव्यता वक्र से दूसरे वक्र तक अर्थव्यवस्था की राईटवर्ड मूवमेंट की गति _____ दर्शाती है।

Options :

✖ खपत में वृद्धि

✖ उत्पादन-लागत में वृद्धि

✖ फर्मों की संख्या में वृद्धि

✔ माल और सेवाओं के आउटपुट में वृद्धि

Question Number : 104 Question Id : 7230531341 Question Type : MCQ Option Shuffling : Yes Display Question Number : Yes Single Line Question Option : No Option Orientation : Vertical

Correct : 1 Wrong : 0.25

अगले सबसे अच्छी (नेक्स्ट बेस्ट) वस्तु की वह संख्या जिसे किसी वस्तु की अतिरिक्त इकाई बनाने के लिए त्याग दिया जाता है उसे क्या कहते है?

Options :

✖ कुल निर्धारित लागत

✖ कुल औसत लागत

✔ अवसर लागत

✖ कुल परिवर्ती लागत

Question Number : 105 Question Id : 7230531342 Question Type : MCQ Option Shuffling : Yes Display Question Number : Yes Single Line Question Option : No Option Orientation : Vertical

Correct : 1 Wrong : 0.25

बढ़ती हुई अवसर (विकल्प) लागत का सिद्धांत उत्पादन संभाव्यता वक्र को कैसे बनता है?

Options :

✖ उत्पत्ति के तरफ उत्तल

Adda247 GET IT ON Google Play

✖ क्षैतिजीय

✔ उत्पत्ति के तरफ अवतल

✖ लंबवत

Question Number : 106 Question Id : 7230531343 Question Type : MCQ Option Shuffling : Yes Display Question Number : Yes Single Line Question Option : No Option Orientation : Vertical

Correct : 1 Wrong : 0.25

किसी मुक्त बाजार अर्थव्यवस्था में जिस बिंदु पर उत्पादन संभाव्यता वक्र संचालित होगा, वह _____ पर आधारित होता है।

Options :

✖ उत्पादकों द्वारा विभिन्न वस्तुओं की आपूर्ति

✔ विभिन्न प्रकार के वस्तुओं की उपभोक्ता माँग

✖ शासन के निर्णय

✖ संसाधनों के आवंटन की पैटर्न

Question Number : 107 Question Id : 7230531344 Question Type : MCQ Option Shuffling : Yes Display Question Number : Yes Single Line Question Option : No Option Orientation : Vertical

Correct : 1 Wrong : 0.25

समाजवादी अर्थव्यवस्था में, बाजार की गतिविधियाँ _____ द्वारा कार्यान्वित होती हैं।

Options :

✖ उत्पादकों

✖ उपभोक्ताओं

✖ प्रबंधकों

✔ केंद्रीय योजना प्राधिकरण

Question Number : 108 Question Id : 7230531345 Question Type : MCQ Option Shuffling : Yes Display Question Number : Yes Single Line Question Option : No Option Orientation : Vertical

Correct : 1 Wrong : 0.25

पूँजीवादी अर्थव्यवस्था में संसाधन-आवंटन _____ के द्वारा किया जाता है।

Options :

Adda247 GET IT ON Google Play

✗ शासन

✗ एकाधिकार

✗ कुल उद्योग

✓ मुक्त बाजार तंत्र

Question Number : 109 Question Id : 7230531346 Question Type : MCQ Option Shuffling : Yes Display Question Number : Yes Single Line Question Option : No Option Orientation : Vertical

Correct : 1 Wrong : 0.25

समानुपातिक नियम के तहत दो वस्तुओं के मामले में उपभोक्ता संतुलन की स्थिति _____ द्वारा दर्शाई जाती है|

Options :

✗ $\frac{\Delta Q_A}{\Delta Q_B} \times \frac{P_B}{P_A}$

✗ $\frac{\Delta P_B}{\Delta Q_A} \times \frac{Q_A}{P_B}$

✓ $\frac{MU_A}{P_A} = \frac{MU_B}{P_B}$

✗ $MU_A = MU_B$

Adda247

Question Number : 110 Question Id : 7230531347 Question Type : MCQ Option Shuffling : Yes Display Question Number : Yes Single Line Question Option : No Option Orientation : Vertical

Correct : 1 Wrong : 0.25

यदि उपभोक्ता प्रदर्शन प्रभाव के सिद्धांत से प्रभावित हो जाता है तो माँग वक्र का आकार _____ होगा।

Options :

✗ बाएँ से दाएँ की ओर नकारात्मक झुकाव

✓ बाएँ से दाएँ की ओर सकारात्मक झुकाव

✗ OX - अक्ष पर क्षैतिज

✗ OY - अक्ष की ओर लंबवत

Adda247 GET IT ON Google Play

Question Number : 111 Question Id : 7230531348 Question Type : MCQ Option Shuffling : Yes Display Question Number : Yes Single Line Question Option : No Option Orientation : Vertical

Correct : 1 Wrong : 0.25

निम्नलिखित में से गलत कथन ज्ञात करें।

Options :

✗ उच्चतम उदासीनता वक्र संतुष्टि के उच्चतम स्तर को प्रदर्शित करता है।

✗ उदासीनता वक्र का झुकाव उद्गम की ओर उत्तल होता है।

✗ उदासीनता वक्र न तो एक दूसरे को स्पर्श करते हैं न काटते हैं।

✓ पूर्णतः संपूरक वस्तुओं के मामले में उदासीनता वक्र का रूप 'U' आकार का हो जाता है।

Question Number : 112 Question Id : 7230531349 Question Type : MCQ Option Shuffling : Yes Display Question Number : Yes Single Line Question Option : No Option Orientation : Vertical

Correct : 1 Wrong : 0.25

प्रतिस्थापन के सीमांत दर की अवधारणा _____ का विश्लेषण करने में एक महत्वपूर्ण साधन होती है।

Options :

✓ माँग

✗ आपूर्ति

✗ माँग और आपूर्ति दोनों

✗ न तो माँग न आपूर्ति

Question Number : 113 Question Id : 7230531350 Question Type : MCQ Option Shuffling : Yes Display Question Number : Yes Single Line Question Option : No Option Orientation : Vertical

Correct : 1 Wrong : 0.25

जब मूल्य उपभोग वक्र (पीसीसी) क्षैतिज होता है, तो मूल्य सापेक्षता निम्न में से क्या होती है?

Options :

✗ $E_p > 1$

✗ $E_p < 1$

✓ $E_p = 1$

Adda247 GET IT ON Google Play

✖ $E_P = \infty$

Question Number : 114 Question Id : 7230531351 Question Type : MCQ Option Shuffling : Yes Display Question Number : Yes Single Line Question Option : No Option Orientation : Vertical

Correct : 1 Wrong : 0.25

गुणवत्ताहीन माल के मामले में आय का प्रभाव _____ होता है।

Options :

✔ नकारात्मक

✖ सकारात्मक

✖ शून्य के बराबर

✖ एक के बराबर

Question Number : 115 Question Id : 7230531352 Question Type : MCQ Option Shuffling : Yes Display Question Number : Yes Single Line Question Option : No Option Orientation : Vertical

Correct : 1 Wrong : 0.25

यदि 'x' माल की कीमत कम हो जाती है तो खरीदी गई इसकी मात्राएँ आनुपातिक रूप से बढ़ती हैं लेकिन 'y' माल की खरीदी गई मात्रा समान रहती है। तो मूल्य खपत वक्र का आकार क्या होगा?

Options :

✖ लंबवत

✖ उत्तल

✔ क्षैतिज

✖ अवतल

Question Number : 116 Question Id : 7230531353 Question Type : MCQ Option Shuffling : Yes Display Question Number : Yes Single Line Question Option : No Option Orientation : Vertical

Correct : 1 Wrong : 0.25

उदासीनता वक्रों और वेज लाइनों के विभिन्न स्पर्श बिंदुओं को जोड़ने वाले वक्र को _____ कहते है।

Options :

✖ आईएसओ-लागत वक्र

✖ आईएसओ-राजस्व वक्र

Adda247 GET IT ON Google Play

✔ वेतन अनुमोदन वक्र

✖ बजट लाइन

Question Number : 117 Question Id : 7230531354 Question Type : MCQ Option Shuffling : Yes Display Question Number : Yes Single Line Question Option : No Option Orientation : Vertical

Correct : 1 Wrong : 0.25

निम्नलिखित का मेल कीजिए।

1	चलनिधि जाल	A	एचएच गोसेन
2	सीमांत उपयोगिता ह्रास नियम	B	जेएम कीन्स
3	डायमंड-वाटर पैराडॉक्स	C	रॉबर्ट गिफिन
4	प्रतिस्थापन प्रभाव	D	एडम स्मिथ
5	गुणवत्ताहीन माल की माँग	E	यूजीन स्लटस्की

Options :

✖ 1-A; 2-B; 3-E; 4-C; 5-D

✖ 1-A; 2-C; 3-E; 4-B; 5-D

✖ 1-B; 2-D; 3-E; 4-C; 5-A

✔ 1-B; 2-A; 3-D; 4-E; 5-C

Question Number : 118 Question Id : 7230531355 Question Type : MCQ Option Shuffling : Yes Display Question Number : Yes Single Line Question Option : No Option Orientation : Vertical

Correct : 1 Wrong : 0.25

आर्क पद्धति का उपयोग _____ के मापन में किया जाता है।

Options :

✖ उपभोक्ता की कुल उपयोगिता

✖ उपभोक्ता का संतुलन

✖ उपभोक्ता की सीमांत उपयोगिता

✔ किसी माँग वक्र पर दो बिंदुओं के बीच मूल्य-सापेक्षता

Adda247 GET IT ON Google Play

Question Number : 119 Question Id : 7230531356 Question Type : MCQ Option Shuffling : Yes Display Question Number : Yes Single Line Question Option : No Option Orientation : Vertical

Correct : 1 Wrong : 0.25

क्षतिपूरित माँग वक्र में केवल _____ शामिल है/हैं।

Options :

✗ मूल्य प्रभाव

✗ आय प्रभाव

✓ प्रतिस्थापन प्रभाव

✗ मूल्य प्रभाव और आय प्रभाव दोनों ही

Question Number : 120 Question Id : 7230531357 Question Type : MCQ Option Shuffling : Yes Display Question Number : Yes Single Line Question Option : No Option Orientation : Vertical

Correct : 1 Wrong : 0.25

यदि आय प्रभाव ऋणात्मक है और X गुणवत्ताहीन और Y सामान्य माल है, तो आय खपत वक्र (आईसीसी) का झुकाव _____ होगा।

Options :

✓ पीछे मुड़ते हुए बाईं ओर

✗ दाईतरफ के नीचे की ओर झुकाव

✗ स्थिर

✗ सीधी रेखा में

Subject Related

Group Number :	7
Group Id :	72305367
Group Maximum Duration :	0
Group Minimum Duration :	0
Revisit allowed for view? :	No
Revisit allowed for edit? :	No
Break time:	0
Group Marks:	20

Subject Related

Section Id :	72305367
Section Number :	1
Section type :	Online
Mandatory or Optional:	Mandatory
Number of Questions:	20
Number of Questions to be attempted:	20
Section Marks:	20
Display Number Panel:	Yes
Group All Questions:	No

Sub-Section Number:	1
Sub-Section Id:	72305398
Question Shuffling Allowed :	Yes

Question Number : 121 Question Id : 7230531358 Question Type : MCQ Option Shuffling : Yes Display Question Number : Yes Single Line Question Option : No Option Orientation : Vertical

Correct : 1 Wrong : 0.25

जब श्रम x-अक्ष पर होता है, उस आइसो क्वांट का आकार क्या होता है जो समान पूंजी मात्रा के साथ ज्यादा श्रम जोड़ता है?

Options :

✔ क्षैतिज

✖ लंबवत

✖ उत्तल

✖ अवतल

Question Number : 122 Question Id : 7230531359 Question Type : MCQ Option Shuffling : Yes Display Question Number : Yes Single Line Question Option : No Option Orientation : Vertical

Correct : 1 Wrong : 0.25

वह रेखा जो आईएसओ-क्वैन्ट और आईएसओ-कास्ट लाइन के समस्त स्पर्श बिंदुओं को जोड़ती है, वह _____ है।

Options :

✖ आईएसओ-प्रोजेक्ट वक्र

✖ उत्पादन संभाव्यता वक्र

✔ आउटपुट-फैक्टर वक्र

✖ अवसर लागत

Question Number : 123 Question Id : 7230531360 Question Type : MCQ Option Shuffling : Yes Display Question Number : Yes Single Line Question Option : No Option Orientation : Vertical

Correct : 1 Wrong : 0.25

तकनीकी प्रतिस्थापन किनके बीच के प्रतिस्थापन की डिग्री का मापन करता है?

Options :

✖ दो सामान

✖ दो फर्म

✔ दो घटक

✖ दो व्यक्ति

Question Number : 124 Question Id : 7230531361 Question Type : MCQ Option Shuffling : Yes Display Question Number : Yes Single Line Question Option : No Option Orientation : Vertical

Correct : 1 Wrong : 0.25

कोब डगलस प्रोडक्शन का महत्वपूर्ण गुणधर्म यह है कि उत्पादन कार्य _____ के अधीन है।

Options :

✖ पैमाने के अनुसार बढ़ रहे प्रतिफल

✔ पैमाने के अनुसार स्थिर प्रतिफल

✖ पैमाने के अनुसार घट रहे प्रतिफल

✖ पैमाने के अनुसार आ रहे ऋणात्मक प्रतिफल

Question Number : 125 Question Id : 7230531362 Question Type : MCQ Option Shuffling : Yes Display Question Number : Yes Single Line Question Option : No Option Orientation : Vertical

Correct : 1 Wrong : 0.25

उद्यमी के स्वयं के संसाधनों और सेवाओं के अध्यारोपित मूल्य को _____ के रूप में जाना जाता है।

Options :

✖ बिक्री लागत

✖ अवसर लागत

✖ कुल लागत

✔ निहित लागत

Adda247 GET IT ON Google Play

Question Number : 126 Question Id : 7230531363 Question Type : MCQ Option Shuffling : Yes Display Question Number : Yes Single Line Question Option : No Option Orientation : Vertical

Correct : 1 Wrong : 0.25

किसी प्रतियोगी घटक वाले बाजार में कोई संस्था लंबे समय तक संतुलन में तब रहती है, जब _____।

Options :

✗ MRP > MFC

✗ MRP = MFC

✗ MRP वक्र ऊपर से MFC वक्र को काटे

✓ दोनों ही MRP = MFC और MRP वक्र ऊपर से MFC वक्र को काटे

Question Number : 127 Question Id : 7230531364 Question Type : MCQ Option Shuffling : Yes Display Question Number : Yes Single Line Question Option : No Option Orientation : Vertical

Correct : 1 Wrong : 0.25

निम्नलिखित का मिलान कीजिए।

1	डिफ्रेंशियल रेंट थिअरी	A	विक्सटीड
2	सीमांत उत्पादकता सिद्धांत	B	कार्ल मार्क्स
3	अधिशेष मूल्य सिद्धांत	C	कलेकी
4	डिग्री ऑफ़ मोनोपोली थिअरी ऑफ़ प्रॉफिट	D	अल्फ्रेड मार्शल
5	समावेशन समस्या	E	डेविड रिकार्डो

Options :

✗ 1-D; 2-E; 3-B; 4-C; 5-A

✓ 1-E; 2-D; 3-B; 4-C; 5-A

✗ 1-E; 2-B; 3-A; 4-C; 5-D

✗ 1-D; 2-B; 3-A; 4-E; 5-C

Question Number : 128 Question Id : 7230531365 Question Type : MCQ Option Shuffling : Yes Display Question Number : Yes Single Line Question Option : No Option Orientation : Vertical

Correct : 1 Wrong : 0.25

यदि उत्पादन बाजार क्रेता एकाधिकार वाला है और उत्पाद बाजार संपूर्ण प्रतियोगिता में है, तो एमएफसी (MFC) और एएफसी (AFC) का आकार निम्न में से कैसे होता है?

Options :

Adda247 GET IT ON Google Play

✔ धनात्मक रूप से बाएँ से दाएँ की ओर उभरता हुआ

✖ ऋणात्मक रूप से बाएँ से दाएँ की ओर उभरता हुआ

✖ दोनों समान और क्षैतिज

✖ जहाँ एएफसी (AFC) एमएफसी (MFC) से ऊपर होती है, वहाँ ऊपर की ओर उठते स्लोप वाला होता है

Question Number : 129 Question Id : 7230531366 Question Type : MCQ Option Shuffling : Yes Display Question Number : Yes Single Line Question Option : No Option Orientation : Vertical

Correct : 1 Wrong : 0.25

मशीन से उत्पन्न आय और अल्पावधि के दौरान किसी व्यक्ति द्वारा अन्य उपकरणों से प्राप्त आय को _____ के रूप में जाना जाता है।

Options :

✖ लाभ

✖ ब्याज

✖ किराया

✔ अर्ध किराया

Question Number : 130 Question Id : 7230531367 Question Type : MCQ Option Shuffling : Yes Display Question Number : Yes Single Line Question Option : No Option Orientation : Vertical

Correct : 1 Wrong : 0.25

ब्याज निर्धारित करने के लिए आधुनिक अर्थशास्त्री किन कारकों पर विचार करते हैं?

Options :

✖ बचत और निवेश

✖ ऋण कोष की माँग और आपूर्ति

✔ एक ओर बचत और निवेश तो दूसरी ओर तरलता वरीयता के साथ धनापूर्ति

✖ तरलता वरीयता कार्यक्रम

Question Number : 131 Question Id : 7230531368 Question Type : MCQ Option Shuffling : Yes Display Question Number : Yes Single Line Question Option : No Option Orientation : Vertical

Correct : 1 Wrong : 0.25

लोक-कल्याण को स्पष्ट करने के लिए किसने बाहरी कारक की अवधारणा पेश की?

Options :

✖ हिक्स

✔ पिगो

✖ मार्शल

✖ पैरेटो

Question Number : 132 Question Id : 7230531369 Question Type : MCQ Option Shuffling : Yes Display Question Number : Yes Single Line Question Option : No Option Orientation : Vertical

Correct : 1 Wrong : 0.25

सामाजिक कल्याण कार्यक्रम की अवधारणा को सबसे पहले _____ ने प्रस्तुत किया था।

Options :

✔ बर्गसन

✖ हिक्स और कलडोर

✖ सितोव्स्की

✖ ऐरो

Question Number : 133 Question Id : 7230531370 Question Type : MCQ Option Shuffling : Yes Display Question Number : Yes Single Line Question Option : No Option Orientation : Vertical

Correct : 1 Wrong : 0.25

ब्लिस पॉइंट, वह बिंदु है जहाँ _____।

Options :

✖ उदासीनता वक्र, बजट रेखा का स्पर्शक होता है

✖ आईएसओ-क्वैन्ट आईएसओ-लागत वक्र के लिए स्पर्शी होता है

✔ समाज का सामाजिक उदासीनता वक्र भव्य उपयोगिता संभावना वक्र का स्पर्शक होता है

✖ आईएसओ-लागत वक्र और आईएसओ-प्रोजेक्ट वक्र के बीच समानता होती है

Question Number : 134 Question Id : 7230531371 Question Type : MCQ Option Shuffling : Yes Display Question Number : Yes Single Line Question Option : No Option Orientation : Vertical

Adda247 GET IT ON Google Play

Correct : 1 Wrong : 0.25

निम्नलिखित का मिलान कीजिए।

1	पैमाने का बढ़ता प्रतिलाभ	A	संचालन की लंबी अवधि
2	सभी इनपुट परिवर्तनीय है	B	बाहरी अर्थव्यवस्थाओं का अस्तित्व
3	पैमाने का घटता प्रतिलाभ	C	संचालन की कम अवधि
4	श्रम एकमात्र परिवर्तनीय इनपुट है	D	बाह्य अलाभ का अस्तित्व

Options :

✔ 1-B; 2-A; 3-D; 4-C

✖ 1-B; 2-D; 3-C; 4-A

✖ 1-A; 2-D; 3-B; 4-C

✖ 1-A; 2-B; 3-D; 4-C

Question Number : 135 Question Id : 7230531372 Question Type : MCQ Option Shuffling : Yes Display Question Number : Yes Single Line Question Option : No Option Orientation : Vertical

Correct : 1 Wrong : 0.25

निम्नलिखित का मिलान कीजिए।

1	उत्पादनसंबंधी कारकों के सीमांत उत्पाद शून्य होते हैं	A	बजट लाइन
2	माल की कीमत और उपभोक्ता की धन-आय प्रस्तुत करता है	B	मूल्य उपभोग वक्र
3	दी गई धन आय के अनुसार भिन्न-भिन्न कीमतों पर किसी उपभोक्ता के विभिन्न संतुलन बिंदुओं का बिंदुपथ	C	आईएसओ-कास्ट वक्र
4	दो घटकों का वह समन्वय जिसे दिए गए व्यय के साथ कोई फर्म खरीद सके	D	रिज़ लाइन्स

Options :

✗ 1-C; 2-D; 3-A; 4-B

✗ 1-A; 2-D; 3-C; 4-B

✗ 1-D; 2-C; 3-B; 4-A

✓ 1-D; 2-A; 3-B; 4-C

Question Number : 136 Question Id : 7230531373 Question Type : MCQ Option Shuffling : Yes Display Question Number : Yes Single Line Question Option : No Option Orientation : Vertical

Correct : 1 Wrong : 0.25

विनाशवान वस्तु की कीमत _____ से प्रभावित होती है।

Options :

✗ आपूर्ति में परिवर्तन

✗ आपूर्ति में बदलाव न किए जाने

✓ माँग में परिवर्तन

✗ विकल्प से संबंधित कीमतों में बदलाव

Adda247 GET IT ON Google Play

Question Number : 137 Question Id : 7230531374 Question Type : MCQ Option Shuffling : Yes Display Question Number : Yes Single Line Question Option : No Option Orientation : Vertical

Correct : 1 Wrong : 0.25

निम्नलिखित में से कौनसी पूर्ण प्रतियोगिता की सही पूर्वधारणा नहीं है?

Options :

✗ बाजार की पूरी जानकारी

✗ बिक्री लागत का अभाव

✓ विभेदित उत्पाद

✗ उत्पादन का सही संग्रहण

Question Number : 138 Question Id : 7230531375 Question Type : MCQ Option Shuffling : Yes Display Question Number : Yes Single Line Question Option : No Option Orientation : Vertical

Correct : 1 Wrong : 0.25

पूर्ण स्पर्धा के तहत माँग वक्र (औसत राजस्व वक्र) _____ होता है।

Options :

✗ पूर्ण लोचहीन

✗ सापेक्षिक लोचदार

✓ पूर्ण लोचदार

✗ सापेक्षिक लोचहीन

Question Number : 139 Question Id : 7230531376 Question Type : MCQ Option Shuffling : Yes Display Question Number : Yes Single Line Question Option : No Option Orientation : Vertical

Correct : 1 Wrong : 0.25

किस स्थिति में मूल्य विभेद लाभकारी होता है?

Options :

✗ मांग की समान लचिलाता

✓ मांग की विभिन्न लचिलाता

✗ पूर्ण लोचदार माँग

Adda247 GET IT ON Google Play

✖ अपेक्षाकृत लोचहीन माँग

Question Number : 140 Question Id : 7230531377 Question Type : MCQ Option Shuffling : Yes Display Question Number : Yes Single Line Question Option : No Option Orientation : Vertical

Correct : 1 Wrong : 0.25

यदि कोई एकाधिकारवादी अपने उत्पाद को आंतरिक बाजार में ऊँची कीमतों पर बेचता है और बाहरी बाजार में कम कीमत के रूप में, तो इसे _____ कहा जाता है।

Options :

✔ डंपिंग

✖ शुल्क

✖ प्रतिकारी शुल्क

✖ निर्यात शुल्क

Subject Related

Group Number :	8
Group Id :	72305368
Group Maximum Duration :	0
Group Minimum Duration :	0
Revisit allowed for view? :	No
Revisit allowed for edit? :	No
Break time:	0
Group Marks:	20

Subject Related

Section Id :	72305368
Section Number :	1
Section type :	Online
Mandatory or Optional:	Mandatory
Number of Questions:	20
Number of Questions to be attempted:	20
Section Marks:	20
Display Number Panel:	Yes
Group All Questions:	No

Sub-Section Number:	1
Sub-Section Id:	72305399
Question Shuffling Allowed :	Yes

Adda247 GET IT ON Google Play

Question Number : 141 Question Id : 7230531378 Question Type : MCQ Option Shuffling : Yes Display Question Number : Yes Single Line Question Option : No Option Orientation : Vertical

Correct : 1 Wrong : 0.25

मूल्य विभेदन की डिग्री को _____ द्वारा स्पष्ट किया गया है।

Options :

✗ चैंबरलिन

✗ मार्शल

✓ पिगो

✗ कॉरनट

Question Number : 142 Question Id : 7230531379 Question Type : MCQ Option Shuffling : Yes Display Question Number : Yes Single Line Question Option : No Option Orientation : Vertical

Correct : 1 Wrong : 0.25

एपी लर्नर का एकाधिकारी शक्ति का सूचकांक है:

Options :

✗ $\frac{MC - P}{MC}$

✗ $\frac{MC - P}{AC}$

✗ $\frac{P - MC}{MC}$

✓ $\frac{P - MC}{P}$

Question Number : 143 Question Id : 7230531380 Question Type : MCQ Option Shuffling : Yes Display Question Number : Yes Single Line Question Option : No Option Orientation : Vertical

Correct : 1 Wrong : 0.25

शुद्ध एकाधिकार के उत्पादन की माँग का प्रतिलोच _____ है।

Options :

✗ $E_C = 1$

✗ $E_C > 1$

✓ $E_C = 0$

Adda247 GET IT ON Google Play

✖ $E_C < 1$

Question Number : 144 Question Id : 7230531381 Question Type : MCQ Option Shuffling : Yes Display Question Number : Yes Single Line Question Option : No Option Orientation : Vertical

Correct : 1 Wrong : 0.25

एकाधिकारवादी प्रतिस्पर्धा में कुल लागत (TC) _____ का योग होती है।

Options :

✖ निर्धारित लागत और कुल परिवर्ती लागत

✔ उत्पादन लागत और बिक्री लागत

✖ औसत निर्धारित लागत और आउटपुट की मात्रा

✖ कुल निर्धारित लागत और सीमांत लागत

Question Number : 145 Question Id : 7230531382 Question Type : MCQ Option Shuffling : Yes Display Question Number : Yes Single Line Question Option : No Option Orientation : Vertical

Correct : 1 Wrong : 0.25

एकाधिकारवादी स्पर्धा के तहत क्या होता है जब लंबी अवधि तक संचालन में रहने वाली बहुत-सी फर्मों की प्रविष्टि और मूल्य प्रतिस्पर्धा के अभाव के कारण प्रत्येक फर्म अपनी पूर्ण क्षमता से बहुत कम उत्पादन करती है?

Options :

✖ इष्टतम उत्पादन

✖ फर्म का इष्टतम आकार

✔ अतिरिक्त क्षमता

✖ अतिरिक्त आउटपुट

Question Number : 146 Question Id : 7230531383 Question Type : MCQ Option Shuffling : Yes Display Question Number : Yes Single Line Question Option : No Option Orientation : Vertical

Correct : 1 Wrong : 0.25

वह कौनसा मोडल है जिसमे उत्पादक यह मानता है की उसका प्रतिद्वंदी उसके उत्पाद की कीमत वर्त्तमान स्तर पर स्थिर रखेगा, चाहे उत्पादक स्वयं कुछ भी कीमत तय करे?

Options :

✔ बर्ट्रेंड मॉडल

Adda247 GET IT ON Google Play

✖ कॉर्नोट मॉडल

✖ ऐज़वर्थ मॉडल

✖ चैंबरलिन मॉडल

Question Number : 147 Question Id : 7230531384 Question Type : MCQ Option Shuffling : Yes Display Question Number : Yes Single Line Question Option : No Option Orientation : Vertical

Correct : 1 Wrong : 0.25

निम्नलिखित का मिलान कीजिए।

1	विकुंचित माँग वक्र	A	एकाधिकारी प्रतियोगिता
2	एकाधिकारवादी प्रतियोगिता	B	अल्पाधिकार
3	मूल्य नेतृत्व	C	मूल्य दृढ़ता
4	समूह संतुलन	D	अतिरिक्त क्षमता

Options :

✔ 1-C; 2-D; 3-B; 4-A

✖ 1-A; 2-D; 3-B; 4-C

✖ 1-B; 2-D; 3-A; 4-C

✖ 1-B; 2-D; 3-C; 4-A

Question Number : 148 Question Id : 7230531385 Question Type : MCQ Option Shuffling : Yes Display Question Number : Yes Single Line Question Option : No Option Orientation : Vertical

Correct : 1 Wrong : 0.25

पूर्ण प्रतियोगिता के तहत किसी फर्म का सीमांत राजस्व _____ होता है।

Options :

✖ मूल्य से कम

✖ मूल्य से अधिक

✔ मूल्य के बराबर

✖ सीमांत लागत से अधिक

Question Number : 149 Question Id : 7230531386 Question Type : MCQ Option Shuffling : Yes Display Question Number : Yes Single Line Question Option : No Option Orientation : Vertical

Correct : 1 Wrong : 0.25

_____ मामले में उद्योग माँग वक्र और औसत राजस्व वक्र एक समान होते हैं।

Options :

✗ एकाधिकारी प्रतियोगिता

✗ द्वयधिकार

✗ अल्पाधिकार

✓ एकाधिकार

Question Number : 150 Question Id : 7230531387 Question Type : MCQ Option Shuffling : Yes Display Question Number : Yes Single Line Question Option : No Option Orientation : Vertical

Correct : 1 Wrong : 0.25

विलासिता वाले सामानों की आय लोच _____ होती है।

Options :

✗ एक के बराबर

✓ एक से अधिक

✗ एक से कम

✗ शून्य

Question Number : 151 Question Id : 7230531388 Question Type : MCQ Option Shuffling : Yes Display Question Number : Yes Single Line Question Option : No Option Orientation : Vertical

Correct : 1 Wrong : 0.25

किसी सरल रेखा में माँग वक्र दो अक्षों से मिलता है, तो वक्र के मध्य बिंदु पर सीमांत राजस्व (MR) _____ होता है।

Options :

✗ एक

✓ शून्य

✗ एक से अधिक

✗ एक से कम

Adda247 GET IT ON Google Play

Question Number : 152 Question Id : 7230531389 Question Type : MCQ Option Shuffling : Yes Display Question Number : Yes Single Line Question Option : No Option Orientation : Vertical

Correct : 1 Wrong : 0.25

आर्थिक विकास का सर्वोत्तम संकेतक _____ है।

Options :

✗ वास्तविक राष्ट्रीय आय

✓ प्रति व्यक्ति वास्तविक राष्ट्रीय आय

✗ स्थाई लागत पर राष्ट्रीय आय

✗ वर्तमान कीमतों पर जीएनपी (GNP)

Question Number : 153 Question Id : 7230531390 Question Type : MCQ Option Shuffling : Yes Display Question Number : Yes Single Line Question Option : No Option Orientation : Vertical

Correct : 1 Wrong : 0.25

_____ के माध्यम से बटोरे गए राजस्व की राशि तक बाजार की कीमत पर जीडीपी (GDP) स्थाई लागत पर जीडीपी (GDP) से अधिक हो जाती है।

Options :

✗ आय कर

✗ विक्री कर

✗ प्रत्यक्ष कर

✓ अप्रत्यक्ष कर

Question Number : 154 Question Id : 7230531391 Question Type : MCQ Option Shuffling : Yes Display Question Number : Yes Single Line Question Option : No Option Orientation : Vertical

Correct : 1 Wrong : 0.25

मेहनताना और वेतन + घर पर भुगतान किये गए लाभांश + विदेश से मिली घटक आय + सरकार से और से मिली अंतरण राशी - व्यक्तिगत आयकर =

Options :

✗ जीडीपी (GDP)

✗ राष्ट्रीय आय

✓ व्यक्तिगत अवशिष्ट आय

✗ प्रति व्यक्ति आय

Adda247 GET IT ON Google Play

Question Number : 155 Question Id : 7230531392 Question Type : MCQ Option Shuffling : Yes Display Question Number : Yes Single Line Question Option : No Option Orientation : Vertical

Correct : 1 Wrong : 0.25

व्यक्तिगत आय में _____ को छोड़कर सभी शामिल हैं।

Options :

✗ व्यक्तिगत बचत

✗ अंतरित भुगतान

✓ अवितरित कॉर्पोरेट लाभ

✗ व्यक्तिगत कर

Question Number : 156 Question Id : 7230531393 Question Type : MCQ Option Shuffling : Yes Display Question Number : Yes Single Line Question Option : No Option Orientation : Vertical

Correct : 1 Wrong : 0.25

उपभोग प्रकार्य का स्लोप _____ का प्रतिनिधित्व करता है।

Options :

✗ बचत की सीमांत प्रवृत्ति

✗ उपभोग की औसत प्रवृत्ति

✗ बचत की औसत प्रवृत्ति

✓ उपभोग की सीमांत प्रवृत्ति

Question Number : 157 Question Id : 7230531394 Question Type : MCQ Option Shuffling : Yes Display Question Number : Yes Single Line Question Option : No Option Orientation : Vertical

Correct : 1 Wrong : 0.25

आय के शून्य स्तर पर औसत उपभोग-प्रवृत्ति _____ होती है।

Options :

✓ अनंत

✗ शून्य

✗ 0 और 1 के बीच

Adda247 GET IT ON Google Play

✖ 0 और ∞ के बीच

Question Number : 158 Question Id : 7230531395 Question Type : MCQ Option Shuffling : Yes Display Question Number : Yes Single Line Question Option : No Option Orientation : Vertical

Correct : 1 Wrong : 0.25

एक विस्तारवादी मौद्रिक और वित्तीय नीति निम्न में से किसके लिए उत्तरदायी होती है?

Options :

✖ कुल आपूर्ति वक्र दाहिनी और स्थानांतरित करना

✖ कुल आपूर्ति वक्र बाईं और स्थानांतरित करना

✔ कुल मांग वक्र दाहिनी और स्थानांतरित करना

✖ कुल मांग वक्र बाईं और स्थानांतरित करना

Question Number : 159 Question Id : 7230531396 Question Type : MCQ Option Shuffling : Yes Display Question Number : Yes Single Line Question Option : No Option Orientation : Vertical

Correct : 1 Wrong : 0.25

उत्पादन के घटकों के लिए देय भुगतान _____ के बराबर होता है।

Options :

✖ अंतरण अदायगी

✖ व्यक्तिगत आय

✔ निवल वर्धित मूल्य

✖ कंपनियों के लाभ

Question Number : 160 Question Id : 7230531397 Question Type : MCQ Option Shuffling : Yes Display Question Number : Yes Single Line Question Option : No Option Orientation : Vertical

Correct : 1 Wrong : 0.25

यदि GDP (बाजार मूल्य पर) ₹ 500 करोड़, अवमूल्यन ₹ 50 करोड़, अप्रत्यक्ष कर ₹ 30 करोड़, अनुदान ₹ 10 करोड़, विदेश से प्राप्त शुद्ध घटक आय ₹ 20 करोड़, तो राष्ट्रीय आय निम्न में से क्या होगी?

Options :

✖ ₹ 540 करोड़

✔ ₹ 450 करोड़

Adda247 GET IT ON Google Play

✖ ₹ 500 करोड़

✖ ₹ 570 करोड़

Subject Related

Group Number :	9
Group Id :	72305369
Group Maximum Duration :	0
Group Minimum Duration :	0
Revisit allowed for view? :	No
Revisit allowed for edit? :	No
Break time:	0
Group Marks:	20

Subject Related

Section Id :	72305369
Section Number :	1
Section type :	Online
Mandatory or Optional:	Mandatory
Number of Questions:	20
Number of Questions to be attempted:	20
Section Marks:	20
Display Number Panel:	Yes
Group All Questions:	No

Sub-Section Number:	1
Sub-Section Id:	723053100
Question Shuffling Allowed :	Yes

Question Number : 161 Question Id : 7230531398 Question Type : MCQ Option Shuffling : Yes Display Question Number : Yes Single Line Question Option : No Option Orientation : Vertical

Correct : 1 Wrong : 0.25

निम्नलिखित में से कौन सा प्रवाह वैरिएबल है?

Options :

✖ बेरोजगारी

✖ विदेशी मुद्रा भंडार

✔ खपत एस

✖ धन की आपूर्ति

Adda247 GET IT ON Google Play

Question Number : 162 Question Id : 7230531399 Question Type : MCQ Option Shuffling : Yes Display Question Number : Yes Single Line Question Option : No Option Orientation : Vertical

Correct : 1 Wrong : 0.25

यदि शुद्ध राष्ट्रीय उत्पाद में 8.8% की वृद्धि हुई और जनसंख्या 2.0% बढ़ गई, तो प्रति व्यक्ति आय _____ से बढ़ेगी।

Options :

✗ 10.8%

✗ 4.4%

✓ 6.8%

✗ 16.8%

Question Number : 163 Question Id : 7230531400 Question Type : MCQ Option Shuffling : Yes Display Question Number : Yes Single Line Question Option : No Option Orientation : Vertical

Correct : 1 Wrong : 0.25

यदि उपभोग प्रकार्य वक्र समग्र परिव्यय वक्र को काटती है, तो _____।

Options :

✗ बचत एक के बराबर होती है

✓ बचत शून्य के बराबर होती है

✗ बचत निवेश के बराबर होती है

✗ निवेश शून्य के बराबर होता है

Question Number : 164 Question Id : 7230531401 Question Type : MCQ Option Shuffling : Yes Display Question Number : Yes Single Line Question Option : No Option Orientation : Vertical

Correct : 1 Wrong : 0.25

निम्नलिखित में कौन सा समष्टि अर्थशास्त्र का विषय नहीं है यह पहचानें।

Options :

✗ आर्थिक विकास का सिद्धांत

✗ रोज़गार का सिद्धांत

✗ सामान्य मूल्य का सिद्धांत

✓ आर्थिक कल्याण का सिद्धांत

Adda247 GET IT ON Google Play

Question Number : 165 Question Id : 7230531402 Question Type : MCQ Option Shuffling : Yes Display Question Number : Yes Single Line Question Option : No Option Orientation : Vertical

Correct : 1 Wrong : 0.25

निम्नलिखित में से कौनसा समष्टि अर्थशास्त्र से संबंधित है?

Options :

✗ कोयला उद्योग का आउटपुट

✗ सीमेंट उद्योग का राजस्व

✗ स्टील उद्योग में प्रति व्यक्ति आउटपुट अनुपात

✓ किसी देश की प्रयोज्य आय

Question Number : 166 Question Id : 7230531403 Question Type : MCQ Option Shuffling : Yes Display Question Number : Yes Single Line Question Option : No Option Orientation : Vertical

Correct : 1 Wrong : 0.25

राष्ट्रीय लेखा की एक विस्तृत प्रणाली विकसित करने में किसने मूल्यवान योगदान दिया?

Options :

✗ ए.सी. पिगो

✗ ए. मार्शल

✓ रिचर्ड स्टोन

✗ जे.एम. कीन्स

Question Number : 167 Question Id : 7230531404 Question Type : MCQ Option Shuffling : Yes Display Question Number : Yes Single Line Question Option : No Option Orientation : Vertical

Correct : 1 Wrong : 0.25

अंतर्राष्ट्रीय चालू खाता _____ दिखाता है।

Options :

✗ कुल निर्यात

✗ कुल आयात

✓ माल और सेवाओं का आगमन और बहिर्गमन

Adda247 GET IT ON Google Play

✖ दूसरे देशों में स्थानांतरण

Question Number : 168 Question Id : 7230531405 Question Type : MCQ Option Shuffling : Yes Display Question Number : Yes Single Line Question Option : No Option Orientation : Vertical

Correct : 1 Wrong : 0.25

"रॅचेट इफेक्ट" एक ऐसी स्थिति है, जिसकी वजह से परिवारों को _____।

Options :

✖ आय बढ़ने के साथ-साथ घटना इन दोनों ही स्थितियों में समायोजन करना कठिन होता है

✔ आय घटने की अपेक्षा आय बढ़ने पर समायोजन आसान होता है

✖ आय घटने की अपेक्षा आय बढ़ने पर समायोजन मुश्किल होता है

✖ आय बढ़ने की अपेक्षा आय के घटने पर समायोजन आसान होता है

Question Number : 169 Question Id : 7230531406 Question Type : MCQ Option Shuffling : Yes Display Question Number : Yes Single Line Question Option : No Option Orientation : Vertical

Correct : 1 Wrong : 0.25

यदि आयात के लिए सीमांत प्रवृत्ति बढ़ती है, तो _____।

Options :

✔ गुणक का मान घटता है

✖ गुणक पर कोई प्रभाव नहीं होता है

✖ गुणक का मान बढ़ता है

✖ निवेश के लिए सीमांत प्रवृत्ति बढ़ती है

Question Number : 170 Question Id : 7230531407 Question Type : MCQ Option Shuffling : Yes Display Question Number : Yes Single Line Question Option : No Option Orientation : Vertical

Correct : 1 Wrong : 0.25

गुणक के मूल्य में वृद्धि _____ पर आधारित नहीं होगी।

Options :

✔ बचत के लिए सीमांत प्रवृत्ति में वृद्धि

✖ कर की दर में कमी

Adda247 GET IT ON Google Play

✖ उपभोग की सीमांत प्रवृत्ति में वृद्धि

✖ उपभोग की औसत प्रवृत्ति में वृद्धि

Question Number : 171 Question Id : 7230531408 Question Type : MCQ Option Shuffling : Yes Display Question Number : Yes Single Line Question Option : No Option Orientation : Vertical

Correct : 1 Wrong : 0.25

स्वायत्त निवेश में वृद्धि की वजह से _____ होता है।

Options :

✖ LM वक्र बाईं और शिफ्ट

✔ IS वक्र दाईं और शिफ्ट

✖ IS वक्र बाईं और शिफ्ट

✖ LM वक्र दाईं और शिफ्ट

Question Number : 172 Question Id : 7230531409 Question Type : MCQ Option Shuffling : Yes Display Question Number : Yes Single Line Question Option : No Option Orientation : Vertical

Correct : 1 Wrong : 0.25

निम्नलिखित में से कौन सी शास्त्रीय धारणा नहीं है?

Options :

✖ पूर्ण रोजगार का अस्तित्व

✖ पूर्ण स्पर्धा

✖ हस्तक्षेप न करने की नीति

✔ रुढ़ मजदूरी और कीमतें

Question Number : 173 Question Id : 7230531410 Question Type : MCQ Option Shuffling : Yes Display Question Number : Yes Single Line Question Option : No Option Orientation : Vertical

Correct : 1 Wrong : 0.25

समग्र माँग वक्र और उपभोग प्रकार्य वक्र के बीच उर्ध्व अंतर _____ के बराबर होता है।

Options :

✖ स्वायत्त उपभोग

✔ स्वायत्त निवेश

✖ प्रेरित निवेश

✖ प्रेरित उपभोग

Question Number : 174 Question Id : 7230531411 Question Type : MCQ Option Shuffling : Yes Display Question Number : Yes Single Line Question Option : No Option Orientation : Vertical

Correct : 1 Wrong : 0.25

धन के लिए कीन्सियन की विनिमय माँग _____ होती है।

Options :

✖ ब्याज सापेक्ष और आय लोच रहित

✖ ब्याज लोच रहित और आय लोच रहित

✖ ब्याज सापेक्ष और आय सापेक्ष

✔ ब्याज लोच रहितऔर आय सापेक्ष

Question Number : 175 Question Id : 7230531412 Question Type : MCQ Option Shuffling : Yes Display Question Number : Yes Single Line Question Option : No Option Orientation : Vertical

Correct : 1 Wrong : 0.25

ब्याज की न्यूनतम दर पर, तरलता वरीयता वक्र _____।

Options :

✖ अनम्य होता है

✔ क्षैतिज होता है

✖ लंबवत होता है

✖ अक्ष पर काटता है

Question Number : 176 Question Id : 7230531413 Question Type : MCQ Option Shuffling : Yes Display Question Number : Yes Single Line Question Option : No Option Orientation : Vertical

Correct : 1 Wrong : 0.25

निवेश _____ के द्वारा तय किया जाता है।

Options :

✔ पूँजी की सीमांत क्षमता और ब्याज की दर

✖ पूँजी की सीमांत क्षमता और खपत की दर

✖ उपभोग के लिए सीमांत प्रवृत्ति और खपत की दर

✖ आयात के लिए सीमांत प्रवृत्ति और ब्याज की दर

Question Number : 177 Question Id : 7230531414 Question Type : MCQ Option Shuffling : Yes Display Question Number : Yes Single Line Question Option : No Option Orientation : Vertical

Correct : 1 Wrong : 0.25

उपभोग का कीन्सियन सिद्धांत _____ पर आधारित है।

Options :

✖ सापेक्षिक आय परिकल्पना

✖ विगत आय परिकल्पना

✔ पूर्ण आय परिकल्पना

✖ स्थायी आय परिकल्पना

Question Number : 178 Question Id : 7230531415 Question Type : MCQ Option Shuffling : Yes Display Question Number : Yes Single Line Question Option : No Option Orientation : Vertical

Correct : 1 Wrong : 0.25

फ्लेक्सिबल एक्सलरेशन थिअरी ऑफ़ इन्वेस्टमेंट _____ द्वारा विकसित की गई थी।

Options :

✖ जे.बी. क्लार्क

✖ निकोलस काल्डर

✖ जे. आर. हिक्स

✔ एच.बी. चेनरी

Question Number : 179 Question Id : 7230531416 Question Type : MCQ Option Shuffling : Yes Display Question Number : Yes Single Line Question Option : No Option Orientation : Vertical

Correct : 1 Wrong : 0.25

यदि MPC 0.2 है, तो गुणक का मान _____ होगा।

Adda247 GET IT ON Google Play

Options :

✖ 0.8

✖ 1.0

✔ 1.25

✖ 5.0

Question Number : 180 Question Id : 7230531417 Question Type : MCQ Option Shuffling : Yes Display Question Number : Yes Single Line Question Option : No Option Orientation : Vertical

Correct : 1 Wrong : 0.25

ए.डब्ल्यू. फिलिप्स वक्र _____ के बीच के संबंध को दर्शाता है।

Options :

✔ नगद मजदूरी दर और बेरोजगारी

✖ वास्तविक मजदूरी दर और बेरोजगारी

✖ वास्तविक मजदूरी दर और मुद्रास्फीति

✖ अवस्फीति और बेरोजगारी

Adda247

Subject Related

Group Number :	10
Group Id :	72305370
Group Maximum Duration :	0
Group Minimum Duration :	0
Revisit allowed for view? :	No
Revisit allowed for edit? :	No
Break time:	0
Group Marks:	20

Subject Related

Section Id :	72305370
Section Number :	1
Section type :	Online
Mandatory or Optional:	Mandatory
Number of Questions:	20
Number of Questions to be attempted:	20
Section Marks:	20
Display Number Panel:	Yes

Adda247 GET IT ON Google Play

Group All Questions: No

Sub-Section Number: 1
Sub-Section Id: 723053101
Question Shuffling Allowed : Yes

Question Number : 181 Question Id : 7230531418 Question Type : MCQ Option Shuffling : Yes Display Question Number : Yes Single Line Question Option : No Option Orientation : Vertical
Correct : 1 Wrong : 0.25

M_3 और M_1 के बीच का अंतर _____ है।

Options :

✗ पोस्ट ऑफिस बचत का डिपॉज़िट

✓ टर्म डिपॉज़िट

✗ डिमांड डिपॉज़िट

✗ M_2

Question Number : 182 Question Id : 7230531419 Question Type : MCQ Option Shuffling : Yes Display Question Number : Yes Single Line Question Option : No Option Orientation : Vertical
Correct : 1 Wrong : 0.25

उच्च क्षमता मुद्रा की गणना _____ द्वारा की जा सकती है।

Options :

✗ $H = \frac{C_r - RR_r + ER_r}{1 + C_r} \times M$

✗ $H = \frac{1 + C_r}{C_r + RR_r + ER_r} \times M$

✓ $H = \frac{C_r + RR_r + ER_r}{1 + C_r} \times M$

✗ $H = \frac{C_r + RR_r - ER_r}{1 + C_r} \times M$

Question Number : 183 Question Id : 7230531420 Question Type : MCQ Option Shuffling : Yes Display Question Number : Yes Single Line Question Option : No Option Orientation : Vertical
Correct : 1 Wrong : 0.25

मुद्रा गुणक (m)का सूत्र _____ है।

Options :

✖ $m = \frac{1 + C_r}{C_r + RR_r + ER_r} - H$

✖ $m = \frac{1 + C_r}{C_r + RR_r + ER_r} + H$

✖ $m = C_r + RR_r + ER_r$

✔ $m = \frac{1 + C_r}{C_r + RR_r + ER_r}$

Question Number : 184 Question Id : 7230531421 Question Type : MCQ Option Shuffling : Yes Display Question Number : Yes Single Line Question Option : No Option Orientation : Vertical

Correct : 1 Wrong : 0.25

प्रारक्षित निधि अनुपात और मुद्रा आपूर्ति के बीच _____ संबंध होता है।

Options :

✔ ऋणात्मक

✖ धनात्मक

✖ या तो ऋणात्मक या धनात्मक

✖ असंबद्ध

Question Number : 185 Question Id : 7230531422 Question Type : MCQ Option Shuffling : Yes Display Question Number : Yes Single Line Question Option : No Option Orientation : Vertical

Correct : 1 Wrong : 0.25

जनता के लिए सरकार द्वारा _____ के दौरान बॉन्ड्स और सेक्युरिटीज़ को बेचा जाता है।

Options :

✖ अवस्फीति

✖ मंदी

✔ मुद्रास्फीति

✖ मुद्रास्फीतिजनित मंदी

Adda247 GET IT ON Google Play

Question Number : 186 Question Id : 7230531423 Question Type : MCQ Option Shuffling : Yes Display Question Number : Yes Single Line Question Option : No Option Orientation : Vertical

Correct : 1 Wrong : 0.25

निम्नलिखित में से कौन एक RBI का कोई प्रकार्य नहीं है?

Options :

✗ शासन के लिए बैंक कर्मी

✗ नोटों को जारी करना

✗ बैंकों के नकदी भंडार का परिरक्षक

✓ जनता से डिपॉज़िट स्वीकार करना

Question Number : 187 Question Id : 7230531424 Question Type : MCQ Option Shuffling : Yes Display Question Number : Yes Single Line Question Option : No Option Orientation : Vertical

Correct : 1 Wrong : 0.25

निम्नलिखित में से कौन सी RBI की मात्रात्मक कार्यवाही नहीं है?

Options :

✗ बैंक दर

✓ परिवर्तनीय ब्याज दरें

✗ परिवर्तनीय आरक्षित आवश्यकताएँ

✗ खुला बाजार परिचालन

Question Number : 188 Question Id : 7230531425 Question Type : MCQ Option Shuffling : Yes Display Question Number : Yes Single Line Question Option : No Option Orientation : Vertical

Correct : 1 Wrong : 0.25

"कर राजस्व राज्य का राजस्व बढ़ाने के लिए सिर्फ एक माध्यम भर नहीं है, यह आर्थिक और राजनीतिक विकास के लिए खास तौर से महत्वपूर्ण है" _____ के द्वारा विचारित तथ्य है।

Options :

✓ बेसली और पियर्सन

✗ एडम स्मिथ और डाल्टन

✗ जे.बी. से और ए.सी. पिगो

✗ शिरास और बैस्टेबल

Adda247 GET IT ON Google Play

Question Number : 189 Question Id : 7230531426 Question Type : MCQ Option Shuffling : Yes Display Question Number : Yes Single Line Question Option : No Option Orientation : Vertical

Correct : 1 Wrong : 0.25

वर्ष 2017-18 के दौरान अप्रैल से नवंबर की अवधि के लिए केंद्र सरकार के राजस्व घाटे की राशि _____ थी।

Options :

✗ ₹ 3.45 लाख करोड़

✓ ₹ 4.90 लाख करोड़

✗ ₹ 5.48 लाख करोड़

✗ ₹ 4.58 लाख करोड़

Question Number : 190 Question Id : 7230531427 Question Type : MCQ Option Shuffling : Yes Display Question Number : Yes Single Line Question Option : No Option Orientation : Vertical

Correct : 1 Wrong : 0.25

एन. के. सिंह पैनल द्वारा अनुशंसित भारत की वित्तीय नीति को पुनर्स्थित करने के लिए भारत सरकार द्वारा किस मापदंड पर ध्यान केंद्रित किया गया था?

Options :

✓ ऋण से जी.डी.पी. (GDP) का अनुपात

✗ परिव्यय से जी.डी.पी. (GDP) का अनुपात

✗ उधारी से जी.डी.पी. (GDP) का अनुपात

✗ राजस्व से जी.डी.पी. (GDP) का अनुपात

Question Number : 191 Question Id : 7230531428 Question Type : MCQ Option Shuffling : Yes Display Question Number : Yes Single Line Question Option : No Option Orientation : Vertical

Correct : 1 Wrong : 0.25

पूँजीगत परिसंपत्तियों के निर्माण के लिए राजस्व घाटे और अनुदान के बीच का अंतर किस प्रकार के घाटे को दर्शाता है?

Options :

✗ राजस्व घाटा

✓ प्रभावी राजस्व घाटा

✗ राजकोषीय घाटा

Adda247 GET IT ON Google Play

✖ प्राथमिक घाटा

Question Number : 192 Question Id : 7230531429 Question Type : MCQ Option Shuffling : Yes Display Question Number : Yes Single Line Question Option : No Option Orientation : Vertical

Correct : 1 Wrong : 0.25

किस प्रकार के बजट में व्यय, आउटपुट और परिणाम नापने योग्य परिभाषा में पार्लमेंट को सदर लिए जाते है?

Options :

✔ परिणाम बजट

✖ संतुलित बजट

✖ घाटा बजट

✖ अधिशेष बजट

Question Number : 193 Question Id : 7230531430 Question Type : MCQ Option Shuffling : Yes Display Question Number : Yes Single Line Question Option : No Option Orientation : Vertical

Correct : 1 Wrong : 0.25

2018 को समाप्त होने वाले वित्तीय वर्ष के लिए वित्तीय घाटे का प्रतिशत _____ के रूप में संशोधित किया गया था।

Options :

✖ जी.डी.पी. (GDP) का 3.3%

✖ जी.डी.पी. (GDP) का 3.0%

✔ जी.डी.पी. (GDP) का 3.5%

✖ जी.डी.पी. (GDP) का 3.2%

Question Number : 194 Question Id : 7230531431 Question Type : MCQ Option Shuffling : Yes Display Question Number : Yes Single Line Question Option : No Option Orientation : Vertical

Correct : 1 Wrong : 0.25

राजकोषीय घाटे से उधार पर दिए गए ब्याज को घटाकर किस प्रकार का घाटा प्राप्त होता है?

Options :

✔ प्राथमिक घाटा

✖ बजट घाटा

✖ राजस्व घाटा

Adda247 GET IT ON Google Play

✖ राजकोषीय घाटा

Question Number : 195 Question Id : 7230531432 Question Type : MCQ Option Shuffling : Yes Display Question Number : Yes Single Line Question Option : No Option Orientation : Vertical

Correct : 1 Wrong : 0.25

दिसंबर 2017 तक भारत में _____ जीएसटी (GST) पंजीकरणकर्ताओं की संख्या होने का अनुमान लगाया गया था।

Options :

✖ 9.0 मिलियन

✖ 8.9 मिलियन

✔ 9.8 मिलियन

✖ 9.1 मिलियन

Question Number : 196 Question Id : 7230531433 Question Type : MCQ Option Shuffling : Yes Display Question Number : Yes Single Line Question Option : No Option Orientation : Vertical

Correct : 1 Wrong : 0.25

किस समिति ने भारत में राजकोषीय नीति के लिए मध्यम अवधि के सहारे (एंकर) के रूप में ऋण-से-जीडीपी के अनुपात की सिफारिश की?

Options :

✖ कराधान पूछताछ आयोग 1953-54

✔ एफ.आर.बी.एम. (FRBM) समीक्षा समिति 2017

✖ वंचू समिति 1970

✖ रेखी समिति 1993

Question Number : 197 Question Id : 7230531434 Question Type : MCQ Option Shuffling : Yes Display Question Number : Yes Single Line Question Option : No Option Orientation : Vertical

Correct : 1 Wrong : 0.25

भारत में लैंगिक मुख्यधारा को हासिल करने के लिए किस प्रकार की बजटीकरण तकनीक को शक्तिशाली उपकरण माना जाता है?

Options :

✖ परिणाम बजट बनाने वाली

✖ शून्य-आधारित बजट बनाने वाली

✔ लैंगिक- आधारित बजट बनाने वाली

✖ पारंपरिक बजट बनाने वाली

Question Number : 198 Question Id : 7230531435 Question Type : MCQ Option Shuffling : Yes Display Question Number : Yes Single Line Question Option : No Option Orientation : Vertical

Correct : 1 Wrong : 0.25

एफ.आर.बी.एम. (FRBM) समीक्षा समिति, 2017 द्वारा सुझाई गई अनुशंसाओं के अनुसार केंद्र और राज्यों के लिए ऋण-से-जी.डी.पी. (GDP) अनुपात के सुनिश्चित लक्ष्य प्रतिशत में _____ हैं।

Options :

✖ क्रमशः 30.0% और 20%

✖ क्रमशः 35.0% और 19.0%

✔ क्रमशः 40.0% और 20.0%

✖ क्रमशः 33.0% और 23.0%

Question Number : 199 Question Id : 7230531436 Question Type : MCQ Option Shuffling : Yes Display Question Number : Yes Single Line Question Option : No Option Orientation : Vertical

Correct : 1 Wrong : 0.25

वर्ष 2018-19 के लिए विनिवेश की राशि के लिए _____ लक्ष्य निर्धारित किया गया था।

Options :

✖ ₹ 72,500 करोड़

✔ ₹ 80,000 करोड़

✖ ₹ 1,00,000 करोड़

✖ ₹ 79,000 करोड़

Question Number : 200 Question Id : 7230531437 Question Type : MCQ Option Shuffling : Yes Display Question Number : Yes Single Line Question Option : No Option Orientation : Vertical

Correct : 1 Wrong : 0.25

संयुक्त राज्य अमेरिका (1949) में कार्यों, गतिविधियों और परियोजनाओं पर आधारित जिस बजट को अपनाया गया, उसका संदर्भ _____ से है।

Options :

✔ निष्पादन बजट

Adda247 GET IT ON Google Play

✖ कार्यक्रम बजट

✖ शून्य आधारित बजट

✖ योजना बजट

Subject Related

Group Number :	11
Group Id :	72305371
Group Maximum Duration :	0
Group Minimum Duration :	0
Revisit allowed for view? :	No
Revisit allowed for edit? :	No
Break time:	0
Group Marks:	20

Subject Related

Section Id :	72305371
Section Number :	1
Section type :	Online
Mandatory or Optional:	Mandatory
Number of Questions:	20
Number of Questions to be attempted:	20
Section Marks:	20
Display Number Panel:	Yes
Group All Questions:	No

Sub-Section Number:	1
Sub-Section Id:	723053102
Question Shuffling Allowed :	Yes

Question Number : 201 Question Id : 7230531438 Question Type : MCQ Option Shuffling : Yes Display Question Number : Yes Single Line Question Option : No Option Orientation : Vertical

Correct : 1 Wrong : 0.25

निम्नलिखित जोड़ियों में से योग्य जोड़ा चुनें।

Options :

✔ सरकारी बजट - आर्थिक विकास

✖ वित्तीय नीति - धन आपूर्ति

Adda247 GET IT ON Google Play

✖ मौद्रिक नीति - सार्वजनिक देनदारी

✖ व्यक्तिगत आय पर कर - अप्रत्यक्ष कर

Question Number : 202 Question Id : 7230531439 Question Type : MCQ Option Shuffling : Yes Display Question Number : Yes Single Line Question Option : No Option Orientation : Vertical

Correct : 1 Wrong : 0.25

निम्नलिखित जोड़ियों में से गलत जोड़ा चुनें।

Options :

✖ नभ (NABH) निर्माण - हवाई अड्डे की क्षमता का विस्तार

✖ उड़ान (UDAN) - उड़े देश का आम नागरिक

✖ बजट - एक छोटा चमड़े का बैग

✔ जीआर. एएमएस (Gr. AMs) - जर्मन कृषि बाजार

Question Number : 203 Question Id : 7230531440 Question Type : MCQ Option Shuffling : Yes Display Question Number : Yes Single Line Question Option : No Option Orientation : Vertical

Correct : 1 Wrong : 0.25

विदेशी मुद्रा दर की परिभाषा _____ है।

Options :

✖ विदेशी मुद्रा के संदर्भ में व्यक्त घरेलू मुद्रा की एक इकाई का मूल्य

✔ घरेलू मुद्रा के संदर्भ में व्यक्त विदेशी मुद्रा की एक इकाई का मूल्य

✖ विदेशी मुद्रा की 100 इकाइयों के लिए घरेलू मुद्रा की इकाइयों की संख्या का विनिमय

✖ घरेलू मुद्रा की 100 इकाइयों के लिए विदेशी मुद्रा की इकाइयों की संख्या का विनिमय

Question Number : 204 Question Id : 7230531441 Question Type : MCQ Option Shuffling : Yes Display Question Number : Yes Single Line Question Option : No Option Orientation : Vertical

Correct : 1 Wrong : 0.25

स्वर्ण मानक के तहत विनिमय दरें _____ थी।

Options :

✔ स्थिर

Adda247 GET IT ON Google Play

✖ लचीली

✖ चल

✖ प्रबंधित

Question Number : 205 Question Id : 7230531442 Question Type : MCQ Option Shuffling : Yes Display Question Number : Yes Single Line Question Option : No Option Orientation : Vertical

Correct : 1 Wrong : 0.25

निश्चित विनिमय दर _____ का प्रेरक बन सकती है।

Options :

✖ मुद्रास्फीति

✖ घरेलू मुद्रा का मूल्यह्रास

✖ घरेलू मुद्रा का अभिमूल्यन

✔ विदेशी मुद्रा भंडार पर अपवाह (ड्रेन)

Question Number : 206 Question Id : 7230531443 Question Type : MCQ Option Shuffling : Yes Display Question Number : Yes Single Line Question Option : No Option Orientation : Vertical

Correct : 1 Wrong : 0.25

लचीली विनिमय दर की प्रणाली में _____ की वृद्धि होती है।

Options :

✖ भुगतान संतुलन में कमी

✖ भुगतान संतुलन में अधिशेष

✔ भुगतान के शेष में संतुलन

✖ विदेशी मुद्रा भंडार का विलोपन

Question Number : 207 Question Id : 7230531444 Question Type : MCQ Option Shuffling : Yes Display Question Number : Yes Single Line Question Option : No Option Orientation : Vertical

Correct : 1 Wrong : 0.25

जब मुद्रा की माँग और आपूर्ति की शक्तियाँ अपनी विदेशी मुद्रा दर निर्धारित करने के लिए स्वतंत्र रूप से संचालित होती हैं, तो सिस्टम को _____ के रूप में जाना जाता है।

Options :

Adda247 GET IT ON Google Play

✖ निश्चित विनिमय दर

✔ अस्थाई विनिमय दर

✖ प्रबंधित लचीलापन

✖ क्रॉलिंग पेग

Question Number : 208 Question Id : 7230531445 Question Type : MCQ Option Shuffling : Yes Display Question Number : Yes Single Line Question Option : No Option Orientation : Vertical

Correct : 1 Wrong : 0.25

कोई भारतीय निर्यातक, जो 2017 में ₹ 65 प्रति डॉलर प्राप्त कर रहा था, 2018 में ₹ 60 हो गया। इस स्थिति को किस रूप में जाना जाता है?

Options :

✔ रुपये का अधिमूल्यन

✖ रुपये का अवमूल्यन

✖ रुपये का पुनर्मूल्यन

✖ डॉलर का अवमूल्यन

Adda247

Question Number : 209 Question Id : 7230531446 Question Type : MCQ Option Shuffling : Yes Display Question Number : Yes Single Line Question Option : No Option Orientation : Vertical

Correct : 1 Wrong : 0.25

ब्रेटन वुड्स सिस्टम के तहत अमेरिकी डॉलर के मुकाबले रुपए के मूल्य में कमी का अर्थ _____ है।

Options :

✖ मूल्य-ह्रास

✔ अवमूल्यन

✖ पुनर्मूल्यन

✖ मुद्राओं की साम्यता का पुनर्गठन

Question Number : 210 Question Id : 7230531447 Question Type : MCQ Option Shuffling : Yes Display Question Number : Yes Single Line Question Option : No Option Orientation : Vertical

Correct : 1 Wrong : 0.25

आयातक और निर्यातक अपने विनिमय जोखिम को _____ के माध्यम से कम कर सकते हैं।

Options :

✗ सट्टा

✗ विदेशी मुद्रा की तुरंत खरीद

✓ बचाव-व्यवस्था (हेजिंग)

✗ अंतरपणन

Question Number : 211 Question Id : 7230531448 Question Type : MCQ Option Shuffling : Yes Display Question Number : Yes Single Line Question Option : No Option Orientation : Vertical

Correct : 1 Wrong : 0.25

जब भारत में यूरो की माँग बढ़ती है, तो _____ होता है।

Options :

✓ रुपये का अवमूल्यन

✗ यूरो का अवमूल्यन

✗ रुपये का अधिमूल्यन

✗ रुपये का पुनर्मूल्यन

Question Number : 212 Question Id : 7230531449 Question Type : MCQ Option Shuffling : Yes Display Question Number : Yes Single Line Question Option : No Option Orientation : Vertical

Correct : 1 Wrong : 0.25

भुगतान संतुलन के चालू खाते के अंतर्गत न आने वाले आइटम को पहचानें।

Options :

✗ शिपिंग का शुल्क

✗ बीमा शुल्क

✗ ब्याज भुगतान

✓ पूँजीगत भुगतान

Adda247 GET IT ON Google Play

Question Number : 213 Question Id : 7230531450 Question Type : MCQ Option Shuffling : Yes Display Question Number : Yes Single Line Question Option : No Option Orientation : Vertical

Correct : 1 Wrong : 0.25

भारत के भुगतान संतुलन में अधिशेष की समस्या निम्न में से किस विकल्प द्वारा हल की जा सकती है?

Options :

✗ रुपये का मूल्य ह्रास

✗ आयात पर व्यय में कटौती

✓ रुपये का अधिमूल्यन

✗ अधिक माल और सेवाओं की निर्यात

Question Number : 214 Question Id : 7230531451 Question Type : MCQ Option Shuffling : Yes Display Question Number : Yes Single Line Question Option : No Option Orientation : Vertical

Correct : 1 Wrong : 0.25

क्षतिपूर्ति भुगतान यह _____ का एक घटक है।

Options :

✗ व्यापार खाता

✓ अदृश्य खाता

✗ दीर्घकालिक पूँजी खाता

✗ अल्पकालिक पूँजी खाता

Question Number : 215 Question Id : 7230531452 Question Type : MCQ Option Shuffling : Yes Display Question Number : Yes Single Line Question Option : No Option Orientation : Vertical

Correct : 1 Wrong : 0.25

एक निश्चित विनिमय दर पर अगली तारीख पर विदेशी मुद्रा प्राप्त करने के लिए वर्तमान में किए गए समझौते को _____ के रूप में जाना जाता है।

Options :

✗ तत्काल अनुबंध

✗ अंतरपणन

✗ सज्जनों का समझौता

Adda247 GET IT ON Google Play

✔ वायदा अनुबंध

Question Number : 216 Question Id : 7230531453 Question Type : MCQ Option Shuffling : Yes Display Question Number : Yes Single Line Question Option : No Option Orientation : Vertical

Correct : 1 Wrong : 0.25

निम्नलिखित में से कौन सा संस्थान अपने स्थापना वर्ष के संदर्भ में सही नहीं है?

Options :

✖ पुनर्निर्माण और विकास का अंतर्राष्ट्रीय बैंक (IBRD), 1945

✔ अंतर्राष्ट्रीय वित्तीय निगम (IFC), 1950

✖ इंटरनेशनल डेवलपमेंट एसोसिएशन (IDA), 1960

✖ बहुपक्षीय निवेश गारंटी एजेंसी (MIGA), 1988

Question Number : 217 Question Id : 7230531454 Question Type : MCQ Option Shuffling : Yes Display Question Number : Yes Single Line Question Option : No Option Orientation : Vertical

Correct : 1 Wrong : 0.25

निम्नलिखित में से इंट्रा उद्योग व्यापर मोडल की पहचान करें।

Options :

✖ एडम स्मिथ मॉडल

✖ रिकार्डो का मॉडल

✖ हेक्शेर-ओहलीन मॉडल

✔ निओ-हेक्शर-ओहलीन मॉडल

Question Number : 218 Question Id : 7230531455 Question Type : MCQ Option Shuffling : Yes Display Question Number : Yes Single Line Question Option : No Option Orientation : Vertical

Correct : 1 Wrong : 0.25

लियोनटीफ ने अपने अनुभव से _____ सिद्धांत के सत्यापन की पुष्टि की थी।

Options :

✖ पूर्ण लागत अंतर

✖ तुलनात्मक लागत अंतर

✔ फैक्टर अनुपात

✖ अवसर लागत

Question Number : 219 Question Id : 7230531456 Question Type : MCQ Option Shuffling : Yes Display Question Number : Yes Single Line Question Option : No Option Orientation : Vertical

Correct : 1 Wrong : 0.25

मुक्त व्यापार द्वारा _____ के पक्ष में आय का पुनर्वितरण किया जाता है।

Options :

✖ उत्पादन का अल्प घटक

✔ उत्पादन का प्रचुर घटक

✖ उत्पादन का निश्चित घटक

✖ उत्पादन का परिवर्ती घटक

Question Number : 220 Question Id : 7230531457 Question Type : MCQ Option Shuffling : Yes Display Question Number : Yes Single Line Question Option : No Option Orientation : Vertical

Correct : 1 Wrong : 0.25

निम्न में से कौनसा मुक्त अंतर्राष्ट्रीय व्यापर का व्यहवारिक, न की सैद्धांतिक, महत्व है?

Options :

✖ अंतरराष्ट्रीय संसाधनों का कुशल आवंटन

✖ व्यापारिक देशों में वस्तुओं के मूल्यों का समानीकरण

✖ व्यापारिक देशों में कारक मूल्यों का समानीकरण

✔ उपभोक्ताओं के लिए वस्तुओं की व्यापक पसंद

Subject Related

Group Number :	12
Group Id :	72305372
Group Maximum Duration :	0
Group Minimum Duration :	0
Revisit allowed for view? :	No
Revisit allowed for edit? :	No
Break time:	0

Adda247 GET IT ON Google Play

Group Marks: 20

Subject Related

Section Id :	72305372
Section Number :	1
Section type :	Online
Mandatory or Optional:	Mandatory
Number of Questions:	20
Number of Questions to be attempted:	20
Section Marks:	20
Display Number Panel:	Yes
Group All Questions:	No

Sub-Section Number:	1
Sub-Section Id:	723053103
Question Shuffling Allowed :	Yes

Question Number : 221 Question Id : 7230531458 Question Type : MCQ Option Shuffling : Yes Display Question Number : Yes Single Line Question Option : No Option Orientation : Vertical

Correct : 1 Wrong : 0.25

जब विदेशी देश का प्रस्तुति (ऑफर) वक्र का लोच _____ होता है तब टैरिफ को लागू करने वाले देशों के व्यापार की शर्तों में टैरिफ से सुधार नहीं किया जा सकता है।

Options :

✗ शून्य

✓ पूरी तरह से लोचदार

✗ पूरी तरह से अलचीला

✗ इकाई के बराबर

Question Number : 222 Question Id : 7230531459 Question Type : MCQ Option Shuffling : Yes Display Question Number : Yes Single Line Question Option : No Option Orientation : Vertical

Correct : 1 Wrong : 0.25

किसी देश के आईएमएफ कोटे की स्वर्ण किश्त (गोल्ड ट्रैंच) _____ के बराबर होती हैं।

Options :

✗ देश के कोटे का 125 प्रतिशत

✗ देश के कोटे का 100 प्रतिशत

✗ देश के कोटे का 50 प्रतिशत

Adda247 GET IT ON Google Play

✔ देश के कोटे का 25 प्रतिशत

Question Number : 223 Question Id : 7230531460 Question Type : MCQ Option Shuffling : Yes Display Question Number : Yes Single Line Question Option : No Option Orientation : Vertical

Correct : 1 Wrong : 0.25

आईएमएफ के वर्त्तमान (अप्रैल 2018 को प्रमाण मानते हुए) प्रबंध निदेशक कौन हैं?

Options :

✔ क्रिस्टीन लेगार्डे

✖ डोमिनिक स्ट्रॉस-कान

✖ रोड्रिगो डी राटो वाई फिगरेडो

✖ हॉर्स्ट कोहलर

Question Number : 224 Question Id : 7230531461 Question Type : MCQ Option Shuffling : Yes Display Question Number : Yes Single Line Question Option : No Option Orientation : Vertical

Correct : 1 Wrong : 0.25

निम्नलिखित में से किस संगठन को 'सॉफ्ट लेंडिंग इंस्टीट्यूट' कहा जाता है?

Options :

✖ आई.बी.आर.डी. (IBRD)

✖ आई.एम.एफ. (IMF)

✔ आई.डी.ए. (IDA)

✖ ब्रिक्स बैंक

Question Number : 225 Question Id : 7230531462 Question Type : MCQ Option Shuffling : Yes Display Question Number : Yes Single Line Question Option : No Option Orientation : Vertical

Correct : 1 Wrong : 0.25

डब्ल्यू.टी.ओ. (WTO) का ग्यारहवाँ मंत्रिस्तरीय संमेलन _____ में आयोजित किया गया था।

Options :

✖ नैरोबी

✔ ब्यूनस आयर्स

Adda247 GET IT ON Google Play

✖ दोहा

✖ बाली

Question Number : 226 Question Id : 7230531463 Question Type : MCQ Option Shuffling : Yes Display Question Number : Yes Single Line Question Option : No Option Orientation : Vertical

Correct : 1 Wrong : 0.25

निम्नलिखित में से कौन सा स्टॉक बाजार का कार्य नहीं है?

Options :

✖ प्रतिभूतियों की कीमत तय करना

✖ लेनदेन की सुरक्षा सुनिश्चित करना

✖ आर्थिक विकास में योगदान देना

✔ ऋण संस्कृति फैलाना

Question Number : 227 Question Id : 7230531464 Question Type : MCQ Option Shuffling : Yes Display Question Number : Yes Single Line Question Option : No Option Orientation : Vertical

Correct : 1 Wrong : 0.25

सेबी (SEBI) को सांविधिक शक्तियाँ _____ में दी गईं।

Options :

✖ अप्रैल-1988

✖ जुलाई-1982

✔ जनवरी-1992

✖ अप्रैल-1990

Question Number : 228 Question Id : 7230531465 Question Type : MCQ Option Shuffling : Yes Display Question Number : Yes Single Line Question Option : No Option Orientation : Vertical

Correct : 1 Wrong : 0.25

बॉम्बे स्टॉक एक्सचेंज की स्थापना _____ में की गई थी।

Options :

✔ जुलाई, 1875

Adda247 GET IT ON Google Play

✖ जून, 1870

✖ जुलाई, 1936

✖ जून, 1949

Question Number : 229 Question Id : 7230531466 Question Type : MCQ Option Shuffling : Yes Display Question Number : Yes Single Line Question Option : No Option Orientation : Vertical

Correct : 1 Wrong : 0.25

निम्नलिखित में से कौन सा कंपनी के हिस्से का स्वामित्व होने से सुनिश्चित नहीं किया जाता है?

Options :

✖ कंपनी का स्वामित्व

✖ मताधिकार

✖ लाभांश

✔ आय का आश्वस्त प्रवाह

Question Number : 230 Question Id : 7230531467 Question Type : MCQ Option Shuffling : Yes Display Question Number : Yes Single Line Question Option : No Option Orientation : Vertical

Correct : 1 Wrong : 0.25

नेशनल स्टॉक एक्सचेंज (NSE) के वर्त्तमान (अप्रैल 2018 को प्रमाण मानते हुए) प्रबंध निदेशक और सी.ई.ओ. (CEO) कौन हैं?

Options :

✖ अशोक चावला

✔ विक्रम लिमये

✖ दीपक मिश्रा

✖ अनुराग पाटिल

Question Number : 231 Question Id : 7230531468 Question Type : MCQ Option Shuffling : Yes Display Question Number : Yes Single Line Question Option : No Option Orientation : Vertical

Correct : 1 Wrong : 0.25

वर्ष 2015 में एन.एस.ई. (NSE) द्वारा निम्नलिखित में से कौन सा पुरस्कार प्राप्त नहीं किया गया था?

Options :

Adda247 GET IT ON Google Play

✖ स्वर्ण मयूर अभिनव उत्पाद / सेवा पुरस्कार

✔ वैश्विक वास्तुकला उत्कृष्टता पुरस्कार

✖ एशियन बैंकर अचीवमेन्ट अवार्ड - वर्ष का स्टॉक एक्सचेंज

✖ एशिया के लिए एफओडब्ल्यू (FOW) अवार्ड - बेस्ट न्यू टेक्नोलॉजी प्रोडक्ट - मार्केट निगरानी

Question Number : 232 Question Id : 7230531469 Question Type : MCQ Option Shuffling : Yes Display Question Number : Yes Single Line Question Option : No Option Orientation : Vertical

Correct : 1 Wrong : 0.25

प्रेमचंद रॉयचंद ने _____ की स्थापना की।

Options :

✔ बॉम्बे स्टॉक एक्सचेंज

✖ नेशनल स्टॉक एक्सचेंज

✖ कलकत्ता स्टॉक एक्सचेंज

✖ चेन्नई स्टॉक एक्सचेंज

Adda247

Question Number : 233 Question Id : 7230531470 Question Type : MCQ Option Shuffling : Yes Display Question Number : Yes Single Line Question Option : No Option Orientation : Vertical

Correct : 1 Wrong : 0.25

निम्नलिखित में से कौन सा सेबी (SEBI) का नियामक कार्य है?

Options :

✖ मूल्य हेराफेरी पर जाँच

✖ अंदरूनी व्यापार को रोकना

✔ स्टॉक एक्सचेंजों की पूछताछ और लेखा परीक्षा आयोजित करना

✖ धोखाधड़ी और अवांछित व्यापार प्रथाओं को रोकना

Question Number : 234 Question Id : 7230531471 Question Type : MCQ Option Shuffling : Yes Display Question Number : Yes Single Line Question Option : No Option Orientation : Vertical

Correct : 1 Wrong : 0.25

दो चरों के बीच संबंध _____ में दिखाए जाते हैं।

Options :

✗ हिस्टोग्राम

✗ पिक्टोग्राफ

✗ बार आरेख

✓ लाइन आरेख

Question Number : 235 Question Id : 7230531472 Question Type : MCQ Option Shuffling : Yes Display Question Number : Yes Single Line Question Option : No Option Orientation : Vertical

Correct : 1 Wrong : 0.25

समूहबद्ध आवृत्ति प्रणाली के आरेखन प्रस्तुतिकरण का सबसे आम रूप _____ है।

Options :

✗ औजाइव वक्र

✓ हिस्टोग्राम

✗ आवृत्ति बहुभुज

✗ पाई आरेख

Question Number : 236 Question Id : 7230531473 Question Type : MCQ Option Shuffling : Yes Display Question Number : Yes Single Line Question Option : No Option Orientation : Vertical

Correct : 1 Wrong : 0.25

बहुलक (mode) का _____ से मानचित्र द्वारा पता लगाया जा सकता है।

Options :

✗ आवृत्ति बहुभुज

✗ ओजीव वक्र

✓ हिस्टोग्राम

✗ पाई आरेख

Adda247 GET IT ON Google Play

Question Number : 237 Question Id : 7230531474 Question Type : MCQ Option Shuffling : Yes Display Question Number : Yes Single Line Question Option : No Option Orientation : Vertical

Correct : 1 Wrong : 0.25

यदि $\sum fd^2$ है 362, $\sum fd$ है +128 और n है 217 तो σ _____ है।

Options :

✔ 1.149

✖ 2.0

✖ 1.9

✖ 1.7

Question Number : 238 Question Id : 7230531475 Question Type : MCQ Option Shuffling : Yes Display Question Number : Yes Single Line Question Option : No Option Orientation : Vertical

Correct : 1 Wrong : 0.25

चर के गुणांक के लिए सूत्र _____ है।

Options :

✔ $\frac{\sigma}{\text{मध्यमान}} \times 100$

✖ $\frac{\text{मध्यमान}}{\sigma} \times 100$

✖ $\frac{Z}{\text{मध्यमान}} \times 100$

✖ $\frac{\text{मध्यमान}}{Z} \times 100$

Question Number : 239 Question Id : 7230531476 Question Type : MCQ Option Shuffling : Yes Display Question Number : Yes Single Line Question Option : No Option Orientation : Vertical

Correct : 1 Wrong : 0.25

गिनी गुणांक का उपयोग _____ को मापने के लिए किया जाता है।

Options :

✖ गरीबी सूचकांक (PI)

✖ मानव विकास सूचकांक (HDI)

✖ शारीरिक गुणवत्ता जीवन सूचकांक (PQLI)

✔ आय असमानता

Question Number : 240 Question Id : 7230531477 Question Type : MCQ Option Shuffling : Yes Display Question Number : Yes Single Line Question Option : No Option Orientation : Vertical

Correct : 1 Wrong : 0.25

माध्य - बहुलक/σ का उपयोग _____ मापने के लिए किया जाता है।

Options :

✖ मानक विचलन

✖ कार्ल पियर्सन का सहसंबंध का गुणांक

✔ कार्ल पियर्सन का विषमतलता का गुणांक

✖ चतुर्थांश विचलन

Subject Related

Group Number :	13
Group Id :	72305373
Group Maximum Duration :	0
Group Minimum Duration :	0
Revisit allowed for view? :	No
Revisit allowed for edit? :	No
Break time:	0
Group Marks:	20

Subject Related

Section Id :	72305373
Section Number :	1
Section type :	Online
Mandatory or Optional:	Mandatory
Number of Questions:	20
Number of Questions to be attempted:	20
Section Marks:	20
Display Number Panel:	Yes
Group All Questions:	No

Sub-Section Number:	1
Sub-Section Id:	723053104
Question Shuffling Allowed :	Yes

Adda247 GET IT ON Google Play

Question Number : 241 Question Id : 7230531478 Question Type : MCQ Option Shuffling : Yes Display Question Number : Yes Single Line Question Option : No Option Orientation : Vertical

Correct : 1 Wrong : 0.25

8 छात्रों के लिए न्यायाधीश A और B द्वारा दिए गए रैंकों के अंतरों के वर्गों का योग 21 है, तो रैंक सहसंबंध गुणांक का मूल्य _____ है।

Options :

✗ 0.7

✗ 0.65

✓ 0.75

✗ 0.8

Question Number : 242 Question Id : 7230531479 Question Type : MCQ Option Shuffling : Yes Display Question Number : Yes Single Line Question Option : No Option Orientation : Vertical

Correct : 1 Wrong : 0.25

निम्नलिखित पदों का चतुर्थांश विचलन ज्ञात करें:

12, 7, 15, 10, 16, 17, 25

Options :

✗ 4.5

✓ 3.5

✗ 9

✗ 5.5

Adda247

Question Number : 243 Question Id : 7230531480 Question Type : MCQ Option Shuffling : Yes Display Question Number : Yes Single Line Question Option : No Option Orientation : Vertical

Correct : 1 Wrong : 0.25

सर थॉमस मुनरो द्वारा पेश की गई भूमि पट्टेदारी पद्धति _____ से शुरू की गई थी।

Options :

✗ ज़मींदारी सिस्टम

✓ रैयतवारी प्रणाली

✗ महालवारी प्रणाली

✗ मिरास सिस्टम

Question Number : 244 Question Id : 7230531481 Question Type : MCQ Option Shuffling : Yes Display Question Number : Yes Single Line Question Option : No Option Orientation : Vertical

Correct : 1 Wrong : 0.25

1857 में ब्रिटिश ईस्ट इंडिया कंपनी के लिए काम करने वाले शास्त्रीय अर्थशास्त्री _____ थे।

Options :

✔ जॉन स्टुअर्ट मिल

✖ एडम स्मिथ

✖ डेविड रिकार्डो

✖ टी आर माल्थस

Question Number : 245 Question Id : 7230531482 Question Type : MCQ Option Shuffling : Yes Display Question Number : Yes Single Line Question Option : No Option Orientation : Vertical

Correct : 1 Wrong : 0.25

ब्रिटिश शासन के दौरान किसानों के बीच किस वाणिज्यिक फसल की खेती ने 'विद्रोह' पैदा कराया?

Options :

✖ कपास

✖ जूट

✔ नील

✖ तंबाकू

Question Number : 246 Question Id : 7230531483 Question Type : MCQ Option Shuffling : Yes Display Question Number : Yes Single Line Question Option : No Option Orientation : Vertical

Correct : 1 Wrong : 0.25

निम्नलिखित में से कौन सा भारत की पहली दस पंचवर्षीय योजनाओं का लक्ष्य नहीं था?

Options :

✖ राष्ट्रीय आय में वृद्धि

✔ समावेशी विकास

✖ समाज का समाजवादी पैटर्न

Adda247 GET IT ON Google Play

✖ संतुलित क्षेत्रीय विकास

Question Number : 247 Question Id : 7230531484 Question Type : MCQ Option Shuffling : Yes Display Question Number : Yes Single Line Question Option : No Option Orientation : Vertical

Correct : 1 Wrong : 0.25

'गरीबी हटाना' किस पंचवर्षीय योजना का उद्देश्य था?

Options :

✖ तीसरी पंचवर्षीय योजना

✖ चौथी पंचवर्षीय योजना

✔ पाँचवीं पंचवर्षीय योजना

✖ छठी पंचवर्षीय योजना

Question Number : 248 Question Id : 7230531485 Question Type : MCQ Option Shuffling : Yes Display Question Number : Yes Single Line Question Option : No Option Orientation : Vertical

Correct : 1 Wrong : 0.25

पाँचवीं पंचवर्षीय योजना को _____ के द्वारा तैयार और लॉन्च किया गया था।

Options :

✖ एमएन रॉय

✖ पी.आर. ब्रम्हानंद

✖ एस. चक्रवर्ती

✔ डी.पी. धर

Question Number : 249 Question Id : 7230531486 Question Type : MCQ Option Shuffling : Yes Display Question Number : Yes Single Line Question Option : No Option Orientation : Vertical

Correct : 1 Wrong : 0.25

दूसरी पंचवर्षीय योजना के दौरान किस क्षेत्र को 'कमांडिंग हाइट्स' का दर्जा दिया गया था?

Options :

✖ सहकारी क्षेत्र

✖ निजी क्षेत्र

✔ सार्वजनिक क्षेत्र

Adda247 GET IT ON Google Play

✖ संयुक्त क्षेत्र

Question Number : 250 Question Id : 7230531487 Question Type : MCQ Option Shuffling : Yes Display Question Number : Yes Single Line Question Option : No Option Orientation : Vertical

Correct : 1 Wrong : 0.25

निम्नलिखित में से कौन सी भारतीय योजना के 'भारी उद्योग प्रथम' मॉडल की समस्या नहीं थी?

Options :

✖ बढ़ती बेरोजगारी

✖ क्षेत्रीय असमानताओं का बढ़ना

✖ बढ़ती गरीबी

✔ प्रगल्भ और पिछड़ों के संबंधों को मजबूत बनाना

Question Number : 251 Question Id : 7230531488 Question Type : MCQ Option Shuffling : Yes Display Question Number : Yes Single Line Question Option : No Option Orientation : Vertical

Correct : 1 Wrong : 0.25

वकील और ब्रम्हानंद ने भारत में सामूहिक गरीबी के अस्तित्व के लिए _____ की कमी को जिम्मेदार ठहराया।

Options :

✖ कच्चा माल

✖ मध्यवर्ती सामान

✔ मजदूरी के औजार

✖ पूँजीगत वस्तुएँ

Question Number : 252 Question Id : 7230531489 Question Type : MCQ Option Shuffling : Yes Display Question Number : Yes Single Line Question Option : No Option Orientation : Vertical

Correct : 1 Wrong : 0.25

निम्नलिखित में से कौन सी प्रथम पंचवर्षीय योजना की प्राथमिकता नहीं थी?

Options :

✖ शरणार्थियों का पुनर्वास

✖ देश के विभाजन के कारण अर्थव्यवस्था में हुई असुरक्षा का सुधार

Adda247 GET IT ON Google Play

✖ अनाज में आत्मनिर्भरता प्राप्त करने के लिए तेजी से कृषि विकास

✔ औद्योगिक क्षेत्र का त्वरित विकास

Question Number : 253 Question Id : 7230531490 Question Type : MCQ Option Shuffling : Yes Display Question Number : Yes Single Line Question Option : No Option Orientation : Vertical

Correct : 1 Wrong : 0.25

पहली पंचवर्षीय योजना के दौरान वास्तविक सार्वजनिक क्षेत्र का व्यय _____ था।

Options :

✖ ₹ 1,450 करोड़

✖ ₹ 1,650 करोड़

✔ ₹ 1,960 करोड़

✖ ₹ 4,600 करोड़

Question Number : 254 Question Id : 7230531491 Question Type : MCQ Option Shuffling : Yes Display Question Number : Yes Single Line Question Option : No Option Orientation : Vertical

Correct : 1 Wrong : 0.25

निम्नलिखित में से कौन सा 1991 में भारत में नए आर्थिक सुधारों के परिचय का एक कारण नहीं था?

Options :

✖ बढ़ता हुआ औसत व्यापार घाटा

✔ अदृश्य खाते पर बढ़ती रसीदें

✖ विदेशी मुद्रा भंडार में गिरावट

✖ अंतरराष्ट्रीय एजेंसियों द्वारा भारत की क्रेडिट रेटिंग में गिरावट

Question Number : 255 Question Id : 7230531492 Question Type : MCQ Option Shuffling : Yes Display Question Number : Yes Single Line Question Option : No Option Orientation : Vertical

Correct : 1 Wrong : 0.25

1997 में नए आर्थिक सुधारों के एक हिस्से के रूप में, सांविधिक तरलता अनुपात (एसएलआर) को _____ तक नीचे लाया गया था।

Options :

✖ 8.0 प्रतिशत

Adda247 GET IT ON Google Play

✗ 11.0 प्रतिशत

✓ 25.0 प्रतिशत

✗ 20 प्रतिशत

Question Number : 256 Question Id : 7230531493 Question Type : MCQ Option Shuffling : Yes Display Question Number : Yes Single Line Question Option : No Option Orientation : Vertical

Correct : 1 Wrong : 0.25

विश्व बैंक ने 1991 के भारत के आर्थिक सुधारों को एक संरचनात्मक समायोजन ऋण _____ के साथ समर्थन दिया।

Options :

✓ US$ 500 मिलियन

✗ US$ 600 मिलियन

✗ US$ 1,000 मिलियन

✗ US$ 5,000 मिलियन

Question Number : 257 Question Id : 7230531494 Question Type : MCQ Option Shuffling : Yes Display Question Number : Yes Single Line Question Option : No Option Orientation : Vertical

Correct : 1 Wrong : 0.25

1991 में घरेलू क्षेत्र में भारत द्वारा निम्नलिखित में से कौन सा सुधार उपाय लागू नहीं किया गया था?

Options :

✗ सब्सिडी में कटौती

✗ सार्वजनिक क्षेत्र के उद्यमों को स्थानांतरण (ट्रान्सफर) में कटौती

✓ ब्याज दरों में कटौती

✗ राजकोषीय घाटे में कटौती

Question Number : 258 Question Id : 7230531495 Question Type : MCQ Option Shuffling : Yes Display Question Number : Yes Single Line Question Option : No Option Orientation : Vertical

Correct : 1 Wrong : 0.25

1991 में भारत द्वारा बाहरी क्षेत्र में निम्नलिखित में से कौन सा सुधार उपाय लागू नहीं किया गया था?

Options :

Adda247 GET IT ON Google Play

✗ व्यापार नीति का उदारीकरण

✓ दो चरणों में रुपये में 23% का पुनर्मूल्यन

✗ एफडीआई नीति का उदारीकरण

✗ आयात लाइसेंसिंग की जटिल प्रणाली का उन्मूलन

Question Number : 259 Question Id : 7230531496 Question Type : MCQ Option Shuffling : Yes Display Question Number : Yes Single Line Question Option : No Option Orientation : Vertical

Correct : 1 Wrong : 0.25

वित्तीय उत्तरदायित्व और बजट प्रबंधन एफ.आर.बी.एम. (FRBM) अधिनियम, 2003 का लक्ष्य _____ तक वित्तीय घाटे को कम करना है।

Options :

✓ जी.डी.पी. (GDP) के 3 %

✗ जी.डी.पी. (GDP) के 4 %

✗ जी.डी.पी. (GDP) के 4.5 %

✗ जी.डी.पी. (GDP) के 5 %

Adda247

Question Number : 260 Question Id : 7230531497 Question Type : MCQ Option Shuffling : Yes Display Question Number : Yes Single Line Question Option : No Option Orientation : Vertical

Correct : 1 Wrong : 0.25

निम्नलिखित में से कौन सा एल.पी.जी. (LPG) नीतियों का सकारात्मक प्रभाव नहीं माना जाता है?

Options :

✗ वित्तीय घाटे पर नियंत्रण

✗ अर्थव्यवस्था की उच्च वृद्धि दर

✗ बढ़ा हुआ विदेशी मुद्रा भंडार

✓ बहुराष्ट्रीय कंपनियों की विस्तृत भूमिका

Subject Related

Group Number :	14
Group Id :	72305374
Group Maximum Duration :	0
Group Minimum Duration :	0
Revisit allowed for view? :	No
Revisit allowed for edit? :	No
Break time:	0
Group Marks:	20

Subject Related

Section Id :	72305374
Section Number :	1
Section type :	Online
Mandatory or Optional:	Mandatory
Number of Questions:	20
Number of Questions to be attempted:	20
Section Marks:	20
Display Number Panel:	Yes
Group All Questions:	No

Sub-Section Number:	1
Sub-Section Id:	723053105
Question Shuffling Allowed :	Yes

Question Number : 261 Question Id : 7230531498 Question Type : MCQ Option Shuffling : Yes Display Question Number : Yes Single Line Question Option : No Option Orientation : Vertical

Correct : 1 Wrong : 0.25

1991 के आर्थिक सुधारों के सकारात्मक प्रभाव की पहचान कीजिए।

Options :

✗ सांस्कृतिक मूल्यों का क्षरण

✗ 'ग्रामीण-शहरी विभाजन' का बढ़ना

✓ एकाधिकार से प्रतिस्पर्धी बाजार में शिफ्ट होना

✗ असंतुलित विकास प्रक्रिया

Question Number : 262 Question Id : 7230531499 Question Type : MCQ Option Shuffling : Yes Display Question Number : Yes Single Line Question Option : No Option Orientation : Vertical

Correct : 1 Wrong : 0.25

निम्नलिखित में से क्या वैश्वीकरण के अंतर्गत नहीं आता है?

Options :

Adda247 GET IT ON Google Play

✖ एफडीआई का उदारीकरण

✖ टैरिफ के स्तर में कमी

✖ बहुराष्ट्रीय कंपनियों को अनुमति

✔ उत्पाद शुल्क में कमी

Question Number : 263 Question Id : 7230531500 Question Type : MCQ Option Shuffling : Yes Display Question Number : Yes Single Line Question Option : No Option Orientation : Vertical

Correct : 1 Wrong : 0.25

2009 की तेंदुलकर समिति की रिपोर्ट _____ के अनुमान के तरीके से संबंधित हैं।

Options :

✔ दरिद्रता

✖ असमानता

✖ बेरोजगारी

✖ मुद्रास्फीति

Question Number : 264 Question Id : 7230531501 Question Type : MCQ Option Shuffling : Yes Display Question Number : Yes Single Line Question Option : No Option Orientation : Vertical

Correct : 1 Wrong : 0.25

गरीबी पर अध्ययन _____ पर भारी मात्रा में निर्भर करता है।

Options :

✖ एनसीएईआर डेटा

✔ एनएसएसओ डेटा

✖ सीएसओ डेटा

✖ जनगणना के आँकड़े

Question Number : 265 Question Id : 7230531502 Question Type : MCQ Option Shuffling : Yes Display Question Number : Yes Single Line Question Option : No Option Orientation : Vertical

Correct : 1 Wrong : 0.25

2016 के विश्व बैंक के अध्ययन के अनुसार, गरीबी का दर ____ में सबसे अधिक है।

Adda247 GET IT ON Google Play

Options :

✔ अनुसूचित जनजातियों

✖ अनुसूचित जातियों

✖ ओबीसी

✖ अन्य लोगों

Question Number : 266 Question Id : 7230531503 Question Type : MCQ Option Shuffling : Yes Display Question Number : Yes Single Line Question Option : No Option Orientation : Vertical

Correct : 1 Wrong : 0.25

निम्नलिखित में से कौन फसल पैटर्न निर्धारित करने वाला आर्थिक कारक नहीं है?

Options :

✖ उत्पाद की कीमत

✔ मिट्टी

✖ जोखिम के लिए बीमा

✖ सरकार की खरीद नीति

Question Number : 267 Question Id : 7230531504 Question Type : MCQ Option Shuffling : Yes Display Question Number : Yes Single Line Question Option : No Option Orientation : Vertical

Correct : 1 Wrong : 0.25

फलों के वैश्विक उत्पादन में भारत की रैंकिंग _____ है।

Options :

✖ प्रथम

✔ द्वितीय

✖ तृतीया

✖ दसवाँ

Question Number : 268 Question Id : 7230531505 Question Type : MCQ Option Shuffling : Yes Display Question Number : Yes Single Line Question Option : No Option Orientation : Vertical

Correct : 1 Wrong : 0.25

निम्नलिखित में से कौन सा मानव पूँजी निर्माण में सबसे कम महत्वपूर्ण है?

Options :

✗ अच्छा स्वास्थ्य

✓ अच्छी दोस्ती

✗ अच्छी शिक्षा

✗ अच्छा प्रशिक्षण

Question Number : 269 Question Id : 7230531506 Question Type : MCQ Option Shuffling : Yes Display Question Number : Yes Single Line Question Option : No Option Orientation : Vertical

Correct : 1 Wrong : 0.25

इंडिया ब्रान्ड इक्विटी फाउंडेशन (आईबीईएफ) के अनुसार, अप्रैल 2018 में, भारत ई-लर्निंग के लिए _____ के बाद दूसरा सबसे बड़ा बाजार बन गया है।

Options :

✗ चीन

✗ ऑस्ट्रेलिया

✓ अमेरीका

✗ कनाडा

Question Number : 270 Question Id : 7230531507 Question Type : MCQ Option Shuffling : Yes Display Question Number : Yes Single Line Question Option : No Option Orientation : Vertical

Correct : 1 Wrong : 0.25

_____ वर्ष में "हमारा सामान्य भविष्य" रिपोर्ट प्रस्तुत किया गया था।

Options :

✗ 1982

✓ 1987

✗ 1992

✗ 1997

Question Number : 271 Question Id : 7230531508 Question Type : MCQ Option Shuffling : Yes Display Question Number : Yes Single Line Question Option : No Option Orientation : Vertical

Correct : 1 Wrong : 0.25

'सस्टेनेबल डेवलपमेंट' शब्द सबसे पहले _____ द्वारा बनाया गया था।

Options :

✗ यूरोपीय आयोग

✗ पर्यावरण का वैश्विक न्यायिक संस्थान

✓ ब्रुंडलैंड आयोग

✗ जल आयोग

Question Number : 272 Question Id : 7230531509 Question Type : MCQ Option Shuffling : Yes Display Question Number : Yes Single Line Question Option : No Option Orientation : Vertical

Correct : 1 Wrong : 0.25

जनवरी 2016 में लागू किए गए स्थायी विकास लक्ष्य (एसडीजी) _____ वर्ष तक यूएनडीपी नीति और वित्त पोषण का मार्गदर्शन जारी रखेंगे।

Options :

✗ 2020

✗ 2025

✓ 2030

✗ 2035

Question Number : 273 Question Id : 7230531510 Question Type : MCQ Option Shuffling : Yes Display Question Number : Yes Single Line Question Option : No Option Orientation : Vertical

Correct : 1 Wrong : 0.25

निम्नलिखित में से कौन सा 8 सहस्राब्दी विकास लक्ष्यों में नहीं था?

Options :

✗ चरम गरीबी और भुखमरी उन्मूलन

✓ स्थायी शहरों और समुदायों को निर्माण करना

✗ लैंगिक समानता को बढ़ावा और महिलाओं को सशक्त बनाना

✗ सार्वभौमिक प्राथमिक शिक्षा हासिल करना

Question Number : 274 Question Id : 7230531511 Question Type : MCQ Option Shuffling : Yes Display Question Number : Yes Single Line Question Option : No Option Orientation : Vertical

Adda247 GET IT ON Google Play

Correct : 1 Wrong : 0.25

चीन ने _____ साल के विश्व जीडीपी के हिस्से में पहली बार भारत को पीछे छोड़ दिया था।

Options :

✖ 1000

✔ 1500

✖ 1600

✖ 1700

Question Number : 275 Question Id : 7230531512 Question Type : MCQ Option Shuffling : Yes Display Question Number : Yes Single Line Question Option : No Option Orientation : Vertical

Correct : 1 Wrong : 0.25

भारत और चीन के बीच निम्नलिखित में से कौन सी तुलना सत्य नहीं है?

Options :

✖ चीन में एक पार्टी सत्तावादी शासन है जबकि भारत में बहु-पार्टी व्यवस्था है

✖ चीनी लोग अपेक्षाकृत सजातीय हैं जबकि भारत के लोग विभिन्न हैं

✖ पीपीपी जीडीपी के मामले में चीनी अर्थव्यवस्था दूसरी सबसे बड़ी है और भारतीय अर्थव्यवस्था दुनिया की चौथी सबसे बड़ी है

✔ दोनों देशों में आर्थिक सुधार संकट संचालित हैं

Adda247

Question Number : 276 Question Id : 7230531513 Question Type : MCQ Option Shuffling : Yes Display Question Number : Yes Single Line Question Option : No Option Orientation : Vertical

Correct : 1 Wrong : 0.25

चीन में 1978 से 1984 तक की अवधि को कवर करने वाली प्रारंभिक सुधार प्रक्रिया _____ पर केंद्रित थी ।

Options :

✔ कृषि कार्य उत्पादों के लिए भूमि पट्टेदारी पद्धति और समर्थन मूल्य

✖ ग्रामीण इलाकों में गैर-कृषि गतिविधियाँ

✖ औद्योगिक विकास

✖ विदेशी व्यापार और निवेश

Adda247 GET IT ON Google Play

Question Number : 277 Question Id : 7230531514 Question Type : MCQ Option Shuffling : Yes Display Question Number : Yes Single Line Question Option : No Option Orientation : Vertical

Correct : 1 Wrong : 0.25

मानव विकास रिपोर्ट 2016 के अनुसार _____ ।

Options :

✗ भारत और पाकिस्तान दोनों को कम मानव विकास श्रेणी वाले देशों में रखा गया है

✓ भारत और पाकिस्तान दोनों को मध्यम मानव विकास श्रेणी वाले देशों में रखा गया है

✗ भारत को मध्यम मानव विकास श्रेणी में रखा गया है जबकि पाकिस्तान कम मानव विकास श्रेणी में है

✗ भारत को कम मानव विकास श्रेणी में रखा गया है जबकि पाकिस्तान मध्यम मानव विकास श्रेणी में है

Question Number : 278 Question Id : 7230531515 Question Type : MCQ Option Shuffling : Yes Display Question Number : Yes Single Line Question Option : No Option Orientation : Vertical

Correct : 1 Wrong : 0.25

मानव विकास रिपोर्ट 2016 के अनुसार _____ ।

Options :

✗ भारत और चीन दोनों को मध्यम मानव विकास श्रेणी देशों में रखा गया है

✗ भारत और चीन दोनों को उच्च मानव विकास श्रेणी देशों में रखा गया है

✗ भारत को मध्यम मानव विकास श्रेणी में रखा गया है जबकि चीन कम मानव विकास श्रेणी में है

✓ भारत को मध्यम मानव विकास श्रेणी में रखा गया है जबकि चीन उच्च मानव विकास श्रेणी में है

Question Number : 279 Question Id : 7230531516 Question Type : MCQ Option Shuffling : Yes Display Question Number : Yes Single Line Question Option : No Option Orientation : Vertical

Correct : 1 Wrong : 0.25

मानव विकास रिपोर्ट 2016 के अनुसार, भारत में लिंग असमानता _____ थी।

Options :

✓ चीन से अधिक लेकिन पाकिस्तान से कम

✗ चीन से कम लेकिन पाकिस्तान से अधिक

✗ चीन और पाकिस्तान दोनों से अधिक

✗ चीन और पाकिस्तान दोनों से कम

Adda247 GET IT ON Google Play

Question Number : 280 Question Id : 7230531517 Question Type : MCQ Option Shuffling : Yes Display Question Number : Yes Single Line Question Option : No Option Orientation : Vertical

Correct : 1 Wrong : 0.25

भारत में विस्तृत फसल बीमा योजना वर्ष _____ में शुरू की गई थी।

Options :

✗ 1975

✗ 1980

✓ 1985

✗ 1990

Subject Related

Group Number :	15
Group Id :	72305375
Group Maximum Duration :	0
Group Minimum Duration :	180
Revisit allowed for view? :	No
Revisit allowed for edit? :	No
Break time:	0
Group Marks:	20

Subject Related

Section Id :	72305375
Section Number :	1
Section type :	Online
Mandatory or Optional:	Mandatory
Number of Questions:	20
Number of Questions to be attempted:	20
Section Marks:	20
Display Number Panel:	Yes
Group All Questions:	No

Sub-Section Number:	1
Sub-Section Id:	723053106
Question Shuffling Allowed :	Yes

Question Number : 281 Question Id : 7230531518 Question Type : MCQ Option Shuffling : Yes Display Question Number : Yes Single Line Question Option : No Option Orientation : Vertical

Correct : 1 Wrong : 0.25

निम्नलिखित में से कौन सा कारक किसी व्यक्ति की भावनात्मकता को प्रभावित **नहीं** करता है?

Options :

Adda247 GET IT ON Google Play

✖ बच्चा A आइसक्रीम के बारे में विचार कर के बहुत उत्साहित है

✖ बच्चा B कार द्वारा 4 घंटे की यात्रा के बाद थक गया है

✔ बच्चा C रात में 8 घंटे तक बिना किसी परेशानी के प्रसन्नता से सो रहा है

✖ बच्चा D कुपोषण के कारण रोग पीड़ित है

Question Number : 282 Question Id : 7230531519 Question Type : MCQ Option Shuffling : Yes Display Question Number : Yes Single Line Question Option : No Option Orientation : Vertical

Correct : 1 Wrong : 0.25

_____ सामग्री और प्रशिक्षण मॉड्यूल के विकास और उत्पादन के माध्यम से वयस्क और निरंतर शिक्षा के लिए अकादमिक और तकनीकी संसाधन सहायता प्रदान करने के लिए अनिवार्य है। इसके अतिरिक्त, उसे/उन्हें प्रेरक और पर्यावरण निर्माण, क्रियात्मक अनुसंधान संचालन करने और मूल्यांकन और निगरानी रखने की भी आवश्यकता है।

Options :

✔ राज्य संसाधन केंद्र

✖ जन शिक्षण संस्थान

✖ सर्व शिक्षा अभियान

✖ राष्ट्रीय माध्यमिक शिक्षा अभियान

Adda247

Question Number : 283 Question Id : 7230531520 Question Type : MCQ Option Shuffling : Yes Display Question Number : Yes Single Line Question Option : No Option Orientation : Vertical

Correct : 1 Wrong : 0.25

जब एक शिक्षार्थी अवलोकन के बजाय निर्देश के अनुसार एक कौशल का प्रदर्शन करता है, तो वह मनोप्रेरणा अनुक्षेत्र (साइकोमोटर डोमेन) के _____ स्तर पर माना जाता है।

Options :

✔ 'अनुकरण'

✖ 'दक्ष प्रयोग'

✖ 'अभिव्यक्ति'

✖ 'प्रकृतिकरण'

Adda247 GET IT ON Google Play

Question Number : 284 Question Id : 7230531521 Question Type : MCQ Option Shuffling : Yes Display Question Number : Yes Single Line Question Option : No Option Orientation : Vertical

Correct : 1 Wrong : 0.25

दिये गए विवरण से सीखने की शैली की पहचान करें:

सोमू जो कुछ भी सीखता है, उसका व्यावहारिक अनुभव करना उसे पसंद है। वह लक्षित ज्ञान की भौतिक निकटता का अनुभव करने के लिए अध्ययन यात्राओं का आनंद लेता है। वह जो कुछ भी सीखता है, उससे संबंधित टिप्पणियाँ स्वयं लिखता है।

Options :

✗ दृश्य/अशाब्दिक (सांकेतिक) सीखने की शैली

✗ दृश्य/मौखिक (शाब्दिक) सीखने की शैली

✓ स्पर्शनीय सीखने की शैली

✗ श्रवण संबंधी सीखने की शैली

Question Number : 285 Question Id : 7230531522 Question Type : MCQ Option Shuffling : Yes Display Question Number : Yes Single Line Question Option : No Option Orientation : Vertical

Correct : 1 Wrong : 0.25

निम्नलिखित में से कौन सा कौशल एक ग्रहणशील कौशल है?

Options :

✓ सुनना

✗ बोलना

✗ लिखना

✗ भाषा

Question Number : 286 Question Id : 7230531523 Question Type : MCQ Option Shuffling : Yes Display Question Number : Yes Single Line Question Option : No Option Orientation : Vertical

Correct : 1 Wrong : 0.25

उच्च माध्यमिक विद्यालय स्तर पर विज्ञान पढ़ाने का उद्देश्य क्या होना चाहिए?

Options :

✓ आजीविका के लिए आर्थिक दक्षता और क्षमता विकसित करना

✗ समाज और प्राकृतिक पर्यावरण के बारे में ज्ञान प्राप्त करना

✗ समस्याओं को हल करने के लिए परिमाणात्मक समझ का विकास करना

Adda247 GET IT ON Google Play

✖ अवलोकन कौशल विकसित करना

Question Number : 287 Question Id : 7230531524 Question Type : MCQ Option Shuffling : Yes Display Question Number : Yes Single Line Question Option : No Option Orientation : Vertical

Correct : 1 Wrong : 0.25

वर्तमान लिंग अंतरों और मुद्दों को समझने और रणनीतियों और कार्यों में इन्हें सम्मिलित करने की क्षमता को क्या कहा जाता है?

Options :

✖ लिंग समानता (जेंडर इक्वलिटी)

✖ लिंग साम्यता (जेंडर इक्विटी)

✖ लिंग समता (जेंडर पैरिटी)

✔ लिंग संवेदनशीलता (जेंडर सेंसिटिविटी)

Question Number : 288 Question Id : 7230531525 Question Type : MCQ Option Shuffling : Yes Display Question Number : Yes Single Line Question Option : No Option Orientation : Vertical

Correct : 1 Wrong : 0.25

निम्नलिखित में से क्या सामाजिक विज्ञान का भाग नहीं है?

Options :

✖ सांख्यिकी

✖ मानव-शास्त्र

✔ जीवविज्ञान

✖ नागरिक शास्त्र

Question Number : 289 Question Id : 7230531526 Question Type : MCQ Option Shuffling : Yes Display Question Number : Yes Single Line Question Option : No Option Orientation : Vertical

Correct : 1 Wrong : 0.25

एक विशेष गणित कक्षा में, एक छात्र ज्यामितीय चित्र और आरेख बना सकता है। छात्र संज्ञानात्मक अनुक्षेत्र (डोमेन) के किस चरण को प्रदर्शित कर रहा है?

Options :

✖ ज्ञान

✖ समझ

Adda247 GET IT ON Google Play

✖ अनुप्रयोग

✔ कौशल

Question Number : 290 Question Id : 7230531527 Question Type : MCQ Option Shuffling : Yes Display Question Number : Yes Single Line Question Option : No Option Orientation : Vertical

Correct : 1 Wrong : 0.25

निम्नलिखित में से क्या समाचार पत्र पढ़ने से संबंधित अच्छा पक्ष **नहीं** है?

Options :

✖ वृहत् शब्दावली

✖ वर्तमान घटनाओं पर नवीनतम अद्यतन (अपडेट)

✖ समाज में असामाजिक तत्वों के बारे में जानकारी

✔ वास्तविक स्थिति की अतिरंजित या कम कर के आँके गए समाचार

Question Number : 291 Question Id : 7230531528 Question Type : MCQ Option Shuffling : Yes Display Question Number : Yes Single Line Question Option : No Option Orientation : Vertical

Correct : 1 Wrong : 0.25

निम्नलिखित में से क्या एक द्वि-आयामी (2D) कला, विधि या तकनीक **नहीं** है, जो एक विषय को पढ़ाने के दौरान प्रयोग में लाई जाती है?

Options :

✖ समुच्चित चित्र (कोलाज) बनाना

✖ रंगोली

✖ मंडन

✔ संस्थापना (इंस्टालेशन)

Question Number : 292 Question Id : 7230531529 Question Type : MCQ Option Shuffling : Yes Display Question Number : Yes Single Line Question Option : No Option Orientation : Vertical

Correct : 1 Wrong : 0.25

दिये गए विकल्पों में से वार्तालाप गतिविधि पर सही कथन की पहचान करें?

Options :

✔ प्रभावशाली अनुक्षेत्र (डोमेन) में मुद्दों के संबंध में संबोधित करते समय प्रभावी

Adda247 GET IT ON Google Play

✖ शिक्षार्थी की भागीदारी का न्यून स्तर

✖ सभी प्रकार के शिक्षार्थी वार्तालाप गतिविधियों के लिए सक्रिय रहते हैं

✖ अंतर्मुखी वार्तालाप गतिविधियों का आनंद लेते हैं

Question Number : 293 Question Id : 7230531530 Question Type : MCQ Option Shuffling : Yes Display Question Number : Yes Single Line Question Option : No Option Orientation : Vertical

Correct : 1 Wrong : 0.25

निम्नलिखित में से क्या एक ब्लॉग साधन (टूल) नहीं है?

Options :

✖ एडुब्लॉग

✖ ब्लॉगर

✖ वर्डप्रेस

✔ ट्रैकबैक

Question Number : 294 Question Id : 7230531531 Question Type : MCQ Option Shuffling : Yes Display Question Number : Yes Single Line Question Option : No Option Orientation : Vertical

Correct : 1 Wrong : 0.25

निम्नलिखित में से कौन सा कथन सी.ए.आई. के संबंध में सही कथन **नहीं** है?

Options :

✖ यह पुनर्शिक्षण और सशक्तिकरण को सुगम बनाता है।

✖ यह शिक्षार्थी में अनुकरण (सिमुलेशन) का निर्माण कर सकता है।

✖ यह शिक्षा प्रक्रिया में शिक्षकों को अपनी भूमिका सुधारने में सहायता प्रदान कर सकता है।

✔ सी.ए.आई. पारंपरिक शिक्षण से अधिक उत्तम मानवीय अनुभूति दे सकता है।

Question Number : 295 Question Id : 7230531532 Question Type : MCQ Option Shuffling : Yes Display Question Number : Yes Single Line Question Option : No Option Orientation : Vertical

Correct : 1 Wrong : 0.25

जब ज्ञान धार्मिक ग्रंथों के माध्यम से प्राप्त किया जाता है, तो इसे _____ के रूप में जाना जाता है।

Options :

Adda247 GET IT ON Google Play

✔ रहस्योद्घाटन

✖ परिसाक्ष्य

✖ अधिकार

✖ कारण

Question Number : 296 Question Id : 7230531533 Question Type : MCQ Option Shuffling : Yes Display Question Number : Yes Single Line Question Option : No Option Orientation : Vertical

Correct : 1 Wrong : 0.25

निम्नलिखित में से कौनसी एक मूल्यांकन विधि **नहीं** है?

Options :

✖ प्रस्तुतियाँ

✖ अनुकरण (सिमुलेशन)

✖ गृहकार्य अभ्यास

✔ छात्रों द्वारा दृश्य-श्रव्य (a.v.) देखना

Question Number : 297 Question Id : 7230531534 Question Type : MCQ Option Shuffling : Yes Display Question Number : Yes Single Line Question Option : No Option Orientation : Vertical

Correct : 1 Wrong : 0.25

निम्नलिखित में से कौन सा कथन रचनात्मकता के मार्गदर्शक सिद्धांतों के संबंध में सही **नहीं** है?

Options :

✔ सीखने की प्रक्रिया अलग-अलग तथ्यों पर केंद्रित है, न कि प्राथमिक अवधारणाओं पर

✖ सीखने के दौरान पूर्णता के साथ साथ अंशों को समझने की आवश्यकता होती है और अंशों को पूर्णता के संदर्भ में ही समझा जाना चाहिए

✖ सीखने का उद्देश्य एक व्यक्ति स्वयं का/की अर्थ का निर्माण करना है, न कि केवल "सही" उत्तरों को कंठस्थ करना।

✖ सीखना उन मुद्दों के साथ आरंभ होना चाहिए जिनके आसपास छात्र सक्रिय रूप से अर्थ की रचना करने का प्रयास कर रहे हैं।

Question Number : 298 Question Id : 7230531535 Question Type : MCQ Option Shuffling : Yes Display Question Number : Yes Single Line Question Option : No Option Orientation : Vertical

Correct : 1 Wrong : 0.25

मूल्यांकन जो अतिरिक्त आयाम के साथ योग्यताओं और क्षमताओं के विश्लेषण सहित आकलन के निष्कर्षों को विस्तृत करता है, किस रूप में जाना जाता है?

Options :

✔ पूर्वाभासी मूल्यांकन

✖ रचनात्मक आकलन

✖ नैदानिक मूल्यांकन

✖ योगात्मक मूल्यांकन

Question Number : 299 Question Id : 7230531536 Question Type : MCQ Option Shuffling : Yes Display Question Number : Yes Single Line Question Option : No Option Orientation : Vertical

Correct : 1 Wrong : 0.25

निम्नलिखित में से कौन सा कथन भारत में समावेशी शिक्षा को सम्मिलित करने के संबंध में सही कथन **नहीं** है?

Options :

✔ विशेष देखभाल चाहने वाले बच्चों को नियमित विद्यालय का भाग नहीं बनाया जा सकता है।

✖ सभी सामान्य और दिव्यांग बच्चों को सीखने के लिए समान अवसर देना और दूसरों के ही समान व्यवहार प्राप्त करना।

✖ यह अन्य बच्चों के साथ मित्रता करने का अवसर है।

✖ यह सामान्य छात्रों में दिव्यांग छात्रों के प्रति सहिष्णुता और प्रशंसा विकसित करता है।

Question Number : 300 Question Id : 7230531537 Question Type : MCQ Option Shuffling : Yes Display Question Number : Yes Single Line Question Option : No Option Orientation : Vertical

Correct : 1 Wrong : 0.25

_____ एक विकासात्मक विकलांगता है जो मौखिक और गैर-मौखिक संचार और सामाजिक पारस्परिक व्यवहार को प्रभावित करती है, सामान्यत: तीन वर्ष से पहले प्रकट होता है और। दोहराई जाने वाली गतिविधियों और रूढ़िवादी क्रियाओं में सम्मिलित होना इसकी विशेषता होती है।

Options :

✔ स्वलीनता (आटिज़्म)

✖ डिस्लेक्सिया

✖ डिस्ग्राफ़िया

Adda247
GET IT ON Google Play

- ए.डी.एच.डी.

Adda247