Adda247 GET IT ON Google Play

Question Paper Preview

Notations :

1.Options shown in green color and with ✔ icon are correct.

2.Options shown in red color and with ✖ icon are incorrect.

Question Paper Name:	PGT ECONOMICS FEMALE 7th July 2018 Shift1
Subject Name:	PGT ECONOMICS FEMALE
Creation Date:	2018-07-07 21:15:50
Duration:	180
Total Marks:	300
Display Marks:	Yes
Share Answer Key With Delivery Engine:	Yes
Actual Answer Key:	Yes
Calculator:	None
Magnifying Glass Required?:	No
Ruler Required?:	No
Eraser Required?:	No
Scratch Pad Required?:	No
Rough Sketch/Notepad Required?:	No
Protractor Required?:	No

Mental Ability

Group Number :	1
Group Id :	167943162
Group Maximum Duration :	0
Group Minimum Duration :	0
Revisit allowed for view? :	No
Revisit allowed for edit? :	No
Break time:	0
Group Marks:	20

Mental Ability

Section Id :	167943221
Section Number :	1
Section type :	Online
Mandatory or Optional:	Mandatory
Number of Questions:	20
Number of Questions to be attempted:	20
Section Marks:	20
Display Number Panel:	Yes
Group All Questions:	No

Sub-Section Number:	1

Test Prime

ALL EXAMS, ONE SUBSCRIPTION

70,000+ Mock Tests

Personalised Report Card

Unlimited Re-Attempt

600+ Exam Covered

Previous Year Papers

500% Refund

IBPS

NABARD

INDIAN RAILWAYS

ATTEMPT FREE MOCK NOW

Adda247 GET IT ON Google Play

Sub-Section Id: 167943438
Question Shuffling Allowed : Yes

Question Number : 1 Question Id : 1679437532 Question Type : MCQ Option Shuffling : Yes Display Question Number : Yes Single Line Question Option : No Option Orientation : Vertical
Correct : 1 Wrong : 0.25

राही ने मौसमी से कहा, "आपकी माँ के पिता का इकलौता दामाद मेरा भाई है।" मौसमी की माँ, राही की क्या लगती है?

Options :

✗ सास

✓ भाभी

✗ बेटी

✗ बहू

Question Number : 2 Question Id : 1679437533 Question Type : MCQ Option Shuffling : Yes Display Question Number : Yes Single Line Question Option : No Option Orientation : Vertical
Correct : 1 Wrong : 0.25

उस पद का चयन करें जो तीसरे पद से उसी तरह संबंधित हो, जिस तरह से दूसरा पद, पहले पद से संबंधित है।

शेर : दहाड़ : : गाय : ?

Options :

✗ मिमियाहट

✓ रंभाहट

✗ काँव-काँव

✗ फुफकार

Question Number : 3 Question Id : 1679437534 Question Type : MCQ Option Shuffling : Yes Display Question Number : Yes Single Line Question Option : No Option Orientation : Vertical
Correct : 1 Wrong : 0.25

उस पद का चयन करें जो तीसरे पद से उसी तरह संबंधित हो, जिस तरह से दूसरा पद, पहले पद से संबंधित है।

7 : 49 : : 11 : ?

Options :

✗ 132

✗ 110

✔ 121

✖ 144

Question Number : 4 Question Id : 1679437535 Question Type : MCQ Option Shuffling : Yes Display Question Number : Yes Single Line Question Option : No Option Orientation : Vertical

Correct : 1 Wrong : 0.25

उस पद का चयन करें जो तीसरे पद से उसी तरह संबंधित हो, जिस तरह से दूसरा पद, पहले पद से संबंधित है।

56 : 30 : : 78 : ?

Options :

✔ 56

✖ 50

✖ 48

✖ 64

Question Number : 5 Question Id : 1679437536 Question Type : MCQ Option Shuffling : Yes Display Question Number : Yes Single Line Question Option : No Option Orientation : Vertical

Correct : 1 Wrong : 0.25

नीचे दिए गए चार शब्दों में से तीन किसी सुनिश्चित तरीके से एक समान हैं और एक अलग किस्म का है। उस विकल्प को चुनिए जो दूसरों से अलग है।

Options :

✖ कपास

✖ लिनन

✔ चमड़ा

✖ रेशम

Question Number : 6 Question Id : 1679437537 Question Type : MCQ Option Shuffling : Yes Display Question Number : Yes Single Line Question Option : No Option Orientation : Vertical

Correct : 1 Wrong : 0.25

हर्षद अपने घर से चलना शुरू करता है और 3 किलोमीटर सीधे जाता है। तब वह दाहिने मुड़ता है और 5 किलोमीटर चलता है। अंत में वह बाईं ओर मुड़कर 3 किलोमीटर चलता है और अपने स्कूल पहुँच जाता है। यदि हर्षद ने पूर्व की ओर मुँह करके घर से यात्रा शुरू की हो तो उसका घर स्कूल से किस दिशा में स्थित है?

Options :

Adda247 GET IT ON Google Play

✖ उत्तर-पश्चिम

✖ दक्षिण-पश्चिम

✖ उत्तर-पूर्व

✔ दक्षिण-पूर्व

Question Number : 7 Question Id : 1679437538 Question Type : MCQ Option Shuffling : Yes Display Question Number : Yes Single Line Question Option : No Option Orientation : Vertical

Correct : 1 Wrong : 0.25

हर्षद अपने घर से चलता है और 3 किलोमीटर सीधे जाता है। तब वह दाहिने मुड़ता है और 8 किलोमीटर चलता है। अंत में वह बाईं ओर मुड़कर 3 किलोमीटर चलता है और अपने स्कूल पहुँच जाता है। हर्षद के घर और उसके स्कूल के बीच की न्यूनतम दूरी क्या है?

Options :

✖ 12 किलोमीटर

✔ 10 किलोमीटर

✖ 14 किलोमीटर

✖ 8.5 किलोमीटर

Adda247

Question Number : 8 Question Id : 1679437539 Question Type : MCQ Option Shuffling : Yes Display Question Number : Yes Single Line Question Option : No Option Orientation : Vertical

Correct : 1 Wrong : 0.25

नीचे दी गई संगत श्रेणी के बीच के संबंध को सर्वोत्तम ढंग से दर्शाने वाले आरेख का चयन कीजिए।

पंजाब, भारत, कर्नाटक

Options :

✖ 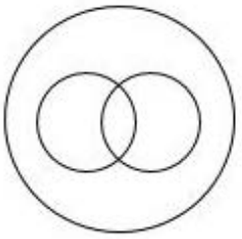

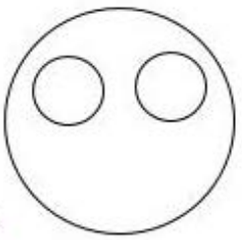

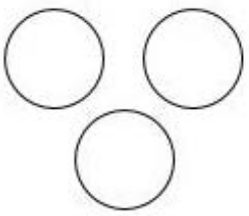

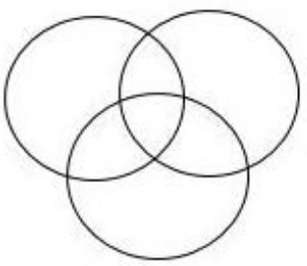

Question Number : 9 Question Id : 1679437540 Question Type : MCQ Option Shuffling : Yes Display Question Number : Yes Single Line Question Option : No Option Orientation : Vertical

Correct : 1 Wrong : 0.25

छह मित्र गैरी, हैरी, इसाक, जेम्स, केन और लुइस किसी गोलाकार मेज के किनारे एक दूसरे की ओर मुँह करके इस प्रकार बैठे हैं कि हर मित्र के ठीक सामने कोई एक दूसरा मित्र बैठा है। गैरी, हैरी या लुइस के बगल में नहीं बैठा है। केन, लुइस के ठीक दाहिनी ओर बैठा है। इसाक, केन के सामने बैठा है। जेम्स, गैरी के ठीक दाहिनी ओर बैठा है।

हैरी किनके बीच में बैठा हुआ है?

Options :

✔ लुइस और इसाक

✖ केन और जेम्स

✖ लुइस और जेम्स

✖ इसाक और गैरी

Question Number : 10 Question Id : 1679437541 Question Type : MCQ Option Shuffling : Yes Display Question Number : Yes Single Line Question Option : No Option Orientation : Vertical

Correct : 1 Wrong : 0.25

छह मित्र गैरी, हैरी, इसाक, जेम्स, केन और लुइस किसी गोलाकार मेज के किनारे एक दूसरे की ओर मुँह करके इस प्रकार बैठे हैं कि हर मित्र के ठीक सामने कोई एक दूसरा मित्र बैठा है। गैरी, हैरी या लुइस के बगल में नहीं बैठा है। केन, लुइस के ठीक दाहिनी ओर बैठा है। इसाक, केन के सामने बैठा है। जेम्स, गैरी के ठीक दाहिनी ओर बैठा है।

लुइस के ठीक सामने कौन बैठा हुआ है?

Options :

✗ केन

✓ जेम्स

✗ इसाक

✗ गैरी

Question Number : 11 Question Id : 1679437542 Question Type : MCQ Option Shuffling : Yes Display Question Number : Yes Single Line Question Option : No Option Orientation : Vertical

Correct : 1 Wrong : 0.25

किसी कूट भाषा में PUZZLE को OTYAMF के रूप में कोड किया गया है, तो DAZZLE को उस भाषा में किस प्रकार कोड किया जाएगा?

Options :

✓ CZYAMF

✗ AMFYZB

✗ CZYBNG

✗ EBAAMF

Question Number : 12 Question Id : 1679437543 Question Type : MCQ Option Shuffling : Yes Display Question Number : Yes Single Line Question Option : No Option Orientation : Vertical

Correct : 1 Wrong : 0.25

यदि '$' का अर्थ है '÷'; यदि '&' का अर्थ है '×'; '@' का अर्थ है '−'; और '#' का अर्थ है '+', तो निम्नलिखित समीकरण का मान ज्ञात कीजिए।

144 $ 12 & 3 # 6 @ 2 = ?

Options :

✓ 40

✗ 148

Adda247 GET IT ON Google Play

✖ 44

✖ 76

Question Number : 13 Question Id : 1679437544 Question Type : MCQ Option Shuffling : Yes Display Question Number : Yes Single Line Question Option : No Option Orientation : Vertical

Correct : 1 Wrong : 0.25

छह मित्र घोड़ों की सवारी कर रहे हैं। विशाल, दीपक से तेज़ घुड़सवारी करता है। प्रकाश, विशाल से तेज़ घुड़सवार है। दीपक घुड़सवारी में हरीश से ज़्यादा तेज़ है, लेकिन तरुण से कम है। तरुण उतना तेज़ घुड़सवारी नहीं करता है जितना कि विशाल। निम्नलिखित में कौन सबसे तेज़ घुड़सवारी करता है?

Options :

✔ प्रकाश

✖ विशाल

✖ तरुण

✖ दीपक

Question Number : 14 Question Id : 1679437545 Question Type : MCQ Option Shuffling : Yes Display Question Number : Yes Single Line Question Option : No Option Orientation : Vertical

Correct : 1 Wrong : 0.25

इस श्रेणी में खाली स्थान पर क्या आएगा?

0, 2, 5, 9, 14, 20, _____

Options :

✖ 30

✖ 25

✖ 24

✔ 27

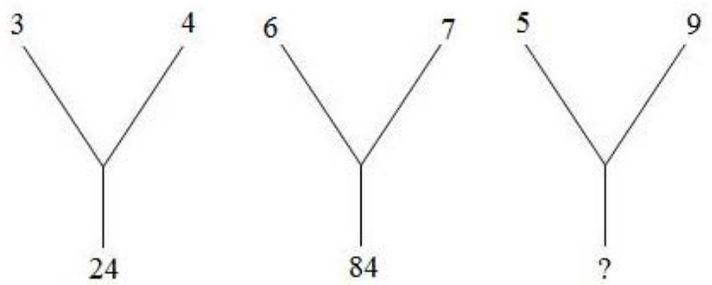

Question Number : 15 Question Id : 1679437546 Question Type : MCQ Option Shuffling : Yes Display Question Number : Yes Single Line Question Option : No Option Orientation : Vertical

Correct : 1 Wrong : 0.25

प्रश्नवाचक चिह्न (?) को प्रतिस्थापित करने वाले सटीक विकल्प का चयन कीजिए और श्रेणी क्रम को पूरा कीजिए।

Options :

✖ 45

✖ 80

✔ 90

✖ 63

Question Number : 16 Question Id : 1679437547 Question Type : MCQ Option Shuffling : Yes Display Question Number : Yes Single Line Question Option : No Option Orientation : Vertical

Correct : 1 Wrong : 0.25

इस प्रश्न में दो कथानक दिए गए हैं, जो निष्कर्ष 1 और 2 से मेल खाते हैं। सही होने वाले कथानक का चयन करें यदि ऐसा लगता है कि आम तौर पर ज्ञात तथ्यों से अलग है। निष्कर्ष को पढ़े और तब तय करें कि दिए गए कथनाक से कौन सा निष्कर्ष तार्किक रूप से मेल खाता है या खाते हैं या आम तौर ज्ञात तथ्यों से अलग है।

कथानक:

सभी हंस चिड़ियाँ हैं।

सभी चिड़ियाँ स्तनपायी हैं।

निष्कर्ष:

1. सभी स्तनपायी चिड़ियाँ होती हैं।
2. सभी स्तनपायी हंस होती हैं।

Options :

✖ केवल निष्कर्ष 1 मेल खाता है।

✔ केवल निष्कर्ष 2 मेल खाता है।

✖ न तो निष्कर्ष 1 न 2 मेल खाता है।

✖ निष्कर्ष 1 और 2 दोनों मेल खाते हैं।

Adda247 GET IT ON Google Play

Question Number : 17 Question Id : 1679437548 Question Type : MCQ Option Shuffling : Yes Display Question Number : Yes Single Line Question Option : No Option Orientation : Vertical

Correct : 1 Wrong : 0.25

निम्नलिखित कथानक से मेल खाने वाली टिप्पणियों को I और II रूप में चिह्नित किया गया है। टिप्पणियों को दिए गए कथानक का संदर्भ लेकर पढ़िए और सबसे सशक्त टिप्पणी की पहचान कीजिए।

कथानक: सिगरेट बनाने वाली फैक्ट्रियों को शीघ्र बंद कर देना चाहिए।

टिप्पणी I: सरकार अपने द्वारा एकत्रित राजस्व और कंपनियों द्वारा अर्जित लाभ से अधिक पैसा मौखिक कैंसर को रोकने और साथ में ठीक करने के लिए खर्च कर रही है।

टिप्पणी II: धूम्रपान करने वाले लगभग 70% सक्रिय और 7% निष्क्रिय लोगों को मौखिक कैंसर का निदान किया गया है।

Options :

✗ केवल टिप्पणी I सशक्त है।

✗ केवल टिप्पणी II सशक्त है।

✓ टिप्पणी I और II दोनों सशक्त हैं।

✗ या टिप्पणी I सशक्त है या II सशक्त है।

Question Number : 18 Question Id : 1679437549 Question Type : MCQ Option Shuffling : Yes Display Question Number : Yes Single Line Question Option : No Option Orientation : Vertical

Correct : 1 Wrong : 0.25

I और II के रूप में चिह्नित दो निष्कर्षों से मेल खाता हुआ विवरण नीचे यह अनुमान लगाते हुए दिया गया है कि विवरण में दी गई सूचना सही है, भले ही यह आम प्रचलित तथ्य से अलग लगती हो। आप यह तय करें कि कौन निष्कर्ष तार्किक और सुनिश्चित तौर पर विवरण में दी गई सूचना से मेल खाता या खाते हैं।

विवरण: सिर्फ़ बुद्धिमान लोग ही पिकासो की पेंटिंग्स में छिपे हुए वास्तविक अर्थ को समझ सकते हैं। आयुष ने पिकासो की पेंटिंग्स पर अपने अधिकांश चित्रों की एक नई व्याख्या के साथ एक ग्रंथ लिखा है।

निष्कर्ष I: आयुष ने आधुनिक कला का अध्ययन किया है और पैरिस के समकालीन कला गैलरी में इंटर्नशिप कर रहा है।

निष्कर्ष II: आयुष एक बुद्धिमान व्यक्ति है।

Options :

✗ केवल निष्कर्ष I मेल खाता है।

✓ केवल निष्कर्ष II मेल खाता है।

Adda247 GET IT ON Google Play

✖ निष्कर्ष I और II दोनों मेल खाते हैं।

✖ न तो निष्कर्ष I न ही निष्कर्ष II मेल खाता है।

Question Number : 19 Question Id : 1679437550 Question Type : MCQ Option Shuffling : Yes Display Question Number : Yes Single Line Question Option : No Option Orientation : Vertical

Correct : 1 Wrong : 0.25

निम्नलिखित परिदृश्य (स्थिति) का अध्ययन कीजिए और प्रश्न से मेल खाने वाला उत्तर दीजिए।

आप अपने छोटे भाई के साथ अपने घर पर क्रिकेट खेल रहे हैं। आपका भाई आप पर किसी धातु की चीज फेंकता है, जो आपकी बांह को चोटिल करता है और आपका थोड़ा खून बहना शुरू हो जाता है।

उस विकल्प का चयन करें जो इस स्थिति में आप द्वारा की जाने वाली सबसे उचित कार्रवाई का वर्णन करता है।

Options :

✖ जब तक वह बेहोश नहीं हो जाता या उसका खून बहना शुरू नहीं हो जाता, तब तक आप अपने भाई को पीटते रहेंगे।

✖ अगली बार ऐसा न करके बेहतर निशाना साधे, इसके लिए हँसेंगे और और अपने भाई के साथ खुश रहेंगे।

✖ अपने माता-पिता को बुलाएँगे और उन्हें ऐसी स्थिति में घर वापस चलने के लिए कहेंगे मानो घर पर इमरजेन्सी उपचार संभव है।

✔ घाव को साफ और पट्टी करने के लिए प्राथमिक चिकित्सा का उपयोग करेंगे और अपने भाई को बताएँगे कि खेलते समय उसे सावधान रहना चाहिए।

Question Number : 20 Question Id : 1679437551 Question Type : MCQ Option Shuffling : Yes Display Question Number : Yes Single Line Question Option : No Option Orientation : Vertical

Correct : 1 Wrong : 0.25

इस प्रश्न में, I और II रूप में चिह्नित दो बयान दिए गए हैं। दोनों बयानों को पढ़िए और सुनिशचित कीजिए कि कौन सा विकल्प इन दिए गए बयानों के बीच के संबंधों को सही ढंग से प्रदर्शित करता है।

वक्तव्य I: पुलिस ने मनी लॉन्ड्रिंग के लिए जिग्नेश को गिरफ्तार कर लिया है।

वक्तव्य II: जिग्नेश के कब्जे में नई मुद्रा के रूप में अलेखित (बिना खाते वाला) धन पाया गया था और वह पैसे के स्रोत की व्याख्या नहीं कर सका था।

Options :

✖ वक्तव्य I इसका कारण और वक्तव्य II इसका प्रभाव है।

✔ वक्तव्य II इसका कारण और वक्तव्य I इसका प्रभाव है।

✖ वक्तव्य I और II दोनों परस्पर आधारित कारण हैं।

वक्तव्य I और II दोनों एक दूसरे पर आधारित कारणों के प्रभाव हैं।

General Awareness

Group Number :	2
Group Id :	167943163
Group Maximum Duration :	0
Group Minimum Duration :	0
Revisit allowed for view? :	No
Revisit allowed for edit? :	No
Break time:	0
Group Marks:	20

General Awareness

Section Id :	167943222
Section Number :	1
Section type :	Online
Mandatory or Optional:	Mandatory
Number of Questions:	20
Number of Questions to be attempted:	20
Section Marks:	20
Display Number Panel:	Yes
Group All Questions:	No

Sub-Section Number:	1
Sub-Section Id:	167943439
Question Shuffling Allowed :	Yes

Question Number : 21 Question Id : 1679437552 Question Type : MCQ Option Shuffling : Yes Display Question Number : Yes Single Line Question Option : No Option Orientation : Vertical

Correct : 1 Wrong : 0.25

ऑल इंडिया मुस्लिम लीग की स्थापना 1906 में _____ में की गई थी।

Options :

✔ ढाका

✖ पटना

✖ गया

✖ कोलकाता

Question Number : 22 Question Id : 1679437553 Question Type : MCQ Option Shuffling : Yes Display Question Number : Yes Single Line Question Option : No Option Orientation : Vertical

Correct : 1 Wrong : 0.25

भारतीय राष्ट्रीय कांग्रेस की स्थापना दिसंबर 1885 में _____ में की गई थी।

Options :

✗ चेन्नई

✓ बॉम्बे

✗ भोपाल

✗ दिल्ली

Question Number : 23 Question Id : 1679437554 Question Type : MCQ Option Shuffling : Yes Display Question Number : Yes Single Line Question Option : No Option Orientation : Vertical

Correct : 1 Wrong : 0.25

_____ स्वतंत्रता सेनानी ने सुविदित रूप से घोषणा की थी कि, "स्वतंत्रता मेरा जन्मसिद्ध अधिकार है और मैं इसे पाकर रहूँगा!"

Options :

✗ सुभाष चंद्र बोस

✓ बाल गंगाधर तिलक

✗ चंद्रशेखर आज़ाद

✗ भगत सिंह

Question Number : 24 Question Id : 1679437555 Question Type : MCQ Option Shuffling : Yes Display Question Number : Yes Single Line Question Option : No Option Orientation : Vertical

Correct : 1 Wrong : 0.25

निम्नलिखित में से कौन सा राज्य भारत में सबसे ज़्यादा गेहूँ उत्पन्न करने वाला राज्य है?

Options :

✗ पंजाब

✗ मध्य प्रदेश

✓ उत्तर प्रदेश

✗ हरियाणा

Adda247 GET IT ON Google Play

Question Number : 25 Question Id : 1679437556 Question Type : MCQ Option Shuffling : Yes Display Question Number : Yes Single Line Question Option : No Option Orientation : Vertical

Correct : 1 Wrong : 0.25

निम्नलिखित में से कौन सी नदी बंगाल की खाड़ी में मिलकर समाप्त होती है?

Options :

✔ कावेरी

✖ नर्मदा

✖ ताप्ती

✖ सिंधु

Question Number : 26 Question Id : 1679437557 Question Type : MCQ Option Shuffling : Yes Display Question Number : Yes Single Line Question Option : No Option Orientation : Vertical

Correct : 1 Wrong : 0.25

निम्नलिखित में से कौन सा सही है?

Options :

✔ राज्यपाल एक राज्य का संवैधानिक प्रमुख होता है।

✖ मुख्यमंत्री एक राज्य का संवैधानिक प्रमुख होता है।

✖ विधान सभा का अध्यक्ष एक राज्य का संवैधानिक प्रमुख होता है।

✖ उपराष्ट्रपति एक राज्य का संवैधानिक प्रमुख होता है।

Question Number : 27 Question Id : 1679437558 Question Type : MCQ Option Shuffling : Yes Display Question Number : Yes Single Line Question Option : No Option Orientation : Vertical

Correct : 1 Wrong : 0.25

भारत के लेखानियंत्रक और महालेखा परीक्षक को कार्यालय से _____ के समान और उसके जैसे आधार पर हटाया जा सकता है।

Options :

✖ एक राज्य के राज्यपाल

✔ उच्चतम न्यायालय के एक न्यायाधीश

✖ भारत के प्रधान मंत्री

Adda247 GET IT ON Google Play

✖ भारत के महान्यायवादी (Attorney-General)

Question Number : 28 Question Id : 1679437559 Question Type : MCQ Option Shuffling : Yes Display Question Number : Yes Single Line Question Option : No Option Orientation : Vertical

Correct : 1 Wrong : 0.25

संविधान के (42वें संशोधन) अधिनियम, 1976 के द्वारा प्रस्तावना में _____ शब्द जोड़ा गया था।

Options :

✖ अभिव्यक्ति

✖ जनता

✔ समाजवादी

✖ उपासना

Question Number : 29 Question Id : 1679437560 Question Type : MCQ Option Shuffling : Yes Display Question Number : Yes Single Line Question Option : No Option Orientation : Vertical

Correct : 1 Wrong : 0.25

2016-17 में भारत का प्रति व्यक्ति सकल घरेलू उत्पाद कितना था?

Options :

✔ 116,888

✖ 96,202

✖ 166,102

✖ 216,152

Question Number : 30 Question Id : 1679437561 Question Type : MCQ Option Shuffling : Yes Display Question Number : Yes Single Line Question Option : No Option Orientation : Vertical

Correct : 1 Wrong : 0.25

2017 के आकलन के अनुसार, आयात मात्रा के संदर्भ में दुनिया की अर्थव्यवस्थाओं में से भारत कौन से स्थान (rank) पर है?

Options :

✖ 22वें

✖ 16वें

Adda247

✔ 11वें

✖ 18वें

Question Number : 31 Question Id : 1679437562 Question Type : MCQ Option Shuffling : Yes Display Question Number : Yes Single Line Question Option : No Option Orientation : Vertical

Correct : 1 Wrong : 0.25

याओशांग उत्सव मुख्य रूप से किस राज्य में मनाया जाता है?

Options :

✖ अरुणाचल प्रदेश

✔ मणिपुर

✖ त्रिपुरा

✖ सिक्किम

Question Number : 32 Question Id : 1679437563 Question Type : MCQ Option Shuffling : Yes Display Question Number : Yes Single Line Question Option : No Option Orientation : Vertical

Correct : 1 Wrong : 0.25

राष्ट्रीय पुरस्कार विजेता फिल्म निर्देशक जयराज निम्नलिखित में से किस भाषा से संबंधित हैं?

Options :

✔ मलयालम

✖ कन्नड़

✖ तेलुगू

✖ तमिल

Question Number : 33 Question Id : 1679437564 Question Type : MCQ Option Shuffling : Yes Display Question Number : Yes Single Line Question Option : No Option Orientation : Vertical

Correct : 1 Wrong : 0.25

हिमाचल प्रदेश का गुरुद्वारा पोंटा साहिब निम्नलिखित में से कौन से सिख गुरु से संबंधित हैं?

Options :

✖ गुरु नानक

Adda247 GET IT ON Google Play

✖ गुरु तेग बहादुर

✖ गुरु अमर दास

✔ गुरु गोबिंद सिंह

Question Number : 34 Question Id : 1679437565 Question Type : MCQ Option Shuffling : Yes Display Question Number : Yes Single Line Question Option : No Option Orientation : Vertical

Correct : 1 Wrong : 0.25

इंडियन प्रीमियर लीग क्रिकेट टूर्नामेंट के 2018 संस्करण में, किस फ्रैन्चाइज़ ने अपने कुछ घरेलू खेल "होलकर स्टेडियम, इंदौर" में खेले थे?

Options :

✖ मुंबई इंडियंस

✖ चेन्नई सुपर किंग्स

✖ कोलकाता नाइट राइडर्स

✔ किंग्स XI पंजाब

Adda247

Question Number : 35 Question Id : 1679437566 Question Type : MCQ Option Shuffling : Yes Display Question Number : Yes Single Line Question Option : No Option Orientation : Vertical

Correct : 1 Wrong : 0.25

वार्षिक पुरुषों के हॉकी टूर्नामेंट, सुल्तान अज़लान शाह कप का 2018 संस्करण, टूर्नामेंट का _____ संस्करण था।

Options :

✖ 54वां

✔ 27वां

✖ 15वां

✖ 7वां

Question Number : 36 Question Id : 1679437567 Question Type : MCQ Option Shuffling : Yes Display Question Number : Yes Single Line Question Option : No Option Orientation : Vertical

Correct : 1 Wrong : 0.25

_____ का उपयोग एक स्नेहक (lubricant) के रूप में **नहीं** किया जाता है।

Adda247 GET IT ON Google Play

Options :

✗ पैराफिन मोम

✗ ईंधन तेल

✗ पाउडर

✓ रबर

Question Number : 37 Question Id : 1679437568 Question Type : MCQ Option Shuffling : Yes Display Question Number : Yes Single Line Question Option : No Option Orientation : Vertical

Correct : 1 Wrong : 0.25

संसद ने जुलाई _____ में GIC की चार सहायक कंपनियों को उससे असम्बद्ध करने के लिए एक बिल पारित किया था।

Options :

✗ 2005

✓ 2002

✗ 2000

✗ 1988

Question Number : 38 Question Id : 1679437569 Question Type : MCQ Option Shuffling : Yes Display Question Number : Yes Single Line Question Option : No Option Orientation : Vertical

Correct : 1 Wrong : 0.25

2017 में भारतीय रक्षा पर किया गया खर्च, 2016 के खर्च की तुलना में कितना प्रतिशत अधिक है?

Options :

✗ 2.4%

✗ 4.3%

✓ 5.5%

✗ 7.1%

Question Number : 39 Question Id : 1679437570 Question Type : MCQ Option Shuffling : Yes Display Question Number : Yes Single Line Question Option : No Option Orientation : Vertical

Correct : 1 Wrong : 0.25

राष्ट्रीय पंचायती राज दिवस कब मनाया जाता है?

Options :

Adda247 GET IT ON Google Play

✔ 24 अप्रैल

✖ 5 मई

✖ 12 अप्रैल

✖ 23 मई

Question Number : 40 Question Id : 1679437571 Question Type : MCQ Option Shuffling : Yes Display Question Number : Yes Single Line Question Option : No Option Orientation : Vertical

Correct : 1 Wrong : 0.25

मई 2018 में HDFC बैंक द्वारा आरंभ किए गए आभासी सहायक का नाम क्या है?

Options :

✖ IMN

✖ IRA

✔ EVA

✖ DIY

Adda247

Arithmetic Ability

Group Number :	3
Group Id :	167943164
Group Maximum Duration :	0
Group Minimum Duration :	0
Revisit allowed for view? :	No
Revisit allowed for edit? :	No
Break time:	0
Group Marks:	20

Arithmetic Ability

Section Id :	167943223
Section Number :	1
Section type :	Online
Mandatory or Optional:	Mandatory
Number of Questions:	17
Number of Questions to be attempted:	17
Section Marks:	20
Display Number Panel:	Yes
Group All Questions:	No

Adda247 GET IT ON Google Play

Sub-Section Number: 1
Sub-Section Id: 167943440
Question Shuffling Allowed : Yes

Question Number : 41 Question Id : 1679437572 Question Type : MCQ Option Shuffling : Yes Display Question Number : Yes Single Line Question Option : No Option Orientation : Vertical
Correct : 1 Wrong : 0.25

यदि दो अंकों में से बड़े अंक के तीन गुना को छोटे अंक से विभाजित करने पर भागफल (कोशेंट) और शेष (रिमेन्डर) क्रमशः 4 और 3 प्राप्त होता है। यदि छोटे अंक के 7 गुना को बड़े अंक से विभाजित करने पर, भागफल (कोशेंट) और शेष (रिमेन्डर) क्रमशः 5 और 1 प्राप्त होता है। दोनो अंकों के बीच का अंतर क्या होगा?

Options :

✖ 6

✔ 7

✖ 8

✖ 9

Question Number : 42 Question Id : 1679437573 Question Type : MCQ Option Shuffling : Yes Display Question Number : Yes Single Line Question Option : No Option Orientation : Vertical
Correct : 1 Wrong : 0.25

अभिव्यक्ति $\frac{(0.\overline{2}+0.\overline{4}+0.\overline{9}+0.\overline{39})\times 0.\overline{36}}{(0.\overline{36}+0.\overline{33}+0.\overline{05})\times 0.\overline{18}}$ किसके समान होती है?

Options :

✔ $0.\overline{891}$

✖ $0.\overline{981}$

✖ $5.\overline{531}$

✖ $5.\overline{351}$

Note: For this question, discrepancy is found in question/answer. So,this question is ignored for all candidates.

Question Number : 43 Question Id : 1679437574 Question Type : MCQ Option Shuffling : Yes Display Question Number : Yes Single Line Question Option : No Option Orientation : Vertical
Correct : 1 Wrong : 0.25

$\frac{\sqrt[6]{2}[5^{2.4}\times 2^{-12}\div 5^{1.2}]^{0.5}}{(\sqrt[3]{128})^{-2.5}\times(125)^{0.2}}$ का मूल्य कितना है?

Options :

✔ 1

✖ 5

✖ $\frac{1}{5}$

✖ $\frac{1}{2}$

Question Number : 44 Question Id : 1679437575 Question Type : MCQ Option Shuffling : Yes Display Question Number : Yes Single Line Question Option : No Option Orientation : Vertical

Correct : 1 Wrong : 0.25

निम्नलिखित अभिव्यक्ति का सरलीकृत मूल्य क्या है?

$$\left(\frac{4}{5}-\frac{3}{5}\text{ of }\frac{5}{6}+\frac{1}{4}\right)\times\left(\frac{1\frac{2}{3}+\frac{3}{5}}{\frac{2}{3}\text{ of }2\frac{1}{4}}\div\frac{3\frac{1}{3}-1\frac{1}{5}}{5-2\frac{1}{2}}\times 1\frac{1}{17}\right)$$

Options :

✖ $\frac{15}{8}$

✖ $\frac{11}{20}$

✔ $\frac{33}{32}$

✖ $\frac{22}{75}$

Question Number : 45 Question Id : 1679437576 Question Type : MCQ Option Shuffling : Yes Display Question Number : Yes Single Line Question Option : No Option Orientation : Vertical

Correct : 1 Wrong : 0.25

एक फ्रैक्शन के गणक (न्युमरेटर) एवं विभाजक (डिनोमिनेटर) का योग 11 है। गणक (न्युमरेटर) में 1 को जोड़ने पर तथा विभाजक (डिनोमिनेटर) से 2 को घटाए जाने पर, फ्रैक्शन 5 से $\frac{7}{2}$ कम हो जाता है। फ्रैक्शन $\frac{1}{12}$ से _____ अधिक है।

Options :

✖ $\frac{1}{3}$

Adda247 GET IT ON Google Play

✖ $\frac{1}{2}$

✖ $\frac{2}{3}$

✔ $\frac{3}{4}$

Question Number : 46 Question Id : 1679437577 Question Type : MCQ Option Shuffling : Yes Display Question Number : Yes Single Line Question Option : No Option Orientation : Vertical

Correct : 1 Wrong : 0.25

अनुपम अपने मासिक आय से 20% घरेलू सामान की खरीदी पर खर्च करता है। शेष में से वह 25% बच्चों की शिक्षा, 10% ट्रांसपोर्ट पर एवं विविध विषयों पर 5% खर्च करता है। खर्च करने के बाद उसके पास ₹ 9,792 की शेष राशि उपलब्ध है। बच्चों की शिक्षा पर उसने कितनी धनराशि का व्यय किया है?

Options :

✖ ₹ 4,050

✖ ₹ 4,060

✔ ₹ 4,080

✖ ₹ 4,200

Adda247

Question Number : 47 Question Id : 1679437578 Question Type : MCQ Option Shuffling : Yes Display Question Number : Yes Single Line Question Option : No Option Orientation : Vertical

Correct : 1 Wrong : 0.25

0.72 और 0.96 के तीसरे आनुपातिक का अनुपात क्या है तथा 1.6 और 2.5 के बीच औसत अनुपात क्या है?

Options :

✔ 16 : 25

✖ 6 : 5

✖ 9 : 10

✖ 4 : 5

Question Number : 48 Question Id : 1679437579 Question Type : MCQ Option Shuffling : Yes Display Question Number : Yes Single Line Question Option : No Option Orientation : Vertical

Correct : 1 Wrong : 0.25

एक दुकानदार ने, चिन्हित मूल्य पर 5% की छूट देते हुए एक वस्तु की बिक्री ₹ 399 पर की। छूट न देने पर उसे क्रय मूल्य पर 12% का लाभ प्राप्त होता। 16% का लाभ प्राप्त करने हेतु उसे उस वस्तु की बिक्री कितने रुपए में की जानी चाहिए?

Options :

✗ ₹ 412

✗ ₹ 416

✗ ₹ 420

✓ ₹ 435

Question Number : 49 Question Id : 1679437580 Question Type : MCQ Option Shuffling : Yes Display Question Number : Yes Single Line Question Option : No Option Orientation : Vertical

Correct : 1 Wrong : 0.25

सुरभि ने $7\frac{1}{2}\%$ की चक्रवृद्धि ब्याज पर ₹ 7,200 की राशि उधार में लिया। प्रत्येक वर्ष के समापन पर, उसने ऋण एवं ब्याज के एक भाग के भुगतान के रूप में ₹ 4,000 प्रदत्त किया। 2 वर्षों के बाद उसके ऋण की राशि क्या थी?

Options :

✗ ₹ 18.80

✗ ₹ 20.80

✓ ₹ 20.50

✗ ₹ 25.50

Question Number : 50 Question Id : 1679437581 Question Type : MCQ Option Shuffling : Yes Display Question Number : Yes Single Line Question Option : No Option Orientation : Vertical

Correct : 1 Wrong : 0.25

एक ठोस सिलेंडर के तल एवं ऊंचाई के अर्द्धव्यास (रेडियस) का योग 41 सेंटीमीटर है। यदि सिलेंडर के सतह का कुल क्षेत्रफल (एरिया) 1804 सेंटीमीटर^2 है तो उसका परिमाण (वॉल्युम) (सेंटीमीटर^3 में) _____ होगा।

$\left(\pi = \frac{22}{7}\right.$ का प्रयोग करें$\left.\right)$

Options :

✗ 5082

✓ 5236

✗ 5390

✗ 5434

Question Number : 51 Question Id : 1679437582 Question Type : MCQ Option Shuffling : Yes Display Question Number : Yes Single Line Question Option : No Option Orientation : Vertical

Correct : 1 Wrong : 0.25

मान लें कि x, 4 अंकों में से सबसे बड़ा अंक है जिसमें 5231 जोड़ने पर वह 12, 15, 27, 32, 36 एवं 40 द्वारा विभाजित होता है। x को 523 से विभाजित करने पर शेष _____ होगा।

Options :

✗ 393

✗ 403

✓ 407

✗ 411

Question Number : 52 Question Id : 1679437583 Question Type : MCQ Option Shuffling : Yes Display Question Number : Yes Single Line Question Option : No Option Orientation : Vertical

Correct : 1 Wrong : 0.25

दो अंकों का महत्तम समापवर्तक 81 है तथा उनका योग 1215 है। यदि उनके बीच का अंतर 500 एवं 600 के बीच है तो उनके रेसिप्रोकल का योग क्या होगा?

Options :

✗ $\frac{5}{1516}$

✓ $\frac{5}{1188}$

✗ $\frac{9}{1188}$

✗ $\frac{9}{1516}$

Question Number : 53 Question Id : 1679437584 Question Type : MCQ Option Shuffling : Yes Display Question Number : Yes Single Line Question Option : No Option Orientation : Vertical

Correct : 1 Wrong : 0.25

बिंदु A एवं B, 105 किलोमीटर की दूरी पर हैं। दो कार, X एवं Y, क्रमशः एक साथ A और B से सवारी शुरू करते हैं। यदि वे एक दूसरे की ओर यात्रा करते है तो वे 1 घंटे में आपस में मिलते हैं, जबकि यदि वे समान दिशा में यात्रा करते है, तो 7 घंटे में आपस में मिलते हैं। X एवं Y की गतियों का अनुपात क्या होगा?

Options :

✗ 3 : 2

✔ 4 : 3

✖ 8 : 7

✖ 11 : 10

Question Number : 54 Question Id : 1679437585 Question Type : MCQ Option Shuffling : Yes Display Question Number : Yes Single Line Question Option : No Option Orientation : Vertical

Correct : 1 Wrong : 0.25

A नामक व्यक्ति, 5 दिनों में एक निश्चित कार्य का $\frac{1}{3}$ भाग, पूरा करता है, B नामक व्यक्ति उसी कार्य के $\frac{2}{5}$ भाग को 10 दिनों में पूरा करता है, C नामक व्यक्ति उसी कार्य के $\frac{3}{4}$ भाग को 15 दिनों में पूरा करता है। वे सभी मिलकर 4 दिनों तक काम करते हैं। शेष कार्य केवल B द्वारा कितने दिनों में पूरा किया जा सकता है?

Options :

✖ $5\frac{3}{5}$ दिन

✖ $5\frac{2}{5}$ दिन

✔ $9\frac{1}{3}$ दिन

✖ $8\frac{2}{3}$ दिन

Sub-Section Number:	2
Sub-Section Id:	167943441
Question Shuffling Allowed :	Yes

Question Id : 1679437586 Question Type : COMPREHENSION Sub Question Shuffling Allowed : Yes Group Comprehension Questions : No

Question Numbers : (55 to 56)

Question Label : Comprehension

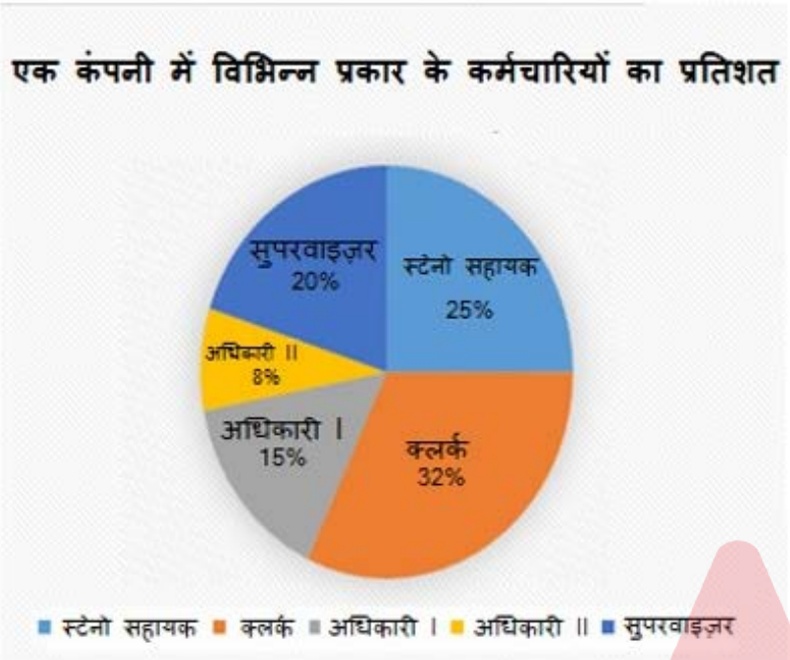

निम्नलिखित पाई चार्ट एवं सारणी का अध्ययन करें और निम्न प्रश्नों का उत्तर दें।

महिला कर्मचारियों का प्रतिशत

कर्मचारियों	महिलाओं
स्टेनो सहायक	52%
सुपरवाइज़र	38%
क्लर्क	55%
अधिकारी II	45%
अधिकारी I	47%

Sub questions

Question Number : 55 Question Id : 1679437587 Question Type : MCQ Option Shuffling : Yes Display Question Number : Yes Single Line Question Option : No Option Orientation : Vertical

Correct : 1 Wrong : 0.25

क्लर्क एवं अधिकारी I के रूप में कार्य करने वाली महिला कर्मचारियों की संख्या सुपरवाइज़र एवं अधिकारी II के रूप में कार्य करने वाले पुरुष कर्मचारियों से _____ अधिक हैं।

Options :

✔ 47

✖ 51

✖ 147

151

Note: For this question, discrepancy is found in question/answer. So,this question is ignored for all candidates.

Question Number : 56 Question Id : 1679437588 Question Type : MCQ Option Shuffling : Yes Display Question Number : Yes Single Line Question Option : No Option Orientation : Vertical

Correct : 1 Wrong : 0.25

स्टेनो सहायक एवं क्लर्क के रूप में काम कर रहे पुरुष कर्मचारीगण की संख्या, कंपनी में कार्यरत कुल महिला कर्मचारियों का लगभग क्या प्रतिशत है?

Options :

✔ 43%

✖ 45%

✖ 51%

✖ 54%

Note: For this question, discrepancy is found in question/answer. So,this question is ignored for all candidates.

Sub-Section Number:	3
Sub-Section Id:	167943442
Question Shuffling Allowed :	Yes

Question Id : 1679437589 Question Type : COMPREHENSION Sub Question Shuffling Allowed : Yes Group Comprehension Questions : No

Question Numbers : (57 to 58)

Question Label : Comprehension

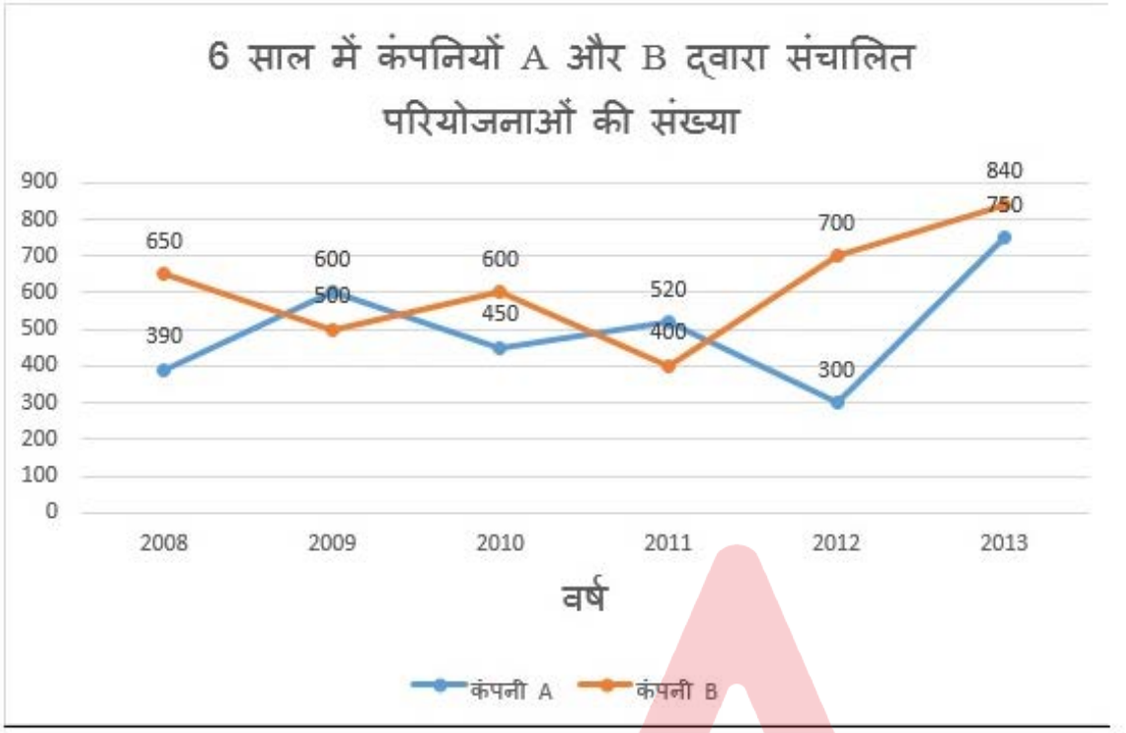

निम्नलिखित ग्राफ का अध्ययन करें और निम्न प्रश्न का उत्तर दें।

Sub questions

Question Number : 57 Question Id : 1679437590 Question Type : MCQ Option Shuffling : Yes Display Question Number : Yes Single Line Question Option : No Option Orientation : Vertical

Correct : 1 Wrong : 0.25

वर्ष 2008, 2010 एवं 2012 में कंपनी A द्वारा नियंत्रित परियोजनों की औसत संख्या एवं कंपनी B द्वारा वर्ष 2009, 2011 एवं 2013 नियंत्रित परियोजनाओं की औसत संख्या का अंतर क्या है?

Options :

✗ 198

✓ 200

✗ 203

✗ 208

Question Number : 58 Question Id : 1679437591 Question Type : MCQ Option Shuffling : Yes Display Question Number : Yes Single Line Question Option : No Option Orientation : Vertical

Correct : 1 Wrong : 0.25

वर्ष 2009, 2011 एवं 2013 में कंपनी A द्वारा प्रबंधित वस्तुओं की कुल संख्या, वर्ष 2009 से 2012 तक कंपनी B द्वारा प्रबंधित वस्तुओं की कुल संख्या से कितना प्रतिशत कम है?

Options :

✗ 18%

✗ 17.5%

✗ 16.5%

✓ 15%

Sub-Section Number:	4
Sub-Section Id:	167943443
Question Shuffling Allowed :	Yes

Question Id : 1679437592 Question Type : COMPREHENSION Sub Question Shuffling Allowed : Yes Group Comprehension Questions : No

Question Numbers : (59 to 60)

Question Label : Comprehension

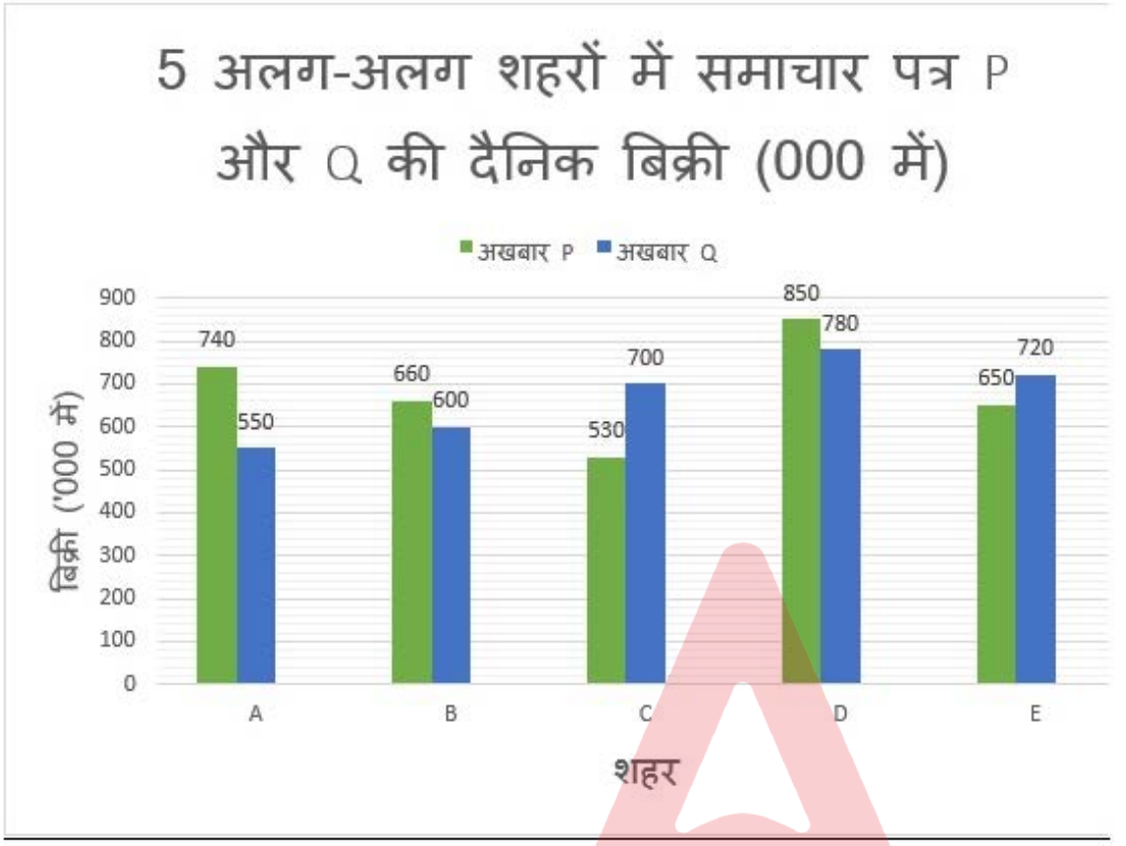

निम्नलिखित बार ग्राफ का अध्ययन करें और निम्न प्रश्न का उत्तर दें।

Sub questions

Question Number : 59 Question Id : 1679437593 Question Type : MCQ Option Shuffling : Yes Display Question Number : Yes Single Line Question Option : No Option Orientation : Vertical

Correct : 1 Wrong : 0.25

A, C एवं E शहरों में समाचार पत्र P की B, D एवं E शहरों में समाचार पत्र Q की तुलना में दैनिक बिक्री का औसत अनुपात क्या है?

Options :

✗ 31 : 35

✗ 33 : 34

✗ 32 : 33

✓ 32 : 35

Question Number : 60 Question Id : 1679437594 Question Type : MCQ Option Shuffling : Yes Display Question Number : Yes Single Line Question Option : No Option Orientation : Vertical

Correct : 1 Wrong : 0.25

D एवं E शहरों में समाचार पत्र P की कुल दैनिक बिक्री, सभी शहरों में समाचार पत्र Q की कुल बिक्री का क्या प्रतिशत है (ठीक एक दशमलव स्थान तक)?

Options :

✖ 43.7%

✖ 43.4%

✔ 44.8%

✖ 44.9%

General English

Group Number :	4
Group Id :	167943165
Group Maximum Duration :	0
Group Minimum Duration :	0
Revisit allowed for view? :	No
Revisit allowed for edit? :	No
Break time:	0
Group Marks:	20

General English

Section Id :	167943224
Section Number :	1
Section type :	Online
Mandatory or Optional:	Mandatory
Number of Questions:	16
Number of Questions to be attempted:	16
Section Marks:	20
Display Number Panel:	Yes
Group All Questions:	No

Sub-Section Number:	1
Sub-Section Id:	167943444
Question Shuffling Allowed :	Yes

Question Number : 61 Question Id : 1679437595 Question Type : MCQ Option Shuffling : Yes Display Question Number : Yes Single Line Question Option : No Option Orientation : Vertical

Correct : 1 Wrong : 0.25

Choose the correct SYNONYM of:

GRATITUDE

Adda247 GET IT ON Google Play

Options :

✖ Ingratitude

✖ Deprivation

✖ Kindness

✔ Thankfulness

Question Number : 62 Question Id : 1679437596 Question Type : MCQ Option Shuffling : Yes Display Question Number : Yes Single Line Question Option : No Option Orientation : Vertical

Correct : 1 Wrong : 0.25

Choose the correct ANTONYM of:

DISTURBANCE

Options :

✖ Sermon

✖ Address

✔ Calm

✖ Commotion

Question Number : 63 Question Id : 1679437597 Question Type : MCQ Option Shuffling : Yes Display Question Number : Yes Single Line Question Option : No Option Orientation : Vertical

Correct : 1 Wrong : 0.25

Choose the correct ANTONYM of the underlined phrase to fill in the blank.

We thought we could do without the cook's services, but within a few days, we realised how _____ she was.

Options :

✖ good-natured

✖ stingy

✔ indispensable

✖ generous

Question Number : 64 Question Id : 1679437598 Question Type : MCQ Option Shuffling : Yes Display Question Number : Yes Single Line Question Option : No Option Orientation : Vertical

Correct : 1 Wrong : 0.25

Fill in the blank with the correct word.

The speech was on quite an interesting topic. Everyone in _____ audience sat through till the end.

Options :

✖ any

✖ an

✔ the

✖ a

Question Number : 65 Question Id : 1679437599 Question Type : MCQ Option Shuffling : Yes Display Question Number : Yes Single Line Question Option : No Option Orientation : Vertical

Correct : 1 Wrong : 0.25

Fill in the blank with the appropriate word(s).

Arjun had a tough time climbing the last stretch of the peak. It is only when he finally _____ the top that he realised what a tough time he had in conquering it.

Options :

✖ reaches

✖ had reach

✖ was reaching

✔ reached

Question Number : 66 Question Id : 1679437600 Question Type : MCQ Option Shuffling : Yes Display Question Number : Yes Single Line Question Option : No Option Orientation : Vertical

Correct : 1 Wrong : 0.25

Fill in the blank with the appropriate word.

In my winter vacation, I _____ visit my uncle who lives in Mumbai.

Options :

✖ increasingly

✖ rapidly

✖ gradually

✔ usually

Adda247 GET IT ON Google Play

Question Number : 67 Question Id : 1679437601 Question Type : MCQ Option Shuffling : Yes Display Question Number : Yes Single Line Question Option : No Option Orientation : Vertical

Correct : 1 Wrong : 0.25

In the following sentences, four words or phrases have been underlined. One of them is incorrect. Choose the INCORRECT word or phrase from the given options.

The quality of the material used in the construction of the bridge was so poor that it crumbled during the rainy season and many people were crushing under it.

Options :

✗ quality of

✗ the construction

✗ that it

✓ were crushing under

Question Number : 68 Question Id : 1679437602 Question Type : MCQ Option Shuffling : Yes Display Question Number : Yes Single Line Question Option : No Option Orientation : Vertical

Correct : 1 Wrong : 0.25

In the following sentences, four words or phrases have been underlined. One of them is incorrect. Choose the INCORRECT word or phrase from the given options.

The security officer announced, "There has been a fire in the basement to the hotel. Everyone is advised to evacuate the hotel immediately."

Options :

✗ announced

✗ has been

✓ to the hotel

✗ is advised

Question Number : 69 Question Id : 1679437603 Question Type : MCQ Option Shuffling : Yes Display Question Number : Yes Single Line Question Option : No Option Orientation : Vertical

Correct : 1 Wrong : 0.25

Choose the PASSIVE VOICE form of the given sentence.

The ticket checkers checked the tickets of all spectators carefully.

Options :

✗ The tickets of all spectators were being checked carefully by the ticket checkers.

Adda247 GET IT ON Google Play

✖ The spectators were stopped by the ticket checkers for checking of their tickets.

✔ The tickets of all spectators were checked carefully by the ticket checkers.

✖ The ticket checkers were checking the tickets of all spectators carefully.

Question Number : 70 Question Id : 1679437604 Question Type : MCQ Option Shuffling : Yes Display Question Number : Yes Single Line Question Option : No Option Orientation : Vertical

Correct : 1 Wrong : 0.25

Choose the most appropriate INDIRECT SPEECH for the following sentence.

"What a lovely day!"said Anu, "Let's go on a picnic to Suraj Kund".

Options :

✔ Anu exclaimed that it was a lovely day and proposed that they should go on a picnic to Suraj Kund.

✖ Anu exclaimed that "it was a lovely day and proposed that they should go on a picnic to Suraj Kund".

✖ Anu was exclaiming that it was a lovely day and proposed that they should go on a picnic to Suraj Kund.

✖ Anu was suggesting that they should go on a picnic to Suraj Kund as it was a lovely day.

Question Number : 71 Question Id : 1679437605 Question Type : MCQ Option Shuffling : Yes Display Question Number : Yes Single Line Question Option : No Option Orientation : Vertical

Correct : 1 Wrong : 0.25

Choose the best option to combine the given sentences.

Rachna has made this mess. She must clear it up.

Options :

✖ Rachna must be clearing it up the mess she has made.

✖ Rachna whom has made this mess must clear it up.

✔ Since Rachna has made this mess, she must clear it up.

✖ Rachna when she has made this mess she must clear it up.

Question Number : 72 Question Id : 1679437606 Question Type : MCQ Option Shuffling : Yes Display Question Number : Yes Single Line Question Option : No Option Orientation : Vertical

Correct : 1 Wrong : 0.25

Choose the sentence that is correctly punctuated.

Options :

Adda247 GET IT ON Google Play

✖ The manager "Who was extremely dissatisfied with Rohit's work said, I think you need to improve the way you work".

✖ The manager who was extremely dissatisfied with Rohit's work said I think you need to improve the way you work.

✔ The manager, who was extremely dissatisfied with Rohit's work, said, "I think you need to improve the way you work".

✖ The manager who was extremely dissatisfied with Rohit's work said "I think you need to improve the way you work".

Question Number : 73 Question Id : 1679437607 Question Type : MCQ Option Shuffling : Yes Display Question Number : Yes Single Line Question Option : No Option Orientation : Vertical

Correct : 1 Wrong : 0.25

Choose the word that is correctly spelt.

Options :

✖ Arogant

✔ Grammar

✖ Diferrence

✖ Comittee

Question Number : 74 Question Id : 1679437608 Question Type : MCQ Option Shuffling : Yes Display Question Number : Yes Single Line Question Option : No Option Orientation : Vertical

Correct : 1 Wrong : 0.25

Fill in the blank with the appropriate idiom/phrase.

Please do not _____; I want to know exactly what happened in my absence.

Options :

✔ beat about the bush

✖ put your head together

✖ keep your fingers crossed

✖ kill two birds with one stone

Question Number : 75 Question Id : 1679437609 Question Type : MCQ Option Shuffling : Yes Display Question Number : Yes Single Line Question Option : No Option Orientation : Vertical

Correct : 1 Wrong : 0.25

Fill in the blank with appropriate words.

Sarita's plans of clearing the class XII exam _____ when she was told she could not appear for more than 3 papers at a time.

Options :

Adda247 GET IT ON Google Play

✖ became child's play

✖ had a silver lining

✖ were put on trial

✔ were dashed to the ground

Sub-Section Number:	2
Sub-Section Id:	167943445
Question Shuffling Allowed :	Yes

Question Id : 1679437610 Question Type : COMPREHENSION Sub Question Shuffling Allowed : Yes Group Comprehension Questions : No

Question Numbers : (76 to 80)

Question Label : Comprehension

Adda247

Read the following passage and answer the questions that follow.

Do you ever find yourself watching an awful TV programme, unable to turn it off? The raucous noises, explosions of gunfire, are upsetting, yet you don't get up and turn it off. Why do you torture yourself in this way? Watching a bad TV programme, we become the TV programme.

We are what we feel and perceive. If we are angry, we are the anger. We can be anything we want. In a single day, how many times do we become lost and scattered because of them? We must be very careful to protect our fate and our peace.

We can open our windows to so many miracles and look at any one of them with awareness. This way, even while sitting beside a clear, flowing stream, listening to beautiful music or watching an excellent movie, we need not lose ourselves entirely in the stream, the music or the film. We can continue to be aware of ourselves and our breathing. We may want to leave the city and go off to the countryside. There we can become one with the quiet forest, and rediscover and restore ourselves, without being swept away by the chaos of the 'outside world'. The fresh and silent woods help us remain in awareness, and when our awareness is well-rooted, and we can maintain it without faltering, we may wish to return to the city and remain there, less troubled.

But sometimes, we have to find the refreshing and peaceful elements that can heal us right in the midst of our busy lives. We may wish to visit a good friend who can comfort us or go for a walk in a park and enjoy the trees and the cool breeze. Whether we are in the city, the countryside or the wilderness, we need to sustain ourselves by choosing our surroundings carefully and nourishing our awareness in each moment.

Sub questions

Question Number : 76 Question Id : 1679437611 Question Type : MCQ Option Shuffling : Yes Display Question Number : Yes Single Line Question Option : No Option Orientation : Vertical

Correct : 1 Wrong : 0.25

Why is it NOT advisable to watch anything that can disturb you?

Options :

✔ Because it becomes a part of you

✖ Because it makes you peaceful

✖ Because it is fun

✖ Because it is exciting

Adda247 GET IT ON Google Play

Question Number : 77 Question Id : 1679437612 Question Type : MCQ Option Shuffling : Yes Display Question Number : Yes Single Line Question Option : No Option Orientation : Vertical

Correct : 1 Wrong : 0.25

We can become what we want by:

Options :

✗ letting miracles happen.

✓ remaining calm and peaceful.

✗ watching programmes on TV.

✗ controlling other people's actions.

Question Number : 78 Question Id : 1679437613 Question Type : MCQ Option Shuffling : Yes Display Question Number : Yes Single Line Question Option : No Option Orientation : Vertical

Correct : 1 Wrong : 0.25

'The chaos of the outside world' refers to:

Options :

✓ the physical world full of stress and noise.

✗ troubled thoughts and confusion in the mind.

✗ walking amidst forests in the countryside.

✗ listening to music and watching TV programmes.

Adda247

Question Number : 79 Question Id : 1679437614 Question Type : MCQ Option Shuffling : Yes Display Question Number : Yes Single Line Question Option : No Option Orientation : Vertical

Correct : 1 Wrong : 0.25

Peace and calm can be found by:

Options :

✗ opening the windows and looking at miracles.

✓ simply spending time with our own thoughts.

✗ listening to good talks.

✗ losing ourselves in the world of confusion.

Question Number : 80 Question Id : 1679437615 Question Type : MCQ Option Shuffling : Yes Display Question Number : Yes Single Line Question Option : No Option Orientation : Vertical

Adda247 GET IT ON Google Play

Correct : 1 Wrong : 0.25

The author believes that:

Options :

✔ people's inner well-being depends on their own lifestyles.

✖ people should leave cities and move to the countryside.

✖ people have no choice in choosing their thoughts or surroundings.

✖ thinking of the past and the future is good for people.

General Hindi

Group Number :	5
Group Id :	167943166
Group Maximum Duration :	0
Group Minimum Duration :	0
Revisit allowed for view? :	No
Revisit allowed for edit? :	No
Break time:	0
Group Marks:	20

General Hindi

Section Id :	167943225
Section Number :	1
Section type :	Online
Mandatory or Optional:	Mandatory
Number of Questions:	16
Number of Questions to be attempted:	16
Section Marks:	20
Display Number Panel:	Yes
Group All Questions:	No

Sub-Section Number:	1
Sub-Section Id:	167943446
Question Shuffling Allowed :	Yes

Question Id : 1679437616 Question Type : COMPREHENSION Sub Question Shuffling Allowed : Yes Group Comprehension Questions : No

Question Numbers : (81 to 85)

Question Label : Comprehension

Adda247 GET IT ON Google Play

नीचे दिये गए गद्यांश को पढ़कर पूछे गये प्रश्नों के उत्तर दीजिए।

जिस प्रकार भक्ति आंदोलन ने हिन्दी को कबीर, जायसी, सूर, तुलसी, मीरा जैसे रचनाकार दिए, उसी प्रकार स्वाधीनता आंदोलन की देन प्रेमचंद, रामचंद्र शुक्ल, निराला, प्रसाद, पंत और महादेवी वर्मा हैं। स्वाधीनता का लक्ष्य इस युग में अधिक स्पष्ट हुआ, वैज्ञानिक दृष्टि अधिक सक्रिय हुई। वैज्ञानिकता का अर्थ केवल भौतिक विज्ञान नहीं, समाज विज्ञान भी है। रूस में 1917 ई. की समाजवादी क्रांति ने मार्क्सवाद को कभी परस्पर विरोधी और कभी एक दूसरे का पूरक समझा। इस दौर में फ्रायड के मनोविश्लेषण का प्रभाव भी रचनाकारों पर पड़ा। अतः इस काल में रचित साहित्य पर इन सभी विचारों का प्रभाव मिलता है। इसके कारण साहित्य में एक ओर यथार्थ को परखने की सूक्ष्म दृष्टि आई और दूसरी ओर कल्पना-प्रवणता दिखलाई पड़ती है। वैज्ञानिक दृष्टि स्वाधीन चेतना से मिलकर यथार्थपरक और कल्पनाशील हुई। यथार्थपरकता और कल्पनाशीलता ऊपर-ऊपर से ही परस्पर विरोधी लगती हैं। वैज्ञानिक विकास जब ज्ञान के लिए नए क्षितिज खोलता है, तो मनुष्य इस ज्ञान के आलोक में जीवन-जगत् का नया परिचय प्राप्त करता है। वह इन्हें पहले से अधिक समझता है। यह यथार्थ की बेहतर परख हुई। लेकिन यही नई जानकारी उसे कल्पना के पंख भी प्रदान करती है।

Sub questions

Question Number : 81 Question Id : 1679437617 Question Type : MCQ Option Shuffling : Yes Display Question Number : Yes Single Line Question Option : No Option Orientation : Vertical

Correct : 1 Wrong : 0.25

भक्ति आंदोलन की देन **नहीं** हैं:

Options :

- कबीर
- जायसी
- तुलसी

✔ प्रेमचंद

Question Number : 82 Question Id : 1679437618 Question Type : MCQ Option Shuffling : Yes Display Question Number : Yes Single Line Question Option : No Option Orientation : Vertical

Correct : 1 Wrong : 0.25

स्वाधीनता आंदोलन की देन नहीं हैं:

Options :

✖ निराला

✖ प्रसाद

✔ सूर

✖ पंत

Question Number : 83 Question Id : 1679437619 Question Type : MCQ Option Shuffling : Yes Display Question Number : Yes Single Line Question Option : No Option Orientation : Vertical

Correct : 1 Wrong : 0.25

रूस में समाजवादी क्रान्ति कब हुई?

Options :

✖ 1907

✔ 1917

✖ 1927

✖ 1971

Question Number : 84 Question Id : 1679437620 Question Type : MCQ Option Shuffling : Yes Display Question Number : Yes Single Line Question Option : No Option Orientation : Vertical

Correct : 1 Wrong : 0.25

मनोविश्लेषण का संबंध किससे है?

Options :

✔ फ्रायड

✖ मार्क्स

✖ लेनिन

Adda247 GET IT ON Google Play

✖ माओत्से

Question Number : 85 Question Id : 1679437621 Question Type : MCQ Option Shuffling : Yes Display Question Number : Yes Single Line Question Option : No Option Orientation : Vertical

Correct : 1 Wrong : 0.25

वैज्ञानिक दृष्टि किस स्वाधीन चेतना से मिलकर हुई?

Options :

✖ अदर्शपरक और कल्पनाशील

✖ अदर्शपरक और विचारशील

✔ यथार्थपरक और कल्पनाशील

✖ यथार्थपरक और विचारशील

Sub-Section Number:	2
Sub-Section Id:	167943447
Question Shuffling Allowed :	Yes

Question Number : 86 Question Id : 1679437622 Question Type : MCQ Option Shuffling : Yes Display Question Number : Yes Single Line Question Option : No Option Orientation : Vertical

Correct : 1 Wrong : 0.25

निम्नलिखित में तत्सम शब्द है:

Options :

✖ अचरज

✔ अमृत

✖ आँख

✖ आम

Question Number : 87 Question Id : 1679437623 Question Type : MCQ Option Shuffling : Yes Display Question Number : Yes Single Line Question Option : No Option Orientation : Vertical

Correct : 1 Wrong : 0.25

निम्नलिखित में तद्भव शब्द है:

Options :

Adda247 GET IT ON Google Play

✖ दृष्टि

✖ निर्झर

✖ जीर्ण

✔ तलवार

Question Number : 88 Question Id : 1679437624 Question Type : MCQ Option Shuffling : Yes Display Question Number : Yes Single Line Question Option : No Option Orientation : Vertical

Correct : 1 Wrong : 0.25

'अकथनीय' का अर्थ है:

Options :

✔ जो कहा न जा सके

✖ जो सुना न जा सके

✖ जो सहा न जा सके

✖ जो देखा न जा सके

Question Number : 89 Question Id : 1679437625 Question Type : MCQ Option Shuffling : Yes Display Question Number : Yes Single Line Question Option : No Option Orientation : Vertical

Correct : 1 Wrong : 0.25

'अन्वेषण' का संधि विच्छेद होगा:

Options :

✖ अन्+ एषण

✖ अन्+ वेषण

✖ अनु+ वेषण

✔ अनु+ एषण

Question Number : 90 Question Id : 1679437626 Question Type : MCQ Option Shuffling : Yes Display Question Number : Yes Single Line Question Option : No Option Orientation : Vertical

Correct : 1 Wrong : 0.25

'आजन्म' में समास है:

Options :

Adda247 GET IT ON Google Play

✖ तत्पुरुष

✖ द्वंद्व

✔ अव्ययीभाव

✖ द्विगु

Question Number : 91 Question Id : 1679437627 Question Type : MCQ Option Shuffling : Yes Display Question Number : Yes Single Line Question Option : No Option Orientation : Vertical

Correct : 1 Wrong : 0.25

निम्नलिखित में कौन सा शब्द संज्ञा है?

Options :

✔ आकाश

✖ नया

✖ पुराना

✖ ताजा

Question Number : 92 Question Id : 1679437628 Question Type : MCQ Option Shuffling : Yes Display Question Number : Yes Single Line Question Option : No Option Orientation : Vertical

Correct : 1 Wrong : 0.25

निम्नलिखित में से कौन सा शब्द पुलिंग है?

Options :

✖ क्षमा

✔ मित्र

✖ शोभा

✖ सभा

Question Number : 93 Question Id : 1679437629 Question Type : MCQ Option Shuffling : Yes Display Question Number : Yes Single Line Question Option : No Option Orientation : Vertical

Correct : 1 Wrong : 0.25

'पानी बरसा।' कैसा वाक्य है?

Options :

✔ सरल वाक्य

✖ मिश्र वाक्य

✖ संयुक्त वाक्य

✖ उपवाक्य

Question Number : 94 Question Id : 1679437630 Question Type : MCQ Option Shuffling : Yes Display Question Number : Yes Single Line Question Option : No Option Orientation : Vertical

Correct : 1 Wrong : 0.25

'तुम खाओ।' वाक्य है:

Options :

✖ निषेधवाचक

✔ आज्ञावाचक

✖ प्रश्नवाचक

✖ विस्मयवाचक

Question Number : 95 Question Id : 1679437631 Question Type : MCQ Option Shuffling : Yes Display Question Number : Yes Single Line Question Option : No Option Orientation : Vertical

Correct : 1 Wrong : 0.25

'बाघ और बकरी एक घाट पानी पीती है।' वाक्य में अशुद्ध अंश है:

Options :

✖ बाघ और बकरी

✖ एक घाट

✖ पानी

✔ पीती है।

Question Number : 96 Question Id : 1679437632 Question Type : MCQ Option Shuffling : Yes Display Question Number : Yes Single Line Question Option : No Option Orientation : Vertical

Correct : 1 Wrong : 0.25

'असुर' का पर्यायवाची है:

Options :

Adda247 GET IT ON Google Play

✖ पावक

✖ धूमकेतु

✔ दनुज

✖ दहन

Question Number : 97 Question Id : 1679437633 Question Type : MCQ Option Shuffling : Yes Display Question Number : Yes Single Line Question Option : No Option Orientation : Vertical

Correct : 1 Wrong : 0.25

'दास' का पर्यायवाची **नहीं** है:

Options :

✔ शोक

✖ अनुचर

✖ चाकर

✖ सेवक

Question Number : 98 Question Id : 1679437634 Question Type : MCQ Option Shuffling : Yes Display Question Number : Yes Single Line Question Option : No Option Orientation : Vertical

Correct : 1 Wrong : 0.25

'सिंह' का पर्यायवाची है:

Options :

✖ दिनकर

✔ मृगेन्द्र

✖ आदित्य

✖ तड़ाग

Question Number : 99 Question Id : 1679437635 Question Type : MCQ Option Shuffling : Yes Display Question Number : Yes Single Line Question Option : No Option Orientation : Vertical

Correct : 1 Wrong : 0.25

'अगम' का विलोम है:

Options :

Adda247 GET IT ON Google Play

✖ सहज

✖ सरल

✖ गम

✔ सुगम

Question Number : 100 Question Id : 1679437636 Question Type : MCQ Option Shuffling : Yes Display Question Number : Yes Single Line Question Option : No Option Orientation : Vertical

Correct : 1 Wrong : 0.25

'हित' का विलोम होगा:

Options :

✖ भला

✖ बुरा

✔ अहित

✖ दुःख

Adda247

Subject Related

Group Number :	6
Group Id :	167943167
Group Maximum Duration :	0
Group Minimum Duration :	0
Revisit allowed for view? :	No
Revisit allowed for edit? :	No
Break time:	0
Group Marks:	20

Subject Related

Section Id :	167943226
Section Number :	1
Section type :	Online
Mandatory or Optional:	Mandatory
Number of Questions:	20
Number of Questions to be attempted:	20
Section Marks:	20
Display Number Panel:	Yes
Group All Questions:	No

Sub-Section Number:	1

Adda247 GET IT ON Google Play

Sub-Section Id: 167943448
Question Shuffling Allowed : Yes

Question Number : 101 Question Id : 1679437637 Question Type : MCQ Option Shuffling : Yes Display Question Number : Yes Single Line Question Option : No Option Orientation : Vertical
Correct : 1 Wrong : 0.25

निम्नलिखित में से कौन सी धारणा अवसर लागत से संबंधित है?

Options :

✔ अगला सबसे अच्छा विकल्प

✖ सार्वजनिक वस्तुओं की आपूर्ति

✖ आवश्यकताओं की संतुष्टि

✖ विभिन्न वस्तुओं में से चुनाव

Question Number : 102 Question Id : 1679437638 Question Type : MCQ Option Shuffling : Yes Display Question Number : Yes Single Line Question Option : No Option Orientation : Vertical
Correct : 1 Wrong : 0.25

उत्पादन संभावना वक्र क्या दर्शाता है?

Options :

✖ चिंताजनक उत्पादन

✔ अवसर समुच्चय

✖ अप्राप्य संयोग

✖ स्पष्टोक्ति में विकल्पों का समूह

Question Number : 103 Question Id : 1679437639 Question Type : MCQ Option Shuffling : Yes Display Question Number : Yes Single Line Question Option : No Option Orientation : Vertical
Correct : 1 Wrong : 0.25

उत्पादन संभावना वक्र अवतल क्यों होता है?

Options :

✖ ह्रासमान अवसर लागत के नियम के कारण

✖ स्थिर अवसर लागत के नियम के कारण

✔ बढ़ती अवसर लागत के नियम के कारण

Adda247 GET IT ON Google Play

✖ आर्थिक संसाधन वैकल्पिक उपयोगों के लिए पूरी तरह अनुकूल होने के कारण

Question Number : 104 Question Id : 1679437640 Question Type : MCQ Option Shuffling : Yes Display Question Number : Yes Single Line Question Option : No Option Orientation : Vertical

Correct : 1 Wrong : 0.25

निम्नलिखित में से कौन सी बुनियादी आर्थिक संकल्पना उत्पादन संभावना वक्र द्वारा प्रदर्शित नहीं की जाती है?

Options :

✖ संसाधनों की कमी

✖ अवसर समुच्चय में से समाज द्वारा चयन

✔ मुक्त संभावना

✖ अवसर लागत

Question Number : 105 Question Id : 1679437641 Question Type : MCQ Option Shuffling : Yes Display Question Number : Yes Single Line Question Option : No Option Orientation : Vertical

Correct : 1 Wrong : 0.25

चयन की समस्या क्या है?

Options :

✔ विभिन्न इच्छाओं की संतुष्टि करने के लिए उनमें से चयन

✖ एकसमान समाज का चयन

✖ सीमित इच्छाओं का चयन

✖ संसाधनों का चयन

Question Number : 106 Question Id : 1679437642 Question Type : MCQ Option Shuffling : Yes Display Question Number : Yes Single Line Question Option : No Option Orientation : Vertical

Correct : 1 Wrong : 0.25

निम्नलिखित दो अभिकथनों को ध्यानपूर्वक पढ़ें और दिए गए अभिकथनों के संबंध में योग्य विकल्प का चयन करें।

अभिकथन (A): आर्थिक विकास पूंजी संचय और तकनीकी प्रगति पर निर्भर करता है।

अभिकथन (B): गरीब विकासशील देश के लिए, पूंजी संचय अत्यधिक आवश्यक है।

Options :

✔ A और B दोनों स्वतंत्र रूप से सत्य हैं।

Adda247 GET IT ON Google Play

✖ A असत्य है लेकिन B सत्य है।

✖ A सत्य है लेकिन B असत्य है।

✖ A और B दोनों स्वतंत्र रूप से असत्य हैं।

Question Number : 107 Question Id : 1679437643 Question Type : MCQ Option Shuffling : Yes Display Question Number : Yes Single Line Question Option : No Option Orientation : Vertical

Correct : 1 Wrong : 0.25

निम्नलिखित में से कौन सा कथन सत्य नहीं है?

Options :

✖ समष्टि अर्थशास्त्र अर्थव्यवस्था के साथ पूर्णता के रूप में व्यवहार करता है

✔ आर्थिक मॉडल का परीक्षण शायद ही जटिल होता है

✖ व्यष्टि अर्थशास्त्र स्वतंत्र बाजारों से संबंधित होता है

✖ 'कैटरिस परिबस' का अर्थ अन्य घटकों को यथास्थिर रखना है

Question Number : 108 Question Id : 1679437644 Question Type : MCQ Option Shuffling : Yes Display Question Number : Yes Single Line Question Option : No Option Orientation : Vertical

Correct : 1 Wrong : 0.25

निम्नलिखित में से कौन सा कथन असत्य है?

Options :

✖ मार्शल का अर्थशास्त्र मनुष्य के भौतिक कल्याण का अध्ययन है

✖ रॉबिन्स का अर्थशास्त्र अभाव और चयन का विज्ञान है

✔ अभाव की संकल्पना केवल गरीब देशों में मान्य है

✖ अर्थशास्त्र राष्ट्रों की संपत्ति की प्रकृति और कारणों की जांच करता है

Question Number : 109 Question Id : 1679437645 Question Type : MCQ Option Shuffling : Yes Display Question Number : Yes Single Line Question Option : No Option Orientation : Vertical

Correct : 1 Wrong : 0.25

"अर्थशास्त्र वह है, जो अर्थशास्त्री करते हैं" किसने कहा था?

Options :

Adda247 GET IT ON Google Play

✖ हावर्ड शुल्ट्ज़

✔ जैकॉब वाइनर

✖ लियोनेल रॉबिन

✖ पॉल सैमुएलसन

Question Number : 110 Question Id : 1679437646 Question Type : MCQ Option Shuffling : Yes Display Question Number : Yes Single Line Question Option : No Option Orientation : Vertical

Correct : 1 Wrong : 0.25

उपभोक्ता की माँग एक _____ है।

Options :

✖ वस्तु के लिए इच्छा

✖ वस्तु प्राप्त करने की इच्छा

✖ वस्तु प्राप्त करने की क्षमता

✔ वस्तु खरीदने की इच्छा और उसके लिए भुगतान करने की क्षमता

Question Number : 111 Question Id : 1679437647 Question Type : MCQ Option Shuffling : Yes Display Question Number : Yes Single Line Question Option : No Option Orientation : Vertical

Correct : 1 Wrong : 0.25

सम-सीमांत उपयोगिता के तहत उपभोक्ता के संतुलन की सीमा कौन सी नहीं है?

Options :

✖ विभिन्न वस्तुओं पर सीमांत उपयोगिता को मापना मुश्किल है

✔ विवेकशील उपभोक्ता

✖ कुछ वस्तुओं की अविभाज्यता

✖ धन खर्च करते समय उपभोक्ताओं की आदतें और रिवाज

Question Number : 112 Question Id : 1679437648 Question Type : MCQ Option Shuffling : Yes Display Question Number : Yes Single Line Question Option : No Option Orientation : Vertical

Correct : 1 Wrong : 0.25

अनधिमान वक्र के तहत उपभोक्ता के संतुलन की एक शर्त है:

Options :

✗ वस्तु y के लिए वस्तु x की सीमांत प्रतिस्थापन दर (MRS) निश्चित ही बढ़नी चाहिए।

✗ वस्तु y के लिए वस्तु x की MRS दोनों वस्तुओं के मूल्य अनुपात से कम होनी चाहिए।

✓ वस्तु y के लिए वस्तु x की MRS दोनों वस्तुओं के मूल्य अनुपात के बराबर होनी चाहिए।

✗ वस्तु y के लिए वस्तु x की MRS दोनों वस्तुओं के मूल्य अनुपात से अधिक होनी चाहिए।

Question Number : 113 Question Id : 1679437649 Question Type : MCQ Option Shuffling : Yes Display Question Number : Yes Single Line Question Option : No Option Orientation : Vertical

Correct : 1 Wrong : 0.25

'निकृष्ट वस्तुओं' के मामले में 'आय प्रभाव' और 'प्रतिस्थापन प्रभाव' कैसे काम करता है?

Options :

✗ आय प्रभाव प्रतिस्थापन प्रभाव से अधिक होता है

✓ आय प्रभाव प्रतिस्थापन प्रभाव के विरुद्ध दिशा में काम करता है

✗ आय प्रभाव चालू रहता है और प्रतिस्थापन प्रभाव स्थिर बना रहता है

✗ जब ऋणात्मक आय प्रभाव प्रतिस्थापन प्रभाव से कमजोर होता है, तब मांग की गई मात्रा मूल्य के साथ धनात्मक रूप से बदलती रहती है

Question Number : 114 Question Id : 1679437650 Question Type : MCQ Option Shuffling : Yes Display Question Number : Yes Single Line Question Option : No Option Orientation : Vertical

Correct : 1 Wrong : 0.25

किसी वस्तु की कीमत किसके द्वारा निर्धारित होती है?

Options :

✗ कुल उपयोगिता

✓ सीमांत उपयोगिता

✗ ह्रासमान सीमांत उपयोगिता

✗ सम-सीमांत उपयोगिता

Adda247 GET IT ON Google Play

Question Number : 115 Question Id : 1679437651 Question Type : MCQ Option Shuffling : Yes Display Question Number : Yes Single Line Question Option : No Option Orientation : Vertical

Correct : 1 Wrong : 0.25

निम्नलिखित में से कौन सा एंजेल वक्र से संबंधित है?

Options :

✗ मूल्य खपत वक्र

✗ प्रतिस्थापन वक्र की ह्रासमान सीमांत दर

✓ आय खपत वक्र

✗ आपूर्ति वक्र

Question Number : 116 Question Id : 1679437652 Question Type : MCQ Option Shuffling : Yes Display Question Number : Yes Single Line Question Option : No Option Orientation : Vertical

Correct : 1 Wrong : 0.25

मांग में कमी का अर्थ क्या है?

Options :

✗ कीमत में गिरावट के कारण मांग में वृद्धि

✗ कीमत में वृद्धि के कारण मांग में कमी

✗ समान कीमत पर अधिक मांग

✓ समान कीमत पर कम मांग

Question Number : 117 Question Id : 1679437653 Question Type : MCQ Option Shuffling : Yes Display Question Number : Yes Single Line Question Option : No Option Orientation : Vertical

Correct : 1 Wrong : 0.25

जिफेन (Giffen) वस्तुओं के मामले में, कीमत में गिरावट क्या दर्शाती है?

Options :

✗ मांग में वृद्धि

✓ मांग में गिरावट

✗ स्थिर मांग

Adda247 GET IT ON Google Play

✖ मांग में विस्तार

Question Number : 118 Question Id : 1679437654 Question Type : MCQ Option Shuffling : Yes Display Question Number : Yes Single Line Question Option : No Option Orientation : Vertical

Correct : 1 Wrong : 0.25

एक मांग वक्र जो x-अक्ष के क्षैतिज और समानांतर होता है, वह _____ दर्शाता है।

Options :

✖ पूर्णत: बेलोचदार मांग

✔ अपरिमित लोचदार मांग

✖ एकल लोचदार मांग

✖ सापेक्ष बेलोचदार मांग

Question Number : 119 Question Id : 1679437655 Question Type : MCQ Option Shuffling : Yes Display Question Number : Yes Single Line Question Option : No Option Orientation : Vertical

Correct : 1 Wrong : 0.25

मांग वक्र का आकार आयताकार अतिपरवलय का होता है, जब बिंदु मूल्य सापेक्षता में _____ होती है।

Options :

✖ पूर्णत: लोचदार मांग

✖ पूर्णत: बेलोचदार मांग

✖ सापेक्ष लोचदार मांग

✔ मांग वक्र पर पूर्णतः एकल लोच

Question Number : 120 Question Id : 1679437656 Question Type : MCQ Option Shuffling : Yes Display Question Number : Yes Single Line Question Option : No Option Orientation : Vertical

Correct : 1 Wrong : 0.25

निम्नलिखित में से किन वस्तुओं में मांग की सबसे कम मूल्य-सापेक्षता है?

Options :

✔ सामान्य नमक

✖ कार

✖ कॉफी

✖ कपड़े

Subject Related

Group Number :	7
Group Id :	167943168
Group Maximum Duration :	0
Group Minimum Duration :	0
Revisit allowed for view? :	No
Revisit allowed for edit? :	No
Break time:	0
Group Marks:	20

Subject Related

Section Id :	167943227
Section Number :	1
Section type :	Online
Mandatory or Optional:	Mandatory
Number of Questions:	20
Number of Questions to be attempted:	20
Section Marks:	20
Display Number Panel:	Yes
Group All Questions:	No

Sub-Section Number:	1
Sub-Section Id:	167943449
Question Shuffling Allowed :	Yes

Question Number : 121 Question Id : 1679437657 Question Type : MCQ Option Shuffling : Yes Display Question Number : Yes Single Line Question Option : No Option Orientation : Vertical

Correct : 1 Wrong : 0.25

'अर्थशास्त्र' में भूमि का अर्थ क्या है?

Options :

✖ मिट्टी

✔ विनिमय मूल्य होने वाले सभी प्राकृतिक संसाधन

✖ केवल खनिज भंडार

Adda247 GET IT ON Google Play

✖ केवल कृषि भूमि

Question Number : 122 Question Id : 1679437658 Question Type : MCQ Option Shuffling : Yes Display Question Number : Yes Single Line Question Option : No Option Orientation : Vertical

Correct : 1 Wrong : 0.25

पूंजी और श्रम के विभिन्न संयोजनों के साथ कॉब-डगलस उत्पादन प्रकार्य का उपयोग करके उत्पादन की कितनी मात्रा प्राप्त की जा सकती है?

Options :

✖ इष्टतम

✖ न्यूनतम

✖ इकाई

✔ अधिकतम

Question Number : 123 Question Id : 1679437659 Question Type : MCQ Option Shuffling : Yes Display Question Number : Yes Single Line Question Option : No Option Orientation : Vertical

Correct : 1 Wrong : 0.25

एक लागत, जो एक फर्म द्वारा व्यय की जाती है और वापस प्राप्त नहीं हो सकती है उसे _____ कहा जाता है।

Options :

✖ परिवर्तनीय लागत

✔ डूब लागत

✖ स्थिर लागत

✖ सीमांत लागत

Question Number : 124 Question Id : 1679437660 Question Type : MCQ Option Shuffling : Yes Display Question Number : Yes Single Line Question Option : No Option Orientation : Vertical

Correct : 1 Wrong : 0.25

निम्नलिखित में से कौन सा वक्र लिखित रूप में U आकार का नहीं होता है?

Options :

✖ दीर्घकालीन औसत लागत

✔ कुल स्थिर लागत

औसत परिवर्तनीय लागत

सीमांत लागत

Question Number : 125 Question Id : 1679437661 Question Type : MCQ Option Shuffling : Yes Display Question Number : Yes Single Line Question Option : No Option Orientation : Vertical

Correct : 1 Wrong : 0.25

समोत्पादक को किसके रूप में पारिभाषित किया गया है?

Options :

समान-लागत वक्र

✔ उत्पादक के संतुलन का समान-उत्पाद वक्र

समान-राजस्व वक्र

उपभोक्ता के संतुलन का अनधिमान वक्र

Question Number : 126 Question Id : 1679437662 Question Type : MCQ Option Shuffling : Yes Display Question Number : Yes Single Line Question Option : No Option Orientation : Vertical

Correct : 1 Wrong : 0.25

परिवर्तनीय अनुपात के नियम के तहत, परिवर्तनीय कारक का औसत और सीमांत उत्पाद अंत में _____

Options :

बढ़ेगा।

✔ घटेगा।

बराबर होगा।

स्थिर होगा।

Question Number : 127 Question Id : 1679437663 Question Type : MCQ Option Shuffling : Yes Display Question Number : Yes Single Line Question Option : No Option Orientation : Vertical

Correct : 1 Wrong : 0.25

यदि हम दिए गये अनुपात में सभी कारकों में वृद्धि करते हैं और उत्पादन भी उसी अनुपात में बढ़ता है, तो प्रतिफल _____ है ऐसा कहा जाता है।

Options :

वृद्धमान प्रतिफल

Adda247 GET IT ON Google Play

✔ रैखिक सजातीय उत्पादन प्रकार्य

✖ घटता हुआ प्रतिफल

✖ परिवर्तनीय प्रतिफल

Question Number : 128 Question Id : 1679437664 Question Type : MCQ Option Shuffling : Yes Display Question Number : Yes Single Line Question Option : No Option Orientation : Vertical

Correct : 1 Wrong : 0.25

एक वस्तु की आपूर्ति की संकल्पना क्या संदर्भित करती है?

Options :

✖ स्टॉक

✔ प्रवाह

✖ स्टॉक और प्रवाह दोनों

✖ न ही स्टॉक और न ही प्रवाह

Question Number : 129 Question Id : 1679437665 Question Type : MCQ Option Shuffling : Yes Display Question Number : Yes Single Line Question Option : No Option Orientation : Vertical

Correct : 1 Wrong : 0.25

यदि आपूर्ति वक्र ऊपर की ओर स्लोप वाला है, तो वस्तु की कीमत में वृद्धि के परिणाम के रूप में _____ हो जाती है।

Options :

✔ आपूर्ति की मात्रा में वृद्धि

✖ आपूर्ति की मात्रा में कमी

✖ आपूर्ति में वृद्धि

✖ आपूर्ति में कमी

Question Number : 130 Question Id : 1679437666 Question Type : MCQ Option Shuffling : Yes Display Question Number : Yes Single Line Question Option : No Option Orientation : Vertical

Correct : 1 Wrong : 0.25

आपूर्ति में वृद्धि का कारण क्या होता है?

Options :

Adda247 GET IT ON Google Play

✖ निविष्टियों की कीमत में वृद्धि

✔ निविष्टियों की कीमत में कमी

✖ करों में वृद्धि

✖ प्रौद्योगिकी की अवनति

Question Number : 131 Question Id : 1679437667 Question Type : MCQ Option Shuffling : Yes Display Question Number : Yes Single Line Question Option : No Option Orientation : Vertical

Correct : 1 Wrong : 0.25

यदि आपूर्ति वक्र Y-अक्ष के समानांतर ऊर्ध्वाधर रूप से एक सीधी रेखा है, तो आपूर्ति की लोच _____ होगी।

Options :

✔ शून्य

✖ अनंत

✖ एकल

✖ धनात्मक

Question Number : 132 Question Id : 1679437668 Question Type : MCQ Option Shuffling : Yes Display Question Number : Yes Single Line Question Option : No Option Orientation : Vertical

Correct : 1 Wrong : 0.25

अधिकतम समाज के कल्याण के लिए परेटो की संकल्पना किस पर आधारित है?

Options :

✖ गणनात्मक उपयोगिता

✔ क्रमसूचक उपयोगिता

✖ उत्पादन के कारकों की स्थिरता

✖ अविभाज्य माल

Question Number : 133 Question Id : 1679437669 Question Type : MCQ Option Shuffling : Yes Display Question Number : Yes Single Line Question Option : No Option Orientation : Vertical

Correct : 1 Wrong : 0.25

कोई एकाधिकारवादी व्यक्ति किस पर नियंत्रण करता है?

Options :

Adda247 GET IT ON Google Play

✖ उत्पादन और कीमत पर

✔ या तो उत्पादन या कीमत पर

✖ उत्पादन, कीमत और उपभोक्ताओं पर

✖ न तो उत्पादन और न ही कीमत पर

Question Number : 134 Question Id : 1679437670 Question Type : MCQ Option Shuffling : Yes Display Question Number : Yes Single Line Question Option : No Option Orientation : Vertical

Correct : 1 Wrong : 0.25

एकाधिकार के तहत सामाजिक कल्याण _____ होता है।

Options :

✔ कम

✖ उच्च

✖ स्थिर

✖ निर्धारित नहीं किया जा सकता।

Question Number : 135 Question Id : 1679437671 Question Type : MCQ Option Shuffling : Yes Display Question Number : Yes Single Line Question Option : No Option Orientation : Vertical

Correct : 1 Wrong : 0.25

यदि मांग की मूल्य-सापेक्षता _____ है, तो एकाधिकारवादी के लिए दोनों बाजारों के बीच भेदभाव करना लाभदायक नहीं होगा।

Options :

✖ अलग

✔ एकसमान

✖ अनंत

✖ शून्य

Question Number : 136 Question Id : 1679437672 Question Type : MCQ Option Shuffling : Yes Display Question Number : Yes Single Line Question Option : No Option Orientation : Vertical

Correct : 1 Wrong : 0.25

यदि पूर्ण प्रतियोगिता के तहत लघु अवधि में औसत लागत को मूल्य में समाहित नहीं किया जाता है तो जब तक फर्म द्वारा मूल्य में _____ समाहित की जाएगी/किया जाएगा तब तक फर्म बाजार में होगी।

Options :

✖ औसत स्थिर लागत

✔ औसत परिवर्तनीय लागत

✖ सुनिश्चित लागत

✖ अर्जित किया गया कुछ लाभ

Question Number : 137 Question Id : 1679437673 Question Type : MCQ Option Shuffling : Yes Display Question Number : Yes Single Line Question Option : No Option Orientation : Vertical

Correct : 1 Wrong : 0.25

पूर्ण प्रतिस्पर्धा के तहत निम्नलिखित में से कौन सी कम समयावधि में फर्म के संतुलन की परिस्थिति है?

Options :

✖ औसत लागत सीमांत लागत के बराबर है

✖ औसत लागत मूल्य के बराबर है

✔ सीमांत लागत मूल्य के बराबर है

✖ औसत लागत सीमांत लागत से अधिक होती है

Question Number : 138 Question Id : 1679437674 Question Type : MCQ Option Shuffling : Yes Display Question Number : Yes Single Line Question Option : No Option Orientation : Vertical

Correct : 1 Wrong : 0.25

अपूर्ण प्रतिस्पर्धा के तहत विक्रय लागत की संकल्पना को मूल्य सिद्धांत में किसके द्वारा शामिल किया गया था?

Options :

✖ स्टोनियर और हेग

✔ एडवर्ड एच. चेंबरलिन

✖ जॉन रॉबिन्सन

✖ जेम्स ई. हिब्डन

Question Number : 139 Question Id : 1679437675 Question Type : MCQ Option Shuffling : Yes Display Question Number : Yes Single Line Question Option : No Option Orientation : Vertical

Correct : 1 Wrong : 0.25

अपूर्ण प्रतिस्पर्धा में विक्रय लागतों के प्रभाव के तहत, अधिकतम लाभ प्राप्त करने वाली एक फर्म के लिए मांग की मूल्य-सापेक्षता _____ होगी।

Options :

✔ कम

✖ बढ़ोतरी

✖ स्थिर

✖ अनंत

Question Number : 140 Question Id : 1679437676 Question Type : MCQ Option Shuffling : Yes Display Question Number : Yes Single Line Question Option : No Option Orientation : Vertical

Correct : 1 Wrong : 0.25

किंक बिंदु के ऊपर, एक किंकड़ मांग वक्र _____ में होता है।

Options :

✔ उच्चतम लोच

✖ निम्नतम लोच

✖ एकसमान लोच

✖ निर्धारित नहीं किया जा सकता

Subject Related

Group Number :	8
Group Id :	167943169
Group Maximum Duration :	0
Group Minimum Duration :	0
Revisit allowed for view? :	No
Revisit allowed for edit? :	No
Break time:	0
Group Marks:	20

Subject Related

Section Id :	167943228
Section Number :	1

Section type :	Online
Mandatory or Optional:	Mandatory
Number of Questions:	20
Number of Questions to be attempted:	20
Section Marks:	20
Display Number Panel:	Yes
Group All Questions:	No

Sub-Section Number:	1
Sub-Section Id:	167943450
Question Shuffling Allowed :	Yes

Question Number : 141 Question Id : 1679437677 Question Type : MCQ Option Shuffling : Yes Display Question Number : Yes Single Line Question Option : No Option Orientation : Vertical

Correct : 1 Wrong : 0.25

ड्यूओपोली (1838) का सिद्धांत पहली बार किसके द्वारा अग्रेषित किया गया था?

Options :

✗ लियॉन वॉलरस

✓ ऑगस्टिन कॉरनोट

✗ एडवर्ड चैम्बर्लिन

✗ जोसफ बर्ट्रेंड

Question Number : 142 Question Id : 1679437678 Question Type : MCQ Option Shuffling : Yes Display Question Number : Yes Single Line Question Option : No Option Orientation : Vertical

Correct : 1 Wrong : 0.25

निम्नलिखित में से कौन सा कथन असत्य है?

Options :

✓ 1936 में रेगनार फ्रिश द्वारा माइक्रोइकोनॉमिक्स शब्द का निर्माण और उपयोग किया गया था।

✗ 'कैटरिस परिबस' का अर्थ अन्य घटकों को यथास्थिर रखना होता है।

✗ समष्टि अर्थशास्त्र, अर्थव्यवस्था के साथ पूर्णता के रूप में व्यवहार करता है।

✗ जे.एम. काइनेस ने समष्टि अर्थशास्त्र पर जोर दिया था।

Question Number : 143 Question Id : 1679437679 Question Type : MCQ Option Shuffling : Yes Display Question Number : Yes Single Line Question Option : No Option Orientation : Vertical

Correct : 1 Wrong : 0.25

आय के वृत्तीय प्रवाह में, परिवार फर्मों के उपभोक्ता होते हैं _____।

Options :

✗ संसाधनों का स्वामी नहीं होता है।

✓ कंपनियों को संसाधनों की आपूर्ति करता है।

✗ मजदूरी, ब्याज, किराया और लाभ के रूप में आय प्राप्त नहीं करते हैं।

✗ निवेश निधि के स्रोत नहीं हैं

Question Number : 144 Question Id : 1679437680 Question Type : MCQ Option Shuffling : Yes Display Question Number : Yes Single Line Question Option : No Option Orientation : Vertical

Correct : 1 Wrong : 0.25

जीडीपी (GDP) बाजार मूल्य पर किसके बराबर होता है?

Options :

✗ अंतिम माल का मूल्य

✗ मध्यवर्ती माल का मूल्य

✗ कच्चे माल का मूल्य

✓ मूल्यह्रास सहित अंतिम माल का मूल्य

Question Number : 145 Question Id : 1679437681 Question Type : MCQ Option Shuffling : Yes Display Question Number : Yes Single Line Question Option : No Option Orientation : Vertical

Correct : 1 Wrong : 0.25

GNP और GDP के बीच क्या अंतर है?

Options :

✗ निवल निर्यात

✗ निवल आयात

✓ विदेशों से प्राप्त निवल कारक आय

✗ निवल विदेशी निवेश

Adda247 GET IT ON Google Play

Question Number : 146 Question Id : 1679437682 Question Type : MCQ Option Shuffling : Yes Display Question Number : Yes Single Line Question Option : No Option Orientation : Vertical

Correct : 1 Wrong : 0.25

निवल घरेलू उत्पाद (NDP) क्या है?

Options :

✗ मूल कीमत पर सकल वर्धित मूल्य (GVA)

✗ मूल कीमतों पर GVA + उत्पाद सब्सिडी - उत्पाद कर

✓ सकल घरेलू उत्पाद - मूल्यह्रास

✗ सकल राष्ट्रीय उत्पाद - मूल्यह्रास

Question Number : 147 Question Id : 1679437683 Question Type : MCQ Option Shuffling : Yes Display Question Number : Yes Single Line Question Option : No Option Orientation : Vertical

Correct : 1 Wrong : 0.25

निवल राष्ट्रीय उत्पाद (NNP) किसके बराबर है?

Options :

✗ GNP + निर्यात

✓ GNP - मूल्यह्रास

✗ GDP + आयात

✗ GDP + मूल्यह्रास

Adda247

Question Number : 148 Question Id : 1679437684 Question Type : MCQ Option Shuffling : Yes Display Question Number : Yes Single Line Question Option : No Option Orientation : Vertical

Correct : 1 Wrong : 0.25

निम्नलिखित में से कौन सा अर्थव्यवस्था में कुल मांग को निर्धारित करता है?

Options :

✓ व्यक्तिगत प्रयोज्य आय

✗ व्यक्तिगत आय

✗ वर्तमान मूल्यों पर GDP

✗ सरकार का राजस्व

Adda247 GET IT ON Google Play

Question Number : 149 Question Id : 1679437685 Question Type : MCQ Option Shuffling : Yes Display Question Number : Yes Single Line Question Option : No Option Orientation : Vertical

Correct : 1 Wrong : 0.25

साधन लागत पर सकल मूल्य वर्धित (GVA) किसके बराबर होता है?

Options :

✗ मूल कीमतों पर GVA + उत्पादन कर - उत्पादन सब्सिडी

✗ GDP + उत्पादन कर - उत्पादन सब्सिडी

✗ वास्तव में उत्पादित GDP

✓ उत्पादन का मूल्य - मध्यवर्ती खपत - (उत्पादन कर - उत्पादन सब्सिडी)

Question Number : 150 Question Id : 1679437686 Question Type : MCQ Option Shuffling : Yes Display Question Number : Yes Single Line Question Option : No Option Orientation : Vertical

Correct : 1 Wrong : 0.25

निम्नलिखित दो कथनों को ध्यानपूर्वक पढ़ें और दिए गए कथनों के संबंध में योग्य विकल्प का चयन करें।

कथन I: उद्यमों को किए गए भुगतान को ऑपरेटिंग अधिशेष या मिश्रित आय कहा जाता है।

कथन II: कर्मचारियों को किए जाने वाला भुगतान को कर्मचारियों को दिया जाने वाला मुआवजा कहा जाता है।

Options :

✓ I और II दोनों ही सत्य हैं।

✗ I असत्य है लेकिन II सत्य है।

✗ I सत्य है लेकिन II असत्य है।

✗ I और II दोनों ही असत्य हैं।

Question Number : 151 Question Id : 1679437687 Question Type : MCQ Option Shuffling : Yes Display Question Number : Yes Single Line Question Option : No Option Orientation : Vertical

Correct : 1 Wrong : 0.25

सकल आपूर्ति और सकल मांग की अवधारणाओं का सबसे पहले इस्तेमाल किसके द्वारा किया गया था?

Options :

✗ कीन्स

✓ माल्थस

Adda247 GET IT ON Google Play

✖ पिगोऊ

✖ मार्शल

Question Number : 152 Question Id : 1679437688 Question Type : MCQ Option Shuffling : Yes Display Question Number : Yes Single Line Question Option : No Option Orientation : Vertical

Correct : 1 Wrong : 0.25

निम्नलिखित दो कथनों को ध्यानपूर्वक पढ़ें और दिए गए कथनों के संबंध में योग्य विकल्प का चयन करें।

कथन I: एक साधारण दो क्षेत्र की अर्थव्यवस्था में, कुल मांग उपभोक्ता वस्तुओं और निवेश वस्तुओं के होते हैं।

कथन II: द्वि क्षेत्रीय अर्थव्यवस्था में खपत व्यय की तुलना में निवेश व्यय का GDP में उच्चतम अनुपात होता है।

Options :

✖ I और II दोनों ही सत्य हैं।

✖ I असत्य है लेकिन II सत्य है।

✔ I सत्य है लेकिन II असत्य है।

✖ I और II दोनों ही असत्य हैं।

Question Number : 153 Question Id : 1679437689 Question Type : MCQ Option Shuffling : Yes Display Question Number : Yes Single Line Question Option : No Option Orientation : Vertical

Correct : 1 Wrong : 0.25

कीन्स के अनुसार, जब आय _____, तब उपभोग करने की सीमांत प्रवृत्ति कम हो जाती है।

Options :

✖ घटती है

✖ स्थिर रहती है

✔ बढ़ जाती है

✖ यादृच्छिक हो जाती है

Question Number : 154 Question Id : 1679437690 Question Type : MCQ Option Shuffling : Yes Display Question Number : Yes Single Line Question Option : No Option Orientation : Vertical

Correct : 1 Wrong : 0.25

बचत और गुणक से सीमांत प्रवृत्ति का संबंध _____ होता है।

Options :

Adda247 GET IT ON Google Play

✖ धनात्मक

✔ ऋणात्मक

✖ स्थिर

✖ अनिश्चित

Question Number : 155 Question Id : 1679437691 Question Type : MCQ Option Shuffling : Yes Display Question Number : Yes Single Line Question Option : No Option Orientation : Vertical

Correct : 1 Wrong : 0.25

शास्त्रीय अर्थशास्त्रियों के अनुसार, क्या पूर्ण रोजगार की स्थिति में बेरोजगारी मौजूद होती है?

Options :

✖ हाँ

✔ नहीं

✖ निर्धारित नहीं किया जा सकता

✖ हो सकती है

Question Number : 156 Question Id : 1679437692 Question Type : MCQ Option Shuffling : Yes Display Question Number : Yes Single Line Question Option : No Option Orientation : Vertical

Correct : 1 Wrong : 0.25

मान लीजिए कि द्वि-क्षेत्रीय अर्थव्यवस्था में खपत कार्य और निवेश C = 100+0.75Y और I = 200 के रूप में प्रदान किया जाता है। आय का संतुलन स्तर क्या होगा?

Options :

✔ 1,200

✖ 900

✖ 1,500

✖ 500

Question Number : 157 Question Id : 1679437693 Question Type : MCQ Option Shuffling : Yes Display Question Number : Yes Single Line Question Option : No Option Orientation : Vertical

Correct : 1 Wrong : 0.25

निवेश गुणक क्या निर्धारित करता है?

Options :

Adda247 GET IT ON Google Play

✖ राष्ट्रीय आय का मान

✖ उपभोग करने के लिए औसत प्रवृत्ति का मान

✔ उपभोग करने के लिए सीमांत प्रवृत्ति का मान

✖ स्वायत्त निवेश का मान

Question Number : 158 Question Id : 1679437694 Question Type : MCQ Option Shuffling : Yes Display Question Number : Yes Single Line Question Option : No Option Orientation : Vertical

Correct : 1 Wrong : 0.25

एक द्वि-सेक्टर अर्थव्यवस्था की कुल आय ₹100 करोड़ है और इसका समग्र MPC 80 प्रतिशत होने का अनुमान है। अपनी कुल आय को दोगुना करने के लिए अर्थव्यवस्था को एक ही बारी में कुल मिलाकर कितना निवेश करने की आवश्यकता है?

Options :

✖ ₹ 80 करोड़

✔ ₹ 20 करोड़

✖ ₹ 100 करोड़

✖ ₹ 40 करोड़

Adda247

Question Number : 159 Question Id : 1679437695 Question Type : MCQ Option Shuffling : Yes Display Question Number : Yes Single Line Question Option : No Option Orientation : Vertical

Correct : 1 Wrong : 0.25

हाइपर मुद्रास्फीति में, वार्षिक मूल्य में वृद्धि किस दर से होती है?

Options :

✖ एकल अंक

✖ दोहरे अंक

✖ तीन अंक

✔ 3 अंक से अधिक

Question Number : 160 Question Id : 1679437696 Question Type : MCQ Option Shuffling : Yes Display Question Number : Yes Single Line Question Option : No Option Orientation : Vertical

Correct : 1 Wrong : 0.25

जब निजी व्यय के कारण अतिरिक्त मांग उत्पन्न होती है तब मुद्रास्फीति को नियंत्रित करने के लिए कौन सा उपाय सबसे उपयुक्त है?

Options :

✖ सार्वजनिक व्यय में कटौती

✔ आय का कराधान

✖ बैंक दर में वृद्धि

✖ बजट घाटे में कमी

Subject Related

Group Number :	9
Group Id :	167943170
Group Maximum Duration :	0
Group Minimum Duration :	0
Revisit allowed for view? :	No
Revisit allowed for edit? :	No
Break time:	0
Group Marks:	20

Subject Related

Section Id :	167943229
Section Number :	1
Section type :	Online
Mandatory or Optional:	Mandatory
Number of Questions:	20
Number of Questions to be attempted:	20
Section Marks:	20
Display Number Panel:	Yes
Group All Questions:	No

Sub-Section Number:	1
Sub-Section Id:	167943451
Question Shuffling Allowed :	Yes

Question Number : 161 Question Id : 1679437697 Question Type : MCQ Option Shuffling : Yes Display Question Number : Yes Single Line Question Option : No Option Orientation : Vertical

Correct : 1 Wrong : 0.25

पारंपरिक दृष्टिकोण के अनुसार, धन को किसी भी ऐसी वस्तु के रूप में परिभाषित किया जा सकता है जिसे विनिमय के माध्यम और _____ के रूप में स्वीकार किया जाता है।

Options :

Adda247 GET IT ON Google Play

✖ मूल्य संचय

✔ मूल्य मान

✖ स्थगित भुगतान के मानक

✖ उत्पादन के कारक

Question Number : 162 Question Id : 1679437698 Question Type : MCQ Option Shuffling : Yes Display Question Number : Yes Single Line Question Option : No Option Orientation : Vertical

Correct : 1 Wrong : 0.25

आधारभूत धन में क्या शामिल होता है?

Options :

✔ जनता द्वारा रखा गया रोकड़ और वाणिज्यिक बैंकों का नकदी भंडार

✖ वाणिज्यिक बैंकों के ऋण

✖ बैंकों की मांग और सावधि जमा ऋण

✖ केवल मुद्रा और मांग जमा

Question Number : 163 Question Id : 1679437699 Question Type : MCQ Option Shuffling : Yes Display Question Number : Yes Single Line Question Option : No Option Orientation : Vertical

Correct : 1 Wrong : 0.25

निम्नलिखित में से कौन सा कथन असत्य है?

Options :

✖ केंद्रीय बैंक, बैंकरों के बैंक के रूप में कार्य करता है।

✖ केंद्रीय बैंक सरकारी बैंकर के रूप में कार्य करता है।

✔ केंद्रीय बैंक बैंकों के क्रेडिट संचालन को नियंत्रित नहीं करता है।

✖ केंद्रीय बैंक विदेशी मुद्रा भंडार का संरक्षक है।

Question Number : 164 Question Id : 1679437700 Question Type : MCQ Option Shuffling : Yes Display Question Number : Yes Single Line Question Option : No Option Orientation : Vertical

Correct : 1 Wrong : 0.25

खुले बाजार संचालन के माध्यम से, केंद्रीय बैंक किसका क्रय और विक्रय नहीं करता है?

Options :

✗ गोल्ड

✗ सरकारी प्रतिभूतियां

✗ विदेशी मुद्रा

✓ निजी प्रतिभूतियां

Question Number : 165 Question Id : 1679437701 Question Type : MCQ Option Shuffling : Yes Display Question Number : Yes Single Line Question Option : No Option Orientation : Vertical

Correct : 1 Wrong : 0.25

वाणिज्यिक बैंकों द्वारा किसके आधार पर क्रेडिट तैयार किया जाता है?

Options :

✗ कुल संपत्ति

✗ प्रतिभूतियां

✓ बैंक जमा

✗ गोल्ड भंडार

Question Number : 166 Question Id : 1679437702 Question Type : MCQ Option Shuffling : Yes Display Question Number : Yes Single Line Question Option : No Option Orientation : Vertical

Correct : 1 Wrong : 0.25

निम्नलिखित दो कथनों को ध्यानपूर्वक पढ़ें और दिए गए कथनों के संबंध में योग्य विकल्प का चयन करें।

कथन I: अत्यधिक जनसंख्या के कारण भारत को अधिक वित्तीय समावेश की जरूरत है।

कथन II: भारत में वित्तीय समावेशन के लिए निजी बैंकों की तुलना में सार्वजनिक क्षेत्र के अधिक बैंकों की आवश्यकता है।

Options :

✓ I और II दोनों स्वतंत्र रूप से सत्य हैं।

✗ I असत्य है लेकिन II सत्य है

✗ I सत्य है लेकिन II असत्य है

Adda247 GET IT ON Google Play

✖ I और II दोनों स्वतंत्र रूप से असत्य हैं

Question Number : 167 Question Id : 1679437703 Question Type : MCQ Option Shuffling : Yes Display Question Number : Yes Single Line Question Option : No Option Orientation : Vertical

Correct : 1 Wrong : 0.25

भारत में शेड्यूल्ड वाणिज्यिक बैंकों के कैश रिजर्व अनुपात (CRR) का निर्णय कौन लेता है?

Options :

✖ बाजार की शक्तियां

✖ वाणिज्यिक बैंक

✔ भारतीय रिजर्व बैंक

✖ राजकोषीय प्राधिकारी

Question Number : 168 Question Id : 1679437704 Question Type : MCQ Option Shuffling : Yes Display Question Number : Yes Single Line Question Option : No Option Orientation : Vertical

Correct : 1 Wrong : 0.25

भारत सरकार द्वारा सितंबर 2016 से प्रभावी, गठित मौद्रिक नीति समिति (MPC) में रिजर्व बैंक ऑफ इंडिया के कितने सदस्य हैं?

Options :

✔ तीन

✖ एक

✖ दो

✖ चार

Question Number : 169 Question Id : 1679437705 Question Type : MCQ Option Shuffling : Yes Display Question Number : Yes Single Line Question Option : No Option Orientation : Vertical

Correct : 1 Wrong : 0.25

भारत में बैंकिंग क्षेत्र के सुधारों पर नरसिंह समिति II की निम्नलिखित सिफारिशों में से कौन सी सत्य नहीं है?

Options :

✖ सार्वजनिक क्षेत्र के बैंकों की शाखाओं और कर्मचारियों का युक्तीकरण

✖ राष्ट्रीय नीति के 8 से 10 बैंकों की टियर-2 के तहत बैंकिंग संरचना

Adda247 GET IT ON Google Play

✖ सार्वजनिक क्षेत्र के बैंकों के बजटीय पुनर्पूंजीकरण को समाप्त करना

✔ नए निजी बैंकों को लाइसेंस देना बंद कर दिया जाना चाहिए।

Question Number : 170 Question Id : 1679437706 Question Type : MCQ Option Shuffling : Yes Display Question Number : Yes Single Line Question Option : No Option Orientation : Vertical

Correct : 1 Wrong : 0.25

भारत में छोटे बैंक और पैमेंट बैंकों की स्थापना के लिए आवश्यक न्यूनतम पूंजी कितनी है?

Options :

✖ ₹ 10 करोड़

✔ ₹ 100 करोड़

✖ ₹ 500 करोड़

✖ ₹ 50 करोड़

Question Number : 171 Question Id : 1679437707 Question Type : MCQ Option Shuffling : Yes Display Question Number : Yes Single Line Question Option : No Option Orientation : Vertical

Correct : 1 Wrong : 0.25

प्रभावी राजस्व घाटा क्या होता है?

Options :

✖ राजस्व प्राप्तियां और राजस्व व्यय के बीच का अंतर

✔ राजस्व प्राप्तियां, और राजस्व व्यय के बीच का अंतर (पूंजीगत संपत्तियों के निर्माण के लिए अनुदान के रूप में जो दिया गया है उसे छोड़कर)।

✖ कुल व्यय, और कुल राजस्व प्राप्तियां और गैर-ऋण पूंजीगत प्राप्तियों के बीच का अंतर

✖ कुल राजस्व प्राप्तियां और राजस्व व्यय के बीच का अंतर

Question Number : 172 Question Id : 1679437708 Question Type : MCQ Option Shuffling : Yes Display Question Number : Yes Single Line Question Option : No Option Orientation : Vertical

Correct : 1 Wrong : 0.25

निम्नलिखित दो कथनों को ध्यानपूर्वक पढ़ें और दिए गए कथनों के संबंध में योग्य विकल्प का चयन करें।

कथन I: सरकारी बजट में शून्य-आधारित बजट (ZBB) पहली बार अमेरिकी राष्ट्रपति जिमी कार्टरद्वारा 1979 में पेश किया गया था।

कथन II: ZBB एजेंसी को किया जाने वाला संसाधनों का निर्धारण है, जो एक अनुमानित शून्य-आधार में ऊपर से नीचे तक क्या किया जा रहा है उसका पुनर्मूल्यांकन करता है।

Adda247 GET IT ON Google Play

Options :

✔ I और II दोनों स्वतंत्र रूप से सत्य हैं।

✖ I असत्य है लेकिन II सत्य है

✖ I सत्य है लेकिन II असत्य है

✖ I और II दोनों स्वतंत्र रूप से असत्य हैं

Question Number : 173 Question Id : 1679437709 Question Type : MCQ Option Shuffling : Yes Display Question Number : Yes Single Line Question Option : No Option Orientation : Vertical

Correct : 1 Wrong : 0.25

निम्नलिखित में से कौन सा सरकारी बजट का उद्देश्य नहीं है?

Options :

✖ आर्थिक विकास का संवर्धन

✖ सार्वजनिक जवाबदेही

✖ वर्तमान कार्यक्रमों और नीतियों को प्रक्षेपित करने के लिए

✔ संवितरण पर कोई वित्तीय नियंत्रण नहीं है।

Question Number : 174 Question Id : 1679437710 Question Type : MCQ Option Shuffling : Yes Display Question Number : Yes Single Line Question Option : No Option Orientation : Vertical

Correct : 1 Wrong : 0.25

निम्नलिखित में से कौन सी सरकार की करेतर राजस्व प्राप्ति नहीं है?

Options :

✖ PSU से लाभ और लाभांश।

✔ सीमा शुल्क

✖ शुल्क, दंड और जुर्माना

✖ ब्याज से आय

Question Number : 175 Question Id : 1679437711 Question Type : MCQ Option Shuffling : Yes Display Question Number : Yes Single Line Question Option : No Option Orientation : Vertical

Correct : 1 Wrong : 0.25

निम्नलिखित में से कौन सा सरकार का पूंजीगत व्यय नहीं है?

Options :

✗ सरकार द्वारा ऋण वितरण

✗ योजना व्यय

✗ सरकार द्वारा ऋण चुकौती

✓ सामाजिक सुरक्षा पर व्यय

Question Number : 176 Question Id : 1679437712 Question Type : MCQ Option Shuffling : Yes Display Question Number : Yes Single Line Question Option : No Option Orientation : Vertical

Correct : 1 Wrong : 0.25

संतुलित बजटन क्या है?

Options :

✗ शून्य राजकोषीय घाटे का बजट

✓ शून्य राजस्व घाटे का बजट

✗ शून्य मुद्रिकृत घाटे का बजट

✗ शून्य प्राथमिक घाटे का बजट

Question Number : 177 Question Id : 1679437713 Question Type : MCQ Option Shuffling : Yes Display Question Number : Yes Single Line Question Option : No Option Orientation : Vertical

Correct : 1 Wrong : 0.25

निम्नलिखित दो कथन, अभिकथन (A) और कारण (R) को ध्यानपूर्वक पढ़ें और दिए गए कथनों के संबंध में योग्य विकल्प का चयन करें।

अभिकथन (A): जब सरकार का राजस्व घाटा बजट उच्च होता है तो वित्तीय नीति को खराब माना जाता है।

कारण (R): सरकार राजस्व घाटे को उस धन के साथ पूरा करती है जो उत्पादक संपत्तियों के निर्माण के लिए खर्च की जा सकती थी।

Options :

✓ A और R दोनों स्वतंत्र रूप से सत्य हैं।

✗ A असत्य है लेकिन R सत्य है

✗ A सत्य है लेकिन R असत्य है

Adda247 GET IT ON Google Play

✖ A और R दोनों स्वतंत्र रूप से असत्य हैं

Question Number : 178 Question Id : 1679437714 Question Type : MCQ Option Shuffling : Yes Display Question Number : Yes Single Line Question Option : No Option Orientation : Vertical

Correct : 1 Wrong : 0.25

वित्तीय घाटा किसके बराबर होता है?

Options :

✖ कुल प्राप्तियां – कुल व्यय

✖ प्राथमिक घाटा – ब्याज भुगतान

✖ राजस्व प्राप्तियां – राजस्व व्यय

✔ कुल प्राप्तियां (सरकारी बाजार ऋण को छोड़कर) – कुल व्यय

Question Number : 179 Question Id : 1679437715 Question Type : MCQ Option Shuffling : Yes Display Question Number : Yes Single Line Question Option : No Option Orientation : Vertical

Correct : 1 Wrong : 0.25

प्राथमिक घाटा किसके बराबर होता है?

Options :

✔ वित्तीय घाटा – ब्याज भुगतान

✖ कुल प्राप्तियां (सरकारी बाजार ऋण को छोड़कर) – कुल व्यय

✖ राजस्व प्राप्तियां – राजस्व व्यय

✖ कुल प्राप्तियां – कुल व्यय

Question Number : 180 Question Id : 1679437716 Question Type : MCQ Option Shuffling : Yes Display Question Number : Yes Single Line Question Option : No Option Orientation : Vertical

Correct : 1 Wrong : 0.25

निम्नलिखित में से कौन सा माध्यम विकास संबंधी जरूरतों के लिए राजकोषीय घाटे का प्रबंधन करने और सरकारी बजट को बनाए रखने का सबसे अच्छा तरीका है?

Options :

✖ मुद्रा की छपाई करना

✖ आंतरिक ऋण

✔ बाहरी सहायता

✖ बाहरी ऋण

Subject Related

Group Number :	10
Group Id :	167943171
Group Maximum Duration :	0
Group Minimum Duration :	0
Revisit allowed for view? :	No
Revisit allowed for edit? :	No
Break time:	0
Group Marks:	20

Subject Related

Section Id :	167943230
Section Number :	1
Section type :	Online
Mandatory or Optional:	Mandatory
Number of Questions:	20
Number of Questions to be attempted:	20
Section Marks:	20
Display Number Panel:	Yes
Group All Questions:	No

Sub-Section Number:	1
Sub-Section Id:	167943452
Question Shuffling Allowed :	Yes

Question Number : 181 Question Id : 1679437717 Question Type : MCQ Option Shuffling : Yes Display Question Number : Yes Single Line Question Option : No Option Orientation : Vertical

Correct : 1 Wrong : 0.25

किस वर्ष में विश्व की प्रमुख मुद्राएं एक-दूसरे के विरूद्ध उतर आने लगीं थी?

Options :

✖ 1947

✖ 1971

✔ 1973

✖ 1975

Adda247 GET IT ON Google Play

Question Number : 182 Question Id : 1679437718 Question Type : MCQ Option Shuffling : Yes Display Question Number : Yes Single Line Question Option : No Option Orientation : Vertical

Correct : 1 Wrong : 0.25

निम्नलिखित में से कौन सी स्थिर विनिमय दर प्रणाली नहीं है?

Options :

✗ मुद्राओं का पेगिंग

✗ क्रॉलिंग पेग

✗ मुद्रा बोर्ड

✓ बाजार द्वारा संचालित विनिमय दर

Question Number : 183 Question Id : 1679437719 Question Type : MCQ Option Shuffling : Yes Display Question Number : Yes Single Line Question Option : No Option Orientation : Vertical

Correct : 1 Wrong : 0.25

निम्नलिखित में से कौन सा परिवर्तनीय विनिमय दर प्रणाली का दोष है?

Options :

✗ स्वायत्तता का विशाल स्तर

✓ परिकल्पना की संभावना

✗ स्व-समायोजन

✗ वास्तविक क्रय शक्ति

Adda247

Question Number : 184 Question Id : 1679437720 Question Type : MCQ Option Shuffling : Yes Display Question Number : Yes Single Line Question Option : No Option Orientation : Vertical

Correct : 1 Wrong : 0.25

निम्नलिखित में से कौन सा भारतीय रुपये के अमेरिकी डॉलर के मुकाबले कमजोर होने का कारण हो सकता है, जबकि अन्य चीजें बराबर होंगी?

Options :

✓ विदेशी मुद्रा बाजार में रूपये की आपूर्ति के संबंध में रूपये की मांग में गिरावट आना।

✗ रूपये के मूल्य में अनुमानित वृद्धि।

✗ भारत के भुगतान की अधिशेष देय राशि।

Adda247 GET IT ON Google Play

✖ भारतीय फर्मों के लिए संभावनाओं में सुधार।

Question Number : 185 Question Id : 1679437721 Question Type : MCQ Option Shuffling : Yes Display Question Number : Yes Single Line Question Option : No Option Orientation : Vertical

Correct : 1 Wrong : 0.25

कम विनिमय दर के परिणामस्वरूप क्या होता है:

Options :

✖ विदेशी वस्तुओं की कम मांग

✔ विदेशी वस्तुओं की अधिक मांग

✖ विदेशी विनिमय की कम मांग

✖ विदेशी विनिमय की उच्च आपूर्ति

Question Number : 186 Question Id : 1679437722 Question Type : MCQ Option Shuffling : Yes Display Question Number : Yes Single Line Question Option : No Option Orientation : Vertical

Correct : 1 Wrong : 0.25

किसी भी राष्ट्र के भुगतान खातों के शेष में से निकासी प्रविष्टि निम्नलिखित में से कौन सी है?

Options :

✖ वस्तुओं का निर्यात

✔ पूंजी का निर्यात

✖ सेवाओं का निर्यात

✖ विदेश में एकतरफा हस्तांतरण

Question Number : 187 Question Id : 1679437723 Question Type : MCQ Option Shuffling : Yes Display Question Number : Yes Single Line Question Option : No Option Orientation : Vertical

Correct : 1 Wrong : 0.25

मुक्त लोचपूर्ण विनिमय दर के तहत, किसी भी देश के भुगतान खाते की शेष राशि में घाटे को किसके द्वारा स्वचालित रूप से समायोजित किया जाता है?

Options :

✖ देश की मुद्रा के मूल्य वृद्धि

Adda247 GET IT ON Google Play

✔ देश की मुद्रा का मूल्यह्रास

✖ देश की राष्ट्रीय आय में वृद्धि

✖ देश में मुद्रास्फीति द्वारा

Question Number : 188 Question Id : 1679437724 Question Type : MCQ Option Shuffling : Yes Display Question Number : Yes Single Line Question Option : No Option Orientation : Vertical

Correct : 1 Wrong : 0.25

निम्नलिखित विकल्पों में से कौन सा किसी देश के शेष भुगतान के चालू खाते में सूचीबद्ध नहीं होता हैं?

Options :

✖ वस्तुओं का निर्यात और आयात

✖ विदेश यात्रा

✔ प्रत्यक्ष विदेशी निवेश

✖ निवेश आय

Question Number : 189 Question Id : 1679437725 Question Type : MCQ Option Shuffling : Yes Display Question Number : Yes Single Line Question Option : No Option Orientation : Vertical

Correct : 1 Wrong : 0.25

निम्नलिखित दो अभिकथनों को ध्यानपूर्वक पढ़ें और दिए गए अभिकथनों के संबंध में योग्य विकल्प का चयन करें।

अभिकथन (I): भुगतान शेष (BOP) का चालू खाता धनात्मक या ऋणात्मक हो सकता है।

अभिकथन (II): BOP के चालू खाते के घाटे को BOP के पूंजीगत खाते में एक अधिशेष द्वारा ऑफसेट किया जा सकता है।

Options :

✔ I और II दोनों स्वतंत्र रूप से सत्य हैं।

✖ I असत्य है लेकिन II सत्य है।

✖ I सत्य है लेकिन II असत्य है।

✖ I और II दोनों स्वतंत्र रूप से असत्य हैं।

Question Number : 190 Question Id : 1679437726 Question Type : MCQ Option Shuffling : Yes Display Question Number : Yes Single Line Question Option : No Option Orientation : Vertical

Correct : 1 Wrong : 0.25

अंतर्राष्ट्रीय व्यापार से लाभ का आधार क्या है?

Options :

✗ निरपेक्ष लागत लाभ

✓ तुलनात्मक लागत लाभ

✗ विदेशी विनिमय दर

✗ समान लागत विभिन्नता

Question Number : 191 Question Id : 1679437727 Question Type : MCQ Option Shuffling : Yes Display Question Number : Yes Single Line Question Option : No Option Orientation : Vertical

Correct : 1 Wrong : 0.25

उत्पादन की कम होती अवसर लागत के तहत, अक्ष के मूल बिंदु की ओर उत्पादन संभावना वक्र _____ होगा।

Options :

✗ अवतल

✗ स्थिर

✓ उत्तल

✗ परवलय

Question Number : 192 Question Id : 1679437728 Question Type : MCQ Option Shuffling : Yes Display Question Number : Yes Single Line Question Option : No Option Orientation : Vertical

Correct : 1 Wrong : 0.25

यदि सामग्री इनपुट पर टैरिफ का भारित औसत अंतिम आउटपुट पर टैरिफ से अधिक है, तो टैरिफ की प्रभावी दर _____ होगी।

Options :

✗ धनात्मक

✗ स्थिर

✓ ऋणात्मक

✗ निर्धारित नहीं किया जा सकता

Question Number : 193 Question Id : 1679437729 Question Type : MCQ Option Shuffling : Yes Display Question Number : Yes Single Line Question Option : No Option Orientation : Vertical

Correct : 1 Wrong : 0.25

सी. पी. किंडेलबर्गर के अनुसार, इष्टतम टैरिफ दर जो अधिकतम कल्याण कर सकती है, वह विदेशी देश के प्रस्ताव वक्र की लोच कम हो जाने से _____ है।

Options :

✖ घटती

✖ स्थिर रहती

✖ अमर्याद हो जाती

✔ बढ़ जाती

Question Number : 194 Question Id : 1679437730 Question Type : MCQ Option Shuffling : Yes Display Question Number : Yes Single Line Question Option : No Option Orientation : Vertical

Correct : 1 Wrong : 0.25

निम्नलिखित में से कौन सा मुक्त व्यापार का दोष है?

Options :

✖ खपत का अनुकूलन

✖ आउटपुट को अधिकतम करना

✖ उत्पादन में उन्नत कौशल का अधिग्रहण

✔ एकाधिकार का उद्भव

Question Number : 195 Question Id : 1679437731 Question Type : MCQ Option Shuffling : Yes Display Question Number : Yes Single Line Question Option : No Option Orientation : Vertical

Correct : 1 Wrong : 0.25

IMF की अंतरराष्ट्रीय रिजर्व परिसंपत्ति - स्पेशल ड्राइंग राइट (SDR) का मान 1 अक्टूबर 2016 से पांच मुद्राओं के समूह पर आधारित है, जिसमें _____ शामिल हैं।

Options :

✖ भारतीय रूपया

✔ चीनी रॅन्मिन्बी

✖ ऑस्ट्रेलियाई डॉलर

Adda247 GET IT ON Google Play

✖ संयुक्त अरब अमीरात का दिरहम

Question Number : 196 Question Id : 1679437732 Question Type : MCQ Option Shuffling : Yes Display Question Number : Yes Single Line Question Option : No Option Orientation : Vertical

Correct : 1 Wrong : 0.25

विश्व बैंक समूह की कौन सी संस्था विशेष रूप से निजी क्षेत्र पर केंद्रित है?

Options :

✔ अंतर्राष्ट्रीय वित्त निगम (IFC)

✖ अंतर्राष्ट्रीय विकास संघ (IDA)

✖ अंतर्राष्ट्रीय पुनर्निर्माण और विकास बैंक (IBRD)

✖ बहुपक्षीय निवेश गारंटी एजेंसी (MIGA)

Question Number : 197 Question Id : 1679437733 Question Type : MCQ Option Shuffling : Yes Display Question Number : Yes Single Line Question Option : No Option Orientation : Vertical

Correct : 1 Wrong : 0.25

अप्रैल 2018 के अनुसार विश्व व्यापार संगठन (WTO) के कितने सदस्य हैं?

Options :

✖ 193

✖ 188

✖ 189

✔ 164

Question Number : 198 Question Id : 1679437734 Question Type : MCQ Option Shuffling : Yes Display Question Number : Yes Single Line Question Option : No Option Orientation : Vertical

Correct : 1 Wrong : 0.25

बिना किसी शुल्क लेकर कंपनी के कर्मचारियों को दिया गया एक शेयर _____ कहलाता है।

Options :

✖ स्क्रिप शेयर

✖ प्रारंभिक सार्वजनिक प्रस्ताव (IPO)

✔ स्वीट शेयर

✖ ग्रीनशू विकल्प

Question Number : 199 Question Id : 1679437735 Question Type : MCQ Option Shuffling : Yes Display Question Number : Yes Single Line Question Option : No Option Orientation : Vertical

Correct : 1 Wrong : 0.25

भारतीय शेयर बाजार को नियंत्रित करने के लिए भारतीय प्रतिभूति और विनिमय बोर्ड (SEBI) की एक असांविधिक निकाय के रूप में स्थापना कब की गई थी?

Options :

✖ 1947

✖ 1992

✔ 1988

✖ 1999

Question Number : 200 Question Id : 1679437736 Question Type : MCQ Option Shuffling : Yes Display Question Number : Yes Single Line Question Option : No Option Orientation : Vertical

Correct : 1 Wrong : 0.25

कौन सा सूचकांक बॉम्बे स्टॉक एक्सचेंज लिमिटेड (BSE) का हिस्सा नहीं है?

Options :

✖ सेंसेक्स

✔ एसएंडपी सीएनएक्स - 500

✖ बीएसई-200

✖ डॉलैक्स-100

Subject Related

Group Number :	11
Group Id :	167943172
Group Maximum Duration :	0
Group Minimum Duration :	0
Revisit allowed for view? :	No
Revisit allowed for edit? :	No
Break time:	0
Group Marks:	20

Subject Related

Section Id :	167943231
Section Number :	1
Section type :	Online
Mandatory or Optional:	Mandatory
Number of Questions:	20
Number of Questions to be attempted:	20
Section Marks:	20
Display Number Panel:	Yes
Group All Questions:	No

Sub-Section Number:	1
Sub-Section Id:	167943453
Question Shuffling Allowed :	Yes

Question Number : 201 Question Id : 1679437737 Question Type : MCQ Option Shuffling : Yes Display Question Number : Yes Single Line Question Option : No Option Orientation : Vertical

Correct : 1 Wrong : 0.25

सांख्यिकी को एकवचन में _____ के रूप से परिभाषित किया गया है।

Options :

✗ आंकड़ों की संख्या

✓ आंकड़ों पर प्रयुक्त पद्धति

✗ संख्यात्मक तथ्य

✗ क्रमबद्ध ज्ञान का निकाय

Question Number : 202 Question Id : 1679437738 Question Type : MCQ Option Shuffling : Yes Display Question Number : Yes Single Line Question Option : No Option Orientation : Vertical

Correct : 1 Wrong : 0.25

जर्मन शब्द 'स्टेटिस्टिक' या 'सांख्यिकी' का उपयोग करने वाले पहले व्यक्ति कौन थे?

Options :

✗ लाप्लास

✗ कार्ल गॉस

✓ गॉटफ्राइड एचेनवॉल

Adda247 GET IT ON Google Play

✖ शेक्सपीयर

Question Number : 203 Question Id : 1679437739 Question Type : MCQ Option Shuffling : Yes Display Question Number : Yes Single Line Question Option : No Option Orientation : Vertical

Correct : 1 Wrong : 0.25

आर्थिक आंकड़ों के लिए सांख्यिकीय पद्धतियों के प्रयोग को _____ कहा जाता है।

Options :

✖ वित्तीय सांख्यिकी

✔ अर्थमिति

✖ गणितीय अर्थशास्त्र

✖ प्रायोगिक अर्थशास्त्र

Question Number : 204 Question Id : 1679437740 Question Type : MCQ Option Shuffling : Yes Display Question Number : Yes Single Line Question Option : No Option Orientation : Vertical

Correct : 1 Wrong : 0.25

निम्नलिखित में से कौन सा कथन सत्य नहीं है?

Options :

✖ आर्थिक नियोजन में सांख्यिकीय पद्धतियों का उपयोग किया जाता है।

✖ एंजिल के उपभोग के प्रसिद्ध नियम (1895) को सांख्यिकीय आंकड़ों की मदद से तैयार किया गया है।

✖ सांख्यिकी का ज्ञान विदेशी भाषा या बीजगणित के ज्ञान की तरह है।

✔ सांख्यिकीय पद्धतियां मानवीय गतिविधियां और व्यवहारों से जुड़ी नहीं हैं।

Question Number : 205 Question Id : 1679437741 Question Type : MCQ Option Shuffling : Yes Display Question Number : Yes Single Line Question Option : No Option Orientation : Vertical

Correct : 1 Wrong : 0.25

किस क्षेत्र में सांख्यिकी का उपयोग नहीं किया जाता है?

Options :

✖ माल नियंत्रण

✔ गुणात्मक घटना

✖ विपणन निर्णय

Adda247 GET IT ON Google Play

✖ उत्पादन योजना

Question Number : 206 Question Id : 1679437742 Question Type : MCQ Option Shuffling : Yes Display Question Number : Yes Single Line Question Option : No Option Orientation : Vertical

Correct : 1 Wrong : 0.25

निम्नलिखित दो कथनों को ध्यानपूर्वक पढ़ें और दिए गए कथनों के संबंध में योग्य विकल्प का चयन करें।

अभिकथन (A): यदि समस्या सामाजिक विज्ञान के किसी भी क्षेत्र से संबंधित है, तो प्रासंगिक आंकड़ों को सर्वेक्षण के माध्यम से एकत्रित किया जा सकता है।

अभिकथन (B): यदि समस्या भौतिक या प्राकृतिक विज्ञान से संबंधित है, तो आंकड़ों को प्रयोगों के माध्यम से प्राप्त किया जा सकता है।

Options :

✖ A और B दोनों स्वतंत्र रूप से असत्य हैं

✖ A असत्य है लेकिन B सत्य है

✖ A सत्य है लेकिन B असत्य है

✔ A और B दोनों स्वतंत्र रूप से सत्य हैं

Question Number : 207 Question Id : 1679437743 Question Type : MCQ Option Shuffling : Yes Display Question Number : Yes Single Line Question Option : No Option Orientation : Vertical

Correct : 1 Wrong : 0.25

सांख्यिकीय जांच के संगठन का हिस्सा कौन सा नहीं है?

Options :

✖ जांच का उद्देश्य स्पष्ट करना

✖ प्रश्नावली की रचना

✔ गुणात्मक समस्या का प्रत्यक्ष रूप में अध्ययन करना

✖ आंकड़ों के स्रोतों का निर्णय लेना

Question Number : 208 Question Id : 1679437744 Question Type : MCQ Option Shuffling : Yes Display Question Number : Yes Single Line Question Option : No Option Orientation : Vertical

Correct : 1 Wrong : 0.25

प्राथमिक आँकड़े एकत्रित करने की निम्नलिखित विधियों में से कौन सी प्रश्नों के एक समूह से जुड़ी हुई है जो किसी अन्य व्यक्ति के साथ आमने-सामने की स्थिति में पूछे जाते हैं और भरे जाते हैं?

Options :

Adda247 GET IT ON Google Play

✖ प्रत्यक्ष व्यक्तिगत साक्षात्कार

✖ अप्रत्यक्ष मौखिक साक्षात्कार

✔ अनुसूची

✖ प्रश्नावली

Question Number : 209 Question Id : 1679437745 Question Type : MCQ Option Shuffling : Yes Display Question Number : Yes Single Line Question Option : No Option Orientation : Vertical

Correct : 1 Wrong : 0.25

निम्नलिखित में से कौन सा प्रश्नावली का पूर्व परीक्षण करने से साध्य नहीं होता है?

Options :

✖ अनुक्रियाशील प्रश्नों पर विचार करना

✖ प्रश्नावली की खामियों को खोजना

✖ सूचनार्थियों का अधिक सहयोग प्राप्त करना

✔ सर्वेक्षण की जाने वाली जनसंख्या को पूर्णत: समेकित करना

Question Number : 210 Question Id : 1679437746 Question Type : MCQ Option Shuffling : Yes Display Question Number : Yes Single Line Question Option : No Option Orientation : Vertical

Correct : 1 Wrong : 0.25

अधिकांश सांख्यिकीय विश्लेषण किस पर निर्भर होते हैं?

Options :

✖ प्राथमिक आंकड़ें

✔ द्वितीयक आंकड़ें

✖ तृतीयक आंकड़ें

✖ प्राथमिक और तृतीयक दोनों प्रकार के आंकड़ें

Question Number : 211 Question Id : 1679437747 Question Type : MCQ Option Shuffling : Yes Display Question Number : Yes Single Line Question Option : No Option Orientation : Vertical

Correct : 1 Wrong : 0.25

भारत में पहली जनगणना किस वर्ष आयोजित की गई थी?

Options :

✔ 1872

✖ 1881

✖ 1891

✖ 1951

Question Number : 212 Question Id : 1679437748 Question Type : MCQ Option Shuffling : Yes Display Question Number : Yes Single Line Question Option : No Option Orientation : Vertical

Correct : 1 Wrong : 0.25

निम्नलिखित दो अभिकथनों को ध्यानपूर्वक पढ़ें और दिए गए अभिकथनों के संबंध में योग्य विकल्प का चयन करें।

अभिकथन (A): जनगणना की 'डे फेक्टो' पद्धति के तहत, एक निश्चित रात्रि तय की जाती है जब जनसंख्या गणना को अंतिम रूप दिया जाता है।

अभिकथन (B): भारत में 1941 की जनगणना के बाद, जनगणना की 'डे फेक्टो' पद्धति को छोड़ दिया गया था और 1951 की जनगणना से नई विधि शुरू की गई थी।

Options :

✖ A और B दोनों स्वतंत्र रूप से असत्य हैं।

✖ A असत्य है लेकिन B सत्य है।

✔ A सत्य है लेकिन B असत्य है।

✖ A और B दोनों स्वतंत्र रूप से सत्य हैं।

Question Number : 213 Question Id : 1679437749 Question Type : MCQ Option Shuffling : Yes Display Question Number : Yes Single Line Question Option : No Option Orientation : Vertical

Correct : 1 Wrong : 0.25

भारत में राष्ट्रीय नमूना सर्वेक्षण का पहला दौर कब आयोजित किया गया था?

Options :

✔ 1950

✖ 1973

✖ 1991

Adda247 GET IT ON Google Play

✖ 1999

Question Number : 214 Question Id : 1679437750 Question Type : MCQ Option Shuffling : Yes Display Question Number : Yes Single Line Question Option : No Option Orientation : Vertical

Correct : 1 Wrong : 0.25

निम्नलिखित में से कौन सा स्थानीय औसत है?

Options :

✖ माध्य

✔ बहुलक

✖ ज्यामितीय माध्य

✖ चल औसत

Question Number : 215 Question Id : 1679437751 Question Type : MCQ Option Shuffling : Yes Display Question Number : Yes Single Line Question Option : No Option Orientation : Vertical

Correct : 1 Wrong : 0.25

निम्नलिखित में से किन क्षेत्रों में, ज्यामितीय माध्य का उपयोग नहीं किया जाता है?

Options :

✖ औसत अनुपात और प्रतिशत

✖ सूचकांक संख्याओं का औसत

✖ जहां छोटे सामान को अधिक वजन दिया जाता है और बड़े को कम

✔ एक निश्चित अवधि के दौरान दिए गए मूल्य में तेजी से वृद्धि या कमी होने पर

Question Number : 216 Question Id : 1679437752 Question Type : MCQ Option Shuffling : Yes Display Question Number : Yes Single Line Question Option : No Option Orientation : Vertical

Correct : 1 Wrong : 0.25

निम्नलिखित में से कौन सा कथन हरात्मक माध्य (Harmonic Mean) के बारे में सत्य है?

Options :

✖ यह बेहतर परिणाम देता है जब अपनाए गए साधन अलग-अलग परिणामों के लिए समान होते हैं।

✖ यह कठोर रूप से परिभाषित नहीं है।

✔ जब प्राप्त किए जाने वाले परिणामों के लिए अपनाये जाने वाले माध्यम समान होते हैं तब यह बेहतर परिणाम देता है।

Adda247 GET IT ON Google Play

✖ जब किसी भी श्रृंखला में कोई ऋणात्मक मान होता है तो इसकी गणना नहीं की जा सकती है।

Question Number : 217 Question Id : 1679437753 Question Type : MCQ Option Shuffling : Yes Display Question Number : Yes Single Line Question Option : No Option Orientation : Vertical

Correct : 1 Wrong : 0.25

निम्नलिखित दो अभिकथनों को ध्यानपूर्वक पढ़ें और दिए गए अभिकथनों के संबंध में योग्य विकल्प का चयन करें।

अभिकथन (A): मानक विचलन की तुलना में अत्यधिक वस्तुओं के मूल्य से औसत विचलन कम प्रभावित होता है।

अभिकथन (B): मानक विचलन के तहत, एक श्रृंखला में जो मद है उनका उनके समांतर मध्यक से जो विचलन है उन वर्गों का योग न्यूनतम होता है।

Options :

✔ A और B दोनों स्वतंत्र रूप से सत्य हैं।

✖ A असत्य है लेकिन B सत्य है।

✖ A सत्य है लेकिन B असत्य है।

✖ A और B दोनों स्वतंत्र रूप से असत्य हैं।

Question Number : 218 Question Id : 1679437754 Question Type : MCQ Option Shuffling : Yes Display Question Number : Yes Single Line Question Option : No Option Orientation : Vertical

Correct : 1 Wrong : 0.25

लॉरेंज वक्र और समान वितरण की रेखा के बीच के क्षेत्र को _____ कहा जाता है।

Options :

✖ आर्थिक समानता

✔ गिनी गुणांक

✖ 50% से 100% के बीच की सीमा

✖ वितरण का औसत

Question Number : 219 Question Id : 1679437755 Question Type : MCQ Option Shuffling : Yes Display Question Number : Yes Single Line Question Option : No Option Orientation : Vertical

Correct : 1 Wrong : 0.25

'पतियों और पत्नियों की आयु' के मामले में, सहसंबंध है:

Options :

✖ ऋणात्मक

Adda247 GET IT ON Google Play

✖ शून्य

✖ एक

✔ धनात्मक

Question Number : 220 Question Id : 1679437756 Question Type : MCQ Option Shuffling : Yes Display Question Number : Yes Single Line Question Option : No Option Orientation : Vertical

Correct : 1 Wrong : 0.25

सह-संबंध गुणांक (r) के निम्नलिखित गुणों में से कौन सा गुण गलत है?

Options :

✖ r का मान -1 और +1 के बीच होता है।

✖ r प्रतिगमन गुणांक का ज्यामितीय मध्य होता है।

✔ पैमाने और दोनों चरों के मूल में परिवर्तन से r स्वतंत्र नहीं होता है।

✖ दो चरों के बीच के संबंध का स्तर सममित है।

Subject Related

Group Number :	12
Group Id :	167943173
Group Maximum Duration :	0
Group Minimum Duration :	0
Revisit allowed for view? :	No
Revisit allowed for edit? :	No
Break time:	0
Group Marks:	20

Subject Related

Section Id :	167943232
Section Number :	1
Section type :	Online
Mandatory or Optional:	Mandatory
Number of Questions:	20
Number of Questions to be attempted:	20
Section Marks:	20
Display Number Panel:	Yes
Group All Questions:	No

Adda247 GET IT ON Google Play

Sub-Section Number: 1
Sub-Section Id: 167943454
Question Shuffling Allowed : Yes

Question Number : 221 Question Id : 1679437757 Question Type : MCQ Option Shuffling : Yes Display Question Number : Yes Single Line Question Option : No Option Orientation : Vertical
Correct : 1 Wrong : 0.25

स्पीयरमैन रैंक का सह-संबंध गुणांक _____ होता है।

Options :

✔ मुफ्त वितरण

✖ सामान्य वितरण

✖ पैरामैट्रिक

✖ दो चरों के बीच रैंक का योग करते समय एक होगा

Question Number : 222 Question Id : 1679437758 Question Type : MCQ Option Shuffling : Yes Display Question Number : Yes Single Line Question Option : No Option Orientation : Vertical
Correct : 1 Wrong : 0.25

एक परवलयिक उपनति को अनुकूल करने के लिए प्रयोग की जाने वाली काल श्रेणी विश्लेषण की कौन सी पद्धति का उपयोग किया जाता है?

Options :

✖ फ्रीहैंड

✖ अर्ध-औसत

✖ चल औसत

✔ न्यूनतम वर्ग

Question Number : 223 Question Id : 1679437759 Question Type : MCQ Option Shuffling : Yes Display Question Number : Yes Single Line Question Option : No Option Orientation : Vertical
Correct : 1 Wrong : 0.25

सूचकांक संख्या _____ का मापन करता है।

Options :

✖ संबंधित चरों के एक समूह में सकल परिवर्तन

✖ संबंधित चरों के एक समूह से एकचर सूचकांक

Adda247 GET IT ON Google Play

✔ समयावधि में परिवर्तनों का प्रभाव

✖ एकल इकाई में व्यक्त की गई सभी वस्तुओं का औसत

Question Number : 224 Question Id : 1679437760 Question Type : MCQ Option Shuffling : Yes Display Question Number : Yes Single Line Question Option : No Option Orientation : Vertical

Correct : 1 Wrong : 0.25

भारित समेकित सूचकांक संख्याओं की किस विधि को आदर्श सूचकांक कहा जाता है?

Options :

✖ लासपेरेस

✖ पाशे

✖ केली

✔ फिशर

Question Number : 225 Question Id : 1679437761 Question Type : MCQ Option Shuffling : Yes Display Question Number : Yes Single Line Question Option : No Option Orientation : Vertical

Correct : 1 Wrong : 0.25

भारत के थोक मूल्य सूचकांक (आधार - 2011-12) बास्केट में कच्चे पेट्रोलियम का वजन किसके मूल्य पर आधारित है?

Options :

✔ घरेलू उत्पादन

✖ निवल आयात के लिए समायोजित उत्पादन

✖ सकल व्यापार मूल्य

✖ इसके व्युत्पन्न

Question Number : 226 Question Id : 1679437762 Question Type : MCQ Option Shuffling : Yes Display Question Number : Yes Single Line Question Option : No Option Orientation : Vertical

Correct : 1 Wrong : 0.25

उपभोक्ता मूल्य सूचकांक किस पर आधारित है?

Options :

✔ मूल्य निविदाएं प्राप्त करने के नमूनाकरण पर

Adda247 GET IT ON Google Play

✖ थोक मूल्य पर

✖ औद्योगिक उत्पादन के मूल्य पर

✖ लागत मूल्यों पर

Question Number : 227 Question Id : 1679437763 Question Type : MCQ Option Shuffling : Yes Display Question Number : Yes Single Line Question Option : No Option Orientation : Vertical

Correct : 1 Wrong : 0.25

इंडेक्स ऑफ इंडस्ट्रियल प्रोडक्शन (IIP) _____ में हुए बदलाव को मापता है।

Options :

✖ औद्योगिक उत्पादन का मूल्य

✔ औद्योगिक उत्पादन की मात्रा

✖ औद्योगिक वस्तुओं का खुदरा मूल्य

✖ औद्योगिक वस्तुओं का थोक मूल्य

Question Number : 228 Question Id : 1679437764 Question Type : MCQ Option Shuffling : Yes Display Question Number : Yes Single Line Question Option : No Option Orientation : Vertical

Correct : 1 Wrong : 0.25

निम्नलिखित में से कौन सा सूचकांक संख्याओं का उपयोग नहीं है?

Options :

✖ WPI में परिवर्तन मापना

✖ CPI में परिवर्तनों का मापना

✖ कर्मचारी के महंगाई भत्ता का निर्धारण

✔ वर्तमान राष्ट्रीय आय मापना

Question Number : 229 Question Id : 1679437765 Question Type : MCQ Option Shuffling : Yes Display Question Number : Yes Single Line Question Option : No Option Orientation : Vertical

Correct : 1 Wrong : 0.25

निम्नलिखित दो कथनों को ध्यानपूर्वक पढ़ें और दिए गए कथनों के संबंध में योग्य विकल्प का चयन करें।

कथन (A): सूचकांक संख्याओं को जिसके लिए विशेष रूप से तैयार किया गया था उसे छोड़कर बाकी किसी भी प्रयोजनों के लिए उनका इस्तेमाल किया जा सकता हैं।

कथन (B): इंडेक्स ऑफ इंडस्ट्रियल प्रोडक्शन (IIP) किसी विशेष उद्योग की उत्पादकता को भी माप सकता है।

Options :

✔ A और B दोनों स्वतंत्र रूप से असत्य हैं।

✖ A असत्य है लेकिन B सत्य है।

✖ A सत्य है लेकिन B असत्य है।

✖ A और B दोनों स्वतंत्र रूप से सत्य हैं।

Question Number : 230 Question Id : 1679437766 Question Type : MCQ Option Shuffling : Yes Display Question Number : Yes Single Line Question Option : No Option Orientation : Vertical

Correct : 1 Wrong : 0.25

डेटा के एक सेट पर मुद्रास्फीति के प्रभाव को उनके वास्तविक मूल्यों को सुलझाने और तुलनीय बनाने के लिए उपयोग करने को _____ कहा जाता है।

Options :

✖ स्प्लाइसिंग

✖ बेस शिफ्टिंग

✔ अपस्फीतिकरण

✖ मुद्रास्फीतिकरण

Question Number : 231 Question Id : 1679437767 Question Type : MCQ Option Shuffling : Yes Display Question Number : Yes Single Line Question Option : No Option Orientation : Vertical

Correct : 1 Wrong : 0.25

भारत में 20 वीं शताब्दी के पूर्वार्ध के दौरान अनुमानित वार्षिक कुल वास्तविक उत्पादन _____ था।

Options :

✖ 3 प्रतिशत

✔ 2 प्रतिशत से कम

✖ 3 प्रतिशत से अधिक

Adda247 GET IT ON Google Play

✖ 6 प्रतिशत

Question Number : 232 Question Id : 1679437768 Question Type : MCQ Option Shuffling : Yes Display Question Number : Yes Single Line Question Option : No Option Orientation : Vertical

Correct : 1 Wrong : 0.25

1899 में भारतीय रुपये के संदर्भ में मौजूदा कीमतों के अनुसार भारत की प्रति व्यक्ति आय कितनी थी?

Options :

✔ ₹ 18

✖ ₹ 12

✖ ₹ 40

✖ ₹ 100

Question Number : 233 Question Id : 1679437769 Question Type : MCQ Option Shuffling : Yes Display Question Number : Yes Single Line Question Option : No Option Orientation : Vertical

Correct : 1 Wrong : 0.25

आर्थिक सांख्य शास्त्री एंगस मैडिसन के अनुसार, 1600 से 1870 के दौरान भारतीय अर्थव्यवस्था के प्रति व्यक्ति विकास का प्रतिशत कितना था?

Options :

✖ 0.2

✖ 0.8

✔ कोई प्रति व्यक्ति विकास नहीं था

✖ 3

Question Number : 234 Question Id : 1679437770 Question Type : MCQ Option Shuffling : Yes Display Question Number : Yes Single Line Question Option : No Option Orientation : Vertical

Correct : 1 Wrong : 0.25

निम्नलिखित दो अभिकथनों को ध्यानपूर्वक पढ़ें और दिए गए अभिकथनों के संबंध में योग्य विकल्प का चयन करें।

अभिकथन (A): औपनिवेशिक शासन के दौरान, प्राथमिक उत्पादों का निर्यात करने और ब्रिटिश निर्मित उत्पादों को आयात करने में भारत की क्षमता को बढ़ाना यह आर्थिक परिकल्पना थी।

अभिकथन (B): अंग्रेजों ने पूंजी की कमी को पूरा करने के लिए राजस्व बढ़ाया था।

Options :

✖ A और B दोनों स्वतंत्र रूप से असत्य हैं।

Adda247 GET IT ON Google Play

✖ A असत्य है लेकिन B सत्य है।

✖ A सत्य है लेकिन B असत्य है।

✔ A और B दोनों स्वतंत्र रूप से सत्य हैं।

Question Number : 235 Question Id : 1679437771 Question Type : MCQ Option Shuffling : Yes Display Question Number : Yes Single Line Question Option : No Option Orientation : Vertical

Correct : 1 Wrong : 0.25

आर्थिक सांख्य शास्त्री एंगस मैडिसन के अनुसार, 1870 से 1947 के दौरान भारतीय अर्थव्यवस्था के प्रति व्यक्ति विकास का प्रतिशत कितना था?

Options :

✔ 0.2

✖ शून्य

✖ 0.8

✖ 2

Question Number : 236 Question Id : 1679437772 Question Type : MCQ Option Shuffling : Yes Display Question Number : Yes Single Line Question Option : No Option Orientation : Vertical

Correct : 1 Wrong : 0.25

कौन सी भारतीय पंचवर्षीय योजना स्थिरता और आत्मनिर्भरता को बढ़ावा देने के साथ विकास के विचारों पर विशेष ध्यान देने के लिए गाडगिल रणनीति पर आधारित थी?

Options :

✖ तीसरी

✔ चौथी

✖ पाँचवीं

✖ छठीं

Question Number : 237 Question Id : 1679437773 Question Type : MCQ Option Shuffling : Yes Display Question Number : Yes Single Line Question Option : No Option Orientation : Vertical

Correct : 1 Wrong : 0.25

भारत में 'गरिबी हटाओं' (गरीबी उन्मूलन) का नारा कब दिया गया था?

Options :

Adda247 GET IT ON Google Play

✖ चौथी पंचवर्षीय योजना

✖ पांचवीं पंचवर्षीय योजना

✔ छठीं पंचवर्षीय योजना

✖ आठवीं पंचवर्षीय योजना

Question Number : 238 Question Id : 1679437774 Question Type : MCQ Option Shuffling : Yes Display Question Number : Yes Single Line Question Option : No Option Orientation : Vertical

Correct : 1 Wrong : 0.25

ग्यारहवीं पंचवर्षीय योजना के अंत में किस भारतीय राज्य में ग्रामीण क्षेत्रों में गरीबी रेखा से नीचे होने वाले लोगों का प्रतिशत अधिकतम था?

Options :

✖ ओडिशा

✔ छत्तीसगढ़

✖ बिहार

✖ झारखंड

Question Number : 239 Question Id : 1679437775 Question Type : MCQ Option Shuffling : Yes Display Question Number : Yes Single Line Question Option : No Option Orientation : Vertical

Correct : 1 Wrong : 0.25

भारत सरकार ने पहली बार अर्थव्यवस्था की समाविष्टि के बारे में किस वर्ष में सोचा था?

Options :

✖ 1991-92

✔ 2000-01

✖ 2008-09

✖ 2011-12

Question Number : 240 Question Id : 1679437776 Question Type : MCQ Option Shuffling : Yes Display Question Number : Yes Single Line Question Option : No Option Orientation : Vertical

Correct : 1 Wrong : 0.25

भारत की 7वीं पंचवर्षीय योजना तक योजनाओं का समर्थन करने की वित्तीय रणनीति क्यों गलत थी?

Options :

Adda247 GET IT ON Google Play

✔ पूंजी प्रधान योजनाओं का समर्थन किया गया था

✖ श्रम-केंद्रित योजनाओं का समर्थन किया गया था

✖ सार्वजनिक क्षेत्र के उपक्रमों के लिए कम पूंजी निवेश किया गया था।

✖ नियोजित व्यय पर जोर दिया गया था।

Subject Related

Group Number :	13
Group Id :	167943174
Group Maximum Duration :	0
Group Minimum Duration :	0
Revisit allowed for view? :	No
Revisit allowed for edit? :	No
Break time:	0
Group Marks:	20

Subject Related

Section Id :	167943233
Section Number :	1
Section type :	Online
Mandatory or Optional:	Mandatory
Number of Questions:	20
Number of Questions to be attempted:	20
Section Marks:	20
Display Number Panel:	Yes
Group All Questions:	No

Sub-Section Number:	1
Sub-Section Id:	167943455
Question Shuffling Allowed :	Yes

Question Number : 241 Question Id : 1679437777 Question Type : MCQ Option Shuffling : Yes Display Question Number : Yes Single Line Question Option : No Option Orientation : Vertical

Correct : 1 Wrong : 0.25

निम्नलिखित दो अभिकथनों को ध्यानपूर्वक पढ़ें और दिए गए अभिकथनों के संबंध में योग्य विकल्प का चयन करें।

अभिकथन (A): समय के साथ तेजी से औद्योगिकीकरण के कारण को बढ़ावा देना नियोजन प्रक्रिया के लिए इतना प्रिय हो गया था कि कृषि क्षेत्र पर बहुत ही कम ध्यान दिया गया।

अभिकथन (B): इस तरह की नीति ने हमेशा देश के लिए खाद्य असुरक्षा की स्थिति पैदा की है।

Options :

Adda247 GET IT ON Google Play

✔ A और B दोनों स्वतंत्र रूप से सत्य हैं।

✖ A असत्य है लेकिन B सत्य है।

✖ A सत्य है लेकिन B असत्य है।

✖ A और B दोनों असत्य हैं।

Question Number : 242 Question Id : 1679437778 Question Type : MCQ Option Shuffling : Yes Display Question Number : Yes Single Line Question Option : No Option Orientation : Vertical

Correct : 1 Wrong : 0.25

निम्नलिखित में से कौन सा नीति आयोग का आधिकारिक रूप से निर्धारित कार्य नहीं है?

Options :

✖ सहकारी संघवाद

✖ सहभागी राष्ट्रीय कार्यसूची

✔ केंद्रीकृत नियोजन

✖ मतभेद का समाधान

Question Number : 243 Question Id : 1679437779 Question Type : MCQ Option Shuffling : Yes Display Question Number : Yes Single Line Question Option : No Option Orientation : Vertical

Correct : 1 Wrong : 0.25

2016-17 के लिए चौथे अग्रिम अनुमानों के अनुसार भारत में खाद्यान्नों का उत्पादन क्या था?

Options :

✖ 235.2 मिलियन टन

✖ 255.5 मिलियन टन

✔ 275.7 मिलियन टन

✖ 295.9 मिलियन टन

Question Number : 244 Question Id : 1679437780 Question Type : MCQ Option Shuffling : Yes Display Question Number : Yes Single Line Question Option : No Option Orientation : Vertical

Correct : 1 Wrong : 0.25

भारतीय कृषि में हरित क्रांति के मुख्य वास्तुकार कौन थे?

Adda247 GET IT ON Google Play

Options :

✗ जवाहरलाल नेहरू

✗ वी. आर. कृष्ण अय्यर

✗ वी. कुरियन

✓ एम. एस. स्वामीनाथन

Question Number : 245 Question Id : 1679437781 Question Type : MCQ Option Shuffling : Yes Display Question Number : Yes Single Line Question Option : No Option Orientation : Vertical

Correct : 1 Wrong : 0.25

_____ नकदी फसलों में शामिल नहीं है।

Options :

✗ जूट

✓ मक्का

✗ गन्ना

✗ कपास

Question Number : 246 Question Id : 1679437782 Question Type : MCQ Option Shuffling : Yes Display Question Number : Yes Single Line Question Option : No Option Orientation : Vertical

Correct : 1 Wrong : 0.25

भारत में कृषि का विकास क्यों कम है?

Options :

✓ 50 प्रतिशत से अधिक भारतीय कृषि वर्षा पर निर्भर है।

✗ कुल कृषि आय में पशुधन का हिस्सा केवल 10 प्रतिशत है।

✗ कुल कृषि आय में मत्स्यग्रहण और जलकृषि का हिस्सा केवल 2 प्रतिशत है।

✗ कृषि और संबंधित क्षेत्रों के कुल GVA में फसल का हिस्सा 50 प्रतिशत है।

Question Number : 247 Question Id : 1679437783 Question Type : MCQ Option Shuffling : Yes Display Question Number : Yes Single Line Question Option : No Option Orientation : Vertical

Correct : 1 Wrong : 0.25

निम्नलिखित में से कौन सा जलवायु स्मार्ट कृषि (CSA) नीति का उद्देश्य नहीं है?

Options :

✗ कृषि उत्पादकता और आय में लगातार हो रही वृद्धि

✓ जलवायु परिवर्तन के तहत खाद्य सुरक्षा को रद्द करना

✗ जलवायु परिवर्तन के प्रति अनुकूलता और प्रत्यास्थता का निर्माण करना

✗ जहां संभव हो ग्रीनहाउस गैस उत्सर्जन को कम करना और / या समाप्त करना

Question Number : 248 Question Id : 1679437784 Question Type : MCQ Option Shuffling : Yes Display Question Number : Yes Single Line Question Option : No Option Orientation : Vertical

Correct : 1 Wrong : 0.25

2015 के दौरान भारत में शुरू की गई प्रधान मंत्री मुद्रा (माइक्रो यूनिट्स डेवलपमेंट एंड रिफाइनेंस एजेंसी) योजना के तहत 'शिशु' की ऋण सीमा क्या है?

Options :

✓ ₹ 50 हजार तक

✗ ₹ 10-50 लाख

✗ ₹ 50-100 लाख

✗ ₹ 1 करोड़ और अधिक

Question Number : 249 Question Id : 1679437785 Question Type : MCQ Option Shuffling : Yes Display Question Number : Yes Single Line Question Option : No Option Orientation : Vertical

Correct : 1 Wrong : 0.25

2017-18 के दौरान कौन सा देश भारत का शीर्ष निर्यात भागीदार था?

Options :

✗ यूएई

✗ चीन

✓ संयुक्त राज्य अमेरिका

✗ साउदी अरब

Adda247 GET IT ON Google Play

Question Number : 250 Question Id : 1679437786 Question Type : MCQ Option Shuffling : Yes Display Question Number : Yes Single Line Question Option : No Option Orientation : Vertical

Correct : 1 Wrong : 0.25

निम्नलिखित दो कथन, अभिकथन (A) और कारण (R) को ध्यानपूर्वक पढ़ें और दिए गए कथनों के संबंध में योग्य विकल्प का चयन करें।

अभिकथन (A): 1991 से भारत में शुरू किए गए आर्थिक सुधारों ने निजी क्षेत्र पर अधिक जोर दिया है।

कारण (R): निवेश पर कम लाभ और क्षमता के खराब उपयोग की वजह से सार्वजनिक क्षेत्र में निराशा शुरू हो गई थी।

Options :

✔ A और B दोनों स्वतंत्र रूप से सत्य हैं

✖ A और B दोनों स्वतंत्र रूप से असत्य हैं

✖ A सत्य है लेकिन R असत्य है

✖ A असत्य है लेकिन R सत्य है

Question Number : 251 Question Id : 1679437787 Question Type : MCQ Option Shuffling : Yes Display Question Number : Yes Single Line Question Option : No Option Orientation : Vertical

Correct : 1 Wrong : 0.25

भारत में 23 जुलाई 1991 से आर्थिक सुधार क्यों शुरू किए गए थे?

Options :

✖ आयात को बढ़ाने के लिए

✔ वित्तीय संकट को संतुलित करने के लिए

✖ विदेशी कर्ज में गिरावट लाने के लिए

✖ बेरोजगारी खत्म करने के लिए

Question Number : 252 Question Id : 1679437788 Question Type : MCQ Option Shuffling : Yes Display Question Number : Yes Single Line Question Option : No Option Orientation : Vertical

Correct : 1 Wrong : 0.25

भारत की केंद्र सरकार ने हाल ही में प्रगतिशील दृष्टिकोण शुरू किया और हाल ही में परिवर्तनकारी सुधारों के लिए प्रेरित किया, जिसमें _____ शामिल नहीं है।

Options :

✖ काले धन की जांच करने के उद्देश्य से विमुद्रीकरण

Adda247 GET IT ON Google Play

✖ मुद्रास्फीति की दर को लक्षित करना

✖ आधार अधिनियम को अधिनियमित करना

✔ विदेशी मुद्रा प्रबंधन अधिनियम (FEMA) अधिनियम को अधिनियमित करना

Question Number : 253 Question Id : 1679437789 Question Type : MCQ Option Shuffling : Yes Display Question Number : Yes Single Line Question Option : No Option Orientation : Vertical

Correct : 1 Wrong : 0.25

सुधार अवधि (1991-2017) के दौरान भारत की वार्षिक वास्तविक औसत GDP की विकास दर कितनी थी?

Options :

✖ 3.5 प्रतिशत

✔ 6.6 प्रतिशत

✖ 5.7 प्रतिशत

✖ 8.3 प्रतिशत

Question Number : 254 Question Id : 1679437790 Question Type : MCQ Option Shuffling : Yes Display Question Number : Yes Single Line Question Option : No Option Orientation : Vertical

Correct : 1 Wrong : 0.25

2011-12 के दौरान किस भारतीय राज्य में शहरी क्षेत्रों में गरीबी रेखा से नीचे होने वाले लोगों का प्रतिशत सबसे कम था?

Options :

✖ केरल

✖ पंजाब

✖ तमिलनाडु

✔ हिमाचल प्रदेश

Question Number : 255 Question Id : 1679437791 Question Type : MCQ Option Shuffling : Yes Display Question Number : Yes Single Line Question Option : No Option Orientation : Vertical

Correct : 1 Wrong : 0.25

मई, 2016 को भारत में गरीब परिवारों को क्या प्रदान करने के लिए प्रधान मंत्री उज्ज्वला योजना (PMUY) शुरू की गई है?

Options :

Adda247 GET IT ON Google Play

✔ एलपीजी कनेक्शन

✖ शिशु सुरक्षा

✖ बिजली

✖ पोषण

Question Number : 256 Question Id : 1679437792 Question Type : MCQ Option Shuffling : Yes Display Question Number : Yes Single Line Question Option : No Option Orientation : Vertical

Correct : 1 Wrong : 0.25

निम्नलिखित में से कौन सी चीजें सार्वभौमिक मूल आय (UBI) कल्याण कार्यक्रम के तहत सरकार की ओर से सभी नागरिकों को प्रदान की जाती हैं?

Options :

✖ आवास

✔ एक निश्चित धनराशि

✖ कपड़े

✖ रसोई गैस

Question Number : 257 Question Id : 1679437793 Question Type : MCQ Option Shuffling : Yes Display Question Number : Yes Single Line Question Option : No Option Orientation : Vertical

Correct : 1 Wrong : 0.25

2017-18 के दौरान भारतीय सरकार की ब्याज सहायता योजना के तहत किसानों द्वारा एक वर्ष के भीतर देय रियायती फसल ऋण का कितना लाभ उठाया जा सकता है?

Options :

✖ ₹ 1 लाख तक

✖ ₹ 2 लाख तक

✔ ₹ 3 लाख तक

✖ ₹ 4 लाख तक

Question Number : 258 Question Id : 1679437794 Question Type : MCQ Option Shuffling : Yes Display Question Number : Yes Single Line Question Option : No Option Orientation : Vertical

Adda247 GET IT ON Google Play

Correct : 1 Wrong : 0.25

मई 2018 तक इलेक्ट्रॉनिक नेशनल एग्रीकल्चर मार्केट (e-NAM) पोर्टल पर कितने भारतीय राज्य लाइव थे?

Options :

✖ 8

✔ 16

✖ 24

✖ 29

Question Number : 259 Question Id : 1679437795 Question Type : MCQ Option Shuffling : Yes Display Question Number : Yes Single Line Question Option : No Option Orientation : Vertical

Correct : 1 Wrong : 0.25

भारत का कृषि उत्पादन बाजार समिति (APMC) अधिनियम, 2003 _____ नहीं करता है।

Options :

✖ उपभोक्ताओं को कृषि उपज की प्रत्यक्ष बिक्री की सुविधा प्रदान

✖ अधिसूचित कृषि वस्तुओं की बिक्री पर बाजार शुल्क का एक स्तर प्रदान

✔ कृषि वस्तुओं के उत्पादन, आपूर्ति और वितरण का नियंत्रित

✖ APMC द्वारा अर्जित राजस्व से विपणन आधारभूत संरचना का निर्माण

Adda247

Question Number : 260 Question Id : 1679437796 Question Type : MCQ Option Shuffling : Yes Display Question Number : Yes Single Line Question Option : No Option Orientation : Vertical

Correct : 1 Wrong : 0.25

केंद्रीय बजट 2018-19 के अनुसार कृषि में फसल कटाई मूल्य वृद्धि में किसान निर्माता कंपनियों के लाभ पर कितनी कर कटौती दी गई है?

Options :

✖ 10 प्रतिशत

✖ 40 प्रतिशत

✖ 70 प्रतिशत

✔ 100 प्रतिशत

Adda247 GET IT ON Google Play

Subject Related

Group Number :	14
Group Id :	167943175
Group Maximum Duration :	0
Group Minimum Duration :	0
Revisit allowed for view? :	No
Revisit allowed for edit? :	No
Break time:	0
Group Marks:	20

Subject Related

Section Id :	167943234
Section Number :	1
Section type :	Online
Mandatory or Optional:	Mandatory
Number of Questions:	20
Number of Questions to be attempted:	20
Section Marks:	20
Display Number Panel:	Yes
Group All Questions:	No

Sub-Section Number:	1
Sub-Section Id:	167943456
Question Shuffling Allowed :	Yes

Question Number : 261 Question Id : 1679437797 Question Type : MCQ Option Shuffling : Yes Display Question Number : Yes Single Line Question Option : No Option Orientation : Vertical

Correct : 1 Wrong : 0.25

निम्नलिखित में से कौन से भारतीय राज्यों ने 1994 से 2015 के दौरान फसल विविधीकरण सूचकांक के अनुसार फसल विविधीकरण में बढ़ते मूल्य को प्रदर्शित किया है?

Options :

✗ पंजाब

✗ छत्तीसगढ़

✓ झारखंड

✗ उत्तर प्रदेश

Question Number : 262 Question Id : 1679437798 Question Type : MCQ Option Shuffling : Yes Display Question Number : Yes Single Line Question Option : No Option Orientation : Vertical

Correct : 1 Wrong : 0.25

भारत के किस शहर में नेशनल सेंटर फॉर ऑर्गेनिक फार्मिंग (NCOF) स्थित है?

Options :

Adda247 GET IT ON Google Play

✖ भुवनेश्वर

✖ नागपुर

✖ बैंगलोर

✔ गाज़ियाबाद

Question Number : 263 Question Id : 1679437799 Question Type : MCQ Option Shuffling : Yes Display Question Number : Yes Single Line Question Option : No Option Orientation : Vertical

Correct : 1 Wrong : 0.25

उच्च शिक्षा पर आधारित अखिल भारतीय सर्वेक्षण (2015-16) के अनुसार भारत में उच्च शिक्षा में सकल नामांकन अनुपात (GER) कितना था?

Options :

✖ 6.1 प्रतिशत

✖ 19.2 प्रतिशत

✔ 24.5 प्रतिशत

✖ 46.2 प्रतिशत

Question Number : 264 Question Id : 1679437800 Question Type : MCQ Option Shuffling : Yes Display Question Number : Yes Single Line Question Option : No Option Orientation : Vertical

Correct : 1 Wrong : 0.25

भारत में 'स्मार्ट सिटीज मिशन 2015' के तहत किस भारतीय राज्य में सबसे अधिक स्मार्ट शहर निर्धारित किए गए हैं?

Options :

✔ उत्तर प्रदेश

✖ मध्य प्रदेश

✖ कर्नाटक

✖ महाराष्ट्र

Question Number : 265 Question Id : 1679437801 Question Type : MCQ Option Shuffling : Yes Display Question Number : Yes Single Line Question Option : No Option Orientation : Vertical

Correct : 1 Wrong : 0.25

निम्नलिखित में से कौन सा सतत आर्थिक विकास का सर्वाधिक योग्य अर्थ है?

Options :

Adda247 GET IT ON Google Play

✗ हरित उद्योगों का विकास

✓ भविष्य की पीढियों की आवश्यकताओं की पूर्ति से समझौता किए बिना वर्तमान की आवश्यकताओं को पूरा करना

✗ व्यक्तिगत कल्याण को बढ़ावा देना

✗ मौजूदा समुदायों में सभी लोगों की विविध आवश्यकताओं को पूरा करना

Question Number : 266 Question Id : 1679437802 Question Type : MCQ Option Shuffling : Yes Display Question Number : Yes Single Line Question Option : No Option Orientation : Vertical

Correct : 1 Wrong : 0.25

निम्नलिखित में से कौन से सरकारी कार्यक्रम भारत में जलवायु परिवर्तन के अंतर्गत नहीं आते हैं?

Options :

✗ प्रधान मंत्री कृषि सिंचाई योजना

✗ शून्य प्रभाव, शून्य दोष

✗ स्वच्छ गंगा के लिए राष्ट्रीय मिशन

✓ राष्ट्रीय ग्रामीण आजीविका मिशन

Question Number : 267 Question Id : 1679437803 Question Type : MCQ Option Shuffling : Yes Display Question Number : Yes Single Line Question Option : No Option Orientation : Vertical

Correct : 1 Wrong : 0.25

संयुक्त राष्ट्र के संधारणीय विकास लक्ष्य (SDG) कब लागू किए गए हैं?

Options :

✗ जून 2015

✓ जनवरी 2016

✗ जुलाई 2017

✗ जनवरी 2018

Question Number : 268 Question Id : 1679437804 Question Type : MCQ Option Shuffling : Yes Display Question Number : Yes Single Line Question Option : No Option Orientation : Vertical

Correct : 1 Wrong : 0.25

2011 की जनगणना के अनुसार, 15-59 वर्ष की आयु वर्ग में भारत की जनसंख्या कितनी थी?

Options :

✗ 37 करोड़

✓ 73 करोड़

✗ 82 करोड़

✗ 98 करोड़

Question Number : 269 Question Id : 1679437805 Question Type : MCQ Option Shuffling : Yes Display Question Number : Yes Single Line Question Option : No Option Orientation : Vertical

Correct : 1 Wrong : 0.25

संयुक्त राष्ट्र विकास कार्यक्रम द्वारा तैयार किए गए मानव विकास सूचकांक (HDI) 2015 में भारत की रैंक 131 थी। पाकिस्तान की रैंक कितनी थी?

Options :

✓ 147

✗ 138

✗ 120

✗ 91

Question Number : 270 Question Id : 1679437806 Question Type : MCQ Option Shuffling : Yes Display Question Number : Yes Single Line Question Option : No Option Orientation : Vertical

Correct : 1 Wrong : 0.25

2015 में निम्नलिखित देशों में से किसकी प्रति व्यक्ति सबसे कम सकल राष्ट्रीय आय (GNI) (2011 PPP$) थी?

Options :

✗ भारत

✓ पाकिस्तान

✗ चीन

✗ श्रीलंका

Question Number : 271 Question Id : 1679437807 Question Type : MCQ Option Shuffling : Yes Display Question Number : Yes Single Line Question Option : No Option Orientation : Vertical

Correct : 1 Wrong : 0.25

निम्नलिखित दो अभिकथनों को ध्यानपूर्वक पढ़ें और दिए गए अभिकथनों के संबंध में योग्य विकल्प का चयन करें।

अभिकथन (A): संयुक्त राष्ट्र विकास कार्यक्रम (UNDP) के मानव विकास सूचकांक 2015 के अनुसार भारत में जन्म के समय जीवन की अपेक्षा पाकिस्तान से अधिक थी।

अभिकथन (B): 2015 के दौरान, जन्म के समय पाकिस्तान में जन्म के समय महिला जीवन की अपेक्षा भारत से अधिक थी।

Options :

✗ A और B दोनों स्वतंत्र रूप से सत्य हैं।

✗ A असत्य है, लेकिन B सत्य है।

✓ A सत्य है, लेकिन B असत्य है।

✗ A और B दोनों असत्य हैं।

Question Number : 272 Question Id : 1679437808 Question Type : MCQ Option Shuffling : Yes Display Question Number : Yes Single Line Question Option : No Option Orientation : Vertical

Correct : 1 Wrong : 0.25

UNDP के मानव विकास सूचकांक 2015 के तहत चीन को इनमें से कौन से समूह में रखा गया है?

Options :

✗ बहुत उच्च मानव विकास

✓ उच्च मानव विकास

✗ मध्यम मानव विकास

✗ बहुत कम मानव विकास

Question Number : 273 Question Id : 1679437809 Question Type : MCQ Option Shuffling : Yes Display Question Number : Yes Single Line Question Option : No Option Orientation : Vertical

Correct : 1 Wrong : 0.25

1990-2015 के दौरान चीन का औसत वार्षिक HDI विकास UNDP के अनुसार 1.57 प्रतिशत था। भारत के लिए यह कितना था?

Options :

✗ 1.83 प्रतिशत

✓ 1.52 प्रतिशत

Adda247 GET IT ON Google Play

✖ 1.24 प्रतिशत

✖ 0.82 प्रतिशत

Question Number : 274 Question Id : 1679437810 Question Type : MCQ Option Shuffling : Yes Display Question Number : Yes Single Line Question Option : No Option Orientation : Vertical

Correct : 1 Wrong : 0.25

निम्नलिखित दो अभिकथनों को ध्यानपूर्वक पढ़ें और दिए गए अभिकथनों के संबंध में योग्य विकल्प का चयन करें।

अभिकथन (A): किसी देश के भीतर पूर्णत: समान वितरण से व्यक्तियों या परिवारों के बीच आय वितरण के विचलन की माप को गिनी गुणांक कहा जाता है।

अभिकथन (B): 2010-15 के दौरान, भारत की तुलना में चीन का गिनी गुणांक (आय असमानता) उच्च था।

Options :

✔ A और B दोनों स्वतंत्र रूप से सत्य हैं।

✖ A असत्य है, लेकिन B सत्य है।

✖ A सत्य है, लेकिन B असत्य है।

✖ A और B दोनों असत्य हैं।

Question Number : 275 Question Id : 1679437811 Question Type : MCQ Option Shuffling : Yes Display Question Number : Yes Single Line Question Option : No Option Orientation : Vertical

Correct : 1 Wrong : 0.25

निम्नलिखित में से कौन सा कथन गलत है?

Options :

✖ भारत ने 1991 में आर्थिक सुधार शुरू किए थे।

✖ 2016 में विनिर्माण की भारत की विकास दर पाकिस्तान से अधिक थी।

✖ चीन ने 1978 में आर्थिक सुधार शुरू किए थे।

✔ GDP में भारत का विनिर्माण योगदान पाकिस्तान से कम था।

Question Number : 276 Question Id : 1679437812 Question Type : MCQ Option Shuffling : Yes Display Question Number : Yes Single Line Question Option : No Option Orientation : Vertical

Correct : 1 Wrong : 0.25

2015 के दौरान, पाकिस्तान की तुलना में भारत में महिलाओं द्वारा संसद में प्राप्त की गई सीटों का हिस्सा _____ था।

Options :

✗ अधिक

✓ कम

✗ बराबर

✗ निर्धारित नहीं किया जा सकता।

Question Number : 277 Question Id : 1679437813 Question Type : MCQ Option Shuffling : Yes Display Question Number : Yes Single Line Question Option : No Option Orientation : Vertical

Correct : 1 Wrong : 0.25

2010/2015 के दौरान निम्नलिखित में से किस देश की शहरी जनसंख्या का प्रतिशत उच्चतम था?

Options :

✗ भारत

✓ पाकिस्तान

✗ चीन

✗ बांग्लादेश

Question Number : 278 Question Id : 1679437814 Question Type : MCQ Option Shuffling : Yes Display Question Number : Yes Single Line Question Option : No Option Orientation : Vertical

Correct : 1 Wrong : 0.25

2015 में भारत और चीन के मामले में कुल भूमि क्षेत्र में से वनीय क्षेत्रों का प्रतिशत क्रमशः 23.8 और 22.2 था। पाकिस्तान के लिए प्रतिशत कितना था?

Options :

✓ 1.9

✗ 11.0

✗ 25.4

✗ 72.3

Question Number : 279 Question Id : 1679437815 Question Type : MCQ Option Shuffling : Yes Display Question Number : Yes Single Line Question Option : No Option Orientation : Vertical

Correct : 1 Wrong : 0.25

2016 के दौरान निम्नलिखित में से किन देशों में GDP अधिकतम था?

Options :

✔ भारत

✖ पाकिस्तान

✖ चीन

✖ नेपाल

Question Number : 280 Question Id : 1679437816 Question Type : MCQ Option Shuffling : Yes Display Question Number : Yes Single Line Question Option : No Option Orientation : Vertical

Correct : 1 Wrong : 0.25

2016 के दौरान GDP में क्षेत्रीय योगदान के संदर्भ में भारत, पाकिस्तान और चीन की अर्थव्यवस्थाएं किस पर अधिकतम निर्भर थीं?

Options :

✖ कृषि

✖ उद्योग

✔ सेवाएं

✖ विनिर्माण

Subject Related

Group Number :	15
Group Id :	167943176
Group Maximum Duration :	0
Group Minimum Duration :	180
Revisit allowed for view? :	No
Revisit allowed for edit? :	No
Break time:	0
Group Marks:	20

Subject Related

Section Id :	167943235
Section Number :	1
Section type :	Online
Mandatory or Optional:	Mandatory
Number of Questions:	20

Adda247 GET IT ON Google Play

Number of Questions to be attempted:	20
Section Marks:	20
Display Number Panel:	Yes
Group All Questions:	No

Sub-Section Number:	1
Sub-Section Id:	167943457
Question Shuffling Allowed :	Yes

Question Number : 281 Question Id : 1679437817 Question Type : MCQ Option Shuffling : Yes Display Question Number : Yes Single Line Question Option : No Option Orientation : Vertical

Correct : 1 Wrong : 0.25

_____ की आयु समूह और जोड़ी की गतिविधि के लिए आदर्श है।

Options :

✗ 7 - 8 वर्ष

✗ 1 - 2 वर्ष

✓ 3 - 4 वर्ष

✗ 6 - 7 वर्ष

Question Number : 282 Question Id : 1679437818 Question Type : MCQ Option Shuffling : Yes Display Question Number : Yes Single Line Question Option : No Option Orientation : Vertical

Correct : 1 Wrong : 0.25

1978 में आरंभ किये गए राष्ट्रीय प्रौढ़ शिक्षा कार्यक्रम (NAEP/नेशनल एडल्ट एजुकेशन प्रोग्राम) का उद्देश्य क्या था?

Options :

✓ पढ़ने, लिखने और गणित में कौशल प्रदान करना

✗ ग्रामीण क्षेत्रों में सभी वयस्कों को साक्षर बनाना

✗ सभी महिलाओं को शिक्षा प्रदान करना

✗ दूरस्थ शिक्षा कार्यक्रम आरंभ करना

Question Number : 283 Question Id : 1679437819 Question Type : MCQ Option Shuffling : Yes Display Question Number : Yes Single Line Question Option : No Option Orientation : Vertical

Correct : 1 Wrong : 0.25

दूरस्थ शिक्षा का क्या लाभ है?

Options :

Adda247 GET IT ON Google Play

✗ यह समय बचाता है

✓ यह स्व-शिक्षण को प्रोत्साहित करता है

✗ यह बड़े समूहों के शिक्षण को सक्षम बनाता है

✗ छात्र संयुक्त अध्ययन से लाभ उठा सकते हैं

Question Number : 284 Question Id : 1679437820 Question Type : MCQ Option Shuffling : Yes Display Question Number : Yes Single Line Question Option : No Option Orientation : Vertical

Correct : 1 Wrong : 0.25

एरिक्सन द्वारा मनो-यौन विकास सिद्धांत तीन कारकों को पहचानता है जो _____ नामक व्यक्तित्व का प्रतिनिधित्व करते हैं ।

Options :

✗ पर्यावरण, परिवार, व्यक्तिगत्

✗ विद्यालय , समाज, स्वयं

✓ दैहिक, अहं, सामाजिक

✗ शिक्षा-प्राप्ति, ज्ञान, कौशल

Adda247

Question Number : 285 Question Id : 1679437821 Question Type : MCQ Option Shuffling : Yes Display Question Number : Yes Single Line Question Option : No Option Orientation : Vertical

Correct : 1 Wrong : 0.25

एक श्रेष्ठ लेख या परिच्छेद, जो एक विद्यालय के संदर्भ में वर्णनात्मक उत्तर हो सकता है, चार तत्वों द्वारा वर्णित होता है: आरंभ में मुख्य विचार, विचार की स्पष्टता, अनुक्रम और _____।

Options :

✗ निरंतरता

✗ विराम आदि चिह्न

✗ सामंजस्यता

✓ निष्कर्ष

Question Number : 286 Question Id : 1679437822 Question Type : MCQ Option Shuffling : Yes Display Question Number : Yes Single Line Question Option : No Option Orientation : Vertical

Adda247 GET IT ON Google Play

Correct : 1 Wrong : 0.25

भाषा किसी भी क्षेत्र में एक शक्तिशाली माध्यम है, क्योंकि यह उपयोगकर्ताओं को _____ की क्षमता प्रदान करती है।

Options :

✗ मत अभिव्यक्त करने

✓ राय प्रभावित करने

✗ दूसरों की आलोचना करने

✗ विचार स्पष्ट करने

Question Number : 287 Question Id : 1679437823 Question Type : MCQ Option Shuffling : Yes Display Question Number : Yes Single Line Question Option : No Option Orientation : Vertical

Correct : 1 Wrong : 0.25

"भारत का भविष्य इसकी कक्षाओं में तैयार हो रहा है"। निम्नलिखित में से किस संस्था ने यह अपने एक प्रतिवेदन (रिपोर्ट) में कहा है?

Options :

✗ शिक्षा आयोग

✓ कोठारी आयोग

✗ विश्वविद्यालय अनुदान आयोग

✗ संयुक्त राष्ट्र

Question Number : 288 Question Id : 1679437824 Question Type : MCQ Option Shuffling : Yes Display Question Number : Yes Single Line Question Option : No Option Orientation : Vertical

Correct : 1 Wrong : 0.25

निम्नलिखित में से शिक्षा-प्राप्ति की कौन सी प्रक्रिया आवश्यक रूप से शिक्षकों के नियंत्रण में **नहीं** है?

Options :

✗ व्याख्यान

✓ परियोजना

✗ प्रदर्शन

✗ उपचार

Adda247 GET IT ON Google Play

Question Number : 289 Question Id : 1679437825 Question Type : MCQ Option Shuffling : Yes Display Question Number : Yes Single Line Question Option : No Option Orientation : Vertical

Correct : 1 Wrong : 0.25

शिक्षण-शिक्षा प्राप्ति पद्धति के रूप में निकट परिपथ टेली विज़न (क्लोज़ सर्किट टेली विज़न) का प्रयोग करना तभी उपयोगी होता है जब_____।

Options :

✗ कक्षा में छात्र कम संख्या में हों

✗ कक्षा में बौद्धिक रूप से अशक्त (वीक) छात्रों की संख्या अधिक हो

✓ शिक्षार्थी विभिन्न क्षेत्रों/स्थानों पर हों

✗ यह पुनरावलोकन कक्षा हो

Question Number : 290 Question Id : 1679437826 Question Type : MCQ Option Shuffling : Yes Display Question Number : Yes Single Line Question Option : No Option Orientation : Vertical

Correct : 1 Wrong : 0.25

शब्दकोश क्षमता _____ है।

Options :

✓ शब्दकोश में शब्दों को देखने का व्यवस्थित ढंग

✗ पढ़ने और जानकारी तुरंत प्राप्त करने की क्षमता

✗ दोनों हाथों का दक्षतापूर्वक उपयोग करने की क्षमता

✗ कुशलतापूर्वक विश्वकोश देखने की क्षमता

Question Number : 291 Question Id : 1679437827 Question Type : MCQ Option Shuffling : Yes Display Question Number : Yes Single Line Question Option : No Option Orientation : Vertical

Correct : 1 Wrong : 0.25

वार्तालाप गतिविधि (रोल प्लेइंग) शिक्षण के लिए रंगमंच दृष्टिकोण का एक स्वरूप है जो निम्नलिखित में से किस के विकास में सहायता करती है।

Options :

✓ दूसरों को समझने और छात्रों के प्रति सहानुभूति के विकास में

✗ शब्दावली कौशल और नए शब्दों की वर्तनी के विकास में

✗ भाषा और प्रेरक कौशल (मोटर स्किल) में प्रवाहता

Adda247 GET IT ON Google Play

✖ गर्व और आत्मविश्वास

Question Number : 292 Question Id : 1679437828 Question Type : MCQ Option Shuffling : Yes Display Question Number : Yes Single Line Question Option : No Option Orientation : Vertical

Correct : 1 Wrong : 0.25

विद्यालय के विषयों में चित्रकला इत्यादि से संबंधित कलाओं को एकीकृत करना _____ को विकसित करता है।

Options :

✖ दृष्टिकोण और रंग अवधारणा

✔ दृश्य-स्थान विषयक कौशल और प्रेरक कौशल (मोटर स्किल)

✖ विश्वास और सहयोग

✖ दृश्यता और केंद्रित होना (फ़ोकस)

Question Number : 293 Question Id : 1679437829 Question Type : MCQ Option Shuffling : Yes Display Question Number : Yes Single Line Question Option : No Option Orientation : Vertical

Correct : 1 Wrong : 0.25

टीसीपी/आईपी का क्या अर्थ है?

Options :

✖ ट्रांसलेटर कंट्रोल पेज (अनुवादक नियंत्रण पृष्ठ) / इंटरनेट पेज (इंटरनेट पृष्ठ)

✔ ट्रांसमिशन कंट्रोल प्रोटोकॉल(प्रसारण नियंत्रण संलेख) / इंटरनेट प्रोटोकॉल (इंटरनेट संलेख)

✖ ट्रांस्फ़र कंट्रोल प्रोटोकॉल (अंतरण नियंत्रण संलेख) / इंटरनेट प्रोटोकॉल (इंटरनेट संलेख)

✖ ट्रांसमिशन कंट्रोल प्रोटोकॉल (प्रसारण नियंत्रण संलेख) / इंटरनेट प्रोग्राम (इंटरनेट कार्यक्रम)

Question Number : 294 Question Id : 1679437830 Question Type : MCQ Option Shuffling : Yes Display Question Number : Yes Single Line Question Option : No Option Orientation : Vertical

Correct : 1 Wrong : 0.25

श्रीधर को उन छात्रों की सूची बनाने के लिए कहा गया जो संबंधित कक्षाओं से गायन प्रतियोगिता में भाग लेने के इच्छुक हैं। शिक्षक चाहते हैं कि वह भाग लेने वाले प्रतिभागियों की कुल संख्या भी ज्ञात करे। उस सूत्र का चयन करें जिसका प्रयोग वह ऐसा करने के लिए माइक्रोसॉफ़्ट एक्सेल में करेगा।

Options :

✖ एवरेज (फ़र्स्ट सेल रेफ़रेंस : लास्ट सेल रेफ़रेंस)

Adda247 GET IT ON Google Play

✗ टोटल (फ़र्स्ट सेल रेफ़रेंस : लास्ट सेल रेफ़रेंस)

✓ सम (फ़र्स्ट सेल रेफ़रेंस : लास्ट सेल रेफ़रेंस)

✗ सॉर्ट (फ़र्स्ट सेल रेफ़रेंस : लास्ट सेल रेफ़रेंस)

Question Number : 295 Question Id : 1679437831 Question Type : MCQ Option Shuffling : Yes Display Question Number : Yes Single Line Question Option : No Option Orientation : Vertical

Correct : 1 Wrong : 0.25

निम्नलिखित में से सर्वाधिक संभावित कारण कौन सा है?

पारिस्थितिकीय असंतुलन _____ के परिणामों में से एक है।

Options :

✗ वैश्वीकरण

✗ अत्यधिक कृषि

✓ शहरीकरण

✗ चिकित्सा क्षेत्र में प्रगति

Question Number : 296 Question Id : 1679437832 Question Type : MCQ Option Shuffling : Yes Display Question Number : Yes Single Line Question Option : No Option Orientation : Vertical

Correct : 1 Wrong : 0.25

_____ प्रस्तुत करके उद्देश्य और विश्वसनीयता प्राप्त की जा सकती है।

Options :

✗ निबंध सदृश प्रश्न

✗ कथा कथन

✓ बहु विकल्पी प्रश्न

✗ वर्णनात्मक उत्तर

Question Number : 297 Question Id : 1679437833 Question Type : MCQ Option Shuffling : Yes Display Question Number : Yes Single Line Question Option : No Option Orientation : Vertical

Correct : 1 Wrong : 0.25

एक दौड़ प्रतियोगिता में 15 प्रतियोगियों द्वारा लिये गए समय क्रमश: 73, 74, 72, 73, 72, 76, 75, 75, 75, 71, 78, 76, 77, 79 और 80 सेकंड के रूप में अंकित किये गए। निम्नलिखित विकल्पों में से माध्य, माध्यिका और बहुलक का सही समुच्चय पहचानें।

Options :

✗ 75, 76, 76

✓ 75, 75, 75

✗ 75, 76, 77

✗ 75, 77, 76

Question Number : 298 Question Id : 1679437834 Question Type : MCQ Option Shuffling : Yes Display Question Number : Yes Single Line Question Option : No Option Orientation : Vertical

Correct : 1 Wrong : 0.25

"मडिएस्ट पॉइंट(सर्वाधिक अ-स्पष्ट)" एक प्रभावी प्रकार का _____ है जो पाठ को सुधारने में सहायता करता है।

Options :

✗ परीक्षा नमूना

✓ कक्षा मूल्यांकन तकनीक

✗ मूल्यांकन तकनीक

✗ आइसब्रेकर (परस्पर अपरिचित लोगों को सहज करने की गतिविधि)

Question Number : 299 Question Id : 1679437835 Question Type : MCQ Option Shuffling : Yes Display Question Number : Yes Single Line Question Option : No Option Orientation : Vertical

Correct : 1 Wrong : 0.25

_____ समावेशी शिक्षा के उद्देश्यों में से एक है।

Options :

✗ स्वस्थ वातावरण प्रदान करना

✓ सामान्य और वंचित बच्चों को पारस्परिक लाभ उपलब्ध करवाना

✗ शिक्षकों को सहयोग देना

✗ विशेष शिक्षा आवश्यकताओं के इच्छुक छात्रों को सहयोग देना

Adda247 GET IT ON Google Play

Question Number : 300 Question Id : 1679437836 Question Type : MCQ Option Shuffling : Yes Display Question Number : Yes Single Line Question Option : No Option Orientation : Vertical

Correct : 1 Wrong : 0.25

_____ का निदान किये गए बच्चों को सामान्यत: व्याकुलकारी दिनचर्या का सुझाव नहीं दिया जाता है।

Options :

✗ ADHD(अटेंशन डेफ़िसिट हाइपरऐक्टिविटी डिसॉर्डर/ध्यानाभाव और अतिसक्रियता विकार)

✗ ADD (अटेंशन डेफ़िसिट डिसॉर्डर/ध्यानाभाव विकार)

✓ ऑटिस्टिक स्पेक्ट्रम डिसॉर्डर (स्वलीन वर्णक्रम विकार)

✗ बधिरता

Adda247