DSSSB
Jail Warder

Previous Year Paper
10 Jun, 2024 Shift 2

Test Prime

ALL EXAMS, ONE SUBSCRIPTION

70,000+ Mock Tests

Personalised Report Card

Unlimited Re-Attempt

600+ Exam Covered

Previous Year Papers

500% Refund

IBPS

NABARD

INDIAN RAILWAYS

ATTEMPT FREE MOCK NOW

Adda247 GET IT ON Google Play

GOVT. OF NCT OF DELHI
Delhi Subordinate Services Selection Board
FC-18, Institutional Area, Karkardooma, Delhi – 110092.
www.dsssb.delhigovt.nic.in

Participant ID	
Participant Name	
Test Center Name	
Test Date	10/06/2024
Test Time	12:30 PM - 2:30 PM
Subject	Warder Reserved for male Only

Section : **General intelligence and Reasoning Ability 1**

Q.1 If all the alphabets within each of the four given words are replaced with the immediately next alphabet as per the English alphabetical order , how many letter-clusters thus formed will have at least 1 vowel within them?
JUMP SWIM FAST HIDE

Ans
✔ 1. 2
✘ 2. 3
✘ 3. 1
✘ 4. 4

Question ID : **630680833743**
Option 1 ID : **6306803265852**
Option 2 ID : **6306803265853**
Option 3 ID : **6306803265850**
Option 4 ID : **6306803265851**

Q.2 How many digits are there in the given number-symbol series that are immediately preceded by a symbol and immediately followed by another symbol?
* 8 $ 3 ! 7 ^ 1 @ 4 % 9 * 2 @ 6 % 0 $ 1 & 2

Ans
✘ 1. 5
✔ 2. 10
✘ 3. 8
✘ 4. 12

Question ID : **630680833706**
Option 1 ID : **6306803265704**
Option 2 ID : **6306803265702**
Option 3 ID : **6306803265703**
Option 4 ID : **6306803265705**

Adda247 GET IT ON Google Play

Q.3 Select the option that is related to the fifth set of numbers in the same way as the second set of numbers is related to the first set of numbers, and the fourth set of numbers is related to the third set of numbers.

(7, 8, 9) : (35, 40, 45) :: (11, 12, 13) : (55, 60, 65) :: (16, 17, 18) : ?,

Ans
✗ 1. (75, 85, 90)
✗ 2. (80, 90, 95)
✗ 3. (85, 90, 95)
✓ 4. (80, 85, 90)

Question ID : **630680833852**
Option 1 ID : **6306803266289**
Option 2 ID : **6306803266288**
Option 3 ID : **6306803266287**
Option 4 ID : **6306803266286**

Q.4 Which two numbers should be interchanged to make the given equation correct?

69 - 24 ÷ 2 × 20 + 11 = 5

Ans
✗ 1. 2 and 24
✓ 2. 5 and 20
✗ 3. 24 and 69
✗ 4. 2 and 20

Question ID : **630680833847**
Option 1 ID : **6306803266269**
Option 2 ID : **6306803266267**
Option 3 ID : **6306803266268**
Option 4 ID : **6306803266266**

Q.5 If A denotes '+', B denotes 'x', C denotes '-', and D denotes '÷', then what will be the value of the following equation?

102 C 95 D 19 A 5 B 7 = ?

Ans
✓ 1. 132
✗ 2. 130
✗ 3. 134
✗ 4. 135

Question ID : **630680833845**
Option 1 ID : **6306803266259**
Option 2 ID : **6306803266261**
Option 3 ID : **6306803266260**
Option 4 ID : **6306803266258**

Adda247 GET IT ON Google Play

Q.6 Select the option that is related to the fifth letter cluster in the same way as the second letter cluster is related to the first letter cluster, and the fourth letter cluster is related to the third letter cluster

KJU : PQF :: FRM : UIN :: NHY : ?

Ans
✔ 1. MSB
✘ 2. MSC
✘ 3. NSB
✘ 4. NTB

Question ID : **630680833832**
Option 1 ID : **6306803266206**
Option 2 ID : **6306803266209**
Option 3 ID : **6306803266207**
Option 4 ID : **6306803266208**

Q.7 'N × O' means 'N is the wife of O'

'N + O' means 'N is the husband of O'

'N ÷ O' means 'N is the mother of O'

'N – O' means 'N is the daughter of O'

How is Q related to T in the expression 'Q – R + S ÷ T'?

Ans
✘ 1. Mother
✔ 2. Sister
✘ 3. Wife
✘ 4. Daughter

Question ID : **630680833747**
Option 1 ID : **6306803265869**
Option 2 ID : **6306803265866**
Option 3 ID : **6306803265868**
Option 4 ID : **6306803265867**

Q.8 If the positions of the first and the third digits within each number are interchanged, which of the following will be the hundredth digit of the second-highest number thus formed?

729, 614, 837, 492, 356

Ans
✔ 1. 7
✘ 2. 5
✘ 3. 8
✘ 4. 9

Question ID : **630680833726**
Option 1 ID : **6306803265782**
Option 2 ID : **6306803265785**
Option 3 ID : **6306803265783**
Option 4 ID : **6306803265784**

Adda247 GET IT ON Google Play

Q.9 Select the option that is related to the fifth number in the same way as the second number is related to the first number, and the fourth number is related to the third number.

221 : 17 :: 273 : 21 :: 351 : ?

Ans
✔ 1. 27
✘ 2. 25
✘ 3. 23
✘ 4. 28

Question ID : **630680833850**
Option 1 ID : **6306803266279**
Option 2 ID : **6306803266280**
Option 3 ID : **6306803266278**
Option 4 ID : **6306803266281**

Q.10 Find the missing element in the word pair which is related to the fifth word in the same way as the second word is related to the first word, and the fourth word is related to the third word.

TAME : TEMA :: SPOT : STOP :: PALE : ?

Ans
✘ 1. LAME
✔ 2. PELA
✘ 3. PAEL
✘ 4. PELA

Question ID : **630680833713**
Option 1 ID : **6306803265731**
Option 2 ID : **6306803265730**
Option 3 ID : **6306803265733**
Option 4 ID : **6306803265732**

Q.11 If Kunal's mother is the daughter of Ms. Riya's mother, then how is Ms. Riya related to Kunal?

Ans
✘ 1. Mother's mother
✘ 2. Sister's daughter
✔ 3. Mother's sister
✘ 4. Wife's sister

Question ID : **630680833708**
Option 1 ID : **6306803265710**
Option 2 ID : **6306803265711**
Option 3 ID : **6306803265713**
Option 4 ID : **6306803265712**

Adda247 GET IT ON Google Play

Q.12 Arrange the given words in the alphabetical order.

1. BUTTERFLY
2. BEE
3. BREEZE
4. BUSH
5. BEETLE

Ans
✗ 1. 25314
✓ 2. 25341
✗ 3. 23451
✗ 4. 25413

Question ID : **630680833704**
Option 1 ID : **6306803265695**
Option 2 ID : **6306803265694**
Option 3 ID : **6306803265697**
Option 4 ID : **6306803265696**

Q.13 If lawyer is called doctor, doctor is called Artist, Artist is called teacher, teacher is called engineer, and engineer is called Journalist, who will diagnose illness?

Ans
✗ 1. Teacher
✗ 2. Lawyer
✓ 3. Artist
✗ 4. Doctor

Question ID : **630680833821**
Option 1 ID : **6306803266162**
Option 2 ID : **6306803266165**
Option 3 ID : **6306803266163**
Option 4 ID : **6306803266164**

Q.14 Which number will replace the question mark (?) in the given series?

3, 12, 48, 192, 768, ?

Ans
✗ 1. 3078
✗ 2. 3070
✗ 3. 3074
✓ 4. 3072

Question ID : **630680833848**
Option 1 ID : **6306803266273**
Option 2 ID : **6306803266270**
Option 3 ID : **6306803266272**
Option 4 ID : **6306803266271**

Adda247 GET IT ON Google Play

Q.15 How many symbols are there in the given letter-symbol series that are immediately preceded by a vowel and also immediately followed by a consonant?

O ! R A $ E M P I & U ^ N T

Ans
✗ 1. 5
✓ 2. 2
✗ 3. 3
✗ 4. 1

Question ID : **630680833785**
Option 1 ID : **6306803266018**
Option 2 ID : **6306803266021**
Option 3 ID : **6306803266020**
Option 4 ID : **6306803266019**

Q.16 Select the option that is related to the fifth number in the same way as the second number is related to the first number, and the fourth number is related to the third number:

441 : 9261 :: 361 : 2261 :: 289 : ?

Ans
✓ 1. 4913
✗ 2. 3957
✗ 3. 4326
✗ 4. 3535

Question ID : **630680833811**
Option 1 ID : **6306803266122**
Option 2 ID : **6306803266123**
Option 3 ID : **6306803266124**
Option 4 ID : **6306803266125**

Q.17 Select the option that is related to the fifth word in the same way as the second word is related to the first word, and the fourth word is related to the third word.

Anthropology : Man :: Apiculture : Honeybee :: Astrologer : ?

Ans
✗ 1. Planet
✗ 2. Poems
✓ 3. Future
✗ 4. Plant

Question ID : **630680833792**
Option 1 ID : **6306803266047**
Option 2 ID : **6306803266049**
Option 3 ID : **6306803266048**
Option 4 ID : **6306803266046**

Adda247 GET IT ON Google Play

Q.18 Select the set of numbers that is similar to the following sets.

(1331, 121, 11)

(4096, 256, 16)

Ans
✔ 1. (1728, 144, 12)
✘ 2. (216, 38, 6)
✘ 3. (2197, 196, 13)
✘ 4. (4098, 256, 16)

Question ID : **630680833853**
Option 1 ID : **6306803266291**
Option 2 ID : **6306803266290**
Option 3 ID : **6306803266292**
Option 4 ID : **6306803266293**

Q.19 In a certain code language, if RAIN is coded as 42, FIRE is coded as 38, then what will FISH be coded as?

Ans
✘ 1. 46
✔ 2. 42
✘ 3. 38
✘ 4. 52

Question ID : **630680833780**
Option 1 ID : **6306803265999**
Option 2 ID : **6306803266000**
Option 3 ID : **6306803265998**
Option 4 ID : **6306803266001**

Q.20 Which of the following numbers will replace the question mark (?) in the given series?

20, 12, 2, -10, -24, ?

Ans
✘ 1. -56
✘ 2. -30
✔ 3. -40
✘ 4. -49

Question ID : **630680833729**
Option 1 ID : **6306803265796**
Option 2 ID : **6306803265794**
Option 3 ID : **6306803265795**
Option 4 ID : **6306803265797**

Section : **General intelligence and Reasoning Ability 2**

Adda247 GET IT ON Google Play

Q.1 Find the wrong term in the following letter series based on English alphabetical order.
IS, JT, KR, LV, MW

Ans
✔ 1. KR
✘ 2. JT
✘ 3. MW
✘ 4. IS

Question ID : **630680833720**
Option 1 ID : **6306803265758**
Option 2 ID : **6306803265759**
Option 3 ID : **6306803265761**
Option 4 ID : **6306803265760**

Adda247

Adda247 GET IT ON Google Play

Q.2

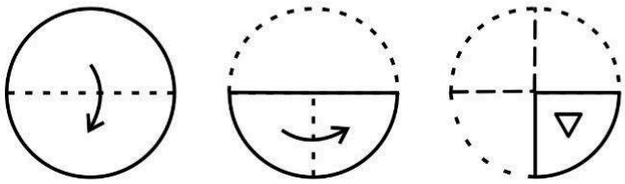

A round sheet of paper is folded along the dotted line successively along the directions shown and is then cut in the last as shown below. How will it appear when unfolded?

Ans

✔ 1.

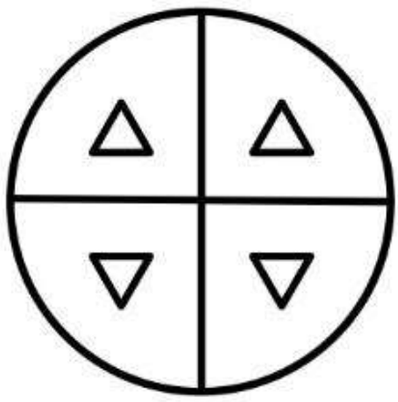

✘ 2.

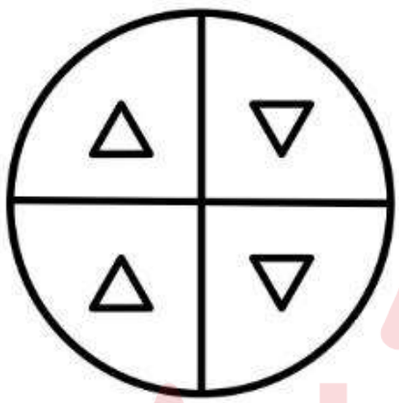

✘ 3.

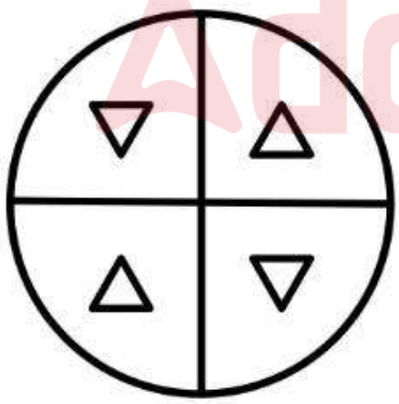

✗ 4. 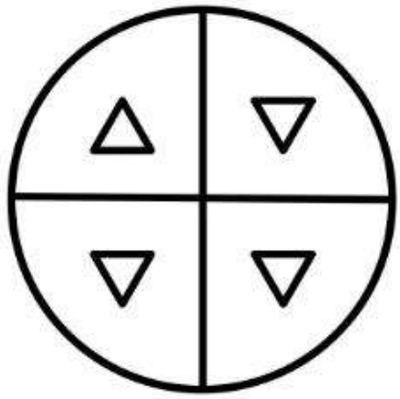

Question ID : **630680833723**
Option 1 ID : **6306803265773**
Option 2 ID : **6306803265770**
Option 3 ID : **6306803265772**
Option 4 ID : **6306803265771**

Q.3 In a hotel, there are five guests - X, Y, Z, W, and V staying on five different floors. The bottommost floor is numbered as 1, and the floor immediately above it is numbered as 2, and so on. X, Y, and Z do not have rooms on floor number 1. V stays on the topmost floor. Y stays on the floor number 3. X does not stay on floor number 2. On which floor number does W stay?

Ans
✗ 1. 4
✗ 2. 3
✗ 3. 2
✓ 4. 1

Question ID : **630680833739**
Option 1 ID : **6306803265835**
Option 2 ID : **6306803265836**
Option 3 ID : **6306803265834**
Option 4 ID : **6306803265837**

Q.4 Six people A, D, G, J, M, and P are sitting on a circular table facing towards the centre. J is to the immediate right of G. Only two persons sit between G and M. M is adjacent to both P and A. J sits third to the right of A. Who is sitting to the immediate right of A?

Ans
✓ 1. D
✗ 2. P
✗ 3. M
✗ 4. G

Question ID : **630680833816**
Option 1 ID : **6306803266142**
Option 2 ID : **6306803266144**
Option 3 ID : **6306803266143**
Option 4 ID : **6306803266145**

Adda247 GET IT ON Google Play

Q.5 Two statements are given, followed by two conclusions numbered I, and II. Assuming the statements to be true, even if they seem to be at variance with commonly known facts, decide which of the conclusions logically follow(s) from the statements.

Statements:
Some writers are poets.
All poets are dreamers.

Conclusions:
I. Some dreamers are writers.
II. All dreamers are poets.

Ans
✗ 1. Only conclusion II follows
✗ 2. Both conclusions I and II follow
✓ 3. Only conclusion I follows
✗ 4. Neither conclusion I nor II follows

Question ID : **630680833749**
Option 1 ID : **6306803265875**
Option 2 ID : **6306803265876**
Option 3 ID : **6306803265874**
Option 4 ID : **6306803265877**

Q.6 Six family members Ava, Liam, Emma, Benjamin, Zoe, and Oliver are seated at a circular table facing towards the centre. Liam is to the immediate left of Oliver, and Ava is second to the left of Liam. Zoe is second to the left of Benjamin. Who sits adjacent to both Oliver and Zoe?

Ans
✗ 1. Ava
✓ 2. Emma
✗ 3. Benjamin
✗ 4. Liam

Question ID : **630680833776**
Option 1 ID : **6306803265983**
Option 2 ID : **6306803265982**
Option 3 ID : **6306803265985**
Option 4 ID : **6306803265984**

Q.7 Four pairs of words are given out of which the words in three pairs have a certain common relationship. Choose the odd pair of words.

Ans
✗ 1. Airport: Pilot
✗ 2. Fire Station: Firefighter
✗ 3. Hospital: Nurse
✓ 4. Bank: Builder

Question ID : **630680833839**
Option 1 ID : **6306803266236**
Option 2 ID : **6306803266235**
Option 3 ID : **6306803266234**
Option 4 ID : **6306803266237**

Adda247 GET IT ON Google Play

Q.8 In a certain code language, if ORANGE is coded as 151811475, HAMMER is coded as 811313518, then what will COFFEE be coded as?

Ans
✗ 1. 3166555
✓ 2. 3156655
✗ 3. 3156556
✗ 4. 3155665

Question ID : **630680833742**
Option 1 ID : **6306803265849**
Option 2 ID : **6306803265846**
Option 3 ID : **6306803265848**
Option 4 ID : **6306803265847**

Q.9 There are 75 boxes kept one above the other. A particular box is selected and its rank from the top is found to be 33rd. Find its rank from the bottom.

Ans
✓ 1. 43rd
✗ 2. 44th
✗ 3. 47th
✗ 4. 42nd

Question ID : **630680833817**
Option 1 ID : **6306803266148**
Option 2 ID : **6306803266147**
Option 3 ID : **6306803266149**
Option 4 ID : **6306803266146**

Q.10 Which of the following number-letter clusters will replace the question mark (?) in the given series to make it logically complete?
D84, F65, H46, J27, ?

Ans
✗ 1. I8
✓ 2. L8
✗ 3. I9
✗ 4. L9

Question ID : **630680833842**
Option 1 ID : **6306803266247**
Option 2 ID : **6306803266246**
Option 3 ID : **6306803266248**
Option 4 ID : **6306803266249**

Adda247 GET IT ON Google Play

Q.11 Six people Alice, Bob, Carol, David, Emily, and Frank are sitting on a circular table facing towards the centre. David sits adjacent to both Alice and Emily. Carol sits to the immediate right of Bob. Alice and Bob are not immediate neighbors. Frank and Alice are not immediate neighbors. Who sits to the immediate left of Bob?

Ans
✗ 1. David
✓ 2. Frank
✗ 3. Alice
✗ 4. Emily

Question ID : **630680833774**
Option 1 ID : **6306803265974**
Option 2 ID : **6306803265975**
Option 3 ID : **6306803265976**
Option 4 ID : **6306803265977**

Q.12 In a class, Advait ranks 16th from the top. Anvi ranks 27th from the bottom. There are 42 students whose ranks are in between Advait's and Anvi's. Find the total number of students in the class.

Ans
✗ 1. 82
✓ 2. 85
✗ 3. 83
✗ 4. 84

Question ID : **630680833738**
Option 1 ID : **6306803265832**
Option 2 ID : **6306803265831**
Option 3 ID : **6306803265833**
Option 4 ID : **6306803265830**

Q.13 Two statements are given, followed by two conclusions numbered I, and II. Assuming the statements to be true, even if they seem to be at variance with commonly known facts, decide which of the conclusions logically follow(s) from the statements.

Statements:
All paintings are artworks.
Some artworks are not sculptures.

Conclusions:
I. Some sculptures are not paintings.
II. All sculptures are artworks.

Ans
✗ 1. Only conclusion I follows
✗ 2. Only conclusion II follows
✗ 3. Both conclusions I and II follow
✓ 4. Neither conclusion I nor II follows

Question ID : **630680833751**
Option 1 ID : **6306803265882**
Option 2 ID : **6306803265883**
Option 3 ID : **6306803265884**
Option 4 ID : **6306803265885**

Adda247 GET IT ON Google Play

Q.14 Four word pairs have been given, out of which three are alike in some manner and one is different. Select the odd word.

Ans
✗ 1. Tense : Relaxed
✗ 2. Clear : Hazy
✗ 3. Simple : Complex
✓ 4. Top : Apex

Question ID : **630680833797**
Option 1 ID : **6306803266068**
Option 2 ID : **6306803266066**
Option 3 ID : **6306803266067**
Option 4 ID : **6306803266069**

Q.15 Based on the alphabetical order, three of the following four are alike in a certain way and thus form a group. Which is the one that does not belong to that group?

(Note: The odd man out is not based on the number of consonants/vowels or their position in the letter cluster)

Ans
✗ 1. HIG
✗ 2. VWU
✗ 3. YZX
✓ 4. FGH

Question ID : **630680833798**
Option 1 ID : **6306803266070**
Option 2 ID : **6306803266072**
Option 3 ID : **6306803266073**
Option 4 ID : **6306803266071**

Q.16 In this question, two statements have been given followed by two conclusions numbered I and II. Assuming that all information in the statements are true, analyze the two conclusions together and determine whether any of them logically and definitely follow(s) from the information given in the statements.

Statement I: Some bottles are bags
Statement II: All the boxes are bags.

Conclusion I: Some bottles are boxes.
Conclusion II: Some boxes are bags.

Ans
✓ 1. Only conclusion II follows
✗ 2. Neither conclusion I nor II follows
✗ 3. Only conclusion I follows
✗ 4. Both conclusions I and II follow

Question ID : **630680833829**
Option 1 ID : **6306803266195**
Option 2 ID : **6306803266197**
Option 3 ID : **6306803266194**
Option 4 ID : **6306803266196**

Adda247 GET IT ON Google Play

Q.17 Four word pairs have been given, out of which three are alike in some manner and one is different. Select the odd word pair.

Ans

✗ 1. Baseball : Ball

✓ 2. Football : Racket

✗ 3. Hockey : Stick

✗ 4. Cricket : Bat

Question ID : **630680833757**
Option 1 ID : **6306803265909**
Option 2 ID : **6306803265906**
Option 3 ID : **6306803265907**
Option 4 ID : **6306803265908**

Q.18 Three of the following four figures are alike in a certain way and thus form a group. Which is the one that does not belong to that group?

Ans

✗ 1. 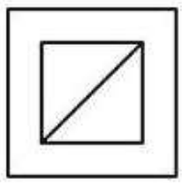

✗ 2. 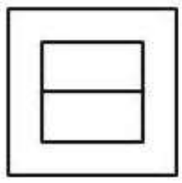

✗ 3. 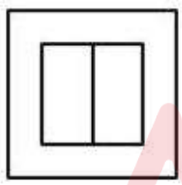

✓ 4. 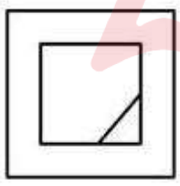

Question ID : **630680833804**
Option 1 ID : **6306803266096**
Option 2 ID : **6306803266095**
Option 3 ID : **6306803266094**
Option 4 ID : **6306803266097**

Adda247 GET IT ON Google Play

Q.19 Select the word-pair in which the two words are related in the same way as the two words of the given word-pair.
Cryptic: Mysterious

Ans
✗ 1. Obsolete: Modern
✗ 2. Thick: Thin
✗ 3. Harsh : Gentle
✓ 4. Fragile: Delicate

Question ID : **630680833835**
Option 1 ID : **6306803266219**
Option 2 ID : **6306803266221**
Option 3 ID : **6306803266220**
Option 4 ID : **6306803266218**

Q.20 Which of the following letter-number cluster will replace the question mark (?) in the given series to make it logically complete?
13U28, ? , 15S32, 16R34, 17Q36

Ans
✗ 1. 14S32
✗ 2. 10T30
✓ 3. 14T30
✗ 4. 12T30

Question ID : **630680833802**
Option 1 ID : **6306803266087**
Option 2 ID : **6306803266086**
Option 3 ID : **6306803266089**
Option 4 ID : **6306803266088**

Section : **General Awareness 1**

Q.1 Digital Health Summit 2023 was organized by Confederate of Indian Industry (CII) and cobranded with Ministry of Health & Family Welfare, at _____.

Ans
✓ 1. Goa
✗ 2. New Delhi
✗ 3. Bengaluru
✗ 4. Chennai

Question ID : **630680831545**
Option 1 ID : **6306803257227**
Option 2 ID : **6306803257225**
Option 3 ID : **6306803257226**
Option 4 ID : **6306803257228**

Adda247 GET IT ON Google Play

Q.2 Read the following about the launch of the first Women Police Station.

A. Ladakh, the Union Territory, has marked a momentous occasion with the establishment of it's first-ever women police station.

B. This significant step is aimed at empowering women and ensuring their safety.

Identify the CORRECT statement/statements. (July 2023)

Ans
✔ 1. Both A and B
✘ 2. Only A
✘ 3. Only B
✘ 4. Neither A nor B

Question ID : **630680831461**
Option 1 ID : **6306803256891**
Option 2 ID : **6306803256889**
Option 3 ID : **6306803256890**
Option 4 ID : **6306803256892**

Q.3 Which Indian institute is partnering with Reliance Jio for the introduction of the 'Bharat GPT' program in December 2023?

Ans
✘ 1. Indian Institute of Science, Bengaluru
✘ 2. Indian Institute of Astrophysics, Bengaluru
✔ 3. Indian Institute of Technology-Bombay
✘ 4. National Institute of Technology, Tiruchirappalli

Question ID : **630680831346**
Option 1 ID : **6306803256430**
Option 2 ID : **6306803256429**
Option 3 ID : **6306803256431**
Option 4 ID : **6306803256432**

Q.4 Females have _____ copies of X chromosome.

Ans
✘ 1. Five
✘ 2. Four
✘ 3. Three
✔ 4. Two

Question ID : **630680831492**
Option 1 ID : **6306803257013**
Option 2 ID : **6306803257014**
Option 3 ID : **6306803257015**
Option 4 ID : **6306803257016**

Adda247 GET IT ON Google Play

Q.5 _____ reproduction of the algae is by fragmentation.

Ans
✗ 1. Sexual
✓ 2. Vegetative
✗ 3. Solaris
✗ 4. Asexual

Question ID : **630680831571**
Option 1 ID : **6306803257331**
Option 2 ID : **6306803257330**
Option 3 ID : **6306803257332**
Option 4 ID : **6306803257329**

Q.6 Which of the following is a 4th degree of honour award in India?

Ans
✗ 1. Padma Vibhushan
✗ 2. Bharat Ratna
✗ 3. Padma Bhushan
✓ 4. Padma Shri

Question ID : **630680831435**
Option 1 ID : **6306803256786**
Option 2 ID : **6306803256785**
Option 3 ID : **6306803256787**
Option 4 ID : **6306803256788**

Q.7 Which among the following is the gel-like fluid inside the cell and is the medium for chemical reaction?

Ans
✗ 1. Nucleus
✓ 2. Cytoplasm
✗ 3. Nucleolus
✗ 4. Cell membrane

Question ID : **630680831413**
Option 1 ID : **6306803256698**
Option 2 ID : **6306803256699**
Option 3 ID : **6306803256700**
Option 4 ID : **6306803256697**

Adda247

Adda247 GET IT ON Google Play

Q.8 Which of the following is the official language of Uttarakhand?

Ans
✗ 1. Assamese
✗ 2. Bengali
✓ 3. Hindi
✗ 4. Telegu

Question ID : **630680831477**
Option 1 ID : **6306803256956**
Option 2 ID : **6306803256953**
Option 3 ID : **6306803256955**
Option 4 ID : **6306803256954**

Q.9 In which year was Tamil declared as one of the Classical Languages of India?

Ans
✗ 1. 2005
✓ 2. 2004
✗ 3. 2006
✗ 4. 2007

Question ID : **630680831516**
Option 1 ID : **6306803257110**
Option 2 ID : **6306803257109**
Option 3 ID : **6306803257111**
Option 4 ID : **6306803257112**

Q.10 Read the following about the importance of Vitamin C.

A. Vitamin C is an essential micronutrient and an antioxidant.

B. It gives protection against infections.

Identify the INCORRECT statement/statements.

Ans
✗ 1. Both A and B
✓ 2. Neither A nor B
✗ 3. Only A
✗ 4. Only B

Question ID : **630680831494**
Option 1 ID : **6306803257023**
Option 2 ID : **6306803257024**
Option 3 ID : **6306803257021**
Option 4 ID : **6306803257022**

Adda247 GET IT ON Google Play

Q.11 A group of researchers found a new wasp species in the state of _____. (January 2023)

Ans
✗ 1. Meghalaya
✗ 2. Maharashtra
✓ 3. Karnataka
✗ 4. Assam

Question ID : **630680831419**
Option 1 ID : **6306803256724**
Option 2 ID : **6306803256722**
Option 3 ID : **6306803256721**
Option 4 ID : **6306803256723**

Q.12 In March 2023, World bank announced to provide 2 complimentary loans of 500 million USD each to support India's which health mission?

Ans
✓ 1. Pradhan Mantri-Ayushman Bharat Health Infrastructure Mission.
✗ 2. Aam Aadmi Bima Mission
✗ 3. National Rural Health Mission
✗ 4. West Bengal Health Scheme

Question ID : **630680831305**
Option 1 ID : **6306803256265**
Option 2 ID : **6306803256266**
Option 3 ID : **6306803256267**
Option 4 ID : **6306803256268**

Q.13 Pradhan Mantri Garib Kalyan Ann Yojana (PMGKAY) is an integrated food security scheme launched by the Central Government of India in January _____. (January 2023)

Ans
✗ 1. 2003
✗ 2. 1993
✓ 3. 2023
✗ 4. 2013

Question ID : **630680831502**
Option 1 ID : **6306803257054**
Option 2 ID : **6306803257053**
Option 3 ID : **6306803257056**
Option 4 ID : **6306803257055**

Adda247 GET IT ON Google Play

Q.14 _____ is NOT a renewable natural resource.

Ans
- ✗ 1. Water
- ✗ 2. Wind
- ✗ 3. Forest
- ✓ 4. Minerals

Question ID : **630680831496**
Option 1 ID : **6306803257031**
Option 2 ID : **6306803257030**
Option 3 ID : **6306803257029**
Option 4 ID : **6306803257032**

Q.15 Which among the following is a famous festival of Bihar, India?

Ans
- ✓ 1. Chhath Puja
- ✗ 2. Gudi Padva
- ✗ 3. Onam
- ✗ 4. Ugadi

Question ID : **630680831399**
Option 1 ID : **6306803256642**
Option 2 ID : **6306803256643**
Option 3 ID : **6306803256644**
Option 4 ID : **6306803256641**

Q.16 India's remarkable rise to _____ place in the Climate Change Performance Index (CCPI) is fuelled by its outstanding performance in renewable energy and low greenhouse gas emissions. (December 2023)

Ans
- ✗ 1. 5th
- ✗ 2. 6th
- ✗ 3. 8th
- ✓ 4. 7th

Question ID : **630680831420**
Option 1 ID : **6306803256725**
Option 2 ID : **6306803256726**
Option 3 ID : **6306803256728**
Option 4 ID : **6306803256727**

Adda247

Adda247 GET IT ON Google Play

Q.17 During which festival do people fly kites to celebrate the arrival of spring and mark the end of the winter season in Northern India?

Ans
✗ 1. Bihu
✗ 2. Onam
✗ 3. Ugadi
✓ 4. Makar Sankranti

Question ID : **630680831358**
Option 1 ID : **6306803256478**
Option 2 ID : **6306803256479**
Option 3 ID : **6306803256480**
Option 4 ID : **6306803256477**

Q.18 Read the following about the responsibilities of Public Health.
A. Tracking disease outbreaks and vaccinating communities to avoid the spread of disease.
B. Advocating for laws to keep people safe, including smoke-free indoor air and seatbelts.
Identify the CORRECT statement/statements.

Ans
✗ 1. Neither A nor B
✗ 2. Only B
✓ 3. Both A and B
✗ 4. Only A

Question ID : **630680831455**
Option 1 ID : **6306803256868**
Option 2 ID : **6306803256866**
Option 3 ID : **6306803256867**
Option 4 ID : **6306803256865**

Q.19 The Ministry of Minority Affairs (MoMA) during the year 2023, has conceptualized the Pradhan Mantri Virasat Ka Samvardhan (PM VIKAS) Scheme, that subsumed/converged _____ existing schemes of the Ministry.

Ans
✗ 1. 9
✓ 2. 5
✗ 3. 7
✗ 4. 15

Question ID : **630680831543**
Option 1 ID : **6306803257219**
Option 2 ID : **6306803257217**
Option 3 ID : **6306803257218**
Option 4 ID : **6306803257220**

Adda247 GET IT ON Google Play

Q.20 Who's autobiography is "Playing It My Way," providing insights into his illustrious cricketing career and personal life?

Ans
✗ 1. Rahul Dravid
✓ 2. Sachin Tendulkar
✗ 3. Virender Sehwag
✗ 4. Virat Kohli

Question ID : **630680831354**
Option 1 ID : **6306803256463**
Option 2 ID : **6306803256461**
Option 3 ID : **6306803256464**
Option 4 ID : **6306803256462**

Section : **General Awareness 2**

Q.1 Out of the given states, which of the following has the least population of slums as per the Census of 2011?

Ans
✗ 1. Orissa
✗ 2. Haryana
✓ 3. Gujarat
✗ 4. Punjab

Question ID : **630680831525**
Option 1 ID : **6306803257145**
Option 2 ID : **6306803257147**
Option 3 ID : **6306803257146**
Option 4 ID : **6306803257148**

Q.2 Which physical region is primarily responsible for the rain shadow effect in India?

Ans
✗ 1. Bay of Bengal
✗ 2. Indian Ocean
✓ 3. Western Ghats
✗ 4. Eastern Ghats

Question ID : **630680831363**
Option 1 ID : **6306803256497**
Option 2 ID : **6306803256498**
Option 3 ID : **6306803256499**
Option 4 ID : **6306803256500**

Adda247 GET IT ON Google Play

Q.3 In Indian political system, the_____ is the constitutional head of the executive of the Union of India.

Ans
✗ 1. Council of Ministers
✗ 2. Vice President
✓ 3. President
✗ 4. Prime Minister

Question ID : **630680831450**
Option 1 ID : **6306803256845**
Option 2 ID : **6306803256848**
Option 3 ID : **6306803256847**
Option 4 ID : **6306803256846**

Q.4 The first phase, called the House Listing and Housing Census was conducted between April and September, _____ across the country.

Ans
✗ 1. 2013
✗ 2. 1995
✗ 3. 1984
✓ 4. 2010

Question ID : **630680831564**
Option 1 ID : **6306803257304**
Option 2 ID : **6306803257302**
Option 3 ID : **6306803257301**
Option 4 ID : **6306803257303**

Q.5 Which of the following athletes secured a silver medal in the decathlon event at the Asian Games 2023?

Ans
✗ 1. Virat Kohli
✗ 2. Jora Singh
✓ 3. Tejaswin Shankar
✗ 4. Neeraj Chopra

Question ID : **630680831378**
Option 1 ID : **6306803256558**
Option 2 ID : **6306803256560**
Option 3 ID : **6306803256559**
Option 4 ID : **6306803256557**

Q.6 From which of the following Constitutions has the political part of the Indian Constitution been drawn?

Ans
✓ 1. British
✗ 2. Irish
✗ 3. French
✗ 4. American

Question ID : **630680831486**
Option 1 ID : **6306803256992**
Option 2 ID : **6306803256990**
Option 3 ID : **6306803256991**
Option 4 ID : **6306803256989**

Adda247 GET IT ON Google Play

Q.7 Who was the revolutionary figure recognized for participating in the Kakori Conspiracy, the Mainpuri Conspiracy, and his affiliation with the Hindustan Socialist Republican Association (HSRA)in British India?

Ans
✗ 1. Mahatma Gandhi
✗ 2. Bhagat Singh
✓ 3. Ashfaqullah Khan
✗ 4. Sardar Vallabhbhai Bhai Patel

Question ID : **630680831391**
Option 1 ID : **6306803256611**
Option 2 ID : **6306803256609**
Option 3 ID : **6306803256610**
Option 4 ID : **6306803256612**

Q.8 Which economic indicator is considered to be one of the most accurate leading indicators, surveying consumers about their attitudes toward the economy and perceptions of economic activity?

Ans
✗ 1. Durable Goods Orders
✗ 2. Yield Curve
✓ 3. Consumer Confidence Index
✗ 4. Company Performance

Question ID : **630680831349**
Option 1 ID : **6306803256441**
Option 2 ID : **6306803256442**
Option 3 ID : **6306803256444**
Option 4 ID : **6306803256443**

Q.9 Indian freedom fighter Bhagat Singh was executed for his involvement in which anti-colonial incident against British rule?

Ans
✗ 1. The Chauri Chaura incident
✗ 2. The Jallianwala Bagh massacre
✗ 3. The Kakori Conspiracy
✓ 4. The Lahore Conspiracy

Question ID : **630680831390**
Option 1 ID : **6306803256608**
Option 2 ID : **6306803256607**
Option 3 ID : **6306803256606**
Option 4 ID : **6306803256605**

Adda247 GET IT ON Google Play

Q.10 Which of the following articles of the Indian Constitution cannot be suspended?

Ans
✗ 1. 18 and 19
✗ 2. 23 and 24
✓ 3. 20 and 21
✗ 4. 22 and 23

Question ID : **630680831447**
Option 1 ID : **6306803256833**
Option 2 ID : **6306803256836**
Option 3 ID : **6306803256834**
Option 4 ID : **6306803256835**

Q.11 Who established the Mughal Empire in India?

Ans
✗ 1. Aurangzeb
✓ 2. Babur
✗ 3. Akbar
✗ 4. Shah Jahan

Question ID : **630680831513**
Option 1 ID : **6306803257099**
Option 2 ID : **6306803257100**
Option 3 ID : **6306803257097**
Option 4 ID : **6306803257098**

Q.12 Which of the following regions in India is known for its unique biodiversity hotspot, housing a variety of flora and fauna, including the endangered Great Indian Rhinoceros?

Ans
✓ 1. Eastern Himalayas
✗ 2. Western Coastal Plains
✗ 3. Thar Desert
✗ 4. Sundarbans

Question ID : **630680831362**
Option 1 ID : **6306803256496**
Option 2 ID : **6306803256494**
Option 3 ID : **6306803256495**
Option 4 ID : **6306803256493**

Adda247 GET IT ON Google Play

Q.13 Under which article of the Indian Constitution is the requirement of presenting the Annual Financial Statement, commonly referred to as the Budget Statement, specified?

Ans
✗ 1. Article 10
✗ 2. Article 370
✗ 3. Article 377
✓ 4. Article 112

Question ID : **630680831308**
Option 1 ID : **6306803256277**
Option 2 ID : **6306803256279**
Option 3 ID : **6306803256280**
Option 4 ID : **6306803256278**

Q.14 Which river originates from the Amarkantak Plateau in Madhya Pradesh and flows through the states of Madhya Pradesh, Maharashtra, and Gujarat before draining into the Arabian Sea?

Ans
✗ 1. Ganges
✗ 2. Yamuna
✓ 3. Narmada
✗ 4. Godavari

Question ID : **630680831401**
Option 1 ID : **6306803256651**
Option 2 ID : **6306803256652**
Option 3 ID : **6306803256649**
Option 4 ID : **6306803256650**

Q.15 The confluence of the Alaknanda and Bhagirathi rivers forms which major river in India?

Ans
✗ 1. Krishna
✓ 2. Ganges
✗ 3. Godavari
✗ 4. Yamuna

Question ID : **630680831361**
Option 1 ID : **6306803256492**
Option 2 ID : **6306803256489**
Option 3 ID : **6306803256491**
Option 4 ID : **6306803256490**

Adda247 GET IT ON Google Play

Q.16 Which ruler of the Delhi Sultanate is credited with the construction of the Tughlaqabad Fort in Delhi?

Ans
✗ 1. Muhammad bin Tughlaq
✗ 2. Alauddin Khilji
✓ 3. Ghiyasuddin Tughluq
✗ 4. Balban

Question ID : **630680831312**
Option 1 ID : **6306803256295**
Option 2 ID : **6306803256296**
Option 3 ID : **6306803256294**
Option 4 ID : **6306803256293**

Q.17 Who among the following chairs the State Planning Board in India?

Ans
✗ 1. Home Minister
✗ 2. President
✗ 3. Governor
✓ 4. Chief Minister

Question ID : **630680831329**
Option 1 ID : **6306803256363**
Option 2 ID : **6306803256364**
Option 3 ID : **6306803256361**
Option 4 ID : **6306803256362**

Q.18 Which of the following is NOT a commercial bank?

Ans
✓ 1. Reserve Bank of India
✗ 2. State Bank of India
✗ 3. Punjab National Bank
✗ 4. Bank of Maharashtra

Question ID : **630680831427**
Option 1 ID : **6306803256753**
Option 2 ID : **6306803256754**
Option 3 ID : **6306803256755**
Option 4 ID : **6306803256756**

Adda247 GET IT ON Google Play

Q.19 Who among the following was awarded the Major Dhyan Chand Khel Ratna award in 2023 for their outstanding performance in Sports?

Ans
✗ 1. PV Sindhu
✓ 2. Chirag Shetty
✗ 3. Neeraj Chopra
✗ 4. Virat Kohli

Question ID : **630680831297**
Option 1 ID : **6306803256233**
Option 2 ID : **6306803256235**
Option 3 ID : **6306803256234**
Option 4 ID : **6306803256236**

Q.20 Which constitutional body is responsible for making recommendations on the distribution of net proceeds of taxes between the Union and the States of India?

Ans
✗ 1. Planning Commission
✗ 2. Union Public Service Commission
✗ 3. National Commission for Scheduled Castes
✓ 4. Finance Commission

Question ID : **630680831328**
Option 1 ID : **6306803256359**
Option 2 ID : **6306803256358**
Option 3 ID : **6306803256360**
Option 4 ID : **6306803256357**

Section : **Arithmetical and Numerical Ability 1**

Q.1 What will be the greatest four digit number which can be completely divided by 12, 16, 18 and 20?

Ans
✗ 1. 9800
✗ 2. 9540
✗ 3. 9660
✓ 4. 9360

Question ID : **630680835803**
Option 1 ID : **6306803273984**
Option 2 ID : **6306803273985**
Option 3 ID : **6306803273983**
Option 4 ID : **6306803273982**

Adda247 GET IT ON Google Play

Q.2 Find the rate of interest if the difference between C.I and S.I on ₹ 44,000, compounded annually, for 2 years is ₹ 110.

Ans
✗ 1. 10%
✗ 2. 3%
✓ 3. 5%
✗ 4. 4%

Question ID : **630680835593**
Option 1 ID : **6306803273145**
Option 2 ID : **6306803273143**
Option 3 ID : **6306803273144**
Option 4 ID : **6306803273142**

Q.3 The product of two co-prime numbers is 899. What will be the LCM of the two numbers?

Ans
✓ 1. 899
✗ 2. 564
✗ 3. 0
✗ 4. 1

Question ID : **630680835720**
Option 1 ID : **6306803273651**
Option 2 ID : **6306803273653**
Option 3 ID : **6306803273652**
Option 4 ID : **6306803273650**

Q.4 Neeraj bought a tractor in 2019 for Rs. 4,50,000. If the value of the tractor depreciates by 20% each year, then find its worth in the year 2022.

Ans
✗ 1. Rs.224866
✓ 2. Rs.230400
✗ 3. Rs.254268
✗ 4. Rs.245782

Question ID : **630680835754**
Option 1 ID : **6306803273786**
Option 2 ID : **6306803273787**
Option 3 ID : **6306803273789**
Option 4 ID : **6306803273788**

Q.5

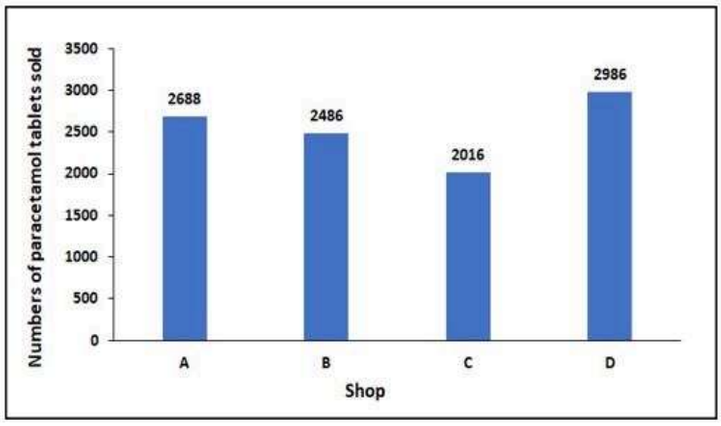

The bar graph below shows the number of paracetamol tablets sold by four different medical shops A, B, C, and D. What is the ratio of paracetamol tablets sold by store A to the paracetamol tablets sold by store C?

Ans
✗ 1. 3 : 5
✗ 2. 5 : 3
✗ 3. 3 : 2
✓ 4. 4 : 3

Question ID : **630680835597**
Option 1 ID : **6306803273160**
Option 2 ID : **6306803273161**
Option 3 ID : **6306803273158**
Option 4 ID : **6306803273159**

Q.6 Suraj allows a discount of 15% on a book whose marked price is ₹100. What is the cost price so that the profit is 25%?

Ans
✓ 1. Rs. 68
✗ 2. Rs. 67
✗ 3. Rs. 70
✗ 4. Rs. 69

Question ID : **630680835695**
Option 1 ID : **6306803273551**
Option 2 ID : **6306803273550**
Option 3 ID : **6306803273553**
Option 4 ID : **6306803273552**

Adda247 GET IT ON Google Play

Q.7

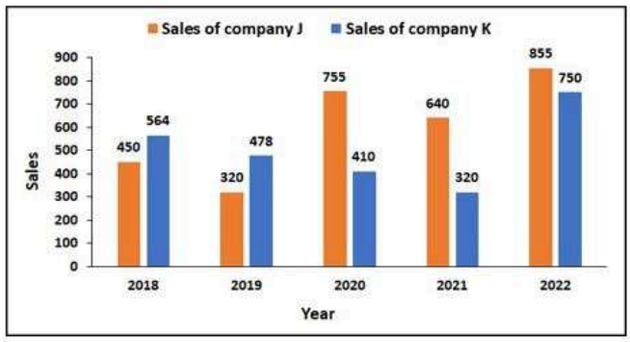

The following bar graph shows the sales of two companies J and K in the last five years. Consider A1 to be the average sales of the company J in all the five years. Consider A2 to be the difference between the total sales of companies J and K in all the five years. What will be the approximate value of $\frac{A2}{A1}$?

Ans

✗ 1. 0.5

✓ 2. 0.8

✗ 3. 0.6

✗ 4. 0.7

Question ID : **630680835678**
Option 1 ID : **6306803273482**
Option 2 ID : **6306803273485**
Option 3 ID : **6306803273483**
Option 4 ID : **6306803273484**

Q.8 Simran visited two shops. Shop A was offering a flat 30% discount on an item. Shop B was offering two successive discounts of 20% and 10% on the same item. Which shop should Simran buy the item from?

Ans

✗ 1. Data insufficient

✗ 2. Shop B

✓ 3. Shop A

✗ 4. Both are the same.

Question ID : **630680835696**
Option 1 ID : **6306803273557**
Option 2 ID : **6306803273555**
Option 3 ID : **6306803273554**
Option 4 ID : **6306803273556**

Adda247 GET IT ON Google Play

Q.9 The sum of cubes of n natural number is 23409. Find the value of n.

Ans
✗ 1. 19
✗ 2. 15
✗ 3. 16
✓ 4. 17

Question ID : **630680835600**
Option 1 ID : **6306803273173**
Option 2 ID : **6306803273170**
Option 3 ID : **6306803273171**
Option 4 ID : **6306803273172**

Q.10 Find the approximate value of $\sqrt{\sqrt[3]{0.000512}}$

Ans
✓ 1. 0.28
✗ 2. 0.66
✗ 3. 0.32
✗ 4. 0.15

Question ID : **630680835605**
Option 1 ID : **6306803273190**
Option 2 ID : **6306803273193**
Option 3 ID : **6306803273191**
Option 4 ID : **6306803273192**

Q.11 Nixon has three pieces of wood of length 216 m, 180 m, and 168 m. If he wants to cut all the wood into equal planks, what is the greatest possible length of each plank?

Ans
✓ 1. 12 m
✗ 2. 14 m
✗ 3. 18 m
✗ 4. 8 m

Question ID : **630680835683**
Option 1 ID : **6306803273503**
Option 2 ID : **6306803273504**
Option 3 ID : **6306803273505**
Option 4 ID : **6306803273502**

Adda247 GET IT ON Google Play

Q.12 Which of the following numbers is divisible by 15?

Ans
✗ 1. 4570
✗ 2. 4205
✗ 3. 5315
✓ 4. 3810

Question ID : **630680835679**
Option 1 ID : **6306803273489**
Option 2 ID : **6306803273488**
Option 3 ID : **6306803273487**
Option 4 ID : **6306803273486**

Q.13 $(5.8)^3 - (4.8)^3$ is equal to :

Ans
✗ 1. 68.62
✓ 2. 84.52
✗ 3. 54.85
✗ 4. 92.54

Question ID : **630680835765**
Option 1 ID : **6306803273831**
Option 2 ID : **6306803273832**
Option 3 ID : **6306803273830**
Option 4 ID : **6306803273833**

Q.14 The average of 15 numbers is 32.2. If 10 numbers of average x are added to them, then the average of all the numbers increases by one. Find the value of x.

Ans
✗ 1. 33.2
✓ 2. 34.7
✗ 3. 39.6
✗ 4. 31.5

Question ID : **630680835588**
Option 1 ID : **6306803273124**
Option 2 ID : **6306803273123**
Option 3 ID : **6306803273125**
Option 4 ID : **6306803273122**

Adda247 GET IT ON Google Play

Q.15 Find the average of the squares of numbers between 2 and 8.

Ans
✗ 1. 26
✗ 2. 24
✓ 3. 27
✗ 4. 29

Question ID : **630680835547**
Option 1 ID : **6306803272958**
Option 2 ID : **6306803272959**
Option 3 ID : **6306803272960**
Option 4 ID : **6306803272961**

Q.16 In a mixture of 66 litres, the ratio (by volume) of milk and water is 2: 1. If X litres of water is added to the mixture, the ratio of milk and water becomes 11: 10. What is the value of X?

Ans
✗ 1. 14
✓ 2. 18
✗ 3. 10
✗ 4. 20

Question ID : **630680835549**
Option 1 ID : **6306803272966**
Option 2 ID : **6306803272969**
Option 3 ID : **6306803272967**
Option 4 ID : **6306803272968**

Q.17 What will be the compound interest on a sum of ₹ 2200 for 2 years at the rate of 20% per annum when the interest is compounded yearly?

Ans
✗ 1. ₹ 986
✓ 2. ₹ 968
✗ 3. ₹ 988
✗ 4. ₹ 966

Question ID : **630680835552**
Option 1 ID : **6306803272980**
Option 2 ID : **6306803272978**
Option 3 ID : **6306803272979**
Option 4 ID : **6306803272981**

Adda247 GET IT ON Google Play

Q.18

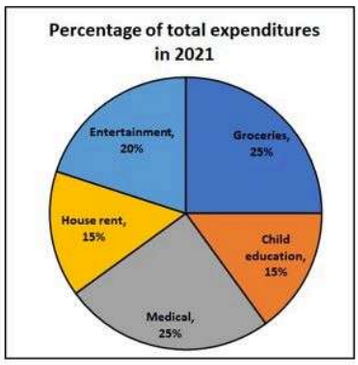

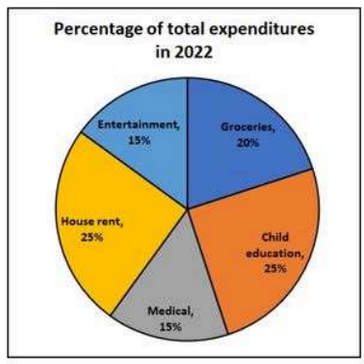

The pie charts given below show percentage of expenditures of a family under different heads in the years 2021 and 2022. Under which of these heads did the percentage of expenditures increase from 2021 to 2022?

Ans
✗ 1. Child education and medical
✓ 2. Child education and house rent
✗ 3. House rent and groceries
✗ 4. Medical and entertainment

Question ID : **630680835755**
Option 1 ID : **6306803273793**
Option 2 ID : **6306803273790**
Option 3 ID : **6306803273791**
Option 4 ID : **6306803273792**

Q.19 Find the value of $9.8 \div 1.4 + \left(\frac{1}{9}\right) \times 5.4$.

Ans
✗ 1. 3.6
✗ 2. 6.4
✓ 3. 7.6
✗ 4. 5.4

Question ID : **630680835642**
Option 1 ID : **6306803273340**
Option 2 ID : **6306803273339**
Option 3 ID : **6306803273338**
Option 4 ID : **6306803273341**

Adda247 GET IT ON Google Play

Q.20

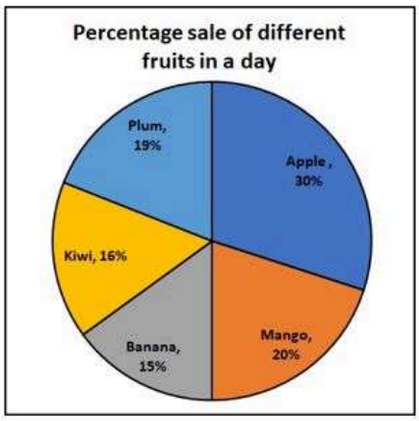

The pie chart given below shows the sale of different fruits in a day by Akbar. Find the difference between sales of mangoes and kiwis if a total of 1550 kg of fruits were sold in a day.

Ans

✗ 1. 58 kg

✓ 2. 62 kg

✗ 3. 68 kg

✗ 4. 65 kg

Question ID : **630680835676**
Option 1 ID : **6306803273474**
Option 2 ID : **6306803273475**
Option 3 ID : **6306803273477**
Option 4 ID : **6306803273476**

Section : **Arithmetical and Numerical Ability 2**

Q.1 If the selling price of an item becomes six times of what it actually is, the nominal profit becomes seven times of what it actually is. Find the actual profit percentage.

Ans

✗ 1. 300%

✓ 2. 500%

✗ 3. 100%

✗ 4. 250%

Question ID : **630680835774**
Option 1 ID : **6306803273868**
Option 2 ID : **6306803273869**
Option 3 ID : **6306803273866**
Option 4 ID : **6306803273867**

Adda247 GET IT ON Google Play

Q.2 In an election between two candidates, Dipam got 7200 of the total valid votes. If the number of valid votes received by Rakesh is 25%, find the total number of valid votes polled.

Ans
✗ 1. 12500
✗ 2. 28800
✓ 3. 9600
✗ 4. 18600

Question ID : **630680835767**
Option 1 ID : **6306803273839**
Option 2 ID : **6306803273841**
Option 3 ID : **6306803273838**
Option 4 ID : **6306803273840**

Q.3 A tank is filled in 3 hours by three pipes A, B and C. The pipe C is thrice as fast as B and B is four times as fast as A. How much time will pipe A alone take to fill the tank?

Ans
✗ 1. 53 hours
✓ 2. 51 hours
✗ 3. 52 hours
✗ 4. 50 hours

Question ID : **630680835702**
Option 1 ID : **6306803273581**
Option 2 ID : **6306803273579**
Option 3 ID : **6306803273580**
Option 4 ID : **6306803273578**

Q.4 5 men or 10 women earn ₹ 16,500 in a day. How much will 15 women and 5 men earn in one day?

Ans
✗ 1. ₹ 40,500
✗ 2. ₹ 35,550
✗ 3. ₹ 42,600
✓ 4. ₹ 41,250

Question ID : **630680835621**
Option 1 ID : **6306803273255**
Option 2 ID : **6306803273256**
Option 3 ID : **6306803273254**
Option 4 ID : **6306803273257**

Adda247 GET IT ON Google Play

Q.5 By travelling in a car, Yuvraj can cover a certain distance in 80 minutes at a speed of 96 km/hr. At what approximate speed should Yuvraj travel if he has to cover the same distance in 45 minutes?

Ans
✗ 1. 195.8 km/hr
✗ 2. 185.4 km/hr
✓ 3. 170.7 km/hr
✗ 4. 200 km/hr

Question ID : **630680835825**
Option 1 ID : **6306803274072**
Option 2 ID : **6306803274071**
Option 3 ID : **6306803274070**
Option 4 ID : **6306803274073**

Q.6 In a circular race of 1600 m, Farukh and Simba start from the same point and at the same time with speeds of 9 m/s and 5 m/s respectively. Find after how much time they will meet again for the first time on the track if they are running in the same direction.

Ans
✗ 1. 200 sec
✗ 2. 300 sec
✓ 3. 400 sec
✗ 4. 500 sec

Question ID : **630680835704**
Option 1 ID : **6306803273586**
Option 2 ID : **6306803273587**
Option 3 ID : **6306803273588**
Option 4 ID : **6306803273589**

Q.7 Suppose two successive increases of 30% each is equivalent to a single increase of y%, and two successive decreases of 30% each is equivalent to a single decrease of z%. Approximately by what percent is y more than z?

Ans
✗ 1. 38%
✗ 2. 41%
✗ 3. 30%
✓ 4. 35%

Question ID : **630680835691**
Option 1 ID : **6306803273536**
Option 2 ID : **6306803273537**
Option 3 ID : **6306803273534**
Option 4 ID : **6306803273535**

Adda247 GET IT ON Google Play

Q.8 The first, second, and third numbers of a proportion are 77, 63, and 121. What is the 4th number?

Ans
✔ 1. 99
✘ 2. 55
✘ 3. 66
✘ 4. 77

Question ID : **630680835618**
Option 1 ID : **6306803273242**
Option 2 ID : **6306803273244**
Option 3 ID : **6306803273243**
Option 4 ID : **6306803273245**

Q.9 Laxman and Bipin start running on a circular track having a length of 660 meters from the same point simultaneously and in the same direction with speeds of 6 m/s and 12 m/s respectively. After how much time from the start will they meet again at the starting point?

Ans
✘ 1. 55 sec
✘ 2. 95 sec
✔ 3. 110 sec
✘ 4. 78 sec

Question ID : **630680835824**
Option 1 ID : **6306803274066**
Option 2 ID : **6306803274068**
Option 3 ID : **6306803274069**
Option 4 ID : **6306803274067**

Q.10 If the price of wheat increases by 18%, then by approximately what percentage should Mona reduce the consumption of wheat so that expenses on wheat remains unchanged?

Ans
✔ 1. 15.25%
✘ 2. 18.4%
✘ 3. 14.75%
✘ 4. 16.8%

Question ID : **630680835810**
Option 1 ID : **6306803274011**
Option 2 ID : **6306803274012**
Option 3 ID : **6306803274010**
Option 4 ID : **6306803274013**

Adda247 GET IT ON Google Play

Q.11 Pankaj bought a pair of shoes and sold them for Rs. 5852. If he thus incurred a loss of 24%, find the cost price of the pair of shoes.

Ans
✗ 1. Rs. 7070
✗ 2. Rs. 7007
✗ 3. Rs. 7000
✓ 4. Rs. 7700

Question ID : **630680835773**
Option 1 ID : **6306803273862**
Option 2 ID : **6306803273865**
Option 3 ID : **6306803273863**
Option 4 ID : **6306803273864**

Q.12 What time will it take for a sum of ₹ 660 to become an amount of ₹ 726 at 2.5% p.a simple interest?

Ans
✗ 1. 3 years
✗ 2. 1 year
✓ 3. 4 years
✗ 4. 2 years

Question ID : **630680835591**
Option 1 ID : **6306803273134**
Option 2 ID : **6306803273136**
Option 3 ID : **6306803273137**
Option 4 ID : **6306803273135**

Q.13 Pasha borrows Rs. 52000 from Laila for a period of four years. What will be the rate of simple interest if Pasha has to pay an interest of Rs. 20800 at the end of four years?

Ans
✗ 1. 14%
✗ 2. 12%
✗ 3. 16%
✓ 4. 10%

Question ID : **630680835751**
Option 1 ID : **6306803273776**
Option 2 ID : **6306803273775**
Option 3 ID : **6306803273777**
Option 4 ID : **6306803273774**

Adda247 GET IT ON Google Play

Q.14 In an election, three candidates contested. The first candidate got 30% votes and the second got 34% votes. If the total number of votes polled was 17,000, find the number of votes got by the 3rd candidate.

Ans
✗ 1. 6420
✗ 2. 6310
✗ 3. 6620
✓ 4. 6120

Question ID : **630680835647**
Option 1 ID : **6306803273360**
Option 2 ID : **6306803273359**
Option 3 ID : **6306803273358**
Option 4 ID : **6306803273361**

Q.15 If 66% of A = $\frac{3}{5}$ of B, then find A: B.

Ans
✗ 1. 14 : 17
✗ 2. 10 : 13
✓ 3. 10 : 11
✗ 4. 5 : 7

Question ID : **630680835569**
Option 1 ID : **6306803273049**
Option 2 ID : **6306803273047**
Option 3 ID : **6306803273048**
Option 4 ID : **6306803273046**

Q.16 If 5p = 6q = 8r, then find the value of p : q : r

Ans
✗ 1. 12 : 10 : 16
✓ 2. 24 : 20 : 15
✗ 3. 15 : 18 : 22
✗ 4. 24 : 28 : 15

Question ID : **630680835777**
Option 1 ID : **6306803273880**
Option 2 ID : **6306803273881**
Option 3 ID : **6306803273878**
Option 4 ID : **6306803273879**

Adda247 GET IT ON Google Play

Q.17 12 taps having the same size, fill a tank in 36 minutes. If four taps go out of order, how long would the remaining taps take to fill the tank?

Ans
✔ 1. 54 mins
✘ 2. 288 mins
✘ 3. 36 mins
✘ 4. 24 mins

Question ID : **630680835740**
Option 1 ID : **6306803273732**
Option 2 ID : **6306803273733**
Option 3 ID : **6306803273731**
Option 4 ID : **6306803273730**

Q.18 Two trains with lengths 117 m and 126 m respectively are moving towards each other. Their speeds are 13 m/s and 14 m/s. What will be the time needed by the trains to cross each other?

Ans
✘ 1. 13 seconds
✘ 2. 11 seconds
✘ 3. 7 seconds
✔ 4. 9 seconds

Question ID : **630680835786**
Option 1 ID : **6306803273917**
Option 2 ID : **6306803273916**
Option 3 ID : **6306803273914**
Option 4 ID : **6306803273915**

Q.19 Rachit bought a pen for Rs. 2650 and sold it to Fahad. If Rachit earned a profit of 38%, at what price did Fahad buy it?

Ans
✘ 1. Rs.3442
✔ 2. Rs.3657
✘ 3. Rs.3185
✘ 4. Rs.3526

Question ID : **630680835813**
Option 1 ID : **6306803274024**
Option 2 ID : **6306803274025**
Option 3 ID : **6306803274023**
Option 4 ID : **6306803274022**

Adda247 GET IT ON Google Play

Q.20 A sum is divided between Ram and Shilpa in the ratio of 3 : 5. If Ram's share is ₹42,000, find the total amount.

Ans
✗ 1. ₹ 1,32,000
✗ 2. ₹ 1,14,000
✗ 3. ₹ 1,10,000
✓ 4. ₹ 1,12,000

Question ID : **630680835659**
Option 1 ID : **6306803273406**
Option 2 ID : **6306803273408**
Option 3 ID : **6306803273409**
Option 4 ID : **6306803273407**

Section : **Test of English Language and Comprehension 1**

Q.1 Choose the idiom/phrase that can substitute the highlighted group of words meaningfully.

Don't worry about not getting this job, honey—as **the end of one situation is often followed by the start of a new one**.

Ans
✓ 1. One door closes, another opens
✗ 2. Armchair critic
✗ 3. Pierced one's heart
✗ 4. Run out of steam

Question ID : **630680834006**
Option 1 ID : **6306803266899**
Option 2 ID : **6306803266900**
Option 3 ID : **6306803266898**
Option 4 ID : **6306803266901**

Q.2 Choose the word that can substitute the given group of words.

Someone who destroys religious images

Ans
✓ 1. Iconoclast
✗ 2. Iconolatry
✗ 3. Ignorant
✗ 4. Polytheist

Question ID : **630680834081**
Option 1 ID : **6306803267187**
Option 2 ID : **6306803267186**
Option 3 ID : **6306803267188**
Option 4 ID : **6306803267189**

Adda247 GET IT ON Google Play

Q.3 The question below consists of a set of labelled sentences. Out of the four options given, select the most logical order of the sentences to form a coherent paragraph.

P. Sacred groves are the tracts of virgin forest that were left untouched by the local inhabitants, harbour rich biodiversity, and are protected by the local people due to their cultural and religious beliefs and taboo that the deities reside in them.

Q. Ethno-botanical exploration in biosphere reserve of central India was based on traditional knowledge of tribes.

R. The man is using plants in various ways since existence of his life on the earth.

S. They use it in many ways including worshipping gods and goddess for the protection and betterment of human life

Ans
✗ 1. SPQR
✗ 2. RQSP
✗ 3. RSPQ
✓ 4. QPRS

Question ID : **630680834205**
Option 1 ID : **6306803267659**
Option 2 ID : **6306803267660**
Option 3 ID : **6306803267658**
Option 4 ID : **6306803267661**

Q.4 Improve the underlined part of the sentence. Choose 'No improvement' as an answer if the sentence is grammatically correct.
During <u>next few years</u>, I developed new mathematical techniques.

Ans
✗ 1. an next few years
✗ 2. a next few years
✓ 3. the next few years
✗ 4. No improvement

Question ID : **630680834240**
Option 1 ID : **6306803267792**
Option 2 ID : **6306803267790**
Option 3 ID : **6306803267791**
Option 4 ID : **6306803267793**

Q.5 Choose the word that means the same as the given word.

Easily

Ans
✓ 1. Indefatigably
✗ 2. Assiduously
✗ 3. Thoroughly
✗ 4. Adeptly

Question ID : **630680834094**
Option 1 ID : **6306803267234**
Option 2 ID : **6306803267235**
Option 3 ID : **6306803267236**
Option 4 ID : **6306803267237**

Adda247 GET IT ON Google Play

Q.6 Improve the underlined part of the sentence. Choose 'No improvement' as an answer if the sentence is grammatically correct.

She wore a golden and a black colour embroidered suit.

Ans
✗ 1. wore a golden and an black
✗ 2. wore the golden and a black
✗ 3. No improvement
✓ 4. wore a golden and black

Question ID : **630680833989**
Option 1 ID : **6306803266835**
Option 2 ID : **6306803266836**
Option 3 ID : **6306803266837**
Option 4 ID : **6306803266834**

Q.7 A sentence has been given with a blank to be filled with an appropriate option. Choose the correct alternative.

He is a true gentleman _____ his airs and elegance, and he will take it all in good part, _____ you treat him like a man and not a lion.

Ans
✗ 1. in spite of, yet
✗ 2. despite of, whether
✓ 3. despite, if
✗ 4. in spite of, either

Question ID : **630680833986**
Option 1 ID : **6306803266822**
Option 2 ID : **6306803266823**
Option 3 ID : **6306803266825**
Option 4 ID : **6306803266824**

Q.8 Improve the underlined part of the sentence. Choose 'No improvement' as an answer if the sentence is grammatically correct.

Don't leave the tap runs and waste water.

Ans
✗ 1. tap ran
✓ 2. tap running
✗ 3. No improvement
✗ 4. tap run

Question ID : **630680834075**
Option 1 ID : **6306803267164**
Option 2 ID : **6306803267162**
Option 3 ID : **6306803267165**
Option 4 ID : **6306803267163**

Adda247 GET IT ON Google Play

Q.9 Improve the underlined part of the sentence. Choose 'No improvement' as an answer if the sentence is grammatically correct.

The Ganga river system serves as vital source of water for irrigation, drinking, and industrial purposes.

Ans
✔ 1. The Ganga river system serves as a
✘ 2. Ganga river system serves as a
✘ 3. The Ganga river system serves as an
✘ 4. No improvement

Question ID : **630680834241**
Option 1 ID : **6306803267794**
Option 2 ID : **6306803267795**
Option 3 ID : **6306803267796**
Option 4 ID : **6306803267797**

Q.10 Improve the underlined part of the sentence. Choose 'No improvement' as an answer if the sentence is grammatically correct.

She goes to a Icon Garden sometime in the evening.

Ans
✔ 1. the Icon Garden sometime in the
✘ 2. an Icon Garden sometime in the
✘ 3. No improvement
✘ 4. a Icon Garden sometime in an

Question ID : **630680833988**
Option 1 ID : **6306803266832**
Option 2 ID : **6306803266831**
Option 3 ID : **6306803266833**
Option 4 ID : **6306803266830**

Q.11 A sentence has been given with a blank to be filled with an appropriate option. Choose the correct alternative.
_____ Wednesday, the victim's 15-year-old son was using his phone when he received a call _____ an unknown number.

Ans
✔ 1. On, from
✘ 2. At, for
✘ 3. In, of
✘ 4. Into, with

Question ID : **630680834236**
Option 1 ID : **6306803267774**
Option 2 ID : **6306803267776**
Option 3 ID : **6306803267775**
Option 4 ID : **6306803267777**

Adda247 GET IT ON Google Play

Q.12 Choose the word that can substitute the given group of words.

A person who strongly and unfairly dislikes other people, ideas, etc.

Ans
✔ 1. Bigot
✘ 2. Fugitive
✘ 3. Polyglot
✘ 4. Introvert

Question ID : **630680834165**
Option 1 ID : **6306803267508**
Option 2 ID : **6306803267509**
Option 3 ID : **6306803267506**
Option 4 ID : **6306803267507**

Q.13 A sentence has been given with a blank to be filled with an appropriate option. Choose the correct alternative.
The 8.1 per cent interest rate was recommended _____ the CBT after its meeting in Guwahati _____ the chairmanship of union minister of labour.

Ans
✘ 1. with, in
✘ 2. along, about
✔ 3. by, under
✘ 4. through, upon

Question ID : **630680834110**
Option 1 ID : **6306803267294**
Option 2 ID : **6306803267297**
Option 3 ID : **6306803267296**
Option 4 ID : **6306803267295**

Q.14 Improve the underlined part of the sentence. Choose 'No improvement' as an answer if the sentence is grammatically correct.

They <u>have a swimming</u> pool at their house.

Ans
✘ 1. has a swimming
✔ 2. No improvement
✘ 3. were a swimming
✘ 4. have a swim

Question ID : **630680834034**
Option 1 ID : **6306803267006**
Option 2 ID : **6306803267009**
Option 3 ID : **6306803267008**
Option 4 ID : **6306803267007**

Adda247 GET IT ON Google Play

Q.15 In the following question, out of the given four alternatives, select the alternative which best expresses the meaning of the Idiom/Phrase.

To open one's eye

Ans
✔ 1. To make somebody realise the reality
✘ 2. To bring to an end
✘ 3. To pass in amusement
✘ 4. To win a prize

Question ID : **630680834051**
Option 1 ID : **6306803267070**
Option 2 ID : **6306803267072**
Option 3 ID : **6306803267073**
Option 4 ID : **6306803267071**

Q.16 Improve the underlined part of the sentence. Choose 'No improvement' as an answer if the sentence is grammatically correct.

Comfort food <u>can helps</u> pique their appetite.

Ans
✔ 1. can help
✘ 2. can helped
✘ 3. can helping
✘ 4. No improvement

Question ID : **630680834118**
Option 1 ID : **6306803267328**
Option 2 ID : **6306803267326**
Option 3 ID : **6306803267327**
Option 4 ID : **6306803267329**

Q.17 A sentence has been given with a blank to be filled with an appropriate option. Choose the correct alternative.
He _____ that all was well, because he had done the best that he _____ from day to day.

Ans
✔ 1. knew, could
✘ 2. knows, can
✘ 3. had known, should
✘ 4. known, can

Question ID : **630680834196**
Option 1 ID : **6306803267625**
Option 2 ID : **6306803267622**
Option 3 ID : **6306803267623**
Option 4 ID : **6306803267624**

Adda247 GET IT ON Google Play

Q.18 Choose the word that can substitute the given group of words.

Something happening in four years

Ans
✗ 1. Decennial
✓ 2. Quadrennial
✗ 3. Perennial
✗ 4. Quinquennial

Question ID : **630680834251**
Option 1 ID : **6306803267835**
Option 2 ID : **6306803267834**
Option 3 ID : **6306803267837**
Option 4 ID : **6306803267836**

Q.19 In the following question, out of the given four alternatives, select the alternative which best expresses the meaning of the Idiom/Phrase.

To die in a ditch

Ans
✗ 1. To fight till death
✓ 2. To abandon a person in time of need
✗ 3. To backtrack on your words
✗ 4. To murder someone

Question ID : **630680834050**
Option 1 ID : **6306803267069**
Option 2 ID : **6306803267067**
Option 3 ID : **6306803267066**
Option 4 ID : **6306803267068**

Q.20 Choose the idiom/phrase that can substitute the highlighted group of words meaningfully.

We need to discuss the **detailed facts and the practical aspects** of the proposal before going any further.

Ans
✗ 1. Snowball effect
✓ 2. Nuts and bolts
✗ 3. Pros and cons
✗ 4. Live and learn

Question ID : **630680834217**
Option 1 ID : **6306803267705**
Option 2 ID : **6306803267704**
Option 3 ID : **6306803267702**
Option 4 ID : **6306803267703**

Section : **Test of English Language and Comprehension 2**

Adda247 GET IT ON Google Play

Q.1 Select the most appropriate homonym for the given blank.

The explorer knew how to _____ off predators in the wilderness.

Ans
✔ 1. fend
✘ 2. fen
✘ 3. faint
✘ 4. feint

Question ID : **630680834183**
Option 1 ID : **6306803267577**
Option 2 ID : **6306803267576**
Option 3 ID : **6306803267575**
Option 4 ID : **6306803267574**

Q.2 Choose the word that is opposite in meaning to the given word.

Reproach

Ans
✔ 1. Encourage
✘ 2. Threaten
✘ 3. Approach
✘ 4. Assassinate

Question ID : **630680834179**
Option 1 ID : **6306803267559**
Option 2 ID : **6306803267560**
Option 3 ID : **6306803267558**
Option 4 ID : **6306803267561**

Q.3 Choose the word that is opposite in meaning to the given word.

Quenched

Ans
✘ 1. Indulged
✘ 2. Piqued
✔ 3. Slaked
✘ 4. Cloyed

Question ID : **630680834053**
Option 1 ID : **6306803267078**
Option 2 ID : **6306803267080**
Option 3 ID : **6306803267081**
Option 4 ID : **6306803267079**

Adda247 GET IT ON Google Play

Q.4 Select the incorrectly spelt word from the given sentence.

When you deliver a presentation at work, brainstrom with your coworkers, address a problem with your boss, or confirm details with a client about their project, you use communication skills.

Ans
✗ 1. presentation
✗ 2. deliver
✓ 3. brainstrom
✗ 4. client

Question ID : **630680834142**
Option 1 ID : **6306803267418**
Option 2 ID : **6306803267419**
Option 3 ID : **6306803267420**
Option 4 ID : **6306803267421**

Q.5 Choose the word that can substitute the given group of words.

Rising in arm against an authority

Ans
✗ 1. Prompt
✗ 2. Validate
✗ 3. Cisgender
✓ 4. Insurrection

Question ID : **630680834040**
Option 1 ID : **6306803267032**
Option 2 ID : **6306803267030**
Option 3 ID : **6306803267033**
Option 4 ID : **6306803267031**

Q.6 Choose the most appropriate antonym of the underlined word.

Orders are <u>sporadic</u> — sometimes four or five come in one night, sometimes just one per week.

Ans
✗ 1. infrequent
✓ 2. continuous
✗ 3. irk
✗ 4. scarce

Question ID : **630680834139**
Option 1 ID : **6306803267406**
Option 2 ID : **6306803267408**
Option 3 ID : **6306803267407**
Option 4 ID : **6306803267409**

Adda247 GET IT ON Google Play

Q.7 Select the incorrectly spelt word from the given sentence.

Parents who want to transfer custody of a child to someone other than a reletive must seek permission from a judge.

Ans
✔ 1. reletive
✘ 2. custody
✘ 3. seek
✘ 4. permission

Question ID : **630680834100**
Option 1 ID : **6306803267259**
Option 2 ID : **6306803267258**
Option 3 ID : **6306803267260**
Option 4 ID : **6306803267261**

Q.8 The question below consists of a set of labelled sentences. Out of the four options given, select the most logical order of the sentences to form a coherent paragraph.

P. Flat design is the direction that found its broad and diverse expression on digital art and is famous for the minimalistic and concise use of visual expressive means.
Q. Nowadays the term flat design is widely used as the opposite of rich design due to harmonic simplicity taken as the basis of this design approach.
R. The most prominent feature which actually has inspired the name of this direction is applying flat 2-dimensional visual details as the opposite to highly realistic and detailed skeuomorphic images.
S. Flat design has been developing for the last couple of years covering more and more fields of graphic design.

Ans
✘ 1. PQSR
✘ 2. PSRQ
✔ 3. QPRS
✘ 4. RSPQ

Question ID : **630680834204**
Option 1 ID : **6306803267654**
Option 2 ID : **6306803267656**
Option 3 ID : **6306803267655**
Option 4 ID : **6306803267657**

Q.9 Choose the most appropriate antonym of the underlined word.

Day by day, it drives people to distraction by diverting energy to mindless legal <u>compliance</u>.

Ans
✘ 1. affirm
✘ 2. submission
✘ 3. consent
✔ 4. refusal

Question ID : **630680834013**
Option 1 ID : **6306803266928**
Option 2 ID : **6306803266929**
Option 3 ID : **6306803266927**
Option 4 ID : **6306803266926**

Adda247 GET IT ON Google Play

Q.10 A sentence has been given with a blank to be filled with an appropriate option. Choose the correct alternative.
The divers present _____ the beach immediately took out Miley from the water, _____ could not find the other two sisters.

Ans
✗ 1. nearly, yet
✓ 2. near, but
✗ 3. near, so
✗ 4. nearest, though

Question ID : **630680834152**
Option 1 ID : **6306803267455**
Option 2 ID : **6306803267454**
Option 3 ID : **6306803267457**
Option 4 ID : **6306803267456**

Comprehension:

Read the following passage and answer the questions given below.

Respiratory syncytial virus that typically produces a mild cold like illness but in susceptible individuals, particularly infants under six months of age, is a major cause of severe and potentially fatal lower respiratory diseases. Severe bronchiolitis and pneumonia caused by (RSV) occurs most commonly in the elderly and in young children. An estimated 60 to 70 percent of children have been infected with RSV by age one, and nearly all children have been infected by age two. Because RSV effectively evades immunity, repeat infections are common. RSV infection is seasonal, occurring as an annual epidemic during the winter in most countries in temperate regions.
Direct person-to-person contact is thought to be the most common route of RSV transmission. The virus also can be transmitted through the air, such as by coughing or sneezing, and through direct contact with a contaminated surface followed by touching of the face. Symptoms generally appear within four to six days of infection and include runny nose, cough, headache, fever, and wheezing. In instances of severe illness, affected individuals may have a high fever, severe wheezing, rapid or laboured breathing, and bluish lips or fingers. Infants may only show signs of irritability, fatigue, and breathing difficulties, even in severe cases. The only pharmacological therapy available for treatment of RSV is the nucleoside analogue ribavirin, which can be administered orally, parenterally (by injection or infusion), or by inhalation.

SubQuestion No : 11

Q.11 Which age group could be considered as least likely to contact RSV infection?

Ans
✗ 1. Elderly
✓ 2. Adults
✗ 3. Infants
✗ 4. Young children

Question ID : **630680834131**
Option 1 ID : **6306803267377**
Option 2 ID : **6306803267375**
Option 3 ID : **6306803267374**
Option 4 ID : **6306803267376**

Adda247 GET IT ON Google Play

Comprehension:

Read the following passage and answer the questions given below.

Respiratory syncytial virus that typically produces a mild cold like illness but in susceptible individuals, particularly infants under six months of age, is a major cause of severe and potentially fatal lower respiratory diseases. Severe bronchiolitis and pneumonia caused by (RSV) occurs most commonly in the elderly and in young children. An estimated 60 to 70 percent of children have been infected with RSV by age one, and nearly all children have been infected by age two. Because RSV effectively evades immunity, repeat infections are common. RSV infection is seasonal, occurring as an annual epidemic during the winter in most countries in temperate regions.
Direct person-to-person contact is thought to be the most common route of RSV transmission. The virus also can be transmitted through the air, such as by coughing or sneezing, and through direct contact with a contaminated surface followed by touching of the face. Symptoms generally appear within four to six days of infection and include runny nose, cough, headache, fever, and wheezing. In instances of severe illness, affected individuals may have a high fever, severe wheezing, rapid or laboured breathing, and bluish lips or fingers. Infants may only show signs of irritability, fatigue, and breathing difficulties, even in severe cases. The only pharmacological therapy available for treatment of RSV is the nucleoside analogue ribavirin, which can be administered orally, parenterally (by injection or infusion), or by inhalation.

SubQuestion No : 12

Q.12 Choose the word which is most nearly the same meaning as the word given in bold, as used in the passage.
Evade

Ans
✔ 1. elude
✘ 2. attend
✘ 3. infiltrate
✘ 4. destroy

Question ID : **630680834130**
Option 1 ID : **6306803267370**
Option 2 ID : **6306803267373**
Option 3 ID : **6306803267372**
Option 4 ID : **6306803267371**

Adda247

Adda247 GET IT ON Google Play

Comprehension:

Read the following passage and answer the questions given below.

Respiratory syncytial virus that typically produces a mild cold like illness but in susceptible individuals, particularly infants under six months of age, is a major cause of severe and potentially fatal lower respiratory diseases. Severe bronchiolitis and pneumonia caused by (RSV) occurs most commonly in the elderly and in young children. An estimated 60 to 70 percent of children have been infected with RSV by age one, and nearly all children have been infected by age two. Because RSV effectively evades immunity, repeat infections are common. RSV infection is seasonal, occurring as an annual epidemic during the winter in most countries in temperate regions.
Direct person-to-person contact is thought to be the most common route of RSV transmission. The virus also can be transmitted through the air, such as by coughing or sneezing, and through direct contact with a contaminated surface followed by touching of the face. Symptoms generally appear within four to six days of infection and include runny nose, cough, headache, fever, and wheezing. In instances of severe illness, affected individuals may have a high fever, severe wheezing, rapid or laboured breathing, and bluish lips or fingers. Infants may only show signs of irritability, fatigue, and breathing difficulties, even in severe cases. The only pharmacological therapy available for treatment of RSV is the nucleoside analogue ribavirin, which can be administered orally, parenterally (by injection or infusion), or by inhalation.

SubQuestion No : 13

Q.13 How does the RSV transmission most commonly occur?

Ans
✗ 1. Through direct contact with a contaminated surface
✓ 2. Direct person-to-person contact
✗ 3. Through the air
✗ 4. Through blood transfusion

Question ID : **630680834129**
Option 1 ID : **6306803267367**
Option 2 ID : **6306803267369**
Option 3 ID : **6306803267366**
Option 4 ID : **6306803267368**

Adda247

Adda247 GET IT ON Google Play

Comprehension:

Read the following passage and answer the questions given below.

Respiratory syncytial virus that typically produces a mild cold like illness but in susceptible individuals, particularly infants under six months of age, is a major cause of severe and potentially fatal lower respiratory diseases. Severe bronchiolitis and pneumonia caused by (RSV) occurs most commonly in the elderly and in young children. An estimated 60 to 70 percent of children have been infected with RSV by age one, and nearly all children have been infected by age two. Because RSV effectively evades immunity, repeat infections are common. RSV infection is seasonal, occurring as an annual epidemic during the winter in most countries in temperate regions.
Direct person-to-person contact is thought to be the most common route of RSV transmission. The virus also can be transmitted through the air, such as by coughing or sneezing, and through direct contact with a contaminated surface followed by touching of the face. Symptoms generally appear within four to six days of infection and include runny nose, cough, headache, fever, and wheezing. In instances of severe illness, affected individuals may have a high fever, severe wheezing, rapid or laboured breathing, and bluish lips or fingers. Infants may only show signs of irritability, fatigue, and breathing difficulties, even in severe cases. The only pharmacological therapy available for treatment of RSV is the nucleoside analogue ribavirin, which can be administered orally, parenterally (by injection or infusion), or by inhalation.

SubQuestion No : 14

Q.14 RSV infection is most common in the countries in _____ regions.

Ans
✗ 1. Tropical
✗ 2. Polar
✓ 3. Temperate
✗ 4. Wet

Question ID : **630680834128**
Option 1 ID : **6306803267362**
Option 2 ID : **6306803267363**
Option 3 ID : **6306803267364**
Option 4 ID : **6306803267365**

Adda247

Adda247 GET IT ON Google Play

Comprehension:

Read the following passage and answer the questions given below.

Respiratory syncytial virus that typically produces a mild cold like illness but in susceptible individuals, particularly infants under six months of age, is a major cause of severe and potentially fatal lower respiratory diseases. Severe bronchiolitis and pneumonia caused by (RSV) occurs most commonly in the elderly and in young children. An estimated 60 to 70 percent of children have been infected with RSV by age one, and nearly all children have been infected by age two. Because RSV effectively evades immunity, repeat infections are common. RSV infection is seasonal, occurring as an annual epidemic during the winter in most countries in temperate regions.
Direct person-to-person contact is thought to be the most common route of RSV transmission. The virus also can be transmitted through the air, such as by coughing or sneezing, and through direct contact with a contaminated surface followed by touching of the face. Symptoms generally appear within four to six days of infection and include runny nose, cough, headache, fever, and wheezing. In instances of severe illness, affected individuals may have a high fever, severe wheezing, rapid or laboured breathing, and bluish lips or fingers. Infants may only show signs of irritability, fatigue, and breathing difficulties, even in severe cases. The only pharmacological therapy available for treatment of RSV is the nucleoside analogue ribavirin, which can be administered orally, parenterally (by injection or infusion), or by inhalation.

SubQuestion No : 15

Q.15 Which of these statements is NOT true, in case of RSV infection?

Ans
✗ 1. RSV effectively evades immunity, so repeat infections are common.
✗ 2. RSV infection is seasonal, occurring as an annual wide spread illness during the winter season.
✓ 3. RSV infection is often fatal for the elderly and young children.
✗ 4. RSV virus can be transmitted through the air.

Question ID : **630680834127**
Option 1 ID : **6306803267360**
Option 2 ID : **6306803267358**
Option 3 ID : **6306803267359**
Option 4 ID : **6306803267361**

Comprehension:

In the following passage some of the words have been left out. Read the passage carefully and select the correct answer for the given blank out of the four alternatives.

People who __(1)__ more live longer on average. Genetics, social factors, existing health and other __(2)__ of lifestyle explain some of the association. We should not rule out a direct link __(3)__ exercise and longevity, but this study suggests that it may have a __(4)__ role than previously thought. Nevertheless, experimental evidence shows that exercise can prevent illness and disability, __(5)__ mood and overall quality of life, which many would regard as more meaningful outcomes than lifespan alone.

SubQuestion No : 16

Q.16 Select the most appropriate option for blank(5).

Ans
✗ 1. disprove
✗ 2. improvement
✓ 3. improve
✗ 4. import

Question ID : **630680834191**
Option 1 ID : **6306803267603**
Option 2 ID : **6306803267602**
Option 3 ID : **6306803267604**
Option 4 ID : **6306803267605**

Comprehension:

In the following passage some of the words have been left out. Read the passage carefully and select the correct answer for the given blank out of the four alternatives.

People who __(1)__ more live longer on average. Genetics, social factors, existing health and other __(2)__ of lifestyle explain some of the association. We should not rule out a direct link __(3)__ exercise and longevity, but this study suggests that it may have a __(4)__ role than previously thought. Nevertheless, experimental evidence shows that exercise can prevent illness and disability, __(5)__ mood and overall quality of life, which many would regard as more meaningful outcomes than lifespan alone.

SubQuestion No : 17

Q.17 Select the most appropriate option for blank(1).

Ans
✗ 1. exercises
✗ 2. will be exercise
✓ 3. exercise
✗ 4. has exercise

Question ID : **630680834187**
Option 1 ID : **6306803267587**
Option 2 ID : **6306803267589**
Option 3 ID : **6306803267586**
Option 4 ID : **6306803267588**

Comprehension:

In the following passage some of the words have been left out. Read the passage carefully and select the correct answer for the given blank out of the four alternatives.

People who __(1)__ more live longer on average. Genetics, social factors, existing health and other __(2)__ of lifestyle explain some of the association. We should not rule out a direct link __(3)__ exercise and longevity, but this study suggests that it may have a __(4)__ role than previously thought. Nevertheless, experimental evidence shows that exercise can prevent illness and disability, __(5)__ mood and overall quality of life, which many would regard as more meaningful outcomes than lifespan alone.

SubQuestion No : 18

Q.18 Select the most appropriate option for blank(2).

Ans
✗ 1. sorts
✗ 2. turns
✓ 3. aspects
✗ 4. parts

Question ID : **630680834188**
Option 1 ID : **6306803267593**
Option 2 ID : **6306803267590**
Option 3 ID : **6306803267591**
Option 4 ID : **6306803267592**

Adda247 GET IT ON Google Play

Comprehension:

In the following passage some of the words have been left out. Read the passage carefully and select the correct answer for the given blank out of the four alternatives.

People who __(1)__ more live longer on average. Genetics, social factors, existing health and other __(2)__ of lifestyle explain some of the association. We should not rule out a direct link __(3)__ exercise and longevity, but this study suggests that it may have a __(4)__ role than previously thought. Nevertheless, experimental evidence shows that exercise can prevent illness and disability, __(5)__ mood and overall quality of life, which many would regard as more meaningful outcomes than lifespan alone.

SubQuestion No : 19

Q.19 Select the most appropriate option for blank(4).

Ans
✗ 1. smallest
✗ 2. small
✗ 3. more smaller
✓ 4. smaller

Question ID : **630680834190**
Option 1 ID : **6306803267600**
Option 2 ID : **6306803267598**
Option 3 ID : **6306803267601**
Option 4 ID : **6306803267599**

Comprehension:

In the following passage some of the words have been left out. Read the passage carefully and select the correct answer for the given blank out of the four alternatives.

People who __(1)__ more live longer on average. Genetics, social factors, existing health and other __(2)__ of lifestyle explain some of the association. We should not rule out a direct link __(3)__ exercise and longevity, but this study suggests that it may have a __(4)__ role than previously thought. Nevertheless, experimental evidence shows that exercise can prevent illness and disability, __(5)__ mood and overall quality of life, which many would regard as more meaningful outcomes than lifespan alone.

SubQuestion No : 20

Q.20 Select the most appropriate option for blank(3).

Ans
✗ 1. aside
✗ 2. with
✗ 3. along
✓ 4. between

Question ID : **630680834189**
Option 1 ID : **6306803267596**
Option 2 ID : **6306803267594**
Option 3 ID : **6306803267595**
Option 4 ID : **6306803267597**

Section : **Test of Hindi Language and Comprehension 1**

Adda247 GET IT ON Google Play

Q.1 दिए गए वाक्य में उचित कारक का चयन करके रिक्त स्थान की पूर्ति करें|

उसने अपना सिर पकड़ा और चिल्लाई, "_____! यह क्या हो गया|"

Ans
✗ 1. अच्छा
✗ 2. वाह
✗ 3. पर
✓ 4. हे प्रभु

Question ID : **630680831938**
Option 1 ID : **6306803258775**
Option 2 ID : **6306803258774**
Option 3 ID : **6306803258776**
Option 4 ID : **6306803258773**

Q.2 दिए गए वाक्य में उचित विशेषण का चयन करके रिक्त स्थान की पूर्ति करें|

कोयल की _____ वाणी दिल को छू जाती है|

Ans
✗ 1. कठोर
✗ 2. खट्टा
✗ 3. कड़वी
✓ 4. मधुर

Question ID : **630680832109**
Option 1 ID : **6306803259426**
Option 2 ID : **6306803259428**
Option 3 ID : **6306803259427**
Option 4 ID : **6306803259425**

Q.3 निम्नलिखित प्रश्न में, दिए गए चार विकल्पों में से, उस विकल्प का चयन करें जो दी गई लोकोक्ति के अर्थ को सर्वश्रेष्ठ रूप से व्यक्त करता है।

एक पंथ दो काज

Ans
✗ 1. किसी काम में दोहरा लाभ होना
✓ 2. एक वस्तु या साधन से दो कार्यों की सिद्धि करना
✗ 3. हर समय दुःख में डूबे रहना
✗ 4. अनुचित कार्य करना

Question ID : **630680831861**
Option 1 ID : **6306803258482**
Option 2 ID : **6306803258483**
Option 3 ID : **6306803258484**
Option 4 ID : **6306803258481**

Adda247 GET IT ON Google Play

Q.4 दिए गए वाक्य में उचित विशेषण का चयन करके रिक्त स्थान की पूर्ति करें|

अभी धूप है| रस्सी पर _____ कपड़े सुखा दो|

Ans

✗ 1. चीनी

✗ 2. ऊँचा

✗ 3. प्राचीन

✓ 4. गीले

Question ID : **630680832026**
Option 1 ID : **6306803259111**
Option 2 ID : **6306803259112**
Option 3 ID : **6306803259110**
Option 4 ID : **6306803259109**

Q.5 निम्नलिखित प्रश्न में, दिए गए चार विकल्पों में से, उस विकल्प का चयन करें जो दिए गए मुहावरे के अर्थ को सर्वश्रेष्ठ रूप से व्यक्त करता है।

गले का हार

Ans

✓ 1. बहुत प्रिय

✗ 2. अपना हार किसी और को देना

✗ 3. सोने का हार तोहफे में देना

✗ 4. कम शब्दों में बात कहना

Question ID : **630680831988**
Option 1 ID : **6306803258967**
Option 2 ID : **6306803258966**
Option 3 ID : **6306803258965**
Option 4 ID : **6306803258968**

Adda247

Adda247 GET IT ON Google Play

Q.6 1. का चित्र उसके सामने फिरने लगता। ऐसे मौके पर

2. राजकुमारी को अनंगशेखर से कुछ प्रेम अनुभव होता, किन्तु तुरन्त

3. उसकी आंखों से आंसू छलकने लगते थे

4. ही उसकी आंखें खुल जातीं और युवक संन्यासी

प्रस्तुत खंडित वाक्य में वाक्य संरचना का सही क्रम क्या होगा?

Ans
✔ 1. 2,4,1,3
✘ 2. 3,4,1,2
✘ 3. 4,2,3,1
✘ 4. 1,4,2,3

Question ID : **630680832097**
Option 1 ID : **6306803259382**
Option 2 ID : **6306803259381**
Option 3 ID : **6306803259384**
Option 4 ID : **6306803259383**

Q.7 निम्नलिखित वाक्य का वह भाग ज्ञात करें, जिसमें कोई त्रुटि है| यदि कोई त्रुटि नहीं है, तो 'कोई त्रुटि नहीं है' चुनें|

चाहे बड़े शहर हों या छोटे, लोग अब ज्यादा जागरूकता और सुविचारित जीवन जी रहे हैं।

Ans
✘ 1. चाहे बड़े शहर हों या छोटे, लोग
✘ 2. कोई त्रुटि नही है
✘ 3. सुविचारित जीवन जी रहे हैं।
✔ 4. अब ज्यादा जागरूकता और

Question ID : **630680831969**
Option 1 ID : **6306803258893**
Option 2 ID : **6306803258896**
Option 3 ID : **6306803258895**
Option 4 ID : **6306803258894**

Adda247 GET IT ON Google Play

Q.8 निम्नलिखित प्रश्न में, दिए गए चार विकल्पों में से, उस विकल्प का चयन करें जो दी गई लोकोक्ति के अर्थ को सर्वश्रेष्ठ रूप से व्यक्त करता है।

अंधा बांटे रेवड़ी फिर-फिर अपने को ही दे

Ans

✗ 1. जब कोई छोटा बड़े को उपदेश दे

✓ 2. अधिकार पाने पर स्वार्थी मनुष्य अपने ही लोगों और इष्ट-मित्रों को ही लाभ पहुंचाते हैं।

✗ 3. ख़ुशी में रेवड़ियाँ बांटना

✗ 4. जो भले काम करता है, अन्त में उसे सुख मिलता है

Question ID : **630680832073**
Option 1 ID : **6306803259292**
Option 2 ID : **6306803259289**
Option 3 ID : **6306803259291**
Option 4 ID : **6306803259290**

Q.9 निम्नलिखित वाक्य का वह भाग ज्ञात करें, जिसमें कोई त्रुटि है| यदि कोई त्रुटि नहीं है, तो 'कोई त्रुटि नहीं है' चुनें|

भारत के ओलंपिक विजेताओं ने देश के लिए गौरवान्वित किया है इसलिए वे सम्मान के पात्र हैं।

Ans

✗ 1. है इसलिए वे सम्मान के पात्र हैं।

✗ 2. भारत के ओलंपिक विजेताओं

✗ 3. कोई त्रुटि नहीं है

✓ 4. ने देश के लिए गौरवान्वित किया

Question ID : **630680832052**
Option 1 ID : **6306803259211**
Option 2 ID : **6306803259209**
Option 3 ID : **6306803259212**
Option 4 ID : **6306803259210**

Q.10 निम्नलिखित वाक्यों को क, ख, ग और घ के लेबल से क्रमांकित किया गया है जो उसी क्रम से एक स्पष्ट पैराग्राफ/वाक्य बनाते हैं किन्तु इनमें से एक लेबल 'अतिरिक्त' है और उसके बिना भी पैराग्राफ/वाक्य सही रहेगा| निम्नलिखित विकल्पों में से उस अतिरिक्त लेबल का चयन करें|

क. कबीर ने भी बहुत सारे कपड़े ख़रीदे

ख. पास होने की ख़ुशी में नीति अपनी छोटी बहन प्रीति के साथ

ग. मिठाई खरीदने दुकान चल गई। सड़क पर एक सहेली के मिल

घ. जाने के बाद जब उससे बात करने लगी, तो नीति अपनी अधीरता सँभाल नहीं पाई और ख़ुशी से झूम उठी

Ans

✗ 1. घ

✗ 2. ख

✗ 3. ग

✓ 4. क

Question ID : **630680832009**
Option 1 ID : **6306803259048**
Option 2 ID : **6306803259046**
Option 3 ID : **6306803259047**
Option 4 ID : **6306803259045**

Adda247 GET IT ON Google Play

Q.11 दिए गए वाक्यांश के लिए सार्थक शब्द ज्ञात कीजिये|

जिसे सबसे पहले गिनना उचित हो

Ans
✔ 1. अग्रगण्य
✘ 2. अनुपम
✘ 3. अनन्य
✘ 4. नगण्य

Question ID : **630680831852**
Option 1 ID : **6306803258445**
Option 2 ID : **6306803258446**
Option 3 ID : **6306803258448**
Option 4 ID : **6306803258447**

Q.12 निम्नलिखित प्रश्न में, दिए गए चार विकल्पों में से, उस विकल्प का चयन करें जो दी गई लोकोक्ति के अर्थ को सर्वश्रेष्ठ रूप से व्यक्त करता है।

आगे कुआं, पीछे खाई

Ans
✔ 1. दोनों तरफ विपत्ति होना
✘ 2. खाई में गिर पड़ना
✘ 3. विपत्ति में रोने लगना
✘ 4. कुएं में कूद जाना

Question ID : **630680832112**
Option 1 ID : **6306803259440**
Option 2 ID : **6306803259438**
Option 3 ID : **6306803259439**
Option 4 ID : **6306803259437**

Q.13 निम्नलिखित वाक्य में रेखांकित शब्दों में त्रुटि ज्ञात कर त्रुटिरहित विकल्प का चयन करें| यदि कोई त्रुटि नहीं है, तो 'कोई त्रुटि नहीं है' चुनें|

उसने इस तरह विसमय के साथ आँखें खोलीं जैसे वह यह निश्चय न कर पा रहा हो कि अपने आसपास बैठे हुए लोगों के साथ उसका क्या संबंध हो सकता है।

Ans
✘ 1.
उसने इस तरा विस्मय के सात आँखें खोलीं जैसे वह यह निश्चय न कर पा रहा हो कि अपने आसपास बैठे हुए लोगों के साथ उसका क्या संबंध हो सकता है।

✘ 2.
उसने ईस तरह विसमय के साथ आँखें खोलीं जैसे वह यह निश्चय न कर पा रहा हो कि अपने आसपास बैठे हुए लोगों के साथ उसका क्या संबंध हो सकता है।

✘ 3. कोई त्रुटि नहीं है

✔ 4.
उसने इस तरह विस्मय के साथ आँखें खोलीं जैसे वह यह निश्चय न कर पा रहा हो कि अपने आसपास बैठे हुए लोगों के साथ उसका क्या संबंध हो सकता है।

Question ID : **630680831951**
Option 1 ID : **6306803258827**
Option 2 ID : **6306803258826**
Option 3 ID : **6306803258828**
Option 4 ID : **6306803258825**

Q.14 1. मि. ईश्वर सेवक ने सेना-विभाग में पेंशन पाने के बाद वहीं मकान

2. उनके पुरखों का पता नहीं चलता, और न हमें उसकी खोज करने की विशेष ज़रूरत है

3. मि. जॉन सेवक का बंगला सिगरा में था| उनके पिता

4. बनवा लिया था, और अब तक उसके स्वामी थे| इसके आगे

प्रस्तुत खंडित गद्यांश में वाक्य संरचना का सही क्रम क्या होगा?

Ans
✗ 1. 1,3,2,4
✗ 2. 4,2,1,3
✓ 3. 3,1,4,2
✗ 4. 2,1,4,3

Question ID : **630680831928**
Option 1 ID : **6306803258738**
Option 2 ID : **6306803258737**
Option 3 ID : **6306803258740**
Option 4 ID : **6306803258739**

Q.15 दिए गए वाक्य में उचित क्रिया का चयन करके रिक्त स्थान की पूर्ति करें|

शिवानी अचानक ही दीवार से _____ और नीचे गिर गई|

Ans
✗ 1. अपनाई
✗ 2. चिपकी
✓ 3. टकराई
✗ 4. दोहराई

Question ID : **630680831855**
Option 1 ID : **6306803258459**
Option 2 ID : **6306803258457**
Option 3 ID : **6306803258458**
Option 4 ID : **6306803258460**

Q.16 दिए गए वाक्य में उचित कारक का चयन करके रिक्त स्थान की पूर्ति करें|

यमुना नदी यमुनोत्री _____ निकलती है|

Ans
✗ 1. के लिए
✓ 2. से
✗ 3. का
✗ 4. पर

Question ID : **630680832025**
Option 1 ID : **6306803259106**
Option 2 ID : **6306803259107**
Option 3 ID : **6306803259105**
Option 4 ID : **6306803259108**

Adda247 GET IT ON Google Play

Q.17 दिए गए वाक्यांश के लिए सार्थक शब्द ज्ञात कीजिए|

जो कभी नष्ट न होने वाला हो

Ans
✗ 1. अनूदित
✗ 2. अनिरुद्ध
✓ 3. अनश्वर
✗ 4. आक्रांत

Question ID : **630680832105**
Option 1 ID : **6306803259411**
Option 2 ID : **6306803259409**
Option 3 ID : **6306803259412**
Option 4 ID : **6306803259410**

Q.18 निम्नलिखित वाक्यों को क, ख, ग और घ के लेबल से क्रमांकित किया गया है जो उसी क्रम से एक स्पष्ट पैराग्राफ/वाक्य बनाते हैं किन्तु इनमें से एक लेबल 'अतिरिक्त' है और उसके बिना भी पैराग्राफ/वाक्य सही रहेगा| निम्नलिखित विकल्पों में से उस अतिरिक्त लेबल का चयन करें|

क. मोर के सिर की कलगी और सघन, ऊँची तथा चमकीली

ख. हो गई। चोंच अधिक बंकिम और पैनी हो गयी, गोल

ग. घर पहुँचने पर सब कहने लगे, तीतर है, मोर कहकर ठग लिया है

घ. आँखों में इन्द्रनील की नीलाभ द्युति झलकने लगी

Ans
✗ 1. ख
✓ 2. ग
✗ 3. घ
✗ 4. क

Question ID : **630680831925**
Option 1 ID : **6306803258726**
Option 2 ID : **6306803258727**
Option 3 ID : **6306803258728**
Option 4 ID : **6306803258725**

Adda247 GET IT ON Google Play

Q.19 निम्नलिखित वाक्य में रेखांकित शब्दों में त्रुटि ज्ञात कर त्रुटिरहित विकल्प का चयन करें। यदि कोई त्रुटि नहीं है, तो 'कोई त्रुटि नहीं है' चुनें।

उसके होंठों पर एक स्थाई मुस्कराहट दिखाई देती थी, फिर भी उसके चेहरे का भाव गम्भीर था।

Ans

✗ 1.
उसके होंटों पर एक स्थायी मुस्क्राहट दिखाई देती थी, फिर भी उसके चेहरे का भाव गम्भीर था।

✗ 2.
उसके होंटों पर एक स्थायी मुस्कराहत दिखाई देती थी, फिर भी उसके चेहरे का भाव गम्भीर था।

✓ 3.
उसके होंठों पर एक स्थायी मुस्कुराहट दिखाई देती थी, फिर भी उसके चेहरे का भाव गम्भीर था।

✗ 4. कोई त्रुटि नहीं है

Question ID : **630680831950**
Option 1 ID : **6306803258822**
Option 2 ID : **6306803258821**
Option 3 ID : **6306803258823**
Option 4 ID : **6306803258824**

Q.20 निम्नलिखित प्रश्न में, दिए गए चार विकल्पों में से, उस विकल्प का चयन करें जो दिए गए मुहावरे के अर्थ को सर्वश्रेष्ठ रूप से व्यक्त करता है।

अपने मुँह मिया मिट्ठू बनना

Ans

✗ 1. जेल में रखना

✓ 2. स्वयं अपनी प्रशंसा करना

✗ 3. स्थिति उलट जाना

✗ 4. समय नष्ट करना

Question ID : **630680832069**
Option 1 ID : **6306803259275**
Option 2 ID : **6306803259276**
Option 3 ID : **6306803259274**
Option 4 ID : **6306803259273**

Section : **Test of Hindi Language and Comprehension 2**

Adda247 GET IT ON Google Play

Q.1 निम्नलिखित वाक्य में रेखांकित शब्द का तद्भव शब्द ज्ञात करें|

देश की अर्थव्यवस्था कृषकों के हाथों में है|

Ans
✗ 1. कुम्हारों
✗ 2. शिक्षकों
✗ 3. कोनों
✓ 4. किसानों

Question ID : **630680831911**
Option 1 ID : **6306803258674**
Option 2 ID : **6306803258673**
Option 3 ID : **6306803258676**
Option 4 ID : **6306803258675**

Q.2 निम्नलिखित वाक्य में रेखांकित शब्दों में त्रुटि ज्ञात कर त्रुटिरहित विकल्प का चयन करें| यदि कोई त्रुटि नहीं है, तो 'कोई त्रुटि नहीं है' चुनें|

मैं उसे देखकर शर्मिंनदा हो जाता हूँ कि उसने मुझसे कहीं ज़्यादा भूख देखी है परन्तु मैंने कभी उसे ज़रा भी विचलित या व्याकुल होते नहीं देखा|

Ans
✓ 1.
मैं उसे देखकर शर्मिन्दा हो जाता हूँ कि उसने मुझसे कहीं ज़्यादा भूख देखी है परन्तु मैंने कभी उसे ज़रा भी विचलित या व्याकुल होते नहीं देखा|

✗ 2.
मैं उसे देककर शर्मिन्दा हो जाता हूँ कि उसने मुझसे कहीं ज़्यादा भूख देखी है परन्तु मैंने कभी उसे ज़रा भी विचलित या व्याकुल होते नहीं देखा|

✗ 3.
मैं उसे देखकर शर्रमीन्दा हो जाता हूँ कि उसने मुझसे कहीं ज़्यादा भूख देखी है परन्तु मैंने कभी उसे ज़रा भी विचलित या व्याकुल होते नहीं देखा|

✗ 4. कोई त्रुटि नहीं है

Question ID : **630680831992**
Option 1 ID : **6306803258983**
Option 2 ID : **6306803258981**
Option 3 ID : **6306803258982**
Option 4 ID : **6306803258984**

Adda247 GET IT ON Google Play

Q.3 निम्नलिखित शब्द के अनेकार्थी शब्द का चयन करें|

वास

Ans
✗ 1. तपस्या
✗ 2. जिंदगी
✓ 3. निवास
✗ 4. स्वामी

Question ID : **630680831913**
Option 1 ID : **6306803258683**
Option 2 ID : **6306803258684**
Option 3 ID : **6306803258682**
Option 4 ID : **6306803258681**

Q.4 निम्नलिखित वाक्य में रेखांकित शब्दों में त्रुटि ज्ञात कर त्रुटिरहित विकल्प का चयन करें| यदि कोई त्रुटि नहीं है, तो 'कोई त्रुटि नहीं है' चुनें|

टाउन हॉल एक ऐसी जगह थी जहाँ सवेरे से देर रात तक लोगों की भीड़ गुज़रती रहती थी|

Ans
✗ 1.
टाउन हॉल एक ऐसी जगह थी जहाँ सवेरे से देर रात तक लोगों की भीण गुज़रती रहती थी|
✓ 2.
टाउन हॉल एक ऐसी जगह थी जहाँ सवेरे से देर रात तक लोगों की भीड़ गुज़रती रहती थी|
✗ 3.
टाउन हॉल एक ऐसी जगह थी जहाँ सवेरे से देर रात तक लौगों की भीड़ गुज़रती रहती थी|
✗ 4. कोई त्रुटि नहीं है

Question ID : **630680832077**
Option 1 ID : **6306803259307**
Option 2 ID : **6306803259306**
Option 3 ID : **6306803259305**
Option 4 ID : **6306803259308**

Q.5 निम्नलिखित शब्द का विलोम शब्द ज्ञात करें|

विरोध

Ans
✓ 1. समर्थन
✗ 2. मूर्ख
✗ 3. विराग
✗ 4. अपनापन

Question ID : **630680831958**
Option 1 ID : **6306803258853**
Option 2 ID : **6306803258855**
Option 3 ID : **6306803258856**
Option 4 ID : **6306803258854**

Adda247 GET IT ON Google Play

Q.6 नीचे दिए गए शब्द का पर्यायवाची शब्द ज्ञात करें|

चपला

Ans
✔ 1. विद्युत्
✘ 2. प्रभा
✘ 3. लोचन
✘ 4. शशि

Question ID : **630680832125**
Option 1 ID : **6306803259489**
Option 2 ID : **6306803259490**
Option 3 ID : **6306803259492**
Option 4 ID : **6306803259491**

Q.7 नीचे दिए गए शब्द का पर्यायवाची शब्द ज्ञात करें|

व्योम

Ans
✘ 1. कार्य
✔ 2. आकाश
✘ 3. दिन
✘ 4. समय

Question ID : **630680831914**
Option 1 ID : **6306803258686**
Option 2 ID : **6306803258685**
Option 3 ID : **6306803258688**
Option 4 ID : **6306803258687**

Q.8 निम्नलिखित शब्द का तत्सम शब्द ज्ञात करें|

आँसू

Ans
✔ 1. अश्रु
✘ 2. अक्षि
✘ 3. अद्य
✘ 4. अर्ध

Question ID : **630680831910**
Option 1 ID : **6306803258669**
Option 2 ID : **6306803258671**
Option 3 ID : **6306803258670**
Option 4 ID : **6306803258672**

Adda247 GET IT ON Google Play

Q.9 निम्नलिखित शब्द के अनेकार्थी शब्द का चयन करें|

अलि

Ans
✔ 1. भंवरा
✘ 2. रोगी
✘ 3. मन
✘ 4. विश्राम

Question ID : **630680831955**
Option 1 ID : **6306803258843**
Option 2 ID : **6306803258841**
Option 3 ID : **6306803258844**
Option 4 ID : **6306803258842**

Q.10 निम्नलिखित शब्द का विलोम शब्द ज्ञात करें|

श्रोता

Ans
✘ 1. दीर्घ
✘ 2. विषम
✘ 3. संपन्न
✔ 4. वक्ता

Question ID : **630680831917**
Option 1 ID : **6306803258697**
Option 2 ID : **6306803258699**
Option 3 ID : **6306803258698**
Option 4 ID : **6306803258700**

Adda247

Adda247 GET IT ON Google Play

Comprehension:

निम्नलिखित गद्यांश के आधार पर पाँच प्रश्न दिए गए हैं। गद्यांश को ध्यानपूर्वक पढ़ें तथा प्रत्येक प्रश्न के चार विकल्पों में से सही विकल्प चुनें|

शहरों का भ्रमण करके मैंने जाना कि शहर के बीच हरित स्थान प्रकृति की शाश्वत पाठशाला है। अगर इन स्थानों में समय गुज़ार कर हम प्रकृति की स्वचालित पद्धति को देखें, तो हमें पता चलता है कि किस तरह प्रकृति में कुछ भी व्यर्थ नहीं है। पेड़ के पत्ते नीचे गिरकर खाद बन जाते हैं। चिड़ियाँ और भवरे एक जगह से दूसरी जगह बीज गिराकर एक नए फूल को जन्म देते हैं। बारिश की बूंदें ज़मीन को हरा-भरा बनाकर फिर वापस ओस बन जाती हैं। ऐसा लगता है यह कौन वास्तुकार है जो बिना रुके, बिना किसी प्रयास के सहजता से चलता रहता है।

प्रकृति को और नज़दीक से जानने के लिए मैं शहर में स्थित एक 'नेचर वॉक' ग्रुप के साथ जुड़ गई। 'नेचर वॉक' ग्रुप हर शहर में प्रकृति प्रेमी लोगों के समूह होते हैं जो कि शहर के भीतर और शहर से बाहर हरित स्थानों (ग्रीन स्पेसों) का भ्रमण करते हैं, उनका अवलोकन करते हैं और साथ में मिलकर प्रकृति और प्राकृतिक स्थानों को बचाने का सतत प्रयास करते हैं।

'नेचर वॉक' ग्रुप के साथ शहर में कंक्रीट जंगल के बीचों-बीच एक ऐसे ग्रीन स्पेस से परिचय हुआ, जिसकी कशिश ही अलग थी, उसकी सौंधी-सौंधी महक हर किसी को आकर्षित कर रही थी। उस स्थान का नाम था 'सावित्री अर्बन फूड फॉरेस्ट'। यहां पर न केवल पड़े-पौधे और घूमने की जगह थी, बल्कि हर फल के एक या दो वृक्ष लगे हुए थे।

तने पर लटके हुए केले, अंगूर की बेल से बातें कर रहे थे। रात की रानी, मोगरा, रजनीगंधा, तुलसी और लेमन ग्रास की महक, चिड़ियों, तितलियों और भवरों को आमंत्रण दे रही थी। इस अर्बन फूड फॉरेस्ट में 90-100 तक अलग-अलग फल-फूल, घास, वृक्ष सब्ज़ियां और बेलें लगी हुई थीं। वहां पर एक छोटी सी 'आयर्वेदिक डिस्पसेंरी' भी थी जिसमें तुलसी, अडूसी, शतावरी, ब्राह्मी, इन्सलिलिन जैसे अन्य आयर्वेदिक प्लांट लोगों को बरबस अपनी ओर खींच रहे थे।

हरित स्थान एक 'ऑक्सीजन फैक्ट्री' होते हैं जो शरीर और मन, दोनों में रक्त-संचार करते हैं। शहरी स्कूल में पढ़ने वाले बच्चों के लिए हरित क्षेत्र फल, फूल और वृक्षों का 'लाइव डेमो' होते हैं। मिट्टी को छूना और उस पर नंगे पांव चलना, अपने आप में ही एक थेरेपी है।

हरित स्थान पर लगे हुए नीम, जामुन, बरगद, पीपल के वृक्ष न केवल हवा को शुद्ध करते हैं बल्कि हरा रंग खुशहाली का भी प्रतीक होता है, जो कि तनाव कम करके, मांसपेशियों को आराम देने में मदद करता है। इससे मांसपेशियों को सुकून मिलता है और तनाव का स्तर भी कम होता है, इसलिए मनोवैज्ञानिक तनाव और एंग्जायटी में बगीचे में चलने का सुझाव देते हैं, जिससे सांस हल्की होती है। हरा रंग शान्ति देता है, इसलिए हॉस्पिटल में हरे रंग के पर्दे लगाए जाते हैं।

SubQuestion No : 11

Q.11 गद्यांश के आधार पर उचित केन्द्रीय विषय का चयन करें|

Ans
✔ 1. प्रकृति और उसके तत्वों की जीवन में अहम भूमिका
✘ 2. प्रकृति का पर्यायवरण पर दुष्कर प्रभाव
✘ 3. प्रकृति का बदलता स्वरूप
✘ 4. प्रकृति की ज़रूरत में आ रही कमी

Question ID : **630680831881**
Option 1 ID : **6306803258557**
Option 2 ID : **6306803258559**
Option 3 ID : **6306803258560**
Option 4 ID : **6306803258558**

Comprehension:

निम्नलिखित गद्यांश के आधार पर पाँच प्रश्न दिए गए हैं। गद्यांश को ध्यानपूर्वक पढ़ें तथा प्रत्येक प्रश्न के चार विकल्पों में से सही विकल्प चुनें|

शहरों का भ्रमण करके मैंने जाना कि शहर के बीच हरित स्थान प्रकृति की शाश्वत पाठशाला है। अगर इन स्थानों में समय गुज़ार कर हम प्रकृति की स्वचालित पद्धति को देखें, तो हमें पता चलता है कि किस तरह प्रकृति में कुछ भी व्यर्थ नहीं है। पेड़ के पत्ते नीचे गिरकर खाद बन जाते हैं। चिड़ियाँ और भवरे एक जगह से दूसरी जगह बीज गिराकर एक नए फूल को जन्म देते हैं। बारिश की बूंदें ज़मीन को हरा-भरा बनाकर फिर वापस ओस बन जाती हैं। ऐसा लगता है यह कौन वास्तुकार है जो बिना रुके, बिना किसी प्रयास के सहजता से चलता रहता है।

प्रकृति को और नज़दीक से जानने के लिए मैं शहर में स्थित एक 'नेचर वॉक' ग्रुप के साथ जुड़ गई। 'नेचर वॉक' ग्रुप हर शहर में प्रकृति प्रेमी लोगों के समूह होते हैं जो कि शहर के भीतर और शहर से बाहर हरित स्थानों (ग्रीन स्पेसों) का भ्रमण करते हैं, उनका अवलोकन करते हैं और साथ में मिलकर प्रकृति और प्राकृतिक स्थानों को बचाने का सतत प्रयास करते हैं।

'नेचर वॉक' ग्रुप के साथ शहर में कंक्रीट जंगल के बीचों-बीच एक ऐसे ग्रीन स्पेस से परिचय हुआ, जिसकी कशिश ही अलग थी, उसकी सौंधी-सौंधी महक हर किसी को आकर्षित कर रही थी। उस स्थान का नाम था 'सावित्री अर्बन फूड फॉरेस्ट'। यहां पर न केवल पड़े-पौधे और घूमने की जगह थी, बल्कि हर फल के एक या दो वृक्ष लगे हुए थे।

तने पर लटके हुए केले, अंगूर की बेल से बातें कर रहे थे। रात की रानी, मोगरा, रजनीगंधा, तुलसी और लेमन ग्रास की महक, चिड़ियों, तितलियों और भवरों को आमंत्रण दे रही थी। इस अर्बन फूड फॉरेस्ट में 90-100 तक अलग-अलग फल-फूल, घास, वृक्ष सब्ज़ियां और बेलें लगी हुई थीं। वहां पर एक छोटी सी 'आयर्वेदिक डिस्पसेंरी' भी थी जिसमें तुलसी, अडूसी, शतावरी, ब्राह्मी, इन्सलिलिन जैसे अन्य आयर्वेदिक प्लांट लोगों को बरबस अपनी ओर खींच रहे थे।

हरित स्थान एक 'ऑक्सीजन फैक्ट्री' होते हैं जो शरीर और मन, दोनों में रक्त-संचार करते हैं। शहरी स्कूल में पढ़ने वाले बच्चों के लिए हरित क्षेत्र फल, फूल और वृक्षों का 'लाइव डेमो' होते हैं। मिट्टी को छूना और उस पर नंगे पांव चलना, अपने आप में ही एक थेरेपी है।

हरित स्थान पर लगे हुए नीम, जामुन, बरगद, पीपल के वृक्ष न केवल हवा को शुद्ध करते हैं बल्कि हरा रंग खुशहाली का भी प्रतीक होता है, जो कि तनाव कम करके, मांसपेशियों को आराम देने में मदद करता है। इससे मांसपेशियों को सुकून मिलता है और तनाव का स्तर भी कम होता है, इसलिए मनोवैज्ञानिक तनाव और एंग्जायटी में बगीचे में चलने का सुझाव देते हैं, जिससे सांस हल्की होती है। हरा रंग शान्ति देता है, इसलिए हॉस्पिटल में हरे रंग के पर्दे लगाए जाते हैं।

SubQuestion No : 12

Q.12 गद्यांश में दिए गए निम्नलिखित शब्द का उचित पर्यायवाची शब्द चुनें|
प्रयास

Ans
✗ 1. आवास
✓ 2. प्रयत्न
✗ 3. आकांक्षा
✗ 4. अनूठा

Question ID : **630680831879**
Option 1 ID : **6306803258549**
Option 2 ID : **6306803258552**
Option 3 ID : **6306803258550**
Option 4 ID : **6306803258551**

Adda247 GET IT ON Google Play

Comprehension:

निम्नलिखित गद्यांश के आधार पर पाँच प्रश्न दिए गए हैं। गद्यांश को ध्यानपूर्वक पढ़ें तथा प्रत्येक प्रश्न के चार विकल्पों में से सही विकल्प चुनें|

शहरों का भ्रमण करके मैंने जाना कि शहर के बीच हरित स्थान प्रकृति की शाश्वत पाठशाला है। अगर इन स्थानों में समय गुज़ार कर हम प्रकृति की स्वचालित पद्धति को देखें, तो हमें पता चलता है कि किस तरह प्रकृति में कुछ भी व्यर्थ नहीं है। पेड़ के पत्ते नीचे गिरकर खाद बन जाते हैं। चिड़ियाँ और भवरे एक जगह से दूसरी जगह बीज गिराकर एक नए फूल को जन्म देते हैं। बारिश की बूंदें ज़मीन को हरा-भरा बनाकर फिर वापस ओस बन जाती हैं। ऐसा लगता है यह कौन वास्तुकार है जो बिना रुके, बिना किसी प्रयास के सहजता से चलता रहता है।

प्रकृति को और नज़दीक से जानने के लिए मैं शहर में स्थित एक 'नेचर वॉक' ग्रुप के साथ जुड़ गई। 'नेचर वॉक' ग्रुप हर शहर में प्रकृति प्रेमी लोगों के समूह होते हैं जो कि शहर के भीतर और शहर से बाहर हरित स्थानों (ग्रीन स्पेसों) का भ्रमण करते हैं, उनका अवलोकन करते हैं और साथ में मिलकर प्रकृति और प्राकृतिक स्थानों को बचाने का सतत प्रयास करते हैं।

'नेचर वॉक' ग्रुप के साथ शहर में कंक्रीट जंगल के बीचों-बीच एक ऐसे ग्रीन स्पेस से परिचय हुआ, जिसकी कशिश ही अलग थी, उसकी सौंधी-सौंधी महक हर किसी को आकर्षित कर रही थी। उस स्थान का नाम था 'सावित्री अर्बन फूड फॉरेस्ट'। यहां पर न केवल पड़े-पौधे और घूमने की जगह थी, बल्कि हर फल के एक या दो वृक्ष लगे हुए थे।

तने पर लटके हुए केले, अंगूर की बेल से बातें कर रहे थे। रात की रानी, मोगरा, रजनीगंधा, तुलसी और लेमन ग्रास की महक, चिड़ियों, तितलियों और भवरों को आमंत्रण दे रही थी। इस अर्बन फूड फॉरेस्ट में 90-100 तक अलग-अलग फल-फूल, घास, वृक्ष सब्ज़ियां और बेलें लगी हुई थीं। वहां पर एक छोटी सी 'आयर्वेदिक डिस्पसेंरी' भी थी जिसमें तुलसी, अडूसी, शतावरी, ब्राह्मी, इन्सलिलिन जैसे अन्य आयर्वेदिक प्लांट लोगों को बरबस अपनी ओर खींच रहे थे।

हरित स्थान एक 'ऑक्सीजन फैक्ट्री' होते हैं जो शरीर और मन, दोनों में रक्त-संचार करते हैं। शहरी स्कूल में पढ़ने वाले बच्चों के लिए हरित क्षेत्र फल, फूल और वृक्षों का 'लाइव डेमो' होते हैं। मिट्टी को छूना और उस पर नंगे पांव चलना, अपने आप में ही एक थेरेपी है।

हरित स्थान पर लगे हुए नीम, जामुन, बरगद, पीपल के वृक्ष न केवल हवा को शुद्ध करते हैं बल्कि हरा रंग खुशहाली का भी प्रतीक होता है, जो कि तनाव कम करके, मांसपेशियों को आराम देने में मदद करता है। इससे मांसपेशियों को सुकून मिलता है और तनाव का स्तर भी कम होता है, इसलिए मनोवैज्ञानिक तनाव और एंग्जायटी में बगीचे में चलने का सुझाव देते हैं, जिससे सांस हल्की होती है। हरा रंग शान्ति देता है, इसलिए हॉस्पिटल में हरे रंग के पर्दे लगाए जाते हैं।

SubQuestion No : 13

Q.13 गद्यांश के आधार पर, निम्नलिखित वाक्यों में से, उस वाक्य को चुनिए जिसमें 'खुशहाली' शब्द का सही प्रयोग किया गया है|

Ans
✗ 1. जब उसे पता चला कि वह परीक्षा में उत्तीर्ण हो गई, तो वह खुशहाली हो गई|
✗ 2. मुझे जो चाहिए था, वो मिल गया इसीलिए मैं बहुत खुशहाली हूँ|
✓ 3. दीवाली के अवसर पर चारों ओर खुशहाली छा गई|
✗ 4. हमें खुशहाली है कि इतनी मुसीबतों के बाद आपकी यात्रा सफल हुई|

Question ID : **630680831878**
Option 1 ID : **6306803258546**
Option 2 ID : **6306803258548**
Option 3 ID : **6306803258545**
Option 4 ID : **6306803258547**

Adda247 GET IT ON Google Play

Comprehension:

निम्नलिखित गद्यांश के आधार पर पाँच प्रश्न दिए गए हैं। गद्यांश को ध्यानपूर्वक पढ़ें तथा प्रत्येक प्रश्न के चार विकल्पों में से सही विकल्प चुनें|

शहरों का भ्रमण करके मैंने जाना कि शहर के बीच हरित स्थान प्रकृति की शाश्वत पाठशाला है। अगर इन स्थानों में समय गुज़ार कर हम प्रकृति की स्वचालित पद्धति को देखें, तो हमें पता चलता है कि किस तरह प्रकृति में कुछ भी व्यर्थ नहीं है। पेड़ के पत्ते नीचे गिरकर खाद बन जाते हैं। चिड़ियाँ और भवरे एक जगह से दूसरी जगह बीज गिराकर एक नए फूल को जन्म देते हैं। बारिश की बूंदें ज़मीन को हरा-भरा बनाकर फिर वापस ओस बन जाती हैं। ऐसा लगता है यह कौन वास्तुकार है जो बिना रुके, बिना किसी प्रयास के सहजता से चलता रहता है।

प्रकृति को और नज़दीक से जानने के लिए मैं शहर में स्थित एक 'नेचर वॉक' ग्रुप के साथ जुड़ गई। 'नेचर वॉक' ग्रुप हर शहर में प्रकृति प्रेमी लोगों के समूह होते हैं जो कि शहर के भीतर और शहर से बाहर हरित स्थानों (ग्रीन स्पेसों) का भ्रमण करते हैं, उनका अवलोकन करते हैं और साथ में मिलकर प्रकृति और प्राकृतिक स्थानों को बचाने का सतत प्रयास करते हैं।

'नेचर वॉक' ग्रुप के साथ शहर में कंक्रीट जंगल के बीचों-बीच एक ऐसे ग्रीन स्पेस से परिचय हुआ, जिसकी कशिश ही अलग थी, उसकी सौंधी-सौंधी महक हर किसी को आकर्षित कर रही थी। उस स्थान का नाम था 'सावित्री अर्बन फूड फॉरेस्ट'। यहां पर न केवल पड़े-पौधे और घूमने की जगह थी, बल्कि हर फल के एक या दो वृक्ष लगे हुए थे।

तने पर लटके हुए केले, अंगूर की बेल से बातें कर रहे थे। रात की रानी, मोगरा, रजनीगंधा, तुलसी और लेमन ग्रास की महक, चिड़ियों, तितलियों और भवरों को आमंत्रण दे रही थी। इस अर्बन फूड फॉरेस्ट में 90-100 तक अलग-अलग फल-फूल, घास, वृक्ष सब्ज़ियां और बेलें लगी हुई थीं। वहां पर एक छोटी सी 'आयर्वेदिक डिस्पसेंरी' भी थी जिसमें तुलसी, अडूसी, शतावरी, ब्राह्मी, इन्सलिलिन जैसे अन्य आयर्वेदिक प्लांट लोगों को बरबस अपनी ओर खींच रहे थे।

हरित स्थान एक 'ऑक्सीजन फैक्ट्री' होते हैं जो शरीर और मन, दोनों में रक्त-संचार करते हैं। शहरी स्कूल में पढ़ने वाले बच्चों के लिए हरित क्षेत्र फल, फूल और वृक्षों का 'लाइव डेमो' होते हैं। मिट्टी को छूना और उस पर नंगे पांव चलना, अपने आप में ही एक थेरेपी है।

हरित स्थान पर लगे हुए नीम, जामुन, बरगद, पीपल के वृक्ष न केवल हवा को शुद्ध करते हैं बल्कि हरा रंग खुशहाली का भी प्रतीक होता है, जो कि तनाव कम करके, मांसपेशियों को आराम देने में मदद करता है। इससे मांसपेशियों को सुकून मिलता है और तनाव का स्तर भी कम होता है, इसलिए मनोवैज्ञानिक तनाव और एंग्जायटी में बगीचे में चलने का सुझाव देते हैं, जिससे सांस हल्की होती है। हरा रंग शान्ति देता है, इसलिए हॉस्पिटल में हरे रंग के पर्दे लगाए जाते हैं।

SubQuestion No : 14

Q.14 गद्यांश पढ़कर, उस विकल्प का चयन करें, जो गद्य का वास्तविक जीवन से सबसे नजदीक सम्बन्ध व्यक्त करता है|

Ans
✗ 1. प्रकृति के बिना भी मानव जीवन सक्षम है|
✗ 2. पेड़ों के पत्ते, तने, फूल आदि गिरकर धरती को गन्दा करते हैं|
✓ 3. प्रकृति न केवल हमारे शारीरिक परन्तु हमारे मानसिक तनाव को भी दूर रखने में सक्षम है|
✗ 4. भविष्य में प्रकृति की ज़रूरत कई गुना कम हो जाएगी|

Question ID : **630680831880**
Option 1 ID : **6306803258553**
Option 2 ID : **6306803258555**
Option 3 ID : **6306803258554**
Option 4 ID : **6306803258556**

Adda247 GET IT ON Google Play

Comprehension:

निम्नलिखित गद्यांश के आधार पर पाँच प्रश्न दिए गए हैं। गद्यांश को ध्यानपूर्वक पढ़ें तथा प्रत्येक प्रश्न के चार विकल्पों में से सही विकल्प चुनें|

शहरों का भ्रमण करके मैंने जाना कि शहर के बीच हरित स्थान प्रकृति की शाश्वत पाठशाला है। अगर इन स्थानों में समय गुज़ार कर हम प्रकृति की स्वचालित पद्धति को देखें, तो हमें पता चलता है कि किस तरह प्रकृति में कुछ भी व्यर्थ नहीं है। पेड़ के पत्ते नीचे गिरकर खाद बन जाते हैं। चिड़ियाँ और भवरे एक जगह से दूसरी जगह बीज गिराकर एक नए फूल को जन्म देते हैं। बारिश की बूंदें ज़मीन को हरा-भरा बनाकर फिर वापस ओस बन जाती हैं। ऐसा लगता है यह कौन वास्तुकार है जो बिना रुके, बिना किसी प्रयास के सहजता से चलता रहता है।

प्रकृति को और नज़दीक से जानने के लिए मैं शहर में स्थित एक 'नेचर वॉक' ग्रुप के साथ जुड़ गई। 'नेचर वॉक' ग्रुप हर शहर में प्रकृति प्रेमी लोगों के समूह होते हैं जो कि शहर के भीतर और शहर से बाहर हरित स्थानों (ग्रीन स्पेसों) का भ्रमण करते हैं, उनका अवलोकन करते हैं और साथ में मिलकर प्रकृति और प्राकृतिक स्थानों को बचाने का सतत प्रयास करते हैं।

'नेचर वॉक' ग्रुप के साथ शहर में कंक्रीट जंगल के बीचों-बीच एक ऐसे ग्रीन स्पेस से परिचय हुआ, जिसकी कशिश ही अलग थी, उसकी सौंधी-सौंधी महक हर किसी को आकर्षित कर रही थी। उस स्थान का नाम था 'सावित्री अर्बन फूड फॉरेस्ट'। यहां पर न केवल पड़े-पौधे और घूमने की जगह थी, बल्कि हर फल के एक या दो वृक्ष लगे हुए थे।

तने पर लटके हुए केले, अंगूर की बेल से बातें कर रहे थे। रात की रानी, मोगरा, रजनीगंधा, तुलसी और लेमन ग्रास की महक, चिड़ियों, तितलियों और भवरों को आमंत्रण दे रही थी। इस अर्बन फूड फॉरेस्ट में 90-100 तक अलग-अलग फल-फूल, घास, वृक्ष सब्ज़ियां और बेलें लगी हुई थीं। वहां पर एक छोटी सी 'आयर्वेदिक डिस्पसेंरी' भी थी जिसमें तुलसी, अडूसी, शतावरी, ब्राह्मी, इन्सलिलिन जैसे अन्य आयर्वेदिक प्लांट लोगों को बरबस अपनी ओर खींच रहे थे।

हरित स्थान एक 'ऑक्सीजन फैक्ट्री' होते हैं जो शरीर और मन, दोनों में रक्त-संचार करते हैं। शहरी स्कूल में पढ़ने वाले बच्चों के लिए हरित क्षेत्र फल, फूल और वृक्षों का 'लाइव डेमो' होते हैं। मिट्टी को छूना और उस पर नंगे पांव चलना, अपने आप में ही एक थेरेपी है।

हरित स्थान पर लगे हुए नीम, जामुन, बरगद, पीपल के वृक्ष न केवल हवा को शुद्ध करते हैं बल्कि हरा रंग खुशहाली का भी प्रतीक होता है, जो कि तनाव कम करके, मांसपेशियों को आराम देने में मदद करता है। इससे मांसपेशियों को सुकून मिलता है और तनाव का स्तर भी कम होता है, इसलिए मनोवैज्ञानिक तनाव और एंग्जायटी में बगीचे में चलने का सुझाव देते हैं, जिससे सांस हल्की होती है। हरा रंग शान्ति देता है, इसलिए हॉस्पिटल में हरे रंग के पर्दे लगाए जाते हैं।

SubQuestion No : 15

Q.15 गद्यांश के आधार पर गद्य की उचित संरचना का चयन करें|

Ans

✔ 1. विवरणात्मक

✘ 2. आलोचनात्मक

✘ 3. आख्यान

✘ 4. प्रेरक

Question ID : **630680831877**
Option 1 ID : **6306803258544**
Option 2 ID : **6306803258543**
Option 3 ID : **6306803258542**
Option 4 ID : **6306803258541**

Comprehension:

नीचे दिए गए पदों में कुछ शब्द छोड़ दिए गए हैं, प्रत्येक रिक्त स्थान के चार विकल्प दिए गए हैं। इन चारों में से कौन सा विकल्प रिक्त स्थान की पूर्ति करेगा।
मैन्युफैक्चरिंग, खनन और सर्विस सेक्टर के बेहतर _____(1) के साथ देश की आर्थिक वृद्धि दर चालू वित्त वर्ष की जुलाई-सितंबर तिमाही में 7.6 प्रतिशत रही। इसके साथ भारत दुनिया की प्रमुख _____(2) में सबसे तेज आर्थिक वृद्धि दर हासिल करने वाला देश बना हुआ है। जब महंगाई बहुत ज्यादा होती है तो आर.बी.आई रेपो रेट बढ़ाकर _____(3) में मनी फ्लो को कम करने की कोशिश करता है। रेट ज्यादा होगा तो बैंकों को आर.बी.आई से मिलेने वाला कर्ज महंगा होगा। फिर बैंक अपने _____(4) के लिए लोन महंगा कर देते हैं। इससे मनी फ्लो कम होता है और डिमांड में कमी आती है और महंगाई घट जाती है। बाजार में मनी फ्लो बढ़ाने के लिए रेपो रेट को कम किया जाता है। इससे ग्राहकों को सस्ती दर पर _____(5) मिलता है।

SubQuestion No : 16

Q.16 रिक्त स्थान (3) के लिए उपयुक्त विकल्प का चयन कीजिए।

Ans
✔ 1. इकॉनमी
✘ 2. विद्यालय
✘ 3. कोर्ट
✘ 4. पुलिस थानों

Question ID : **630680831975**
Option 1 ID : **6306803258915**
Option 2 ID : **6306803258913**
Option 3 ID : **6306803258914**
Option 4 ID : **6306803258916**

Comprehension:

नीचे दिए गए पदों में कुछ शब्द छोड़ दिए गए हैं, प्रत्येक रिक्त स्थान के चार विकल्प दिए गए हैं। इन चारों में से कौन सा विकल्प रिक्त स्थान की पूर्ति करेगा।
मैन्युफैक्चरिंग, खनन और सर्विस सेक्टर के बेहतर _____(1) के साथ देश की आर्थिक वृद्धि दर चालू वित्त वर्ष की जुलाई-सितंबर तिमाही में 7.6 प्रतिशत रही। इसके साथ भारत दुनिया की प्रमुख _____(2) में सबसे तेज आर्थिक वृद्धि दर हासिल करने वाला देश बना हुआ है। जब महंगाई बहुत ज्यादा होती है तो आर.बी.आई रेपो रेट बढ़ाकर _____(3) में मनी फ्लो को कम करने की कोशिश करता है। रेट ज्यादा होगा तो बैंकों को आर.बी.आई से मिलेने वाला कर्ज महंगा होगा। फिर बैंक अपने _____(4) के लिए लोन महंगा कर देते हैं। इससे मनी फ्लो कम होता है और डिमांड में कमी आती है और महंगाई घट जाती है। बाजार में मनी फ्लो बढ़ाने के लिए रेपो रेट को कम किया जाता है। इससे ग्राहकों को सस्ती दर पर _____(5) मिलता है।

SubQuestion No : 17

Q.17 रिक्त स्थान (2) के लिए उपयुक्त विकल्प का चयन कीजिए।

Ans
✘ 1. कर्मनिष्ठा
✘ 2. संस्कृतियों
✘ 3. आवाम
✔ 4. अर्थव्यवस्थाओं

Question ID : **630680831974**
Option 1 ID : **6306803258911**
Option 2 ID : **6306803258909**
Option 3 ID : **6306803258910**
Option 4 ID : **6306803258912**

Comprehension:

नीचे दिए गए पदों में कुछ शब्द छोड़ दिए गए हैं, प्रत्येक रिक्त स्थान के चार विकल्प दिए गए हैं। इन चारों में से कौन सा विकल्प रिक्त स्थान की पूर्ति करेगा।
मैन्युफैक्चरिंग, खनन और सर्विस सेक्टर के बेहतर _____(1) के साथ देश की आर्थिक वृद्धि दर चालू वित्त वर्ष की जुलाई-सितंबर तिमाही में 7.6 प्रतिशत रही। इसके साथ भारत दुनिया की प्रमुख _____(2) में सबसे तेज आर्थिक वृद्धि दर हासिल करने वाला देश बना हुआ है। जब महंगाई बहुत ज्यादा होती है तो आर.बी.आई रेपो रेट बढ़ाकर _____(3) में मनी फ्लो को कम करने की कोशिश करता है। रेट ज्यादा होगा तो बैंकों को आर.बी.आई से मिलेने वाला कर्ज महंगा होगा। फिर बैंक अपने _____(4) के लिए लोन महंगा कर देते हैं। इससे मनी फ्लो कम होता है और डिमांड में कमी आती है और महंगाई घट जाती है। बाजार में मनी फ्लो बढ़ाने के लिए रेपो रेट को कम किया जाता है। इससे ग्राहकों को सस्ती दर पर _____(5) मिलता है।

SubQuestion No : 18

Q.18 रिक्त स्थान (1) के लिए उपयुक्त विकल्प का चयन कीजिए।

Ans
✗ 1. कार्यक्रम
✗ 2. कार्यवाही
✗ 3. कठपुतली
✓ 4. प्रदर्शन

Question ID : **630680831973**
Option 1 ID : **6306803258907**
Option 2 ID : **6306803258908**
Option 3 ID : **6306803258906**
Option 4 ID : **6306803258905**

Comprehension:

नीचे दिए गए पदों में कुछ शब्द छोड़ दिए गए हैं, प्रत्येक रिक्त स्थान के चार विकल्प दिए गए हैं। इन चारों में से कौन सा विकल्प रिक्त स्थान की पूर्ति करेगा।
मैन्युफैक्चरिंग, खनन और सर्विस सेक्टर के बेहतर _____(1) के साथ देश की आर्थिक वृद्धि दर चालू वित्त वर्ष की जुलाई-सितंबर तिमाही में 7.6 प्रतिशत रही। इसके साथ भारत दुनिया की प्रमुख _____(2) में सबसे तेज आर्थिक वृद्धि दर हासिल करने वाला देश बना हुआ है। जब महंगाई बहुत ज्यादा होती है तो आर.बी.आई रेपो रेट बढ़ाकर _____(3) में मनी फ्लो को कम करने की कोशिश करता है। रेट ज्यादा होगा तो बैंकों को आर.बी.आई से मिलेने वाला कर्ज महंगा होगा। फिर बैंक अपने _____(4) के लिए लोन महंगा कर देते हैं। इससे मनी फ्लो कम होता है और डिमांड में कमी आती है और महंगाई घट जाती है। बाजार में मनी फ्लो बढ़ाने के लिए रेपो रेट को कम किया जाता है। इससे ग्राहकों को सस्ती दर पर _____(5) मिलता है।

SubQuestion No : 19

Q.19 रिक्त स्थान (4) के लिए उपयुक्त विकल्प का चयन कीजिए।

Ans
✗ 1. घरवालों
✗ 2. बाहरवालों
✓ 3. ग्राहकों
✗ 4. माता-पिता

Question ID : **630680831976**
Option 1 ID : **6306803258920**
Option 2 ID : **6306803258918**
Option 3 ID : **6306803258917**
Option 4 ID : **6306803258919**

Adda247 GET IT ON Google Play

Comprehension:

नीचे दिए गए पदों में कुछ शब्द छोड़ दिए गए हैं, प्रत्येक रिक्त स्थान के चार विकल्प दिए गए हैं। इन चारों में से कौन सा विकल्प रिक्त स्थान की पूर्ति करेगा।
मैन्युफैक्चरिंग, खनन और सर्विस सेक्टर के बेहतर _____(1) के साथ देश की आर्थिक वृद्धि दर चालू वित्त वर्ष की जुलाई-सितंबर तिमाही में 7.6 प्रतिशत रही। इसके साथ भारत दुनिया की प्रमुख _____(2) में सबसे तेज आर्थिक वृद्धि दर हासिल करने वाला देश बना हुआ है। जब महंगाई बहुत ज्यादा होती है तो आर.बी.आई रेपो रेट बढ़ाकर _____(3) में मनी फ्लो को कम करने की कोशिश करता है। रेट ज्यादा होगा तो बैंकों को आर.बी.आई से मिलेने वाला कर्ज महंगा होगा। फिर बैंक अपने _____(4) के लिए लोन महंगा कर देते हैं। इससे मनी फ्लो कम होता है और डिमांड में कमी आती है और महंगाई घट जाती है। बाजार में मनी फ्लो बढ़ाने के लिए रेपो रेट को कम किया जाता है। इससे ग्राहकों को सस्ती दर पर _____(5) मिलता है।

SubQuestion No : 20

Q.20 रिक्त स्थान (5) के लिए उपयुक्त विकल्प का चयन कीजिए।

Ans
✗ 1. संपत्ति
✓ 2. लोन
✗ 3. होम
✗ 4. ऑफिस

Question ID : **630680831977**
Option 1 ID : **6306803258922**
Option 2 ID : **6306803258924**
Option 3 ID : **6306803258921**
Option 4 ID : **6306803258923**

Adda247