Adda247 GET IT ON Google Play

பகுதி-அ (தமிழ் தகுதி தேர்வு)
Part-A (Tamil Eligibility Test)

வினாக்கள் : 1–100 மொத்த மதிப்பெண்கள் : 150

Questions : 1–100 Total Marks : 150

---

1. சொற்களை ஒழுங்குபடுத்தி சொற்றொடராக்குதல்
மனிதன் உலகில் இல்லாத பறவை வாழ முடியாது.

(A) மனிதன் வாழமுடியாது இல்லாத உலகில் பறவை.
(B) மனிதன் இல்லாத உலகில் வாழமுடியாது பறவை.
(C) பறவை உ லகில் மனிதன் வாழமுடியாது இல்லாத.
(D) பறவை இல்லாத உலகில் மனிதன் வாழமுடியாது.
(E) விடை தெரியவில்லை

2. அகர வரிசைப்படி சொற்களை சீர் செய்க.

(A) குடும்பை, கொம்பை, கூலம், கோட்டான்
(B) குடும்பை, கூலம், கொம்பை, கோட்டான்
(C) கூலம், கோட்டான், குடும்பை, கொம்பை
(D) கொம்பை, கோட்டான், கூலம், குடும்பை
(E) விடை தெரியவில்லை

3. கீழ்க்காணும் பெயர்ச்சொற்களில், சரியான அகர வரிசையினைத் தேர்வு செய்க.

(A) தையல், மான், கிளி, மனிதன், பூனை
(B) கிளி, மனிதன், பூனை, தையல், மான்
(C) மான், கிளி, பூனை, தையல், மனிதன்
(D) கிளி, தையல், பூனை, மனிதன், மான்
(E) விடை தெரியவில்லை

Test Prime

ALL EXAMS, ONE SUBSCRIPTION

70,000+ Mock Tests

Personalised Report Card

Unlimited Re-Attempt

600+ Exam Covered

Previous Year Papers

500% Refund

ATTEMPT FREE MOCK NOW

Adda247 GET IT ON Google Play

4. இரு பொருள் தருக.
மறை

(A) வேதம், மறைத்தல்
(B) மறைத்துவை, காட்டாதே
(C) நோவு, வலிமை
(D) வேதம், உலகம்
(E) விடை தெரியவில்லை

5. இரு பொருள் தருக.
பிடி

(A) பிடித்தல், வெட்கம்
(B) பாட்டு, இனிய ஒலி
(C) பிடித்தல், பெண் யானை
(D) யானை, களிறு
(E) விடை தெரியவில்லை

6. இருபொருள் கொண்ட ஒரு சொல்
உழவர்கள் நாற்று ———— வயலுக்குச் செல்வர்
குழந்தையை பொதுவாக ———— என்போம்.

(A) நடத்தல்
(B) நட
(C) நடுதல்
(D) நடவு
(E) விடை தெரியவில்லை

7. இருபொருள் கொண்ட ஒரு சொல்
நீதி மன்றத்தில் தொடுப்பது ————
'நீச்சத் தண்ணி குடி' என்பது பேச்சு ————

(A) தொடுத்தல்
(B) பழக்கம்
(C) வாதம்
(D) வழக்கு
(E) விடை தெரியவில்லை

Adda247 GET IT ON Google Play

8. அடைப்புக்குள் உள்ள சொல்லைத் தகுந்த இடத்தில் சேர்க்க.
(குழந்தைகள் தினம்)

(A) காமராசர் பிறந்தநாள்
(B) அப்துல் கலாம் பிறந்தநாள்
(C) விவேகானந்தர் பிறந்தநாள்
(D) ஜவஹர்லால் நேரு பிறந்தநாள்
(E) விடை தெரியவில்லை

9. அடைப்புக்குள் உள்ள சொல்லைத் தகுந்த இடத்தில் சேர்க்க.
(கரு)

(A) குரலில் இருந்து பேச்சு எனில் விரலில் இருந்து ————
(B) கல் சிலை ஆகுமெனில், நெல் ஆகும் ————.
(C) நூலின் பயன் படித்தல் எனில், கல்வியின் பயன் ————
(D) விதைக்குத் தேவை எரு எனில், கதைக்குத் தேவை ————
(E) விடை தெரியவில்லை

10. அடைப்புக்குள் உள்ள சொல்லை தகுந்த இடத்தில் சேர்க்க.
கடைச் சங்க காலத்தில் எழுதப்பட்ட தமிழ் (எழுத்துகள்)

(A) ஓவியம்
(B) வட்டெழுத்து
(C) தமிழெழுத்து
(D) கண்ணெழுத்துகள்
(E) விடை தெரியவில்லை

11. பிறமொழிச் சொற்களுக்கு இணையான தமிழ்ச் சொற்களைக் கண்டறிதல்.
சரியான இணையைக் கண்டறி.

(A) உபசரித்தல் - ஓம்புதல்
(B) உபசரித்தல் - விருந்தோம்பல்
(C) உபசரித்தல் - பெருஞ்செல்வன்
(D) உபசரித்தல் - பணியாளன்
(E) விடை தெரியவில்லை

Adda247 GET IT ON Google Play

12. பிறமொழிச் சொற்களுக்கு இணையான தமிழ்ச் சொற்களைக் கண்டறிதல் சரியான இணையைத் தேர்ந்தெடு.

(A) உஷார் - விளிமை
(B) உஷார் - விளிஞ்சல்
(C) உஷார் - விளக்கம்
(D) உஷார் - விழிப்பு
(E) விடை தெரியவில்லை

13. வரிசை மாறியுள்ள சொற்களைச் சரியாக வரிசைப்படுத்துக.
பறவைகள் இடம்பெயர்தல் எனப்படும் வலசைபோதல்.

(A) இடம்பெயர்தல் வலசைபோதல் பறவைகள் எனப்படும்.
(B) பறவைகள் இடம்பெயர்தல் வலசைபோதல் எனப்படும்.
(C) வலசைபோதல் எனப்படும் இடம்பெயர்தல் பறவைகள்.
(D) வலசைபோதல் பறவைகள் இடம்பெயர்தல் எனப்படும்.
(E) விடை தெரியவில்லை

14. பிறமொழிச் சொற்களுக்கு இணையான தமிழ்ச் சொற்களைக் கண்டறிதல். சரியான இணையைத் தேர்ந்தெடு.

(A) ஐதிகம் - ஜாதகம்
(B) ஐதிகம் - ஐவர்
(C) ஐதிகம் - உலக வழக்கு
(D) ஐதிகம் - உலக போக்கு
(E) விடை தெரியவில்லை

15. சரியான இணையைத் தேர்க.

(A) Ornament – விழிப்புணர்வு
(B) Awareness – நிறுத்தற்குறி
(C) Translation – மொழிபெயர்ப்பு
(D) Punctuation – அணிகலன்
(E) விடை தெரியவில்லை

Adda247 GET IT ON Google Play

16. அலுவல் சார்ந்த சொற்கள்
சரியான இணையைத் தேர்ந்தெடுக்க.

(A) பண்டம் - பாண்டம்
(B) கலப்படம் - காலப்படம்
(C) நுகர்வோர் - நுகர்வோர்
(D) கடற்பயணம் - கடல்பயணம்
(E) விடை தெரியவில்லை

17. சொற்களை இணைத்து புதிய சொல் உருவாக்கல். (ஒலி மரபு)
புலி

(A) முழங்கும்
(B) கதறும்
(C) உறுமும்
(D) பிளிறும்
(E) விடை தெரியவில்லை

18. சொற்களை இணைத்து புதிய சொல் உருவாக்கல். (ஒலி மரபு)
ஆடு

(A) உறுமும்
(B) பிளிறும்
(C) கதறும்
(D) கத்தும்
(E) விடை தெரியவில்லை

19. சரியான இணையைத் தேர்ந்தெடு.

(A) நான் கோவிலுக்குச் செல்வேன் (இறந்த காலம்)
(B) மேடை மீது ஏறினான் (எதிர் காலம்)
(C) நேற்று ஊருக்குச் சென்றேன் (நிகழ் காலம்)
(D) வள்ளி புத்தகம் கேட்டாள் (இறந்த காலம்)
(E) விடை தெரியவில்லை

Adda247 GET IT ON Google Play

20. கீழ்க்கண்டவற்றில் சரியான இணைப்புச் சொல்லை எழுதுக.

அதிக அளவில் மரங்களை வளர்ப்போம். ———— மரங்கள்தான் மழைக்கு அடிப்படை.

(A) எனவே
(B) ஏனெனில்
(C) ஆகையால்
(D) மேலும்
(E) விடை தெரியவில்லை

21. குறில் நெடில் மாற்றம் அறிந்து பொருள் வேறுபாடு சரியானதைக் கண்டறிக.

வளி - வாளி

(A) பாதை - தொண்டு
(B) காற்று - பாத்திரம்
(C) கோடு - குறியீடு
(D) விலங்கு - தேசம்
(E) விடை தெரியவில்லை

22. சொற்களை இணைத்து புதிய சொல் உருவாக்கல்.

(A) கோல் - மீன்
(B) வெளி - மீன்
(C) விண் - மீன்
(D) எழுது - கண்
(E) விடை தெரியவில்லை

23. காலையில் சேவல் ————

(A) கத்தியது
(B) கூவியது
(C) கொக்கரித்தது
(D) அகவியது
(E) விடை தெரியவில்லை

24. சரியான எழுத்துவழக்குத் தொடரைக் கண்டறிக.

(A) எண்ணெய் தேய்த்து குளித்தேன்
(B) எண்ணை தேச்சு குளித்தேன்
(C) எண்ணை தேய்த்து குளிச்சேன்
(D) எண்ணெய் தேச்சு குளிச்சேன்
(E) விடை தெரியவில்லை

Adda247 GET IT ON Google Play

25. சரியான எழுத்து வழக்குத் தொடரைக் கண்டறிக.

(A) வலதுபக்க சுவற்றில் எழுதாதே
(B) வலதுபக்க சுவரில் எழுதாதே
(C) வலப்பக்க சுவற்றில் எழுதாதே
(D) வலப்பக்க சுவரில் எழுதாதே
(E) விடை தெரியவில்லை

26. சரியான எழுத்து வழக்குத் தொடரைக் கண்டறிக.

(A) பாவக்கா வத்தல் வாங்கிட்டு வந்தேன்
(B) பாகற்காய் வற்றல் வாங்கி வந்தேன்
(C) பாகற்காய் வத்தல் வாங்கி வந்தேன்
(D) பாவக்காய் வற்றல் வாங்கி வந்தேன்
(E) விடை தெரியவில்லை

27. நிறுத்தற்குறிகளை அறிதல்.
சரியான நிறுத்தற்குறியிட்ட தொடரைக் கண்டறிக.

(A) தமிழின் 'இனிமைதான் என்னே'
(B) தமிழின் இனிமைதான் என்னே!
(C) தமிழின் இனிமைதான் என்னே?
(D) தமிழின் இனிமைதான் "என்னே"
(E) விடை தெரியவில்லை

28. நிறுத்தற்குறிகளை அறிதல்.
சரியான நிறுத்தற்குறிகள் இடப்பட்ட சொற்றொடரைக் கண்டறிக

(A) "உனக்குப் பாவு ஓடணுமா, வேண்டாமா?" என்றான் ரகு
(B) "உனக்குப் பாவு ஓடணுமா? வேண்டாமா?" என்றான் ரகு
(C) உனக்குப் பாவு ஓடணுமா வேண்டாமா? என்றான் ரகு.
(D) "உனக்குப் பாவு ஓடணுமா வேண்டாமா" என்றான் ரகு
(E) விடை தெரியவில்லை

Adda247 GET IT ON Google Play

29. சரியான நிறுத்தற்குறிகளைக் கண்டறிக

(A) "மருந்தே ஆயினும் விருந்தொடு உண்" என்று ஔவையார் பாடியுள்ளார்

(B) மருந்தே ஆயினும், விருந்தொடு உண்; என்று ஔவையார் பாடியுள்ளார் !

(C) 'மருந்தே ஆயினும், விருந்தொடு உண்' என்று ஔவையார் பாடியுள்ளார்

(D) மருந்தே ஆயினும், விருந்தொடு உண். என்று ஔவையார் பாடியுள்ளார்

(E) விடை தெரியவில்லை

30. வினாவகையைக் கண்டறி.

பாடலைப் பாடுவது "கமலாவா"? "விமலாவா"? என வினவுவது

(A) ஐயவினா

(B) ஏவல்வினா

(C) கொளல்வினா

(D) அறியாவினா

(E) விடை தெரியவில்லை

31. சொற்களை ஒழுங்குபடுத்துக

"உணர்ந்தபடி கூறுவது உள்ளதை கவிதை"

(A) உள்ளதை கூறுவது உணர்ந்தபடி கவிதை

(B) உள்ளதை உணர்ந்தபடி கவிதை கூறுவது

(C) உள்ளதை உணர்ந்தபடி கூறுவது கவிதை

(D) கூறுவது கவிதை உணர்ந்தபடி உள்ளதை

(E) விடை தெரியவில்லை

32. வினாவகையைக் கண்டறிக.

"கடைக்குச் சென்று சிலப்பதிகாரம் புத்தகம் இருக்கிறதா"? என்று "கடைக்காரரிடம்" வினவுது

(A) கொடைவினா

(B) ஏவல்வினா

(C) அறியாவினா

(D) கொளல்வினா

(E) விடை தெரியவில்லை

Adda247 GET IT ON Google Play

33. ஊர்ப்பெயரின் மரூஉ
சரியான இணையைத் தெரிவு செய்க.

(A) கும்பகோணம் – குடந்தை
(B) நாகர்கோவில் – நாகை
(C) புதுக்கோட்டை – புதுவை
(D) புதுச்சேரி – புதுகை
(E) விடை தெரியவில்லை

34. பிறமொழிச் சொற்களற்ற தொடரைக் கண்டறிக
(A) என் முதல் பிரச்சினை அன்று என்முன் நின்றது
(B) என் முதல் சிக்கல் அன்று என்முன் நின்றது
(C) என் பஸ்ட் சிக்கல் அன்று என் முன் நின்றது
(D) என் பஸ்ட் ப்ராப்ளம் அன்று என் முன் நின்றது
(E) விடை தெரியவில்லை

35. வழூஉச் சொல்லற்ற தொடர் எது
(A) சுப்பையாவின் புஞ்சை சாலையோரத்தில் இருந்தது
(B) சுப்பையாவின் பூஞ்சை சாலையோரத்தில் இருந்தது
(C) சுப்பையாவின் புஞ்சை ரோட்டோரத்தில் இருந்தது
(D) சுப்பையாவின் புன்செய் சாலையோரத்தில் இருந்தது
(E) விடை தெரியவில்லை

36. பொருந்தாத சொல்லைக் கண்டறிக
– கேண்மை
(A) நட்பு
(B) பிரிவு
(C) உறவு
(D) தோழமை
(E) விடை தெரியவில்லை

Adda247 GET IT ON Google Play

37. பொருந்தாத சொல்லை எடுத்தெழுதுக.

சுரதா இயற்றிய நூல்களுள் இல்லாதது ——————

(A) அமுதும் தேனும்
(B) துறைமுகம்
(C) தமிழ்ச்சிட்டு
(D) தேன்மழை
(E) விடை தெரியவில்லை

38. ஓரினம் சார்ந்த சொற்களுள் பொருந்தாத தொடரைக் காண்க.

(A) முத்து, பவளம், சங்கு, கிளிஞ்சல்
(B) குறிஞ்சி, முல்லை, மருதம், நெய்தல்
(C) நிற்பன, ஊர்வன, பறப்பன, நடப்பன
(D) நிலம், காற்று, வானம், மலை
(E) விடை தெரியவில்லை

39. எதிர்ச்சொல்லை எடுத்தெழுதுதல்

ஒருமை – எதிர்ச்சொல் தருக.

(A) ஒன்று
(B) ஒற்றுதல்
(C) பன்மை
(D) பண்ணுதல்
(E) விடை தெரியவில்லை

40. பிரித்தெழுதுதல்

பசியின்றி என்னும் சொல்லைப் பிரித்து எழுதக் கிடைப்பது.

(A) பசி + இன்றி
(B) பசி + யின்றி
(C) பசு + இன்றி
(D) பசு + யின்றி
(E) விடை தெரியவில்லை

Adda247 GET IT ON Google Play

41. சேர்த்தெழுதுதல்

உள்ளுவது + எல்லாம் என்பதனைச் சேர்த்து எழுதக் கிடைக்கும் சொல்

(A) உள்ளுவதுஎல்லாம்
(B) உள்ளுவதெல்லாம்
(C) உள்ளுவத்தெல்லாம்
(D) உள்ளுவதுதெல்லாம்
(E) விடை தெரியவில்லை

42. சேர்த்தெழுதுதல்

வான் + ஒலி என்பதனைச் சேர்த்தெழுதக் கிடைக்கும் சொல் ——————

(A) வான்ஒலி
(B) வானொலி
(C) வாவொலி
(D) வானெலி
(E) விடை தெரியவில்லை

43. சரியான கலைச்சொல்லைத் தேர்ந்தெடுக்க.

'Dairy Farm'

(A) தோல் பதனிடுதல்
(B) பால் பண்ணை
(C) சாயம் ஏற்றுதல்
(D) ஆயத்த ஆடை
(E) விடை தெரியவில்லை

44. 'Knitting' என்னும் சொல்லுக்குரிய சரியான கலைச்சொல்லைத் தேர்ந்தெடுக்க.

(A) பின்னுதல்
(B) முடைதல்
(C) வனைதல்
(D) புனைதல்
(E) விடை தெரியவில்லை

Adda247 GET IT ON Google Play

45. கீழ்க்காணும் கூற்றுகளில் சரியான கூற்றைத் தேர்ந்தெடு.

(A) சிற்பக்கலை வடிவமைப்புகள் ஐந்து வகைப்படும்.

(B) மாமல்லபுரம் சிற்பங்கள் மூன்று தலைமுறைகளில் உருவாக்கப்பட்டவை.

(C) 'பஞ்ச பாண்டவர் ரதம்' முதலாம் நரசிம்மவர்மன் காலத்தில் உருவாக்கப்பட்டது.

(D) மாமல்லருக்கு குன்றின் நிழல் யானை போல் தெரிந்தது.

(E) விடை தெரியவில்லை

46. செயப்பாட்டுவினைத் தொடரைக் கண்டறிக.

(A) குமரன் ஓவியம் வரையவில்லை

(B) குமரன் ஓவியம் வரைந்தான்

(C) ஓவியம் குமரனால் வரையப்பட்டது

(D) ஓவியம் குமரன் வரைந்தது.

(E) விடை தெரியவில்லை

47. 'கவிதா நேற்று வந்தாள்' என்பது எவ்வகைத் தொடர்?

(A) தன்வினைத் தொடர்

(B) பிறவினைத் தொடர்

(C) வினாத் தொடர்

(D) உணர்ச்சித் தொடர்

(E) விடை தெரியவில்லை

48. செயப்பாட்டு வினை வாக்கியத்தைத் தேர்ந்தெடு.

(A) அமுதா உரையைப் படித்தாள்

(B) அமுதா உரையைப் படிப்பித்தாள்

(C) உரை அமுதாவால் படிக்கப்பட்டது

(D) அமுதா உரையைப் படி.

(E) விடை தெரியவில்லை

49. பிறவினை வாக்கியத்தைத் தேர்ந்தெடு

(A) செல்வி நேற்று வந்தாள்

(B) செல்வி நேற்று வரவில்லை

(C) செல்வி நேற்று வருவித்தாள்

(D) செல்வி வா

(E) விடை தெரியவில்லை

Adda247 GET IT ON Google Play

50. இருவினைகளின் பொருள் வேறுபாடு அறிக

கல்வியின் சிறப்பை ———————— மாணவன்.

சக மாணவர்களுக்கு ———————— சென்றான்.

(A) உனர்த்தி, உனர்த்தி
(B) உணர்ந்த, உணர்த்தி
(C) உனர்த்தி, உனர்ந்த
(D) உனர்ந்த, உணர்த்தி
(E) விடை தெரியவில்லை

51. இருவினைகளின் பொருள் வேறுபாடு அறிக

கண்ணன் ———————— நிலையில் பானைகளை ————————.

(A) வனைந்தான், வளைத்த
(B) .வலைந்தான், வளைத்த
(C) வனைந்த, வளைத்த
(D) வளைந்த, வனைந்தான்
(E) விடை தெரியவில்லை

52. சொற்களை ஒழுங்குபடுத்துக.

(A) அன்புடைய தலைவன் தலைவி இடையிலான உறவுநிலைகளைக் கூறுவது அகத்திணை
(B) அகத்திணை இடையிலான அன்புடைய தலைவன் தலைவி உறவுநிலைகளைக் கூறுவது
(C) அன்புடைய தலைவன் இடையிலான தலைவி உறவுநிலைகளைக் கூறுவது அகக்திணை
(D) தலைவன், தலைவி இடையிலான உறவுநிலைகளைக் கூறுவது அன்புடைய அகத்திணை
(E) விடை தெரியவில்லை

Adda247 GET IT ON Google Play

53. ஆங்கிலச் சொல்லுக்கு நேரான தமிழ்ச் சொல்லை எழுதுக.

'Cosmic rays'

(A) புறஊதாக் கதிர்கள்
(B) அகச்சிவப்புக் கதிர்கள்
(C) அணுக்கதிர்கள்
(D) விண்வெளிக் கதிர்கள்
(E) விடை தெரியவில்லை

54. ஆங்கிலச் சொல்லுக்கு நேரான தமிழ்ச் சொல்லைத் தெரிக.

TERMINOLOGY.

(A) பருவம்
(B) கலைச்சொல்
(C) கலைப் படைப்பு
(D) முருகியல்
(E) விடை தெரியவில்லை

55. ஆங்கிலச் சொல்லுக்கு நேரான தமிழ்ச்சொல்லைத் தெரிக.

E – mail

(A) இ அஞ்சல்
(B) மின்னஞ்சல்
(C) விரைவு அஞ்சல்
(D) கணினி அஞ்சல்
(E) விடை தெரியவில்லை

56. பிழையற்ற தொடரை எழுதுக:

செழியன்

(A) வந்தது
(B) வந்தான்
(C) வருகின்றது
(D) வருவாள்
(E) விடை தெரியவில்லை

Adda247 GET IT ON Google Play

57. வாக்கிய பிழையை நீக்குக:-

சென்னை என்ற நகரம்

(A) சென்னை என் நகரம்
(B) சென்னை எனும் நகரம்
(C) சென்னை நகரம்
(D) சென்னை என்னும் நகரம்
(E) விடை தெரியவில்லை

58. தொல்காப்பியம் கடற்பயணத்தை ———————— வழக்கம் என்று கூறுகிறது.

(A) நன்னீர்
(B) தண்ணீர்
(C) முந்நீர்
(D) கண்ணீர்
(E) விடை தெரியவில்லை

59. பொருத்தமான பொருளைத் தெரிவு செய்தல்

'ஆறப்போடுதல்' – தொடர் கூறும் பொருள் தெளிக

(A) தாமதித்தல்
(B) ஏமாற்றம்
(C) தவித்தல்
(D) போற்றுதல்
(E) விடை தெரியவில்லை

60. பொருத்தமான பொருளைத் தெரிவு செய்தல்

சரியான இணையைத் தேர்ந்தெடு

(A) கறை – அழுக்கு
(B) அலை – கூப்பிடு
(C) பணி – குளிர்
(D) தாள் – உயர்
(E) விடை தெரியவில்லை

Adda247 GET IT ON Google Play

61. விடைக்கேற்ற வினாவைத் தேர்ந்தெடுக்க.

"விருந்தே புதுமை என்று தொல்காப்பியர் கூறியுள்ளார்."

(A) புதுமை என்பது என்ன?

(B) விருந்து என்றால் என்ன?

(C) விருந்தே புதுமை என்று கூறியவர் யார்?

(D) தொல்காப்பியர் என்பவர் யார்?

(E) விடை தெரியவில்லை

62. விடைக்கேற்ற வினாவைத் தேர்ந்தெடுத்தல். மாணவர்கள் ஆசிரியரிடம், 'இந்தக் கவிதையின் பொருள் யாது?' என்று மாணவர்கள் கேட்கும் வினா

(A) அறிவினா

(B) கொடைவினா

(C) அறியா வினா

(D) ஏவல் வினா

(E) விடை தெரியவில்லை

63. விடைக்கேற்ற வினாவைத் தேர்ந்தெடுக்க.

இளங்கோவடிகள் சிலப்பதிகாரத்தை இயற்றினார்.

(A) இளங்கோவடிகள் சிலப்பதிகாரத்தை எங்கே இயற்றினார்?

(B) சிலப்பதிகாரத்தை இயற்றியவர் யார்?

(C) சிலப்பதிகாரத்தை இளங்கோவடிகள் ஏன் இயற்றினார்?

(D) சிலப்பதிகாரத்தை எப்போது இயற்றினார்?

(E) விடை தெரியவில்லை

Adda247 GET IT ON Google Play

64. விடைக்கேற்ற வினாவைத் தேர்ந்தெடு.

ஸ்டீபன் ஹாக்கிங் தற்காலத்தின் ஐன்ஸ்டைன் என்று புகழப்படுகிறார்.

(A) தற்காலத்தின் ஸ்டீபன் ஹாக்கிங் என்று புகழப்படுபவர் யார்?

(B) தற்காலத்தின் ஐன்ஸ்டைன் என்று புகழப்படுபவர் யார்?

(C) ஸ்டீபன் ஹாக்கிங் ஐன்ஸ்டைன் என அழைக்கப்பட காரணம் யாது?

(D) ஸ்டீபன் ஹாக்கிங், ஐன்ஸ்டைன் ஒற்றுமை யாது?

(E) விடை தெரியவில்லை

65. பொருந்தாச் சொல்லைக் கண்டறிக.

(A) பொக்கிஷம் – செல்வம்

(B) சாஸ்தி – மிகுதி

(C) விஸ்தாரம் – பெரும் பரப்பு

(D) சிங்காரம் – விகாரம்

(E) விடை தெரியவில்லை

66. உவமையால் விளக்கப்பெறும் பொருத்தமான பொருளைத் தேர்ந்தெடுத்து எழுதுக.

'பசு மரத்து ஆணி போல' – உவமை கூறும் பொருள் தெளிக.

(A) எதிர்பாரா நிகழ்வு

(B) எளிதில் மனத்தில் பதிதல்

(C) பயனற்ற செயல்

(D) ஒற்றுமையின்மை

(E) விடை தெரியவில்லை

67. உவமையால் விளக்கப்பெறும் பொருத்தமான பொருளைத் தேர்ந்தெடுத்து எழுதுக.

'மடை திறந்த வெள்ளம் போல்' – உவமை கூறும் பொருள் தெளிக.

(A) பலவாக

(B) குறைவாக

(C) தடையின்றி மிகுதியாக

(D) மிகுதியாக

(E) விடை தெரியவில்லை

Adda247 GET IT ON Google Play

68. மொழி முதலிலும் இறுதியிலும் வரும் வினா எழுத்து எது?

(A) யா
(B) எ
(C) ஏ
(D) ஆ
(E) விடை தெரியவில்லை

69. "வீட்டில் தக்காளி இல்லை. நீ கடைக்குச் செல்கிறாயா? என்று அக்கா தம்பியிடம் வினவி வேலையைச் சொல்லுதல் – எவ்வினா?

(A) ஏவல் வினா
(B) அறியா வினா
(C) கொடை வினா
(D) ஐய வினா
(E) விடை தெரியவில்லை

70. பருப்பு உள்ளதா?- என வணிகரிடம் வினவும் வினா.

(A) அறிவினா
(B) கொளல் வினா
(C) ஏவல் வினா
(D) ஐய வினா
(E) விடை தெரியவில்லை

71. பொருத்தமான காலம் அமைத்தல்

இறந்தகாலம், நிகழ்காலம், எதிர்காலம்

நட

	இறந்த காலம்	நிகழ் காலம்	எதிர் காலம்
(A)	நடந்தாள்	நடக்கிறாள்	நடப்பாள்
(B)	நடக்கிறாள்	நடந்தாள்	நடப்பாள்
(C)	நடப்பாள்	நடக்கிறாள்	நடந்தாள்
(D)	நடந்தாள்	நடப்பாள்	நடக்கிறாள்

(E) விடை தெரியவில்லை

Adda247 GET IT ON Google Play

72. நிறுத்தற்குறிகளை அறிதல். எது சரியானது?

(A) "ஐயா, என் பெயர் ம.தி.கயல்."

(B) ஐயா? என் பெயர் மதிகயல்

(C) "ஐயா என் பெயர் மதிகயல்."

(D) ஐயா! என் பெயர் மதிகயல் !

(E) விடை தெரியவில்லை

73. நிறுத்தற்குறிகளை அறிதல். எது சரியானது?

(A) "இதுதான் தமிழகத்தின் மிகப்பெரிய சிற்பக்கலைக் கூடமாகிய மாமல்லபுரம்."

(B) இது, தான். தமிழகத்தின், மிகப்பெரிய சிற்பக்கலைக் கூடமாகிய, மாமல்லபுரம்."

(C) இது தான் ! தமிழகத்தின் ! மிகப்பெரிய சிற்பக்கலைக் கூடமாகிய மாமல்லபுரம்.

(D) இது தான்? தமிழகத்தின் மிகப்பெரிய சிற்பக்கலைக் கூடமாகிய மாமல்லபுரம்.

(E) விடை தெரியவில்லை

74. பொருத்தமான காலம் அமைத்தல்
சரியான தொடரைத் தேர்ந்தெடு.

(A) பாடம் படித்து முடித்தான் (எதிர் காலம்)

(B) பாடம் படித்தான் (இறந்த காலம்)

(C) பாடம் படிக்கிறான் (எதிர் காலம்)

(D) பாடம் படிப்பான் (இறந்த காலம்)

(E) விடை தெரியவில்லை

75. சரியான சொல்லை அறிக.

(A) துணர் – சீராக

(B) புழை – துளை

(C) துய்ப்பது – மலர்கள்

(D) லயத்துடன் – தருதல்

(E) விடை தெரியவில்லை

Adda247 GET IT ON Google Play

76. பொருத்துக :-

(a)	சிலம்புச் செல்வர்	1.	உமா மகேஸ்வரி
(b)	ஏர் புதிதா	2.	கிரந்தையார்
(c)	பூத்தொடுத்தல்	3.	கு.ப. ராஜ கோபாலன்
(d)	பரிபாடல்	4.	ம.பொ.சிவஞானம்

	(a)	(b)	(c)	(d)
(A)	1	2	4	3
(B)	2	4	1	3
(C)	4	3	1	2
(D)	4	1	3	2

(E) விடை தெரியவில்லை

77. பொருத்துக – சரியான விடை தருக

(A) நெடில் தொடர்க் குற்றியலுகரம் – பாக்கு, பத்து, உப்பு

(B) வன்றொடர்க் குற்றியலுகரம் – ஆடு, காடு, காது

(C) உயிர்த்தொடர்க் குற்றியலுகரம் – அழகு, அரசு, மரபு

(D) மென்றொடர்க் குற்றியலுகரம் – செய்து, சால்பு, மார்பு

(E) விடை தெரியவில்லை

Adda247 GET IT ON Google Play

78. பிழை திருத்துதல் (ஒரு – ஓர்) கீழ்க்காணும் தொடர்களில் ஒரு – ஓர் சரியான அமைந்த தொடர் எது?

(A) ஒரு இரவும் ஓர் பகலும் சேர்ந்தது ஒரு நாள்

(B) ஓர் இரவும் ஒரு பகலும் சேர்ந்தது ஓர் நாள்

(C) ஒரு இரவும் ஒரு பகலும் சேர்ந்தது ஒரு நாள்

(D) ஓர் இரவும் ஒரு பகலும் சேர்ந்தது ஒரு நாள்

(E) விடை தெரியவில்லை

79. பிழையான தொடரைக் கண்டறிக.

(A) மரத்தின் கிளையில் ஒரு பறவை இருந்தது.

(B) காட்டின் நடுவே ஓர் ஆலமரம் இருந்தது.

(C) வீட்டின் எதிரே ஒரு உரல் இருந்தது.

(D) ஓர் ஊரின் நடுவே தாமரைக்குளம் இருந்தது.

(E) விடை தெரியவில்லை

80. "இந்தப் பெரியவரின் அடி நிழலில் இருந்து தமிழ் கற்க வேண்டும் என்னும் ஆவல் உண்டாகிறது" என்றார் காந்தியடிகள். காந்தியடிகள் குறிப்பிடும் பெரியவர் ———— ஆவார்.

(A) உ.வே. சாமிநாதர்

(B) கவிமணி தேசிக விநாயகர்

(C) கால்டுவெல்

(D) வீரமாமுனிவர்

(E) விடை தெரியவில்லை

81. 'செம்மல்' என்பதன் பொருள் தருக.

(A) பூ வாடின நிலை

(B) பூவின் தோற்ற நிலை

(C) பூவின் மலர்ந்த நிலை

(D) பூவின் விரியத் தொடங்கும் நிலை

(E) விடை தெரியவில்லை

Adda247 GET IT ON Google Play

82. குகை ஓவியங்களில் வண்ணம் தீட்டப்பயன்பட்ட பொருள்களில் ஒன்று ———————— ஆகும்.

(A) மண்துகள்
(B) நீர்வண்ணம்
(C) எண்ணெய் வண்ணம்
(D) கரிக்கோல்
(E) விடை தெரியவில்லை

83. வேர்ச்சொல்லின் தொழிற்பெயர் காண்க.

நட

(A) நடந்து
(B) நடத்தல்
(C) நடந்தது
(D) நடந்த
(E) விடை தெரியவில்லை

84. வேர்ச்சொல்லின் வினைமுற்று தேர்க.

"நட"

(A) நடந்தான்
(B) நடந்தது
(C) நடந்த
(D) நடத்தல்
(E) விடை தெரியவில்லை

85. வேர்ச்சொல்லின் தொழிற்பெயர் காண்க –

'காண்'

(A) காண்தல்
(B) காணல்
(C) காண்பவன்
(D) காண்கின்ற
(E) விடை தெரியவில்லை

Adda247 GET IT ON Google Play

86. படித்தான் – வேர்ச் சொல்லைத் தருக

(A) பாடம்
(B) படி
(C) படு
(D) பாடு
(E) விடை தெரியவில்லை

87. சரியான விடையைத் தேர்ந்தெடுத்து எழுதுக.
இலைக்கு வேறு பெயர் ————————

(A) தளை
(B) களை
(C) தழை
(D) தலை
(E) விடை தெரியவில்லை

88. ஒரு பொருள் தரும் பல சொற்களைக் கண்டறிக. "சொல்"

(A) பகுபதம், பகாபதம்
(B) பதம், மொழி
(C) கிளவி, கிழவி
(D) இயற்சொல், திரிசொல்
(E) விடை தெரியவில்லை

89. ஒலி மற்றும் பொருள் வேறுபாடறிந்து சரியான பொருளைக் கூறு.
பறவையிடம் இருப்பது ————————

(A) இலகு
(B) இரகு
(C) இறகு
(D) இளகு
(E) விடை தெரியவில்லை

Adda247 GET IT ON Google Play

90. ஒலி மற்றும் பொருள் வேறுபாடறிந்து சரியான பொருளைக் கண்டறிக.

	மனம்		மணம்
(A)	வாசனை	–	உள்ளம்
(B)	உள்ளம்	–	வாசனை
(C)	திருமணம்	–	நெஞ்சம்
(D)	அழகு	–	மணத்தல்

(E) விடை தெரியவில்லை

91. ஒலி மற்றும் பொருள் வேறுபாடு அறிந்து தவறான இணையைக் கண்டறிக.

(A) குரங்கிடம் இருப்பது – வால்
(B) மன்னரிடம் இருப்பது – வால்
(C) மன்னரிடம் இருப்பது – வாள்
(D) பறவையிடம் இருப்பது – இறகு
(E) விடை தெரியவில்லை

92. தவறான இணையைக் கண்டறிக.

(A) சொல் – சொற்கள்
(B) புல் – புட்கள்
(C) படம் – படங்கள்
(D) கை – கைகள்
(E) விடை தெரியவில்லை

93. பிழையற்ற தொடரைக் காண்க.

(A) அவை பறந்து சென்றது.
(B) அதுகள் பறந்து சென்றன.
(C) அதுகள் பறந்து சென்றது.
(D) அவை பறந்து சென்றன.
(E) விடை தெரியவில்லை

Adda247 GET IT ON Google Play

94. ஒருமை பன்மை பிழையற்ற தொடரை அறிக.

(A) உப்பும் நெல்லும் ஒரே மதிப்புடையனவாக இருந்தன.

(B) உப்பும் நெல்லும் ஒரே மதிப்புடையனவாக இருந்தது.

(C) உப்பும் நெல்லும் ஒரே மதிப்புடையதாக இருந்தது.

(D) உப்பும் நெல்லும் ஒரே மதிப்புடையதாக இருந்தன.

(E) விடை தெரியவில்லை

95. கலைச் சொல்லைப் பொருத்துக.

(a)	Vowel	1.	மெய்யெழுத்து
(b)	Consonant	2.	உயிரெழுத்து
(c)	Conversation	3.	கலந்துரையாடல்
(d)	Discussion	4.	உரையாடல்

	(a)	(b)	(c)	(d)
(A)	2	1	4	3
(B)	1	3	4	2
(C)	3	4	2	1
(D)	4	2	1	3

(E) விடை தெரியவில்லை

Adda247 GET IT ON Google Play

உரைப்பகுதியைப் படித்து வினாக்களுக்கு விடையைத் தேர்ந்தெடு (96 – 100) :

தமிழ்நாட்டின் தேசியப் பறவையாக மரகதப்புறா விளங்குகிறது. இப்பறவை மழைக்காடுகளிலும், அடர்ந்த ஈரமான இடங்களிலும் வாழ்கின்றனது. இப்பறவையின் இறக்கைகள் மரகதப்பச்சை நிறத்தில் இருக்கும்.

மரகதப்புறா, பறப்பதனைவிட நிலத்தில் நடப்பதனையே மிகவும் விரும்புகிறது. இப்பறவை விதைகள், பழங்கள், பல்வேறு வகையான தாவரங்களை விரும்பி உண்ணும். இப்பறவை மரங்களில் கூடுகட்டி, முட்டையிடுகிறது. இப்பறவையின் முட்டை மஞ்சள் கலந்த வெண்ணிறத்தில் காணப்படும். இப்பறவை எளிதாகப் பழகக்கூடிய வகையில் உள்ளது.

96. தமிழ்நாட்டின் தேசியப்பறவை
(A) மயில்
(B) காகம்
(C) மைனா
(D) மரகதப்புறா
(E) விடை தெரியவில்லை

97. தமிழ்நாட்டின் தேசியப்பறவை வாழுமிடங்கள்
(A) மலை
(B) பள்ளத்தாக்கு
(C) மழைக்காடு
(D) பாலைவனம்
(E) விடை தெரியவில்லை

98. இதன் முட்டையின் நிறம்
(A) சிவப்பு
(B) மஞ்சள்
(C) நீலநிறம்
(D) மஞ்சள் கலந்த வெண்மை நிறம்
(E) விடை தெரியவில்லை

99. இப்பறவை முட்டையிடும் இடங்கள்
(A) நீரில்
(B) நிலத்தில்
(C) மரங்களில்
(D) திறந்த வெளி
(E) விடை தெரியவில்லை

100. இப்பறவையின் இறக்கைகளின் நிறம்
(A) சிவப்பு
(B) மரகதப்பச்சை
(C) நீலம்
(D) கருமை
(E) விடை தெரியவில்லை

Adda247 GET IT ON Google Play

பகுதி-ஆ (பொது அறிவு)

Part-B (General Studies)

வினாக்கள் : 101–200 **மொத்த மதிப்பெண்கள் : 150**

Questions : 101–200 **Total Marks : 150**

101. Which literature in Tamil is called as "Irumbu Kadalai"?

'இரும்புக் கடலை' என அழைக்கப்படும் பனுவல் எது?

(A) Natrinai
நற்றிணை

(B) Pathitrupathu
பதிற்றுப்பத்து

(C) Paripaadal
பரிபாடல்

(D) Puranaanooru
புறநானூறு

(E) Answer not known
விடை தெரியவில்லை

Adda247

Adda247 GET IT ON Google Play

102. Which one of the following does not come under the genre of historical novel?

பொருத்தமற்ற நாவல் வகையைக் கண்டறிக. கீழ்காண்பனவற்றில் எது வரலாற்றுப் புதினத்தில் அமையாதது?

1. Sivagamiyin sabadham

   சிவகாமியின் சபதம்

2. Yavana Rani

   யவனராணி

3. Sembiyan Selvi

   செம்பியன் செல்வி

4. Sundhari

   சுந்தரி

(A) 1
(B) 2
(C) 3
(D) 4
(E) Answer not known
விடை தெரியவில்லை

Adda247 GET IT ON Google Play

103. Whose songs were mentioned as "the origin of Literature" by Sekkizhar?

சேக்கிழார் யாருடைய பாடல்களை 'மூல இலக்கியம்' எனக் குறிப்பிடுகிறார்?

(A) Thirunavukarasar
திருநாவுக்கரசர்

(B) Thirugnanasambandar
திருஞானசம்பந்தர்

(C) Sundarar
சுந்தரர்

(D) Manikavasagar
மாணிக்கவாசகர்

(E) Answer not known
விடை தெரியவில்லை

104. "Hindu Marriages (Tamil Nadu) Amendment Bill" was introduced in the year 1967 by

1967 ஆம் ஆண்டு "இந்து திருமணங்கள் (தமிழ்நாடு) திருத்த மசோதா"வை அறிமுகப்படுத்தியவர்

(A) Rajaji
ராஜாஜி

(B) Kumarasamy Raja
குமாரசாமி ராஜா

(C) Kamarajar
காமராசர்

(D) C.N. Anna Durai
சி.என். அண்ணாதுரை

(E) Answer not known
விடை தெரியவில்லை

Adda247 GET IT ON Google Play

105. During 1962 election, in which constituency Anna was defeated?

1962 ஆம் ஆண்டு தேர்தலில் பேரறிஞர் அண்ணா போட்டியிட்டுத் தோல்வியடைந்த தொகுதி எது?

(A) Chennai
சென்னை

(B) Kanchipuram
காஞ்சிபுரம்

(C) Salem
சேலம்

(D) Nagar koil
நாகர்கோவில்

(E) Answer not known
விடை தெரியவில்லை

106. In which year South Indian Liberal Federation was formed?

தென்னிந்திய நல உரிமை சங்கம் எந்த ஆண்டு உருவாக்கப்பட்டது?

(A) 1914

(B) 1915

(C) 1916

(D) 1917

(E) Answer not known
விடை தெரியவில்லை

107. Periyar E.V. Ramasamy organised the Superstition eradication conference at salem in the year

பெரியார் ஈ.வே. இராமசாமி அவர்கள் எந்த ஆண்டு சேலத்தில் மூட நம்பிக்கை ஒழிப்பு மாநாட்டினை நடத்தினார்?

(A) 1968

(B) 1969

(C) 1971

(D) 1973

(E) Answer not known
விடை தெரியவில்லை

Adda247 GET IT ON Google Play

108. Subramaniya Bharathiar was gifted with poetic talents right from his childhood. He received a title "Bharathi" from which of the following king gave this title and at what age?

சுப்பிரமணிய பாரதியார் தனது இளமைப் பருவத்தில் இருந்தே கவிதை படைக்கும் ஆற்றல் உடையவராக இருந்தார். அவருக்கு "பாரதி" என்ற பட்டம் வழங்கப்பட்டது. அப்பட்டம் வழங்கிய மன்னன் யார்? அப்பொழுது பாரதியின் வயது என்ன?

(A) King of Ramnad at the age of 10
இராமநாதபுரம் மன்னரால் பாரதியின் பத்தாவது வயதில் வழங்கப்பட்டது

(B) King of Ettayapuram of the age f 11
எட்டயபுர மன்னரால் பாரதியின் பதினோராவது வயதில் வழங்கப்பட்டது

(C) King of Sivaganga at the age of 12
சிவகங்கை மன்னரால் பாரதியின் பன்னிரெண்டாவது வயதில் வழங்கப்பட்டது

(D) King of Pudukkottai at the age of 13
புதுக்கோட்டை மன்னரால் பாரதியின் பதிமூன்றாவது வயதில் வழங்கப்பட்டது

(E) Answer not known
விடை தெரியவில்லை

109. Which is the book that stands before Thirukkural with the title 'the most translated" book?

உலகில் எந்த நூலுக்கு அடுத்தபடியாக, திருக்குறள் அதிகமான மொழிகளில் மொழிபெயர்க்கப்பட்டுள்ளது?

(A) Dhammapada
தம்மபதம்

(B) The Bible
விவிலியம்

(C) Manu-Smriti
மனுதர்ம சாத்திரம்

(D) Quraan
திருக்குர் ஆன்

(E) Answer not known
விடை தெரியவில்லை

Adda247 GET IT ON Google Play

110. In which literature does the word “Kudumbam" appears for the first time in Tamil?

குடும்பம் எனும் சொல் முதன் முதலில் இடம் பெற்ற நூல்?

(A) Naaladiyaar
நாலடியார்

(B) Iniyavai Naarpathu
இனியவை நாற்பது

(C) Thirukkural
திருக்குறள்

(D) Mudhumozhikaanji
முதுமொழிக் காஞ்சி

(E) Answer not known
விடை தெரியவில்லை

Adda247 GET IT ON Google Play

111. Kural : Anthanar enbor Aravor matru evuiyurkkum senthanmai poondu ozhuga laan.

Meaning : Each country has its own rules for righteousness. Whether a Brahmin follows and remembers the vedas or not is contesting version in Tamil Nadu. It is to be considered whether the follows the "Aram" spelled out by Tamil Texts. Hence his hierarchy is decided based on the Tamil Texts.

குறள் : அந்தணர் என்போர் அறவோர் மற்று எவ்வுயிர்க்கும் செந்தண்மை பூண்டு ஒழுகலான்

பொருள்: ஒவ்வொரு நாட்டிலும் அந்தந்த நாட்டுப் பண்பாட்டின்படியே ஒழுக்கவரம்பிருக்கும் பிராமணன் வேதத்தை மறந்தானா மறக்கவில்லையா என்பது தமிழ்நாட்டில் ஆய்விற்குரியதன்று; அவன் தமிழ் ஒழுக்கத்தைக் கடைப்பிடித்தானா இல்லையா என்பதே அதன் ஆய்விற்குரியதாம். ஆகவே அவ்வொழுக்கத்தினாலேயே அவன் உயர்குலத்தானாவான் என்பதும், அது கெட்டவிடத்துத் தாழ்ந்த குலத்தானாகிவிடுவான் என்பதும் தமிழ் நூல் முடிபாம்.

(A) The kural and the meaning are correct
குறளும் பொருளும் பொருத்தமுடையன

(B) The kural and its meaning is incorrect
குறளும் பொருளும் பொருத்தமற்றன

(C) Kural talks about discipline, where as the explanation talks of indiscipline
குறள் ஒழுக்கத்தைப் பேசுகிறது, பொருள் ஒழுக்கமின்மையைப் பேசுகிறது

(D) Kural talks of Divine Nature; the explanation talks of the Discipline of the Brahmins
குறள் இறைவனைப் பேசுகிறது, பொருள் அந்தணர் ஒழுக்கத்தைப் பேசுகிறது

(E) Answer not known
விடை தெரியவில்லை

Adda247 GET IT ON Google Play

112. Who kindled the spirit of patriotism through the play "Kadarin Vetri"?

'கதரின் வெற்றி' நாடகம் மூலம் தேசிய உணர்வைத் தூண்டியவர்

(A) Pammal K. Sambandam
பம்மல் சம்பந்தம்

(B) Sankaradas Swamigal
சங்கரதாஸ் சுவாமிகள்

(C) The. Po. Krishnaswamy
தெ.பொ. கிருஷ்ணசாமி

(D) Thi. Ka. Shanmugam
தி.க. சண்முகம்

(E) Answer not known
விடை தெரியவில்லை

113. Assertion 1 : Pingalandhai was written by Pingala Munivar.

Assertion 2 : Pingala Munivar is the son of Diwakara Mudhalvar

கூற்று 1 : பிங்கலத்தை பிங்கல முனிவரால் இயற்றப்பட்டது

கூற்று 2 : திவாகர முதல்வரின் புதல்வர் பிங்கல முனிவர்

(A) A1 is right ; A2 is wrong
கூற்று 1 சரி, கூற்று 2 தவறு

(B) A1 is wrong; A2 is right
கூற்று 1 தவறு, கூற்று 1 சரி

(C) A1 is wrong; A2 is wrong
கூற்று 1 தவறு, கூற்று 2 தவறு

(D) A1 is right; A2 is right
கூற்று 1 சரி, கூற்று 2 சரி

(E) Answer not known
விடை தெரியவில்லை

Adda247 GET IT ON Google Play

114. How many chapters and sections does Tolkappiyam have?

தொல்காப்பியம் எத்தனை அதிகாரங்களையும் இயல்களையும் கொண்டது?

(A) 2 Chapters and 18 Sections
2 அதிகாரங்களையும் 18 இயல்களையும்

(B) 3 Chapters and 27 Sections
3 அதிகாரங்களையும் 27 இயல்களையும்

(C) 4 Chapters and 27 Sections
4 அதிகாரங்களையும் 27 இயல்களையும்

(D) 3 Chapters and 18 Sections
3 அதிகாரங்களையும் 18 இயல்களையும்

(E) Answer not known
விடை தெரியவில்லை

115. Name the Chola ruler, who was the first to send an embassy to Chinese Court.

சீன அவைக்கு முதன்முதலில் தூதுக்குழுவை அனுப்பிய சோழ மன்னனின் பெயரைக் குறிப்பிடுக.

(A) Rajendra – I
முதலாம் ராஜேந்திரன்

(B) Rajendra _ II
இரண்டாம் ராஜேந்திரன்

(C) Rajaraja _ I
முதலாம் ராஜராஜன்

(D) Kulottunga _ I
முதலாம் குலோத்துங்கன்

(E) Answer not known
விடை தெரியவில்லை

Adda247 GET IT ON Google Play

116. The largest Mangrove forest in Tamil nadu is located in ———— district

தமிழ்நாட்டில் அதிகமாக மாங்குரோவ் காடுகள் காணப்படும் மாவட்டம்

(A) Ramanathapuram
இராமநாதபுரம்

(B) Nagapattinam
நாகப்பட்டினம்

(C) Cuddalore
கடலூர்

(D) Theni
தேனி

(E) Answer not known
விடை தெரியவில்லை

117. Which is the health scheme, comprising of Indian medicines and Homeopathy which was implemented to control and prevent the Covid-19 pandemic in Tamil Nadu?

இந்திய மருந்துகள் மற்றும் ஹோமியோபதியை உள்ளடக்கிய சுகாதாரத் திட்டமாகும். இது தமிழ்நாட்டில் கோவிட்-19 தொற்றுநோயைக் கட்டுப்படுத்தவும், தடுக்கவும் உதவுகின்றன.

(A) State health mission
மாநில சுகாதாரத் திட்டம்

(B) Arokkiyam
ஆரோக்கியம்

(C) Novel Corona virus programme
நோவல் கரோனா வைரஸ் திட்டம்

(D) Amma clinic
அம்மா சுகாதார நிலையம்

(E) Answer not known
விடை தெரியவில்லை

Adda247 GET IT ON Google Play

118. For tribal society, marriage is a

பழங்குடி சமூகத்திற்குத் திருமணம் என்பது

(A) Sacrament
ஓர் சடங்கு

(B) Contract
ஓர் ஒப்பந்தம்

(C) Both a sacrament and contract
சடங்கு, ஒப்பந்தம் - இவை இரண்டும்

(D) Neither a sacrament nor a contract
சடங்கு, ஒப்பந்தம் - இவை இரண்டும் இல்லை

(E) Answer not known
விடை தெரியவில்லை

119. The Maintenance and welfare of parents and senior citizens Act 2007, is being implemented in the state with effect from

பெற்றோர் மற்றும் மூத்த குடிமக்களுக்கான பராமரிப்பு மற்றும் நலச்சட்டம் 2007 மாநிலத்தில் செயல்படுத்தப்பட்டு, நடைமுறைக்கு வந்த நாள்

(A) 26.09.2007

(B) 29.09.2007

(C) 29.09.2008

(D) 29.09.2009

(E) Answer not known
விடை தெரியவில்லை

Adda247 GET IT ON Google Play

120. Article 335 of the Indian constitution provides reservation

இந்திய அரசியலமைப்பின் 335வது பிரிவு இட ஒதுக்கீட்டை எதற்கு வழங்குகிறது?

(A) In Government service for SCs/STs
பட்டியல் சாதியினர்/பழங்குடியினர்க்கு அரசு பணிகளில்

(B) Of seats in Lok Sabha for SCs/STs
பட்டியல் சாதியினர்/பழங்குடியினர்க்கு மக்களவையில் பிரதிநிதித்துவம்

(C) Of seats in Vidhan Sabha for SCs/STs
பட்டியல் சாதியினர்/பழங்குடியினர்க்கு சட்ட மன்றத்தில் பிரதிநிதித்துவம்

(D) Of seats in Educational institutions for SCs/STs
பட்டியல் சாதியினர்/பழங்குடியினர்க்கு கல்வி நிறுவனங்களில்

(E) Answer not known
விடை தெரியவில்லை

121. Largest area of land is used to cultivate ———— crop in TN.

தமிழ்நாட்டில் ———— பயிர் உற்பத்திக்காக அதிகப் பரப்பளவு நிலம் பயன்படுத்தப்படுகிறது.

(A) Paddy
நெல்

(B) Sugarcane
கரும்பு

(C) Groundnut
நிலக்கடலை

(D) Coconut
தேங்காய்

(E) Answer not known
விடை தெரியவில்லை

Adda247 GET IT ON Google Play

122. In Tamilnadu which one of the following Industry is not a Union Govt. undertaking?

தமிழ்நாட்டில் பின்வரும் தொழில்களில் ஒன்று மத்திய அரசால் மேற்கொள்ளப்படவில்லை

(A) Hindustan photo films
ஹிந்துஸ்தான் போட்டோபிலிம்ஸ்

(B) Neyveli Lignite Corporation
நெய்வேலி நிலக்கரி கழகம்

(C) Salem Steel Plant
சேலம் இரும்பு எஃகு ஆலை

(D) Tamilnadu Industrial Investment Corporation Ltd.,
தமிழ்நாடு தொழில் முதலீட்டுக் கழகம்

(E) Answer not known
விடை தெரியவில்லை

123. South Indian liberal foundation was created to promote

தென்னிந்திய விடுதலை இயக்கம் உருவாக்கப்பட்ட ———— ஊக்குவிப்பதற்காக.

(A) The political interest of non-Brahmins
பிராமணர் அல்லாதவர்களின் அரசியல் நலனை

(B) The economic interests
பொருளாதார நலனை

(C) The social status
சமூக அந்தஸ்தினை

(D) None of the above
எதுவும் அல்ல

(E) Answer not known
விடை தெரியவில்லை

Adda247 GET IT ON Google Play

124. Mark the institutions established for the educational reformation by vallalar

கல்வி சீர்திருத்தத்திற்காக வள்ளலாரால் துவங்கப்பட்ட நிறுவனங்களை குறிப்பிடுக.

1. Sanmarga bothini
சன்மார்க்க போதினி
2. Samarasa vedapadasalai
சமரசவேத பாடசாலை
3. Jeevakarunya padasalai
ஜீவகாருண்ய பாடசாலை
4. Samarasa kalvi nilayam
சமரச கல்வி நிலையம்

(A) 2, 3
(B) 3, 4
(C) 1, 2
(D) 3, 1
(E) Answer not known
விடை தெரியவில்லை

125. ———————— is the reason why students studying class III could not read class I books

———————— என்பது தான் மூன்றாம் வகுப்பு படிக்கும் மாணவர்களால் முதலாம் வகுப்பு புத்தகத்தை படிக்க முடியாததற்கு காரணமாகும்.

(A) Quality of Education often was not up to the mark
மதிப்பெண் எடுப்பதற்கு ஏற்ற அளவில் பெரும்பாலும் கல்வியின் தரம் இருப்பது இல்லை
(B) Increase in attendance
வருகை அதிகரிப்பு
(C) Parents are not Educated
பெற்றோர்கள் படித்தவர்களாக இல்லை
(D) Annual status of Education report
கல்வி அறிக்கையின் ஆண்டு நிலை
(E) Answer not known
விடை தெரியவில்லை

Adda247 GET IT ON Google Play

126. If the curved surface area of a right circular cylinder is 704 sq.cm and height is 8 cm, find the volume of the cylinder.

ஒரு நேர்வட்ட உருளையின் வளைபரப்பு 704 ச.செ.மீ மற்றும் அதன் உயரம் 8 செ.மீ எனில் அவ்வுருளையின் கன அளவை காண்க.

(A) 5048 cm^3
5048 செ.மீ^{3}

(B) 4928 cm^3
4928 செ.மீ^{3}

(C) 5442 cm^3
5442 செ.மீ^{3}

(D) 4864 cm^2
4864 செ.மீ^{2}

(E) Answer not known
விடை தெரியவில்லை

127. Highest common factor of $25bc^4d^3$, $35b^2c^5$ and $45c^3d$ is

$25bc^4d^3$, $35b^2c^5$, $45c^3d$ இவற்றின் மீப்பெரு பொதுக் காரணி காண்க.

(A) $1575b^2c^5d^3$

(B) $45bcd$

(C) $25c^3$

(D) $5c^3$

(E) Answer not known
விடை தெரியவில்லை

128. An alloy contains 15% copper. What quantity of alloy is required to get 600 gram of copper

ஒரு உலோக கலவை 15% தாமிரத்தை கொண்டுள்ளது. 600 கிராம் தாமிரத்தை பெற எந்த அளவு உலோக கலவை பெறப்படுகிறது

(A) 2000 grams
2000 கிராம்

(B) 4000 grams
4000 கிராம்

(C) 6000 grams
6000 கிராம்

(D) 8000 grams
8000 கிராம்

(E) Answer not known
விடை தெரியவில்லை

Adda247 GET IT ON Google Play

129. Which of the given letters is exactly midway between only letter following between C and 5

AB7CD9ZY*P2M©KS3↑5NT@

பின்வருவனவற்றுள் சரியாக C மற்றும் 5 ற்கு நடுவே வரும் எழுத்தை காண்க.

AB7CD9ZY*P2M©KS3↑5NT@

(A) K
(B) M
(C) P
(D) Y
(E) Answer not known
விடை தெரியவில்லை

130. A square carpet, covers an area of 1024 m^2 of a big hall. If it is placed, in the middle of the hall, what is the length of a side of carpet?

ஒரு சதுரக் கம்பளமானது, ஒரு பெரிய மண்டபத்தின் மையத்தில் 1024 m^2 பரப்பளவை நிரப்புமாறு வைக்கப்படுகிறது, எனில் அந்தக் கம்பளத்தினுடைய பக்க நீளம் என்ன?

(A) 22 m
(B) 32 m
(C) 38 m
(D) 42 m
(E) Answer not known
விடை தெரியவில்லை

Adda247 GET IT ON Google Play

131. Two taps can fill a tank in 30 minutes and 40 minutes. Another tap can empty it in 24 minutes. If the tank is empty and all the three taps are kept open, in how much time the tank will be filled?

ஒரு தொட்டியை இரு குழாய்கள் தனித்தனியே முறையே 30 நிமிடங்கள், 40 நிமிடங்களில் நிரப்புகின்றது. மற்றொரு குழாய் நீர் நிரம்பிய தொட்டியை 24 நிமிடங்களில் காலி செய்யும். தொட்டி காலியாக இருந்து இம்மூன்று குழாய்களும் ஒரே சமயத்தில் திறந்து விடப்பட்டால், அத்தொட்டி எத்தனை நிமிடங்களில் நிரம்பும்?

(A) 60 minutes
60 நிமிடங்கள்

(B) 46 minutes
46 நிமிடங்கள்

(C) 94 minutes
94 நிமிடங்கள்

(D) 24 minutes
24 நிமிடங்கள்

(E) Answer not known
விடை தெரியவில்லை

132. The total surface area of a cylinder whose radius is $\frac{1}{3}$ of its height is

ஓர் உருளையின் ஆரம் அதன் உயரத்தில் மூன்றில் ஒரு பங்கு எனில் அதன் மொத்தப்புறப்பரப்பு காண்க.

(A) $\frac{9\pi h^2}{8}$ sq.units
$\frac{9\pi h^2}{8}$ ச.அ

(B) $24\pi h^2$ sq.units
$24\pi h^2$ ச.அ

(C) $\frac{8\pi h^2}{9}$ sq.units
$\frac{8\pi h^2}{9}$ ச.அ

(D) $\frac{56\pi h^2}{9}$ sq.units
$\frac{56\pi h^2}{9}$ ச.அ

(E) Answer not known
விடை தெரியவில்லை

Adda247 GET IT ON Google Play

133. A certain sum at a rate of compound interest 4% for 2 years becomes Rs. 2028 then find the principal

ஓர் அசலானது 2 ஆண்டுகளில், ஆண்டுக்கு 4% கூட்டு வட்டியில் ரூ. 2028 ஆக ஆகிறது எனில் அசல் எவ்வளவு?

(A) Rs. 1578
(B) Rs. 1785
(C) Rs. 1875
(D) Rs. 1800
(E) Answer not known
விடை தெரியவில்லை

134. Riya bought Rs. 15,000 from a bank to buy a car at 10% simple interest. If she paid Rs. 9,000 as interest while clearing the loan, find the time for which the loan was given

ரியா என்பவர் மகிழுந்து வாங்குவதற்காக ரூ. 15,000 ஐ 10% தனிவட்டி என்ற வீதத்தில் கடனாகப் பெற்றார். அவர் ரூ. 9,000 ஐக் கடனை முடிக்கும் தருவாயில், வட்டியாகச் செலுத்தினார் எனில், கடனைப் பயன்படுத்திய காலத்தைக் கணக்கிடுக.

(A) 3 years
3 வருடங்கள்
(B) 4 years
4 வருடங்கள்
(C) 6 years
6 வருடங்கள்
(D) 5 years
5 வருடங்கள்
(E) Answer not known
விடை தெரியவில்லை

Adda247 GET IT ON Google Play

135. The cost of uniforms for twelve students is ₹ 3,000. Then the number of students can get uniform for ₹1,250 is

12 மாணவர்களுக்குச் சீருடை வழங்க ₹ 3,000 செலவாகும் எனில் ₹1,250 க்கு பெறும் மாணவர்களின் எண்ணிக்கை

(A) 6 students
6 மாணவர்கள்

(B) 8 students
8 மாணவர்கள்

(C) 5 students
5 மாணவர்கள்

(D) 7 students
7 மாணவர்கள்

(E) Answer not known
விடை தெரியவில்லை

136. Find the LCM of $a^{m+1}, a^{m+2}, a^{m+3}$

$a^{m+1}, a^{m+2}, a^{m+3}$ இவற்றின் மீச்சிறு பொது மடங்கு காண்க.

(A) a^{m+3}

(B) a^{m+6}

(C) a^{m+2}

(D) a^{m+1}

(E) Answer not known
விடை தெரியவில்லை

137. Find the least common multiple (LCM) of the given expressions $9a^3b^2c^2, 12a^2b^2c^2$

பின்வருவனவற்றிற்கு மீச்சீறு பொது மடங்கு (மீ.பொ.ம) காண்க.

$9a^3b^2c^2, 12a^2b^2c^2$

(A) $36\ a^2b^3c$

(B) $36a^3b^2c^2$

(C) $36a^3b^2c$

(D) $36a^2b^3c^2$

(E) Answer not known
விடை தெரியவில்லை

Adda247 GET IT ON Google Play

138. Find the next term of the sequence

$\frac{3}{16}, \frac{1}{8}, \frac{1}{12}, \frac{1}{18}$ _____

$\frac{3}{16}, \frac{1}{8}, \frac{1}{12}, \frac{1}{18}$ என்ற தொடர் வரிசையின் அடுத்த உறுப்பு என்ன?

(A) $\frac{1}{24}$

(B) $\frac{1}{27}$

(C) $\frac{2}{3}$

(D) $\frac{1}{81}$

(E) Answer not known
விடை தெரியவில்லை

139. Find the missing letters

A, B, B, D, C, F, D, H, E, ?, ?

கீழே கொடுக்கப்பட்டுள்ள ஆங்கில எழுத்துகளில் அடுத்த இரண்டு எழுத்துக்களை காண்க.

A, B, B, D, C, F, D, H, E, ?, ?

(A) E, F

(B) F, G

(C) F, I

(D) J, F

(E) Answer not known
விடை தெரியவில்லை

140. What is the time 100 hours after 7 a.m?

முற்பகல் 7 மணிக்கு 100 மணி நேரத்திற்குப் பிறகு நேரம் என்ன?

(A) 7 : 00 a.m
முற்பகல் 7 மணி

(B) 11 : 00 p.m
பிற்பகல் 11 மணி

(C) 11 : 00 a.m
முற்பகல் 11 மணி

(D) 7 : 00 p.m
பிற்பகல் 7 மணி

(E) Answer not known
விடை தெரியவில்லை

Adda247 GET IT ON Google Play

141. The capacity of a water tank of dimensions 10 M × 5M × 1.5 M _____

10 மீ × 5 மீ × 1.5 மீ அளவுள்ள ஒரு நீர்தொட்டியின் கொள்ளளவு

(A) 75 litres
75 லிட்டர்

(B) 750 litres
750 லிட்டர்

(C) 7500 litres
7500 லிட்டர்

(D) 75000 litres
75000 லிட்டர்

(E) Answer not known
விடை தெரியவில்லை

142. Two numbers are there in the ratio 3:5. If the sum of the numbers is 144 then what is the larger number?

இரு எண்களின் விகிதங்கள் 3 : 5 மற்றும் அவற்றின் கூடுதல் 144 எனில் பெரிய எண்ணின் மதிப்பு காண்க.

(A) 48

(B) 54

(C) 72

(D) 90

(E) Answer not known
விடை தெரியவில்லை

Adda247 GET IT ON Google Play

143. If 9 times 9th term is equal to 15 times 15th term in an arithmetic progression, then find the 24th term.

ஒரு கூட்டுத் தொடர் வரிசையில் ஒன்பதாவது உறுப்பின் ஒன்பதாம் மடங்கு, பதினைந்தாவது உறுப்பின் பதினைந்து மடங்கிற்கு சமம் எனில் 24–வது உறுப்பைக் காண்க.

(A) 1
1

(B) –1
–1

(C) 0
0

(D) Cannot be found
கணக்கிட இயலாது

(E) Answer not known
விடை தெரியவில்லை

144. The difference between compound interest and simple interest for ₹ 5000, at the rate of interest 4% for 2 years is

அசல் ₹ 5,000 இரண்டு ஆண்டுகளுக்கான வட்டி வீதம் 4% எனில் தனிவட்டிக்கும் கூட்டுவட்டிக்கும் உள்ள வித்தியாசத்தைக் காண்க.

(A) ₹ 8

(B) ₹ 10

(C) ₹ 6

(D) ₹ 12

(E) Answer not known
விடை தெரியவில்லை

145. The simple interest for the principal of ₹1000 for one year is ₹100. Find the rate of interest.

₹ 1000 அசலுக்கு ஓராண்டுக்கு ₹ 100 ஐ தனிவட்டியாக கொடுத்தால் அதன் வட்டி விகிதம் என்ன?

(A) 5 %

(B) 10 %

(C) 15 %

(D) 20 %

(E) Answer not known
விடை தெரியவில்லை

Adda247 GET IT ON Google Play

146. If $x : 24 :: 3 : 8$ then the value of x is

$x : 24 :: 3 : 8$ – என்பதில் x ன் மதிப்பு

(A) 1
(B) 8
(C) 9
(D) 3
(E) Answer not known
விடை தெரியவில்லை

147. If, HCF of given two numbers 96 and 404 is 4, then LCM of given two numbers is ————.

கொடுக்கப்பட்ட இரு எண்களான 96 மற்றும் 404–ன் மீ.பொ.வ – 4 எனில், இவ்விரு எண்களின் மீ.பொ.ம –ன் மதிப்பு ————

(A) 384
(B) 9696
(C) 1616
(D) 38,784
(E) Answer not known
விடை தெரியவில்லை

148. Find the Greatest Common Divisor for $21x^2y$, $35xy^2$.

$21x^2y$, $35xy^2$ என்ற எண்களின் மீப்பெரு பொதுவகுத்தியை காண்க.

(A) $7\,xy$
(B) $105x^2y^2$
(C) $7x^2y^2$
(D) $105\,xy$
(E) Answer not known
விடை தெரியவில்லை

Adda247 GET IT ON Google Play

149. Simplify : $\frac{2}{5}\times\left(\frac{-3}{7}\right)-\frac{1}{6}\times\frac{3}{2}+\frac{1}{14}\times\frac{2}{5}$

சுருக்குக : $\frac{2}{5}\times\left(\frac{-3}{7}\right)-\frac{1}{6}\times\frac{3}{2}+\frac{1}{14}\times\frac{2}{5}$

(A) $-\frac{75}{140}$

(B) $-\frac{11}{28}$

(C) $\frac{105}{140}$

(D) $-\frac{1}{4}$

(E) Answer not known
விடை தெரியவில்லை

150. The number of literate persons in a city increased from 5 lakhs to 8 lakhs in 5 years. What is the percentage of increase?

ஒரு நகரத்தில் கல்வியறிவு பெற்றவர்களின் எண்ணிக்கை 5 ஆண்டுகளில் 5 இலட்சத்திலிருந்து 8 இலட்சமாக அதிகரித்தது எனில் அதிகரிப்பின் சதவீதம் என்ன?

(A) 60 %

(B) 40 %

(C) 80 %

(D) 50 %

(E) Answer not known
விடை தெரியவில்லை

Adda247 GET IT ON Google Play

151. Rote learning is a

குருட்டு மனப்பாடம் (மனைவழிக் கற்றல்) என்பது

(A) Passive Learning
செயலாற்ற கற்றல்

(B) Active Learning
செயல்வழி கற்றல்

(C) Both (A) and (B) are incorrect
(A) மற்றும் (B) இரண்டும் தவறு

(D) Both (A) and (B) are correct
(A) மற்றும் (B) இரண்டும் சரி

(E) Answer not known
விடை தெரியவில்லை

Adda247

Adda247 GET IT ON Google Play

152. 1. Selection
தேர்ந்தெடுத்தல்
2. Training
பயிற்சி
3. Interview
நேர்காணல்
4. Appointment
நியமனம்
5. Advertisement
விளம்பரம்
6. Application
விண்ணப்பம்

Arrange the above words in a meaningful sequence
மேலே குறிப்பிட்டுள்ள சொற்களை அர்த்தமுள்ள வரிசையில் வரிசைப்படுத்தவும்.

(A) 5, 6, 3, 1, 4, 2
(B) 5, 3, 1, 6, 4, 2
(C) 5, 6, 1, 3, 4, 2
(D) 5, 6, 3, 1, 2, 4
(E) Answer not known
விடை தெரியவில்லை

153. Stepwise thinking with a purpose or goal in mind is defined as
ஒரு நோக்கம் அல்லது இலக்குடன் மனதில் படிப்படியாகச் சிந்தித்தலை வரையறுக்கப் பயன்படுத்தும் சொல்

(A) Concept formation
கருத்து உருவாக்கம்
(B) Reasoning
பகுத்தறிதல்
(C) Intelligence
நுண்ணறிவு
(D) Creativity
படைப்பாற்றல்
(E) Answer not known
விடை தெரியவில்லை

Adda247 GET IT ON Google Play

154. The 'Operon model' for Gene regulation was proposed by

மரபணு வெளிப்பாட்டை நெறிப்படுத்துதலுக்கான 'ஒப்பரன் மாதிரியை' முன்மொழிந்தவர்

(A) Messelson and Stahl
மிசல்சன் மற்றும் ஸ்டால்

(B) Watson and Crick
வாட்சன் மற்றும் கிரிக்

(C) Jacob and Monod
ஜேக்கப் மற்றும் மோனாடு

(D) Avery and McCleoid
ஏவரி மற்றும் மெக்லியாய்டு

(E) Answer not known
விடை தெரியவில்லை

Adda247

Adda247 GET IT ON Google Play

155. Match the following :

பொருத்துக :

List I வரிசை I	List II வரிசை I
(a) Hydrosphere நீர் மண்டலம்	1. Lies above 50 km which coincides with the thermosphere இது வெப்ப மண்டலத்திற்கு 50 கி.மீ-மேல் அமைந்துள்ளது.
(b) Lithosphere நில மண்டலம்	2. Earth's crust and a lower portion of the mantle புவியின் மேலோடு மற்றும் கீழ்ப்பகுதி
(c) Biosphere உயிர் மண்டலம்	3. Earth's water which exists in both fresh and saline form புவியின் நீர், நன்னீர் மற்றும் உப்பு நீராக உள்ளது
(d) Ionosphere அயனி மண்டலம்	4. Lithosphere, hydrosphere and atmosphere in which living organism live நீர்மண்டலம், நிலமண்டலம் மற்றும் வளிமண்டலத்தின் உயிரினக் கூறுகள்

	(a)	(b)	(c)	(d)
(A)	(3)	(2)	(4)	(1)
(B)	(1)	(3)	(4)	(2)
(C)	(4)	(1)	(3)	(2)
(D)	(2)	(4)	(1)	(3)

(E) Answer not known
விடை தெரியவில்லை

Adda247 GET IT ON Google Play

156. The term 'SCIENCE' orginated from

(SCIENCE) 'அறிவியல்' எனும் சொல்லின் தோற்றுவாய் மொழி

(A) Greek
கிரேக்கம்

(B) Latin
லத்தீன்

(C) Old English
பழமையான ஆங்கிலம்

(D) Old French
பழமையான பிரெஞ்சு

(E) Answer not known
விடை தெரியவில்லை

157. Rote learning is:

பொருள் உணராமல் கற்றல்

(i) Used to memorize formulae in maths and science
கணிதம் மற்றும் அறிவியலில் சூத்திரங்களை மனப்பாடம் செய்யப்பயன்படுகிறது

(ii) Memorization technique based on repetition
திரும்பத் திரும்ப மனப்பாடம் செய்யும் முறை

(iii) Does not require understanting of stored data
சேமிக்கப்பட்ட தரவைப் புரிந்துகொள்வது தேவையில்லை

(A) (i) only
(i) மட்டும்

(B) (ii) only
(ii) மட்டும்

(C) (i) and (ii) only
(i) மற்றும் (ii) மட்டும்

(D) (i), (ii) and (iii)
(i), (ii) மற்றும் (iii)

(E) Answer not known
விடை தெரியவில்லை

Adda247 GET IT ON Google Play

158. The average age of 10 members in the family is 21 years and due to the death of one family member the average age is reduced by 2 months. The age of the member who died is?

ஒரு குடும்பத்தில் 10 உறுப்பினர்களின் சராசரி வயது 21 ஆண்டுகள். ஒரு குடும்ப உறுப்பினரின் இறப்புக் காரணமாக சராசரி வயது 2 மாதங்கள் குறைக்கப்படுகிறது. இறந்த உறுப்பினரின் வயது என்ன?

(A) 20 years 10 months
20 ஆண்டுகள் 10 மாதங்கள்

(B) 20 1/3 years
20 1/3 ஆண்டுகள்

(C) 22 years
22 ஆண்டுகள்

(D) 19 1/3 years
19 1/3 ஆண்டுகள்

(E) Answer not known
விடை தெரியவில்லை

159. Birju Maharaj was conferred with Sangeet Natak Akademi Award in the year ———————— and Padma Vibhushan in ————————

பிர்ஜீ மகாராஜாவுக்கு ———————— ஆம் ஆண்டு சங்கீத நாடக விருதும் மற்றும் ———————— ஆண்டு பத்ம விபூஷன் விருதும் வழங்கப்பட்டது

(A) 1958 and 1972
1958 மற்றும் 1972

(B) 1960 and 1978
1960 மற்றும் 1978

(C) 1962 and 1980
1962 மற்றும் 1980

(D) 1964 and 1986
1964 மற்றும் 1986

(E) Answer not known
விடை தெரியவில்லை

Adda247 GET IT ON Google Play

160. Which is not a characteristic feature of party system in India?

எது இந்தியாவில் உள்ள கட்சி அமைப்பின் சிறப்பியல்பான அம்சம் அல்ல?

(A) Personality cult
ஆளுமை வழிபாட்டு முறை

(B) Presence of an effective, strong and organised opposition party
பயனுள்ள, வலுவான மற்றும் ஒழுங்கமைக்கப்பட்ட எதிர் கட்சி

(C) Faction and defections
உட் கட்சிப்பூசல் மற்றும் கட்சித்தாவல்

(D) Regional parties
பிராந்தியக் கட்சிகள்

(E) Answer not known
விடை தெரியவில்லை

161. Which of the following molecule(s) causes food to cook in a microwave oven?

பின்வரும் மூலக்கூறுகளில் எது நுண்ணலை அடுப்பில் (microwave oven) உணவை சமைக்கக் காரணமாகிறது?

(A) CO_2

(B) OCS

(C) H_2O

(D) NH_3

(E) Answer not known
விடை தெரியவில்லை

Adda247 GET IT ON Google Play

162. The Bot project designed by the researchers at the IIT, Ropar, to deliver medicine and food to Covid – 19 patients in isolation ward is

தனிமைப்படுத்தப்பட்ட வார்டுகளில் உள்ள கோவிட் - 19 நோயாளிகளுக்கு மருந்து மற்றும் உணவை வழங்குவதற்காக ரோபரில் உள்ள இந்திய தொழில்நுட்ப கழகத்தின் (ஐஐடி) ஆராய்ச்சியாளர்களால் வடிவமைக்கப்பட்ட பாட் திட்டத்தின் பெயர் என்ன?

(A) Covid Bot
கோவிட் பாட்

(B) Ward Bot
வார்டுபாட்

(C) Food Bot
புட்பாட்

(D) Medico Bot
மெடிகோபாட்

(E) Answer not known
விடை தெரியவில்லை

163. 'Museum on wheels' was introduced in India in the year

இந்தியாவில் 'மியூசியம் ஆன் வீல்ஸ்' (நடமாடும் அருங்காட்சியகம்) அறிமுகப்படுத்தப்பட்ட ஆண்டு

(A) 1962

(B) 1965

(C) 1967

(D) 1969

(E) Answer not known
விடை தெரியவில்லை

164. A viral vector vaccine produced by serum Institute of India, to fight against Covid – 19 infection is

இந்திய சீரம் நிறுவனத்தால் தயாரிக்கப்பட்ட கோவிட் - 19 தொற்றுக்கு எதிராகச் செயல்படும் ஒரு வைரஸ் கடத்தி தடுப்பூசி எது.

(A) Covaxin
கோவாக்சின்

(B) Covishield
கோவிஷீல்டு

(C) Corbevax
கோர்ப்வேக்ஸ்

(D) Sputnik - v
ஸ்புட்நிக் - v

(E) Answer not known
விடை தெரியவில்லை

Adda247 GET IT ON Google Play

165. Prime Minister of India on 17.09.2022 released eight Cheetahs brought from Namibia, Africa; which went extinct in 1952 in India; was released in the _____

இந்தியாவில் 1952களில் அழிந்துபோன, ஆப்பிரிக்க நாடான நமீபியாவில் இருந்து கொண்டுவரப்பட்ட எட்டு சிறுத்தைகளைப் பாரதப் பிரதமர் 17.09.2022 அன்று _____ல் விடுத்தார்.

(A) Kuno National Park
குனோ தேசியப் பூங்காவில்

(B) Madav National Park
மாதவ் தேசியப் பூங்காவில்

(C) Van Vihar National Park
வான் விகார் தேசியப் பூங்காவில்

(D) Satpura National Park
சத்புரா தேசியப் பூங்காவில்

(E) Answer not known
விடை தெரியவில்லை

166. National Waterway 1(NW1) connects the cities of _____ and _____

பின்வருவனவற்றில் தேசிய நீர்வழி 1(NW1) ஆனது _____ நகரங்களை இணைக்கிறது.

(A) Allahabad – Haldia
அலகாபாத் – ஹல்டியா

(B) Dhubri – Sadiya
துப்ரி – சாதியா

(C) Muktiyala – Vijayawada
முத்தியாலா – விஜயவாடா

(D) Chennai – Puducherry
சென்னை – புதுச்சேரி

(E) Answer not known
விடை தெரியவில்லை

Adda247 GET IT ON Google Play

167. In 2011, ONGC discovered India's first shale gas reserve in which of the following states?

2011-ல் எண்ணெய் இயற்கை வாயு நிறுவனம் இந்தியாவில் முதல் களிப்பாறை வாயு இருப்பு பின்வரும் மாநிலங்களில் எந்த மாநிலத்தில் கண்டுபிடிக்கப்பட்டது?

(A) Assam
அஸ்ஸாம்

(B) Gujarath
குஜராத்

(C) West Bengal
மேற்கு வங்காளம்

(D) Maharashtra
மஹாராஷ்டிரா

(E) Answer not known
விடை தெரியவில்லை

168. The year in which wild life protection act was enacted in India.

இந்தியாவில் வனவிலங்கு பாதுகாப்புச் சட்டம் இயற்றப்பட்ட ஆண்டு

(A) 1975

(B) 1872

(C) 1972

(D) 1982

(E) Answer not known
விடை தெரியவில்லை

169. ———— is the largest salt water lake in India.

இந்தியாவின் மிகப்பெரிய உப்பு ஏரி

(A) Renuka lake
ரேணுகா ஏரி

(B) Sambhar lake
சாம்பர் ஏரி

(C) Pulicat lake
புலிகாட் ஏரி

(D) Chilka lake
சில்கா ஏரி

(E) Answer not known
விடை தெரியவில்லை

Adda247 GET IT ON Google Play

170. The circulation of upper air jet streams in the
மேலடுக்கு காற்று சுழற்ச்சியான ஜெட் ஓட்டம் காணப்படக்கூடிய அடுக்கு

(A) Troposphere
டிரோபோஸ்பியர்

(B) Stratosphere
ஸ்ரேட்டோஸ்பியர்

(C) Mesosphere
மீசோஸ்பியர்

(D) Thermosphere
தெர்மோஸ்பியர்

(E) Answer not known
விடை தெரியவில்லை

171. Under whose guidance the sites of Mohenjodaro and Harappa were excavated?
யாருடைய வழிகாட்டுதலின் படி மொகஞ்சதாரோ மற்றும் ஹரப்பாவில் அகழ்வாராய்ச்சி செய்யப்பட்டது.

(A) Mortimer Wheeler
மார்டிமர் வீலர்

(B) Sir. J. Marshall
சர். ஜே. மார்ஷல்

(C) Alexander Cunningham
அலெக்சாண்டர் கன்னிங்ஹாம்

(D) S. R. Rao
எஸ். ஆர். ராவ்

(E) Answer not known
விடை தெரியவில்லை

Adda247

Adda247 GET IT ON Google Play

172. Which of the following is not correct about 'Directive principles of State Policy'?

'அரசின் வழிகாட்டு நெறிமுறைக் கொள்கைகள்' குறித்த கூற்றுக்களில் தவறான கூற்று எது?

(A) Enforceable through law courts
நீதிமன்றங்கள்வழி நடைமுறைப்படுத்தலாம்

(B) Promotes cottage industries and organisation of Village Panchayats
கிராமப் பஞ்சாயத்து அமைப்பையும் குடிசைத் தொழில்களையும் ஊக்குவிக்கிறது

(C) Free and compulsory education for children below 14 years of age
பதினான்கு வயதிற்குக் கீழ் உள்ள சிறுவர்களுக்கு கட்டாய இலவசக் கல்வி

(D) Betterment of scheduled castes and tribes
பட்டியல் இனத்தவர் மற்றும் பழங்குடியினர் மேம்பாடு

(E) Answer not known
விடை தெரியவில்லை

173. The fundamental principles of Buddhism as given by the Four Noble Truths does not include which of the following?

நான்கு உன்னத உண்மைகளால் வழங்கப்பட்ட பௌத்த மதத்தின் அடிப்படைக் கோட்பாடுகளில் சேராதது எது?

(A) Suffering
துன்பம்

(B) Cause of Suffering
துன்பத்திற்கான காரணம்

(C) Cessation of Sorrow
துக்கத்தின் முடிவு

(D) Immortality of Soul
இறப்பற்ற ஆன்மா

(E) Answer not known
விடை தெரியவில்லை

Adda247 GET IT ON Google Play

174. The Vesara style of architecture is also known as
வேசர பாணிக் கட்டிடக்கலை இப்படியும் அழைக்கப்படுகிறது.

(A) The Chola style
சோழர் பாணி

(B) The Pallava style
பல்லவர் பாணி

(C) The Chalukya style
சாளுக்கியர் பாணி

(D) The Pandya style
பாண்டியர் பாணி

(E) Answer not known
விடை தெரியவில்லை

175. The Central Institute of Indian language is located at
இந்திய மொழிக்களுக்கான மத்திய நிறுவனம் எங்கு அமைந்துள்ளது?

(A) New Delhi
டெல்லி

(B) Mumbai
மும்பை

(C) Kolkatta
கொல்கத்தா

(D) Bangalore
பெங்களூர்

(E) Answer not known
விடை தெரியவில்லை

176. Who wrote Tarikh-i-Sher Shah?
தாரிக்-இ-ஷெர்ஷா என்ற நூலினை எழுதியவர் யார்?

(A) Abul Fazal
அபுல் பாசல்

(B) Hasan Nizami
ஹசன் நிசாமி

(C) Abbas Khan Sarwani
அப்பாஸ் கான் ஷர்வானி

(D) Nizamuddin Ahmad
நிஸாமுதீன் அகமது

(E) Answer not known
விடை தெரியவில்லை

Adda247 GET IT ON Google Play

177. Which of the following statements are true about Iltumish?

கீழ்காண்பவற்றில் இல்துமிஷைப் பற்றிக் கூறும் சரியான கூற்றுகள் எவை?

(i) He was a slave of Qutubuddin – Aibek
இவர் குத்புதீன் ஐபக்கின் அடிமையாக இருந்தார்

(ii) He established zil-i-Illahi
ஸில்-இ-இலாஹியைத் தோற்றுவித்தார்

(iii) He built the main portions of Qutub Minar
குதுப்மினாரின் முக்கிய பகுதிகளைக் கட்டினார்

(A) (i) only
(i) மட்டும்

(B) (i) and (ii) only
(i) மற்றும் (ii)

(C) (i) and (iii) only
(i) மற்றும் (iii)

(D) (ii) and (iii) only
(ii) மற்றும் (iii)

(E) Answer not known
விடை தெரியவில்லை

178. Which among the following scholars was the first to discover the traces of the Harappan Civilization?

ஹரப்பன் நாகரிகத்தின் தடயங்களை முதலில் கண்டறிந்த அறிஞர் யார்?

(A) Martimer Wheeler
மார்டிமர் வீலர்

(B) R. D. Banerjee
ஆர்.டி. பானர்ஜி

(C) A. Cunnihgham
அ. கன்னிங்ஹாம்

(D) Daya Ram Sahni
தயா ராம் சாஹ்னி

(E) Answer not known
விடை தெரியவில்லை

Adda247 GET IT ON Google Play

179. The Lok Ayuktha presents its Annual Report to

லோக் ஆயுக்தா தனது வருடாந்திர அறிக்கையை ———————— சமர்ப்பிக்கிறது.

(A) The Governor
ஆளுநர்

(B) The Chief Minister
முதலமைச்சர்

(C) The Parliament
பாராளுமன்றம்

(D) The Corporation
மாநகராட்சி

(E) Answer not known
விடை தெரியவில்லை

Adda247

Adda247 GET IT ON Google Play

180. Choose the right match

சரியான பொருத்தத்தைத் தேர்வு செய்க.

(1)	Article 226 சட்டப்பிரிவு 226	–	High Court உயர்நீதிமன்றம்
(2)	Article 32 சட்டப்பிரிவு 32	–	Supreme Court உச்சநீதிமன்றம்
(3)	Article 40 சட்டப்பிரிவு 40	–	Fundamental Right அடிப்படை உரிமை
(4)	Article 51A சட்டப்பிரிவு 51A	–	Directive principles of State policy அரசு நெறிமுறைக் கோட்பாடு

(A) (1) and (3) only
(1) மற்றும் (3) மட்டும்

(B) (1) and (2) only
(1) மற்றும் (2) மட்டும்

(C) (2) and (3) only
(2) மற்றும் (3) மட்டும்

(D) (3) and (4) only
(3) மற்றும் (4) மட்டும்

(E) Answer not known
விடை தெரியவில்லை

Adda247 GET IT ON Google Play

181. Which of the following is True about Rajamannar Committee?
இராஜமன்னர் குழுவைப் பற்றிய கீழ்க்காணும் சொற்றொடரில் எது சரியானது?

(1) Rajamannar committee was constituted in the year 1968
இராஜமன்னர் குழு 1968-ஆம் அமைக்கப்பட்டது

(2) The Committee submitted it's report in 1971
இக்குழு 1971-ல் அதன் பரிந்துரைகளை அளித்தது

(3) The committee was constituted to study the centre-state relation
இக்குழு ஒன்றிய மாநில உறவுகளை ஆராய்வதற்காக அமைக்கப்பட்டது.

(A) (1) only
(1) மட்டும்

(B) (2) only
(2) மட்டும்

(C) (2), (3) only
(2) மற்றும் (3) ஆகியன மட்டும்

(D) (1), (2) and (3)
(1), (2) மற்றும் (3)ஆகியவை

(E) Answer not known
விடை தெரியவில்லை

182. Arrange the following organisations in ascending order
கீழ்வரும் அமைப்புகளைச் சிறியதிலிருந்து பெரியது என வரிசைப்படுத்துக.

(1) Zilla parished
மாவட்ட ஊராட்சி மன்றம்

(2) Village Panchayat
கிராம ஊராட்சி

(3) Gram Sabha
கிராமச் சபை

(3) Panchayat Samiti
ஊராட்சி ஒன்றியம்

(A) 1, 2, 3, 4

(B) 3, 2, 4, 1

(C) 3, 1, 4, 2

(D) 1, 4, 2, 3

(E) Answer not known
விடை தெரியவில்லை

Adda247 GET IT ON Google Play

183. Read the following passage and answer the items that follow. Your answer to these items should be based on the passage only.

கீழுள்ள பகுதியைப் படித்து அதன் அடிப்படையில் உங்கள் விடைகளை அமைக்கவும்.

The deputy speaker who presides over the house in the absence of the speaker in elected in the same manner in which the speaker in elected by the House. He can be removed from office also in the same manner. One of his special privileges is that when he is appointed as a member of a parliamentary committee, he automatically becomes it's chairman. Which of the following is best implied in the passage?

சபாநாயகர் அவையில் இல்லாத சமயங்களில் துணை சபாநாயகர் அவையை நடத்துகிறார். சபாநாயகர் எவ்விதம் தேர்ந்தெடுக்கப்படுகிறோமோ அவ்விதமே துணை சபாநாயகரும் அவையில் தேர்ந்தெடுக்கப்படுகிறார். அதைப் போலவே அவர் நீக்கப்படுகிறார். இவர் பாராளுமன்றக் குழுவின் உறுப்பினராகும் பொழுது தானாகவே அதன் தலைவராவது இவரது சிறப்பு. மேற்காணும் கருத்தோடு கீழ்வருவனவற்றுள் எது மிகச்சரியாக பொருந்துகிறது?

(A) Deputy speaker provides over the house
துணை சபாநாயகர் அவையை நடத்துகிறார்

(B) The Deputy speaker is elected by the members
துணை சபாநாயகர் அவையின் உறுப்பினர்களால் தேர்ந்தெடுக்கப்படுகிறார்.

(C) ✔ He is the ex-officio chairman if he is a member of a parliamentary committee.
பாராளுமன்றக் குழுவின் உறுப்பினராகும் போது முன்னாள் அலுவல் குழுவின் தலைவராகிறார்

(D) He can be removed by the parliament.
இவர் பாராளுமன்றத்தால் நீக்கப்படலாம்

(E) Answer not known
விடை தெரியவில்லை

Adda247 GET IT ON Google Play

184. In which case, the Supreme Court gave judgement that directive principles cannot override the fundamental rights?

அரசு வழிகாட்டி நெறிமுறைகள் என்பது அடிப்படை உரிமைகளை மீறிச் செயல்படக்கூடாது என உச்சநீதிமன்றம் தீர்ப்பளித்த வழக்கு எது?

(A) State of Madras Vs. Champakam Dorairajan (1951)
சென்னை மாகாணம் Vs. செம்பகம் துரைராஜன் (1951)

(B) Bennet Coleman and Co Vs. Union of India (1973)
பென்னட் கோல்மேன் & கம்பெனி Vs. ஒன்றிய அரசு (1973)

(C) Ramesh Thapar Vs. State of Madras (1950)
ரமேஷ் தாபர் Vs. சென்னை மாகாணம் (1950)

(D) Prabha Dutt Vs. Union of India (1982)
பிரபா தத் Vs. ஒன்றிய அரசு (1982)

(E) Answer not known
விடை தெரியவில்லை

Adda247

Adda247 GET IT ON Google Play

185. Consider the following statements:
கீழ்க்காணும் கூற்றுகளைப் பரிசீலிக்கவும்.

(1) Mandal Commission was appointed by Morarji Desai Government.
மண்டல் குழுவை அமைத்தது மொரர்ஜி தேசாய் அரசாங்கமாகும்.

(2) Reservation for OBC in Government services was implemented in 1993.
அரசாங்கப் பணிகளில் இதர பிற்படுத்தப்பட்டோருக்கான இடஒதுக்கீடு 1993-ல் நடைமுறைப்படுத்தப்பட்டது.

(3) Indira Sawhney Vs Union of India is a case on Reservation issue.
இந்திரா சாஃனி Vs ஒன்றிய அரசு வழக்கு இட ஒதுக்கீடு தொடர்பானதாகும்.

Which of these is/are true?
இவற்றில் எது/எவை உண்மையாகும்?

(A) (1) only
(1) மட்டும்

(B) (1) and (2) only
(1) மற்றும் (2) மட்டும்

(C) (1), (2) and (3)
(1), (2) மற்றும் (3)

(D) (3) only
(3) மட்டும்

(E) Answer not known
விடை தெரியவில்லை

186. The National Development Council came into existence on
தேசிய வளர்ச்சிக் குழு செயல்பாட்டுக்கு வந்த நாள்

(A) 5th June 1952
ஜூன் 5, 1952

(B) 5th July 1952
ஜூலை 5, 1952

(C) 6th August 1952
ஆகஸ்டு 6, 1952

(D) 6th September 1952
செப்டம்பர் 6, 1952

(E) Answer not known
விடை தெரியவில்லை

Adda247 GET IT ON Google Play

187. The Second Five Year Plan was based on

இரண்டாவது ஐந்தாண்டுத் திட்டம் ———————— அடிப்படையாகக் கொண்ட மாதிரி ஆகும்.

(A) Indira Gandhi Model
இந்திரா காந்தி மாதிரி

(B) Mahalanobis Model
மெகலனோபிஸ் மாதிரி

(C) Harod Domar Model
ஹேராட் - டோமார் மாதிரி

(D) 20 point model
20 அம்ச மாதிரி

(E) Answer not known
விடை தெரியவில்லை

188. ———————— is the Chairperson of the Tamilnadu state planning commission.

———————— தமிழ்நாடு திட்டக்குழுவின் தலைவர் ஆவார்.

(A) The Finance Minister
நிதி அமைச்சர்

(B) The Chief Minister
முதல் அமைச்சர்

(C) The Member Secretary
செயல் உறுப்பினர்

(D) The Governor
ஆளுநர்

(E) Answer not known
விடை தெரியவில்லை

Adda247

Adda247 GET IT ON Google Play

189. In Tamil Nadu, Agri-Export zones are located at:

தமிழ்நாட்டில், வேளாண்-ஏற்றுமதி மண்டலங்கள் எங்கு அமைந்துள்ளன?

(i) Hosur
ஓசூர்

(ii) Ooty
ஊட்டி

(iii) Nilakottai
நிலக்கோட்டை

(iv) Madurai
மதுரை

(A) (ii) and (iv)
(ii) மற்றும் (iv)

(B) (i) and (ii)
(i) மற்றும் (ii)

(C) (i), (ii) and (iii)
(i), (ii) மற்றும் (iii)

(D) (i), (ii), (iii) and (iv)
(i), (ii), (iii) மற்றும் (iv)

(E) Answer not known
விடை தெரியவில்லை

190. The vision of $5 trillion dollar economy of India has fixed the target in the year of

'5 டிரில்லியன் டாலர் இந்திய பொருளாதாரம்' என்ற குறிக்கோள் வைத்திருக்கும் ஆண்டு.

(A) 2021-22

(B) 2024-25

(C) 2026-27

(D) 2030-31

(E) Answer not known
விடை தெரியவில்லை

Adda247 GET IT ON Google Play

191. The theory that incorporates the concept that "population grow in geometric progression (multiplication) while food supply grow in arithmetic progression (addition)" is called

மக்கள் தொகை பெருக்கல் முறையில் உயரும்போது உணவு உற்பத்தி கூட்டல் முறையில் உயருகின்றது என்பதை கருத்தாகக் கொண்ட கோட்பாடு முக்கிய

(A) Theory of demographic transition
மக்கள் தொகை மாற்றக் கோட்பாடு

(B) Karl Marx Theory
காரல் மார்க்ஸின் கோட்பாடு

(C) Malthusian Theory
மால்தூஸின் மக்கள்தொகைக் கோட்பாடு

(D) Supply Theory
அளிப்புக் கோட்பாடு

(E) Answer not known
விடை தெரியவில்லை

192. In India Goods and Service Tax (GST) Act came into effect on

இந்தியாவில் சரக்கு மற்றும் சேவை வரி (GST) சட்டம் ———— நடைமுறைக்கு வந்தது.

(A) July 1, 2017
ஜூலை 1, 2017

(B) January 1, 2015
ஜனவரி 1, 2015

(C) January 26, 2018
ஜனவரி 26, 2018

(D) November 8, 2016
நவம்பர் 8, 2016

(E) Answer not known
விடை தெரியவில்லை

Adda247 GET IT ON Google Play

193. The Government of India has decided to merge Railway Budget with Union Budget from the budget year

இந்திய அரசானது, ரயில்வே நிதி நிலை அறிக்கையை, மத்திய நிதிநிலை அறிக்கையுடன் இணைத்துச் செயல்படுத்த துவங்கிய நிதி ஆண்டு

(A) 2015–16
(B) 2016–17
(C) 2017–18
(D) 2018–19
(E) Answer not known
விடை தெரியவில்லை

194. Arrange the following events in chronological order :

பின்வரும் நிகழ்வுகளை காலவரிசைப்படி ஒழுங்கமைக்கவும்.

1. Wavell plan
வேவல் திட்டம்
2. Mountbatten plan
மௌண்ட் பேட்டன் திட்டம்
3. Cabinet Mission plan
அமைச்சரவை தூதுக்குழுத் திட்டம்
4. Simla Conference
சிம்லா மாநாடு

(A) 3, 2, 1, 4
(B) 4, 3, 2, 1
(C) 1, 4, 3, 2
(D) 2, 4, 3, 1
(E) Answer not known
விடை தெரியவில்லை

Adda247 GET IT ON Google Play

195. Vallabhai Patel was bestowed the title of Sardar by the peasants of

வல்லபாய் பட்டேலுக்கு 'சர்தார்' பட்டம் எந்த விவசாயிகளால் வழங்கப்பட்டது?

(A) Kheda
கேடா

(B) Bardoli
பர்தோலி

(C) Dhandi
தண்டி

(D) Champaran
சம்பரான்

(E) Answer not known
விடை தெரியவில்லை

196. Arrange the following events in a correct sequence of Indian National Movement.

கீழே கொடுக்கப்பட்டுள்ள இந்திய தேசிய இயக்க நிகழ்வுகளை சரியாக வரிசைப்படுத்துக.

I. Foundation of Indian National Congress
இந்திய தேசிய காங்கிரஸ் இயக்கத்தின் தோற்றம்

II. Simon Commission
சைமன் குழு

III. Home Rule Movement
தன்னாட்சி இயக்கம்

IV. Cabinet Mission
அமைச்சரவைக் குழு

(A) I, III, II, IV

(B) III, I, IV, II

(C) I, II, IV, III

(D) I, IV, III, II

(E) Answer not known
விடை தெரியவில்லை

Adda247 GET IT ON Google Play

197. Who founded the Poona Sarvajanik Sabha?

பூனா சர்வஜானிக் சபாவை நிறுவியவர் யார்?

(A) M.G. Ranade
எம்.ஜி.ரானடே

(B) Dadhabhai Naoroji
தாதாபாய் நௌரோஜி

(C) Surendranath Banerjee
சுரேந்திரநாத் பானர்ஜி

(D) Badruddin Tybji
பத்ரூத்தின் தயாப்ஜி

(E) Answer not known
விடை தெரியவில்லை

198. On the suggestion of Rabindranath Tagore, the date of Partition of Bengal was celebrated as

ரவீந்தரநாத் தாகூரின் பரிந்துரையின் படி கொண்டாடப்படும் வங்கப்பிரிவினை தினம்

(A) Raki Bandhan day
ராக்கி பந்தன் தினம்

(B) Independence day
சுதந்திர தினம்

(C) Solidarity day
ஒருமைப்பாட்டு தினம்

(D) Black day
கருப்பு தினம்

(E) Answer not known
விடை தெரியவில்லை

Adda247 GET IT ON Google Play

199. When was Kattabomman hanged by the British?

கட்டப்பொம்மன் ஆங்கிலேயர்களால் எப்பொழுது தூக்கிலிடப்பட்டார்?

(A) October, 1799
அக்டோபர், 1799

(B) December, 1799
டிசம்பர், 1799

(C) October, 1801
அக்டோபர், 1801

(D) December, 1801
டிசம்பர், 1801

(E) Answer not known
விடை தெரியவில்லை

200. Who wrote the book 'India Wins Freedom'?

'இந்தியா வின்ஸ் ஃபீரீடம்' என்னும் நூலை எழுதியவர் யார்?

(A) Jawaharlal Nehru
ஜவகர்லால் நேரு

(B) Mahatma Gandhi
மகாத்மா காந்தி

(C) B.R. Ambedkar
பி.ஆர். அம்பேத்கார்

(D) Maulana Abulkalam Azad
மவுலானா அபுல்கலாம் ஆசாத்

(E) Answer not known
விடை தெரியவில்லை

Adda247
GET IT ON Google Play