TNPSC
Group-II

Previous Year Paper
(GS & General Tamil)
14 Sept, 2024

Test Prime

ALL EXAMS, ONE SUBSCRIPTION

70,000+ Mock Tests

Personalised Report Card

Unlimited Re-Attempt

600+ Exam Covered

Previous Year Papers

500% Refund

IBPS

NABARD

INDIAN RAILWAYS

ATTEMPT FREE MOCK NOW

Adda247 GET IT ON Google Play

வினாத்தொகுப்பு எண் :

CCSE2T/2024

பதிவு எண்.

2024

பொது அறிவு (பட்டப்படிப்புத் தரம்) மற்றும் பொதுத் தமிழ் (பத்தாம் வகுப்புத் தரம்)

இந்த வினாப்புத்தகம்

பகுதி-அ (பொது அறிவு) மற்றும் பகுதி-ஆ - (பொதுத் தமிழ்)-வினை உள்ளடக்கியது

கால அளவு : மூன்று மணி நேரம்] **[மொத்த மதிப்பெண்கள் : 300**

வினாக்களுக்கு விடையளிக்கும் முன் கீழ்க்கண்ட அறிவுரைகளைக் கவனமாகப் படிக்கவும்

முக்கிய அறிவுரைகள்

1. இந்த வினாத்தொகுப்பு, தேர்வு தொடங்குவதற்கு 15 நிமிடங்களுக்கு முன்னதாக உங்களுக்கு வழங்கப்படும்.
2. இந்த வினாத்தொகுப்பு, 200 வினாக்களைக் கொண்டுள்ளது. நீங்கள் வினாத்தொகுப்பின் எந்தப்பக்கத்தையும் நீக்கவோ அல்லது கிழிக்கவோ கூடாது.
3. விடைகளை குறிப்பதற்கு OMR விடைத்தாள் ஒன்று அறைக்கண்காணிப்பாளரால் உங்களுக்கு வழங்கப்படும். விடைகளைக் குறிப்பது உள்ளிட்ட அவசியம் பின்பற்றப்பட வேண்டிய அறிவுரைகள் விடைத்தாளிலும், தேர்வுக்கூட அனுமதிச் சீட்டிலும் வழங்கப்பட்டுள்ளன.
4. அனைத்து வினாக்களுக்கும் விடையளிக்க வேண்டும். அனைத்து வினாக்களும் சமமான மதிப்பெண்கள் கொண்டவை.
5. இவ்வினாத்தொகுப்பு எண்ணை OMR விடைத்தாளில் குறிப்பதற்கு முன்பும் மற்றும் விடையளிக்கத் தொடங்கும் முன்பும், இவ்வினாத்தொகுப்பில் அனைத்து வினாக்களும் வரிசையாக அச்சிடப்பட்டுள்ளனவா என்பதையும், இடையில் வெற்றுத்தாட்கள் எவையும் இல்லை என்பதையும் உறுதி செய்து கொள்ளவும். வினாத் தொகுப்பில் ஏதேனும் குறைபாடு இருப்பின், தேர்வர் அதனை தேர்வு தொடங்குவதற்கு பத்து நிமிடங்களுக்கு முன்னதாக அறைக்கண்காணிப்பாளரிடம் தெரிவித்து, சரியாக உள்ள வேறொரு முழுமையான வினாத்தொகுப்பினை கட்டாயம் பெற்றுக்கொள்ள வேண்டும். தேர்வு தொடங்கிய பின்பு இது குறித்து முறையிட்டால் வினாத்தொகுப்பு மாற்றித் தரப்படமாட்டாது.
6. உங்களுடைய பதிவு எண்ணை இந்தப் பக்கத்தின் வலது மேல் மூலையில் அதற்கென கொடுக்கப்பட்டுள்ள இடத்தில் நீங்கள் எழுத வேண்டும். வேறு எதையும் வினாத்தொகுப்பில் எழுதக்கூடாது.
7. ஒவ்வொரு வினாவும் (A), (B), (C), (D) மற்றும் (E) என ஐந்து பதில்களை (விடைகள்) கொண்டுள்ளது. நீங்கள் (A) அல்லது (B) அல்லது (C) அல்லது (D) இவைகளில் ஒரே ஒரு சரியான விடையைத் தெரிவு செய்து விடைத்தாளில் குறித்துக்காட்ட வேண்டும். ஒரு கேள்விக்கு ஒன்றுக்கு மேற்பட்ட சரியான விடை இருப்பதாக நீங்கள் கருதினால், அவற்றுள் மிகச்சரியானது என நீங்கள் எதைக் கருதுகிறீர்களோ அந்த விடையை விடைத்தாளில் குறித்துக்காட்ட வேண்டும். **உங்களுக்கு விடை தெரியவில்லை எனில், நீங்கள் (E) என்பதை அவசியம் நிரப்ப வேண்டும்.** எப்படியாயினும், ஒரு கேள்விக்கு ஒரே ஒரு விடை தான் தேர்ந்தெடுக்க வேண்டும். நீங்கள் ஒரு கேள்விக்கு ஒன்றுக்கு மேற்பட்ட விடையினை அளித்தால், அவற்றுள் ஒரு விடை சரியானதாக இருந்தாலும் அந்த விடை தவறானதாகவே கருதப்படும்.
8. வினாத்தொகுப்பின் எந்த இடத்திலும் எந்தவிதக் குறிப்புகளையும் எழுதக்கூடாது. குறிப்புகள் எழுதிப்பார்ப்பதற்கு வினாத்தொகுப்பின் கடைசிப்பக்கத்திற்கு முன் உள்ள "Space for Rough Work" பக்கங்களை பயன்படுத்திக் கொள்ளலாம். இந்த அறிவுரை கண்டிப்பாக பின்பற்றப்பட வேண்டும்.
9. வினா வரிசை எண்கள். 1 முதல் 100 வரை (பகுதி-அ), ஆங்கில வடிவே இறுதியானது.
10. தேர்வு நேரத்தில் இந்த வினாத்தொகுப்பினையோ அல்லது விடைத்தாளையோ தேர்வு அறையைவிட்டு வெளியில் எடுத்துச் செல்லக்கூடாது.
11. தேர்வு முடிந்தபின் நீங்கள் உங்களுடைய விடைத்தாளை கண்காணிப்பாளரிடம் ஒப்படைத்துவிட்டுச் செல்ல வேண்டும். இவ்வினாத்தொகுப்பினை தேர்வு முடிந்த பின்னர் மட்டுமே நீங்கள் எடுத்துச் செல்ல அனுமதிக்கப்படுவீர்கள்.
12. விடைத்தாள் செல்லாததாக்கப்படுதல் :-
    1) வினாத்தொகுப்பு எண்ணை விடைத்தாளில் அதற்குரிய இடத்தில் சரியாக எழுதி அதற்குரிய வட்டங்களை நிரப்ப வேண்டும். நீங்கள் எந்த வட்டங்களை நிரப்பியுள்ளீர்களோ அதுவே இறுதியானதாகும். வினாத்தொகுப்பு எண் சரியாக எழுதப்பட்டிருந்து, அதற்குரிய வட்டங்கள் நிரப்பாமல் விடப்பட்டிருந்தாலோ அல்லது கீழ்கண்டவாறு நிரப்பப்பட்டிருந்தாலோ விடைத்தாள் செல்லாததாக்கப்படும்.
    - தவறாக நிரப்பப்பட்டிருந்தால்
    - முறையற்று நிரப்பப்பட்டிருந்தால்
    - ஒன்றுக்கு மேற்பட்ட வட்டங்கள் நிரப்பப்பட்டிருந்தால்
    - வழங்கப்பட்ட வினாத்தாள் வரிசையின் வரம்பிற்கு உட்படாத வினாத்தாள் வரிசை எண் நிரப்பப்பட்டிருந்தால்
    - ஒன்று அல்லது அதற்கு மேற்பட்ட வட்டங்கள் நிரப்பப்படாமல் விடப்பட்டிருந்தால்
    - உங்களுக்கு வழங்கப்பட்ட வினாத்தொகுப்பில் அச்சிடப்படாத வேறு எண்களை வினாத்தொகுப்பிற்கான வட்டங்களில் நிரப்பப்பட்டிருந்தால்

    2) கருமைநிற மை கொண்ட பந்துமுனைப் பேனா (Black Ink Ball Point Pen) தவிர வேறு பேனா உபயோகப்படுத்தி OMR விடைத்தாள் நிரப்பப்பட்டிருப்பின் அவ்விடைத்தாள் செல்லாததாக்கப்படும்.
13. மதிப்பெண்கள் குறைக்கப்படுதல் :-
    - வினாத்தொகுப்பு எண் எழுதுவதற்கு வழங்கப்பட்ட கட்டங்களில் வினாத்தொகுப்பு எண் எழுதப்படாமலோ அல்லது பகுதியளவு எழுதப்பட்டிருந்தாலோ விண்ணப்பதாரர் பெற்ற மொத்த மதிப்பெண்களிலிருந்து ஐந்து மதிப்பெண்கள் குறைக்கப்படும்.
14. நீங்கள் மேற்கண்ட அறிவுரைகளில் எவற்றையாவது பின்பற்றத் தவறினால் தேர்வாணையத்தின் விருப்புரிமையின் அடிப்படையில் எடுக்கும் நடவடிக்கைகளுக்கு உள்ளாக நேரிடும் என அறிவுறுத்தப்படுகிறது.

ENGLISH VERSION OF THE ABOVE INSTRUCTIONS ARE PROVIDED ON THE BACKSIDE OF THIS BOOKLET

SEAL

Adda247 GET IT ON Google Play

SPACE FOR ROUGH WORK

Adda247

Adda247 GET IT ON Google Play

பகுதி-அ — பொது அறிவு

Part-A — General Studies

வினாக்கள் : 1–100 மொத்த மதிப்பெண்கள் : 150

Questions : 1–100 Total Marks : 150

1. Which one of the following pairs is wrongly matched?

	Revolt		Area
(I)	Ramosis	–	Poona
(II)	Kuka	–	Punjab
(III)	Santhals	–	Orissa
(IV)	Kittur	–	Malabar

(A) (I) and (III) only
(B) (III) and (IV) only
(C) (IV) only
(D) (III) only
(E) Answer not known

பின்வரும் இணைகளில் தவறானவற்றை கண்டுபிடி :

	கிளர்ச்சி		பகுதி
(I)	ராமோசிஸ்	–	பூனா
(II)	குகா	–	பஞ்சாப்
(III)	சந்தல்ஸ்	–	ஒரிசா
(IV)	கிட்டூர்	–	மலபார்

(A) (I) மற்றும் (III) மட்டும்
(B) (III) மற்றும் (IV) மட்டும்
(C) (IV) மட்டும்
(D) (III) மட்டும்
(E) விடை தெரியவில்லை

Adda247 GET IT ON Google Play

2. "Problem of the Rupee" is the thesis submitted by

(A) Dr. B.R. Ambedkar

(B) M.G. Ranade

(C) J.C. Kumarappa

(D) Mahalanobis

(E) Answer not known

"ரூபாயின் பிரச்சனை" என்ற ஆய்வறிக்கையை ———————— சமர்ப்பித்தார்.

(A) டாக்டர் பி.ஆர். அம்பேத்கர்

(B) மகா. கோ. ரானடே

(C) ஜே.சி. குமரப்பா

(D) மகாலனோபிஸ்

(E) விடை தெரியவில்லை

3. Who wrote a series of articles entitled 'New Lamps for Old'?

(A) Dinshaw Wacha

(B) Dadabhai Naoroji

(C) Surendranath Banerjee

(D) Aurobindo Ghosh

(E) Answer not known

'நியூ லாம்ப்ஸ் ஃபார் வோல்ட்' என்னும் தலைப்பில் கட்டுரைத் தொடரினை எழுதியவர் யார்?

(A) தீன்ஷா வாச்சா

(B) தாதாபாய் நௌரோஜி

(C) சுரேந்திரநாத் பானர்ஜி

(D) அரவிந்தோ கோஷ்

(E) விடை தெரியவில்லை

Adda247 GET IT ON Google Play

4. Match the following correct Institutions with its location :

(a) NIFPHATT 1. Bangalore

(b) CICEF 2. Kochi

(c) NFDB 3. Chennai

(d) CAA 4. Hyderabad

	(a)	(b)	(c)	(d)
(A)	1	2	3	4
(B)	2	1	4	3
(C)	2	4	1	3
(D)	3	1	4	2

(E) Answer not known

பின்வரும் நிறுவனங்களை அதன் சரியான இருப்பிடத்துடன் பொருத்தவும் :

(a) NIFPHATT 1. பெங்களூரு

(b) CICEF 2. கொச்சி

(c) NFDB 3. சென்னை

(d) CAA 4. ஹைதராபாத்

	(a)	(b)	(c)	(d)
(A)	1	2	3	4
(B)	2	1	4	3
(C)	2	4	1	3
(D)	3	1	4	2

(E) விடை தெரியவில்லை

Adda247 GET IT ON Google Play

5. Assertion [A] : In India, the traditional small scale industries have greater employment potential than the modern small scale industries.

Reason [R] : The value of capital per worker in traditional small scale industries is smaller than the value of capital per worker in the modern small scale industries.

(A) Both [A] and [R] are true and [R] is the correct explanation of [A]

(B) Both [A] and [R] are true but [R] is not a correct explanation of [A]

(C) [A] is true but [R] is false

(D) [A] is false but [R] is true

(E) Answer not known

கூற்று [A] : இந்தியாவில் பாரம்பரிய சிறுதொழில்கள் அதிக வேலைவாய்ப்பை நவீன சிறு தொழில்களைவிட வழங்குகின்றன.

காரணம் [R] : பாரம்பரிய சிறுதொழில்களில் தொழிலாளருக்கு தேவைப்படும் மூலதன மதிப்பு குறைவாகவும் நவீன சிறு தொழில்களில் தொழிலாளருக்கு தேவைப்படும் மூலதன மதிப்பு அதிகமாகவும் உள்ளது.

(A) [A] மற்றும் [R] இரண்டும் சரி மற்றும் [R] என்பது [A]க்கான சரியான விளக்கம்

(B) [A] மற்றும் [R] இரண்டும் சரி ஆனால் [R] என்பது [A]யின் சரியான விளக்கம் இல்லை

(C) [A] சரி ஆனால் [R] தவறு

(D) [A] தவறு ஆனால் [R] சரி

(E) விடை தெரியவில்லை

Adda247 GET IT ON Google Play

6. Which of the following statement is correct?

(a) Equitable development is the main target of Eleventh Five Year Plan (XI FYP)

(b) Rapid, sustainable and more inclusive growth are main targets of Eleventh Five Year Plan.

(A) Both (a) and (b) are correct

(B) (b) alone is correct

(C) (a) alone is correct

(D) Both (a) and (b) are incorrect

(E) Answer not known

பின்வருவனவற்றுள் எது சரியானவை?

(a) சமத்துவமான முன்னேற்றம் 11வது ஐந்தாண்டுத் திட்டத்தின் நோக்கமாகும்.

(b) அதிவேகமான, நிலையான மற்றும் அதிகப்படியான உள்ளடக்கிய வளர்ச்சி 11வது ஐந்தாண்டுத் திட்டத்தின் முக்கிய நோக்கங்களாகும்

(A) (a) மற்றும் (b) இரண்டும் சரியானவை

(B) (b) மட்டும் சரியானது

(C) (a) மட்டும் சரியானது

(D) (a) மற்றும் (b) இரண்டும் தவறானவை

(E) விடை தெரியவில்லை

Adda247 GET IT ON Google Play

7. Which among the following is correct regarding the target of literacy in Tenth Plan?

(A) to increase of literacy to 75% within the plan period
(B) to increase of literacy to 80% within the plan period
(C) to increase of literacy to 70% within the plan period
(D) to increase of literacy to 85% within the plan period
(E) Answer not known

பின்வருவனவற்றுள் பத்தாண்டு காலத்தில் சரியான கல்வியறிவு தொடர்பான இலக்கு

(A) திட்டக்காலத்தில் 75 விழுக்காடாக கல்வியறிவில் உயர்வு
(B) திட்டக்காலத்தில் 80 விழுக்காடாக கல்வியறிவில் உயர்வு
(C) திட்டக்காலத்தில் 70 விழுக்காடாக கல்வியறிவில் உயர்வு
(D) திட்டக்காலத்தில் 85 விழுக்காடாக கல்வியறிவில் உயர்வு
(E) விடை தெரியவில்லை

8. Consider the following statements and identify the correct answer :

(A) The Central CIC is eligible for reappointment but the State CIC is not eligible for reappointment
(B) The State CIC is eligible for reappointment but the Central CIC is not eligible for reappointment
(C) Both are eligible for reappointment
(D) Both are not eligible for reappointment
(E) Answer not known

கீழ்காணும் கூற்றுகளை கருத்தில் கொண்டு, சரியான விடையைத் தேர்ந்தெடுக்க :

(A) மத்திய தலைமை தகவல் ஆணையருக்கு மறுநியமனம் சாத்தியம், ஆனால் மாநில தலைமை தகவல் ஆணையருக்கு மறுநியமனம் சாத்தியமல்ல
(B) மாநில தலைமை தகவல் ஆணையருக்கு மறுநியமனம் சாத்தியம், ஆனால் மத்திய தலைமை தகவல் ஆணையருக்கு மறுநியமனம் சாத்தியமல்ல
(C) இருவருக்குமே மறுநியமனம் சாத்தியம்
(D) இருவருக்குமே மறுநியமனம் சாத்தியமல்ல
(E) விடை தெரியவில்லை

Adda247 GET IT ON Google Play

9. Find out the incorrect statement about the Sarkaria Commission :

(i) The Commission was appointed on 1983

(ii) The Commission made 247 recommendations

(iii) The Commission recommended to scrap the Article 356

(iv) The Commission recommended that the residuary powers of taxation should be given to the states

(A) (iii) and (iv) only

(B) (ii) and (iii) only

(C) only (iv)

(D) (ii), (iii) and (iv)

(E) Answer not known

சர்க்காரியா ஆணையம் பற்றிய தவறான கூற்றினை கண்டறிக :

(i) சர்க்காரியா ஆணையம் 1983-ம் ஆண்டு ஏற்படுத்தப்பட்டது

(ii) இந்த ஆணையம் 247 பரிந்துரைகளை அளித்தது

(iii) கூறு 356-ஐ நீக்குவதற்கு இந்த ஆணையம் பரிந்துரைத்தது

(iv) வரிவிதிப்பில் உள்ள எஞ்சிய அதிகாரங்கள் மாநிலங்களிடம் இருக்க வேண்டும் என்று இந்த ஆணையம் பரிந்துரைத்தது.

(A) (iii) மற்றும் (iv) மட்டும்

(B) (ii) மற்றும் (iii) மட்டும்

(C) (iv) மட்டும்

(D) (ii), (iii) மற்றும் (iv)

(E) விடை தெரியவில்லை

Adda247 GET IT ON Google Play

10. Choose the correct pair :

	Name of the President		Elected Year
(1)	Dr. S. Radha Krishnan	–	1961
(2)	Dr. Zakir Hussain	–	1966
(3)	Fakhruddin Ali Ahmed	–	1974
(4)	N. Sanjeeva Reddy	–	1977

(A) (1) and (2) are correct
(B) (2) and (3) are correct
(C) (3) and (4) are correct
(D) (1) and (4) are correct
(E) Answer not known

சரியான இணையை கண்டறிக :

	குடியரசுத் தலைவர் பெயர்		தேர்ந்தெடுக்கப்பட்ட ஆண்டு
(1)	Dr. S. ராதா கிருஷ்ணன்	–	1961
(2)	Dr. சாகீர் உசேன்	–	1966
(3)	பக்ருதீன் அலி அகமத்	–	1974
(4)	N. சஞ்சீவ ரெட்டி	–	1977

(A) (1) மற்றும் (2) சரியானது
(B) (2) மற்றும் (3) சரியானது
(C) (3) மற்றும் (4) சரியானது
(D) (1) மற்றும் (4) சரியானது
(E) விடை தெரியவில்லை

Adda247 GET IT ON Google Play

11. Find out the incorrectly matched.

(i) Article 18 – Abolition of Titles

(ii) Article 21 – Protection of life and personal liberty

(iii) Article 23 – Protection against arrest

(iv) Article 20 – Right to free movement

(A) (iii) and (iv) are incorrectly matched

(B) (ii) and (iii) are incorrectly matched

(C) (i) and (iv) are incorrectly matched

(D) (ii) and (iv) are incorrectly matched

(E) Answer not known

கீழ்க்கண்டவற்றுள் தவறான இணையை கண்டறிக :

(i) சட்ட உறுப்பு 18 – பட்டங்களை ஒழித்தல்

(ii) சட்ட உறுப்பு 21 – உயிர்வாழ்தல் மற்றும் தனி மனித சுதந்திரத்திற்கான பாதுகாப்பு

(iii) சட்ட உறுப்பு 23 – கைது செய்யப்படுவதிலிருந்து பாதுகாப்பு

(iv) சட்ட உறுப்பு 20 – சுதந்திரமாக நடமாடுவதற்கான உரிமை

(A) (iii) மற்றும் (iv) தவறான இணை

(B) (ii) மற்றும் (iii) தவறான இணை

(C) (i) மற்றும் (iv) தவறான இணை

(D) (ii) மற்றும் (iv) தவறான இணை

(E) விடை தெரியவில்லை

Adda247 GET IT ON Google Play

12. Which of the Vedic Gods is described as the "Destroyer of cities"?

(A) Agni
(B) Indra
(C) Rudra
(D) Vishnu
(E) Answer not known

'நகரங்களை அழிப்பவர்' என்று எந்த வேதக் கடவுள் அறியப்படுகிறார்?

(A) அக்னி
(B) இந்திரன்
(C) ருத்ரன்
(D) விஷ்ணு
(E) விடை தெரியவில்லை

13. Which one of the following is not correct about Harappan culture?

(A) All Harappan sites are urban character
(B) The Harappan cities depended on villages for food and labourers
(C) Harappan remains discovered even at small village sites
(D) The most distinctive feature of Lothal is dockyard
(E) Answer not known

கீழ்கண்டவற்றுள் ஹரப்பா நாகரிகம் பற்றி தவறான கூற்று எது?

(A) ஹரப்பா நாகரிகத்தில் அனைத்து இடங்களும் நகர நாகரிகம் கொண்டது
(B) ஹரப்பா நகரங்கள் உணவுக்காகவும், பணியாளர்களுக்காகவும் கிராமங்களை சார்ந்திருந்தது
(C) ஹரப்பா நாகரிகத்தின் எச்சங்கள் சிறிய கிராமங்களிலும் கிடைக்கின்றது
(D) லோத்தலின் சிறப்பம்சம் துறைமுகம் ஆகும்
(E) விடை தெரியவில்லை

Adda247 GET IT ON Google Play

14. The Gupta emperors before Chandragupta-II issued only ———— coins.

(A) Gold
(B) Silver
(C) Tin
(D) Copper
(E) Answer not known

இரண்டாம் சந்திர குப்தருக்கு முந்தைய குப்த மன்னர்கள் ———— நாணயங்களை மட்டுமே வெளியிட்டனர்.

(A) தங்கம்
(B) வெள்ளி
(C) தகரம்
(D) செம்பு
(E) விடை தெரியவில்லை

15. Haque-i-Sharb (or) Hasil-i-Sharb means

(A) Land Tax
(B) Irrigation Tax
(C) Commercial Tax
(D) Toll Tax
(E) Answer not known

ஹாக்-இ-ஷார்ப் அல்லது ஹஸில்-இ-ஷார்ப் என்பதன் பொருள்

(A) நில வரி
(B) நீர்ப்பாசன வரி
(C) வணிக வரி
(D) சுங்க வரி
(E) விடை தெரியவில்லை

Adda247 GET IT ON Google Play

16. Which of the following is correctly paired?

(i) Hematite Ore – Oxide of iron

(ii) Magnetite Ore – Black ore

(iii) Limonite – Dolomite

(iv) Siderite – Iron Carbonate

(A) (i) only

(B) (ii) and (iii) only

(C) (i), (ii) and (iv) only

(D) (iii) and (iv) only

(E) Answer not known

பின்வருவனவற்றில் எவை சரியாக இணைக்கப்பட்டுள்ளன?

(i) ஹெமடைட் தாது – இரும்பின் ஆக்சைடு

(ii) மேக்னடைட் தாது – கருப்பு தாது

(iii) லிமோனைட் – டோலமைட்

(iv) சிட்ரைட் – இரும்பு கார்பனேட்

(A) (i) மட்டும்

(B) (ii) மற்றும் (iii) மட்டும்

(C) (i), (ii) மற்றும் (iv) மட்டும்

(D) (iii) மற்றும் (iv) மட்டும்

(E) விடை தெரியவில்லை

Adda247 GET IT ON Google Play

17. Densification and compaction are unit operations that are used to increase the density of recovered materials to reduce transportation costs and simplify storage. This method is used in

(A) Composting of degradable waste in MSW

(B) Transportation and Transfer station storage of MSW

(C) Construction of Landfill site for MSW

(D) Processing and the Recovery of waste components from MSW

(E) Answer not known

அடர்த்தி மற்றும் சுருக்கம் என்பது போக்குவரத்துச் செலவுகளைக் குறைப்பதற்கும், சேமிப்பகத்தை எளிதாக்குவதற்கும், மீட்டெடுக்கப்பட்ட பொருட்களின் அடர்த்தியை அதிகரிக்கப் பயன்படும் அலகு செயல்பாடுகள் ஆகும். இந்த முறை பின்வரும் எந்த முறையில் பயன்படுத்தப்படுகிறது?

(A) MSWஇல் மக்கும் குப்பைகளை உரமாக்குதல்

(B) MSWஇன் போக்குவரத்து மற்றும் பரிமாற்ற நிலைய சேமிப்பு

(C) MSWக்கான நிலம் நிரப்பும் தளத்தின் கட்டுமானம்

(D) MSWலிருந்து கழிவு கூறுகளைச் செயலாக்குதல் மற்றும் மீட்டெடுத்தல்

(E) விடை தெரியவில்லை

Adda247 GET IT ON Google Play

18. Recently in Dubai, cloud seeding technology is used to get artificial rain. The most commonly used seeding agents among the following are

(1) Silver iodide
(2) Dry ice
(3) Sodium chloride
(4) Lead iodide
(5) Ammonium sulphate

(A) (1), (2) and (3) only
(B) (3), (4) and (5) only
(C) (1), (3) and (5) only
(D) (1), (3) and (4) only
(E) Answer not known

அண்மையில், துபாயில் மேக விதைப்பு தொழில்நுட்பம் செயற்கை மழையை பெற பயன்படுத்தப்பட்டது.

பின்வருவனவற்றுள் எவை பொதுவாக விதைப்பு முகவர்களாக உபயோகிக்கப்படுத்தப்படுகின்றன?

(1) வெள்ளி அயோடைடு
(2) உலர் பனி
(3) சோடியம் குளோரைடு
(4) ஈய அயோடைடு
(5) அம்மோனியம் சல்பேட்

(A) (1), (2) மற்றும் (3) மட்டும்
(B) (3), (4) மற்றும் (5) மட்டும்
(C) (1), (3) மற்றும் (5) மட்டும்
(D) (1), (3) மற்றும் (4) மட்டும்
(E) விடை தெரியவில்லை

Adda247 GET IT ON Google Play

19. 'Tamil Nadu Day' celebrated every year on

(A) June 8
(B) June 18
(C) July 8
(D) July 18
(E) Answer not known

'தமிழ்நாடு தினம்' ஒவ்வொரு வருடமும் இந்த தினத்தில் கொண்டாடப்படுகிறது

(A) ஜூன் 8
(B) ஜூன் 18
(C) ஜூலை 8
(D) ஜூலை 18
(E) விடை தெரியவில்லை

20. Which of the following is correctly paired?

(1) 2014 – Target Olympic Podium Scheme
(2) 2023 – Mera Yuva Bharat (MY Bharat)
(3) 1982 – Sports Authority of India (SAI)
(4) 1984 – Dronacharya Award was instituted

(A) Only (3) is correct
(B) (1) and (2) are correct
(C) Only (4) is correct
(D) (3) and (4) are correct
(E) Answer not known

கீழ்க்கண்டவற்றில் சரியாகப் பொருத்தப்பட்ட இணை எவை?

(1) 2014 – ஒலிம்பிக் மேடை இலக்குத் திட்டம்
(2) 2023 – எனது இளைய பாரதம் (MY பாரத்)
(3) 1982 – இந்திய விளையாட்டு ஆணையம் (SAI)
(4) 1984 – துரோணாச்சாரியார் விருது நிறுவப்பட்டது

(A) (3) மட்டும் சரி
(B) (1) மற்றும் (2) சரி
(C) (4) மட்டும் சரி
(D) (3) மற்றும் (4) சரி
(E) விடை தெரியவில்லை

Adda247 GET IT ON Google Play

21. A current of 0.5 A passes through a lamp for two minutes, then the number of electrons pass through the lamp is

(A) 6.25×10^{18} electrons

(B) 6.023×10^{23} electrons

(C) 1.6×10^{-19} electrons

(D) 3.8×10^{20} electrons

(E) Answer not known

0.5 A மின்னோட்டம் ஒளிரும் விளக்கு வழியாக இரண்டு நிமிடங்கள் பாய்கிறது எனில், விளக்கு வழியே சென்ற எதிர்மின்னணுக்களின் எண்ணிக்கை

(A) 6.25×10^{18} எலக்ட்ரான்கள்

(B) 6.023×10^{23} எலக்ட்ரான்கள்

(C) 1.6×10^{-19} எலக்ட்ரான்கள்

(D) 3.8×10^{20} எலக்ட்ரான்கள்

(E) விடை தெரியவில்லை

22. ISRO prefer to launch Human space flight mission during 75th independence, the (crew member) explorer is named as

(A) Astronaut

(B) Cosmonaut

(C) Gagannaut

(D) Ganganaut

(E) Answer not known

இந்திய விண்வெளி ஆய்வு மையத்தால் 75வது சுதந்திரத்தின் போது ஏவப்படும் மனிதனைக் கொண்டு செல்லும் விண்கலத்தின் விண்வெளிப் பயணம் மேற்கொள்ளும் குழு உறுப்பினர் எவ்வாறு அழைக்கப்படுவார்?

(A) ஆஸ்ட்ரோநாட்

(B) காஸ்மோநாட்

(C) காகாநாட்

(D) கங்காநாட்

(E) விடை தெரியவில்லை

Adda247 GET IT ON Google Play

23. Select the chronological order of mentor – student chain in the establishment of scientific methods

(A) Aristotle – Alexander – Socrates – Plato

(B) Plato – Socrates – Aristotle – Alexander

(C) Socrates – Plato – Aristotle – Alexander

(D) Alexander – Aristotle – Socrates – Plato

(E) Answer not known

விஞ்ஞான முறைகளை நிறுவுவதில் வழிகாட்டி – மாணவர் சங்கிலியை காலவரிசைப்படி தேர்ந்தெடுக்கவும்

(A) அரிஸ்டாட்டில் – அலெக்சாண்டர் – சாக்ரடீஸ் – பிளேட்டோ

(B) பிளேட்டோ – சாக்ரடீஸ் – அரிஸ்டாட்டில் – அலெக்சாண்டர்

(C) சாக்ரடீஸ் – பிளேட்டோ – அரிஸ்டாட்டில் – அலெக்சாண்டர்

(D) அலெக்சாண்டர் – அரிஸ்டாட்டில் – சாக்ரடீஸ் – பிளேட்டோ

(E) விடை தெரியவில்லை

Adda247 GET IT ON Google Play

24. A force of 1N acts on a body of mass 10 kg. As a result, the body covers 100 cm in 4 seconds moving along a straight line. Find the initial velocity of the body.

(A) 6 cm/s

(B) 5 cm/s

(C) 8 cm/s

(D) 12 cm/s

(E) Answer not known

10 கிலோ எடையுள்ள ஒரு பொருளில் 1N விசை செயல்படுகிறது. இதன் விளைவாக அந்த பொருள் 4 வினாடிகளில் 100 செ.மீ நேர்கோட்டில் நகரும் எனில் அதன் ஆரம்ப வேகத்தைக் கண்டறியவும்.

(A) 6 செ.மீ/வினாடி

(B) 5 செ.மீ/வினாடி

(C) 8 செ.மீ/வினாடி

(D) 12 செ.மீ/வினாடி

(E) விடை தெரியவில்லை

25. Green light shines on a rose flower. Then, the colour of its petals seems to be

(A) Green

(B) Pink

(C) Black

(D) Red

(E) Answer not known

ஒரு ரோஜா நிறப்பூவில் பச்சை ஒளி ஒளிர்விக்கிறது. அப்போது, அதன் இதழ்களின் நிறமாகத் தோன்றுவது

(A) பச்சை

(B) வெளிர்சிவப்பு

(C) கருப்பு

(D) சிவப்பு

(E) விடை தெரியவில்லை

Adda247 GET IT ON Google Play

26. The Neyveli Lignite Corporation was established by the Government of India in the year

(A) 1956 (B) 1972
(C) 1980 (D) 1959
(E) Answer not known

நெய்வேலி லிக்னைட் கார்பரேஷன் நிறுவனம் இந்திய அரசால் எப்போது நிறுவப்பட்டது?

(A) 1956 (B) 1972
(C) 1980 (D) 1959
(E) விடை தெரியவில்லை

27. Arrange the following universities in chronological order based on the year of establishment :

(1) Manonmaniam Sundaranar University
(2) Bharathidasan University
(3) Thiruvalluvar University
(4) Periyar University

(A) (2), (4), (1), (3) (B) (2), (1), (4), (3)
(C) (1), (2), (4), (3) (D) (1), (3), (4), (2)
(E) Answer not known

பின்வரும் பல்கலைக்கழகங்களை அவை நிறுவப்பட்ட ஆண்டின் காலவரிசைப்படி ஒழுங்கமைக்கவும் :

(1) மனோன்மணியம் சுந்தரனார் பல்கலைக்கழகம்
(2) பாரதிதாசன் பல்கலைக்கழகம்
(3) திருவள்ளுவர் பல்கலைக்கழகம்
(4) பெரியார் பல்கலைக்கழகம்

(A) (2), (4), (1), (3) (B) (2), (1), (4), (3)
(C) (1), (2), (4), (3) (D) (1), (3), (4), (2)
(E) விடை தெரியவில்லை

Adda247 GET IT ON Google Play

28. Assertion [A] : Backward class commission under chairmanship of B.P. Mandal was appointed by the President in exercise of the powers confessed by Article 240.

Reason [R] : The commission has developed eleven indicators to determine backwardness.

(A) [A] is true but [R] is false

(B) Both [A] and [R] are true; and [R] is the correct explanation of [A]

(C) [A] is false, [R] is true

(D) Both [A] and [R] are true; but [R] is not the correct explanation of [A]

(E) Answer not known

கூற்று [A] : சட்டப்பிரிவு 240ன் மூலம் தனக்கு வழங்கப்பட்ட அதிகாரத்தின்படி ஜனாதிபதி B.P. மண்டல் என்பவரை பிற்படுத்தப்பட்ட வகுப்பினருக்கான ஆணையத் தலைவராக நியமித்தார்.

காரணம் [R] : இவ்வாணையம் பின்தங்கிய நிலையை தீர்மானிக்க பதினொரு குறிகாட்டிகளை உருவாக்கியுள்ளது.

(A) [A] சரியானது ஆனால் [R] தவறானது

(B) [A] மற்றும் [R] இரண்டும் சரியானது; மேலும் [R] ஆனது [A]விற்கான சரியான விளக்கம்

(C) [A] தவறானது; [R] சரியானது

(D) [A] மற்றும் [R] இரண்டும் சரியானது; ஆனால் [R] ஆனது [A]விற்கான சரியான விளக்கம் அல்ல

(E) விடை தெரியவில்லை

Adda247 GET IT ON Google Play

29. Match the following :

(a)	Non-Brahmin Movement	1.	Jyothi Rao Phule
(b)	Self-Respect Movement	2.	E.V. Ramasamy
(c)	Shuddhi Movement	3.	Dayananda Saraswathi
(d)	Sathya Shodhak Samaj Movement	4.	Sri Sahu Maharaj

	(a)	(b)	(c)	(d)
(A)	2	1	4	3
(B)	1	4	2	3
(C)	2	3	4	1
(D)	1	2	3	4

(E) Answer not known

கீழ்க்கண்டவற்றைப் பொருத்துக :

(a)	பிராமணரல்லாதோர் இயக்கம்	1.	ஜோதிராவ் பூலே
(b)	சுயமரியாதை இயக்கம்	2.	ஈ.வெ. ராமசாமி
(c)	ஸுத்தி இயக்கம்	3.	தயானந்த சரஸ்வதி
(d)	சத்ய சோதாக் சமாஜ் இயக்கம்	4.	ஸ்ரீ சாகு மகராஜ்

	(a)	(b)	(c)	(d)
(A)	2	1	4	3
(B)	1	4	2	3
(C)	2	3	4	1
(D)	1	2	3	4

(E) விடை தெரியவில்லை

Adda247 GET IT ON Google Play

30. Arrange the following events in chronological order about E.V.R.

(1) He became the President of Justice Party
(2) He joined Congress
(3) He became President of Tamil Nadu Congress Committee
(4) He organised Vaikom Satyagraha

(A) (2), (4), (3), (1)
(B) (4), (1), (3), (2)
(C) (2), (3), (4), (1)
(D) (3), (1), (4), (2)
(E) Answer not known

ஈ.வெ.ரா. பற்றி கால வரிசைப்படி பின்வரும் நிகழ்வுகளை ஒழுங்கமைக்கவும்.

(1) அவர் நீதிக் கட்சியின் தலைவர் ஆனார்
(2) அவர் காங்கிரஸில் சேர்ந்தார்
(3) அவர் தமிழ்நாடு காங்கிரஸ் கமிட்டியின் தலைவர் ஆனார்
(4) வைக்கம் சத்தியாகிரகம் துவக்கினார்

(A) (2), (4), (3), (1)
(B) (4), (1), (3), (2)
(C) (2), (3), (4), (1)
(D) (3), (1), (4), (2)
(E) விடை தெரியவில்லை

31. "Vaanalum Selvamum Mannarasum Yaan Venden"
[I don't want rule the sky, wealth and monarch]
Who said these words?

(A) Ramalinga Adigalar
(B) Sundarar
(C) Nammalvar
(D) Kulasekharar
(E) Answer not known

"வானாளும் செல்வமும் மண்ணரசும் யான்வேண்டேன்" – என்று பாடியவர்.

(A) இராமலிங்க அடிகளார்
(B) சுந்தரர்
(C) நம்மாழ்வார்
(D) குலசேகரர்
(E) விடை தெரியவில்லை

Adda247 GET IT ON Google Play

32. Match correctly the Newspapers associated with its Founders :

(a) Richard Johnston — 1. Madras Courier

(b) G.P. Pillai — 2. Madras Mail

(c) Charles Lawson and Henry Cornish — 3. Madras Standard

(d) G. Subramania Iyer — 4. The Hindu

	(a)	(b)	(c)	(d)
(A)	1	3	2	4
(B)	1	2	3	4
(C)	2	3	4	1
(D)	3	2	1	4

(E) Answer not known

தோற்றுவித்தவர்களுடன் தொடர்புடைய செய்தித்தாளை சரியாக பொருத்தவும் :

(a) ரிச்சர்டு ஜான்சன் — 1. மதராஸ் கூரியர்

(b) G.P. பிள்ளை — 2. மதராஸ் மெயில்

(c) சார்லஸ் லாசன் மற்றும் ஹென்ரி கார்னிஷ் — 3. மதராஸ் ஸ்டான்டர்டு

(d) G. சுப்ரமணிய ஐயர் — 4. தி ஹிந்து

	(a)	(b)	(c)	(d)
(A)	1	3	2	4
(B)	1	2	3	4
(C)	2	3	4	1
(D)	3	2	1	4

(E) விடை தெரியவில்லை

Adda247 GET IT ON Google Play

33. "Number four and two are strengthening your words"
Number 'two' refers to what?

(A) Proverb
(B) Thirukkural
(C) Naaladiyar
(D) Aathisoodi
(E) Answer not known

"நாலும் இரண்டும் சொல்லுக்குறுதி" என்ற பழமொழியில் 'இரண்டு' எதனைக் குறிக்கின்றது?

(A) பழமொழி
(B) திருக்குறள்
(C) நாலடியார்
(D) ஆத்திச்சூடி
(E) விடை தெரியவில்லை

34. According to Valluvar, which will be considered with ulmost gratitude?

(A) As Bamboo as Benefit
(B) As Millet as Benefit
(C) As Sea as Benefit
(D) As Mount as Benefit
(E) Answer not known

எதனை 'பனையளவு நன்றியாகக் கொள்வர்' என வள்ளுவர் குறிப்பிடுகிறார்?

(A) மூங்கில் அளவு நன்றி
(B) தினை அளவு நன்றி
(C) கடல் அளவு நன்றி
(D) மலை அளவு நன்றி
(E) விடை தெரியவில்லை

35. "Kallaarai Kaanungal Kalvi Nalga
Kasadarukku thookkumaram angae undaam"
Who wrote these lines?

(A) Bharathidasan
(B) Kannathasan
(C) Vannathasan
(D) Vaanithasan
(E) Answer not known

"கல்லாரைக் காணுங்கால் கல்வி நல்காக்
கசடர்க்குத் தூக்குமரம் அங்கே உண்டாம்" –
இக்கவிதை வரிகளுக்கு உரியவர் யார்?

(A) பாரதிதாசன்
(B) கண்ணதாசன்
(C) வண்ணதாசன்
(D) வாணிதாசன்
(E) விடை தெரியவில்லை

Adda247 GET IT ON Google Play

36. The Pakistan resolution was passed by the All India Muslim League at its Lahore Session on

(A) March 5th, 1933

(B) August 5th, 1933

(C) March 23rd, 1940

(D) March 22nd, 1941

(E) Answer not known

அகில இந்திய முஸ்லீம் லீக் பாகிஸ்தான் தீர்மானத்தை லாகூர் மாநாட்டில் எப்பொழுது நிறைவேற்றியது?

(A) மார்ச் 5, 1933

(B) ஆகஸ்ட் 5, 1933

(C) மார்ச் 23, 1940

(D) மார்ச் 22, 1941

(E) விடை தெரியவில்லை

Adda247 GET IT ON Google Play

37. If ABCDE = P1Q2R3S4T5 then which one of the following is equal to Q2BFV7A.

(A) BQ2V7GP1
(B) BQ2U6EP1
(C) BQ2V7EP1
(D) BQ2U6GP1
(E) Answer not known

ABCDE = P1Q2R3S4T5 என இருந்தால் பின்வருவனவற்றுள் Q2BFV7A என்பதற்கு சமமானது எது?

(A) BQ2V7GP1
(B) BQ2U6EP1
(C) BQ2V7EP1
(D) BQ2U6GP1
(E) விடை தெரியவில்லை

38. Gopi sold a laptop at 12% gain. If it had been sold for Rs. 1,200 more, the gain would have been 20%. Find the cost price of the laptop.

(A) Rs. 15,000
(B) Rs. 16,000
(C) Rs. 14,000
(D) Rs. 15,500
(E) Answer not known

கோபி ஒரு மடிக்கணினியை 12% இலாபத்திற்கு விற்றார். மேலும் அதை ரூ. 1,200-க்கு கூடுதலாக விற்றிருந்தால் இலாபம் 20% ஆக இருந்திருக்கும். மடிக்கணினியின் அடக்க விலையைக் காண்க.

(A) ரூ. 15,000
(B) ரூ. 16,000
(C) ரூ. 14,000
(D) ரூ. 15,500
(E) விடை தெரியவில்லை

Adda247 GET IT ON Google Play

39. What is 20% of 30% in 500?

(A) 30 (B) 150
(C) 75 (D) 100
(E) Answer not known

500 இன் 30% மதிப்பில் 20% என்ன?

(A) 30 (B) 150
(C) 75 (D) 100
(E) விடை தெரியவில்லை

40. Find the missing number in the series.

4, 18, ?, 100, 180, 294, 448

(A) 48 (B) 50
(C) 58 (D) 60
(E) Answer not known

கொடுக்கப்பட்ட தொடரிலிருந்து விடுபட்ட எண்ணைக் காண்க.

4, 18, ?, 100, 180, 294, 448

(A) 48 (B) 50
(C) 58 (D) 60
(E) விடை தெரியவில்லை

41. The sum of first n natural numbers is 253, then find the value of n.

(A) 22 (B) 18
(C) 24 (D) 16
(E) Answer not known

முதல் n இயல் எண்களின் கூடுதல் 253 எனில், n-இன் மதிப்பு காண்க.

(A) 22 (B) 18
(C) 24 (D) 16
(E) விடை தெரியவில்லை

Adda247 GET IT ON Google Play

42. If fox=cat then xerox may be equal to

(A) terct

(B) tcroa

(C) tcrot

(D) terat

(E) Answer not known

fox=cat எனில் xerox என்பது எதனை குறிக்கும்?

(A) terct

(B) tcroa

(C) tcrot

(D) terat

(E) விடை தெரியவில்லை

43. Three dice thrown at once. Find the probability of getting same numbers in all dice

(A) $\frac{1}{6}$

(B) $\frac{1}{216}$

(C) $\frac{1}{36}$

(D) $\frac{1}{2}$

(E) Answer not known

மூன்று பகடைகள் ஒன்றாக உருட்டப்படும்போது அனைத்து பகடையிலும் ஒரே எண் கிடைக்க நிகழ்தகவு என்ன?

(A) $\frac{1}{6}$

(B) $\frac{1}{216}$

(C) $\frac{1}{36}$

(D) $\frac{1}{2}$

(E) விடை தெரியவில்லை

Adda247 GET IT ON Google Play

44. The curved surface area of a right circular cylinder of height 7 cm is 66 cm^2. Find the diameter of the cylinder.

(A) 2 cm

(B) 4 cm

(C) 6 cm

(D) 3 cm

(E) Answer not known

66 ச.செ.மீ வளைபரப்புடைய ஒரு நேர்வட்ட உருளையின் உயரம் 7 செ.மீ எனில், உருளையின் விட்டம் காண்க.

(A) 2 செ.மீ

(B) 4 செ.மீ

(C) 6 செ.மீ

(D) 3 செ.மீ

(E) விடை தெரியவில்லை

45. The value of a motor cycle 2 years ago was Rs. 80,000. It depreciates at the rate of 4% p.a. in first year. In second year it increases by 4% p.a. Find the present value.

(A) Rs. 76,800

(B) Rs. 80,000

(C) Rs. 80,128

(D) Rs. 79,872

(E) Answer not known

இரு சக்கர வாகனம் ஒன்றின் விலை இரண்டு ஆண்டுகளுக்கு முன் ரூ. 80,000. முதல் ஆண்டு ஆண்டிற்கு 4% குறைகிறது. இரண்டாம் ஆண்டு 4% அதிகரிக்கிறது எனில் அதன் தற்போதைய விலை என்ன?

(A) ரூ. 76,800

(B) ரூ. 80,000

(C) ரூ. 80,128

(D) ரூ. 79,872

(E) விடை தெரியவில்லை

Adda247 GET IT ON Google Play

46. There are four cell phones in a house. At 5 a.m, all the four phones will ring together. Thereafter, the first one rings every 20 mins, the second one rings every 30 mins, the third one rings every 40 mins and the fourth one rings every 50 mins. At what time, will the four cell phones ring together again?

(A) 1 P.M.

(B) 1 A.M.

(C) 3 P.M.

(D) 3 A.M.

(E) Answer not known

ஒரு வீட்டில் நான்கு அலைபேசிகள் உள்ளன. காலை 5 மணிக்கு, எல்லா அலைபேசிகளும் ஒன்றாக ஒலிக்கும். பின் முதல் அலைபேசியானது ஒவ்வொரு 20 நிமிடங்களிலும், இரண்டாவது அலைபேசி ஒவ்வொரு 30 நிமிடங்களிலும், மூன்றாவது அலைபேசி ஒவ்வொரு 40 நிமிடங்களிலும், நான்காவது அலைபேசி ஒவ்வொரு 50 நிமிடங்களிலும் ஒலிக்கின்றன எனில், அவை மீண்டும் எப்போது ஒன்றாக ஒலிக்கும்?

(A) பிற்பகல் 1 மணி

(B) முற்பகல் 1 மணி

(C) பிற்பகல் 3 மணி

(D) முற்பகல் 3 மணி

(E) விடை தெரியவில்லை

Adda247

47. If HCF of $x^3 - 8y^3$ and $x^2 - k^2y^2$ is $x + ky$ then value of k

(A) 2 or -2

(B) $+2$

(C) -2

(D) 0

(E) Answer not known

$x^3 - 8y^3$ மற்றும் $x^2 - k^2y^2$ ன் மீப்பெரு பொது வகுத்தி $x + ky$ எனில் kன் மதிப்பு

(A) 2 அல்லது -2

(B) $+2$

(C) -2

(D) 0

(E) விடை தெரியவில்லை

Adda247 GET IT ON Google Play

48. In how many months the principal of Rs. 2,000 will double at 8% per annum in simple interest?

(A) 144 months
(B) 150 months
(C) 120 months
(D) 140 months
(E) Answer not known

தனி வட்டி மூலம் அசல் ரூ. 2,000, 8% வட்டிவீதத்தில் இரட்டிப்பாக எவ்வளவு மாதம் ஆகும்?

(A) 144 மாதங்கள்
(B) 150 மாதங்கள்
(C) 120 மாதங்கள்
(D) 140 மாதங்கள்
(E) விடை தெரியவில்லை

49. The L.C.M. of 3, 2.7 and 0.09 is

(A) 2.7
(B) 0.27
(C) 0.027
(D) 27
(E) Answer not known

3, 2.7 மற்றும் 0.09 ன் மீ.சி.ம

(A) 2.7
(B) 0.27
(C) 0.027
(D) 27
(E) விடை தெரியவில்லை

Adda247

50. Which one of the following lies between $\sqrt[3]{7}$ and $\sqrt[4]{5}$?

(A) $\sqrt{2}$
(B) $\sqrt{3}$
(C) $\sqrt{4}$
(D) $\sqrt{5}$
(E) Answer not known

கீழ்க்காண்பவற்றில் எது $\sqrt[3]{7}$ மற்றும் $\sqrt[4]{5}$ இவற்றிற்கு இடையில் அமையும்?

(A) $\sqrt{2}$
(B) $\sqrt{3}$
(C) $\sqrt{4}$
(D) $\sqrt{5}$
(E) விடை தெரியவில்லை

Adda247 GET IT ON Google Play

51. Arrange the following Books of Jawaharlal Nehru in Chronological order considering their year of publication.

(1) An Autobiography : Toward Freedom

(2) Glimpses of world History

(3) The Discovery of India

(4) Before Freedom

(A) (4), (3), (2), (1)

(B) (2), (1), (3), (4)

(C) (2), (3), (4), (1)

(D) (2), (4), (3), (1)

(E) Answer not known

ஜவஹர்லால் நேருவின் நூல்களை அவை வெளியிடப்பட்ட ஆண்டின் அடிப்படையில் காலவரிசைப்படுத்துக :

(1) ஓர் சுயசரிதை : சுதந்திரம் நோக்கி

(2) உலக வரலாறு ஓர் பார்வை

(3) இந்தியாவின் கண்டுபிடிப்பு

(4) சுதந்திரத்திற்கு முன்

(A) (4), (3), (2), (1)

(B) (2), (1), (3), (4)

(C) (2), (3), (4), (1)

(D) (2), (4), (3), (1)

(E) விடை தெரியவில்லை

Adda247 GET IT ON Google Play

52. Who among the following had started 'Mitra Mela' Association?

(A) Shyamji Krishna Varma

(B) Vinayak Damodar Savarkar

(C) Lala Hardayal

(D) Sohan Singh Bakna

(E) Answer not known

பின்வருவனவற்றில் 'மித்ரா மேளா' சங்கத்தை தொடங்கியவர் யார்?

(A) ஷ்யாம்ஜி கிருஷ்ண வர்மா

(B) விநாயக் தாமோதர் சாவர்க்கர்

(C) லாலா ஹர்தயாள்

(D) சோஹன் சிங் பக்னா

(E) விடை தெரியவில்லை

53. Who founded the All-India Muslim League in 1906?

(A) Muhammad Ali Jinnah

(B) Khwaja Salimullah

(C) Sir Aga Khan

(D) A.K. Faizul Haq

(E) Answer not known

அனைத்திந்திய முஸ்லீம் லீக் கட்சியை 1906-ல் நிறுவியது யார்?

(A) முகமது அலி ஜின்னா

(B) க்வாஜா சலிமுல்லா

(C) சர் ஹக கான்

(D) எ.கே. பைசுல் ஹக்

(E) விடை தெரியவில்லை

Adda247 GET IT ON Google Play

54. Assertion [A] : Swami Vivekananda founded Ramakrishna Mission to popularise the teachings of his master.

Reason [R] : Ramakrishna Mission was a monastic order and devoted itself to the spiritual development of Man.

(A) [A] is true, [R] is false

(B) Both [A] and [R] are true and [R] is the correct explanation of [A]

(C) [A] is false, [R] is true

(D) Both [A] and [R] are true, but [R] is not the correct explanation of [A]

(E) Answer not known

கூற்று [A] : சுவாமி விவேகானந்தர் தனது குருவின் போதனைகளை பரப்ப இராமகிருஷ்ணா மிஷனை நிறுவினார்.

காரணம் [R] : இராமகிருஷ்ணா மிஷன் ஒரு துறவற அமைப்பு மற்றும் அது மனிதனின் ஆன்மீக வளர்ச்சிக்கு தன்னை அர்ப்பணித்தது.

(A) [A] சரி, [R] தவறு

(B) [A] மற்றும் [R] சரி, [R] [A]யினுடைய சரியான விளக்கம்

(C) [A] தவறு, [R] சரி

(D) [A] மற்றும் [R] சரி ஆனால் [R], [A]யினுடைய சரியான விளக்கமல்ல

(E) விடை தெரியவில்லை

Adda247 GET IT ON Google Play

55. Arrange the following studies of Poverty in India in chronological order :

(1) Ojha's study

(2) Bardhan's study

(3) Minhas study

(4) Dandekar and Rath study

(A) (2), (4), (1), (3)

(B) (1), (4), (3), (2)

(C) (3), (2), (1), (4)

(D) (2), (1), (3), (4)

(E) Answer not known

இந்தியாவில் வறுமை பற்றிய பின்வரும் ஆய்வுகளை காலவரிசைபடி ஒழுங்கமைக்கவும் :

(1) ஓஜா ஆய்வு

(2) பர்தான் ஆய்வு

(3) மின்ஹாஸ் ஆய்வு

(4) தண்டேகர் மற்றும் ராத் ஆய்வு

(A) (2), (4), (1), (3)

(B) (1), (4), (3), (2)

(C) (3), (2), (1), (4)

(D) (2), (1), (3), (4)

(E) விடை தெரியவில்லை

Adda247 GET IT ON Google Play

56. Inorder to double the Farmer's income through digital technologies, action should be taken from

(i) Technology generation and dissemination, policies and reforms and development initiatives

(ii) Policies and Reforms

(iii) Reforms and Development

(iv) Artificial Intelligence

(A) (i) only
(B) (i) and (iv)
(C) (ii) and (iii)
(D) (iv) only
(E) Answer not known

டிஜிட்டல் தொழில்நுட்பங்கள் மூலம் விவசாயிகளின் வருமானத்தை இரட்டிப்பாக்க எடுக்க வேண்டிய நடவடிக்கை

(i) தொழில்நுட்ப உருவாக்கம் மற்றும் பரவல், கொள்கைகள் மற்றும் சீர்திருத்தங்கள் மற்றும் வளர்ச்சி ஊக்கிகள்

(ii) கொள்கைகளும், சீர்திருத்தங்களும்

(iii) சீர்திருத்தங்களும், முன்னேற்றமும்

(iv) செயற்கை நுண்ணறிவும்

(A) (i) மட்டும்
(B) (i) மற்றும் (iv)
(C) (ii) மற்றும் (iii)
(D) (iv) மட்டும்
(E) விடை தெரியவில்லை

Adda247 GET IT ON Google Play

57. Match the following :

(a)	Tax Revenue	1.	Interest receipts
(b)	Non-tax revenue	2.	Net market borrowings
(c)	Capital receipts	3.	Taxes on Income and Expenditure

	(a)	(b)	(c)
(A)	3	1	2
(B)	1	2	3
(C)	2	1	3
(D)	3	2	1

(E) Answer not known

பின்வருவனவற்றை பொருத்துக :

(a)	வரி வருவாய்	1.	வட்டி ரசீது
(b)	வரி அல்லாத வருவாய்	2.	நிகர சந்தை கடன்கள்
(c)	மூலதன ரசீதுகள்	3.	வருமான மற்றும் செலவு மீதான வரிகள்

	(a)	(b)	(c)
(A)	3	1	2
(B)	1	2	3
(C)	2	1	3
(D)	3	2	1

(E) விடை தெரியவில்லை

Adda247 GET IT ON Google Play

58. Match the following :

Enacted Year	Name of the Act
(a) 1963	1. Prevention of Insults to National Honour Act
(b) 1991	2. Representation of People Act
(c) 1971	3. Government of Union Territory Act
(d) 1951	4. Government of National Capital Territory of Delhi Act

	(a)	(b)	(c)	(d)
(A)	3	4	1	2
(B)	1	2	3	4
(C)	4	3	2	1
(D)	2	1	4	3

(E) Answer not known

கீழ்க்கண்டவற்றைப் பொருத்துக :

இயற்றப்பட்ட ஆண்டு	சட்டத்தின் பெயர்
(a) 1963	1. நாட்டின் பெருமை அவமதிக்கப்படுவதைத் தடை செய்யும் சட்டம்
(b) 1991	2. மக்கள் பிரதிநிதித்துவச் சட்டம்
(c) 1971	3. இந்திய ஒன்றியப் பகுதிச் சட்டம்
(d) 1951	4. தேசியத் தலைநகர் டெல்லி ஒன்றியப் பகுதிச் சட்டம்

	(a)	(b)	(c)	(d)
(A)	3	4	1	2
(B)	1	2	3	4
(C)	4	3	2	1
(D)	2	1	4	3

(E) விடை தெரியவில்லை

Adda247 GET IT ON Google Play

59. Assertion [A] : Governor in the Indian Federal System is assigned dual role, as the constitutional Head of the State as well as the representative of the Centre.

Reason [R] : The Office of Governor is against the Federal structure.

(A) [A] is true, but [R] is false

(B) Both [A] and [R] are true, and [R] is the correct explanation of [A]

(C) [A] is false, [R] is true

(D) Both [A] and [R] are true, but [R] is not the correct explanation of [A]

(E) Answer not known

கூற்று [A] : இந்திய கூட்டாட்சியில், ஆளுநர், அரசின் தலைவர் மற்றும் மத்திய அரசின் பிரதிநிதி என்னும் இரு விதமான பணிகளை செய்கிறார்.

காரணம் [R] : ஆளுநர் என்ற நிறுவனமே கூட்டாட்சிக்கு எதிரானது

(A) கூற்று [A] சரி, ஆனால் காரணம் [R] தவறு

(B) கூற்று [A] மற்றும் காரணம் [R] சரி, மேலும் கூற்று [A]க்கான சரியான விளக்கமாக காரணம் [R] உள்ளது

(C) கூற்று [A] தவறு, காரணம் [R] சரி

(D) கூற்று [A] மற்றும் காரணம் [R] இரண்டும் சரி, ஆனால் கூற்று [A]க்கான சரியான விளக்கமாக காரணம் [R] இல்லை

(E) விடை தெரியவில்லை

Adda247 GET IT ON Google Play

60. The framers of the Constitution incorporated the duties of the State in the constitution in the form of the

(A) Fundamental Duties

(B) Fundamental Rights

(C) Directive principle of state policy

(D) Rights of Citizen

(E) Answer not known

அரசியலமைப்பை உருவாக்கியவர்கள் அரசின் கடமைகளாக அரசியலமைப்பில் இந்த வடிவத்தில் சேர்த்தனர்.

(A) அடிப்படை கடமைகள்

(B) அடிப்படை உரிமைகள்

(C) அரசின் வழிகாட்டும் நெறிமுறைகள்

(D) குடிமக்களுக்கான உரிமைகள்

(E) விடை தெரியவில்லை

Adda247

Adda247 GET IT ON Google Play

61. Which of the following bodies doesn't/don't find mention in the Constitution?

(1) National Development Council

(2) NITI Aayog

(3) Election Commission

(4) Finance Commission

(A) (1) and (2) only
(B) (2) only
(C) (1) and (4) only
(D) (1), (2) and (3) only
(E) Answer not known

கீழ்கண்ட அமைப்புகளில் எவை/எவைகள் அரசியலமைப்புச் சட்டத்தில் காணப்படவில்லை?

(1) தேசிய வளர்ச்சிக் குழு

(2) நிதி ஆயோக்

(3) தேர்தல் ஆணையம்

(4) நிதி ஆணையம்

(A) (1) மற்றும் (2) மட்டும்
(B) (2) மட்டும்
(C) (1) மற்றும் (4) மட்டும்
(D) (1), (2) மற்றும் (3) மட்டும்
(E) விடை தெரியவில்லை

Adda247

62. Who among the following is the only woman historian to have written a historical account of Mughal period?

(A) Gulbadan Begum
(B) Zeenat-un-Nisa Begum
(C) Jahanara Begum
(D) Zeb-un-Nissa Begum
(E) Answer not known

பின்வருபவர்களுள் முகலாயர்களின் காலத்தில் நடந்த வரலாற்று நிகழ்வுகளை எழுதிய ஒரே பெண் வரலாற்று ஆசிரியர் யார்?

(A) குல்பதன் பேகம்
(B) ஜினாத்-உன்-நிசா பேகம்
(C) ஜகனாரா பேகம்
(D) ஜெப்-உன்-நிசா பேகம்
(E) விடை தெரியவில்லை

Adda247 GET IT ON Google Play

63. Which one of the following is false with regard to the reign of Ahmad Shah?

(A) He transferred his capital from Gulbarga to Bidar (1425)

(B) The rivalary between the Dakshin party and foreign party became accentuated during his period

(C) He conquered Warrangal in 1424-25

(D) He annexed the kingdom of Gujarat to his Empire

(E) Answer not known

அகமது ஷாவின் ஆட்சியில் கீழே குறிப்பிட்டவற்றில் எது தவறானது?

(A) தலைநகரை குல்பர்க்காவிலிருந்து பீடாருக்கு மாற்றினார் (1425)

(B) அவர் காலத்தில் டக்சின் குழுவிற்கும் வெளிநாட்டுக் குழுவுக்கும் இடையிலான மோதல் பற்றி பேசப்பட்டு வந்தது

(C) 1424-25ம் ஆண்டில் வாரங்கல் என்ற இடம் கைப்பற்றப்பட்டது

(D) குஜராத் அரசை தன் பேரரசுடன் இணைத்துக் கொண்டார்

(E) விடை தெரியவில்லை

64. Who called India as "Ethnological Museum"?

(A) R.C. Majumdar

(B) R.K. Mookerji

(C) H. Risley

(D) V.A. Smith

(E) Answer not known

இந்தியா ஒரு 'மனித குலத்தின் அருங்காட்சியகம்' என அழைத்தவர் யார்?

(A) ஆர்.சி. மஜும்தார்

(B) ஆர்.கே. முகர்ஜி

(C) ஹெச். ரிஸ்லி

(D) வி.ஏ. ஸ்மித்

(E) விடை தெரியவில்லை

Adda247 GET IT ON Google Play

65. Which of the following Harappan sites are not in India?

(A) Mohenjodara and Harappa
(B) Lothal and Kalibangan
(C) Bhanwali and Ropar
(D) Surkotada and Dholavira
(E) Answer not known

கீழ்க்கண்டவற்றுள் எந்த ஹரப்பா நாகரீகத் தளங்கள் தற்பொழுது இந்தியாவில் இல்லை?

(A) மொகஞ்சதாரோ மற்றும் ஹரப்பா
(B) லோத்தல் மற்றும் காலிபங்கன்
(C) பனவாலி மற்றும் ரூபார்
(D) சுர்கோடாடா மற்றும் தோலாவிரா
(E) விடை தெரியவில்லை

66. Around 25 districts in the east coast; 10 in Tamil Nadu, 7 in Andhra Pradesh, 6 in Odisha and 2 in West Bengal - are vulnerable to cyclonic storms. Among these, which area accounts to 70 percent of the cyclones of severe categories?

(A) Chilika region
(B) Nellore region
(C) Machillipatinam
(D) Sundarbans Area
(E) Answer not known

கிழக்குக் கடற்கரையில் சுமார் 25 மாவட்டங்கள்; தமிழ்நாட்டில் 10, ஆந்திராவில் 7, ஒடிசாவில் 6, மற்றும் மேற்கு வங்கத்தில் 2 - சூறாவளி புயல்களால் பாதிக்கப்படக்கூடியவை. இவற்றில், எந்தப் பகுதியானது கடுமையான வகைப் புயல்களில் 70 சதவீத பாதிப்பை அடையும்?

(A) சிலிகா பகுதி
(B) நெல்லூர் பகுதி
(C) மச்சிலிப்பட்டினம்
(D) சுந்தரவனப்பகுதி
(E) விடை தெரியவில்லை

Adda247 GET IT ON Google Play

67. A tribe of India is

(1) Connected with Eklavya in the epic Mahabharatha

(2) Lives in Aravallis, Vindhyan and Satpura Ranges

(3) Hutment on a small Hillock

(4) Maize is their staple food

Which tribal group of the following suits for the above conditions?

(A) Gonds

(B) Todas

(C) Bhils

(D) Santhals

(E) Answer not known

கீழ்க்காணும் கூற்றுகளுக்குரிய இந்தியாவின் ஒரு பழங்குடியினம் எது?

(1) மகாபாரத இதிகாச கதாப்பாத்திரம் ஏகலைவனுடன் தொடர்புடையவர்கள்

(2) ஆரவல்லி, விந்திய மற்றும் சத்புரா மலைத் தொடர்களில் வாழ்பவர்கள்

(3) சிறிய குன்றுகளில் குடிசை அமைத்தல்

(4) மக்காச் சோளமே பிரதான உணவு

(A) கோண்டுகள்

(B) தோடர்கள்

(C) பில்ஸ்

(D) சாந்தல்கள்

(E) விடை தெரியவில்லை

Adda247 GET IT ON Google Play

68. The northern upland of the Karnataka Plateau is known as

(A) Malnad

(B) Betwa

(C) Dhasan

(D) Maidan

(E) Answer not known

கர்நாடக பீடபூமியின் வடக்கு நிலப்பரப்பு _____ என அழைக்கப்படுகிறது.

(A) மால்நாடு

(B) பெட்வா

(C) தாசன்

(D) மைடான்

(E) விடை தெரியவில்லை

69. Which Ministry launched the Digital Intelligence Platform (DIP) and 'Chakshu' facility on Sanchar Saathi portal?

(A) Ministry of Power

(B) Ministry of Civil Aviation

(C) Ministry of Communications and Information

(D) Ministry of Earth Sciences

(E) Answer not known

எந்த அமைச்சகம் சஞ்சார் சாத்தி போர்ட்டலில் டிஜிட்டல் நுண்ணறிவு தளம் மற்றும் 'சாக்ஷு' வசதியை தொடங்கியது?

(A) மின் அமைச்சகம்

(B) சிவில் விமான போக்குவரத்து அமைச்சகம்

(C) தகவல் தொடர்பு அமைச்சகம்

(D) புவி அறிவியல் அமைச்சகம்

(E) விடை தெரியவில்லை

Adda247 GET IT ON Google Play

70. Match the following :

Part I	Part II
(a) India	1. Bald Eagle
(b) Japan	2. Dolphin
(c) United States	3. Peony
(d) China	4. Cherry blossom
	5. Royal Bengal Tiger

Codes :

	(a)	(b)	(c)	(d)
(A)	5	2	3	4
(B)	2	1	4	5
(C)	2	4	1	3
(D)	5	3	1	2

(E) Answer not known

பின்வருவனவற்றை பொருத்துக :

பகுதி I	பகுதி II
(a) இந்தியா	1. வழுக்கை கழுகு
(b) ஜப்பான்	2. டால்பின்
(c) அமெரிக்கா	3. பியோனி
(d) சீனா	4. செர்ரி மலர்ச்சி
	5. அரச வங்கப்புலி

குறியீடுகள் :

	(a)	(b)	(c)	(d)
(A)	5	2	3	4
(B)	2	1	4	5
(C)	2	4	1	3
(D)	5	3	1	2

(E) விடை தெரியவில்லை

Adda247 GET IT ON Google Play

71. Who had been given the "Shilp Awards" by the Ministry of Textiles and Industry?

(A) to legendary drama artists

(B) to rural women entrepreneurs

(C) to legendary farmers

(D) to legendary crafts person

(E) Answer not known

ஜவுளி மற்றும் தொழில்துறை அமைச்சகத்தால் சில்ப் விருதுகள் யாருக்கு வழங்கப்படுகிறது?

(A) புகழ்பெற்ற நாடகக் கலைஞர்களுக்கு

(B) கிராம்ப்புற பெண் தொழில்முனைவோர்

(C) புகழ்பெற்ற விவசாயிகள்

(D) புகழ்பெற்ற கைவினைக் கலைஞர்கள்

(E) விடை தெரியவில்லை

72. Some parts of the moon never see sunlight. Because the axis of the moon is ———— to the direction of the Sun's light.

(A) Perpendicular

(B) Parallel

(C) Same

(D) Opposite

(E) Answer not known

நிலவின் சில பகுதிகள் எப்போதும் சூரிய ஒளியினைப் பார்த்ததேயில்லை. ஏன் என்றால் நிலவின் அச்சு சூரிய ஒளியின் திசைக்கு ———— ஆக இருப்பதால்.

(A) செங்குத்தாக

(B) இணையாக

(C) சமமாக

(D) எதிராக

(E) விடை தெரியவில்லை

Adda247 GET IT ON Google Play

73. Match the following :

(a) CO_2 — 1. Ground water pollution and particulate in air

(b) NO_x — 2. Global warming

(c) Lead (Pb) — 3. Acid rain

(d) Hydrocarbons (HC) — 4. An ingredient for the formation of photochemical smog

	(a)	(b)	(c)	(d)
(A)	2	3	1	4
(B)	2	1	4	3
(C)	3	2	1	4
(D)	2	4	3	1

(E) Answer not known

பின்வருவனவற்றைப் பொருத்துக :

(a) CO_2 — 1. நிலத்தடி நீர் மாசுபாடு மற்றும் காற்றில் உள்ள துகளுரு மாசு

(b) NO_x — 2. புவி வெப்பமயமாதல்

(c) காரீயம் (Pb) — 3. அமில மழை

(d) ஹைட்ரோகார்பன் (HC) — 4. ஒளி வேதியியல் புகைபனி உருவாகுவதற்கான ஒரு மூலப்பொருள்

	(a)	(b)	(c)	(d)
(A)	2	3	1	4
(B)	2	1	4	3
(C)	3	2	1	4
(D)	2	4	3	1

(E) விடை தெரியவில்லை

Adda247 GET IT ON Google Play

74. Assertion [A] : 2 - 4 - D is used as herbicides.

Reason [R] : 2 - 4 - D induces production of fruits without fertilization.

(A) [A] is true, [R] is the correct explanation
(B) Both [A] and [R] are true
(C) [A] is false, [R] is true
(D) [A] is true, [R] is not the correct explanation
(E) Answer not known

கூற்று [A] : 2 - 4 - D களைக்கொல்லியாக செயல்படுகிறது

காரணம் [R] : 2 - 4 - D கருவுறாமல் கனி உருவாக காரணமாகிறது.

(A) [A] சரியானது, [R] சரியான விளக்கம்
(B) [A] மற்றும் [R] சரியானது
(C) [A] தவறானது, [R] சரியானது
(D) [A] சரியானது [R] சரியான விளக்கமில்லை
(E) விடை தெரியவில்லை

75. Objectivity, Predictability and Generality are the features of _____

(A) Scientific method
(B) Scientific enquiry
(C) Scientific attitude
(D) Scientific experiment
(E) Answer not known

புறவயப்பட்டதன்மை, முன்கணிப்புத்தன்மை மற்றும் பொதுமைத்தன்மை ஆகியவை _____ யின் அம்சங்களாக அமைகிறது.

(A) அறிவியல் முறை
(B) அறிவியல் விசாரணை
(C) அறிவியல் மனப்பான்மை
(D) அறிவியல் பரிசோதனை
(E) விடை தெரியவில்லை

Adda247 GET IT ON Google Play

76. Identify the correct expansion/meaning of "CEDAW"

(A) Convention of the expansion and development of Adolescent Women

(B) Convention of the execution of different ideas for women

(C) Convention on the elimination of all forms of discrimination against women

(D) Congregation of the eradication of all forms of discrimination against women

(E) Answer not known

பின்வருவனவற்றில் "CEDAW" என்ற விரிவாக்கத்தின்/பொருளை சரியாகத் தேர்ந்தெடுக்கவும்.

(A) வளர்இளம் பருவப்பெண்களின் முன்னேற்றம் மற்றும் விரிவாக்க மாநாடு

(B) பெண்களுக்கான பல்வேறு கருத்துருவாக்கங்களை நடைமுறைப்படுத்தும் மாநாடு

(C) பெண்களுக்கு எதிரான அனைத்து வித பாகுபாட்டினையும் நீக்குவதற்கான மாநாடு

(D) பெண்களுக்கு எதிரான அனைத்து வித பாகுபாட்டினையும் ஒழிப்பதற்கான சபை

(E) விடை தெரியவில்லை

77. Which one of the following is a one-stop source for all the geospatial data for the state of Tamil Nadu?

(A) Tamil Nadu Geographical Positioning System (TNGPS)

(B) Tamil Nadu Geographical Information System (TNGIS)

(C) Tamil Nadu Global Information System (TNGIS)

(D) Tamil Nadu Global Positioning System (TNGPS)

(E) Answer not known

தமிழ்நாடு மாநிலத்திற்கான அனைத்து புவியியல் தரவுகளுக்கும் பின்வருவனவற்றில் எது ஒரே இடத்தில் உள்ளது?

(A) தமிழ்நாடு புவியியல் நிலைப்படுத்தல் அமைப்பு

(B) தமிழ்நாடு புவியியல் தகவல் அமைப்பு

(C) தமிழ்நாடு உலகளாவிய தகவல் அமைப்பு

(D) தமிழ்நாடு உலகளாவிய நிலைப்படுத்தல் அமைப்பு

(E) விடை தெரியவில்லை

Adda247 GET IT ON Google Play

78. The United Nation has declared 1987 as

(A) International year of Girl Children

(B) International year of Shelter for the homeless

(C) International year of Women

(D) International year of Cleanliness

(E) Answer not known

1987 – ஐ ———— ஆக ஐக்கிய நாட்டு சபை அறிவித்தது.

(A) சர்வதேச பெண் குழந்தைகள் ஆண்டு

(B) சர்வதேச உறைவிடம் இல்லாதவர்களுக்கு உறைவிடம் வழங்கும் ஆண்டு

(C) சர்வதேச மகளிர்க்கான ஆண்டு

(D) சர்வதேச சுத்தத்திற்கான ஆண்டு

(E) விடை தெரியவில்லை

79. In which year Flipkart signed a memorandum of understanding with the Tamil Nadu MSME Trade and Investment Promotion Bureau?

(A) 2021

(B) 2018

(C) 2001

(D) 2011

(E) Answer not known

எந்த ஆண்டு பிளிப்கார்ட், தமிழ்நாடு MSME வர்த்தகம் மற்றும் முதலீட்டு ஊக்குவிப்பு புரிந்துணர்வு பணியகத்துடன் ஒப்பந்தத்தில் கையெழுத்திட்டது?

(A) 2021

(B) 2018

(C) 2001

(D) 2011

(E) விடை தெரியவில்லை

Adda247 GET IT ON Google Play

80. Match correctly the following foundations with their corresponding names :

(a)	South Indian Liberal Federation	1.	A. Singaravelar
(b)	Kudiyarasu Journal	2.	C. Rajagopalachari
(c)	Emergence of Labour Oragnisations	3.	Thanthai Periyar
(d)	Swatantra Party	4.	C. Natesan

	(a)	(b)	(c)	(d)
(A)	4	2	1	3
(B)	4	1	2	3
(C)	4	3	1	2
(D)	3	4	1	2

(E) Answer not known

பின்வரும் அடித்தளங்களை அது தொடர்புடைய பெயர்களோடு சரியாக பொருத்துக :

(a)	தென்னிந்திய நல உரிமைச் சங்கம்	1.	A. சிங்காரவேலர்
(b)	குடியரசு இதழ்	2.	C. ராஜகோபாலாசாரி
(c)	தொழிலாளர் அமைப்புகளின் தோற்றம்	3.	தந்தை பெரியார்
(d)	சுதந்திர கட்சி	4.	C. நடேசன்

	(a)	(b)	(c)	(d)
(A)	4	2	1	3
(B)	4	1	2	3
(C)	4	3	1	2
(D)	3	4	1	2

(E) விடை தெரியவில்லை

Adda247 GET IT ON Google Play

81. According to 2011 census, the density of population in Tamil Nadu is

(A) 450 per square km

(B) 555 per square km

(C) 650 per square km

(D) 750 per square km

(E) Answer not known

2011 மக்கள் தொகை கணக்கெடுப்பின்படி தமிழ்நாட்டின் மக்கள் தொகை அடர்த்தி

(A) 450 ஒரு சதுர கி.மீ

(B) 555 ஒரு சதுர கி.மீ

(C) 650 ஒரு சதுர கி.மீ

(D) 750 ஒரு சதுர கி.மீ

(E) விடை தெரியவில்லை

82. Tamil women who were competent in literature, music and drama were called as

(A) Mudukkuravai

(B) Mudinmagalir

(C) Viraliyar

(D) Kanigaiyar

(E) Answer not known

இலக்கியம், இசை, நாடகம் ஆகியவற்றில் தேர்ச்சி பெற்ற தமிழ்ப் பெண்கள் ———— என்று அழைக்கப்பட்டனர்.

(A) முதுக்குறவை

(B) முடின்மகளிர்

(C) விரலியர்

(D) கணிகையர்

(E) விடை தெரியவில்லை

Adda247 GET IT ON Google Play

83. Choose the right matches among the following.

(1) Thiru.V.Ka – Desabakthan

(2) Subramania Bharathiyar – Hindu

(3) Annie Besant – New India

(4) Kasthuri Ranga Ayyangar – India

(A) (1) and (3) only
(B) (1) and (4) only
(C) (1), (3) and (4) only
(D) (2), (3) and (4) only
(E) Answer not known

பின்வரும் வகைக்கு இடையே சரியான பொருத்தங்களை தேர்வு செய்யவும்.

(1) திரு.வி.க – தேசபக்தன்

(2) சுப்ரமணிய பாரதியார் – இந்து

(3) அன்னிபெசன்ட் – நியூ இந்தியா

(4) கஸ்தூரி ரங்க அய்யங்கார் – இந்தியா

(A) (1) மற்றும் (3) மட்டும்
(B) (1) மற்றும் (4) மட்டும்
(C) (1), (3) மற்றும் (4) மட்டும்
(D) (2), (3) மற்றும் (4) மட்டும்
(E) விடை தெரியவில்லை

84. ———— original name was Kumarasamy Nayak.

(A) Kattabomman
(B) Oomaithurai
(C) Dheeran Chinnamalai
(D) Marudhu Pandiyar
(E) Answer not known

———— ன் இயற்பெயர் குமாரசாமி நாயக்கர்.

(A) கட்டபொம்மன்
(B) ஊமைத்துரை
(C) தீரன் சின்னமலை
(D) மருது பாண்டியர்
(E) விடை தெரியவில்லை

Adda247 GET IT ON Google Play

85. According to Valluvar, what is the weapon to destroy the arrogance of foes?

(A) Heroism
(B) Force
(C) Fort
(D) Wealth
(E) Answer not known

'பகைவரின் கர்வத்தை அடக்கும் ஆயுதம்' என்று வள்ளுவர் எதனைக் குறிப்பிடுகிறார்?

(A) வீரம்
(B) படை
(C) அரண்
(D) செல்வம்
(E) விடை தெரியவில்லை

86. "———— that man desire it is plain whom others wealth Delights not, feeling envious pain".

Whom does Thiruvalluvar refers to in the given above Thirukkural?

(A) Nor wealth nor virtue does that man
(B) Man of envious heart
(C) Envy they have within
(D) Goodman
(E) Answer not known

"———— பிறனாக்கம்
பேணாது அழுக்கறுப் பான்".

என்று யாரை திருவள்ளுவர் குறிப்பிடுகிறார்?

(A) அறன் ஆக்கம் வேண்டாதான்
(B) அவ்விய நெஞ்சத்தான்
(C) அழுக்காறு உடையான்
(D) செவ்வியான்
(E) விடை தெரியவில்லை

Adda247 GET IT ON Google Play

87. What kind of Dhoti worn by maternal uncle while singing lullaby you identified?

(A) Silk Dhoti

(B) Sandal Dhoti

(C) Thuvai Dhoti

(D) Mallu Dhoti

(E) Answer not known

தாலாட்டுப் பாடலில் தாய்மாமன் கட்டி வரும் வேட்டி வகை எது?

(A) பட்டு வேட்டி

(B) சந்தன வேட்டி

(C) துவை வேட்டி

(D) மல்லு வேட்டி

(E) விடை தெரியவில்லை

88. "Utruzhi uthaviyum uruporul koduthum" –
What field is eulogised in this Purananootru Paadal?

(A) Education (Kalvi)

(B) Charity (Eegai)

(C) Integrity (Nermai)

(D) Truth (Unmai)

(E) Answer not known

"உற்றுழி உதவியும் உறுபொருள் கொடுத்தும்" –
மேற்காணும் புறநானூற்றுப்பாடல் அடி எதன் சிறப்பை வலியுறுத்துகின்றது?

(A) கல்வி

(B) ஈகை

(C) நேர்மை

(D) உண்மை

(E) விடை தெரியவில்லை

Adda247 GET IT ON Google Play

89. Choose the Sangam period in which the poet Nakkirar was considered the most predominant poet :

(a) First Sangam

(b) Third Sangam

(c) Second Sangam

(d) Fourth Sangam

(A) (a) only (B) (b) only

(C) (c) and (d) only (D) (b) and (c) only

(E) Answer not known

கீழே கொடுக்கப்பட்டுள்ள காலத்தில் நக்கீரர் மிக முக்கிய புலவராக எந்தச் சங்க காலத்தைச் சேர்ந்தவராகக் கருதப்படுகிறார்?

(a) முதல் சங்கம்

(b) மூன்றாம் சங்கம்

(c) இரண்டாம் சங்கம்

(d) நான்காம் சங்கம்

(A) (a) மட்டும் (B) (b) மட்டும்

(C) (c) மற்றும் (d) மட்டும் (D) (b) மற்றும் (c) மட்டும்

(E) விடை தெரியவில்லை

Adda247

90. One side of a rectangular field is 15 m and one of its diagonals is 17 m. Find the area of the field.

(A) 80 m^2 (B) 100 m^2

(C) 110 m^2 (D) 120 m^2

(E) Answer not known

ஒரு செவ்வக வடிவ நிலத்தின் ஒரு பக்க அளவு 15 மீ மற்றும் அதன் ஒரு மூலைவிட்டம் 17 மீ எனில், நிலத்தின் பரப்பளவை காண்க.

(A) 80 மீ^{2} (B) 100 மீ^{2}

(C) 110 மீ^{2} (D) 120 மீ^{2}

(E) விடை தெரியவில்லை

Adda247 GET IT ON Google Play

91. If 1, 2, 2, 3, 3, 3 are the faces of a die, 2 such dice are rolled. In how many cases 2nd die face is bigger than 1st die.

(A) 3

(B) 5

(C) 8

(D) 11

(E) Answer not known

1, 2, 2, 3, 3, 3 முகமதிப்புகள் கொண்ட இரு பகடைகள் உருட்டப்படும் பொழுது, முதல் பகடையின் முக மதிப்பை விட இரண்டாவது பகடையின் முக மதிப்பு அதிகமாக இருக்க வாய்ப்புகள் எத்தனை?

(A) 3

(B) 5

(C) 8

(D) 11

(E) விடை தெரியவில்லை

92. If Rs. 10,890 is divided among A and B groups in the ratio 4:5 then the group B's share is

(A) Rs. 1,210

(B) Rs. 4,840

(C) Rs. 6,050

(D) Rs. 5,445

(E) Answer not known

ரூ. 10,890 ஐ A மற்றும் B என்ற இரு குழுக்களுக்கு 4:5 என்ற விகிதத்தில் பிரித்துக் கொடுத்தால் B குழுவிற்கு கிடைக்கும் தொகை என்ன?

(A) ரூ. 1,210

(B) ரூ. 4,840

(C) ரூ. 6,050

(D) ரூ. 5,445

(E) விடை தெரியவில்லை

Adda247 GET IT ON Google Play

93. If cat = abc
dog = def

Then which one of the following may be equal to $\frac{\tan}{\cot}$

(A) $\frac{cba}{aec}$ (B) $\frac{cba}{ace}$

(C) $\frac{cbn}{ace}$ (D) $\frac{cbn}{aec}$

(E) Answer not known

cat = abc
dog = def என இருந்தால் $\frac{\tan}{\cot}$ என்பது பின்வருவனவற்றுள் எதனால் குறிக்கப்படலாம்?

(A) $\frac{cba}{aec}$ (B) $\frac{cba}{ace}$

(C) $\frac{cbn}{ace}$ (D) $\frac{cbn}{aec}$

(E) விடை தெரியவில்லை

94. E & G B D M 4 N K H 2 A C Z S V 3 F 1 J L O Q 5 P R

What will come in place of question mark in the following sequence?

GDR BMP D45 ?

(A) MNQ (B) 4NQ

(C) MKO (D) M4Q

(E) Answer not known

E & G B D M 4 N K H 2 A C Z S V 3 F 1 J L O Q 5 P R

வினா குறியீட்டுக்குப் பதிலாக வரும் தொடர் எது?

GDR BMP D45 ?

(A) MNQ (B) 4NQ

(C) MKO (D) M4Q

(E) விடை தெரியவில்லை

Adda247 GET IT ON Google Play

95. A can finish a job in 6 days whereas B finishes it in 12 days. The time taken to complete the job working together is ————?

(A) 6 days
(B) 4 days
(C) 8 days
(D) 3 days
(E) Answer not known

A என்பவர் ஒரு வேலையை 6 நாட்களிலும் B என்பவர் 12 நாட்களிலும் முடிப்பர் எனில், இருவரும் ஒன்றாகச் சேர்ந்து அந்த வேலையை எத்தனை நாட்களில் முடிப்பர்?

(A) 6 நாட்கள்
(B) 4 நாட்கள்
(C) 8 நாட்கள்
(D) 3 நாட்கள்
(E) விடை தெரியவில்லை

96. A swimming bath is 24 m long and 15 m broad. When a number of men dive into the bath, the height of water rises by 1 cm. If the average volume of water displaced by each man be 0.1 m^3, how many men are there in the bath?

(A) 32
(B) 36
(C) 42
(D) 46
(E) Answer not known

ஒரு நீச்சல் குளம் 24 மீட்டர் நீளமும் 15 மீட்டர் அகலமும் கொண்டது. குறிப்பிட்ட எண்ணிக்கையிலான ஆண்கள் அந்தக் குளத்தில் குதிக்கும் போது, நீரின் உயரம் ஒரு செ.மீ உயர்கிறது. ஒரு ஆண் சராசரியாக வெளியேற்றும் நீரின் அளவு 0.1 $மீ^3$ எனில் அந்த நீச்சல் குளத்தில் எத்தனை ஆண்கள் உள்ளனர்?

(A) 32
(B) 36
(C) 42
(D) 46
(E) விடை தெரியவில்லை

Adda247 GET IT ON Google Play

97. Find the simple interest on Rs. 68,000, at $16\frac{2}{3}\%$ per annum for 9 months.

(A) Rs. 7,500
(B) Rs. 8,500
(C) Rs. 6,500
(D) Rs. 5,500
(E) Answer not known

ஆண்டு வட்டி விகிதம் $16\frac{2}{3}\%$ எனில் ரூ. 68,000க்கு ஒன்பது மாதங்களுக்கு தனி வட்டி என்ன?

(A) ரூ. 7,500
(B) ரூ. 8,500
(C) ரூ. 6,500
(D) ரூ. 5,500
(E) விடை தெரியவில்லை

98. If $A : B : C = 2 : 3 : 4$ then $\frac{A}{B} : \frac{B}{C} : \frac{C}{A}$ is equal to

(A) 8 : 9 : 10
(B) 8 : 16 : 24
(C) 8 : 9 : 24
(D) 24 : 9 : 8
(E) Answer not known

$A : B : C = 2 : 3 : 4$ எனில் $\frac{A}{B} : \frac{B}{C} : \frac{C}{A}$ ன் மதிப்பு

(A) 8 : 9 : 10
(B) 8 : 16 : 24
(C) 8 : 9 : 24
(D) 24 : 9 : 8
(E) விடை தெரியவில்லை

Adda247 GET IT ON Google Play

99. Reaching the place of meeting 20 minutes before 8.50 hrs Sunil found himself thirty minutes earlier than the man who came 40 minutes late. What was the schedule time of the meeting?

(A) 8.00
(B) 8.05
(C) 8.10
(D) 8.20
(E) Answer not known

கூட்டம் துவங்குவதற்கு 20 நிமிடம் முன்னமே சுனில் என்பவர் 8.50 மணிக்கு சென்றார். அங்கு கூட்டம் துவங்குவதற்கு 30 நிமிடம் முன்னரே வந்து விட்டதாக உணர்ந்தார். ஒரு மனிதர் கூட்டத்திற்கு 40 நிமிடம் காலதாமதமாக வந்தார் எனில் கூட்டம் துவங்க குறித்த நேரம் என்ன?

(A) 8.00
(B) 8.05
(C) 8.10
(D) 8.20
(E) விடை தெரியவில்லை

100. A can do a certain job in $7\frac{1}{2}$ hours. B is 20% more efficient than A. How many hours does B alone take to do the same job?

(A) 5 hours
(B) $5\frac{1}{2}$ hours
(C) 6 hours
(D) $6\frac{1}{2}$ hours
(E) Answer not known

'B' என்பவர் 'A' என்பவரை விட 20% அதிகமாக வேலை செய்கிறார். A ஒரு வேலையை $7\frac{1}{2}$ மணி நேரத்தில் செய்து முடிக்கிறார் எனில், B மட்டும் அந்த வேலையை செய்து முடிக்க எத்தனை மணி நேரம் எடுத்துக் கொள்வார்?

(A) 5 மணி நேரம்
(B) $5\frac{1}{2}$ மணி நேரம்
(C) 6 மணி நேரம்
(D) $6\frac{1}{2}$ மணி நேரம்
(E) விடை தெரியவில்லை

Adda247 GET IT ON Google Play

பகுதி-ஆ — பொதுத் தமிழ்

Part-B — General Tamil

வினாக்கள் : 101–200 மொத்த மதிப்பெண்கள் : 150

Questions : 101–200 Total Marks : 150

101. நிழல்போலத் தொடர்ந்தான் – இது எவ்வகை உவமை?
   (A) வினை உவமை
   (B) பயன் உவமை
   (C) வடிவ உவமை
   (D) உரு உவமை
   (E) விடை தெரியவில்லை

102. பின்வரும் உவமையின் பொருத்தமான பொருளைத் தெரிவு செய்க.
   எடுப்பார் கைப்பிள்ளை
   (A) எதையும் கேட்காதவர்
   (B) எடுத்து வளர்ப்பவரின் பிள்ளை
   (C) யார் எதைச் சொன்னாலும் கேட்டு நடப்பவர்
   (D) எடுத்து வளர்ப்பவரின் சொல்லைக் கேட்பவர்
   (E) விடை தெரியவில்லை

103. 'அப்துல் நேற்று வருவித்தான்'. எவ்வகை வாக்கியம் என்பதை கண்டறிக.
   (A) எதிர்மறைவினை
   (B) பிறவினை
   (C) தன்வினை
   (D) உடன்பாட்டுவினை
   (E) விடை தெரியவில்லை

Adda247 GET IT ON Google Play

104. மாணாக்கர்களே! உங்களுக்குச் சீருடை இல்லையோ? என்ன வகை வினா என்பதைக் கண்டறிக.

(A) ஏவல்வினா

(B) ஐயவினா

(C) கொளல்வினா

(D) கொடைவினா

(E) விடை தெரியவில்லை

105. பின்வரும் விடைக்கேற்ற வினாவினை தேர்ந்தெடுத்து எழுதுக.

பரிவாதினி என்னும் வீணை பல்லவ மன்னன் மகேந்திரவர்மன் காலத்தில் இருந்ததாகக் கூறப்படுகிறது.

(A) பரிவாதினி என்னும் வீணை மகேந்திரவர்மன் காலத்தில் இருந்ததாகக் கூறப்படுகிறதா?

(B) பரிவாதினி என்னும் வீணை பல்லவ மன்னன் மகேந்திரவர்மன் காலத்தில் இருந்ததா?

(C) பல்லவ மன்னன் மகேந்திரவர்மன் காலத்தில் வீணை இருந்ததா?

(D) பல்லவ மன்னன் மகேந்திரவர்மன் காலத்தில் இருந்ததாகக் கூறப்படும் வீணை எது?

(E) விடை தெரியவில்லை

106. பின்வரும் சொல்லின் இலக்கணக் குறிப்பு – 'உணர்த்தினென்'.

(A) இரண்டாம் வேற்றுமை உருபும் பயனும் உடன்தொக்கத் தொகை

(B) தன்மை பன்மை வினைமுற்று

(C) தன்மை ஒருமை வினைமுற்று

(D) பண்புத்தொகைப் புறத்துப் பிறந்த அன்மொழித் தொகை

(E) விடை தெரியவில்லை

Adda247 GET IT ON Google Play

107. முறையான தொடர் அமைப்பினைக் குறிப்பிடுக.

(A) தமிழர்களின் வீரவிளையாட்டு தொன்மையான ஏறுதழுவுதல்

(B) தமிழர்களின் வீரவிளையாட்டு ஏறுதழுவுதல் தொன்மையான

(C) தொன்மையான வீரவிளையாட்டு தமிழர்களின் ஏறுதழுவுதல்

(D) தமிழர்களின் தொன்மையான வீரவிளையாட்டு ஏறுதழுவுதல்

(E) விடை தெரியவில்லை

108. சொற்களை ஒழுங்குபடுத்தி சரியான குறள் வடிவம் உள்ள தொடரைக் கண்டெழுதுக.

(A) யாழ்கோடு அன்ன கொளல் கணைகொடிது வினைபடு பாலால் செவ்விது ஆங்கு

(B) கணைகொடிது செவ்விது ஆங்கு வினைபடுயாழ்கோடு அன்ன பாலால் கொளல்

(C) செவ்விது ஆங்கு அன்ன கணைகொடிது யாழ்கோடு, வினைபடு பாலால் கொளல்

(D) கணைகொடிது யாழ்கோடு செவ்விது ஆங்கு அன்ன வினைபடு பாலால் கொளல்

(E) விடை தெரியவில்லை

109. அகர வரிசைப்படுத்தி எழுதியவற்றை தேர்க.

தூய்மை, திருவிளக்கு, தவப்பெருஞ்சுடர், தீவினை, துன்பங்கள், தாய்போல்

(A) தவப்பெருஞ்சுடர், தாய்போல், திருவிளக்கு, தீவினை, துன்பங்கள், தூய்மை

(B) தவப்பெருஞ்சுடர், திருவிளக்கு, தாய்போல், தீவினை, துன்பங்கள், தூய்மை

(C) தாய்போல், தவப்பெருஞ்சுடர், தீவினை, திருவிளக்கு, துன்பங்கள், தூய்மை

(D) தூய்மை, துன்பங்கள், திருவிளக்கு, தீவினை, தாய்போல், தவப்பெருஞ்சுடர்

(E) விடை தெரியவில்லை

Adda247 GET IT ON Google Play

110. வேர்ச்சொல் கண்டறிக.

நைந்தான்

(A) நஞ்சு
(B) நைந்து
(C) நஞ்சன்
(D) ஐந்து
(E) விடை தெரியவில்லை

111. 'படி' என்னும் வேர்ச்சொல்லின் தன்மை ஒருமை எதிர்காலம் காட்டும் வினைமுற்றை எழுதுக.

(A) படிக்கிறேன்
(B) படித்தேன்
(C) படிப்போம்
(D) படிப்பேன்
(E) விடை தெரியவில்லை

112. சரியான பொருள் தரும் ஓரெழுத்து ஒரு மொழியைத் தேர்க.

(A) தே – தேடுதல்
(B) மீ – வான்
(C) ஏ – ஏற்றம்
(D) நா – நான்
(E) விடை தெரியவில்லை

113. ஓரெழுத்து ஒருமொழிக்குரிய சரியான பொருளை அறிந்து விடையைத் தெரிவு செய்க.

(a)	பை	1.	உண்
(b)	மே	2.	புல்
(c)	வை	3.	அன்பு
(d)	து	4.	இளமை

	(a)	(b)	(c)	(d)
(A)	1	3	4	2
(B)	3	4	1	2
(C)	1	2	3	4
(D)	4	3	2	1

(E) விடை தெரியவில்லை

Adda247 GET IT ON Google Play

114. பின்வரும் ஆங்கிலச் சொல்லுக்கு இணையான தமிழ்ச் சொல்லை தெரிவு செய்க.
'Renaissance'

(A) மீட்டுருவாக்கம்
(B) மறுசுழற்சி
(C) மறுமலர்ச்சி
(D) மீள்சிந்தனை
(E) விடை தெரியவில்லை

115. பிழையான இணையைக் கண்டறிக.

(A) கல்லில் நார் உரித்தல் – ஆராய்ந்து பாராமல்
(B) ஆயிரங்காலத்துப் பயிர் – நீண்ட காலமாக இருப்பு
(C) கானல்நீர் – இல்லாத ஒன்று
(D) கம்பி நீட்டுதல் – விரைந்து வெளியேறுதல்
(E) விடை தெரியவில்லை

116. சந்திப்பிழையற்றத் தொடரைத் தேர்ந்தெடுத்து எழுதுக.

(A) கடற்கரையில் உப்பு காய்ச்சுதல் நடைபெறுகிறது; மலைப் பகுதிகளில் மலை பயிர்களும் நில பகுதிகளில் உழவுத் தொழிலும் நடைபெறுகின்றன.
(B) கடற்கரையில் உப்புக் காய்ச்சுதல் நடைபெறுகிறது; மலை பகுதிகளில் மலை பயிர்களும் நில பகுதிகளில் உழவுத் தொழிலும் நடைபெறுகின்றன.
(C) கடற்கரையில் உப்பு காய்ச்சுதல் நடைபெறுகிறது; மலைப் பகுதியில் மலைப் பயிர்களும் நிலப் பகுதிகளில் உழவு தொழிலும் நடைபெறுகின்றன.
(D) கடற்கரையில் உப்புக் காய்ச்சுதல் நடைபெறுகிறது; மலைப் பகுதிகளில் மலைப் பயிர்களும் நிலப் பகுதிகளில் உழவுத் தொழிலும் நடைபெறுகின்றன.
(E) விடை தெரியவில்லை

117. தவறான இணையைக் கண்டறிக.

(A) முரணி – உடன்பட்டு
(B) பன்னகம் – பாம்பு
(C) நகம் – மலை
(D) கெந்தம் – பற்கள்
(E) விடை தெரியவில்லை

Adda247 GET IT ON Google Play

118. பொருத்துக :

(a)	முல்லைப்பாட்டு	1.	நறுந்தொகை
(b)	பட்டினப்பாலை	2.	வேளாண்வேதம்
(c)	நாலடியார்	3.	வஞ்சி நெடும்பாட்டு
(d)	வெற்றிவேற்கை	4.	நெஞ்சாற்றுப்படை

	(a)	(b)	(c)	(d)
(A)	2	3	4	1
(B)	4	3	2	1
(C)	3	4	1	2
(D)	2	1	4	3

(E) விடை தெரியவில்லை

119. பொருத்துக :

(a)	தமிழ்த்தூதர்	1.	திருஞானசம்பந்தர்
(b)	பாலறாவாயன்	2.	அப்பாதுரையார்
(c)	பன்மொழிப் புலவர்	3.	சேதுப்பிள்ளை ரா.பி.
(d)	சொல்லின் செல்வர்	4.	தனிநாயகம் அடிகள்

	(a)	(b)	(c)	(d)
(A)	4	1	2	3
(B)	1	2	3	4
(C)	4	3	2	1
(D)	3	4	1	2

(E) விடை தெரியவில்லை

120. ஐம்பெருங்காப்பியம் என்னும் சொற்றொடரைத் தம் உரையில் குறிப்பிட்டவர்

(A) சிவஞான முனிவர்
(B) மயிலைநாதர்
(C) ஆறுமுகநாவலர்
(D) இளம்பூரணர்
(E) விடை தெரியவில்லை

Adda247 GET IT ON Google Play

121. "திராவிடம்" என்னும் சொல்லை முதன்முதலில் குறிப்பிட்டவர்

(A) ஹீராஸ் பாதிரியார்
(B) அகத்தியலிங்கம்
(C) குமரிலபட்டர்
(D) ஹோக்கன்
(E) விடை தெரியவில்லை

122. நாயக்கர் கால சிற்பக் கலைக்கு எடுத்துக்காட்டாக திகழ்வது

(A) தஞ்சை பெரிய கோயில்
(B) இராமேசுவரம் பெருங்கோயில்
(C) திருச்சி திருவரங்கக் கோயில்
(D) காஞ்சி பெரிய கோயில்
(E) விடை தெரியவில்லை

123. 'தேவதுந்துபி' எந்த ஆட்டத்துக்குரிய இசைக் கருவி?

(A) மயிலாட்டம்
(B) ஒயிலாட்டம்
(C) தேவராட்டம்
(D) காவடியாட்டம்
(E) விடை தெரியவில்லை

Adda247

124. "புனலிடை மூழ்கிப் பொழிலிடை உலவிப்
பொன்னின் இழையும் துகிலும் பூண்டு
கனிமொழிபேசி நீ களித்திருக்கும் காட்சியினைக்
கண்டு மகிழ்வு பெறும் நிலையிலே
இருந்தேன்", என்று தம்பிக்குக் கடிதம் எழுதியவர் ————

(A) முத்தமிழறிஞர் கலைஞர்
(B) பேரறிஞர் அண்ணா
(C) மூதறிஞர் இராசாசி
(D) மு. வரதராசனார்
(E) விடை தெரியவில்லை

Adda247 GET IT ON Google Play

125. "குமரிகண்ட நோய்க்குக் குமரி கொடு" இத்தொடரில் 'குமரி' என்னும் மூலிகை

(A) கறிவேப்பிலை
(B) குப்பைமேனி
(C) தூதுவளை
(D) கற்றாழை
(E) விடை தெரியவில்லை

126. பொருத்துக :

(a)	அன்னை முத்துலெட்சுமி	1.	தேவதாசி ஒழிப்புச் சட்டம்
(b)	மூவலூர் இராமாமிர்தம்	2.	சமூகத் தன்னார்வலர்
(c)	பண்டித ரமாபாய்	3.	பெண் கல்வி
(d)	மலாலா	4.	புற்றுநோய் மருத்துவமனை

	(a)	(b)	(c)	(d)
(A)	1	2	3	4
(B)	1	3	2	4
(C)	4	1	2	3
(D)	3	2	4	1

(E) விடை தெரியவில்லை

127. தமிழ் இலக்கியத்தில் 'ஆலவாய்' என்னும் பெயர் இவ்வூருக்கும் பொருந்தும்.

(A) நெல்லை
(B) திருச்சி
(C) மதுரை
(D) காவிரிப்பூம்பட்டினம்
(E) விடை தெரியவில்லை

128. ஆங்கில அரசால், 'வாய்ப்பூட்டுச் சட்டத்தின்' மூலம் மேடைகளில் அரசியல் பேசக்கூடாது என்று தடை விதிக்கப்பட்டவர் யார்?

(A) பெரியார்
(B) ம.பொ. சிவஞானம்
(C) முத்துராமலிங்கனார்
(D) ப. ஜீவானந்தம்
(E) விடை தெரியவில்லை

Adda247 GET IT ON Google Play

129. "இன்று நாம் உணர்கின்றோம் தம்பி! எத்தனை இன்னலுக்கிடையிலே தள்ளப்பட்டிருப்பினும், இந்தப் பொங்கற் புது நாளில் மட்டும் நமக்கு ஒரு மகிழ்வு" என்று உரையாற்றியவர்

(A) பேரறிஞர் அண்ணா

(B) ரா.பி. சேதுப்பிள்ளை

(C) மகாத்மா காந்தியடிகள்

(D) மு. வரதராசனார்

(E) விடை தெரியவில்லை

130. சென்ரியு மற்றும் லிமரைக்கூ என்ற புதிய வடிவங்களில் தமிழ்க் கவிதைகள் தந்தவர்

(A) கவிக்கோ அப்துல் ரகுமான்

(B) கவிவேந்தர் மு. மேத்தா

(C) கவிஞர் ஈரோடு தமிழன்பன்

(D) இரவீந்திரநாத் தாகூர்

(E) விடை தெரியவில்லை

Adda247

131. 'பாவலர் மணி' என்னும் பட்டம் பெற்றக் கவிஞர்

(A) உவமைக் கவிஞர் சுரதா

(B) பாவேந்தர் பாரதிதாசன்

(C) கவிஞர் வாணிதாசன்

(D) கவிஞர் முடியரசன்

(E) விடை தெரியவில்லை

Adda247 GET IT ON Google Play

132. தமிழ்த்தாய் நெருப்பினாலும் வெள்ளத்தினாலும் பாதிக்கப்பட்டாலும் அவளது ஆபரணங்கள் தொலைவில் உள்ள நகரமான பாரீசில் மிகவும் பாதுகாக்கப்பட்டுப் பராமரிக்கப்படுகின்றன என்று ———— குறித்து ———— கூறினார்.

(A) சங்க இலக்கியம் – குமரிலபட்டர்
(B) ஆனந்தரங்கர் நாட்குறிப்பு – உ.வே. சாமிநாதர்
(C) புறநானூறு – பரிதிமாற்கலைஞர்
(D) நன்னூல் – ஜி.யு. போப்
(E) விடை தெரியவில்லை

133. ஜெயகாந்தன் இயற்றாத சிறுகதை எது?

(A) குருபீடம்
(B) அறம்
(C) யுகசந்தி
(D) புதிய வார்ப்புகள்
(E) விடை தெரியவில்லை

134. ஆண்மையின் கூர்மை என திருவள்ளுவர் எதனைக் கூறுகிறார்?

(A) வறியவருக்கு உதவுதல்
(B) பகைவருக்கு உதவுதல்
(C) நண்பனுக்கு உதவுதல்
(D) உறவினருக்கு உதவுதல்
(E) விடை தெரியவில்லை

135. ஒழுகல் – இலக்கணக் குறிப்பு தருக.

(A) தொழிற்பெயர்
(B) வினையெச்சம்
(C) வினையாலணையும் பெயர்
(D) பண்புத்தொகை
(E) விடை தெரியவில்லை

136. திருக்குறளின் சரியான வரியை கொண்டு நிறைவு செய்க.

'தம்மிற் பெரியார் தமரா ஒழுகுதல்
————?

(A) வன்மையுள் எல்லாம் தலை
(B) கெடுக்குந் தகைமை யவர்
(C) பேணித் தமராக் கொளல்
(D) பெற்றியார்ப் பேணிக் கொளல்
(E) விடை தெரியவில்லை

Adda247 GET IT ON Google Play

137. கும்பகர்ணனை எழுப்பும் காட்சியை கண்முன் நிறுத்தும் சந்தம் ————————.

(A) வில்லை மாறி, மாறி, எய்வதால் வரும் ஓசை

(B) மேகங்கள் ஒன்றோடு ஒன்று உரசும் ஓசை

(C) உலக்கையால் மாறி, மாறி இடிக்கும் ஒத்த ஓசை

(D) மத்தளங்களின் இடி இசை

(E) விடை தெரியவில்லை

138. பின்வரும் பாடல் எந்த படிம வகையைச் சார்ந்தது என்பதை கண்டறிந்து சரியானவற்றை எடுத்தெழுதுக.

"யானைதன் வாய்நிறை கொண்ட வலிதேம்பு தடக்கை

குன்றுபுகு பாம்பின் தோன்றும்"

– (அகம் 391 : 11-12)

(A) வினைப்படிமம்

(B) மெய்ப்படிமம்

(C) பயன்படிமம்

(D) உருப்படிமம்

(E) விடை தெரியவில்லை

139. கலித்தொகையில் முல்லைத் திணைக்குரிய பாடல்களை இயற்றியவரைத் தெரிவு செய்க.

(A) நல்லந்துவனார்

(B) சோழன் நல்லுருத்திரன்

(C) சேரமான் பெருங்கடுங்கோ

(D) இளநாகனார்

(E) விடை தெரியவில்லை

140. 'சிதவல்' – இச்சொல்லின் பொருள்.

(A) முரசம்

(B) ஊன்றுகோல்

(C) சோம்பல்

(D) தலைப்பாகை

(E) விடை தெரியவில்லை

Adda247 GET IT ON Google Play

141. சீறாப்புராணம் இவருடைய உதவியால் நிறைவுற்றது

(A) அப்துல் காதிர்
(B) வள்ளல் சீதக்காதி
(C) அப்துல் சமத்
(D) அபுல்காசிம்
(E) விடை தெரியவில்லை

142. இரண்டிரண்டு அடிகள் கொண்ட ———————— யால் தொடுக்கப்படும் செய்யுள் வகை கண்ணி ஆகும்.

(A) மோனை
(B) எதுகை
(C) இயைபு
(D) ஒரூஉ
(E) விடை தெரியவில்லை

143. பொருத்துக :

(a)	விசும்பு	1.	தந்தம்
(b)	துலை	2.	நெருப்பு
(c)	கனல்	3.	யானை
(d)	களிறு	4.	வானம்
(e)	மருப்பு	5.	துலாக்கோல்

	(a)	(b)	(c)	(d)	(e)
(A)	4	5	2	3	1
(B)	3	2	1	4	5
(C)	4	3	2	1	5
(D)	2	1	5	4	3

(E) விடை தெரியவில்லை

144. கீர்த்தனை ———————— வகைகளுள் ஒன்றாகும்.

(A) சங்க இலக்கியம்
(B) நீதி இலக்கியம்
(C) பக்தி இலக்கியம்
(D) சிற்றிலக்கியம்
(E) விடை தெரியவில்லை

Adda247 GET IT ON Google Play

145. 'தெம்மாங்கு' – பிரித்தெழுதுக.

(A) தென் + பாங்கு
(B) தென் + மாங்கு
(C) தேன் + மாங்கு
(D) தேன் + பாங்கு
(E) விடை தெரியவில்லை

146. எள்ளில் தைலம்போல் எங்கும் நிறைபொருளை
உள்ளில் துதித்தே உணர்வடைந்து போற்றீரே !

– இப்பாடலடிகளை இயற்றியவர் ———————— சித்தர் ஆவார்.

(A) குதம்பைச் சித்தர்
(B) இடைக்காட்டுச் சித்தர்
(C) பாம்பாட்டிச் சித்தர்
(D) திருமூலர்
(E) விடை தெரியவில்லை

147. "திருப்பல்லாண்டு" பாடியவர்

(A) குலசேகராழ்வார்
(B) ஆண்டாள்
(C) பெரியாழ்வார்
(D) திருப்பாணாழ்வார்
(E) விடை தெரியவில்லை

148. தருமசேனர், அப்பர், வாகீசர் என்னும் பெயர்களைக் கொண்ட சைவ அடியார்.

(A) திருநாவுக்கரசர்
(B) சம்பந்தர்
(C) சுந்தரர்
(D) மாணிக்கவாசகர்
(E) விடை தெரியவில்லை

149. 'தமிழ் மூவாயிரம்' என்றழைக்கப்படும் நூலை இயற்றியவர் யார்?

(A) நாவுக்கரசர்
(B) நக்கீரர்
(C) திருமாளிகைத்தேவர்
(D) திருமூலர்
(E) விடை தெரியவில்லை

Adda247 GET IT ON Google Play

150. 'காரிகை கற்றுக் கவிபாடுவதிலும் பேரிகை கொட்டிப் பிழைப்பது மேல்' – இத்தொடர் உணர்த்துவது

(A) கவிதை எழுதுவது எளிது

(B) கவிதை எழுதுவது அரிது

(C) கவிதை எழுதக் காரிகைத் தேவையில்லை

(D) பேரிகை கொட்டினால் பிழைக்கலாம்

(E) விடை தெரியவில்லை

151. ஆகுபெயர் பயன்படுத்தப்படாத பழமொழியைத் தேர்வு செய்க.

(A) ஐந்தில் வளையாதது ஐம்பதில் வளையுமா?

(B) நாலும் இரண்டும் சொல்லுக்குறுதி

(C) ஆலும் வேலும் பல்லுக்குறுதி

(D) நாளும் கிழமையும் நலிந்தோர்க்கில்லை

(E) விடை தெரியவில்லை

Adda247

152. "பன்னரும் கோங்கின் நன்னலம் கவற்றி", இவ்வடியில் இடம் பெற்றுள்ள எதுகை வகை

(A) முற்றெதுகை

(B) கீழ்க்கதுவாய் எதுகை

(C) பொழிப்பெதுகை

(D) ஒரூஉ எதுகை

(E) விடை தெரியவில்லை

Adda247 GET IT ON Google Play

153. அழகிய குளிர்ந்த கடம்பவனத்தை விட்டு இறைவன் நீங்கினான். – எவ்வகை வாக்கியம்?

(A) செயப்பாட்டுவினை

(B) செய்வினை

(C) பிறவினை

(D) தன்வினை

(E) விடை தெரியவில்லை

154. எவ்வகை வாக்கியம் எனக் கண்டறிக.

'நான் திடலில் ஓடினேன்'

(A) கட்டளை வாக்கியம்

(B) செய்வினை

(C) தன்வினை

(D) வினையெச்ச வாக்கியம்

(E) விடை தெரியவில்லை

155. பின்வரும் தொடர் எவ்வகைத் தொடர் எனக் கண்டறிந்து சரியானவற்றைத் தெரிவு செய்க.

'குமரன் மழையில் நனையாமல் இல்லை'

(A) செய்தித் தொடர்

(B) எதிர்மறைத் தொடர்

(C) பொருள் மாறாமல் எதிர்மறைத் தொடர்

(D) கட்டளைத் தொடர்

(E) விடை தெரியவில்லை

Adda247 GET IT ON Google Play

156. வஞ்சித்தளைக்குரிய சீர் அமைப்பு

(A) தேமா புளிமாங்காய்

(B) தேமாங்கனி புளிமாங்காய்

(C) கருவிளம் கூவிளங்காய்

(D) கூவிளங்காய் தேமாங்கனி

(E) விடை தெரியவில்லை

157. சொல்லின் வகையைக் கண்டறிக.

'வெண்மை'

(A) தொழிற்பெயர்

(B) இரண்டாம் வேற்றுமை

(C) வண்ணப் பண்புப்பெயர்

(D) ஆகுபெயர்

(E) விடை தெரியவில்லை

Adda247

158. வஞ்சி விருத்தம் என்பது

(A) குறளடி நான்காய் ஒரு பொருள் குறித்து ஒரு செய்யுள் மட்டும் வருவது

(B) சிந்தடி நான்காய் ஒரு பொருள் மேல் ஒரு செய்யுள் மட்டும் வருவது

(C) குறளடி நான்காய் ஒரு பொருள் மேல் மூன்று செய்யுள்கள் வருவது

(D) அளவடி பெற்று ஒரு பொருளில் ஒரு செய்யுள் மட்டும் வருவது

(E) விடை தெரியவில்லை

Adda247 GET IT ON Google Play

159. பின்வருவனவற்றுள் அகர வரிசைப்படி எழுதப்பட்ட நவமணிகளை தெரிவு செய்க.

(A) நீலம், கோமேதகம், மாணிக்கம், வைரம், பவளம், வைடூரியம், முத்து, புஷ்பராகம், மரகதம்

(B) கோமேதகம், நீலம், பவளம், புஷ்பராகம், மரகதம், மாணிக்கம், முத்து, வைடூரியம், வைரம்

(C) கோமேதகம், நீலம், புஷ்பராகம், பவளம், மரகதம், மாணிக்கம், முத்து, வைரம், வைடூரியம்

(D) கோமேதகம், நீலம், புஷ்பராகம், பவளம், மரகதம், முத்து, மாணிக்கம், வைரம், வைடூரியம்

(E) விடை தெரியவில்லை

160. வினையெச்சம் – கண்டறிக.

(A) ஓடினான்

(B) ஓடும்

(C) ஓடிய

(D) ஓடி

(E) விடை தெரியவில்லை

Adda247

161. வினைமுற்றைத் தேர்வு செய்க.

'வா'

(A) வந்தனன்

(B) வந்து

(C) வந்தான்

(D) வந்த

(E) விடை தெரியவில்லை

Adda247 GET IT ON Google Play

162. ஒலி வேறுபாடறிந்து சரியான பொருளைத் தேர்க.

மாரி, மாறி

(A) பாதி, பறை

(B) மேளம், ஒலித்தல்

(C) மழை, வேறு

(D) வீடு, ஒலித்தல்

(E) விடை தெரியவில்லை

163. ஒலி வேறுபாடறிந்து சரியான விடையைத் தெரிவு செய்க :

(a)	அளை	1.	இளைத்தல்
(b)	களை	2.	நீக்கு
(c)	தளை	3.	புற்று
(d)	இளை	4.	விலங்கு

	(a)	(b)	(c)	(d)
(A)	2	3	1	4
(B)	4	1	2	3
(C)	3	2	4	1
(D)	1	2	3	4

(E) விடை தெரியவில்லை

164. கொடுக்கப்பட்டுள்ள ஆங்கிலச் சொல்லுக்கு இணையான தமிழ்ச் சொல்லை எழுதுக.

Delegate (டெலிகேட்)

(A) வடிவமைப்பு

(B) பேராளர்

(C) குறும்பெட்டி

(D) மரபுத்தகவு

(E) விடை தெரியவில்லை

Adda247 GET IT ON Google Play

165. கொடுக்கப்பட்டுள்ள வேர்ச்சொல்லின் வினையாலணையும் பெயரைக்கண்டு எழுதுக.

'அறை'

(A) அறைதல்

(B) அறைந்த

(C) அறைந்தவர்

(D) அறையும்

(E) விடை தெரியவில்லை

166. இவற்றுள் எது தவறான இணை எதிர்ச்சொல் என்பதைத் தெரிவு செய்க.

(A) இரவு × பகல்

(B) அகலாது × போகாது

(C) தண்மை × வெம்மை

(D) விருப்பு × வெறுப்பு

(E) விடை தெரியவில்லை

167. சரியாக பிரித்தெழுதப்பட்ட சொல்லை எடுத்தெழுதுக.

அஞ்சிலோதி

(A) அஞ்சில் + ஓதி

(B) அம் + சிலோதி

(C) அம் + சில் + ஓதி

(D) அம் + சில + ஓதி

(E) விடை தெரியவில்லை

168. பின்வரும் சொல்லின் சரியான பிரித்தெழுதும் முறையை எடுத்தெழுதுக.

ஊன்பொதியவிழா

(A) ஊன் + பொதிய + விழா

(B) ஊன்பொதிய + விழா

(C) ஊன் + பொதி + விழா

(D) ஊன் + பொதி + அவிழா

(E) விடை தெரியவில்லை

Adda247 GET IT ON Google Play

169. எழுத்துவகை அறிந்து பொருத்துக :

(a)	இயல்	1.	உயிர் முதல் உயிரீறு
(b)	புதிது	2.	உயிர் முதல் மெய்யீறு
(c)	ஆணி	3.	மெய்ம்முதல் மெய்யீறு
(d)	வரம்	4.	மெய்ம்முதல் உயிரீறு

	(a)	(b)	(c)	(d)
(A)	2	4	1	3
(B)	3	2	1	4
(C)	1	3	4	2
(D)	1	4	2	3

(E) விடை தெரியவில்லை

170. தமிழ்ச் சொல்லாராய்ச்சியில் உச்சம் தொட்டவர்

(A) கால்டுவெல்
(B) தேவநேயப் பாவாணர்
(C) ம.பொ.சி
(D) உ.வே.சா
(E) விடை தெரியவில்லை

171. உ.வே.சா. அவர்கள் தனது வாழ்க்கை வரலாற்றைத் தொடராக எழுதிய இதழ் எது?

(A) துக்ளக்
(B) குமுதம்
(C) கல்கண்டு
(D) ஆனந்த விகடன்
(E) விடை தெரியவில்லை

172. தமது தமிழ்க் கட்டுரையின் வழியாக தமிழை 'உயர்தனிச் செம்மொழி' என்று பெருமைப்படுத்தியவர்.

(A) வ.சுப. மாணிக்கனார்
(B) தேவநேயப் பாவாணர்
(C) மா. இராசமாணிக்கனார்
(D) பரிதிமாற் கலைஞர்
(E) விடை தெரியவில்லை

Adda247 GET IT ON Google Play

173. வழக்குரைஞராகப் பணியாற்றிய தமிழ்க் கவிஞர்

(A) சிற்பி
(B) மு.மேத்தா
(C) ந. பிச்சமூர்த்தி
(D) சுரதா
(E) விடை தெரியவில்லை

174. பொருத்துக :

(a)	காந்தியக் கவிஞர்	1.	சுரதா
(b)	உவமைக் கவிஞர்	2.	நாமக்கல் கவிஞர்
(c)	மக்கள் கவிஞர்	3.	வாணிதாசன்
(d)	கவிஞரேறு	4.	பட்டுக்கோட்டை

	(a)	(b)	(c)	(d)
(A)	2	1	4	3
(B)	4	3	2	1
(C)	3	4	1	2
(D)	1	2	3	4

(E) விடை தெரியவில்லை

175. "பிசிராந்தையார்" எனும் நாடக நூலுக்காக சாகித்திய அகாதெமி விருது பெற்றவர்

(A) பாவேந்தர் பாரதிதாசன்
(B) கவிஞர் வாணிதாசன்
(C) கவியரசர் கண்ணதாசன்
(D) கவிஞர் முடியரசன்
(E) விடை தெரியவில்லை

176. "உணவு, உடை, அடிப்படைத் தேவை – அந்தத் தேவையைப் பூர்த்தி செய்தானதும் முதல் இடம் புத்தகச்சாலைக்குத் தரப்பட வேண்டும்" என்று கூறியவர்

(A) ஆபிரகாம் லிங்கன்
(B) அறிஞர் அண்ணா
(C) விவேகானந்தர்
(D) கதே
(E) விடை தெரியவில்லை

Adda247 GET IT ON Google Play

177. "மாந்தன் தோற்றமும் தமிழர் மரபும்" என்னும் தலைப்பில் உலகத்தமிழ் மாநாட்டில் சொற்பொழிவாற்றியவர்

(A) பாவலரேறு பெருஞ்சித்திரனார்

(B) பரிதிமாற் கலைஞர்

(C) தேவநேயப் பாவாணர்

(D) சோமசுந்தர பாரதியார்

(E) விடை தெரியவில்லை

178. "சோழநாட்டை ஊட்டி வளர்ப்பது காவிரியாறு. அந்நதியின் பெருமையாலேயே சோழவள நாடு சோறுடைத்து என்று கவிகள் புகழ்வாராயினர்" என்று உரை நிகழ்த்தியவர்

(A) திரு.வி. கலியாண சுந்தரனார்

(B) பேரறிஞர் அண்ணா

(C) காமராசர்

(D) ரா.பி. சேதுப்பிள்ளை

(E) விடை தெரியவில்லை

Adda247 GET IT ON Google Play

179. கூற்று 1 : சங்க இலக்கியத்தின் மொத்த அடிகள் 26,350.

கூற்று 2 : உலக இலக்கியங்களுள் முதன்மை பெற்றுள்ளவை சங்க இலக்கியங்கள்.

கூற்று 3 : விரிவாக உருவாக்கப்பட்ட இலக்கியங்கள் உலகின் வேறுமொழிகளிலும் உள்ளன.

(A) கூற்று 1, 2 சரி, 3 தவறு
(B) கூற்று 3, 2 சரி, 1 தவறு
(C) கூற்று 1, 2 தவறு, 3 சரி
(D) கூற்று 2, 3 தவறு, 1 சரி
(E) விடை தெரியவில்லை

180. மேடைப்பேச்சு எத்தனை நடைகளை கொண்டமைவதாகக் கூறப்படுகின்றது?

(A) மூவகை
(B) ஐவகை
(C) நான்கு
(D) ஏழு
(E) விடை தெரியவில்லை

181. தமிழ்ச்சிறுகதையில் 'மணிக் கொடி காலம்' எந்த தலைமுறையைச் சார்ந்தது?

(A) முதல் தலைமுறை
(B) இரண்டாம் தலைமுறை
(C) மூன்றாம் தலைமுறை
(D) நான்காம் தலைமுறை
(E) விடை தெரியவில்லை

182. கரகாட்டத்தின் துணையாட்டமாக ஆடப்படும் ஆட்டம் எது?

(A) மயிலாட்டம்
(B) காவடியாட்டம்
(C) ஒயிலாட்டம்
(D) தேவராட்டம்
(E) விடை தெரியவில்லை

Adda247 GET IT ON Google Play

183. கீழ்க்கண்டவற்றுள் திரு.வி.க. எழுதாத நூல்

(A) சைவத்திறவு
(B) நாயன்மார் வரலாறு
(C) மனுமுறை கண்ட வாசகம்
(D) தமிழ்ச்சோலை
(E) விடை தெரியவில்லை

184. 'விளக்குகள் பல தந்த ஒளி' என்னும் நூலை இயற்றியவர்

(A) ஜவஹர்லால் நேரு
(B) லிலியன் வாட்சன்
(C) கீட்ஸ்
(D) வோர்ட்ஸ் வொர்த்
(E) விடை தெரியவில்லை

185. உலகளாவிய தமிழர்கள் – சிறப்பும் பெருமையும் புலம்பெயர்ந்த தமிழர்கள் பற்றிய முதல் புதினம்

(A) மண்ணும் மக்களும்
(B) புயலிலே ஒரு தோணி
(C) கடற்புரத்தில்
(D) தீவுக்கரை
(E) விடை தெரியவில்லை

186. 'தமிழ் நாடகக்கலையின் பெர்னாட்ஷா' என்று அறிஞர் அண்ணா யாரால் பாராட்டப் பெற்றார்?

(A) திரு.வி. கலியாண சுந்தரனார்
(B) கலைஞர் கருணாநிதி
(C) கல்கி
(D) மு. வரதராசனார்
(E) விடை தெரியவில்லை

Adda247 GET IT ON Google Play

187. புறப்பொருள் திணையின் பெயரைத் தாங்கிய நீதிநூல் எது?

(A) நாலடியார்
(B) முதுமொழிக்காஞ்சி
(C) ஏலாதி
(D) பழமொழி
(E) விடை தெரியவில்லை

188. வெண்குடை – இலக்கணக் குறிப்பு தருக.

(A) ஆகுபெயர்
(B) வினைத்தொகை
(C) தொழிற்பெயர்
(D) பண்புத்தொகை
(E) விடை தெரியவில்லை

189. திரிகடுகம் என்ற நூலின் ஆசிரியர் ————.

(A) கணிமேதாவியார்
(B) கம்பர்
(C) நல்லாதனார்
(D) இளங்கோவடிகள்
(E) விடை தெரியவில்லை

190. சிருங்கிபேரம் நகரில் வாழும் தலைவன் யார்?

(A) நந்திவர்மன்
(B) குகன்
(C) அப்பூதியடிகள்
(D) சிபி
(E) விடை தெரியவில்லை

191. 'அனகன்' என்ற சொல் யாரைக் குறிப்பதாகும்?

(A) வீடணன்
(B) இராமன்
(C) சுக்ரீவன்
(D) குகன்
(E) விடை தெரியவில்லை

Adda247 GET IT ON Google Play

192. யாழின் வகைகள் யாவை?

(A) 4
(B) 5
(C) 6
(D) 7
(E) விடை தெரியவில்லை

193. "குடிமக்கள் காப்பியம்" – எனப்படுவது ————

(A) சிலப்பதிகாரம்
(B) மணிமேகலை
(C) சீவக சிந்தாமணி
(D) வளையாபதி
(E) விடை தெரியவில்லை

194. 'போருழந் தெடுத்த ஆரெயில் நெடுங்கொடி
'வாரல்' என்பனபோல் மறித்துக்கை காட்ட'
– இப்பாடலில் பயின்று வரும் அணி

(A) தீவக அணி
(B) வஞ்சப்புகழ்ச்சி அணி
(C) தற்குறிப்பேற்ற அணி
(D) உவமையணி
(E) விடை தெரியவில்லை

195. உமறுப்புலவர் எழுதிய வேறு நூல்

(A) திணைமாலை
(B) முதுமொழிமாலை
(C) கார்நாற்பது
(D) இனியவை நாற்பது
(E) விடை தெரியவில்லை

196. பெருமாள் திருமொழியைப் பாடியவர் யார்?

(A) நம்மாழ்வார்
(B) பெரியாழ்வார்
(C) ஆண்டாள்
(D) குலசேகராழ்வார்
(E) விடை தெரியவில்லை

Adda247 GET IT ON Google Play

197. இரட்டுற மொழிதல் அணியின் வேறு பெயர் ————

(A) உவமை அணி
(B) சிலேடை அணி
(C) உருவக அணி
(D) தற்குறிப்பேற்ற அணி
(E) விடை தெரியவில்லை

198. மனோன்மணீயத்தில் வரும் கிளைக் கதை எது?

(A) சிவகாமியின் சரிதம்
(B) சிவகாமியின் செல்வன்
(C) சிவகாமியின் வரலாறு
(D) சிவகாமியின் சபதம்
(E) விடை தெரியவில்லை

199. இரகசிய வழி என்ற நூலைத் தழுவி சுந்தரனார் மனோன்மணீயம் நாடகத்தை எழுதிய ஆண்டு ————.

(A) 1891
(B) 1881
(C) 1871
(D) 1901
(E) விடை தெரியவில்லை

Adda247

200. 'உலகம் நிலையற்றது' எனப் பாடிய சித்தர்

(A) இடைக்காட்டுச் சித்தர்
(B) குதம்பைச் சித்தர்
(C) பட்டினத்தார்
(D) சிவவாக்கியர்
(E) விடை தெரியவில்லை

———————

Adda247 GET IT ON Google Play

SPACE FOR ROUGH WORK

Adda247

Adda247 GET IT ON Google Play

SPACE FOR ROUGH WORK

Adda247

Adda247 GET IT ON Google Play

SPACE FOR ROUGH WORK

Adda247

Adda247 GET IT ON Google Play

SPACE FOR ROUGH WORK

Adda247

Adda247 GET IT ON Google Play

CCSE2T/2024

Register Number | | | | | | | | | | |

2024

GENERAL STUDIES (Degree Standard) WITH GENERAL TAMIL (SSLC Standard)

This booklet contains

Part-A (GENERAL STUDIES) and Part-B (GENERAL TAMIL)

Duration : Three Hours] **[Total Marks : 300**

Read the following instructions carefully before you begin to answer the questions.

IMPORTANT INSTRUCTIONS

1. You will be supplied with this question booklet 15 minutes prior to the commencement of the examination.
2. This question booklet contains **200** questions. You should not remove or tear off any sheet from this question booklet.
3. An OMR answer sheet will be supplied to you separately by the room invigilator to shade the answers. Instructions regarding filling of answers etc., which are to be followed mandatorily, are provided in the answer sheet and in the memorandum of admission (Hall Ticket).
4. Answer all the questions. All questions carry equal marks.
5. Before shading the Question Booklet Series Number in the OMR answer sheet and answering the questions, you shall check whether all the questions are printed serially and ensure that there are no blank pages in the question booklet. If any defect is noticed in the question booklet, it shall be reported to the invigilator within ten minutes before the commencement of the examination and candidate must get it replaced with another complete question booklet. If the defect is reported after the commencement of the examination, it will not be replaced.
6. You must write your register number in the space provided on the top right side of this page. Do not write anything else on the question booklet.
7. Each question comprises five responses (answers) : i.e. (A), (B), (C), (D) and (E). You have to select ONLY ONE correct answer from (A) or (B) or (C) or (D) and shade the same in your answer sheet. If you feel that there are more than one correct answer, shade the one which you consider the best. **If you do not know the answer, you have to mandatorily shade (E).** In any case, you should choose ONLY ONE answer for each question. If you shade more than one answer for a question, it will be treated as a wrong answer even if one of the answers shaded by you happens to be correct.
8. You should not make any marking in the question booklet except in the space provided at the last pages of the question booklet, which can be used for rough work. This instruction should be strictly adhered to.
9. For questions in Sl. Nos. 1 to 100 (Part-A), English version is final.
10. You are not allowed to take this question booklet and the answer sheet out of the examination room during the time of the examination.
11. After the examination is over, you must handover your answer sheet to the invigilator and You are allowed to take the question booklet with you.
12. Invalidation of Answer Sheet :-
    1) The Question Booklet Number should be written and the corresponding bubbles should be shaded. The Question Booklet Number shaded by the candidate in the bubble will be treated as final. The OMR Answer Sheet will be invalidated even if correct Question Booklet Number is written but the bubbles for Question Booklet Number are either not shaded or shaded.
       - incorrectly
       - improperly
       - in multiple
       - out of question booklet number series printed (i.e. not in range of question booklet number series)
       - one or more bubble left blank
       - other number than the one printed in Question Booklet supplied to you.
    2) Answer Sheet will be invalidated if other than black ink ball point pen is used for shading.
13. Deduction of Marks :-
    - If the Question Booklet Number is not written or partially written in the space provided, five marks will be deducted from the total marks obtained by the candidate.
14. Failure to comply with any of the above instructions will render you liable for such action as the Commission may decide at their discretion.

β

SEAI