Adda247 GET IT ON Google Play

வினாத்தொகுப்பு எண் :
22166409

CCSE4GT/2024

பதிவு எண்.

2024

பொதுத் தமிழும் (பத்தாம் வகுப்புத் தரம்), பொது அறிவும் (பத்தாம் வகுப்புத் தரம்)

இந்த வினாப்புத்தகம்

பகுதி–அ (தமிழ் தகுதி & மதிப்பீட்டுத் தேர்வு) மற்றும் பகுதி-ஆ-வினை (பொது அறிவு) உள்ளடக்கியது

கால அளவு : மூன்று மணி நேரம்] [மொத்த மதிப்பெண்கள் : 300

வினாக்களுக்கு விடையளிக்கும் முன் கீழ்க்கண்ட அறிவுரைகளைக் கவனமாகப் படிக்கவும்

முக்கிய அறிவுரைகள்

1. இந்த வினாத்தொகுப்பு, தேர்வு தொடங்குவதற்கு 15 நிமிடங்களுக்கு முன்னதாக உங்களுக்கு வழங்கப்படும்.
2. இந்த வினாத்தொகுப்பு, 200 வினாக்களைக் கொண்டுள்ளது.
3. இவ்வினாத்தொகுப்பு எண்ணை OMR விடைத்தாளில் எழுதி, விடையளிக்கத் தொடங்கும் முன்பு, இவ்வினாத்தொகுப்பில் அனைத்து வினாக்களும் வரிசையாக அச்சிடப்பட்டுள்ளனவா என்பதையும், இடையில் வெற்றுத்தாட்கள் எவையும் இல்லை என்பதையும் உறுதி செய்து கொள்ளவும். **வினாத்தொகுப்பில் ஏதேனும் குறைபாடு இருப்பின், தேர்வர் அதனை தேர்வு தொடங்குவதற்கு பத்து நிமிடங்களுக்கு முன்னதாக அறைக்கண்காணிப்பாளரிடம் தெரிவித்து, சரியாக உள்ள வேறொரு முழுமையான வினாத்தொகுப்பினை கட்டாயம் பெற்றுக்கொள்ள வேண்டும். தேர்வு தொடங்கிய பின்பு இது குறித்து முறையிட்டால் வினாத்தொகுப்பு மாற்றித் தரப்படமாட்டாது.**
4. அனைத்து வினாக்களுக்கும் விடையளிக்க வேண்டும். அனைத்து வினாக்களும் சமமான மதிப்பெண்கள் கொண்டவை.
5. உங்களுடைய பதிவு எண்ணை இந்தப் பக்கத்தின் வலது மேல் மூலையில் அதற்கென கொடுக்கப்பட்டுள்ள இடத்தில் நீங்கள் எழுத வேண்டும். வேறு எதையும் வினாத்தொகுப்பில் எழுதக்கூடாது.
6. விடைகளை குறிப்பதற்கு OMR விடைத்தாள் ஒன்று அறைக்கண்காணிப்பாளரால் உங்களுக்கு வழங்கப்படும். விடைகளைக் குறிப்பது உள்ளிட்ட அவசியம் பின்பற்றப்பட வேண்டிய அறிவுரைகள் விடைத்தாளிலும், தேர்வுக்கூட அனுமதிச் சீட்டிலும் வழங்கப்பட்டுள்ளன.
7. **விடைத்தாள் செல்லாததாக்கப்படுதல்**
   1) வினாத்தொகுப்பு எண்ணை விடைத்தாளில் அதற்குரிய இடத்தில் சரியாக எழுதி அதற்குரிய வட்டங்களை நிரப்ப வேண்டும். நீங்கள் எந்த வட்டங்களை நிரப்பியுள்ளீர்களோ அதுவே இறுதியானதாகும். வினாத்தொகுப்பு எண் சரியாக எழுதப்பட்டிருந்து, அதற்குரிய வட்டங்கள் நிரப்பாமல் விடப்பட்டிருந்தாலோ அல்லது கீழ்கண்டவாறு நிரப்பப்பட்டிருந்தாலோ விடைத்தாள் செல்லாததாக்கப்படும்.
      - தவறாக நிரப்பப்பட்டிருந்தால்
      - முறையற்று நிரப்பப்பட்டிருந்தால்
      - ஒன்றுக்கு மேற்பட்ட வட்டங்கள் நிரப்பப்பட்டிருந்தால்
      - வழங்கப்பட்ட வினாத்தாள் வரிசையின் வரம்பிற்கு உட்படாத வினாத்தாள் வரிசை எண் நிரப்பப்பட்டிருந்தால்
      - ஒன்று அல்லது அதற்கு மேற்பட்ட வட்டங்கள் நிரப்பப்படாமல் விடப்பட்டிருந்தால்
      - உங்களுக்கு வழங்கப்பட்ட வினாத்தொகுப்பில் அச்சிடப்படாத வேறு எண்களை வினாத்தொகுப்பிற்கான வட்டங்களில் நிரப்பப்பட்டிருந்தால்
   2) கருமைநிற மை கொண்ட பந்துமுனைப் பேனா (Black Ink Ball Point Pen) தவிர வேறு பேனா உபயோகப்படுத்தி OMR விடைத்தாள் நிரப்பப்பட்டிருப்பின் அவ்விடைத்தாள் செல்லாததாக்கப்படும்.
8. **மதிப்பெண்கள் குறைக்கப்படுதல்**
   - வினாத்தொகுப்பு எண் எழுதுவதற்கு வழங்கப்பட்ட கட்டங்களில் வினாத்தொகுப்பு எண் எழுதப்படாமலோ அல்லது பகுதியளவு எழுதப்பட்டிருந்தாலோ விண்ணப்பதாரர் பெற்ற மொத்த மதிப்பெண்களிலிருந்து ஐந்து மதிப்பெண்கள் குறைக்கப்படும்.
9. ஒவ்வொரு வினாவும் (A), (B), (C), (D) மற்றும் (E) என ஐந்து பதில்களை (விடைகள்) கொண்டுள்ளது. நீங்கள் (A) அல்லது (B) அல்லது (C) அல்லது (D) இவைகளில் ஒரே ஒரு சரியான விடையைத் தெரிவு செய்து விடைத்தாளில் குறித்துக்காட்ட வேண்டும். ஒரு கேள்விக்கு ஒன்றுக்கு மேற்பட்ட சரியான விடை இருப்பதாக நீங்கள் கருதினால், அவற்றுள் மிகச்சரியானது என நீங்கள் எதைக் கருதுகிறீர்களோ அந்த விடையை விடைத்தாளில் குறித்துக்காட்ட வேண்டும். **உங்களுக்கு விடை தெரியவில்லை எனில், நீங்கள் (E) என்பதை அவசியம் நிரப்ப வேண்டும்.** எப்படியாயினும், ஒரு கேள்விக்கு ஒரே ஒரு விடை தான் தேர்ந்தெடுக்க வேண்டும். நீங்கள் ஒரு கேள்விக்கு ஒன்றுக்கு மேற்பட்ட விடையினை அளித்தால், அவற்றுள் ஒரு விடை சரியானதாக இருந்தாலும் அந்த விடை தவறானதாகவே கருதப்படும்.
10. நீங்கள் வினாத்தொகுப்பின் எந்தப்பக்கத்தையும் நீக்கவோ அல்லது கிழிக்கவோ கூடாது. தேர்வு நேரத்தில் இந்த வினாத்தொகுப்பினையோ அல்லது விடைத்தாளையோ தேர்வு அறையைவிட்டு வெளியில் எடுத்துச் செல்லக்கூடாது. தேர்வு முடிந்தபின் நீங்கள் உங்களுடைய விடைத்தாளை கண்காணிப்பாளரிடம் ஒப்படைத்துவிட்டுச் செல்ல வேண்டும். இவ்வினாத்தொகுப்பினை தேர்வு முடிந்த பின்னர் மட்டுமே நீங்கள் எடுத்துச் செல்ல அனுமதிக்கப்படுவீர்கள்.
11. **வினாத்தொகுப்பின் எந்த இடத்திலும் எந்தவிதக் குறிப்புகளையும் எழுதக்கூடாது. குறிப்புகள் எழுதிப்பார்ப்பதற்கு வினாத்தொகுப்பின் கடைசிப்பக்கத்திற்கு முன் உள்ள "Space for Rough Work" பக்கங்களை பயன்படுத்திக் கொள்ளலாம். இந்த அறிவுரை கண்டிப்பாக பின்பற்றப்பட வேண்டும்.**
12. வினா வரிசை எண்கள். 101 முதல் 200 வரை (பகுதி-ஆ), ஆங்கில வடிவே இறுதியானது.
13. நீங்கள் மேற்கண்ட அறிவுரைகளில் எவற்றையாவது பின்பற்றத் தவறினால் தேர்வாணையம் விருப்புரிமையின் அடிப்படையில் எடுக்கும் நடவடிக்கைகளுக்கு உள்ளாக நேரிடும் என அறிவுறுத்தப்படுகிறது.

ENGLISH VERSION OF THE ABOVE INSTRUCTIONS ARE PROVIDED ON THE BACKSIDE OF THIS BOOKLET

SEAL

←

[Turn over

Test Prime

ALL EXAMS, ONE SUBSCRIPTION

70,000+ Mock Tests

Personalised Report Card

Unlimited Re-Attempt

600+ Exam Covered

Previous Year Papers

500% Refund

IBPS

NABARD

INDIAN RAILWAYS

ATTEMPT FREE MOCK NOW

Adda247 GET IT ON Google Play

SPACE FOR ROUGH WORK

Adda247 GET IT ON Google Play

பகுதி-அ (தமிழ் தகுதி மற்றும் மதிப்பீட்டுத் தேர்வு)

Part-A (Tamil Eligibility-Cum-Scoring test)

வினாக்கள் : 1–100 **மொத்த மதிப்பெண்கள் : 150**

Questions : 1–100 **Total Marks : 150**

1. 'வா' என்ற வேர்ச்சொல்லின் வினைமுற்று

(A) வந்தாள்
(B) வந்த
(C) வந்து
(D) வந்தவர்
(E) விடை தெரியவில்லை

2. இராமன் வந்தான் – எவ்வகைத் தொடர் என அறிந்து எழுது.

(A) வினைமுற்றுத் தொடர்
(B) எழுவாய்த் தொடர்
(C) பெயரெச்சத் தொடர்
(D) வினையெச்சத் தொடர்
(E) விடை தெரியவில்லை

3. ஓர் அடியுள் முதல், மூன்று, நாலாம் சீர்களில் முதலெழுத்து அளவொத்து நிற்க, இரண்டாம் எழுத்து ஒன்றிவரத் தொடுப்பது ———————— எதுகை ஆகும்.

(A) கூழை எதுகை
(B) கீழ்க்கதுவாய் எதுகை
(C) ஒரூஉ எதுகை
(D) மேற்கதுவாய் எதுகை
(E) விடை தெரியவில்லை

Adda247 GET IT ON Google Play

4. இச்சொல்லின் பொருள்

நனந்தலை உலகம்

(A) அகன்ற உலகம்
(B) நீர் சூழ் உலகம்
(C) மலை சூழ் உலகம்
(D) மழை தரும் உலகம்
(E) விடை தெரியவில்லை

5. பழமொழியினை நிறைவு செய்க.

மரத்தை இலை காக்கும்

(A) மானத்தை மழை காக்கும்
(B) பயிரை குணம் காக்கும்
(C) மானத்தைப் பணம் காக்கும்
(D) உயிரைச் சொல் காக்கும்
(E) விடை தெரியவில்லை

6. மோனைச் சொல்லைக் கண்டறி.

நந்தவனம் கண் திறந்து
நற்றமிழ்ப் பூ எடுத்து
பண்ணோடு பாட்டிசைத்துப்
பார் போற்ற வந்தாயோ!

(A) கண் – பண்ணோடு
(B) நந்தவனம் – நற்றமிழ்
(C) பண்ணோடு – வந்தாயோ
(D) திறந்து – நற்றமிழ்
(E) விடை தெரியவில்லை

7. பொருத்தமான பொருளைத் தேர்வு செய்க.

'நெல்லிக்காய் மூட்டையைக் கொட்டினார் போல'

(A) பயனற்ற செயல்
(B) தற்செயல் நிகழ்வு
(C) தடையின்றி மிகுதியாக
(D) ஒற்றுமையின்மை
(E) விடை தெரியவில்லை

Adda247 GET IT ON Google Play

8. விடைக்கேற்ற வினா அமைக்க.

மீனாட்சி சுந்தரனார் தல புராணங்களைப் பாடுவதில் சிறந்தவர்.

(A) தல புராணங்கள் என்றால் என்ன?

(B) தல புராணங்கள் எத்தனை வகைப்படும்?

(C) மீனாட்சி சுந்தரனார் தல புராணங்களை எப்படி பாடினார்?

(D) தல புராணங்களைப் பாடுவதில் சிறந்தவர் யார்?

(E) விடை தெரியவில்லை

9. செந்தமிழ் – இலக்கணக் குறிப்பு தருக.

(A) ஒன்றன் பால் வினைமுற்று விகுதி

(B) இரண்டாம் வேற்றுமைத் தொகை

(C) பண்புத் தொகை

(D) வினைத் தொகை

(E) விடை தெரியவில்லை

10. 'காவ்ய தரிசனம்' எனும் வடமொழி நூலின் தமிழ் நூலாக அமைந்தது.

(A) மாறனலங்காரம்

(B) தண்டியலங்காரம்

(C) திவாகர நிகண்டு

(D) பிங்கல நிகண்டு

(E) விடை தெரியவில்லை

11. சொற்களை ஒழுங்குப்படுத்தி சொற்றொடர் ஆக்குதல்.

(A) வேந்தர்சேர்ந்து ஒழுகுவார் இகல்

(B) இகல்வேந்தர் சேர்ந்துஒழுகு வார்

(C) இகல்சேர்ந்து வேந்தர்வார் ஒழுகு

(D) வேந்தர்சேர்ந்து இகல்வார் ஒழுகு

(E) விடை தெரியவில்லை

Adda247 GET IT ON Google Play

12. மரபுப் பிழைகளை நீக்கி எழுதுக.

இல்லத்தின் அருகே புதிதாகக் கூரை போட்டனர்

(A) கூரை வேய்ந்தனர்
(B) கூரை முடைந்தனர்
(C) கூரை செய்தனர்
(D) கூரை வனைந்தார்
(E) விடை தெரியவில்லை

13. பொருந்தாச் சொல்லைக் கண்டறிக.

(A) செப்பல் ஓசை
(B) துள்ளல் ஓசை
(C) அகவல் ஓசை
(D) ஓங்கல் ஓசை
(E) விடை தெரியவில்லை

14. எதிர்ச்சொல் அறிதல் :

ஊக்கம்

(A) ஆர்வம்
(B) உற்சாகம்
(C) சோர்வு
(D) தெளிவு
(E) விடை தெரியவில்லை

15. பிரித்து எழுதுக :

'நீளுழைப்பு' என்பதைப் பிரித்து எழுதுக.

(A) நீளு + உழைப்பு
(B) நீண் + உழைப்பு
(C) நீண்ட + உழைப்பு
(D) நீள் + உழைப்பு
(E) விடை தெரியவில்லை

Adda247 GET IT ON Google Play

16. படமாடக் கோயில் பகவற்கு ஒன்று ஈயில்
நடமாடக் கோயில் நம்பர்க்கு அங்குஆகா
நடமாடக் கோயில் நம்பர்க்கு ஒன்று ஈயில்
படமாடக் கோயில் பகவற்கு அதுஆமே.

– இப்பாடலில் பயின்று வந்துள்ள மோனை ————————

(A) இணை மோனை
(B) ஒரூஉ மோனை
(C) பொழிப்பு மோனை
(D) கூழை மோனை
(E) விடை தெரியவில்லை

17. எவ்வகை வாக்கியம் என அறிக.
பூக்களைப் பறிக்காதீர்

(A) செய்தி வாக்கியம்
(B) கட்டளை வாக்கியம்
(C) வினா வாக்கியம்
(D) பிறவினை வாக்கியம்
(E) விடை தெரியவில்லை

18. இமிழிசை – இலக்கணக் குறிப்பு அறிக.

(A) பண்புத் தொகை
(B) வினைத் தொகை
(C) வினையாலணையும் பெயர்
(D) வினைமுற்று
(E) விடை தெரியவில்லை

19. மல்லிகை சூடினாள் என்பது

(A) பண்பாகு பெயர்
(B) தொழிலாகு பெயர்
(C) பொருளாகு பெயர்
(D) காலவாகு பெயர்
(E) விடை தெரியவில்லை

Adda247 GET IT ON Google Play

20. பயனில்லாத களர்நிலத்திற்கு ஒப்பானவர்கள்

(A) வலிமையற்றவர்
(B) கல்லாதவர்
(C) ஒழுக்கமற்றவர்
(D) அன்பில்லாதவர்
(E) விடை தெரியவில்லை

21. திருக்குறளின் வழியில் துன்பப்படுபவர்

(A) தீக்காயம் பட்டவர்
(B) தீயினால் சுட்டவர்
(C) பொருளைக் காக்காதவர்
(D) நாவைக் காக்காதவர்
(E) விடை தெரியவில்லை

22. நச்சப் படாதவன் செல்வம் நடுஊருள்
நச்சு மரம்பழுத் தற்று
– இக்குறளில் இடம்பெற்றுள்ள அணி யாது?

(A) உவமையணி
(B) பிறிதுமொழிதல் அணி
(C) வேற்றுமையணி
(D) தன்மையணி
(E) விடை தெரியவில்லை

23. கீழ்க்கண்டவற்றில் ஔவையார் இயற்றிய நூல்

(A) வெற்றி வேற்கை
(B) அருங்கலச்செப்பு
(C) நன்னெறி
(D) ஞானக்குறள்
(E) விடை தெரியவில்லை

Adda247 GET IT ON Google Play

24. கரைபொரு – இலக்கணக் குறிப்பு வரைக.

(A) ஆறாம் வேற்றுமை தொகை
(B) இரண்டாம் வேற்றுமை தொகை
(C) உவமைத் தொகை
(D) பண்புத் தொகை
(E) விடை தெரியவில்லை

25. புறநானூற்றின் சில பாடல்களை ஆங்கிலத்தில் மொழிபெயர்த்தவர் யார்?

(A) திரு. கால்டுவெல்
(B) திரு. ஜி.யு. போப்
(C) திரு. வீரமாமுனிவர்
(D) திரு. சீகன்பால்கு
(E) விடை தெரியவில்லை

26. "வலவன் ஏவா வானூர்தி" – எனும் பாடல் வரி இடம் பெற்ற நூல்

(A) அகநானூறு
(B) புறநானூறு
(C) ஐங்குறுநூறு
(D) குறுந்தொகை
(E) விடை தெரியவில்லை

27. புறநானூறு – இந்நூலை The Four Hundred Songs of War and Wisdom : An Anthology of poems from Classical Tamil, the Purananuru என்னும் தலைப்பில் மொழிபெயர்த்தவர்

(A) டாக்டர். கால்டுவெல்
(B) ஜி.யு. போப்
(C) பெர்சிவல் பாதிரியார்
(D) ஜார்ஜ் எல். ஹார்ட்
(E) விடை தெரியவில்லை

Adda247 GET IT ON Google Play

28. கிறிஸ்துவின் வருகையை அறிவித்த முன்னோடி

(A) அருளப்பன் (B) யோவான்

(C) சந்தாசாகிப் (D) சன்னியாசி

(E) விடை தெரியவில்லை

29. தேம்பாவணியின் பாட்டுடைத் தலைவன் யார்?

(A) இயேசு (B) மரியாள்

(C) யூதாஸ் (D) வளன்

(E) விடை தெரியவில்லை

30. முத்தொள்ளாயிரம் காட்டும் போர்க்களச் சிறப்புடைய நாடு

(A) தொண்டை நாடு (B) சேர நாடு

(C) பாண்டிய நாடு (D) சோழ நாடு

(E) விடை தெரியவில்லை

31. "சேரிமொழியாற் செவ்விதிற் கிளந்து
தேர்தல் வேண்டாது குறித்தது தோன்றிற்
புலனென மொழிப் புலனுணர்ந் தோரே" –
தொல்காப்பியரின் இவ்வடிகள் குறிப்பிடும் இலக்கியம்

(A) தூது (B) குறவஞ்சி

(C) கலம்பகம் (D) பள்ளு

(E) விடை தெரியவில்லை

32. சந்து இலக்கியம் (அ) வாயில் இலக்கியம் என்று அழைக்கப்படுவது

(A) பள்ளு (B) தூது

(C) குறவஞ்சி (D) கலம்பகம்

(E) விடை தெரியவில்லை

Adda247 GET IT ON Google Play

33. சங்க இலக்கியங்களில் 'கரகாட்டம்' எவ்வாறு அழைக்கப்படுகிறது?

(A) குடக்கூத்து

(B) தெருக்கூத்து

(C) சக்திக்கரகம்

(D) உடுக்கை ஆட்டம்

(E) விடை தெரியவில்லை

34. "யோக சமாதி உகந்தவர் சித்தரே" என்றவர்

(A) அகத்தியர்

(B) திருமூலர்

(C) கடுவெளிச் சித்தர்

(D) பாரதியார்

(E) விடை தெரியவில்லை

35. வெட்ட வெளியைக் கடவுளாக வழிபடுபவர்

(A) பாம்பாட்டிச் சித்தர்

(B) குதம்பைச் சித்தர்

(C) அழுகுணிச் சித்தர்

(D) கடுவெளிச் சித்தர்

(E) விடை தெரியவில்லை

Adda247 GET IT ON Google Play

36. 'புலமைப் பெருங்கடல்' என அழைக்கப் பெற்றவர்.

(A) உ.வே. சாமிநாதர்
(B) மு. வரதராசனார்
(C) வ.சுப. மாணிக்கனார்
(D) தெ.பொ. மீனாட்சி சுந்தரனார்
(E) விடை தெரியவில்லை

37. காந்தியடிகள் தமிழகம் வந்தபோதெல்லாம் அவரது மேடைப் பேச்சினை மொழிபெயர்த்தவர்.

(A) மு. வரதராசனார்
(B) ம.பொ. சிவஞானம்
(C) திரு.வி. கலியாணசுந்தரனார்
(D) சி.என். அண்ணாதுரை
(E) விடை தெரியவில்லை

38. தமிழ் வடமொழியின் மகளன்று; அது தனிக் குடும்பத்திற்கு உரிய மொழி; சமஸ்கிருதக் கலப்பின்றி அது தனித்தியங்கும் ஆற்றல் பெற்ற மொழி – எனக் கூறியவர்

(A) அகத்தியலிங்கம்
(B) ஹோக்கன்
(C) கால்டுவெல்
(D) பிரான்ஸிஸ் எல்லிஸ்
(E) விடை தெரியவில்லை

39. "தாதாசாகேப் பால்கே" விருது முதன்முதலில் தொடங்கப்பட்ட ஆண்டு எது?

(A) 1965
(B) 1969
(C) 1990
(D) 1996
(E) விடை தெரியவில்லை

40. "நாடகக்கலையை மீட்டெடுப்பதே தமது குறிக்கோள்" என்றவர்

(A) சங்கரதாசு சுவாமிகள்
(B) ந. முத்துசாமி
(C) பம்மல் சம்பந்த முதலியார்
(D) கோமல் சுவாமிநாதன்
(E) விடை தெரியவில்லை

Adda247 GET IT ON Google Play

41. ஆசியாவிலேயே மிகப் பழமையான நூலகம் என்ற புகழுக்குரியது

(A) அண்ணா நூற்றாண்டு நூலகம்

(B) திருவனந்தபுரம் நடுவண் நூலகம்

(C) கன்னிமாரா நூலகம்

(D) தஞ்சை சரசுவதி மகால் நூலகம்

(E) விடை தெரியவில்லை

42. மஞ்சட்கர்மாலைக்கு எளிய மருந்தாக இன்றும் பயன்பட்டு வரும் செடி

(A) கீழ்க்காய்நெல்லி

(B) கீழாநெல்லி

(C) கீழ்வாய்நெல்லி

(D) இவை மூன்றும்

(E) விடை தெரியவில்லை

43. உப்பளத் தொழிலாளர் உவர்ப்பு வாழ்க்கையைக் குறிக்கும் புதினம்.

(A) அலைவாய்க் கரையில்

(B) கரிப்பு மணிகள்

(C) ஒரு கடலோர கிராமம்

(D) சேற்றில் மனிதர்கள்

(E) விடை தெரியவில்லை

44. 'தினத்தந்தி' நாளிதழில் பணியாற்றிய தமிழ்ப் படைப்பாளர்

(A) மா. இராமலிங்கம்

(B) ப. சிங்காரம்

(C) ஜெயகாந்தன்

(D) பிச்சாமூர்த்தி

(E) விடை தெரியவில்லை

45. முத்துராமலிங்கத்தேவரை 'தேசியம் காத்த செம்மல்' என்று பாராட்டியவர் யார்?

(A) ப. ஜீவானந்தம்

(B) திரு.வி. கலியாணசுந்தரனார்

(C) காமராசர்

(D) அறிஞர். அண்ணா

(E) விடை தெரியவில்லை

Adda247 GET IT ON Google Play

46. உலகின் பல்வேறு பகுதிகளில் நடக்கும் நிகழ்வுகளைப் படமாகக் காட்டுவதற்கான பெயர்

(A) விளக்கப்படம்
(B) கருத்துப்படம்
(C) செய்திப்படம்
(D) பிரசாரப்படம்
(E) விடை தெரியவில்லை

47. தமிழ் மொழியில் நவீனக்கதை இலக்கியத்தினை தொடக்கத்திலேயே செழுமைப்படுத்தியவர்

(A) பி.எஸ். ராமையா
(B) கு.ப. ராஜகோபாலன்
(C) கல்கி
(D) புதுமைப்பித்தன்
(E) விடை தெரியவில்லை

48. தெருக்கூத்தைத் தமிழ்க்கலையின் முக்கிய அடையாளமாக உருவாக்கியவர்

(A) ந. முத்துசாமி
(B) கலாப்ரியா
(C) சுரதா
(D) பாவாணர்
(E) விடை தெரியவில்லை

49. காந்தியடிகள் பெற்றோரிடம் அன்பாக நடந்துக்கொள்ள காரணமாக அமைந்த நூல் எது?

(A) பகவத் கீதை
(B) அன்பு உள்ளம்
(C) அரிச்சந்திர் நாடகம்
(D) சிரவண பிதுர்பத்தி
(E) விடை தெரியவில்லை

Adda247 GET IT ON Google Play

50. பொருத்துக :

(a)	அலெக்சாண்டர் பெயின்	1.	குறியீடுகளை மின்னாற்றலுடன் அச்சிடுதல்
(b)	ஹாங்க் மாக்னஸ்கி	2.	இணைய வணிகம்
(c)	ஜான் – ஷெப்பர்டு பாரன்	3.	கணினி மூலம் தொலைநகல் எடுக்கும் இயந்திரம்
(d)	மைக்கேல் ஆல்ட்ரிச்	4.	தானியங்கிப் பண இயந்திரம்

	(a)	(b)	(c)	(d)
(A)	1	3	4	2
(B)	1	4	2	3
(C)	1	3	2	4
(D)	2	4	1	3

(E) விடை தெரியவில்லை

51. "தமிழ்ப் பதிப்புலகின் தலைமகன்" என்று போற்றப்படுபவர்.

(A) சச்சிதானந்தன்
(B) ஆறுமுகநாவலர்
(C) சி.வை. தாமோதரனார்
(D) உ.வே. சாமிநாதர்
(E) விடை தெரியவில்லை

52. கூற்று 1 : மாநகராட்சிக் கூட்டத்திற்குத் தலைமை வகித்தவர் இராஜாஜி.

கூற்று 2 : அக்கூட்டத்தில் "தலையைக் கொடுத்தேனும் தலைநகரைக் காப்போம்" என்று ம.பொ.சி. முழங்கினார்

(A) கூற்று 1 மட்டும் சரி
(B) கூற்று 2 மட்டும் சரி
(C) கூற்று 1ம் கூற்று 2ம் சரி
(D) இரு கூற்றுகளும் தவறு
(E) விடை தெரியவில்லை

53. திருச்சிராப்பள்ளிக்கு அருகில் அமைந்துள்ள அல்லூரில் "திருவள்ளுவர் தவச்சாலையை" அமைத்தவர்

(A) தேவநேயப்பாவாணர்
(B) இரா. இளங்குமரனார்
(C) ம.பொ. சிவஞானம்
(D) காயிதே மில்லத்
(E) விடை தெரியவில்லை

54. இராசராச சோழனுக்கு கோயில் கட்டவேண்டுமென்ற ஆர்வத்தைத் தூண்டிய கோயில் எது?

(A) இராமேஸ்வரம் கோயில்
(B) பல்லவ குடைவரைக் கோயில்
(C) மதுரை மீனாட்சி கோயில்
(D) இராசசிம்மேச்சுரம் கோயில்
(E) விடை தெரியவில்லை

Adda247 GET IT ON Google Play

55. குந்தி தின்றால் குன்றும் கரையும் என்னும் பழமொழி உணர்த்தும் பொருளை எழுது.

(A) பயனற்ற சொல்

(B) உழைக்காதவன் செல்வம் அழியும்

(C) எளிதில் மனதில் பதித்தல்

(D) தற்செயல் நிகழ்வு

(E) விடை தெரியவில்லை

56. அகர வரிசைப்படுத்துக.

இசைக் கருவிகளின் பெயர்களை அகர வரிசைப்படுத்துக.

படகம், தவில், கணப்பறை, உடுக்கை, நாகசுரம், மகுடி

(A) தவில், படகம், கணப்பறை, நாகசுரம், மகுடி, உடுக்கை

(B) உடுக்கை, கணப்பறை, தவில், நாகசுரம், படகம், மகுடி

(C) படகம், உடுக்கை, மகுடி, நாகசுரம், கணப்பறை, தவில்

(D) நாகசுரம், கணப்பறை, உடுக்கை, தவில், மகுடி, படகம்

(E) விடை தெரியவில்லை

Adda247 GET IT ON Google Play

57. "மனக்குரங்கு" என்னும் சொல்லிற்கு இலக்கணக் குறிப்புத் தருக.

(A) உருவகம்
(B) வினையெச்சம்
(C) உவமைத்தொகை
(D) உரிச்சொற்றொடர்
(E) விடை தெரியவில்லை

58. பொருந்தாச் சொல்லைக் கண்டறிக.

(A) கடல்
(B) ஆழி
(C) பரவை
(D) ஆறு
(E) விடை தெரியவில்லை

59. பிழை திருத்தம் செய்க.

(A) மயில் அலறும் குயில் கூவும் ஆந்தை அகவும்
(B) மயில் அகவும் குயில் அலறும் ஆந்தை கூவும்
(C) மயில் அகவும் குயில் கூவும் ஆந்தை அலறும்
(D) மயில் கூவும் குயில் அலறும் ஆந்தை அகவும்
(E) விடை தெரியவில்லை

60. பிழை திருத்தம் செய்க.

(A) வாழைப்பழத் தோல் சறுக்கி ஏழைக் கிழவன் வியாழக்கிழமை கீழே விழுந்தான்
(B) வாழைப்பழ தோல் சறுக்கி ஏழை கிழவன் வியாழக்கிழமை கீழே விழுந்தான்
(C) வாழைப்பழத் தோல் சறுக்கி ஏழைக் கிழவன் வியாழக்கிழமைக் கீழே விழுந்தான்
(D) வாழைப்பழத் தோல் சருக்கி ஏழைக் கிழவன் வியாழக்கிழமைக் கீழே விழுந்தான்
(E) விடை தெரியவில்லை

Adda247 GET IT ON Google Play

61. பிறவினைச் சொற்களைக் கண்டறிக.

(A) நனைந்தான், படித்தான்

(B) திருத்தினான், நனைந்தான்

(C) வருவித்தான், திருத்தினான்

(D) படித்தான், வருவித்தான்

(E) விடை தெரியவில்லை

62. பின்வரும் தொடரைக் கண்டறிக.

'பூங்குழலி யாழ் மீட்டினாள்'

(A) எதிர்மறைத் தொடர்

(B) செய்வினைத் தொடர்

(C) செயப்பாட்டு வினைத் தொடர்

(D) விழைவுத் தொடர்

(E) விடை தெரியவில்லை

63. விடைக்கேற்ற வினா அமைத்தல்.

வணிக அறிவியல் முதலீட்டைப் பெருக்குவதற்காகப் பொருள்களைக் கண்டுபிடிக்கிறது.

(A) வணிக அறிவியல் என்றால் என்ன?

(B) எத்தகைய முதலீட்டைப் பெருக்குவதற்காகப் பொருள்களைக் கண்டுபிடிக்கிறது?

(C) வணிக அறிவியல் முதலீட்டைப் பெறுவதற்கு பொருள்களை கண்டுபிடிக்கிறதா?

(D) எந்த முதலீட்டை பெருக்க வேண்டும்?

(E) விடை தெரியவில்லை

Adda247 GET IT ON Google Play

64. அகர வரிசைப்படுத்துக.

கேள்வர், பொளிக்கும், நசைஇ, போத்து, மஞ்ஞை, நல்குவர், சாவகர்

(A) கேள்வர், சாவகர், நல்குவர், நசைஇ, பொளிக்கும், மஞ்ஞை, போத்து
(B) சாவகர், நசைஇ, நல்குவர், கேள்வர், பொளிக்கும், மஞ்ஞை, போத்து
(C) கேள்வர், சாவகர், நசைஇ, நல்குவர், பொளிக்கும், போத்து, மஞ்ஞை
(D) கேள்வர், சாவகர், நல்குவர், நசைஇ, பொளிக்கும், போத்து, மஞ்ஞை
(E) விடை தெரியவில்லை

65. தா என்ற வேர்ச்சொல்லின் வினையாலணையும் பெயர் ————————

(A) தந்து
(B) தந்த
(C) தந்தது
(D) தந்தவர்
(E) விடை தெரியவில்லை

66. வேர்ச்சொல்லை தேர்வு செய்க.

மலர் வீட்டுக்குச் சென்றாள்.

(A) சென்ற
(B) செல்ல
(C) செல்
(D) சென்று
(E) விடை தெரியவில்லை

67. ஒலி வேறுபாடறிந்து சரியான பொருளை அறிதல்.

சூல், சூழ், சூள்

(A) கருப்பம், சுற்று, சபதம்
(B) சபதம், சுவர், தானியம்
(C) ஆலோசனை, ஆணை, வாயில்
(D) ஆணை, முற்றுகையிடு, சருமம்
(E) விடை தெரியவில்லை

68. பிழையற்ற தொடரைக் கண்டறிக.

(A) எங்களூரில் புலவர் ஒருவர் வாழ்ந்தார்
(B) எங்களூரில் புலவர் இருவர் வாழ்ந்தது
(C) எங்களூரில் பல புலவர்கள் வாழ்ந்தார்
(D) எங்களூரில் புலவர்கள் வாழ்ந்தாள்
(E) விடை தெரியவில்லை

Adda247 GET IT ON Google Play

69. கீழ்க்காணும் சொல்வழக்கினை வரிசைப்படுத்துக.

(I) நாகரிகம் கருதி மறைமுகமாகக் குறிப்பிடுதல் இடக்கரடக்கல்

(II) மங்கலமான சொற்களை மாற்றி மங்கலம் இல்லாச் சொற்களால் குறிப்பிடுதல் மங்கலம்

(III) ஒரு சொல்லுக்கு மாற்றாக வேறு சொல்லைப் பயன்படுத்தும் முறையே இடக்கரடக்கல், மங்கலம் ஆகியனவாகும்

(A) (I) சரி (II) சரி (III) தவறு

(B) (I) சரி (II) தவறு (III) சரி

(C) (I) சரி (II) தவறு (III) தவறு

(D) (I) தவறு (II) சரி (III) சரி

(E) விடை தெரியவில்லை

70. வெண்பா-வுக்குரிய ஓசை

(A) துள்ளல்

(B) தூங்கல்

(C) அகவல்

(D) செப்பல்

(E) விடை தெரியவில்லை

71. பொருத்தமான பொருளைத் தேர்வு செய்தல்.

(a)	முல்லைப்பாட்டு	1.	கண்ணதாசன்
(b)	காசிக்காண்டம்	2.	இளங்கோவடிகள்
(c)	சிலப்பதிகாரம்	3.	நப்பூதனார்
(d)	காலக்கணிதம்	4.	அதிவீரராமப்பாண்டியர்

	(a)	(b)	(c)	(d)
(A)	1	2	3	4
(B)	3	4	2	1
(C)	2	4	3	1
(D)	2	3	1	4

(E) விடை தெரியவில்லை

Adda247 GET IT ON Google Play

72. ஐ – எனும் ஓரெழுத்து ஒரு மொழியின் பொருள்

(A) அரசன்
(B) வீரன்
(C) ஒற்றன்
(D) தலைவன்
(E) விடை தெரியவில்லை

73. Fiction என்னும் சொல்லின் தமிழ்ச்சொல்

(A) வனைவு
(B) புனைவு
(C) புதுமை
(D) வளைவு
(E) விடை தெரியவில்லை

74. "கத்துங் குயிலோசை – சற்றே வந்து
காதிற் படவேணும்" – பாரதியார்.
இத்தொடரில் இடம்பெற்றுள்ள வழுவமைதியைக் குறிப்பிடுக.

(A) திணை வழுவமைதி
(B) பால் வழுவமைதி
(C) மரபு வழுவமைதி
(D) இட வழுவமைதி
(E) விடை தெரியவில்லை

75. மணிமொழிக்கோவை – அடைமொழியால் குறிக்கப்படும் நூல்கள்.

(A) நான்மணிக்கடிகை, முதுமொழிக்காஞ்சி, ஆசாரக்கோவை
(B) இன்னா நாற்பது, இனியவை நாற்பது, களவழி நாற்பது
(C) இன்னா நாற்பது, நாலடியார், நான்மணிக்கடிகை
(D) பழமொழி, ஏலாதி, ஆசாரக்கோவை
(E) விடை தெரியவில்லை

Adda247 GET IT ON Google Play

76. பதினெண் என்றால்

(A) 18 (B) 20

(C) 11 (D) 17

(E) விடை தெரியவில்லை

77. 'இனியவை நாற்பது' பாடலின் ஆசிரியர் யார்?

(A) நப்பசலையார் (B) பூதஞ்சேந்தனார்

(C) பூங்குன்றனார் (D) குடப்புலவியனார்

(E) விடை தெரியவில்லை

78. "பூவையும் குயில்களும் பொலங்கை வண்டரும்" – இவ்வடியில் பூவையும் என்பது _____ குறிக்கும்.

(A) மயில்கள் (B) பெண்கள்

(C) நாகணவாய்ப் பறவைகள் (D) மரங்கொத்திப் பறவைகள்

(E) விடை தெரியவில்லை

79. 'உத்தர காண்டம்' எழுதியவர்

(A) ஒட்டக்கூத்தர் (B) கம்பர்

(C) வில்லிபுத்தூரார் (D) புகழேந்தி

(E) விடை தெரியவில்லை

Adda247 GET IT ON Google Play

80. "பாடை மாக்கள்" என அழைக்கப்படுபவர்கள் யாவர்?

(A) சமயத் தத்துவவாதிகள்
(B) பல மொழி பேசும் மக்கள்
(C) படை வீரர்கள்
(D) வணிகர்கள்
(E) விடை தெரியவில்லை

81. பொருத்துக.

(a)	மணிமேகலை	1.	சேக்கிழார்
(b)	சிலப்பதிகாரம்	2.	சீத்தலைச்சாத்தனார்
(c)	பெரியபுராணம்	3.	பரஞ்சோதி முனிவர்
(d)	திருவிளையாடற் புராணம்	4.	இளங்கோவடிகள்

	(a)	(b)	(c)	(d)
(A)	3	4	1	2
(B)	2	4	1	3
(C)	2	1	4	3
(D)	1	2	3	4

(E) விடை தெரியவில்லை

82. 'முடிகெழு வேந்தர் மூவர்க்கும் உரியது' – என அழைக்கப்படும் காப்பியம் எது?

(A) கம்பராமாயணம்
(B) பெரியபுராணம்
(C) சீவகசிந்தாமணி
(D) சிலப்பதிகாரம்
(E) விடை தெரியவில்லை

83. "ஓங்கு தண்பணைசூழ் நீப வனத்தை நீத்து ஒரு போதேனும்" இவ்வடியில் நீப வனம் என்பது

(A) கடம்பவனம்
(B) உவவனம்
(C) பாலைவனம்
(D) மலர்வனம்
(E) விடை தெரியவில்லை

Adda247 GET IT ON Google Play

84. பாரதியார் பாடிய பாடல்களுள் ஒன்று

(A) குடும்ப விளக்கு

(B) மருமக்கள் வழி மாண்மியம்

(C) குயில் பாட்டு

(D) சீறாப்புராணம்

(E) விடை தெரியவில்லை

85. 'வாலெங்கே? நீண்டுஎழுந்த வல்லுகி ரெங்கே? நாலு
....'

எனத் தொடங்கும் இரட்டுறமொழிதல் பாடலின் ஆசிரியர் யார்?

(A) சொக்கநாதர் பலபட்டடையார்

(B) அழகிய சொக்கநாதர்

(C) கவி காளமேகம்

(D) குமரேசர்

(E) விடை தெரியவில்லை

86. சரியானதைக் கண்டறிக.

(I) மனோன்மணீயத்தின் கிளைக்கதை சிவகாமியின் சபதம்.

(II) நூலின் தொடக்கத்தில் கடவுள் வாழ்த்துடன் தமிழ்த்தாய் வாழ்த்தும் இடம் பெற்றுள்ளது.

(III) எளிய நடையில் வெண்பாவால் அமைந்தது.

(IV) மனோன்மணீயம் தமிழின் முதல் பா வடிவ நாடக நூல்.

(A) (I) மற்றும் (II)

(B) (I), (II) மற்றும் (III)

(C) (I), (II), (IV) சரி

(D) அனைத்தும் சரி

(E) விடை தெரியவில்லை

Adda247 GET IT ON Google Play

87. 'திருவிருத்தம்' என்ற நூலின் ஆசிரியர்

(A) நம்மாழ்வார்
(B) திருப்பாணாழ்வார்
(C) மதுரகவியாழ்வார்
(D) பேயாழ்வார்
(E) விடை தெரியவில்லை

88. 'திருக்கேதாரப்' பதிகத்தைப் பாடியவர் யார்?

(A) அப்பர்
(B) சம்பந்தர்
(C) சுந்தரர்
(D) மாணிக்கவாசகர்
(E) விடை தெரியவில்லை

89. மார்கழித் திங்களில் திருமால் கோயில்களிலும் வீடுகளிலும் ஓதப்படும் பாடல்

(A) திருப்பாவை
(B) திருவாய்மொழி
(C) நாச்சியார் திருமொழி
(D) தேவாரம்
(E) விடை தெரியவில்லை

90. 'தமிழ்ப் பெருங்காவலர்' என்ற சிறப்புப் பெயருக்குரியவர் யார்?

(A) மறைமலையடிகள்
(B) பேரா. தனிநாயகம்
(C) தேவநேயப்பாவாணர்
(D) உ.வே. சாமிநாதர்
(E) விடை தெரியவில்லை

Adda247 GET IT ON Google Play

91. 'திருக்குறள் மூலத்தை நேரடியாகப் படிக்க விரும்பியே தமிழ் பயிலத் தொடங்கினேன்' – என்று கூறியவர் யார்?

(A) அண்ணல் அம்பேத்கர்
(B) முனைவர். எமினோ
(C) காந்தியடிகள்
(D) ஜி.யு. போப்
(E) விடை தெரியவில்லை

92. தமிழக அரசின் பாவேந்தர் நினைவுப்பரிசினைப் பெற்ற முதற்பாவலர்.

(A) வாணிதாசன்
(B) உவமைக் கவிஞர் சுரதா
(C) மு. மேத்தா
(D) ஈரோடு தமிழன்பன்
(E) விடை தெரியவில்லை

93. 'பகுத்தறிவுக் கவிஞர்' என்று புகழப்படுபவர் யார்?

(A) கவியரசர் கண்ணதாசன்
(B) உடுமலை நாராயண் கவி
(C) கவிச்சக்கரவர்த்தி கம்பர்
(D) கவிவேந்தர் மு. மேத்தா
(E) விடை தெரியவில்லை

94. "வாழ்வினில் செம்மையைச் செய்பவள் நீயே" எனும் தமிழ்த்தாய் வாழ்த்துப்பாடலைப் பாடியவர்

(A) மகாகவி பாரதியார்
(B) கவிஞர் வாணிதாசன்
(C) பாவேந்தர் பாரதிதாசன்
(D) நாமக்கல் கவிஞர் வெ. இராமலிங்கம்
(E) விடை தெரியவில்லை

Adda247 GET IT ON Google Play

95. திருவரங்கத்தில் நாயக்க மன்னர் மற்றும் அவரது பட்டத்தரசியின் உருவங்கள் கம்பீரமாகக் காட்சியளிப்பது

(A) நாற்பது அடி உயரத்தில்

(B) அறுபது அடி உயரத்தில்

(C) ஆறு அடி உயரத்தில்

(D) நான்கு அடி உயரத்தில்

(E) விடை தெரியவில்லை

96. சரியானவற்றைப் பொருத்துக.

(a)	அக்ஷராப்பியாசம்	1.	தாழை மடல்
(b)	வித்தியாப்பியாசம்	2.	கல்விப் பயிற்சி
(c)	வித்தியாரம்பம்	3.	எழுத்துப் பயிற்சி
(d)	சீதாள பத்திரம்	4.	கல்வித் தொடக்கம்

	(a)	(b)	(c)	(d)
(A)	2	3	1	4
(B)	1	3	4	2
(C)	4	1	3	2
(D)	3	2	4	1

(E) விடை தெரியவில்லை

97. "எனக்கு வறுமையும் உண்டு; மனைவி மக்களும் உண்டு; அவற்றோடு மானமும் உண்டு" – என்று கூறிய தமிழறிஞர்

(A) மறைமலையடிகள்

(B) தேவநேயப்பாவாணர்

(C) ம.பொ. சிவஞானம்

(D) பரிதிமாற்கலைஞர்

(E) விடை தெரியவில்லை

Adda247 GET IT ON Google Play

98. படைப்பாளன் தன் கருத்துக்களை உணர்ச்சிகளோடு வெளிப்படுத்தும் வடிவம்

(A) நாடகம்

(B) கதை

(C) கவிதை

(D) கட்டுரை

(E) விடை தெரியவில்லை

99. தேர்ந்தெடுத்து எழுதுக.

'மக்கள் கவிஞர்' என்றழைக்கப்படுபவர் ————————,

'பகுத்தறிவுக் கவிராயர்' என்றழைக்கப்படுவர் ———————— முறையே,

(A) வாணிதாசன் – பெருஞ்சித்திரனார்

(B) பாரதியார் – கண்ணதாசன்

(C) ந. பிச்சமூர்த்தி – மு. மேத்தா

(D) பட்டுக்கோட்டை கல்யாணசுந்தரம் – உடுமலை நாராயண கவி

(E) விடை தெரியவில்லை

100. தவறான தொடரைத் தேர்ந்தெடுக்க.

(A) ஆசியாவிலேயே மிகப்பழமையான நூலகம் தஞ்சை சரசுவதி மகால் நூலகமாகும்

(B) இந்தியாவின் முதல் பொது நூலகம் மும்பை நடுவண் நூலகமாகும்

(C) உலகளவில் தமிழ் நூல்கள் அதிகம் உள்ள நூலகம் கன்னிமாரா நூலகம்

(D) கொல்கத்தாவின் தேசிய நூலகமே இந்தியாவின் பெரிய நூலகமாகும்

(E) விடை தெரியவில்லை

Adda247 GET IT ON Google Play

பகுதி-ஆ – பொது அறிவு

Part-B – General Studies

வினாக்கள் : 101–200 மொத்த மதிப்பெண்கள் : 150

Questions : 101–200 Total Marks : 150

101. The acids present in Grape and Tomato are _____, _____.

(A) Malic acid, Citric acid

(B) Acetic acid, Lactic acid

(C) Tartaric acid, Oxalic acid

(D) Ascorbic acid, Tannic acid

(E) Answer not known

திராட்சை மற்றும் தக்காளியில் உள்ள அமிலங்கள் _____, _____ ஆகும்.

(A) மாலிக் அமிலம், சிட்ரிக் அமிலம்

(B) அசிட்டிக் அமிலம், லாக்டிக் அமிலம்

(C) டார்டாரிக் அமிலம், ஆக்சாலிக் அமிலம்

(D) அஸ்கார்பிக் அமிலம், டானிக் அமிலம்

(E) விடை தெரியவில்லை

Adda247 GET IT ON Google Play

102. Match the following :

(a)	Cerebral cortex	1.	Temperature control
(b)	Hypothalamus	2.	Sensory perception
(c)	Cerebellum	3.	Role in sleep-awake cycle
(d)	Pons	4.	Maintenance of posture and balance

	(a)	(b)	(c)	(d)
(A)	1	3	2	4
(B)	2	3	4	1
(C)	2	1	3	4
(D)	2	1	4	3

(E) Answer not known

கீழ்க்காண்பவற்றை பொருத்துக :

(a)	பெருமூளைப் புறணி	1.	உடல் வெப்பநிலையைக் கட்டுப்படுத்துதல்
(b)	ஹைப்போதலாமஸ்	2.	உணர்வுகளைப் பெறுதல்
(c)	சிறுமூளை	3.	உறக்க-விழிப்பு சுழற்சி
(d)	பான்ஸ்	4.	உடல் சமநிலை

	(a)	(b)	(c)	(d)
(A)	1	3	2	4
(B)	2	3	4	1
(C)	2	1	3	4
(D)	2	1	4	3

(E) விடை தெரியவில்லை

Adda247 GET IT ON Google Play

103. Match the following :

(a)	Ganymede	1.	Moves in opposite direction to the direction of the spin of its planet
(b)	Titan	2.	Greenish star like appearance
(c)	Neptune	3.	Moon with clouds in our solar system
(d)	Triton	4.	Largest moon of our solar system

	(a)	(b)	(c)	(d)
(A)	4	3	2	1
(B)	3	4	1	2
(C)	2	3	4	1
(D)	4	1	2	3

(E) Answer not known

கீழ்க்காண்பனவற்றை பொருத்துக :

(a)	கேனிமீட்	1.	அதன் கோளின் சுழற்சிக்கு எதிர்திசையில் சுற்றும்
(b)	டைட்டன்	2.	பச்சை நிற விண்மீன் போன்ற தோற்றம்
(c)	நெப்டியூன்	3.	சூரிய மண்டலத்தின் மேகங்களுடன் கூடிய நிலவு
(d)	டிரைட்டான்	4.	சூரிய மண்டலத்தின் மிகப் பெரிய நிலவு

	(a)	(b)	(c)	(d)
(A)	4	3	2	1
(B)	3	4	1	2
(C)	2	3	4	1
(D)	4	1	2	3

(E) விடை தெரியவில்லை

Adda247 GET IT ON Google Play

104. Who is the Chief Executive Authority of the Municipal Corporation?

(A) City Manager

(B) Municipal Commissioner

(C) Collector

(D) Assistant Commissioner of Police

(E) Answer not known

நகராட்சி நிர்வாகத்தின் முதன்மை நிர்வாக அலுவலர் யார்?

(A) நகர மேலாளர்

(B) நகராட்சி ஆணையர்

(C) மாவட்ட ஆட்சியர்

(D) காவல்துறை உதவி ஆணையர்

(E) விடை தெரியவில்லை

105. One of history's great oration, "I have a dream" was given by

(A) Winston Churchill

(B) Paul Kennedy

(C) Martin Luther King

(D) Abraham Lincoln

(E) Answer not known

வரலாற்றில் சிறந்த சொற்பொழிவுகளில் ஒன்றான, "எனக்கு ஒரு கனவு இருக்கிறது" என்று கூறியது

(A) வின்ஸ்டன் சர்ச்சில்

(B) பால் கென்னடி

(C) மார்டின் லூதர் கிங்

(D) ஆபிரகாம் லிங்கன்

(E) விடை தெரியவில்லை

Adda247 GET IT ON Google Play

106. Samagara Shiksha Abhiyan Scheme aims to

(A) Integrate vocational education with General Academic Education

(B) Integrate Technical Education with Higher Education

(C) Integrate Teacher Education with General Education

(D) Integrate Formal Education with Non-formal Education

(E) Answer not known

சமக்ரா சிக்ஷா அபியான் திட்டத்தின் நோக்கம்

(A) பொதுக் கல்வியுடன் தொழிற்கல்வியை இணைப்பது

(B) தொழில் நுட்பக் கல்வியுடன் உயர் கல்வியை இணைப்பது

(C) பொதுக் கல்வியுடன் ஆசிரியர் கல்வியை இணைப்பது

(D) முறைசார்ந்த கல்வியுடன் முறைசாராக் கல்வியை இணைப்பது

(E) விடை தெரியவில்லை

107. Who is the author of the book "Ambedkar : A Life"?

(A) Shashi Tharoor

(B) Ashwin Fernandes

(C) Meghnad Desai

(D) Satyajit Ray

(E) Answer not known

"அம்பேத்கர் : ஒரு வாழ்க்கை" என்னும் புத்தகத்தை எழுதியவர் யார்?

(A) சசி தரூர்

(B) அஸ்வின் பெர்னாண்டஸ்

(C) மேக்நாத் தேசாய்

(D) சத்யஜித் ரே

(E) விடை தெரியவில்லை

Adda247 GET IT ON Google Play

108. Match the Religion and Place of worship :

	Religion		Places of worship
(a)	Jainism	1.	Synagogue
(b)	Judaism	2.	Agiyari
(c)	Buddhism	3.	Basadi
(d)	Zorostrianism	4.	Vihara

	(a)	(b)	(c)	(d)
(A)	2	4	1	3
(B)	2	3	1	4
(C)	1	4	2	3
(D)	3	1	4	2

(E) Answer not known

மதம் மற்றும் வழிப்பாட்டுத் தலங்களைப் பொருத்துக :

	மதம்		வழிப்பாட்டு தலம்
(a)	சமணம்	1.	சினகாக்
(b)	ஜுடாய்ஸம்	2.	அகியாரி
(c)	புத்தமதம்	3.	பசாதி
(d)	ஜொராஸ்டிரியம்	4.	விஹாரா

	(a)	(b)	(c)	(d)
(A)	2	4	1	3
(B)	2	3	1	4
(C)	1	4	2	3
(D)	3	1	4	2

(E) விடை தெரியவில்லை

Adda247 GET IT ON Google Play

109. Consider the following statement (Reason and Assertion type) :

Assertion [A] : Make in India program was launched in 2014.

Reason [R] : Intended to boost the domestic manufacturing sector and also augment investment into the country.

(A) [A] is true, but [R] is false

(B) Both [A] and [R] are true, and [R] is the correct explanation of [A]

(C) [A] is false, [R] is true

(D) Both [A] and [R] are true, but [R] is not the correct explanation of [A]

(E) Answer not known

கீழ்கண்ட வாக்கியங்களை கவனி (கூற்று மற்றும் காரணம் வகை) :

கூற்று [A] : இந்தியாவில் உற்பத்தி செய்யும் திட்டம் 2014-ல் அறிமுகமானது

காரணம் [R] : இதன் முக்கிய நோக்கம் உள்நாட்டு உற்பத்தித் துறையை ஊக்குவிப்பதும் மற்றும் நாட்டிற்கான முதலீடுகளை அதிகரிப்பதே ஆகும்.

(A) [A] சரி, ஆனால் [R] தவறு

(B) [A] மற்றும் [R] இரண்டும் சரி, மற்றும் [R] என்பது [A] விற்கான சரியான விளக்கம்

(C) [A] தவறு, [R] சரி

(D) [A] மற்றும் [R] இரண்டும் சரி, ஆனால் [R] என்பது [A] விற்கான சரியான விளக்கம் அல்ல

(E) விடை தெரியவில்லை

Adda247 GET IT ON Google Play

110. Which of the following statements are true about the Himalayas?

(i) Zaskar, Ladakh, Kailash and Karakoram ranges are found in the trans – Himalayas.

(ii) The Greater Himalayas receives lesser rainfall as compared to the lesser Himalayas and the Siwaliks.

(iii) The Outer Himalayas is the most continuous range.

(A) (i) only

(B) (i) and (ii) only

(C) (i) and (iii) only

(D) (ii) and (iii) only

(E) Answer not known

கீழ்க்காணும் வாக்கியங்களில் எவை சரியாக இமயமலையுடன் தொடர்புடையது?

(i) சாஸ்கர், லடாக், கைலாஸ் மற்றும் காரகோரம் ஆகிய முக்கியமான மலைத்தொடர்கள் ட்ரான்ஸ் இமயமலையில் அமைந்துள்ளது.

(ii) சிறிய இமயமலை மற்றும் சிவாலிக் குன்றுகளை ஒப்பிடும்போது இப்பகுதி குறைவான மழையைப் பெறுகின்றது.

(iii) வெளி இமயமலை மிகவும் தொடர்ச்சியான மலைத்தொடராக அமைந்துள்ளது.

(A) (i) மட்டும்

(B) (i) மற்றும் (ii) மட்டும்

(C) (i) மற்றும் (iii) மட்டும்

(D) (ii) மற்றும் (iii) மட்டும்

(E) விடை தெரியவில்லை

Adda247 GET IT ON Google Play

111. Which animal was not known to the Harappans?

(A) Pig

(B) Elephant

(C) Horse

(D) Buffalo

(E) Answer not known

ஹரப்பர்களால் அறியப்படாத விலங்கு எது?

(A) பன்றி

(B) யானை

(C) குதிரை

(D) எருமை

(E) விடை தெரியவில்லை

Adda247 GET IT ON Google Play

112. Match the following with their correct answers :

(a)	Peshwa	1.	Secretary
(b)	Shurnavis	2.	Chief Justice
(c)	Nyayadhish	3.	High Priest
(d)	Pandit Rao	4.	Prime Minister

	(a)	(b)	(c)	(d)
(A)	1	2	3	4
(B)	4	1	2	3
(C)	3	4	2	1
(D)	2	3	4	1

(E) Answer not known

பின்வருவனவற்றை அவற்றின் சரியான பதிலுடன் பொருத்தவும் :

(a)	பேஷ்வா	1.	செயலர்
(b)	சுர்நாவிஸ்	2.	தலைமை நீதிபதி
(c)	நியாயதீஸ்	3.	தலைமை அர்ச்சகர்
(d)	பண்டிட் ராவ்	4.	பிரதம அமைச்சர்

	(a)	(b)	(c)	(d)
(A)	1	2	3	4
(B)	4	1	2	3
(C)	3	4	2	1
(D)	2	3	4	1

(E) விடை தெரியவில்லை

Adda247 GET IT ON Google Play

113. Which of the following states have a Common High Court?

(A) Delhi and Calcutta

(B) Kerala and Telangana

(C) Punjab and Haryana

(D) Maharashtra and Gujarat

(E) Answer not known

கீழ்க்காணும் எந்த மாநிலங்கள் பொதுவான உயர்நீதி மன்றத்தைப் பெற்றுள்ளன?

(A) டெல்லி மற்றும் கொல்கத்தா

(B) கேரளா மற்றும் தெலுங்கானா

(C) பஞ்சாப் மற்றும் ஹரியானா

(D) மகாராஷ்டிரா மற்றும் குஜராத்

(E) விடை தெரியவில்லை

Adda247 GET IT ON Google Play

114. In which year did the Govt. of India declare Tamil as the first Classical Language?

(A) 2008 (B) 2010

(C) 2004 (D) 2002

(E) Answer not known

எந்த ஆண்டு இந்திய அரசால் முதல் செம்மொழியாக தமிழ் மொழி அறிவிக்கப்பட்டது?

(A) 2008 (B) 2010

(C) 2004 (D) 2002

(E) விடை தெரியவில்லை

115. Human Rights Day is celebrated on

(A) 9th December

(B) 11th December

(C) 10th December

(D) 12th December

(E) Answer not known

மனித உரிமை நாள் கொண்டாடப்படுவது ———— ஆகும்

(A) டிசம்பர் 9

(B) டிசம்பர் 11

(C) டிசம்பர் 10

(D) டிசம்பர் 12

(E) விடை தெரியவில்லை

Adda247 GET IT ON Google Play

116. Arrange the following Committees in the correct chronological order :

I. G.V.K. Rao Committee

II. Balwant Rai Mehta Committee

III. L.M. Singhvi Committee

IV. Ashok Mehta Committee

(A) III, I, II, IV

(B) IV, III, I, II

(C) II, IV, III, I

(D) II, IV, I, III

(E) Answer not known

கீழே கொடுக்கப்பட்டுள்ள குழுக்களை காலவரிசைப்படி எழுதுக :

I. ஜி.வி.கே. ராவ் குழு

II. பல்வந்த்ராய் மேத்தா குழு

III. எல்.எம். சிங்வி குழு

IV. அசோக் மேத்தா குழு

(A) III, I, II, IV

(B) IV, III, I, II

(C) II, IV, III, I

(D) II, IV, I, III

(E) விடை தெரியவில்லை

Adda247 GET IT ON Google Play

117. Which of the following statements are true about "Anti-defection law"?

(i) Provided by the 52nd Amendment Act of 1985

(ii) Added in the 9th schedule to the Constitution

(iii) Made some changes in the 91st Amendment Act of 2003

(A) (i) only

(B) (i) and (iii) only

(C) (i) and (ii) only

(D) (ii) and (iii) only

(E) Answer not known

கீழ்க்காணும் வாக்கியங்களில் கட்சி தாவல் தடைச் சட்டத்தைப் பற்றி சரியான கூற்று எது?

(i) 52வது அரசமைப்புச் சட்டத்திருத்தம் 1985, அளித்தது.

(ii) அரசமைப்பில் 9வது அட்டவணையில் இணைக்கப்பட்டது.

(iii) 91வது அரசமைப்புச் சட்டத்திருத்தம் 2003ன் மூலமாக ஓர் சிறு திருத்தம் செய்யப்பட்டது.

(A) (i) மட்டும்

(B) (i) மற்றும் (iii) மட்டும்

(C) (i) மற்றும் (ii) மட்டும்

(D) (ii) மற்றும் (iii) மட்டும்

(E) விடை தெரியவில்லை

Adda247 GET IT ON Google Play

118. The Industrial Policy of India, which abolished the MRTP Act in 1969 was

(A) 1991 Industrial Policy
(B) 1977 Industrial Policy
(C) 1980 Industrial Policy
(D) 1990 Industrial Policy
(E) Answer not known

எந்த தொழிற்கொள்கையானது இந்தியாவில் MRTP 1969 சட்டத்தை ஒழித்தது?

(A) 1991 ஆம் ஆண்டின் தொழிற் கொள்கை
(B) 1977 ஆம் ஆண்டின் தொழிற் கொள்கை
(C) 1980 ஆம் ஆண்டின் தொழிற் கொள்கை
(D) 1990 ஆம் ஆண்டின் தொழிற் கொள்கை
(E) விடை தெரியவில்லை

119. Kisan Credit Card (KCC) was launched in 1998 by

(A) Reserve Bank of India
(B) NABARD Bank
(C) Govt. of India
(D) Reserve Bank of India and NABARD Bank
(E) Answer not known

உழவர் கடன் அட்டை (KCC) 1998-ல் யாரால் தொடங்கப்பட்டது?

(A) மைய வங்கி
(B) நபார்டு வங்கி
(C) இந்திய அரசு
(D) மைய வங்கி மற்றும் நபார்டு வங்கி
(E) விடை தெரியவில்லை

Adda247 GET IT ON Google Play

120. Assertion [A] : The Ministry of Education (Formerly Human Resource Development–MHRD) in India formulates education Policy in India and also undertakes Education Programs.

Reason [R] : The centre is represented by the Ministry of Education decides the India's Education budget.

(A) Both [A] and [R] are true and [R] explains [A]

(B) Both [A] and [R] are true and [R] does not explains [A]

(C) [A] is correct and [R] is false

(D) [A] is false and [R] is true

(E) Answer not known

கூற்று [A] : மத்தியக்கல்வி அமைச்சகம் (இதற்கு முன் மனிதவள மேம்பாட்டு அமைச்சகம்–MHRD) நம் நாட்டின் கல்விக் கொள்கைகளையும் திட்டங்களையும் வகுத்து நடைமுறைப்படுத்தி வருகிறது.

காரணம் [R] : மத்தியக் கல்வி அமைச்சகம் கல்விக்கான வரவு செலவு திட்டத்தை முடிவு செய்கிறது.

(A) [A] மற்றும் [R] இரண்டும் சரியானது, மற்றும் [R], [A] வை விளக்குகிறது

(B) [A] மற்றும் [R] இரண்டும் சரியானது, மற்றும் [R], [A] வை விளக்கவில்லை

(C) [A] சரியானது மற்றும் [R] தவறானது

(D) [A] தவறானது மற்றும் [R] சரியானது

(E) விடை தெரியவில்லை

Adda247 GET IT ON Google Play

121. "The Swadeshi Steam Navigation Company" started with capital amount of

(A) Rs. 2 lakh
(B) Rs. 5 lakh
(C) Rs. 8 lakh
(D) Rs. 10 lakh
(E) Answer not known

சுதேசி நீராவிக் கப்பல் கம்பெனியின் ஆரம்ப மொத்த முதலீட்டு தொகை

(A) ரூ. 2 இலட்சம்
(B) ரூ. 5 இலட்சம்
(C) ரூ. 8 இலட்சம்
(D) ரூ. 10 இலட்சம்
(E) விடை தெரியவில்லை

122. Ram Prasad Bismil and Ashfaqulla Khan were arrested and tried in the ———— case.

(A) Chittagong Armoury raid
(B) Kakori conspiracy case
(C) Lahore conspiracy case
(D) Bomb Throwing in the Central Legislative Assembly
(E) Answer not known

———— புரட்சிகர நடவடிக்கைகளுக்காக ராம்பிரசாத் பிஸ்மில் மற்றும் அஷ்ஃபாகுல்லா கானும் கைது செய்யப்பட்டு சிறைத்தண்டனை விதிக்கப்பட்டது.

(A) சிட்டகாங் ஆயுதக்கிடங்கு மீதானத் தாக்குதல்
(B) காகோரி சதி வழக்கு
(C) லாகூர் சதி வழக்கு
(D) மத்தியச் சட்டப் பேரவையில் புகைக்குண்டு வீசியதற்காக
(E) விடை தெரியவில்லை

Adda247 GET IT ON Google Play

123. Who appeared in the court in defence of revolutionary nationalists in the Alipur blast case?

(A) Chittaranjan Dass
(B) Bala Gangadhar Tilak
(C) V.O. Chidambaram
(D) G. Subramaniyam
(E) Answer not known

அலிப்பூர் குண்டு வெடிப்பு வழக்கில் புரட்சிகர தேசியவாதிகளுக்காக வாதாடியவர் யார்?

(A) சித்தரஞ்சன் தாஸ்
(B) பாலகங்காதர திலகர்
(C) வ.உ. சிதம்பரம்
(D) G. சுப்ரமணியம்
(E) விடை தெரியவில்லை

124. Who was honoured with such titles as Rao Sahib (1926), Rao Bahadur (1930) and Divan Bahadur (1936) for his selfless social services?

(A) Rettaimalai Srinivasan
(B) Mylai Chinnathambi Raja
(C) M. Singaravelar
(D) Dr. C. Natesanar
(E) Answer not known

தன்னலமற்ற சேவைக்காக ராவ் சாகிப் (1926), ராவ் பகதூர் (1930), திவான் பகதூர் (1936) ஆகிய பட்டங்களைப் பெற்றவர் யார்?

(A) இரட்டைமலை சீனிவாசன்
(B) மயிலை சின்னதம்பி ராஜா
(C) ம. சிங்கார வேலர்
(D) டாக்டர். சி. நடேசனார்
(E) விடை தெரியவில்லை

Adda247 GET IT ON Google Play

125. What removes inner negativity of a Mankind like a lamp according to Valluvar?

(A) Lamp of Penance

(B) Blessed Lamp

(C) Light of the Family

(D) Lamp with truth's pure radiance

(E) Answer not known

அகத்தின் இருளைப் போக்கும் விளக்காக வள்ளுவர் எதனைக் கூறுகின்றார்?

(A) தவ விளக்கு

(B) அருள் விளக்கு

(C) குடும்ப விளக்கு

(D) பொய்யா விளக்கு

(E) விடை தெரியவில்லை

Adda247 GET IT ON Google Play

126. A person invested Rs.12,000 in a fixed deposit scheme for 2 years at the rate of 5% compound interest. How much amount will be got on maturity of the fixed deposit?

(A) Rs.13,200

(B) Rs.13,430

(C) Rs.13,230

(D) Rs.12,600

(E) Answer not known

ஒருவர் ரூ. 12,000 ஐ 5% கூட்டுவட்டி விகிதத்தில் 2 ஆண்டுகளுக்கு நிரந்தர வைப்பு திட்டத்தில் செலுத்துகிறார். நிரந்தர வைப்பு முதிர்வு தொகையாக அவர் எவ்வளவு பெறுவார்?

(A) ரூ. 13,200

(B) ரூ. 13,430

(C) ரூ. 13,230

(D) ரூ. 12,600

(E) விடை தெரியவில்லை

Adda247 GET IT ON Google Play

127. The Roman Writer Piliny the Elder writes of ————'s, in his Natural History as the first emporium of India.

(A) Kaveripumpattinam
(B) Nagapattinam
(C) Musiri
(D) Korkai
(E) Answer not known

ரோம் நாட்டைச் சேர்ந்த மூத்த பிளினி தன்னுடைய இயற்கை வரலாறு எனும் நூலில் ———— இந்தியாவின் முதல் பேரங்காடி எனக் குறிப்பிட்டுள்ளார்.

(A) காவிரிபூம்பட்டினம்
(B) நாகப்பட்டினம்
(C) முசிறி
(D) கொற்கை
(E) விடை தெரியவில்லை

128. Iyothee Thassar founded the Dravida Mahajana Sabha in 1891 and organised the First Conference of the association at

(A) Salem
(B) Trichy
(C) Nilgiris
(D) Madurai
(E) Answer not known

1891 இல் அயோத்தி தாசரால் நிறுவப்பட்ட திராவிட மகாஜனசபையின் முதல் மாநாடு நடைபெற்ற இடம்

(A) சேலம்
(B) திருச்சி
(C) நீலகிரி
(D) மதுரை
(E) விடை தெரியவில்லை

Adda247 GET IT ON Google Play

129. Who did eulogise Thirukkural as given below?

"Will any other didactic book is needed if one knows Thirukkural".

(A) Avvaiyaar
(B) Prof. Sundarampillai
(C) Bharathiyaar
(D) Shuddhananda Bharathi
(E) Answer not known

வள்ளுவன் செய்த திருக்குறளை நன்கு கற்றுணர்ந்தோர் உள்ளுவரோ மனுவாதி நூல்களை என்று திருக்குறளைப் புகழ்ந்துரைத்தவர் யார்?

(A) ஔவையார்
(B) பேரா. சுந்தரம் பிள்ளை
(C) பாரதியார்
(D) சுத்தானந்த பாரதியார்
(E) விடை தெரியவில்லை

130. What are the two things that one should keep in mind when setting out to conquer the world in the Kural?

"Gnalam Karuthinum Kaikoodum"

(A) Wealth and Bravery / courage
(B) Time and Place
(C) Brother-sister help
(D) Father, mother help
(E) Answer not known

"ஞாலம் கருதினும் கை கூடும்" –

மேற்கூறிய திருக்குறளின்படி ஒருவர் உலகம் முழுவதையும் கைப்பற்றக் கருதினாலும் அவர் எந்த இரண்டை அறிந்து செயல்பட வேண்டும்?

(A) செல்வமும், வீரமும்
(B) காலமும், இடமும்
(C) சகோதர – சகோதரி உதவி
(D) தாய், தந்தை உதவி
(E) விடை தெரியவில்லை

Adda247 GET IT ON Google Play

131. Anemia Mukt Bharat was implemented in Tamil Nadu in the year

(A) 2010 (B) 2015

(C) 2018 (D) 2020

(E) Answer not known

தமிழ்நாட்டில் இரத்த சோகை முக்த் பாரத் திட்டம் எந்த ஆண்டு தொடங்கப்பட்டது?

(A) 2010 (B) 2015

(C) 2018 (D) 2020

(E) விடை தெரியவில்லை

132. Implementation of the Tamil Nadu Urban Healthcare project funded by the Japan International Corporation agency for ———— years.

(A) 5 (B) 6

(C) 7 (D) 8

(E) Answer not known

ஜப்பான் பன்னாட்டு கூட்டுறவு முகமை நிதி உதவியுடன் செயல்படும் தமிழ்நாடு நகர்ப்புற சுகாதாரத் திட்டத்தின் செயலாக்கக் காலம் ———— ஆண்டுகள்.

(A) 5 (B) 6

(C) 7 (D) 8

(E) விடை தெரியவில்லை

133. India observed 2018 as the national year of which crop?

(A) Millets (B) Oil seeds

(C) Sugarcane (D) Cotton

(E) Answer not known

இந்தியா 2018 ஆம் ஆண்டை எந்தப் பயிரின் தேசிய ஆண்டாக கடைபிடித்தது?

(A) திணை வகைகள் (B) எண்ணெய் வித்துக்கள்

(C) கரும்பு (D) பருத்தி

(E) விடை தெரியவில்லை

Adda247 GET IT ON Google Play

134. Assertion [A] : "Thiranari Thaervu Thittam" was launched in the year 2023.

Reason [R] : To encourage the government school students to pursue higher education in premier institution.

(A) [A] is true, but [R] is false

(B) Both [A] and [R] are true, [R] is the correct explanation of [A]

(C) [A] is false, [R] is true

(D) Both [A] and [R] are true, but [R] is not the correct explanation of [A]

(E) Answer not known

கூற்று [A] : 2023 ஆம் ஆண்டு திறனறித் தேர்வுத் திட்டம் தொடங்கப்பட்டது.

காரணம் [R] : அரசுப் பள்ளி மாணவர்களை முதன்மை கல்வி நிறுவனத்தில் உயர்கல்வி பயில ஊக்குவிக்க உருவாக்கப்பட்டது.

(A) [A] சரி, ஆனால் [R] தவறு

(B) [A] மற்றும் [R] இரண்டும் சரி, [R]-என்பது [A]-வின் சரியான விளக்கம்

(C) [A] தவறு, [R] சரி

(D) [A] மற்றும் [R] இரண்டும் சரி, ஆனால் [R]-என்பது [A]-வின் சரியான விளக்கம் இல்லை

(E) விடை தெரியவில்லை

Adda247 GET IT ON Google Play

135. Various welfare schemes to enhance the overall development of Adi Dravidar and Scheduled Tribe people, a sum of Rs. ———— crores has been allocated in the Budget Estimate for the year 2023-2024.

(A) Rs. 3012.85

(B) Rs. 3212.85

(C) Rs. 3512.85

(D) Rs. 3552.85

(E) Answer not known

ஆதிதிராவிடர் மற்றும் பழங்குடியின மக்களின் ஒட்டு மொத்த வளர்ச்சியை மேம்படுத்த பல்வேறு நலத்திட்டங்கள், 2023-2024ஆம் ஆண்டுக்கான வரவு செலவு மதிப்பீட்டில் ரூ. ———— கோடிகள் ஒதுக்கீடு செய்யப்பட்டுள்ளது.

(A) ரூ. 3012.85

(B) ரூ. 3212.85

(C) ரூ. 3512.85

(D) ரூ. 3552.85

(E) விடை தெரியவில்லை

Adda247 GET IT ON Google Play

136. The radius of a conical tent is 700 cm and the height is 24 m. Calculate the length of the canvas used to make the tent if the width of the rectangular canvas is 4 m.

(A) 137.5 m
(B) 13.75 m
(C) 1.375 m
(D) 1.037 m
(E) Answer not known

கித்தானைக் கொண்டு 700 செ.மீ ஆரமும் 24 மீ உயரமும் உடைய ஒரு கூம்பு வடிவக் கூடாரம் உருவாக்கப்படுகிறது. செவ்வக வடிவக் கித்தானின் அகலம் 4 மீ எனில் அதன் நீளம் காண்க.

(A) 137.5 மீ
(B) 13.75 மீ
(C) 1.375 மீ
(D) 1.037 மீ
(E) விடை தெரியவில்லை

137. Find the next number :

1, 2, 6, 24, 120, ?

(A) 135
(B) 146
(C) 720
(D) 438
(E) Answer not known

அடுத்த எண்ணைக் காண்க :

1, 2, 6, 24, 120, ?

(A) 135
(B) 146
(C) 720
(D) 438
(E) விடை தெரியவில்லை

Adda247 GET IT ON Google Play

138. If $x : y = 2 : 1$, then $(x^2 - y^2) : (x^2 + y^2)$ is

(A) 5 : 3 (B) 1 : 3

(C) 3 : 1 (D) 3 : 5

(E) Answer not known

$x : y = 2 : 1$ எனில் $(x^2 - y^2) : (x^2 + y^2)$ என்பது

(A) 5 : 3 (B) 1 : 3

(C) 3 : 1 (D) 3 : 5

(E) விடை தெரியவில்லை

139. Kumaran bought a raincoat and saved Rs. 25 with discount of 20%. What was the original price of the raincoat?

(A) Rs. 125 (B) Rs. 250

(C) Rs. 175 (D) Rs. 150

(E) Answer not known

குமரன் 20% தள்ளுபடியுடன் ஒரு ரெயின்கோட்டை வாங்கி ரூ. 25 யை சேமித்தார் எனில், ரெயின்கோட்டின் அசல் விலை என்ன?

(A) ரூ. 125 (B) ரூ. 250

(C) ரூ. 175 (D) ரூ. 150

(E) விடை தெரியவில்லை

Adda247 GET IT ON Google Play

140. If $A = 1, B = 2, C = 3, \ldots. Z = 26$ then L.C.M. of H,C,F is not equal to

(A) X
(B) $E + S$
(C) $A + C + H$
(D) $A \times C \times H$
(E) Answer not known

$A = 1, B = 2, C = 3, \ldots. Z = 26$ எனக் கொண்டால் H,C,F–ன் மீ.சி.ம எதற்குச் சமமில்லை?

(A) X
(B) $E + S$
(C) $A + C + H$
(D) $A \times C \times H$
(E) விடை தெரியவில்லை

141. Find the value of $\sqrt{5\sqrt{5\sqrt{5\ldots}}}$

(A) 5^3
(B) 5^0
(C) 5^2
(D) 5^1
(E) Answer not known

மதிப்பு காண்க $\sqrt{5\sqrt{5\sqrt{5\ldots}}}$

(A) 5^3
(B) 5^0
(C) 5^2
(D) 5^1
(E) விடை தெரியவில்லை

Adda247 GET IT ON Google Play

142. How many great circles can a hemisphere have?

(A) 1 (B) 0

(C) uncountable (D) 2

(E) Answer not known

ஒரு அரைக்கோளத்தில் காணப்படும் மீப்பெரு வட்டங்களின் எண்ணிக்கை எத்தனை?

(A) 1 (B) 0

(C) எண்ணற்றவை (D) 2

(E) விடை தெரியவில்லை

143. Find the volume of a cylinder whose height is 4 m and whose base area is 500 m^2.

(A) 2000 m^3 (B) 2500 m^3

(C) 2100 m^3 (D) 2700 m^3

(E) Answer not known

உயரம் 4 மீ மற்றும் அடிப்பரப்பு 500 ச.மீ கொண்ட ஓர் உருளையின் கனஅளவைக் காண்க.

(A) 2000 மீ^{3} (B) 2500 மீ^{3}

(C) 2100 மீ^{3} (D) 2700 மீ^{3}

(E) விடை தெரியவில்லை

Adda247 GET IT ON Google Play

144. If $3x+4y:4x+6y=22:32$ then $x:y$ is

(A) 1 : 2 (B) 1 : 4

(C) 2 : 1 (D) 3 : 1

(E) Answer not known

$3x+4y:4x+6y=22:32$ எனில் $x:y$ என்பது

(A) 1 : 2 (B) 1 : 4

(C) 2 : 1 (D) 3 : 1

(E) விடை தெரியவில்லை

145. If the two numbers a and b are in the ratio $m:n$. Then the LCM of a and b is

(A) ma

(B) nb

(C) mb

(D) ab

(E) Answer not known

a மற்றும் b என்னும் இரு எண்கள் $m:n$ என்னும் விகிதத்தில் அமைந்துள்ளன எனில் a மற்றும் b யின் மீ.பொ.ம எது?

(A) ma

(B) nb

(C) mb

(D) ab

(E) விடை தெரியவில்லை

Adda247 GET IT ON Google Play

146. An intelligent man carries 3 sacks with 30 mangoes each. As he crosses each toll, he has to give 1 mango for each sack. He crosses 30 tolls. How many mangoes he will have at the end?

(A) 0 (B) 10

(C) 20 (D) 25

(E) Answer not known

ஒரு புத்திசாலி மனிதன் மூட்டைக்கு 30 மாம்பழங்கள் வீதம் 3 மூட்டைகள் எடுத்துச் செல்கிறான். ஒவ்வொரு சுங்கச் சாவடியைத் தாண்டும் பொழுதும் மூட்டைக்கு 1 மாம்பழம் தர வேண்டும். 30 சுங்கச் சாவடிகளைத் தாண்டும் பொழுது அவனிடம் எத்தனை மாம்பழங்கள் மீதம் இருக்கும்?

(A) 0 (B) 10

(C) 20 (D) 25

(E) விடை தெரியவில்லை

147. Find the length of the longest pole that can be placed in a room 24 m long, 18 m broad and 16 m high.

(A) 14 m (B) 24 m

(C) 34 m (D) 44 m

(E) Answer not known

24 மீ நீளம், 18 மீ அகலம் மற்றும் 16 மீ உயரம் உள்ள ஒரு அறையினுள் வைக்க முடிந்த மிகப் பெரிய கம்பியின் நீளம் என்ன?

(A) 14 மீ (B) 24 மீ

(C) 34 மீ (D) 44 மீ

(E) விடை தெரியவில்லை

Adda247 GET IT ON Google Play

148. Identify the teeth absent in milk dentition in mammals.

(A) Premolars
(B) Molars
(C) Canines
(D) Incisors
(E) Answer not known

பாலூட்டிகளில் பால்பற்களின் அமைவில் காணப்படாதது.

(A) முன்கடைவாய் பற்கள்
(B) பின்கடைவாய் பற்கள்
(C) கோரைப் பற்கள்
(D) வெட்டுப் பற்கள்
(E) விடை தெரியவில்லை

149. Which of the following food material is translocated by phloem loading?

(A) Glucose
(B) Starch
(C) Fructose
(D) Sucrose
(E) Answer not known

கீழ்க்காண்பவற்றில் எந்த வகை உணவுப் பொருள் ஃபுளோய உணவேற்றம் மூலம் கடத்தப்படுகிறது?

(A) குளுக்கோஸ்
(B) ஸ்டார்ச்
(C) ப்ரக்டோஸ்
(D) சுக்ரோஸ்
(E) விடை தெரியவில்லை

Adda247 GET IT ON Google Play

150. Which of the following statements are false about "conditions for no Doppler effect"?

1. Listener at rest and Source moves towards the Listener
2. S and L move in such a way that distance between them remains constant
3. S and L are moving in mutually perpendicular directions
4. The Source is situated at the centre of the circle along which the Listener is moving

(A) 1 only
(B) 1 and 2 only
(C) 1 and 4 only
(D) 3 and 4 only
(E) Answer not known

எக்கூற்று தவறானது : "டாப்ளர் விளைவு நடைபெறாமல் இருக்க நிபந்தனைகள்"

1. கேட்குநர் ஓய்வு நிலையிலும், ஒலி மூலம் கேட்குநரை நோக்கி நகர்கிறது
2. ஒலி மூலம் (S) மற்றும் கேட்குநர் (L) சம இடைவெளியில் நகரும்போது
3. ஒலி மூலம் (S) மற்றும் கேட்குநர் (L) ஒன்றுக்கொன்று செங்குத்தாக நகரும்போது
4. ஒலி மூலமானது வட்டப்பாதையின் மையப்பகுதியில் அமைந்து, கேட்குநர் வட்டப்பாதையில் நகரும்போது

(A) 1 மட்டும்
(B) 1 மற்றும் 2 மட்டும்
(C) 1 மற்றும் 4 மட்டும்
(D) 3 மற்றும் 4 மட்டும்
(E) விடை தெரியவில்லை

Adda247 GET IT ON Google Play

151. Identify the correctly matched Fossil :

(A) Alga – Furcula

(B) Bryophyte – Naiadita

(C) Pteridophyte – Lepidocarpon

(D) Gymnosperm – Rhynia

(E) Answer not known

சரியாக பொருந்திய தொல்லுயிரினை தேர்ந்தெடுக்க :

(A) பாசி – பர்குலா

(B) பிரையோஃபைட் – நயடைட்டா

(C) டெரிடோஃபைட் – லெப்பிடோகார்பான்

(D) ஜிம்னோஸ்பெர்ம் – ரைனியா

(E) விடை தெரியவில்லை

Adda247 GET IT ON Google Play

152. Choose the correct pairs :

1.	Phenolphthalein	–	Colourless in acidic medium and pink in basic medium
2.	Methyl orange	–	Pink in basic medium and yellow in acid medium
3.	Red litmus paper	–	Turns blue in basic medium
4.	Blue litmus paper	–	Turns red in basic medium

(A) 1 and 2 are correct

(B) 1 and 3 are correct

(C) 2 and 3 are correct

(D) 3 and 4 are correct

(E) Answer not known

சரியான இணைகளை தேர்ந்தெடு :

1.	பினாப்தலீன்	–	அமில ஊடகத்தில் நிறமற்றது, கார ஊடகத்தில் இளஞ்சிவப்பு நிறத்தை உருவாக்கும்
2.	மெத்தைல் ஆரஞ்சு	–	கார ஊடகத்தில் இளஞ்சிவப்பு நிறம், அமில ஊடகத்தில் மஞ்சள் நிறத்தை உருவாக்கும்
3.	சிவப்பு லிட்மஸ் தாள்	–	கார ஊடகத்தில் நீல நிறமாக மாறும்
4.	நீல லிட்மஸ் தாள்	–	கார ஊடகத்தில் சிவப்பு நிறமாக மாறும்

(A) 1 மற்றும் 2 சரியானது

(B) 1 மற்றும் 3 சரியானது

(C) 2 மற்றும் 3 சரியானது

(D) 3 மற்றும் 4 சரியானது

(E) விடை தெரியவில்லை

Adda247 GET IT ON Google Play

153. A fungus causing disease in plants is reported recently to cause infection in man is

(A) Plasmodiophora brassicae

(B) Chondrostereum purpureum

(C) Taphrina deformans

(D) Puccinia graminis var-tritici

(E) Answer not known

அண்மையில் தாவரங்களில் நோய் ஏற்படுத்தும் பூஞ்சையானது மனிதர்களைத் தாக்கி நோய்த்தொற்று ஏற்படுத்தியதாக தெரியவந்துள்ளது. இதற்கு காரணமான பூஞ்சை எது?

(A) பிளாஸ்மோடையோபோரா பிராசிக்கே

(B) காண்ட்ரோஸ்டிரியம் பர்பூரியம்

(C) டாப்ரினா டிபார்மன்ஸ்

(D) பக்சினியா கிராமினிஸ் வார்-டிரிட்டிசை

(E) விடை தெரியவில்லை

Adda247 GET IT ON Google Play

154. Which one of the state has swamp deer as its state animal?

(A) Kerala

(B) Nagaland

(C) Haryana

(D) Maharashtra

(E) Answer not known

பின்வருவனவற்றில் எந்த மாநிலம் சதுப்புநில மானை மாநில விலங்காகக் கொண்டுள்ளது?

(A) கேரளா

(B) நாகாலாந்து

(C) ஹரியானா

(D) மகாராஷ்டிரா

(E) விடை தெரியவில்லை

155. In which country the 49th G7 summit (2023) was held?

(A) USA

(B) South Africa

(C) Brazil

(D) Japan

(E) Answer not known

எந்த நாட்டில் (2023ஆம் ஆண்டு) 49-வது G7 உச்சி மாநாடு நடைபெற்றது?

(A) அமெரிக்கா

(B) தென்ஆப்பிரிக்கா

(C) பிரேசில்

(D) ஜப்பான்

(E) விடை தெரியவில்லை

Adda247 GET IT ON Google Play

156. Choose the correct statements :

(i) The Government of India enacted Wildlife Protection Act in 1972.

(ii) Project Tiger was launched in April 1974.

(iii) The Indian Government has established 16 Biosphere Reserves.

(A) (i) only

(B) (i) and (iii) only

(C) (i) and (ii) only

(D) (ii) and (iii) only

(E) Answer not known

சரியான வாக்கியங்களைத் தேர்ந்தெடு :

(i) இந்திய அரசு 1972-இல் வனவிலங்கு பாதுகாப்புச் சட்டத்தை இயற்றியது.

(ii) புலிகள் பாதுகாப்பு திட்டம் ஏப்ரல் 1974-இல் தொடங்கப்பட்டது.

(iii) இந்திய அரசாங்கம் 16 உயிர்க்கோள காப்பகங்களை ஏற்படுத்தியுள்ளது.

(A) (i) மட்டும்

(B) (i) மற்றும் (iii) மட்டும்

(C) (i) மற்றும் (ii) மட்டும்

(D) (ii) மற்றும் (iii) மட்டும்

(E) விடை தெரியவில்லை

Adda247 GET IT ON Google Play

157. Indian Railways has introduced a cutting-edge AI based technology called ———— to prevent elephant accidents on railway tracks.

(A) Hatti port

(B) Radio galaxy

(C) Gajraj Suraksha

(D) Geoglyph saver

(E) Answer not known

தண்டவாளங்களில் யானை விபத்துக்களைத் தடுக்க இந்திய ரயில்வே ———— என்ற அதி நவீன AI தொழில்நுட்பத்துடன் இயங்கும் முறையை அறிமுகப்படுத்தியுள்ளது.

(A) ஹத்தி போர்ட்

(B) ரேடியோ காலக்ஸி

(C) கஜ்ராஜ் சுரக்ஷா

(D) ஜியோக்ளிப் சேவர்

(E) விடை தெரியவில்லை

Adda247 GET IT ON Google Play

158. Which one of the following is the wrong option for the rock-cut cave temple of Gupta period?

(A) Udayagiri Cave (Odisha)

(B) Ajanta and Ellora Caves (Maharashtra)

(C) Elephanta Cave (Maharashtra)

(D) Bagh Cave (Madhya Pradesh)

(E) Answer not known

கீழ்க்கண்டவற்றுள் எது குப்தர் காலத்துக் குடைவரைக் கோயில் இல்லை?

(A) உதயகிரி குகை (ஒடிசா)

(B) அஜந்தா – எல்லோரா குகை (மகாராஷ்டிரா)

(C) எலிபண்டா குக்க (மகாராஷ்டிரா)

(D) பாக் குகை (மத்திய பிரதேசம்)

(E) விடை தெரியவில்லை

Adda247 GET IT ON Google Play

159. ———————— started a mass Raksha Bandan festival during Partition of Bengal.

(A) M.K. Gandhi
(B) Jawaharlal Nehru
(C) Surendranath Banerjee
(D) Rabindranath Tagore
(E) Answer not known

வங்கப் பிரிவினையின் போது ரக்ஷாபந்தன் விழாவை பெருமளவில் மக்கள் பங்கேற்பை தொடக்கி வைத்தவர்

(A) M.K. காந்தி
(B) ஜவஹர்லால் நேரு
(C) சுரேந்திரநாத் பானர்ஜி
(D) ரவீந்திரநாத் தாகூர்
(E) விடை தெரியவில்லை

160. A king who emerged victorious in all his expeditions and engraved the title Second Alexander on his coins

(A) Bahman Shah
(B) Mohammed Gawan
(C) Krishnadevaraya
(D) Samudragupta
(E) Answer not known

தான் பெற்ற வெற்றிகளை நினைவு கூறும் வகையில் தன் நாணயங்களில் தன்னுடைய பெயரை இரண்டாம் அலெக்சாண்டர் என்று பொறித்துக் கொண்ட அரசர்

(A) பாமன் ஷா
(B) முகமது கவான்
(C) கிருஷ்ணதேவராயர்
(D) சமுத்திர குப்தர்
(E) விடை தெரியவில்லை

Adda247 GET IT ON Google Play

161. Which among the following inscriptions mention the trade contacts between Mesopotamia and Harappan civilisation?

(A) Devanagiri
(B) Kharoshti
(C) Cuneiform
(D) Hieroglyphics
(E) Answer not known

கீழே கொடுக்கப்பட்டுள்ள எந்த கல்வெட்டுக் குறிப்புகள் மெசபடோமியாவுக்கும், ஹரப்பாவுக்கும் இடையேயான வணிகத் தொடர்புகளைக் குறிப்பிடுகின்றன?

(A) தேவநாகரி
(B) கரோஷ்டி
(C) க்யூனிபார்ம்
(D) ஹைரோக்ளைபிக்ஸ்
(E) விடை தெரியவில்லை

162. Which of the following statements are true about Directive Principles of state policy?

(i) Article 36 to 51 deals with directive principles of state policy.

(ii) Dr. B.R. Ambedkar described it as "novel features" of the Indian Constitution.

(iii) These principles are enforceable by the courts.

(A) (i) only
(B) (i) and (iii) only
(C) (i) and (ii) only
(D) (ii) and (iii) only
(E) Answer not known

கீழ்க்காணும் கூற்றுகளில் அரசு நெறிமுறையுறுத்தும் கோட்பாடுகளை பற்றிய சரியான கூற்றை கண்டறிக :

(i) சட்டப்பிரிவு 36 – லிருந்து 51 வரை அரசு நெறிமுறையுறுத்தும் கோட்பாடுகள் பற்றி கூறியுள்ளது.

(ii) டாக்டர் B.R. அம்பேத்கர் இதனை இந்திய அரசியலமைப்பின் புதுமையான சிறப்பம்சம் என விவரிக்கிறார்.

(iii) இந்த கொள்கைகளை நீதிமன்றத்தால் வலுக்கட்டாயமாக செயல்படுத்த முடியும்.

(A) (i) மட்டும்
(B) (i) மற்றும் (iii) மட்டும்
(C) (i) மற்றும் (ii) மட்டும்
(D) (ii) மற்றும் (iii) மட்டும்
(E) விடை தெரியவில்லை

Adda247 GET IT ON Google Play

163. Arrange the three tier Panchayat Raj system as per the constitutional provisions.

(A) Village Panchayat – Intermediate Panchayat – District Panchayat

(B) Panchayat Union – District Panchayat – Village Panchayat

(C) District Panchayat – Village Panchayat – Intermediate Panchayat

(D) Village Panchayat – Town Panchayat – District Panchayat

(E) Answer not known

அரசமைப்பு சட்டத்தின் படி மூன்று அடுக்குகளை கொண்ட பஞ்சாயத்து ராஜ் அமைப்பினை பொருத்துக.

(A) கிராமப் பஞ்சாயத்து – இடைநிலைப் பஞ்சாயத்து – மாவட்டப் பஞ்சாயத்து

(B) ஊராட்சி ஒன்றியம் – மாவட்டப் பஞ்சாயத்து – கிராமப் பஞ்சாயத்து

(C) மாவட்டப் பஞ்சாயத்து – கிராமப் பஞ்சாயத்து – இடைநிலைப் பஞ்சாயத்து

(D) கிராமப் பஞ்சாயத்து – நகரப் பஞ்சாயத்து – மாவட்டப் பஞ்சாயத்து

(E) விடை தெரியவில்லை

Adda247 GET IT ON Google Play

164. Assertion [A] : Article 249 of the constitution enables the Parliament to transfer a subject from the state list to the union list.

Reason [R] : It is for the purpose of legislation by parliament on grounds of national interest

(A) [A] is true, but [R] is false

(B) Both [A] and [R] are true; and [R] is the correct explanation of [A]

(C) [A] is false, but [R] is true

(D) Both [A] and [R] are true; but [R] is not the correct explanation of [A]

(E) Answer not known

கூற்று [A] : அரசமைப்பின் 249-வது உறுப்பின்படி ஒரு அதிகாரத்தை மாநில பட்டியலிலிருந்து மத்திய பட்டியலுக்கு நாடாளுமன்றத்தால் மாற்ற முடியும்.

காரணம் [R] : தேசிய நலன் கருதி நாடாளுமன்றம் இம்மாற்றத்தை செய்யலாம்.

(A) [A] சரி, ஆனால் [R] தவறு

(B) [A] மற்றும் [R] இரண்டும் சரி; மேலும் [R] என்பது [A]விற்கு சரியான விளக்கமாகும்

(C) [A] தவறு, ஆனால் [R] சரி

(D) [A] மற்றும் [R] இரண்டும் சரி; ஆனால் [R] என்பது [A]விற்கு சரியான விளக்கமல்ல

(E) விடை தெரியவில்லை

Adda247 GET IT ON Google Play

165. Which day is celebrated as overseas Indian's day?

(A) November-9
(B) December-9
(C) January-9
(D) February-9
(E) Answer not known

'வெளிநாடு வாழ் இந்தியர்கள் தினம்' எந்த நாளில் கொண்டாடப்படுகிறது?

(A) நவம்பர்-9
(B) டிசம்பர்-9
(C) ஜனவரி-9
(D) பிப்ரவரி-9
(E) விடை தெரியவில்லை

166. Who is considered to be the Architect of the Constitution of India?

(A) Dr. B.R. Ambedkar
(B) Dr. Rajendra Prasad
(C) H.C. Mukherjee
(D) V.T. Krishnamachari
(E) Answer not known

யார் இந்திய அரசியலமைப்பின் சிற்பி எனக் கருதப்படுகிறார்?

(A) டாக்டர். பி.ஆர். அம்பேத்கர்
(B) டாக்டர். இராஜேந்திர பிரசாத்
(C) எச்.சி. முகர்ஜி
(D) வி.டி. கிருஷ்ணமாச்சாரி
(E) விடை தெரியவில்லை

Adda247 GET IT ON Google Play

167. The first modernised Jute Industrial Unit was established at ———— in West Bengal in 1855.

(A) Burnpur
(B) Serampur
(C) Cloaster
(D) Rishra
(E) Answer not known

1855-ல் மேற்கு வங்க மாநிலத்திலுள்ள ———— என்னும் ஊரில் நவீனமயமாக்கப்பட்ட சணல் தொழிற்சாலை முதல் முறையாக உருவாக்கப்பட்டது.

(A) பர்ன்பூர்
(B) செராம்பூர்
(C) குளோஸ்டர்
(D) ரிஷ்ரா
(E) விடை தெரியவில்லை

168. Arrange the chronological order. Following countries got highest point in the human development index in descending order (As on 2016)

1. Norway
2. Switzerland
3. India
4. Australia

(A) 1 4 2 3
(B) 4 2 1 3
(C) 2 1 4 3
(D) 2 1 3 4
(E) Answer not known

மனித மேம்பாட்டுக் குறியீட்டில் அதிக புள்ளிகள் பெற்ற நாடுகளை மேலிருந்து கீழாக வரிசைப்படுத்துக. (2016 ஆம் ஆண்டின் படி)

1. நார்வே
2. ஸ்விட்சர்லாந்து
3. இந்தியா
4. ஆஸ்திரேலியா

(A) 1 4 2 3
(B) 4 2 1 3
(C) 2 1 4 3
(D) 2 1 3 4
(E) விடை தெரியவில்லை

Adda247 GET IT ON Google Play

169. Which of the following is incorrectly paired?

(i) Taxes on Agricultural income – State
(ii) Taxes on land and buildings – State
(iii) Taxes on the consumption or sale of Electricity – Centre
(iv) Land Revenue – Centre

(A) (i) and (ii)
(B) (ii) and (iii)
(C) (iii) and (iv)
(D) (i) and (iv)
(E) Answer not known

தவறான இணையைக் கண்டுபிடி:

(i) வேளாண் வருமான வரி – மாநிலம்
(ii) நிலம் மற்றும் கட்டிடங்கள் மீதான வரி – மாநிலம்
(iii) மின்சார நுகர்வு அல்லது விற்பனைக்கான வரி – ஒன்றிய அரசு
(iv) நில வருவாய் – ஒன்றிய அரசு

(A) (i) மற்றும் (ii)
(B) (ii) மற்றும் (iii)
(C) (iii) மற்றும் (iv)
(D) (i) மற்றும் (iv)
(E) விடை தெரியவில்லை

170. The functional head of NITI Aayog

(A) Chairman
(B) Ex-officio members
(C) Vice-Chairman
(D) President of India
(E) Answer not known

நிதி ஆயோக்கின் நிர்வாக தலைவர் யார்?

(A) தலைவர்
(B) அதிகாரப்பூர்வ உறுப்பினர்கள்
(C) துணைத் தலைவர்
(D) இந்திய ஜனாதிபதி
(E) விடை தெரியவில்லை

Adda247 GET IT ON Google Play

171. A woman reformer who was instrumental in Dr. Muthulakshmi's introduction of the Devadasi Abolition Act

(A) Moovalur Ramamirtham Ammaiyar

(B) Annie Besant Ammaiyar

(C) Dr. Dharmambal Ammaiyar

(D) Nagammaiyar

(E) Answer not known

தேவதாசி முறை ஒழிப்பு சட்டம் கொண்டு வர டாக்டர். முத்துலட்சுமி அம்மையாருக்கு ஆணிவேராக இருந்த பெண் சீர்திருத்தவாதி

(A) மூவலூர் இராமாமிர்தம் அம்மையார்

(B) அன்னிபெசன்ட் அம்மையார்

(C) டாக்டர். தர்மாம்பாள் அம்மையார்

(D) நாகம்மையார்

(E) விடை தெரியவில்லை

Adda247 GET IT ON Google Play

172. The author of the book "Why I am an Atheist"?

(A) E.V.R. Periyar
(B) C.N. Annadurai
(C) Bhagat Singh
(D) Rajaguru
(E) Answer not known

"நான் ஏன் நாத்திகனாக இருக்கிறேன்"? என்ற புத்தகத்தின் ஆசிரியர்

(A) ஈ.வே.ரா. பெரியார்
(B) சி.என். அண்ணாதுரை
(C) பகத்சிங்
(D) ராஜகுரு
(E) விடை தெரியவில்லை

173. Name the author of book "Poverty and Un-British Rule in India".

(A) Bala Gangadhar Tilak
(B) Gopala Krishna Gokhale
(C) Dadabhai Naoroji
(D) M.G. Ranade
(E) Answer not known

"இந்தியாவில் வறுமையும் பிரிட்டிஷ் தன்மையற்ற ஆட்சியும்" என்ற நூலின் ஆசிரியர்

(A) பால கங்காதர திலகர்
(B) கோபால கிருஷ்ண கோகலே
(C) தாதாபாய் நௌரோஜி
(D) எம்.ஜி. ரானடே
(E) விடை தெரியவில்லை

Adda247 GET IT ON Google Play

174. Which of the following statements are true about Theeran Chinnamalai?

(i) Theeran Chinnamalai was a Palayakkarar of Kongu country who fought against the British East India Company.

(ii) He was trained by the French and Tipu.

(iii) From 1800 to July 31, 1805 (ie) the day of his hanging, Theeran Chinnamalai ceaselessly fought against the French.

(A) (i) only

(B) (i) and (iii) only

(C) (i) and (ii) only

(D) (ii) and (iii) only

(E) Answer not known

பின்வரும் கூற்றுகளில் தீரன் சின்னமலைப் பற்றிய சரியான கூற்று எது?

(i) தீரன் சின்னமலை ஆங்கிலேயக் கிழக்கிந்தியக் கம்பெனியை எதிர்த்துப் போரிட்ட கொங்கு நாட்டு பாளையக்காரர் ஆவார்.

(ii) இவர் பிரெஞ்சுக்காரர்களாலும், திப்புவாலும் பயிற்சி அளிக்கப்பட்ட பாளையக்காரர் ஆவார்.

(iii) 1800 லிருந்து அவர் தூக்கிலிடப்பட்ட 1805 ஜூலை 31 வரை பிரெஞ்சுக்காரர்களுக்கு எதிராகப் போராடினார்.

(A) (i) மட்டும்

(B) (i) மற்றும் (iii) மட்டும்

(C) (i) மற்றும் (ii) மட்டும்

(D) (ii) மற்றும் (iii) மட்டும்

(E) விடை தெரியவில்லை

Adda247 GET IT ON Google Play

175. Who published the Tamil newspaper Thozhilalan (worker)?

(A) M. Singaravelar
(B) M.C. Rajah
(C) Rettaimalai Srinivasan
(D) Moovalur Ramamirtham
(E) Answer not known

தொழிலாளன் (worker) என்ற தமிழ் பத்திரிக்கையை வெளியிட்டவர் யார்?

(A) ம. சிங்காரவேலர்
(B) எம்.சி. ராஜா
(C) இரட்டைமலை சீனிவாசன்
(D) மூவலூர் இராமாமிர்தம்
(E) விடை தெரியவில்லை

176. The LCM of two numbers is 6 times their HCF. If the HCF is 12 and one of the numbers is 36, then find the other number.

(A) 24
(B) 34
(C) 12
(D) 6
(E) Answer not known

இரு எண்களின் மீ.சி.ம ஆனது மீ.பெ.கா-வின் 6 மடங்காகும். மீ.பெ.கா 12 மற்றும் ஓர் எண் 36 எனில், மற்றோர் எண்ணைக் காண்க.

(A) 24
(B) 34
(C) 12
(D) 6
(E) விடை தெரியவில்லை

Adda247 GET IT ON Google Play

177. Pagoda was a ———— coin of Vijayanagar descent.

(A) Silver
(B) Copper
(C) Bronze
(D) Gold
(E) Answer not known

விஜய நகரப் பேரரசில் அறிமுகமான ———— நாணயம் பகோடா எனப்பட்டது.

(A) வெள்ளி
(B) செம்பு
(C) வெண்கலம்
(D) தங்கம்
(E) விடை தெரியவில்லை

178. Which of the following statements are true about V.O. Chidambaram Pillai?

(i) He was a follower of Gopalakrishna Gokhale.
(ii) He was known as Chekkiluththa Chemmal.
(iii) He founded the servants of India Society.
(iv) He was a lawyer.

(A) (iii) and (iv) only
(B) (ii), (iii) and (iv) only
(C) (ii) and (iv) only
(D) (i), (ii) and (iv) only
(E) Answer not known

கீழ்கண்ட கூற்றுகளில் வ.உ. சிதம்பரம் பிள்ளையை பற்றிய சரியான வாக்கியங்கள் எவை?

(i) கோபாலகிருஷ்ண கோகலேவின் சீடர் ஆவார்.
(ii) இவர் செக்கிழுத்த செம்மல் என்று அழைக்கப்பட்டார்.
(iii) இந்திய பணியாளர் சங்கத்தை தோற்றுவித்தார்.
(iv) வழக்கறிஞர் ஆவார்

(A) (iii) மற்றும் (iv) மட்டும்
(B) (ii), (iii) மற்றும் (iv) மட்டும்
(C) (ii) மற்றும் (iv) மட்டும்
(D) (i), (ii) மற்றும் (iv) மட்டும்
(E) விடை தெரியவில்லை

Adda247 GET IT ON Google Play

179. The term "Satyaputra" found in the Ashokan Inscription refers to

(A) Adiyaman
(B) Karikalan
(C) Pari
(D) Neduncheralathan
(E) Answer not known

அசோகர் கல்வெட்டில் குறிப்பிடப்படும் "சத்யபுத்ரர்"

(A) அதியமான்
(B) கரிகாலன்
(C) பாரி
(D) நெடுஞ்சேரலாதன்
(E) விடை தெரியவில்லை

180. What is the meaning of the word "Extinguish" when Valluvar tries to compare lust to "Pouring Ghee to Fire"?

(A) Put out
(B) System
(C) Life
(D) Expertise
(E) Answer not known

"நெய்யால் எரிநுதுப்பேம் என்றற்றால் கௌவையால்

காமம் நுதுப்பேம் எனல்"

என்னும் குறளில் நுதுப்பேம் என்பதன் பொருள் என்ன?

(A) அவித்தல்
(B) முறைமை
(C) ஆயுள்
(D) பயில்வுடைமை
(E) விடை தெரியவில்லை

Adda247 GET IT ON Google Play

181. Which of the traits differentiates all living things from human beings as according to Thiruvalluvar?

(A) Actions
(B) Foods
(C) Dress
(D) Place
(E) Answer not known

பிறப்பினால் எல்லா உயிர்களும் சமம் எனக் கருதும் வள்ளுவர் எதன் வழி அவற்றை வேறுபடுத்துகிறார்?

(A) தொழில்
(B) உணவு
(C) உடை
(D) இடம்
(E) விடை தெரியவில்லை

182. Aksai Chin remains a disputed area between China and ————.

(A) Bangladesh
(B) India
(C) Nepal
(D) Japan
(E) Answer not known

அக்சாய் சின் ———— மற்றும் சீனாவிற்கு இடையே சர்ச்சைக்குரிய பகுதியாக உள்ளது.

(A) வங்கதேசம்
(B) இந்தியா
(C) நேபாளம்
(D) ஜப்பான்
(E) விடை தெரியவில்லை

Adda247 GET IT ON Google Play

183. Assertion [A] : Cement production and consumption continue to grow despite the general recession in the economy.

Reason [R] : India is one of the largest cement producers and ranked first in the world.

(A) [A] is true but [R] is false
(B) Both [A] and [R] are true; and [R] is the correct explanation of [A]
(C) [A] is false, [R] is true
(D) Both [A] and [R] are true, but [R] is not the correct explanation of [A]
(E) Answer not known

கூற்று [A] : பொருளாதாரத்தில் பொதுவான மந்தநிலை இருந்த போதிலும் சிமெண்ட் உற்பத்தி மற்றும் நுகர்வு தொடர்ந்து வளர்ந்து வருகிறது.

காரணம் [R] : இந்தியா மிகப்பெரிய சிமெண்ட் உற்பத்தியாளர்களில் ஒன்றாகும் மற்றும் உலகில் முதல் இடத்தில் உள்ளது.

(A) [A] சரி ஆனால் [R] தவறு
(B) [A] மற்றும் [R] இரண்டும் சரி; மேலும் [R]-ஆனது [A]-க்கான சரியான விளக்கம் ஆகும்
(C) [A] தவறு, [R] சரி
(D) [A] மற்றும் [R] இரண்டும் சரி, ஆனால் [R]-ஆனது [A]-க்கான சரியான விளக்கம் அல்ல
(E) விடை தெரியவில்லை

184. Tamil Nadu Government declares ———— as Education Development Day.

(A) 15th February
(B) 15th June
(C) 15th July
(D) 15th November
(E) Answer not known

தமிழக அரசு ———— ஆம் தேதியை கல்வி வளர்ச்சி நாளாக அறிவித்துள்ளது.

(A) 15 பிப்ரவரி
(B) 15 ஜூன்
(C) 15 ஜூலை
(D) 15 நவம்பர்
(E) விடை தெரியவில்லை

Adda247 GET IT ON Google Play

185. Tamil Nadu Gross State Domestic Product (GSDP) has grown at the rate of ————% for the year 2022-2023 as against India's GDP growth rate of 7.24% during the same period.

(A) 8.10
(B) 8.12
(C) 8.15
(D) 8.19
(E) Answer not known

2022-2023 ஆம் ஆண்டிற்கான தமிழ்நாட்டின் மொத்த மாநில உள்நாட்டு உற்பத்தி (GSDP) அதே கால கட்டத்தில் இந்தியாவின் GDP வளர்ச்சி விகிதமாக 7.24%க்கு எதிராக ————% வளர்ச்சியடைந்தது.

(A) 8.10
(B) 8.12
(C) 8.15
(D) 8.19
(E) விடை தெரியவில்லை

186. Assertion [A] : "Mangala Malai" scheme was introduced during 2012-2013.

Reason [R] : To facilitate the orphan girls to get a suitable bridegroom.

(A) [A] is true, [R] is false
(B) Both [A] and [R] are true, [R] is the correct explanation of [A]
(C) [A] is false, [R] is true
(D) Both [A] and [R] are true, [R] is not the correct explanation of [A]
(E) Answer not known

கூற்று [A] : "மங்கள மாலை திட்டம்" 2012-2013இல் அறிமுகப்படுத்தப்பட்டது.

காரணம் [R] : அனாதை பெண்களுக்கு தகுந்த மணமகன் கிடைக்க வழிவகை செய்கிறது.

(A) [A] சரி, [R] தவறு
(B) [A] மற்றும் [R] இரண்டும் சரி, [R]-என்பது [A]-வின் சரியான விளக்கம்
(C) [A] தவறு, [R] சரி
(D) [A] மற்றும் [R] இரண்டும் சரி, [R]-என்பது [A]-வின் சரியான விளக்கம் இல்லை
(E) விடை தெரியவில்லை

Adda247 GET IT ON Google Play

187. Who said "Better Bullock carts and freedom than a train deluxe with subjection"?

(A) M. Veeraraghavachari

(B) B.P. Wadia

(C) G.S. Arundale

(D) Annie Besant

(E) Answer not known

அதிநவீன வசதிகளுடன் கூடிய ரயிலில் அடிமைகளாக இருப்பதை விட சுதந்திரத்துடன் கூடிய மாட்டு வண்டியே சிறந்தது எனக் கூறியவர்

(A) M. வீரராகவாச்சாரி

(B) B.P. வாடியா

(C) G.S. அருண்டேல்

(D) அன்னிபெசன்ட்

(E) விடை தெரியவில்லை

Adda247 GET IT ON Google Play

188. The H.C.F. of two numbers is 11 and their L.C.M is 693. If one of the number is 77, find the other

(A) 79 (B) 88

(C) 99 (D) 77

(E) Answer not known

இரு எண்களின் மீ.பொ.வ 11 மற்றும் அவற்றின் மீ.சி.ம. 693. ஓர் எண் 77 எனில் மற்றொரு எண் என்ன?

(A) 79 (B) 88

(C) 99 (D) 77

(E) விடை தெரியவில்லை

189. A merchant has 120 ltrs and 180 ltrs of two kinds of oil. He wants to sell oil by filling the two kinds of oil in tins of equal volumes. What is the greatest capacity of such a tin?

(A) 10 ltrs (B) 30 ltrs

(C) 60 ltrs (D) 90 ltrs

(E) Answer not known

வியாபாரி ஒருவர் இரண்டு வகையான எண்ணெய்களை முறையே 120 லி, 180 லி என இரு கலங்களில் வைத்துள்ளார். சம அளவு கொண்ட கலனில் அந்த இரண்டு எண்ணெய்களை நிரப்பி விற்க விரும்பினார். கலன் கொள்ளும் அதிகபட்ச கொள்ளளவு என்ன?

(A) 10 லி (B) 30 லி

(C) 60 லி (D) 90 லி

(E) விடை தெரியவில்லை

Adda247 GET IT ON Google Play

190. If $1^3 + 2^3 + 3^3 + ... + K^3 = 72900$ then find $1 + 2 + 3 + ... + K$.

(A) 220 (B) 370

(C) 270 (D) 170

(E) Answer not known

$1^3 + 2^3 + 3^3 + ... + K^3 = 72900$ எனில், $1 + 2 + 3 + ... + K$ யின் மதிப்பு காண்க.

(A) 220 (B) 370

(C) 270 (D) 170

(E) விடை தெரியவில்லை

191. In the series 2, 3, 5, 9, x, 33, y, ... what is the value of $x + y$?

(A) 65 (B) 72

(C) 75 (D) 82

(E) Answer not known

2, 3, 5, 9, x, 33, y, ... என்ற தொடரில் $x + y$ ன் மதிப்பு என்ன?

(A) 65 (B) 72

(C) 75 (D) 82

(E) விடை தெரியவில்லை

192. When we write AZBYCX ..... YBZA how many consonants will appear to the left of the vowels?

(A) 7 (B) 8

(C) 9 (D) 10

(E) Answer not known

AZBYCX ..... YBZA என்றவாறு எழுதும் போது ஆங்கில உயிரெழுத்திற்கு இடது புறம் அருகில் வரக்கூடிய உயிரெழுத்து அல்லாத எழுத்துக்கள் எத்தனை?

(A) 7 (B) 8

(C) 9 (D) 10

(E) விடை தெரியவில்லை

Adda247 GET IT ON Google Play

193. If Rameela says, "Ragavi's father Raman is the only son of my father-in-law Ramanathan", then how is Ramani, who is the sister of Ragavi, related to Ramanathan?

(A) Wife
(B) Sister
(C) Daughter
(D) Grand Daughter
(E) Answer not known

ரமீலா கூறுகையில், "எனது மாமனாரான ராமனாதனின் ஒரே மகனான ராமன் ராகவியின் தந்தை", ரமணி, ராகவியின் சகோதரி என்றால் ரமணி ராமனாதனுக்கு என்ன உறவு?

(A) மனைவி
(B) சகோதரி
(C) மகள்
(D) பேத்தி
(E) விடை தெரியவில்லை

194. 3 men and 4 women can earn Rs. 3,780 in 7 days. 11 men and 13 women earn Rs. 15,040 in 8 days. In what time will 7 men and 9 women earn Rs. 12,400?

(A) 9 days
(B) 12 days
(C) 10 days
(D) 11 days
(E) Answer not known

3 ஆண்கள் மற்றும் 4 பெண்கள் 7 நாள்களில் ரூ.3,780 சம்பாதிக்கின்றனர். 11 ஆண்கள் மற்றும் 13 பெண்கள் சேர்ந்து 8 நாள்களில் ரூ.15,040 சம்பாதிக்கின்றனர் எனில் 7 ஆண்கள் மற்றும் 9 பெண்கள் சேர்ந்து எவ்வளவு நாள்களில் ரூ.12,400 சம்பாதிப்பர்?

(A) 9 நாள்கள்
(B) 12 நாள்கள்
(C) 10 நாள்கள்
(D) 11 நாள்கள்
(E) விடை தெரியவில்லை

Adda247 GET IT ON Google Play

195. For the principal Rs.10,000 the rate of interest is 15 p.a. for 3 years. Find the difference between C.I and S.I.

(A) 70.86 (B) 708

(C) 708.75 (D) 775

(E) Answer not known

அசல் தொகை ரூ. 10,000 ஆனது 15% ஆண்டு வட்டியில் 3 ஆண்டுகளுக்கு கிடைக்கும் கூட்டு வட்டிக்கும், தனி வட்டிக்கும் இடையேயான வித்தியாசம் காண்க.

(A) 70.86 (B) 708

(C) 708.75 (D) 775

(E) விடை தெரியவில்லை

196. A person takes a loan of Rs.2,000 at 6% simple interest. He returns Rs.1,000 at the end of one year. In order to clear his dues at the end of 2 years how much he would pay?

(A) Rs. 1,240 (B) Rs. 1,180

(C) Rs. 1,120 (D) Rs. 1,200

(E) Answer not known

ஒருவர் ரூ. 2,000 ஐ 6% தனிவட்டிக்கு கடன் வாங்குகிறார். ஓர் ஆண்டு முடிவில் ரூ. 1,000 ஐ திருப்பி செலுத்துகிறார் எனில் அவர் அக்கடனை இரண்டாம் ஆண்டு முடிவில் முழுவதுமாக முடிக்க எவ்வளவு தொகை செலுத்த வேண்டும்?

(A) ரூ. 1,240 (B) ரூ. 1,180

(C) ரூ. 1,120 (D) ரூ. 1,200

(E) விடை தெரியவில்லை

Adda247 GET IT ON Google Play

197. Vignesh borrows Rs.10,000 for 2 years at 4% p.a. simple interest. He lends it to Sanjay at 6% p.a. for 2 years. Find his gain in this transaction per year.

(A) 200 (B) 400

(C) 600 (D) 800

(E) Answer not known

விக்னேஷ் 2 ஆண்டுகளுக்கு 4% வட்டிவீதத்தில் ரூ. 10,000 கடனாக பெற்றார். இந்தப் பணத்தை சஞ்சையிடம் 2 ஆண்டுகளுக்கு 6% வட்டிவீதத்தில் கடனாகக் கொடுத்தார். இந்தப் பரிமாற்றத்தில் அவருக்குக் கிடைத்த ஓர் ஆண்டின் லாபம் என்ன?

(A) 200 (B) 400

(C) 600 (D) 800

(E) விடை தெரியவில்லை

198. Find the ratio between HCF and LCM of the numbers 7 and 13.

(A) 1 : 91 (B) 13 : 7

(C) 91 : 10 (D) 7 : 13

(E) Answer not known

7 மற்றும் 13 ஆகிய எண்களின் மீ.பொ.வ மற்றும் மீ.சி.ம வின் விகிதத்தைக் காண்க.

(A) 1 : 91 (B) 13 : 7

(C) 91 : 10 (D) 7 : 13

(E) விடை தெரியவில்லை

Adda247 GET IT ON Google Play

199. Kayal bought 5 dozen eggs. Out of that 45 eggs are good eggs. Express the number of rotten eggs in percentage.

(A) 45% (B) 35%

(C) 25% (D) 15%

(E) Answer not known

கயல் 5 டசன் முட்டைகளை வாங்கினார். அதில் 45 முட்டைகள் நல்ல முட்டைகள், எனில் கெட்டுவிட்ட முட்டைகளின் சதவீதத்தைக் காண்க.

(A) 45% (B) 35%

(C) 25% (D) 15%

(E) விடை தெரியவில்லை

200. If Sunday = 2, Tuesday = 3, Thursday = 2. What is the value of Monday?

(A) 1 (B) 2

(C) 3 (D) 4

(E) Answer not known

Sunday = 2, Tuesday = 3, Thursday = 2 எனில் Monday வின் மதிப்பு என்ன?

(A) 1 (B) 2

(C) 3 (D) 4

(E) விடை தெரியவில்லை

Adda247 GET IT ON Google Play

SPACE FOR ROUGH WORK

Adda247

Adda247
GET IT ON Google Play

SPACE FOR ROUGH WORK

Adda247

Adda247
GET IT ON Google Play

SPACE FOR ROUGH WORK

Adda247

Adda247
GET IT ON Google Play

SPACE FOR ROUGH WORK

Adda247

Adda247 GET IT ON Google Play

CCSE4GT/2024

Register Number | | | | | | | | | | |

2024

GENERAL TAMIL (SSLC Standard) WITH GENERAL STUDIES (SSLC Standard)

This booklet contains

Part-A (Tamil Eligibility-Cum-Scoring test) and Part-B (General Studies)

Duration: Three Hours] **[Total Marks : 300**

Read the following instructions carefully before you begin to answer the questions.

IMPORTANT INSTRUCTIONS

1. You will be supplied with this question booklet 15 minutes prior to the commencement of the examination.
2. This question booklet contains **200** questions.
3. Before shading the Question Booklet Series Number in the OMR answer sheet and answering the questions, you shall check whether all the questions are printed serially and ensure that there are no blank pages in the question booklet. **If any defect is noticed in the question booklet, it shall be reported to the invigilator within ten minutes before the commencement of the examination and candidate must get it replaced with another complete question booklet. If the defect is reported after the commencement of the examination, it will not be replaced.**
4. Answer all the questions. All questions carry equal marks.
5. You must write your register number in the space provided on the top right side of this page. Do not write anything else on the question booklet.
6. An OMR answer sheet will be supplied to you separately by the room invigilator to shade the answers. Instructions regarding filling of answers etc., which are to be followed mandatorily, are provided in the answer sheet and in the memorandum of admission (Hall Ticket).
7. **Invalidation of Answer Sheet**
   1) The Question Booklet Number should be written and the corresponding bubbles should be shaded. The Question Booklet Number shaded by the candidate in the bubble will be treated as final. The OMR Answer Sheet will be invalidated even if correct Question Booklet Number is written but the bubbles for Question Booklet Number are either not shaded or shaded.
      - incorrectly
      - improperly
      - in multiple
      - out of question booklet number series printed (i.e. not in range of question booklet number series)
      - one or more bubble left blank
      - other number than the one printed in Question Booklet supplied to you.

   2) Answer Sheet will be invalidated if other than black ink ball point pen is used for shading.
8. **Deduction of Marks**
   - If the Question Booklet Number is not written or partially written in the space provided, five marks will be deducted from the total marks obtained by the candidate.
9. Each question comprises five responses (answers) : i.e. (A), (B), (C), (D) and (E). You have to select ONLY ONE correct answer from (A) or (B) or (C) or (D) and shade the same in your answer sheet. If you feel that there are more than one correct answer, shade the one which you consider the best. **If you do not know the answer, you have to mandatorily shade (E).** In any case, you should choose ONLY ONE answer for each question. If you shade more than one answer for a question, it will be treated as a wrong answer even if one of the answers shaded by you happens to be correct.
10. You should not remove or tear off any sheet from this question booklet. You are not allowed to take this question booklet and the answer sheet out of the examination room during the time of the examination. After the examination is over, you must handover your answer sheet to the invigilator and You are allowed to take the question booklet with you.
11. **You should not make any marking in the question booklet except in the space provided at the last pages of the question booklet, which can be used for rough work. This instruction should be strictly adhered to.**
12. For questions in Sl. Nos. **101** to **200** (Part-B), English version is final.
13. Failure to comply with any of the above instructions will render you liable for such action as the Commission may decide at their discretion.

SEAL

←