Adda247 GET IT ON Google Play

The World Health Organisation (WHO) has approved the use of an 'mpox' vaccine (MVA-BN), for the first time in September 2024. Which of the following has developed it ?

(1) Bharat Nuron, an Indian pharmaceutical company

(2) Boston Nitric, an US pharmaceutical company

(3) Bavarian Nordic, a Danish pharmaceutical company

(4) Belgian NOVO, a Belgian pharmaceutical company

ప్రపంచ ఆరోగ్య సంస్థ (WHO) మొట్టమొదటిసారిగా సెప్టెంబర్ 2024 లో ఒక 'ఎమ్‌పాక్స్' టీకాను (MVA-BN) (mpox vaccine) అమోదించింది. ఈ కింది వాటిలో ఏది దీనిని అభివృద్ధి చేసింది ?

(1) భారత్ న్యూరాన్, ఒక భారత ఫార్మాసూటికల్ కంపెనీ

(2) బోస్టన్ నైట్రిక్, ఒక US ఫార్మాసూటికల్ కంపెనీ

(3) బవారియన్ నోర్డిక్, ఒక డానిష్ ఫార్మాసూటికల్ కంపెనీ

(4) బెల్జియన్ నోవో, ఒక బెల్జియన్ ఫార్మాసూటికల్ కంపెనీ

2. Which of the following statements are true in relation to the General Elections - 2024 to the Lok Sabha ?

A. The election schedule was announced on 20th February 2024 by the Election Commission of India.

B. The first phase of election was held on 19th April 2024.

C. The voting in Telangana was held on 13th May 2024.

D. In this election, for the first time, vote from home facility was introduced to women.

Choose the **correct** answer :

(1) C and D only (2) B and C only

(3) A, C and D only (4) A and B only

2024 లోకసభ సార్వత్రిక ఎన్నికలకు సంబంధించి క్రింది వ్యాఖ్యలలో ఏవి ఒప్పు ?

A. భారత ఎన్నికల సంఘం 20 ఫిబ్రవరి 2024 నాడు ఎన్నికల షెడ్యూల్‌ను ప్రకటించింది.

B. 19 ఏప్రిల్ 2024 నాడు మొదటి విడత ఎన్నికలు జరిగాయి.

C. 13 మే 2024 నాడు తెలంగాణలో ఓటింగ్ జరిగింది.

D. మొదటిసారిగా ఈ ఎన్నికలలో మహిళలకు ఇంటి నుండి ఓటు వేసే సదుపాయాన్ని కల్పించారు.

సరైన సమాధానాన్ని ఎంచుకొనుము :

(1) C మరియు D మాత్రమే (2) B మరియు C మాత్రమే

(3) A, C మరియు D మాత్రమే (4) A మరియు B మాత్రమే

3. Who among the following was conferred with Major Dhyan Chand Khel Ratna Award, 2023 in badminton ?

(1) Chirag Chandrashekhar Shetty (2) Sheetal Devi

(3) Ojas Deotale (4) P.V. Sindhu

క్రింది వారిలో ఎవరికి 2023 వ సంవత్సరానికి గాను బ్యాడ్మింటన్‌లో మేజర్ ధ్యాన్ చంద్ ఖేల్ రత్న అవార్డు ఇవ్వటం జరిగింది ?

(1) చిరాగ్ చంద్రశేఖర్ శెట్టి (2) శీతల్ దేవి

(3) ఓజాస్ డియోటేలే (4) పి.వి. సింధు

Test Prime

ALL EXAMS, ONE SUBSCRIPTION

70,000+ Mock Tests

Personalised Report Card

Unlimited Re-Attempt

600+ Exam Covered

Previous Year Papers

500% Refund

IBPS

NABARD

INDIAN RAILWAYS

ATTEMPT FREE MOCK NOW

Adda247 GET IT ON Google Play

4. Which of the following statements about India Open Shooting Competitions 2024 held in Goa are correct ?
A. Manideep Jetta secured two gold medals.
B. C. Pranathi won one gold and one silver medals.
C. B. Shankar won one gold medal.
D. Arcita Karar earned gold medals in both the 10 m Air Pistol Junior Women Individual and Team categories.
Choose the **correct** answer :
(1) A, B, C and D
(2) A and D only
(3) A and B only
(4) A, B and C only

కింది వ్యాఖ్యలలో గోవాలో జరిగిన ఇండియా ఓపెన్ షూటింగ్ పోటీలు 2024 కు సంబంధించి సరైనవి ఏవి ?
A. మనిదీప్ జెట్టా రెండు బంగారు పతకాలను గెలిచాడు.
B. C. ప్రణతి ఒక బంగారు మరియు ఒక రజత పతకాలను గెలిచింది.
C. B. శంకర్ ఒక బంగారు పతకాన్ని గెలిచాడు.
D. అర్చిత కారార్ 10 మీటర్ల ఎయిర్ పిస్టల్‌లో జూనియర్ మహిళా వ్యక్తిగత మరియు టీమ్ కేటగిరీలు రెండింటిలో బంగారు పతకం గెలిచింది.
సరైన జవాబును ఎంచుకొనుము :
(1) A, B, C మరియు D
(2) A మరియు D మాత్రమే
(3) A మరియు B మాత్రమే
(4) A, B మరియు C మాత్రమే

5. A new tick-born virus called 'Wetland Virus' has been discovered in :
(1) Indonesia (2) Ethiopia (3) Bhutan (4) China
'చిత్తడి నేల వైరస్' (Wetland Virus) గా పిలవబడే ఒక కొత్త టిక్-బోర్న్ వైరస్‌ను ఇక్కడ కనుగొన్నారు :
(1) ఇండోనేషియా (2) ఇతియోపియా (3) భూటాన్ (4) చైనా

6. The capital of which of the following is renamed as 'Sri Vijaya Puram' ?
(1) Andaman and Nicobar Islands
(2) Lakshadweep Islands
(3) Sri Lanka
(4) Bali Islands
ఈ కింది వాటిలో దేని రాజధాని నగరాన్ని 'శ్రీ విజయ పురం' గా పునర్ నామకరణం చేసారు ?
(1) అండమాన్ మరియు నికోబార్ ద్వీపాలు
(2) లక్షద్వీప్ ద్వీపాలు
(3) శ్రీలంక
(4) బాలీ ద్వీపాలు

7. Which of the following statements related to the 16th Finance Commission is/are **true** ?
A. It was constituted in December, 2023 with Arvind Panagariya as it's Chairman.
B. Ajay Narayan Jha was appointed as the secretary of the 16th Finance Commission.
C. The recommendations of the 16th Finance Commission covers a period of 5 years from April 2025 to March 2030.
Choose the **correct** answer :
(1) A and C only
(2) A, B and C
(3) A only
(4) B only

16 వ ఆర్థిక సంఘానికి సంబంధించి క్రింది వ్యాఖ్యలలో ఏది/ఏవి **ఒప్పు** ?
A. అరవింద్ పణగారియా ఛైర్మన్‌గా డిసెంబర్ 2023 లో ఈ సంఘాన్ని ఏర్పాటు చేయటం జరిగింది.
B. అజయ్ నారాయణ్ ఝాను 16 వ ఆర్థిక సంఘానికి కార్యదర్శిగా నియమించటం జరిగింది.
C. 16 వ ఆర్థిక సంఘపు సిఫారసులు ఏప్రిల్ 2025 నుండి మార్చి 2030 వరకు గల 5 సంవత్సరాలకు వర్తిస్తాయి.
సరియైన సమాధానాన్ని ఎంపిక చేయుము :
(1) A మరియు C మాత్రమే
(2) A, B మరియు C
(3) A మాత్రమే
(4) B మాత్రమే

Adda247 GET IT ON Google Play

8. India launched it's National Blockchain Framework known as :
(1) Agastya - Blockchain Technology Stack
(2) Paripoorna - Blockchain Technology Stack
(3) Vishvasya - Blockchain Technology Stack
(4) Samagra - Blockchain Technology Stack

భారతదేశంచే ప్రారంభించబడిన జాతీయ బ్లాక్‌చైన్ ఫ్రేంవర్క్‌ను ఇలా పిలుస్తారు :
(1) అగస్త్య – బ్లాక్‌చైన్ టెక్నాలజీ స్టాక్
(2) పరిపూర్ణ – బ్లాక్‌చైన్ టెక్నాలజీ స్టాక్
(3) విశ్వస్య – బ్లాక్‌చైన్ టెక్నాలజీ స్టాక్
(4) సమగ్ర – బ్లాక్‌చైన్ టెక్నాలజీ స్టాక్

9. Government of India started a new 'Technology Security Initiative' (TSI) to strengthen strategic partnership with which of the following countries ?
(1) Japan
(2) Australia
(3) The United Kingdom
(4) The United States

కింది వాటిలోని ఏ దేశంతో వ్యూహాత్మక భాగస్వామ్యాన్ని బలోపేతం చేయడానికి భారత ప్రభుత్వం కొత్త సాంకేతిక భద్రతా చొరవ (Technology Security Initiative - TSI) ను ప్రారంభించింది ?
(1) జపాన్
(2) ఆస్ట్రేలియా
(3) యునైటెడ్ కింగ్‌డం
(4) యునైటెడ్ స్టేట్స్

10. During the Indian Prime Minister's visit to Singapore in September 2024, MoUs were signed between two countries in the following areas :
A. Bio-technology
B. Digital technologies
C. Health and medicine
D. Semiconductors

Choose the **correct** answer :
(1) A and D only
(2) B, C and D only
(3) A, B, C and D
(4) A, B and C only

సెప్టెంబర్ 2024 లో, భారత ప్రధాన మంత్రి సింగపూర్ పర్యటనలో భాగంగా ఇరు దేశాల మధ్య ఈ కింది రంగాలలో అవగాహన ఒప్పందాలు కుదిరినాయి :
A. బయోటెక్నాలజీ
B. డిజిటల్ టెక్నాలజీలు
C. ఆరోగ్యం మరియు వైద్యం
D. సెమికండక్టర్లు

సరైన జవాబును ఎంచుకొనుము :
(1) A మరియు D మాత్రమే
(2) B, C మరియు D మాత్రమే
(3) A, B, C మరియు D
(4) A, B మరియు C మాత్రమే

11. The Indian International Maritime Dispute Resolution Centre (IIMDRC) was launched at :
(1) Porbandar (2) Visakhapatnam (3) Goa (4) Cochin

భారతీయ అంతర్జాతీయ సముద్ర వివాద పరిష్కార కేంద్రం (IIMDRC) ఇక్కడ ప్రారంభించబడింది :
(1) పోర్బందర్ (2) విశాఖపట్నం (3) గోవా (4) కొచ్చిన్

Adda247 GET IT ON Google Play

12. Government of India launched 'Ideas-4LiFE' portal for inviting ideas related to products and services, which induce behavioural changes related to :
(1) Environment-friendly lifestyles (2) Woman-friendly lifestyles
(3) Old-age-friendly lifestyles (4) Corruption resisting lifestyles

భారత ప్రభుత్వం ఈ కింది ఏ ప్రవర్తనా మార్పులను ప్రేరేపించే ఉత్పత్తులకు, సేవలకు సంబంధించిన ఆలోచనలు ఆహ్వానించడానికి 'ఐడియాస్-4లైఫ్' (Ideas-4LiFE) అనే పోర్టల్‌ను ప్రారంభించింది ?
(1) పర్యావరణ స్నేహపూర్వక జీవనశైలి (2) మహిళలపట్ల స్నేహపూర్వక జీవనశైలి
(3) వృద్ధాప్య స్నేహపూర్వక జీవనశైలి (4) అవినీతి నిరోధక జీవనశైలి

13. Consider the following statements about the India Middle East-Europe Economic Corridor (IMEC) :
A. It comprises of an Eastern Corridor connecting India to the Gulf region and a Northern Corridor connecting the Gulf region to Europe.
B. It will include air routes along with road transport routes only.
Choose the **correct** answer :
(1) Both A and B (2) Neither A nor B
(3) A only (4) B only

ఇండియా మిడిల్ ఈస్ట్–యూరప్ ఎకనామిక్ కారిడార్ (IMEC) కు సంబంధించి కింది వ్యాఖ్యలను గ్రహించుము :
A. ఇది భారతదేశాన్ని గల్ఫ్ ప్రాంతానికి కలిపే తూర్పు కారిడార్ మరియు గల్ఫ్ ప్రాంతాన్ని యూరప్‌నకు అనుసంధానం చేసే ఉత్తర కారిడార్‌ను కలిగి ఉన్నది.
B. ఇది విమాన మార్గాలతో పాటు రోడ్డు రవాణా మార్గాలను మాత్రమే కలిగి ఉంటుంది.
సరైన జవాబును ఎంచుకొనుము :
(1) A మరియు B రెండూ (2) A మరియు B రెండూ కావు
(3) A మాత్రమే (4) B మాత్రమే

14. Which of the following statements about 'Blind Eye' is/are **true** ?
A. It is innovated by a teenager from Telangana.
B. It is recognised by the imaGen Ventures as one of the remarkable innovations.
C. The innovator is the founder of 'Allien Innovations'.
Choose the **correct** answer :
(1) A and C only (2) A only
(3) A and B only (4) A, B and C

కింది వ్యాఖ్యలలో 'బ్లైండ్ ఐ'కి సంబంధించి ఏది/ఏవి **ఒప్పు** ?
A. దీనిని తెలంగాణకు చెందిన ఒక యుక్త వయస్కుడు కనుగొన్నాడు.
B. దీనిని ఇమాజెన్ వెంచర్స్ (imaGen Ventures) ఒక అసాధారణ నవీన కల్పనగా గుర్తించింది.
C. దీని ఆవిష్కర్త 'ఏలియన్ ఆవిష్కరణల' స్థాపకుడు (founder).
సరైన జవాబును ఎంచుకొనుము :
(1) A మరియు C మాత్రమే (2) A మాత్రమే
(3) A మరియు B మాత్రమే (4) A, B మరియు C

15. Who is the director of a documentary feature film 'To Kill a Tiger' nominated for Oscar Award - 2024 ?
(1) Nisha Pahuja (2) R. Mahadevan (3) Nikhil Mahajan (4) Kartiki Gonsalves

ఆస్కార్ అవార్డు - 2024 కు నామినేట్ చేయబడిన డాక్యుమెంటరీ చలనచిత్రం 'టు కిల్ ఎ టైగర్' (To Kill a Tiger) యొక్క దర్శకుడు ఎవరు ?
(1) నిషా పహుజ (2) ఆర్. మహాదేవన్ (3) నిఖిల్ మహాజన్ (4) కార్తీకి గొన్సల్వ్స్

Adda247 GET IT ON Google Play

16. Which of the following features concerning Artificial Intelligence (AI) system figured in the resolution adopted in the UN General Assembly in March 2024 ?

A. Safe B. Secure C. Honest D. Trustworthy

Choose the correct answer :

(1) C and D only (2) A, B and D only
(3) A and B only (4) A, B and C only

కృత్రిమ మేధ (Artificial Intelligence) పద్ధతుల ప్రచారం పై 2024 మార్చిలో ఐక్యరాజ్య సమితి సర్వ ప్రతినిధి సభ (General Assembly) లో ఆమోదింపబడిన తీర్మానంలో క్రింది లక్షణాలలో (features) ఏవి ఉన్నాయి ?

A. సురక్షితం B. భద్రం C. నిజాయితీ D. నమ్మదగిన

సరైన సమాధానాన్ని ఎంచుకొనుము :

(1) C మరియు D మాత్రమే (2) A, B మరియు D మాత్రమే
(3) A మరియు B మాత్రమే (4) A, B మరియు C మాత్రమే

17. Which of the following statements is/are true with regard to Jaya Varma Sinha ?

A. She was appointed to the post of Chairperson and CEO of Railway Board in 2023.
B. She is the first woman Chairperson of Railway board.

Choose the **correct** answer :

(1) A and B both (2) Neither A nor B (3) A only (4) B only

జయా వర్మ సిన్హాకు సంబంధించి క్రింది వ్యాఖ్యలలో ఏది/ఏవి ఒప్పు ?

A. 2023 లో ఈమెను రైల్వే బోర్డు ఛైర్‌పర్సన్ మరియు ముఖ్య కార్యనిర్వహణాధికారిగా నియమించటం జరిగింది.
B. రైల్వే బోర్డుకు ఈమె మొట్టమొదటి మహిళా ఛైర్‌పర్సన్.

సరైన సమాధానాన్ని ఎంచుకొనుము :

(1) A మరియు B రెండూ (2) A మరియు B రెండూ కావు (3) A మాత్రమే (4) B మాత్రమే

18. A mock drill termed as 'Vishanu Yuddh Abhyas' was conducted at Ajmer in Rajasthan in September 2024. This was meant for :

(1) Biological warfare preparedness (2) Pandemic preparedness
(3) Combating floods (4) Cyber war preparedness

సెప్టెంబర్ 2024 లో రాజస్థాన్‌లోని అజ్మీర్‌లో 'విశాను యుద్ధ్ అభ్యాస్' అనే ఒక మాక్ డ్రిల్‌ను నిర్వహించారు. ఇది దీనికి సంబంధించింది :

(1) జీవ యుద్ధ సంసిద్ధత (2) మహమ్మారిని ఎదుర్కునే సంసిద్ధత
(3) వరదలను ఎదుర్కొనుట (4) సైబర్ యుద్ధ సంసిద్ధత

19. Which of the following countries has completed its first nuclear power plant known as 'Barakah Nuclear Energy Plant' ?

(1) Iran (2) Bahrain
(3) The United Arab Emirates (4) Saudi Arabia

క్రింది ఏ దేశం 'బరాకా అణు ఇంధన సంస్థ' గా పిలవబడే తన మొట్టమొదటి అణు విద్యుత్తు కర్మాగారాన్ని పూర్తిచేసింది ?

(1) ఇరాన్ (2) బహరైన్
(3) యునైటెడ్ అరబ్ ఎమిరేట్స్ (4) సౌదీ అరేబియా

20. Which of the following got the award for Best Documentary at the 70th National Film Awards for the year 2022, declared in 2024 ?

(1) Kantara (2) Murmurs of the Jungle
(3) Aattam (4) Brahmastra

కింది వాటిలో 2024 లో ప్రకటించిన 70 వ జాతీయ చలనచిత్ర అవార్డులలో, 2022 సంవత్సరానికి గాను ఉత్తమ డాక్యుమెంటరీ అవార్డు పొందినది ఏది ?

(1) కాంతార (2) మర్‌మర్స్ ఆఫ్ ది జంగల్
(3) అట్టం (4) బ్రహ్మాస్త్ర

Adda247 GET IT ON Google Play

21. Where did the 13th Ministerial Conference of World Trade Organisation (WTO), 2024 take place ?

(1) Doha (2) Abu Dhabi (3) Riyadh (4) Amman

ప్రపంచ వాణిజ్య సంస్థ (World Trade Organisation) యొక్క 13 వ మంత్రుల స్థాయి సమావేశం, 2024 ఎక్కడ జరిగింది ?

(1) దోహా (2) అబు ధాబి (3) రియాద్ (4) అమ్మాన్

22. Consider the following in relation to the Skill University in Telangana :

A. Srini Raju has been appointed as the co-chairman of this University.

B. The state government has appointed industrialist Anand Mahindra as the University Chairman.

Choose the **correct** answer :

(1) A only (2) B only (3) Both A and B (4) Neither A nor B

తెలంగాణలో స్కిల్ యూనివర్సిటీకి సంబంధించి కింది వాటిని పరిగణించుము :

A. ఈ యూనివర్సిటీకి శ్రీని రాజును కో-ఛైర్మన్‌గా నియమించారు.

B. రాష్ట్ర ప్రభుత్వం ప్రముఖ పారిశ్రామికవేత్త ఆనంద్ మహీంద్రను ఛైర్మన్‌గా నియమించింది.

సరైన సమాధానాన్ని ఎంచుకొనుము :

(1) A మాత్రమే (2) B మాత్రమే (3) A మరియు B రెండూ (4) A మరియు B రెండూ కావు

23. In 2024, the President of India conferred Bharat Ratna awards to four famous Indians. Which one of the following is **not** a recipient of the same ?

(1) Karpoori Thakur (2) Chaudhary Charan Singh

(3) Atal Bihari Vajpayee (4) M.S. Swaminathan

2024 లో భారత రాష్ట్రపతి నలుగురు ప్రముఖ భారతీయులకు భారత రత్న అవార్డులను ప్రదానం చేశారు. ఈ కింది వారిలో అవార్డు గ్రహీత **కానిది** ఎవరు ?

(1) కర్పూరి ఠాకూర్ (2) చౌధరి చరణ్ సింగ్

(3) అటల్ బిహారీ వాజ్‌పేయి (4) M.S. స్వామినాథన్

24. Which of the following is **not** a planned outcome of the Telangana Global Artificial Intelligence (AI) Summit 2024 ?

(1) Collaboration and Investment

(2) Responsible AI

(3) Uniting leading minds

(4) Fostering an Independent ecosystem for innovation

కింది వాటిలో తెలంగాణ గ్లోబల్ కృత్రిమ మేధ (AI) శిఖరాగ్ర సమావేశం 2024 యొక్క ప్రణాళికాబద్ధమైన ఫలితం **కానిది** ఏది ?

(1) పరస్పర సహకారం మరియు పెట్టుబడి

(2) బాధ్యతాయుత కృత్రిమ మేధ (AI)

(3) ప్రజ్ఞాపాఠవాలు కలిగిన ప్రముఖులను ఐక్య పరచడం

(4) ఆవిష్కరణ కోసం స్వతంత్ర పర్యావరణ వ్యవస్థను ప్రోత్సహించడం

Adda247 GET IT ON Google Play

25. Match the following countries with their ranks as per medal tally in the Paris Olympics, 2024 :

	Country		Rank
A.	China	I.	First
B.	The U.S.A.	II.	Second
C.	Australia	III.	Third
D.	France	IV.	Fourth
		V.	Fifth

Choose the correct answer :

(1) A-II, B-III, C-I, D-IV
(2) A-III, B-I, C-V, D-II
(3) A-IV, B-II, C-III, D-V
(4) A-II, B-I, C-IV, D-V

ప్యారిస్ ఒలంపిక్స్ 2024 లో సాధించిన పతకాల సంఖ్య ప్రకారం కింది దేశాలను వాటి ర్యాంకులతో జతపరచండి :

	దేశం		ర్యాంకు
A.	చైనా	I.	మొదటి
B.	యూ.ఎస్.ఏ.	II.	రెండవ
C.	ఆస్ట్రేలియా	III.	మూడవ
D.	ఫ్రాన్స్	IV.	నాల్గవ
		V.	ఐదవ

సరైన జవాబును ఎంచుకొనుము :

(1) A-II, B-III, C-I, D-IV
(2) A-III, B-I, C-V, D-II
(3) A-IV, B-II, C-III, D-V
(4) A-II, B-I, C-IV, D-V

26. Who is Narges Mohammadi ?

A. She is an Egyptian human rights lawyer.
B. She was awarded Nobel Peace Prize in 2023.

Choose the correct answer :

(1) Both A and B
(2) Neither A nor B
(3) A only
(4) B only

నర్గెస్ మొహమ్మది ఎవరు ?

A. ఆమె ఒక ఈజిప్ట్ మానవ హక్కుల లాయర్.
B. ఆమెకు 2023 లో నొబెల్ శాంతి బహుమతి లభించింది.

సరైన జవాబును ఎంచుకొనుము :

(1) A మరియు B రెండూ
(2) A మరియు B రెండూ కావు
(3) A మాత్రమే
(4) B మాత్రమే

27. Which of the following is **not** one of the main organs of the United Nations structure ?

(1) The Trusteeship Council
(2) The International Court of Justice
(3) The International Bank for Reconstruction and Development
(4) The Economic and Social Council

కింది వాటిలో ఐక్యరాజ్య సమితి ప్రధాన విభాగాలలో భాగం **కానిది** ఏది ?

(1) ట్రస్టీషిప్ కౌన్సిల్
(2) ఇంటర్‌నేషనల్ కోర్ట్ ఆఫ్ జస్టిస్
(3) ఇంటర్‌నేషనల్ బ్యాంక్ ఫర్ రికన్‌స్ట్రక్షన్ అండ్ డెవలప్‌మెంట్
(4) ఎకనామిక్ అండ్ సోషల్ కౌన్సిల్

Adda247 GET IT ON Google Play

28. Arrange the former secretaries - General of the United Nations (UN) in chronological order of their term of office :
A. Kofi Annan
B. Ban Ki-moon
C. Javier Perez de Cuellar
D. Boutros Boutros-Ghali
Choose the **correct** answer :
(1) B, D, A, C (2) C, D, A, B (3) A, B, C, D (4) D, B, A, C

ఐక్యరాజ్య సమితి మాజీ సెక్రటరీ జనరల్‌లను వారి పదవీ కాలాన్ని బట్టి కాలక్రమానుసారంలో అమర్చుము :
A. కోఫీ అన్నన్
B. బాన్ కీ-మూన్
C. జేవియర్ పెరెజ్ డి క్యూల్లర్
D. బుట్రోస్ బుట్రోస్-ఘలి
సరైన జవాబును ఎంచుకొనుము :
(1) B, D, A, C (2) C, D, A, B (3) A, B, C, D (4) D, B, A, C

29. Consider the following statements in relation to G-7 :
A. It is a formal grouping of wealthy western nations.
B. It has no permanent secretariat or legal status.
Choose the **correct** answer :
(1) Both A and B (2) Neither A nor B
(3) A only (4) B only

జి-7 కు సంబంధించి క్రింది వ్యాఖ్యలను పరిగణించుము :
A. ఇది సంపన్న పాశ్చాత్య దేశాల లాంఛన సమూహం.
B. దీనికి శాశ్వత సచివాలయం కాని, చట్ట హోదా కాని లేదు.
సరియైన జవాబును ఎంచుకొనుము :
(1) A మరియు B రెండూ (2) A మరియు B రెండూ కావు
(3) A మాత్రమే (4) B మాత్రమే

30. Consider the following statements :
A. Indian Prime Minister made an official visit to Russia in August 2024.
B. Russian President Vladimir Putin conferred Russia's highest civilian award, The "Order of Saint Andrew the Apostle" on Narendra Modi, Prime Minister of India.
Choose the **correct** answer :
(1) Both A and B (2) Neither A nor B (3) A only (4) B only

ఈ కింది వ్యాఖ్యలను పరిగణించుము :
A. అగస్టు 2024 లో భారత ప్రధాన మంత్రి రష్యాలో ఒక అధికారిక పర్యటన చేశారు.
B. భారత ప్రధాని నరేంద్ర మోడిని, రష్యా అధ్యక్షుడు వ్లాదిమిర్ పుటిన్ రష్యా అత్యున్నత పౌర పురస్కారం 'ఆర్డర్ ఆఫ్ సేయింట్ అంద్రూ ది అపోస్టెల్'తో సత్కరించారు.
సరైన జవాబును ఎంచుకొనుము :
(1) A మరియు B రెండూ (2) A మరియు B రెండూ కావు (3) A మాత్రమే (4) B మాత్రమే

31. Consider the following statements in relation to the Bay of Bengal Initiative for Multisectoral Technical and Economic Cooperation (BIMSTEC) :
A. The 5th BIMSTEC Summit was held in virtual mode in 2020.
B. At the 5th Summit, the leaders adopted the BIMSTEC Charter.
Choose the **correct** answer :
(1) Both A and B (2) Neither A nor B (3) A only (4) B only

బహుళరంగ సాంకేతిక మరియు ఆర్థిక సహకారం కొరకు బంగాళాఖాతం చొరవ (బిమ్‌స్టెక్)కు సంబంధించి కింది వ్యాఖ్యలను పరిగణించుము :
A. 5 వ బిమ్‌స్టెక్ శిఖరాగ్ర సమావేశం 2020 సంవత్సరంలో వర్చువల్‌గా నిర్వహించబడింది.
B. 5 వ శిఖరాగ్ర సమావేశంలో బిమ్‌స్టెక్ చార్టర్‌ను ఆమోదించారు.
సరైన జవాబును ఎంచుకొనుము :
(1) A మరియు B రెండూ (2) A మరియు B రెండూ కావు (3) A మాత్రమే (4) B మాత్రమే

Adda247 GET IT ON Google Play

32. Consider the following statements with regard to Ajay Banga :

A. He became the 10th President of the World Bank Group in 2022 for a 3 years term.

B. He was conferred Padma Vibhushan award by the President of India in 2021.

Choose the **correct** answer :

(1) Both A and B (2) Neither A nor B (3) A only (4) B only

అజయ్ బంగాకు సంబంధించి ఈ కింది వ్యాఖ్యలను పరిగణించుము :

A. అతడు 3 సంవత్సరాల కాలానికి గాను, 2022 లో ప్రపంచ బ్యాంకు గ్రూప్‌కు 10 వ అధ్యక్షుడుగా నియమితులయ్యారు.

B. భారత రాష్ట్రపతి అతనిని 2021 లో పద్మ విభూషణ్ అవార్డుతో సత్కరించారు.

సరైన జవాబును ఎంచుకొనుము :

(1) A మరియు B రెండూ (2) A మరియు B రెండూ కావు (3) A మాత్రమే (4) B మాత్రమే

33. Consider the following statements :

A. Prithvi is India's first indigenously developed ballistic missile.

B. "Prithvi" missile was first tested in 1990.

C. Defence Research and Development Organisation (DRDO) developed Prithvi missile under the Integrated Guided Missile Development Programme.

Choose the **correct** answer :

(1) A and B only (2) A and C only

(3) A, B and C (4) B and C only

క్రింది ప్రకటనలను పరిగణించండి :

A. దేశీయంగా అభివృద్ధి చేయబడిన భారతదేశపు మొదటి బాలిస్టిక్ క్షిపణి పృథ్వి.

B. 1990 లో "పృథ్వి" క్షిపణి మొదటి సారిగా పరీక్షించబడింది.

C. రక్షణ పరిశోధన మరియు అభివృద్ధి సంస్థ (DRDO) సమీకృత క్షిపణి అభివృద్ధి కార్యక్రమం క్రింద పృథ్వి క్షిపణిని అభివృద్ధి చేసింది.

సరియైన సమాధానాన్ని ఎన్నుకొనండి.

(1) A మరియు B మాత్రమే (2) A మరియు C మాత్రమే

(3) A, B మరియు C (4) B మరియు C మాత్రమే

34. Which of the following is correct from the smallest to the biggest on the length scale ?

A. 1 pm B. 1 nm C. 1 am D. 1 fm

Choose the **correct** answer :

(1) B < A < D < C (2) B < D < A < C (3) C < A < B < D (4) C < D < A < B

క్రింది వానిలో, కనిష్ఠ నుండి గరిష్ఠ పొడవు కొలత గలిగిన క్రమంలో సరియైనది ఏది ?

A. 1 pm B. 1 nm C. 1 am D. 1 fm

సరైన జవాబును ఎంచుకొనుము :

(1) B < A < D < C (2) B < D < A < C (3) C < A < B < D (4) C < D < A < B

35. In the "Intensity-hue-saturation color coordinate system", used in remote sensing applications, what does saturation represent ?

(1) Frequency of a color (2) Purity of a color

(3) Brightness of a color (4) Wavelength of a color

సుదూర గ్రహణం (remote sensing) అనువర్తనాలలో ఉపయోగించే ఇంటెన్సిటీ-హ్యూ-సాచురేషన్ కలర్ కోఆర్డినేట్ సిస్టం (Intensity-hue-saturation color coordinate system) లో సంతృప్తత దేనిని సూచిస్తుంది ?

(1) రంగు యొక్క పౌన:పున్యం (Frequency) (2) రంగు యొక్క స్వచ్ఛత (Purity)

(3) రంగు యొక్క ప్రకాశం (Brightness) (4) రంగు యొక్క తరంగదైర్ఘ్యం (Wavelength)

Adda247 GET IT ON Google Play

36. Consider the following two statements :

Assertion A : Rain water has a pH of 7.

Reason R : CO_2 present in the atmosphere dissolves in rain water.

Choose the **correct** answer :

(1) **A** is false but **R** is true.

(2) Both **A** and **R** are true but **R** is not the correct explanation of **A**.

(3) **A** is true but **R** is false.

(4) Both **A** and **R** are true and **R** is the correct explanation of **A**.

క్రింది రెండు వ్యాఖ్యలను పరిగణించండి :

నిశ్చితము A : వర్షపు నీటి pH విలువ 7.

కారణము R : వాతావరణములోని CO_2 వర్షపు నీటిలో కరుగుతుంది.

సరైన జవాబును ఎంచుకొనుము :

(1) **A** సరైనది కాదు కాని **R** సరైనది.

(2) **A** మరియు **R** రెండూ సరైనవి కాని **A** యొక్క సరియైన వివరణ **R** కాదు.

(3) **A** సరైనది కాని **R** సరియైనది కాదు.

(4) **A** మరియు **R** రెండూ సరైనవి మరియు **A** యొక్క సరియైన వివరణ **R**.

37. Which vitamin deficiency causes Pellagra ?

(1) Vitamin A (2) Vitamin B_5

(3) Vitamin D (4) Niacin (Vitamin B_3)

ఏ విటమిన్ లోపం వల్ల పెల్లగ్రా (Pellagra) వ్యాధి కలుగును ?

(1) విటమిన్ A (2) విటమిన్ B_5

(3) విటమిన్ D (4) నియాసిన్ (విటమిన్ B_3)

38. The Microorganism that performs the natural photosynthesis is :

(1) Virus (2) Fungi

(3) Protozoa (4) Cyanobacteria

సహజ కిరణజన్య సంయోగక్రియ జరుపు సూక్ష్మక్రిములు :

(1) వైరస్ (Virus) (2) శిలీంధ్రాలు (Fungi)

(3) ప్రోటోజోవా (Protozoa) (4) సైనోబాక్టీరియా (Cyanobacteria)

39. Dr. Verghese Kurien is known as the architect of :

(1) Pink Revolution (2) White Revolution

(3) Yellow Revolution (4) Blue and Gold Revolution

ఈ క్రింది వాటిలో, డా॥ వర్గీస్ కురియన్ దేనికి రూపశిల్పిగా ప్రసిద్ధి చెందారు ?

(1) గులాబీ విప్లవం (Pink Revolution) (2) శ్వేత విప్లవం (White Revolution)

(3) పసుపు విప్లవం (Yellow Revolution) (4) నీలం మరియు బంగారు విప్లవం (Blue and Gold Revolution)

Adda247 GET IT ON Google Play

36. Consider the following two statements :

Assertion A : Rain water has a pH of 7.

Reason R : CO_2 present in the atmosphere dissolves in rain water.

Choose the **correct** answer :

(1) **A** is false but **R** is true.

(2) Both **A** and **R** are true but **R** is not the correct explanation of **A**.

(3) **A** is true but **R** is false.

(4) Both **A** and **R** are true and **R** is the correct explanation of **A**.

క్రింది రెండు వ్యాఖ్యలను పరిగణించండి :

నిశ్చితము A : వర్షపు నీటి pH విలువ 7.

కారణము R : వాతావరణములోని CO_2 వర్షపు నీటిలో కరుగుతుంది.

సరైన జవాబును ఎంచుకొనుము :

(1) **A** సరైనది కాదు కాని **R** సరైనది.

(2) **A** మరియు **R** రెండూ సరైనవి కాని **A** యొక్క సరియైన వివరణ **R** కాదు.

(3) **A** సరైనది కాని **R** సరియైనది కాదు.

(4) **A** మరియు **R** రెండూ సరైనవి మరియు **A** యొక్క సరియైన వివరణ **R**.

37. Which vitamin deficiency causes Pellagra ?

(1) Vitamin A (2) Vitamin B_5

(3) Vitamin D (4) Niacin (Vitamin B_3)

ఏ విటమిన్ లోపం వల్ల పెల్లగ్రా (Pellagra) వ్యాధి కలుగును ?

(1) విటమిన్ A (2) విటమిన్ B_5

(3) విటమిన్ D (4) నియాసిన్ (విటమిన్ B_3)

38. The Microorganism that performs the natural photosynthesis is :

(1) Virus (2) Fungi

(3) Protozoa (4) Cyanobacteria

సహజ కిరణజన్య సంయోగక్రియ జరుపు సూక్ష్మక్రిములు :

(1) వైరస్ (Virus) (2) శిలీంధ్రాలు (Fungi)

(3) ప్రోటోజోవా (Protozoa) (4) సైనోబాక్టీరియా (Cyanobacteria)

39. Dr. Verghese Kurien is known as the architect of :

(1) Pink Revolution (2) White Revolution

(3) Yellow Revolution (4) Blue and Gold Revolution

ఈ క్రింది వాటిలో, డా॥ వర్గీస్ కురియన్ దేనికి రూపశిల్పిగా ప్రసిద్ధి చెందారు ?

(1) గులాబీ విప్లవం (Pink Revolution) (2) శ్వేత విప్లవం (White Revolution)

(3) పసుపు విప్లవం (Yellow Revolution) (4) నీలం మరియు బంగారు విప్లవం (Blue and Gold Revolution)

Adda247 GET IT ON Google Play

40. Match the following Vitamins with their common chemical names :

	Vitamins		Chemical names
A.	Vitamin C	I.	Folic Acid
B.	Vitamin M	II.	Cyanacobalamin
C.	Vitamin H	III.	Ascorbic Acid
D.	Vitamin B_{12}	IV.	Retinol
		V.	Biotin

Choose the correct answer :

(1) A-III, B-I, C-II, D-V (2) A-III, B-I, C-V, D-II
(3) A-III, B-II, C-IV, D-V (4) A-II, B-V, C-III, D-I

క్రింది విటమిన్‌లను వాటి సాధారణ రసాయన పేర్లతో జతపరుచుము.

	విటమిన్		రసాయన పేరు
A.	విటమిన్ C	I.	ఫోలిక్ ఆమ్లం
B.	విటమిన్ M	II.	సయనకోబాలమిన్
C.	విటమిన్ H	III.	అస్కార్బిక్ ఆమ్లం
D.	విటమిన్ B_{12}	IV.	రెటినోల్
		V.	బయోటిన్

సరైన జవాబును ఎన్నుకోండి :

(1) A-III, B-I, C-II, D-V (2) A-III, B-I, C-V, D-II
(3) A-III, B-II, C-IV, D-V (4) A-II, B-V, C-III, D-I

41. What type of energy is stored in a rechargeable battery such as Li-ion battery ?

(1) Nuclear (2) Electrical (3) Mechanical (4) Chemical

Li-అయాన్ బ్యాటరీ వంటి పునర్వినియోగపరచదగిన బ్యాటరీలో ఏ రకమైన శక్తి నిల్వచేయబడుతుంది ?

(1) న్యూక్లియర్ (2) విద్యుత్ (3) యాంత్రిక (4) రసాయన

42. Arrange the following in the correct order of energy flow in the biosphere :

A. Herbivores B. Primary producers
C. Detritus D. Carnivores
E. Sun

Choose the correct answer :

(1) E, B, A, D, C (2) B, A, C, D, E (3) A, B, C, D, E (4) E, B, D, A, C

క్రింది వానిని, జీవావరణంలో గలిగిన సరియైన శక్తి ప్రసార క్రమ రీతిలో అమర్చండి.

A. శాకాహారులు (Herbivores) B. ప్రాథమిక ఉత్పత్తిదారులు (Primary producers)
C. డెట్రిటస్ (Detritus) D. మాంసాహారులు (Carnivores)
E. సూర్యుడు (Sun)

సరైన సమాధానాన్ని ఎన్నుకోండి :

(1) E, B, A, D, C (2) B, A, C, D, E (3) A, B, C, D, E (4) E, B, D, A, C

43. At what temperature liquid water is more dense ?

(1) 4°C (2) 3°C (3) 0°C (4) 100°C

ఏ ఉష్ణోగ్రత వద్ద ద్రవనీరు ఎక్కువ సాంద్రత కలిగి ఉంటుంది ?

(1) 4°C (2) 3°C (3) 0°C (4) 100°C

Adda247 GET IT ON Google Play

44. Which of the following statements about Bt-Cotton are correct ?
A. It is a transgenic insect resistance crop.
B. It was developed against Bollworm pest.
C. It was developed by Monsanto (USA) and Mahyco (India) for commercialization in India.
D. After numerous studies on Bt-cotton the final approval for commercialization was granted in 2002.
Choose the **correct** answer :
(1) A, B, C and D
(2) A and D only
(3) A and B only
(4) A, B and C only

Bt–పత్తికి సంబంధించి క్రింది వ్యాఖ్యలలో ఏవి సరియైనవి ?
A. ఇది ఒక జన్యుమార్పిడి కీటక నిరోధక పంట.
B. ఇది బోల్‌వార్మ్ (Bollworm) తెగులుకు వ్యతిరేకంగా అభివృద్ధి చేయబడింది.
C. భారతదేశంలో వాణిజ్యీకరణ కోసం దీనిని మోన్‌శాంటో (USA) మరియు మహికో (India) అభివృద్ధి చేసారు.
D. Bt-పత్తి మీద అనేక అధ్యయనాల తరువాత 2002 లో వాణిజ్యీకరణకు తుది ఆమోదం లభించింది.
సరైన జవాబును ఎంచుకొనుము :
(1) A, B, C మరియు D
(2) A మరియు D మాత్రమే
(3) A మరియు B మాత్రమే
(4) A, B మరియు C మాత్రమే

45. Give the chronological order of the following events in Indian Science Journey :
A. Launch of Rohini - I Satellite.
B. Pokhran-II test.
C. Establishment of Indian Space Research Organization.
D. Establishment of Bhabha Atomic Research Centre.
Choose the **correct** answer :
(1) C, D, A, B
(2) A, B, C, D
(3) A, C, B, D
(4) D, C, A, B

భారతీయ సైన్స్ రంగంలో ఈ క్రింది సంఘటనలను కాలక్రమానుసారం ఇవ్వండి.
A. రోహిణి - I ఉపగ్రహ ప్రయోగం
B. పోఖ్రాన్-II పరీక్ష
C. భారతీయ అంతరిక్ష పరిశోధన సంస్థ స్థాపన
D. బాబా అణు పరిశోధనా కేంద్రం ఏర్పాటు
సరైన జవాబును ఎంచుకొనుము :
(1) C, D, A, B
(2) A, B, C, D
(3) A, C, B, D
(4) D, C, A, B

46. The correct statements about UNEP (UNEP - United Nations Environment Programme) are :
A. It's headquarters is in Nairobi, Kenya.
B. It works for finding solutions to the triple planetary crisis.
C. It has the representation only from 191 member states.
Choose the **correct** answer :
(1) B and C only
(2) A, B and C
(3) A and C only
(4) A and B only

యునైటెడ్ నేషన్స్ పర్యావరణ కార్యక్రమం (United Nations Environment Programme - UNEP) కి సంబంధించి సరియైన వ్యాఖ్యలు ఏవి ?
A. దీని ప్రధాన కార్యాలయం కెన్యాలోని నైరోబిలో ఉంది.
B. ఇది ట్రిపుల్ ప్లానెటరీ సంక్షోభాలకు పరిష్కారాలను కనుగొనడం కోసం పని చేస్తుంది.
C. దీనికి 191 సభ్య దేశాల నుండి మాత్రమే ప్రాతినిధ్యం ఉంది.
సరైన జవాబును ఎంచుకొనుము :
(1) B మరియు C మాత్రమే
(2) A, B మరియు C
(3) A మరియు C మాత్రమే
(4) A మరియు B మాత్రమే

Adda247 GET IT ON Google Play

47. The correct set of the primary air pollutants is :

A. Carbon Monoxide (CO)
B. Sulphur dioxide (SO_2)
C. Nitrogen (N_2)
D. Particulate Matter (PM)

Choose the **correct** answer :

(1) C and D only
(2) A and D only
(3) A, B and D only
(4) B, C and D only

ప్రాథమిక వాయు కాలుష్యకారకాల యొక్క సరియైన సమితి :

A. కార్బన్ మోనాక్సైడ్ (CO)
B. సల్ఫర్ డైఆక్సైడ్ (SO_2)
C. నైట్రోజన్ (N_2)
D. నలుసు పదార్థం (Particulate Matter) (PM)

సరైన జవాబును ఎంచుకొనుము :

(1) C మరియు D మాత్రమే
(2) A మరియు D మాత్రమే
(3) A, B మరియు D మాత్రమే
(4) B, C మరియు D మాత్రమే

48. In which of the following fields Padma Vibhushan Prof. C.R. Rao is known for his research contributions ?

A. Mathematics
B. Statistics
C. Chemistry
D. Materials Science

Choose the **correct** answer :

(1) A, B and C only
(2) A, B and D only
(3) A and B only
(4) C and D only

ఈ క్రింది వాటిలో ఏ రంగాలలో పద్మ విభూషణ్ ప్రొ. సి.ఆర్. రావు తన పరిశోధనల ద్వారా ప్రసిద్ధి చెందారు ?

A. గణితశాస్త్రం
B. గణాంకశాస్త్రం
C. రసాయనశాస్త్రం
D. వస్తు శాస్త్రం (Materials Science)

సరైన జవాబును ఎంచుకొనుము :

(1) A, B మరియు C మాత్రమే
(2) A, B మరియు D మాత్రమే
(3) A మరియు B మాత్రమే
(4) C మరియు D మాత్రమే

49. Chlorofluorocarbons (CFCs) used in the manufacturing of aerosol sprays are :

A. non-toxic
B. non-flammable
C. non-reactive
D. water soluble

The **correct** answer is :

(1) A, B, C and D
(2) A and D only
(3) A, B and D only
(4) A, B and C only

ఏరోసోల్ స్ప్రేల తయారీలో ఉపయోగించే క్లోరోఫ్లోరోకార్బన్లు :

A. విషరహితమైనవి (non-toxic)
B. మండలేనివి (non-flammable)
C. క్రియాశీలత లేనివి (non-reactive)
D. నీటిలో కరుగునవి (water soluble)

సరైన సమాధానం :

(1) A, B, C మరియు D
(2) A మరియు D మాత్రమే
(3) A, B మరియు D మాత్రమే
(4) A, B మరియు C మాత్రమే

Adda247 GET IT ON Google Play

50. The Convention on Biological Diversity (CBD) was first opened for the collection of signature during :
(1) United Nations Conference on Sustainable Development, 2002
(2) United Nations Security Council Session, 1990
(3) United Nations Conference on Human Environment, 1972
(4) United Nations Conference on Environment and Development, 1992

జీవవైవిధ్య సమావేశం (Convention on Biological Diversity, CBD) కొరకు సంతక సమీకరణ ఎప్పుడు మొదట ప్రారంభించబడినది ?
(1) స్థిరమైన అభివృద్ధిపై యునైటెడ్ నేషన్స్ కాన్ఫరెన్స్, 2002
(2) యునైటెడ్ నేషన్స్ భద్రతా మండలి సెషన్, 1990
(3) మానవ పర్యావరణంపై యునైటెడ్ నేషన్స్ కాన్ఫరెన్స్, 1972
(4) పర్యావరణం మరియు అభివృద్ధిపై యునైటెడ్ నేషన్స్ కాన్ఫరెన్స్, 1992

51. Which of the following chemical(s) has(have) the longest Atmospheric Lifetime ?
(1) Perfluorocarbons (2) Methyl chloroform
(3) Chlorofluorocarbons (4) Halons

క్రింది ఏ రసాయనం (రసాయనాలు) ఎక్కువ వాతావరణ జీవిత కాలం (Atmospheric Lifetime) కలిగి ఉంటుంది/ఉంటాయి ?
(1) పర్‌ఫ్లోరోకార్బన్స్ (Perfluorocarbons) (2) మిథైల్ క్లోరోఫాం (Methyl chloroform)
(3) క్లోరోఫ్లోరోకార్బన్స్ (Chlorofluorocarbons) (4) హాలాన్స్ (Halons)

52. Match the types of lakes with their characteristics :

	Lake type		Characteristics
A.	Dystrophic	I.	Moderate nutrients, can support biological activities
B.	Oligotrophic	II.	Full of nutrient, water is murky and unhealthy
C.	Mesotrophic	III.	Also known as humic lakes, full of humic and organic substances
D.	Eutrophic	IV.	Very low or no nutrient, water is healthy

Choose the **correct** answer :
(1) A-III, B-IV, C-I, D-II (2) A-III, B-IV, C-II, D-I
(3) A-I, B-II, C-III, D-IV (4) A-I, B-II, C-IV, D-III

కొలనుల రకాలను వాటి లక్షణాలతో జతపర్చుము.

	కొలను రకం		లక్షణాలు
A.	డిస్ట్రోఫిక్ (Dystrophic)	I.	మితమైన పోషకాలు, జీవ సంబంధ కార్యకలాపాలకు తోడ్పడుతాయి
B.	ఓలిగోట్రోఫిక్ (Oligotrophic)	II.	పూర్తిపోషకాలు, నీరు మురికిగా మరియు అనారోగ్యకరమైనది
C.	మిసోట్రోఫిక్	III.	హ్యూమిక్ (humic) మరియు సేంద్రియ పదార్థాలతో నిండినవి, హ్యూమిక్ కొలనులు అని కూడా పిలుస్తారు
D.	యూట్రోఫిక్	IV.	చాలా తక్కువ లేదా పోషకాలు లేని, నీరు ఆరోగ్యకరం

సరైన సమాధానం ఎన్నుకొనండి :
(1) A-III, B-IV, C-I, D-II (2) A-III, B-IV, C-II, D-I
(3) A-I, B-II, C-III, D-IV (4) A-I, B-II, C-IV, D-III

53. Which of the following are greenhouse gases ?
A. Carbon dioxide B. Nitrogen
C. Oxygen D. Nitrous oxide

Choose the **correct** answer :
(1) A and D (2) B and C (3) A and B (4) C and D

క్రింది వాటిలో ఏవి గ్రీన్‌హౌస్ (greenhouse) వాయువులు ?
A. కార్బన్ డైఆక్సైడ్ B. నైట్రోజన్
C. ఆక్సిజన్ D. నైట్రస్ ఆక్సైడ్

సరైన జవాబును ఎంచుకొనుము :
(1) A మరియు D (2) B మరియు C (3) A మరియు B (4) C మరియు D

Adda247 GET IT ON Google Play

54. Identify the **correct** statement(s) :

A. Richter scale does not measure the energy released by earthquake.

B. According to modified Mercalli scale, an earthquake with intensity scale V is considered to be extreme with severe structural damages.

The **correct** answer is :

(1) Both A and B (2) Neither A nor B

(3) A only (4) B only

క్రింది వ్యాఖ్యలలో **సరైన** వ్యాఖ్యను గుర్తించండి :

A. భూకంపం ద్వారా విడుదలయ్యే శక్తిని రిక్టర్ స్కేల్ కొలవదు.

B. సవరించిన మెర్కల్లీ స్కేలు (modified Mercalli scale) ప్రకారం, తీవ్రత V, నిర్మాణాలకు నష్టంతో కూడిన తీవ్రమైన భూకంపంగా పరిగణించబడుతుంది.

సరైన సమాధానం :

(1) A మరియు B రెండూ (2) A మరియు B రెండూ కావు

(3) A మాత్రమే (4) B మాత్రమే

55. Arrange the major earthquake disasters in India after 1990 in the chronological order :

(1) Latur, Gujarat, Kashmir (2) Kashmir, Gujarat, Latur

(3) Kashmir, Latur, Gujarat (4) Gujarat, Kashmir, Latur

1990 తర్వాత భారతదేశంలో సంభవించిన ప్రధాన భూకంప విపత్తులను కాలక్రమానుసారం అమర్చండి.

(1) లాతూర్, గుజరాత్, కాశ్మీర్ (2) కాశ్మీర్, గుజరాత్, లాతూర్

(3) కాశ్మీర్, లాతూర్, గుజరాత్ (4) గుజరాత్, కాశ్మీర్, లాతూర్

56. The Biological Oxygen Demand (BOD) value in ppm of pure water and highly polluted water respectively are :

(1) 2 and 5 (2) 17 and higher than 17

(3) less than 5 and higher than 17 (4) higher than 17 and less than 5

శుద్ధ నీటి మరియు అత్యంత కాలుష్య నీటి జీవ ఆక్సిజన్ డిమాండ్ (BOD) విలువలు ppm లో వరుసగా :

(1) 2 మరియు 5 (2) 17 మరియు 17 కంటే ఎక్కువ

(3) 5 కంటే తక్కువ మరియు 17 కంటే ఎక్కువ (4) 17 కంటే ఎక్కువ మరియు 5 కంటే తక్కువ

57. Arrange the following states in descending order in terms of production of Jowar in India (2020-21) :

A. Karnataka B. Maharashtra C. Tamil Nadu D. Rajasthan

Choose the **correct** answer :

(1) B, C, A, D (2) A, B, C, D (3) A, C, B, D (4) B, A, D, C

భారతదేశంలో జొన్నల ఉత్పత్తి (2020-21) పరంగా కింది రాష్ట్రాలను అవరోహణ క్రమంలో అమర్చండి :

A. కర్నాటక B. మహారాష్ట్ర C. తమిళనాడు D. రాజస్థాన్

సరైన జవాబును ఎంచుకొనుము :

(1) B, C, A, D (2) A, B, C, D (3) A, C, B, D (4) B, A, D, C

Adda247 GET IT ON Google Play

58. Arrange the following set of districts of Telangana in descending order in terms of percentage of total cultivators to total workers as per 2011 census.

(1) Adilabad, Vikarabad, Kumuram Bheem, Nagar Kurnool
(2) Nagar Kurnool, Kumuram Bheem, Vikarabad, Adilabad
(3) Vikarabad, Adilabad, Kumuram Bheem, Nagar Kurnool
(4) Kumuram Bheem, Nagar Kurnool, Vikarabad, Adilabad

2011 జనాభా లెక్కల ప్రకారం, ఈ క్రింది తెలంగాణ జిల్లాల జట్లను, మొత్తం కార్మికులలో మొత్తం సాగుదారుల శాతం వారీగా అవరోహణ క్రమంలో అమర్చండి.

(1) ఆదిలాబాద్, వికారాబాద్, కుమురం భీమ్, నాగర్ కర్నూల్
(2) నాగర్ కర్నూల్, కుమురం భీమ్, వికారాబాద్, ఆదిలాబాద్
(3) వికారాబాద్, ఆదిలాబాద్, కుమురం భీమ్, నాగర్ కర్నూల్
(4) కుమురం భీమ్, నాగర్ కర్నూల్, వికారాబాద్, ఆదిలాబాద్

59. Which of the following statements about the earth's atmosphere are **correct** ?

A. The air temperature at the tropopause is more at the poles than at the equator.
B. The coldest temperature anywhere in the atmosphere occurs in the exosphere.
C. The temperature in the thermosphere can reach more than 1000°C.
D. In the stratosphere, the temperature first decreases with height and then there is sharp rise in temperature upto stratopause.

Choose the **correct** answer :

(1) B and C only
(2) A and D only
(3) A and C only
(4) B and D only

భూ వాతావరణానికి సంబంధించి ఈ క్రింది వ్యాఖ్యలలో ఏవి **సరియైనవి** ?

A. ట్రోపో ఆవరణము వద్ద గాలి యొక్క ఉష్ణోగ్రత, భూ మధ్యరేఖ దగ్గర కంటే ధృవాల వద్ద ఎక్కువగా వుంటుంది.
B. వాతావరణంలో ఎక్కడైనా అతి తక్కువ ఉష్ణోగ్రతలు ఎక్సో ఆవరణము నందు వుంటాయి.
C. థర్మో ఆవరణములో, ఉష్ణోగ్రతలు 1000°C కంటే ఎక్కువగా వుంటాయి.
D. స్ట్రాటో ఆవరణములో, ముందుగా ఉష్ణోగ్రతలు ఎత్తుకు వెళ్ళేకొలదీ తగ్గి, తర్వాత భారీగా పెరుగుతాయి.

సరైన జవాబును ఎంచుకొనుము :

(1) B మరియు C మాత్రమే
(2) A మరియు D మాత్రమే
(3) A మరియు C మాత్రమే
(4) B మరియు D మాత్రమే

60. Consider the following locations of iron ore mines in India :

A. Bailadila B. Ratnagiri C. Kendujhar D. Ballari

Which of the following is the correct arrangement of the above given locations of iron ore mines from east to west direction ?

(1) A, C, D, B
(2) C, B, A, D
(3) C, A, D, B
(4) A, C, B, D

భారతదేశంలోని ఈ క్రింది ఇనుప ధాతువు గనుల స్థానాలను పరిగణించండి :

A. బైలడీలా B. రత్నగిరి C. కెందుఝార్ D. బళ్ళారి

పైన ఇచ్చిన ఇనుప ధాతువు గనుల స్థానాలను తూర్పు నుంచి పడమర దిక్కు అమరికలో, ఈ క్రింది ఏ జవాబు సరైనది ?

(1) A, C, D, B
(2) C, B, A, D
(3) C, A, D, B
(4) A, C, B, D

Adda247 GET IT ON Google Play

61. Which of the following country does **not** have the boundary with lake Tanganyika ?
(1) Tanzania (2) Rwanda
(3) Zambia (4) Democratic Republic of Congo

కింది వాటిలో ఏ దేశానికి టాంగాన్యికా సరస్సుతో సరిహద్దు **లేదు** ?
(1) తాంజానియా (2) ర్వాండా (Rwanda)
(3) జాంబియా (4) డెమోక్రటిక్ రిపబ్లిక్ ఆఫ్ కాంగో

62. Satmala Range in Telangana traverses through which erstwhile district of Telangana ?
(1) Adilabad (2) Warangal (3) Khammam (4) Karimnagar

తెలంగాణలోని సత్మాలా శ్రేణి తెలంగాణాలోని ఏ పూర్వపు జిల్లా గుండా వెళుతుంది ?
(1) ఆదిలాబాద్ (2) వరంగల్ (3) ఖమ్మం (4) కరీంనగర్

63. Consider the following pairs :

	Geographical Indications (GI)		States
A.	Chunar Glaze Pottery	-	Bihar
B.	Sikki Grass Craft	-	Assam
C.	Bidriware	-	Karnataka
D.	Chanderi Sarees	-	Madhya Pradesh

Which of the above given pairs are **correctly** matched ?
(1) A, B and C only (2) B, C and D only
(3) A and C only (4) C and D only

కింది జతలను పరిగణించుము :

	భౌగోళిక సూచికలు (GI)		రాష్ట్రాలు
A.	చునార్ గ్లేజ్ పోట్టరీ	-	బీహారు
B.	సిక్కి గ్రాస్ క్రాఫ్ట్	-	అస్సాం
C.	బిద్రివేర్	-	కర్నాటక
D.	చెందేరీ సారీస్	-	మధ్య ప్రదేశ్

పై వాటిలో ఏవి **సరిగ్గా** జతపర్చబడినాయి ?
(1) A, B మరియు C మాత్రమే (2) B, C మరియు D మాత్రమే
(3) A మరియు C మాత్రమే (4) C మరియు D మాత్రమే

64. Consider the following statements with reference to the scope of Sri Rama Sagar Project Stage - II :
A. Excavation and Lining of Kakatiya Main Canal from 284 km to 346 km.
B. Formation of Mylaram and Bayyanna Vagu Balancing Reservoirs.
Choose the **correct** answer :
(1) Both A and B (2) Neither A nor B
(3) A only (4) B only

శ్రీరామ సాగర్ ప్రాజక్ట్ - II వ దశ పరిధికి సంబంధించిన క్రింది ప్రకటనలను పరిగణించండి :
A. కాకతీయ ప్రధాన కాలువ తవ్వకం మరియు లైనింగ్, 284 కి.మీ. నుండి 346 కి.మీ. వరకు.
B. మైలారం మరియు బయ్యన్న వాగు బ్యాలెన్సింగ్ రిజర్వాయర్‌లను ఏర్పాటు చేయడం.
సరైన జవాబును ఎంచుకొనుము :
(1) A మరియు B రెండూ (2) A మరియు B రెండూ కావు
(3) A మాత్రమే (4) B మాత్రమే

Adda247 GET IT ON Google Play

65. In which among the following erstwhile districts of Telangana, a part of Nallamala range is located ?

(1) Mahbubnagar (2) Khammam (3) Karimnagar (4) Adilabad

నల్లమల శ్రేణులలోని కొంత భాగం తెలంగాణ రాష్ట్రంలోని ఈ క్రింది ఏ పూర్వపు జిల్లాలో ఉంది ?

(1) మహబూబ్‌నగర్ (2) ఖమ్మం (3) కరీంనగర్ (4) ఆదిలాబాద్

66. According to National Family Health Survey-5 (2019-21), which of the following state has higher under-five mortality rate than India's under-five mortality rate ?

(1) Assam (2) Manipur (3) Meghalaya (4) Tripura

జాతీయ కుటుంబ ఆరోగ్య సర్వే-5 (2019-21) ప్రకారం, ఈ క్రింది రాష్ట్రాలలో ఏ రాష్ట్రం, జాతీయ మరణాల రేటు (ఐదు సంవత్సరాల లోపు పిల్లలలో) కన్నా ఎక్కువ మరణాల రేటును (ఐదు సంవత్సరాలలోపు పిల్లలలో) కలిగి వున్నది.

(1) అస్సాం (2) మణిపూర్ (3) మేఘాలయ (4) త్రిపుర

67. Consider the following Seas surrounding the Russia and arrange them in sequential order from Prime Meridian to eastward direction :

A. Bering Sea B. Barents Sea C. Laptev Sea D. Kara Sea

Choose the **correct** answer :

(1) D, B, C, A (2) A, B, D, C (3) B, D, C, A (4) C, D, B, A

రష్యా దేశం చుట్టూ ఉన్న క్రింది సముద్రాలను పరిగణించి మరియు వాటిని ప్రైమ్ మెరిడియన్ (Prime Meridian) నుండి తూర్పు దిశ వైపుకు వరుసక్రమంలో అమర్చండి :

A. బేరింగ్ సముద్రం B. బారెంట్స్ సముద్రం C. లాప్టేవ్ సముద్రం D. కారా సముద్రం

సరైన జవాబును ఎంచుకొనుము :

(1) D, B, C, A (2) A, B, D, C (3) B, D, C, A (4) C, D, B, A

68. Consider the following locations :

A. Eilat/Elat B. Haifa C. Tel Aviv D. Ashqelon

Arrange the given locations from North to South direction and choose the **correct** order :

(1) C, B, A, D (2) B, C, D, A (3) A, B, D, C (4) A, D, C, B

క్రింది వాటి యొక్క స్థానములను పరిగణించండి.

A. ఐలాట్/ఇలాట్ B. హైఫా C. టెల్ అవీవ్ D. ఆష్కిలాన్

ఇచ్చినటువంటి స్థానములను ఉత్తరము నుంచి దక్షిణమునకు అమర్చి **సరియైన** క్రమాన్ని ఎంచుకొనుము.

(1) C, B, A, D (2) B, C, D, A (3) A, B, D, C (4) A, D, C, B

Adda247 GET IT ON Google Play

69. Consider the following two statements as per the Telangana Socio-Economic Outlook-2023 :

Assertion A : The Gross Sown Area (GSA) has been tremendously increased after the formation of Telangana State from 131 lakh acres in 2014-15 to 198 lakh acres in 2021-22.

Reason R : This increase in Area is mainly due to the planned investments in new irrigation projects, revitalisation of existing irrigation systems and systematic procurement mechanisms implemented by the Government.

Choose the **correct** answer :

(1) **A** is false but **R** is true.

(2) Both **A** and **R** are true but **R** is not the correct explanation of **A**.

(3) **A** is true but **R** is false.

(4) Both **A** and **R** are true and **R** is the correct explanation of **A**.

తెలంగాణ సామాజిక-ఆర్థిక ఔట్‌లుక్-2023 ప్రకారం కింది ప్రకటనలను పరిగణించండి :

నిశ్చితము A : తెలంగాణ రాష్ట్రం ఏర్పడిన తరువాత 2014-15 లో 131 లక్షల ఎకరాలు ఉన్న పంటల స్థూల (విత్తిన) విస్తీర్ణం 2021-22 నాటికి 198 లక్షల ఎకరాలకు భారీగా పెరిగింది.

కారణం R : విస్తీర్ణంలో ఈ పెరుగుదల ప్రధానంగా కొత్త నీటి పారుదల ప్రాజెక్టులలో ప్రణాళికాబద్ధమైన పెట్టుబడులు, ఇప్పటికే ఉన్న నీటి పారుదల వ్యవస్థల పునరుద్ధరణ మరియు ప్రభుత్వం అమలు చేసిన క్రమబద్ధమైన సేకరణ విధానాల కారణంగా జరిగింది.

సరైన జవాబును ఎంచుకొనుము :

(1) **A** తప్పు కాని **R** నిజం.

(2) **A** మరియు **R** రెండూ నిజం కాని **R** అనేది **A** యొక్క సరియైన వివరణ కాదు.

(3) **A** నిజం కాని **R** తప్పు.

(4) **A** మరియు **R** రెండూ నిజం మరియు **R** అనేది **A** యొక్క సరియైన వివరణ.

70. Norwesters are dreaded evening local thunderstorms which occur during hot summers are locally called in Assam as _____.

(1) Loo (2) Purbaiya (3) Kalbaishaki (4) Bardoisila

నార్వెస్టర్లు అనేవి ప్రాంతీయంగా వేసవి సాయంకాలాలలో ఏర్పడేటటువంటి భయంకరమైన ఉరుములతో కూడిన గాలి వానలు. ప్రాంతీయంగా వీటిని అస్సాంలో ఏమని పిలుస్తారు ?

(1) లూ (2) పుర్‌బయ్యా (3) కాల్‌బైసాకి (4) బార్డోయిసిలా

71. Agatti and Bangaram Islands belong to :

(1) Lakshadweep (2) Maldives (3) North Andaman (4) South Andaman

అగట్టి మరియు బంగారం ద్వీపాలు దీనికి చెందినవి :

(1) లక్షద్వీప్ (2) మాల్దీవులు (3) ఉత్తర అండమాన్ (4) దక్షిణ అండమాన్

Adda247 GET IT ON Google Play

72. Consider the following statements :

A. Belarus shares boundary with five countries.

B. Kiev is the closest neighbour capital to Belarus in terms of distance.

C. Minsk, the capital of Belarus is located on the banks of Pripet river.

D. The Belarus - Ukraine border is located in Polesian Lowland.

Which of the given statements are **correct** ?

(1) B, C and D only (2) A and D only

(3) A, B and C only (4) B and D only

క్రింది వ్యాఖ్యలను పరిగణించండి.

A. బెలారస్ దేశము తన సరిహద్దును ఐదు దేశాలతో పంచుకుంటుంది.

B. దూరం పరంగా, బెలారస్‌కు, కీవ్ చాలా సమీపంలోని పొరుగు రాజధాని నగరం.

C. బెలారస్ రాజధాని అయినటువంటి మిన్‌స్క్ ప్రిపెట్ నదీ తీరంలో వున్నది.

D. బెలారస్ – ఉక్రెయిన్ సరిహద్దు పొలీషియన్ లోతట్టు ప్రాంతంలో వున్నది.

పై వ్యాఖ్యలలో **సరైనవి** గుర్తించండి.

(1) B, C మరియు D మాత్రమే (2) A మరియు D మాత్రమే

(3) A, B మరియు C మాత్రమే (4) B మరియు D మాత్రమే

73. Which of the following statements about river Yamuna are **correct** ?

A. Yamuna has its source in the Yamunotri glacier, on the eastern slopes of Bandarpunch range.

B. Yamuna is joined by the Chambal, the Son, the Betwa and the Ken on its right bank.

C. The Hindan, the Rind, the Sengar and the Varuna join Yamuna on its left bank.

D. Yamuna river earlier, had westward flow but later it avulsed eastward to its present course and joined river Ganga.

Choose the **correct** answer :

(1) C and D only (2) A and D only

(3) A and B only (4) B and C only

ఈ క్రింది వ్యాఖ్యలలో యమునా నదికి సంబంధించి ఏవి **సరియైనవి** ?

A. యమునా నది యొక్క జన్మ స్థానం, బందార్‌పంచ్ శ్రేణుల తూర్పు వాలులలో యమునోత్రి హిమానీనది దగ్గర వున్నది.

B. యమునా నది కుడి తీరంలో, చంబల్, సన్ మరియు బేట్వా నదులు కలుస్తాయి.

C. యమునా నది ఎడమ తీరంలో, హిందాన్, రింద్, సెంగార్ మరియు వరుణ నదులు కలుస్తాయి.

D. యమునా నది మునుపు పశ్చిమంగా ప్రవహించి, తరువాత తూర్పునకు ప్రవాహాన్ని మార్చుకొని ఇప్పటి ప్రవాహంగా, గంగానదిలో కలుస్తున్నది.

సరైన జవాబును ఎంచుకొనుము :

(1) C మరియు D మాత్రమే (2) A మరియు D మాత్రమే

(3) A మరియు B మాత్రమే (4) B మరియు C మాత్రమే

74. Consider the following hills of North-east India.

A. Miri hills B. Mishmi hills C. Dafla hills D. Abor hills

Which of the following is the **correct** order of the above given hills from North to South ?

(1) B, A, D, C (2) B, D, A, C (3) C, B, A, D (4) A, B, C, D

ఈశాన్య భారత దేశంలోని క్రింది కొండలను పరిగణించండి.

A. మిరి కొండలు B. మిష్మి కొండలు C. డఫ్లా కొండలు D. అబోర్ కొండలు

కింది వాటిలో ఉత్తరం నుండి దక్షిణ దిశగా పైన పేర్కొన్న కొండల యొక్క **సరైన** క్రమం ఏది ?

(1) B, A, D, C (2) B, D, A, C (3) C, B, A, D (4) A, B, C, D

Adda247 GET IT ON Google Play

75. Match the following Ramsar Wetlands with their respective states :

	Ramsar Wetlands		State
A.	Nanjarayan Bird Sanctuary	I.	Karnataka
B.	Nakti Bird Sanctuary	II.	Madhya Pradesh
C.	Tawa Reservoir	III.	Bihar
D.	Ankasamudra Bird Conservation Reserve	IV.	Tamil Nadu

Choose the **correct** answer :

(1) A-IV, B-II, C-I, D-III (2) A-IV, B-III, C-II, D-I

(3) A-I, B-II, C-III, D-IV (4) A-I, B-III, C-IV, D-II

ఈ క్రింది రాంసర్ చిత్తడి నేలలను వాటి యొక్క రాష్ట్రాలతో జతచేయండి.

	రాంసర్ చిత్తడీ నేల		రాష్ట్రము
A.	నంజరయాన్ పక్షి అభయారణ్యం	I.	కర్ణాటక
B.	నక్తి పక్షి అభయారణ్యం	II.	మధ్య ప్రదేశ్
C.	తావా జలాశయం	III.	బీహార్
D.	అంకసముద్ర పక్షి సంరక్షణ రిజర్వు	IV.	తమిళనాడు

సరైన సమాధానమును ఎంచుకొనుము :

(1) A-IV, B-II, C-I, D-III (2) A-IV, B-III, C-II, D-I

(3) A-I, B-II, C-III, D-IV (4) A-I, B-III, C-IV, D-II

76. Which of the following tribes do **not** belong to the Himalayan Region of India ?

(1) Bhuiya (2) Tharu (3) Apatani (4) Chang

క్రింది వాటిలో భారతదేశంలోని హిమాలయ ప్రాంతానికి **చెందని** తెగ ఏది ?

(1) భూయియా (2) తారు (3) అపటాని (4) చాంగ్

77. Identify the **wrong** pair :

	Tribe		Folk Dances
(1)	Santhal	-	Budigali
(2)	Gujjar-Bakerwals	-	Mangho
(3)	Bodo	-	Bagurumba
(4)	Gond	-	Gaddi Nati

సరికాని జతను గుర్తించుము :

	గిరిజన తెగ		జానపద నృత్యము
(1)	సంతాల్	-	బుడిగలి
(2)	గుజ్జర్–బకర్‌వాలులు	-	మాంగో
(3)	బోడో	-	బాగురుంబ
(4)	గోండు	-	గడ్డి నాటి

Adda247 GET IT ON Google Play

78. Consider the following statements :

A. The Ahmedabad session of Indian National Congress (1921) withdrew its stand on Non-Cooperation Movement.

B. Gandhiji wanted to start civil disobedience movement in Bardoli.

C. Gandhiji wrote to the Viceroy to release the political prisoners.

D. The Ahmedabad session of Indian National Congress (1921) authorised Motilal Nehru to take appropriate decision on civil disobedience movement.

Choose the **correct** statements :

(1) A, B and C only
(2) B, C and D only
(3) A and D only
(4) B and C only

క్రింది ప్రకటనలను పరిగణించండి :

A. భారత జాతీయ కాంగ్రెసు అహ్మదాబాద్ సమావేశం (1921) లో సహాయనిరాకరణోద్యమంపై తన అభిప్రాయాన్ని (stand) ఉపసంహరించుకొన్నది.

B. బార్డోలీలో గాంధీజీ శాసనోల్లంఘనోద్యమం ప్రారంభించాలనుకున్నాడు.

C. రాజకీయ ఖైదీలను విడుదల చేయమని గాంధీజీ వైస్రాయికి రాశాడు.

D. భారత జాతీయ కాంగ్రెసు అహ్మదాబాద్ సమావేశం (1921) లో శాసనోల్లంఘనోద్యమంపై సరైన నిర్ణయం తీసుకొనే అధికారం మోతీలాల్ నెహ్రూకు ఇచ్చింది.

సరైన ప్రకటనలను ఎంచుకొనుము :

(1) A, B మరియు C మాత్రమే
(2) B, C మరియు D మాత్రమే
(3) A మరియు D మాత్రమే
(4) B మరియు C మాత్రమే

79. Arrange the following events concerning Indian National Movement in chronological order.

A. Khilafat Movement

B. Resolution to fight for Purna Swaraj

C. Lucknow Pact between Indian National Congress (INC) and the Muslim League

D. The Communal Award

Choose the **correct** answer :

(1) C, A, B, D
(2) D, C, B, A
(3) A, B, C, D
(4) B, A, D, C

భారత స్వాతంత్రోద్యమానికి సంబంధించి క్రింది సంఘటనలను వరుసక్రమంలో అమర్చుము.

A. ఖిలాఫత్ ఉద్యమం

B. పూర్ణ స్వరాజ్యం కొరకు పోరాడటానికి తీర్మానం

C. భారత జాతీయ కాంగ్రెస్ (ఐఎన్‌సి) మరియు ముస్లిం లీగ్ మధ్య లక్నో ఒప్పందం

D. కమ్యునల్ అవార్డ్

సరైన జవాబును ఎంచుకొనుము :

(1) C, A, B, D
(2) D, C, B, A
(3) A, B, C, D
(4) B, A, D, C

80. "Ramakrishna and Vivekananda are two aspects of the same life, two forms of one truth. Ramakrishna was the concept and Vivekananda appears as the explanations." Who made this remark ?

(1) Ramdhari Singh Dinkar
(2) R.C. Majumdar
(3) Rabindranath Tagore
(4) Dr. S. Radhakrishnan

"రామకృష్ణ మరియు వివేకానంద ఒకే జీవితానికి చెందిన రెండు అంశాలు. ఒక నిజానికి రెండు రూపాలు. రామకృష్ణ ఒక భావన. వివేకానందుడు ఒక వివరణలా కనిపిస్తాడు." ఈ వ్యాఖ్యలు చేసిందెవరు ?

(1) రామ్‌ధారీ సింగ్ దినకర్
(2) R.C. మజుమ్‌దార్
(3) రబీంద్రనాథ్ ఠాగోర్
(4) డా॥ S. రాధాకృష్ణన్

Adda247 GET IT ON Google Play

81. 'The Age of Consent Bill' in 1891 sought to push the age for consummation of marriage for women from :
(1) 10 to 14 (2) 10 to 15 (3) 10 to 12 (4) 10 to 13

'సమ్మతి వయస్సు బిల్లు' (The Age of Consent Bill) 1891 లో స్త్రీల వివాహ పరిపూర్ణత వయస్సును ఎంత వయస్సు నుండి ఎంత వయస్సుకు పెంచాలని కోరింది ?
(1) 10 నుండి 14 (2) 10 నుండి 15 (3) 10 నుండి 12 (4) 10 నుండి 13

82. Consider the following statements :
A. Chandrashekar Azad died on 25th February 1932 in an encounter with police in a public park at Allahabad.
B. Surya Sen was associated with the revolutionary movement in Punjab.
Choose the **correct** answer :
(1) Both A and B (2) Neither A nor B
(3) A only (4) B only

క్రింది ప్రతిపాదనలను పరిగణించండి :
A. 25 ఫిబ్రవరి, 1932 వ అలహాబాద్‌లోని పబ్లిక్ పార్కులో పోలీసుల ఎదురుకాల్పుల్లో చంద్రశేఖర్ ఆజాద్ చనిపోయాడు.
B. పంజాబ్ విప్లవోద్యమంతో సూర్య సేన్ సంబంధం కలిగి ఉన్నాడు.
సరైన జవాబును ఎంచుకొనుము :
(1) A మరియు B రెండూ (2) A మరియు B రెండూ కావు
(3) A మాత్రమే (4) B మాత్రమే

83. Match the following :

A.	Ananda Mohan Bose	I.	East India Association
B.	Viraraghavachari	II.	Indian Association
C.	K.T. Telang	III.	Madras Mahajana Sabha
D.	Dadabhai Naoroji	IV.	Bombay Presidency Association

Choose the **correct** answer :
(1) A-II, B-III, C-IV, D-I (2) A-I, B-III, C-II, D-IV
(3) A-I, B-II, C-III, D-IV (4) A-II, B-IV, C-I, D-III

ఈ క్రింది వానిని జతపరుచుము.

A.	ఆనంద మోహన్ బోస్	I.	ఈస్ట్ ఇండియా అసోసియేషన్
B.	వీరరాఘవచారి	II.	ఇండియన్ అసోసియేషన్
C.	కె.టి. తెలాంగ్	III.	మద్రాసు మహాజన సభ
D.	దాదాభాయి నౌరోజి	IV.	బాంబే ప్రెసిడెన్సీ అసోసియేషన్

సరైన జవాబును ఎంచుకొనుము :
(1) A-II, B-III, C-IV, D-I (2) A-I, B-III, C-II, D-IV
(3) A-I, B-II, C-III, D-IV (4) A-II, B-IV, C-I, D-III

84. When Gandhiji was marching to Dandi during Civil Disobedience Movement who led this march on the Malabar Coast ?
(1) P. Krishna Pillai (2) V. Gopala Krishnayya
(3) C. Rajagopalachari (4) K. Kelappan

శాసనోల్లంఘన ఉద్యమ సమయంలో గాంధీజీ దండి పాదయాత్ర చేసినప్పుడు, మలబార్ తీరంలో ఈ యాత్రకు ఎవరు నాయకత్వం వహించారు ?
(1) P. కృష్ణ పిళ్ళై (2) V. గోపాల కృష్ణయ్య
(3) C. రాజగోపాలాచారి (4) K. కెలప్పన్

Adda247 GET IT ON Google Play

85. Which among the following statements are correct with regard to the Muharram celebrations during the Qutub Shahi period ?

A. Muharram celebrations were intertwined with the grand Langar procession.

B. Langar means a golden chain manufactured equal to the weight of an elephant.

C. Alam is placed in a building of Dabirpura.

D. The golden chain is broken into pieces and distributed among the poor during Muharram.

Choose the **correct** answer :

(1) A, B and D
(2) B, C and D
(3) A and B
(4) B and D

కుతుబ్ షాహి కాలంనాటి మొహర్రం వేడుకలకు సంబంధించి సరైన ప్రకటనలను పరిగణించుము.

A. మొహర్రం వేడుకలు లంగర్ ఊరేగింపుతో మమేకమయినవి.

B. లంగర్ అనగా ఏనుగు అంత బరువు కలిగిన బంగారపు గొలుసు.

C. ఆలం దబీర్‌పురలోని ఒక భవనములో ఉంచబడింది.

D. మొహర్రం వేడుకల సందర్భంగా ఈ బంగారపు గొలుసును ముక్కలు చేసి పేదలకు పంచేవారు.

సరైన జవాబును కనుగొనుము :

(1) A, B మరియు D
(2) B, C మరియు D
(3) A మరియు B
(4) B మరియు D

86. Consider the following statements :

A. Kutuhala wrote 'Lilavati' in Sanskrit.

B. It describes the marriage of Hala with Saka princess.

Which of the given statement(s) is/are **correct** ?

(1) Both A and B
(2) Neither A nor B
(3) A only
(4) B only

ఈ క్రింది వ్యాఖ్యలను పరిగణించుము :

A. కుతూహలుడు సంస్కృతములో 'లీలావతి' ని రచించెను.

B. ఈ రచనలో హాలుని యొక్క వివాహము శక రాకుమారితో జరిగినట్లు వివరించబడింది.

పై వ్యాఖ్యలలో ఏది/ఏవి **సరైనది(వి)** ?

(1) A మరియు B రెండూ
(2) A మరియు B రెండూ కావు
(3) A మాత్రమే
(4) B మాత్రమే

87. Identify the **wrong** pair :

(1) Chaturmukhalinga - Kaleshwaram
(2) Panchamukhalinga - Warangal
(3) Sahasralinga - Pillalamarri
(4) Ekamukhalinga - Alampur

సరికాని జతను గుర్తించండి :

(1) చతుర్ముఖలింగం – కాళేశ్వరం
(2) పంచముఖలింగం – వరంగల్
(3) సహస్రలింగం – పిల్లలమర్రి
(4) ఏకముఖలింగం – ఆలంపూర్

88. The earliest rock paintings in Telangana are located at which among the following places ?

(1) Sanganonipalli
(2) Kotilingala
(3) Utnur
(4) Padugonigudem

తెలంగాణలో తొలి రాతి చిత్రలేఖనాలు ఎక్కడ ఉన్నాయి ?

(1) సంగనోనిపల్లి
(2) కోటిలింగాల
(3) ఉట్నూర్
(4) పడుగోనిగూడెం

ET

Adda247 GET IT ON Google Play

89. Consider the following statements with regard to Mecca Masjid in Hyderabad :

A. The construction of mosque commenced in the year 1614 CE.

B. The construction of the mosque was initiated by Sultan Abdullah Qutub Shah.

C. It was completed by Abul Hasan Qutub Shah in the year 1685 CE.

Choose the **correct** answer :

(1) A only (2) A and C only

(3) A and B only (4) B and C only

హైదరాబాదులోని మక్కా మసీదుకు సంబంధించి ఈ క్రింది ప్రతిపాదనలను పరిగణించండి.

A. మసీదు నిర్మాణం 1614 CE లో ప్రారంభమయింది.

B. సుల్తాన్ అబ్దుల్లా కుతుబ్ షా మసీదు నిర్మాణం ప్రారంభించెను.

C. అబుల్ హసన్ కుతుబ్ షా దీన్ని 1685 CE లో పూర్తి చేసెను.

సరైన సమాధానాన్ని కనుగొనుము :

(1) A మాత్రమే (2) A మరియు C మాత్రమే

(3) A మరియు B మాత్రమే (4) B మరియు C మాత్రమే

90. Consider the following statements :

A. A Buddhist stupa found near Pashigoan village was built in Limestone.

B. Kotilingala was an important Saivite centre during the early Satavahana period.

C. In Phanigiri, the Mahastupa was built of bricks.

D. Kondapur was a political centre during the Satavahana period.

Which of the above statements are **correct** ?

(1) A, C and D only (2) B, C and D only

(3) A and B only (4) B and D only

ఈ క్రింది ప్రవచనములను పరిగణించుము.

A. పాశిగాం వద్ద బయల్పడిన బౌద్ధ స్థూపము సున్నపు రాయితో నిర్మించబడింది.

B. తొలి శాతవాహనుల కాలంలో, కోటిలింగాల ముఖ్య శైవ క్షేత్రం.

C. ఫణిగిరిలోని మహాస్థూపము ఇటుకలతో నిర్మించబడింది.

D. కొండాపూర్ శాతవాహనుల కాలంలో గొప్ప రాజకీయ కేంద్రం.

పైన పేర్కొన ప్రవచనములో ఏవి **సరైనవి** ?

(1) A, C మరియు D మాత్రమే (2) B, C మరియు D మాత్రమే

(3) A మరియు B మాత్రమే (4) B మరియు D మాత్రమే

91. Arrange the following in a chronological order of their construction :

A. Daru'sh-Shifa B. Khudadad Mahal C. Husain Sagar

Choose the **correct** answer :

(1) C, B, A (2) C, A, B (3) A, B, C (4) A, C, B

క్రింది వాటిని నిర్మించిన కాలక్రమానుసారంలో అమర్చండి.

A. దారుష్-షిఫా B. ఖుదాదాద్ మహల్ C. హుసేన్ సాగర్

సరైన సమాధానమును ఎంపిక చేయుము :

(1) C, B, A (2) C, A, B (3) A, B, C (4) A, C, B

Adda247 GET IT ON Google Play

92. Identify the **incorrect** pair :

(1) Sani-Munnurvurus - Agricultural labour
(2) Mahajanas - Brahmans living in agraharas
(3) Balinjasetti - Trading caste
(4) Asamkhyatulu - Saiva Priests

సరికాని జతను గుర్తించుము.

(1) సాని-మున్నూరులు - వ్యవసాయ కూలీలు
(2) మహాజనులు - అగ్రహారములో నివసించే బ్రాహ్మణులు
(3) బలింజశెట్టి - వ్యాపార కులం
(4) అసంఖ్యాతులు - శైవ పూజారులు

93. 'Mahalakshmi' scheme of Telangana government is a women empowerment scheme. The eligible women are provided :

A. Financial assistance of ₹ 2,500 per month.
B. Free education to girl students securing admissions in higher professional educational institutions of India.
C. Gas cylinders at ₹ 500
D. Free Telangana Road Transport Corporation (TGRTC) bus travel across the state in express and palle velugu buses.

Choose the **correct** answer :

(1) A and B only (2) A, C and D only
(3) B, C and D only (4) A, B, C and D

తెలంగాణ ప్రభుత్వపు 'మహాలక్ష్మి' పథకం అనేది మహిళా సాధికారత పథకం. అర్హులైన మహిళలకు దీని ద్వారా ఏమి సమకూరుతాయి ?

A. నెలకు రూ. 2,500/- ఆర్థిక సహాయం.
B. భారత ఉన్నత వృత్తి విద్యా సంస్థలలో ప్రవేశం పొందిన బాలికలకు ఉచిత విద్యా సౌకర్యం.
C. రూ. 500/- లకే గ్యాస్ సిలిండర్ లభ్యత.
D. తెలంగాణ రోడ్డు రవాణా సంస్థ (TGRTC) నడుపుతున్న ఎక్స్‌ప్రెస్, పల్లె వెలుగు బస్సులలో రాష్ట్ర మంతటా ఉచిత ప్రయాణ సౌకర్యం.

సరైన సమాధానం ఎంచుకోండి :

(1) A మరియు B మాత్రమే (2) A, C మరియు D మాత్రమే
(3) B, C మరియు D మాత్రమే (4) A, B, C మరియు D

94. As per the Telangana Socio-Economic Outlook-2023 of the Government of Telangana, which of the following statements related to Aarogyasri Scheme in Telangana is/are **true** ?

A. The goal of this scheme is to assist the below poverty line (BPL) households in the state.
B. This scheme offers financial assistance upto Rs. 8 lakh per household per year.

Choose the **correct** answer :

(1) Neither A nor B (2) Both A and B
(3) B only (4) A only

తెలంగాణ ప్రభుత్వపు 'తెలంగాణ సామాజిక-ఆర్థిక ముఖచిత్రం-2023,' ప్రకారం తెలంగాణలోని ఆరోగ్యశ్రీ పథకానికి సంబంధించి కింది వ్యాఖ్యలలో ఏది/ఏవి **ఒప్పు** ?

A. రాష్ట్రంలో దారిద్ర్య రేఖకు దిగువన (BPL) వున్న కుటుంబాలకు సహాయం చేయటం ఈ పథకం యొక్క లక్ష్యం.
B. ఈ పథకం ఒక్కో కుటుంబానికి సంవత్సరానికి రూ. 8 లక్షల వరకు ఆర్థిక సహాయం అందిస్తుంది.

సరైన సమాధానాన్ని ఎంచుకొనుము :

(1) A మరియు B రెండూ కావు (2) A మరియు B రెండూ
(3) B మాత్రమే (4) A మాత్రమే

Adda247 GET IT ON Google Play

95. The objectives of Telangana Internet of Things (IoT) policy, 2017 are :

A. To attract investments worth Rs. Ten Thousand Crores and generate direct employment to 50,000 people in the next 5 years.

B. Create 4 zones each in Medchal-Malkajgiri, Karimnagar and Mahabubnagar districts for deploying proof of concepts (PoCs) in the IoT Space.

Choose the **correct** answer :

(1) Both A and B (2) Neither A nor B (3) A only (4) B only

తెలంగాణ ఇంటర్నెట్ ఆఫ్ థింగ్స్ (IoT) విధానం 2017 లక్ష్యాలు :

A. రాబోవు ఐదు సంవత్సరాలలో పది వేల కోట్ల రూపాయల పెట్టుబడులను ఆకర్షించడం, మరియు 50,000 మందికి ప్రత్యక్ష ఉపాధి కల్పించడం.

B. భావనల నిరూపణ కేంద్రాల (PoCs) విస్తరణాభివృద్ధికి మేడ్చల్-మల్కాజ్‌గిరి, కరీంనగర్, మహబూబ్‌నగర్ జిల్లాలలో, ఒక్కొక్క దానిలో నాలుగు మండలాలను (zones) ఏర్పరచడం.

సరైన సమాధానం ఎంచుకోండి :

(1) A మరియు B రెండూ (2) A మరియు B రెండూ కావు (3) A మాత్రమే (4) B మాత్రమే

96. Match the following areas with their respective key pillar numbers of the Telangana's Artificial Intelligence Framework, 2020 :

	Focus Areas		**Key Pillar**
A.	Skilling and education	I.	03
B.	Governance, ethics and privacy	II.	01
C.	Research and innovation	III.	05
D.	Enabling adoption and community collaboration	IV.	02
		V.	04

Choose the **correct** answer :

(1) A-I, B-II, C-V, D-IV (2) A-IV, B-V, C-II, D-I

(3) A-II, B-I, C-IV, D-III (4) A-IV, B-I, C-V, D-III

తెలంగాణ కృత్రిమ మేధస్సు ఫ్రేంవర్క్ 2020 లో దృష్టి సారింపబడిన కింది అంశాలను వాటికి సంబంధించిన మూల స్థంభాల సంఖ్యతో జతపరచుము :

	దృష్టి సారించిన అంశాలు		**మూల స్థంభాలు**
A.	నైపుణ్యత మరియు విద్య	I.	03
B.	పాలన, నైతికత మరియు గోప్యత	II.	01
C.	పరిశోధన మరియు ఆవిష్కరణ	III.	05
D.	దత్తతకు అనుమతి మరియు సమూహ సహకారం	IV.	02
		V.	04

సరైన జవాబును ఎంచుకొనుము :

(1) A-I, B-II, C-V, D-IV (2) A-IV, B-V, C-II, D-I

(3) A-II, B-I, C-IV, D-III (4) A-IV, B-I, C-V, D-III

Adda247 GET IT ON Google Play

97. Match the following schemes with aims/objectives of these schemes in Telangana :

	Name of scheme		Aim/Objective
A.	Haritha Haram	I.	Financial assistance Rs. 2500 for women
B.	Kalyana Lakshmi	II.	Nutritious meal for lactating and pregnant women, and childrens below 6 years
C.	Arogya Lakshmi	III.	Financial Assistance for bride's marriage
D.	Mahalakshmi	IV.	Increase Tree Cover to 33% of total Geographical area of the state

Choose the **correct** answer :

(1) A-IV, B-III, C-II, D-I
(2) A-III, B-II, C-IV, D-I
(3) A-II, B-III, C-IV, D-I
(4) A-IV, B-II, C-I, D-III

తెలంగాణాలో క్రింది పథకాలను ఆ పథకాల లక్ష్యం/ఉద్దేశంతో జతపరచుము :

	పథకం పేరు		లక్ష్యం/ఉద్దేశం
A.	హరిత హారం	I.	మహిళలకు రూ. 2500 ఆర్థిక సహాయం
B.	కళ్యాణ లక్ష్మి	II.	పాలిచ్చే తల్లులు మరియు గర్భిణీ స్త్రీలు, మరియు 6 సంవత్సరాలకంటే తక్కువ వయస్సు ఉన్న పిల్లలకు పోషకాహారాన్ని అందించటం
C.	ఆరోగ్య లక్ష్మి	III.	వధువు వివాహానికి ఆర్థిక సహాయం అందించటం
D.	మహాలక్ష్మి	IV.	రాష్ట్ర భౌగోళిక విస్తీర్ణంలో అటవీ విస్తీర్ణాన్ని 33% నికి పెంచటం

సరియైన సమాధానాన్ని ఎంపిక చేయుము :

(1) A-IV, B-III, C-II, D-I
(2) A-III, B-II, C-IV, D-I
(3) A-II, B-III, C-IV, D-I
(4) A-IV, B-II, C-I, D-III

98. Under which of the following Article/s of the Constitution of India the government is empowered to make special provision for women and children ?

A. Article 15
B. Article 65

Choose the **correct** answer :

(1) Both A and B
(2) Neither A nor B
(3) A only
(4) B only

భారత రాజ్యాంగంలోని క్రింది ఏ అధికరణం/అధికరణాల కింద ప్రభుత్వం మహిళలు మరియు పిల్లల కోసం ప్రత్యేక నిబంధనలను రూపొందించడానికి అధికారం కలిగి వుంది ?

A. అధికరణం 15
B. అధికరణం 65

సరైన జవాబును ఎంచుకొనుము :

(1) A మరియు B రెండూ
(2) A మరియు B రెండూ కావు
(3) A మాత్రమే
(4) B మాత్రమే

Adda247 GET IT ON Google Play

99. Which of the following statements related to MGNREGA are **true** ?

A. It aims to enhance livelihood security in rural areas by providing at least 100 days of guaranteed wage employment in a financial year.

B. It aims to create personal, durable assets such as pucca homes for individual beneficiaries, roads, canals etc.

C. Under this scheme labour intensive works are preferred.

Choose the **correct** answer :

(1) A and C only (2) A, B and C

(3) A and B only (4) B and C only

MGNREGA కి సంబంధించి క్రింది వ్యాఖ్యలలో ఏవి **ఒప్పు** ?

A. ఒక ఆర్థిక సంవత్సరంలో కనీసం 100 రోజుల ఉపాధి హామీ వేతనాన్ని అందించడం ద్వారా గ్రామీణ ప్రాంతాలలో జీవనోపాధి భద్రతను పెంపొందించడం దీని లక్ష్యం.

B. వ్యక్తిగత లబ్ధిదారుల కోసం పక్కా గృహాలు, రోడ్లు, కాలువలు మొదలైనటువంటి వ్యక్తిగత, మన్నికైన ఆస్తులను సృష్టించడం దీని లక్ష్యం.

C. ఈ పథకం కింద శ్రమ సాంద్రత పనులకు ప్రాధాన్యత ఇస్తారు.

సరైన జవాబును ఎంచుకొనుము :

(1) A మరియు C మాత్రమే (2) A, B మరియు C

(3) A మరియు B మాత్రమే (4) B మరియు C మాత్రమే

100. In June 2024 which installment under PM-Kisan Samman Nidhi was released ?

(1) 16th installment (2) 17th installment (3) 14th installment (4) 15th installment

జూన్ 2024 లో PM-కిసాన్ సమ్మాన్ నిధి కింది ఎన్నో విడత విడుదల చేయబడింది ?

(1) 16 వ విడత (2) 17 వ విడత (3) 14 వ విడత (4) 15 వ విడత

101. As per 2011 census, the percentage of Scheduled Tribes in India is :

(1) between 10 to 11 (2) between 12 to 13

(3) below 5 (4) between 8 to 9

2011 జనాభా లెక్కల ప్రకారం భారతదేశంలో షెడ్యూల్డ్ తెగల శాతం ఎంత ?

(1) 10 నుండి 11 మధ్య (2) 12 నుండి 13 మధ్య

(3) 5 లోపు (4) 8 నుండి 9 మధ్య

102. As per time use survey (January - December, 2019) conducted by the Ministry of Statistics and Programme Implementation, the percentage of females involved (in both rural and urban India) in unpaid domestic services by devoting about 5 hours per day was :

(1) 60% (2) 75% (3) 70% (4) 80%

గణాంక మరియు పథకాల అమలు మంత్రిత్వశాఖ నిర్వహించిన కాల ఉపయోగిత సర్వే (జనవరి – డిసెంబర్ 2019) ప్రకారం, చెల్లింపులేని గృహ సేవల కొరకు రోజుకు 5 గంటల వరకు సమయం కేటాయించే మహిళల శాతం (భారతదేశంలోని గ్రామీణ మరియు పట్టణ ప్రాంతాలలో) ఎంత ఉంది ?

(1) 60% (2) 75% (3) 70% (4) 80%

103. A, B, C, D, E, F, G and H are the members of a family. A is the brother of B and B is daughter of C. D is father of A. E has three grandchildren and B is the only grand-daughter of E. F is daughter-in-law of C and G is unmarried in the family. H is son-in-law of D. In the family, if the number of males is same as the number of females, then how is E related to G ?

(1) Grandfather (2) Mother-in-law (3) Father-in-law (4) Grandmother

A, B, C, D, E, F, G మరియు H లు ఒక కుటుంబ సభ్యులు. B యొక్క సోదరుడు A మరియు C యొక్క కుమార్తె B. A యొక్క తండ్రి D. E కు గల ముగ్గురు మనుమలు/మనమరాండ్రలలో B ఏకైక మనుమరాలు. C యొక్క కోడలు F మరియు కుటుంబంలో G కు వివాహము కాలేదు. D యొక్క అల్లుడు H. ఆ కుటుంబంలో మగవారి సంఖ్య, ఆడవారి సంఖ్య సమానం అయితే, G కు E ఏమి అవుతారు ?

(1) తాత (2) అత్తగారు (3) మామగారు (4) అమ్మమ్మ/నాయనమ్మ

Adda247 GET IT ON Google Play

104. The organizer H of a gathering invited five guests P, Q, R, S and T. T is the Chief guest of the meeting. All these 5 guests sat on the chairs which are on the left side of H. Black, Blue, Green, Red and White are the colors of the chairs. The Chief guest T sat in the middle of five guest chairs and it is of White color. The guests P and Q did not sit in Black chair. Q sat in the middle chair of the farthest three chairs to H and the middle chair of the nearest three chairs is of Blue color.

If the nearest chair to H is of red color and S sat in it, then the (guest, chair) combinations are

(1) (P, White), (Q, Black), (R, Red), (S, Green), (T, Blue)

(2) (P, Blue), (Q, White), (S, Red), (R, Green), (T, Black)

(3) (P, Blue), (Q, Green), (R, Black), (S, Red), (T, White)

(4) (P, Black), (Q, Red), (R, Green), (S, Blue), (T, White)

సభ నిర్వాహకుడు H, ఐదుగురు అతిథులు P, Q, R, S మరియు T లను వేదికపైకి అందరినీ ఆహ్వానించగా, H కు ఎడమవైపున ఉన్న 5 కుర్చీలలో కుర్చున్నారు. ఆ సమావేశానికి T ముఖ్య అతిథి. కుర్చీలు నలుపు, నీలం, ఆకుపచ్చ, ఎరుపు మరియు తెలుపు రంగువి. ముఖ్య అతిథి T అతిథి కుర్చీలలో మధ్యలో ఉన్న తెలుపు రంగు కుర్చీలో కూర్చున్నాడు. అతిథులు P మరియు Q లు నల్ల రంగు కుర్చీలో కూర్చొనలేదు. H కు దూరంగా ఉన్న మూడు కుర్చీలలో మధ్య దానిలో Q కూర్చున్నాడు. H కు దగ్గరగా ఉన్న మూడు కుర్చీలలో మధ్య కుర్చీ నీలం రంగుది.

H కు అతిదగ్గరగా ఉన్న కుర్చీ ఎరుపు రంగుది అయి దానిలో S కూర్చుంటే, అప్పుడు (అతిథి, కుర్చీ) ల సంయోగములు :

(1) (P, తెలుపు), (Q, నలుపు), (R, ఎరుపు), (S, ఆకుపచ్చ), (T, నీలం)

(2) (P, నీలం), (Q, తెలుపు), (S, ఎరుపు), (R, ఆకుపచ్చ), (T, నలుపు)

(3) (P, నీలం), (Q, ఆకుపచ్చ), (R, నలుపు), (S, ఎరుపు), (T, తెలుపు)

(4) (P, నలుపు), (Q, ఎరుపు), (R, ఆకుపచ్చ), (S, నీలం), (T, తెలుపు)

105. A statement followed by two courses of action are given below. Identify which of the courses of action to follow to address the problem in the statement.

Statement : Recent reports show that eating hot food in plastic plates is causing stomach related diseases and leading to cancer in many cases.

Course of action : I. The Government should ban the industries manufacturing these kind of plates immediately.

II. We have to bring awareness among the people about the consequences of the irrational usage of plastic in the daily life.

Which course of action follow for the problem stated above ?

(1) Both I and II follows (2) None of I, II follow

(3) Only I follows (4) Only II follows

క్రింద ఒక ప్రవచనం వెన్వెంటనే రెండు తీసుకోవాల్సిన చర్యలు ఇవ్వబడ్డాయి. ప్రవచనంలోని సమస్య పరిష్కారానికై ఏ చర్యలు అనుసరించాలో గుర్తించాలి.

ప్రవచనం : ఈ మధ్య వచ్చిన నివేదికలు ప్లాస్టిక్ పళ్ళెలలో వేడి ఆహారం తినటం వల్ల ఉదర సంబంధిత వ్యాధులకు కారణమౌతుందనీ, చాలా సందర్భాలలో కాన్సర్‌కు కారణభూతమౌతున్నాయని చెబుతున్నాయి.

చర్యలు : I. ఈ రకమైన పళ్ళేలను తయారు చేసే పరిశ్రమలపై ప్రభుత్వం నిషేధం విధించాలి.

II. నిత్యజీవితంలో విచక్షణారహితంగా ఈ ప్లాస్టిక్ వినియోగించటం మూలాన సంభవించే పరిణామాలకు సంబంధించి ప్రజలలో అవగాహన కల్పించాలి.

పై సమస్య పరిష్కారానికై ఏ చర్యలు అనుసరించాలి ?

(1) I మరియు II లు రెంటినీ అనుసరించాలి (2) I మరియు II లలో దేనినీ అనుసరించవు

(3) I మాత్రమే అనుసరించాలి (4) II మాత్రమే అనుసరించాలి

Adda247 GET IT ON Google Play

106. A statement followed by two arguments are given below. Identify which of the arguments is/are strong to support the statement.

Statement : In the present day scenario it is necessary for a teacher, to excel in his profession, to embed technology in classroom teaching to enliven the classroom activity.

Arguments :
I. Yes. Using technology in the classroom teaching not only enthuses students but also one can make some difficult abstract concepts visual so that the students can better understand concepts.
II. No. The use of technology in classroom teaching puts lot of financial burden on the students.

Choose **correct** option :
(1) Only II is strong
(2) Both I and II are not strong
(3) Both I and II are strong
(4) Only I is strong

క్రింద ఒక ప్రవచనం వెన్వెంటనే రెండు వాదనలు ఇవ్వబడ్డాయి. ప్రవచనాన్ని సమర్థించుటలో ఏ వాదనలు సమర్థవంతమైనవో గుర్తించండి.

ప్రవచనం : ప్రస్తుత కాలమాన పరిస్థితులలో ఒక ఉపాధ్యాయుడు తన వృత్తిలో రాణించుటకై తరగతిగదిలో బోధించుటకు సాంకేతికతను వాడటం అనివార్యం. తద్వారా తరగతి గదిలో బోధన సజీవంగా ఉండేట్లు చేయగలడు.

వాదనలు :
I. అవును, తరగతి గదిలో బోధనకై సాంకేతికతను వాడటం వల్ల విద్యార్థుల్లో ఉత్సాహాన్ని నింపడమే కాక తద్వారా కొన్ని కఠినమైన అరూప భావనలను కళ్ళముందు ఆవిష్కరించవచ్చు. తద్వారా విద్యార్థులు ఆ భావనలను మరింత బాగా అర్థం చేసుకోగల్గుతారు.
II. లేదు, తరగతి గదిలో బోధనకై సాంకేతికతను జోడించడంలో విద్యార్థులపై ఆర్థికపరమైన భారం పడుతుంది.

సరైన ఐచ్ఛికాన్ని ఎన్నుకోండి.
(1) II మాత్రమే బలమైన వాదన
(2) I మరియు II లలో ఏవీ బలమైన వాదనాలు కావు
(3) I మరియు II లు రెండు బలమైన వాదనలు
(4) I మాత్రమే బలమైన వాదన

107.

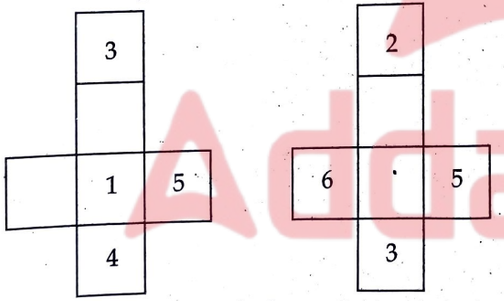

The six faces of a cube are labelled with numbers 1, 2, 3, 4, 5 and 6.
The cube is opened in two different ways and the two positions look like :

Then the numbers on the faces adjacent to the face numbered 2 are :
(1) 1, 4, 5, 6
(2) 1, 2, 5, 6
(3) 1, 4, 3, 5
(4) 1, 3, 5, 6

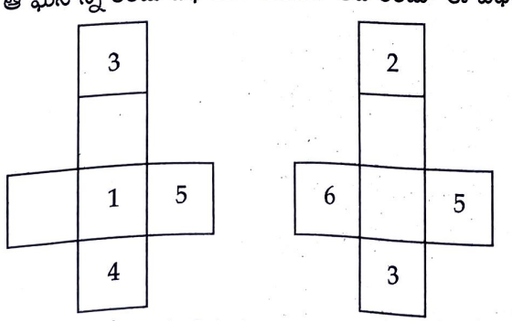

ఒక ఘనం యొక్క ఆరు ముఖాల పై సంఖ్యలు 1, 2, 3, 4, 5 మరియు 6 లను ముద్రించారు.
ఆ ఘనాన్ని రెండు విధాలుగా తెరవగా అవి రెండూ ఈ విధంగా కనిపిస్తున్నాయి.

అపుడు 2 తో చూపబడిన ముఖం యొక్క ఆసన్న ముఖాలపై గల సంఖ్యలు :
(1) 1, 4, 5, 6
(2) 1, 2, 5, 6
(3) 1, 4, 3, 5
(4) 1, 3, 5, 6

Adda247 GET IT ON Google Play

108.

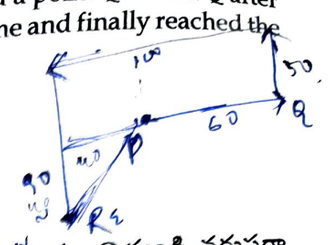

A person started at a point P, moved a distance of 60 meters towards East and reached a point Q. From Q after travelling successively 50 meters, 100 meters and 90 meters by turning to his left each time and finally reached the point R. What is the distance from P to R and the direction of P from R ?

(1) $\frac{40}{\sqrt{2}}$, South-East (2) 40, West

(3) 40, North-West (4) $40\sqrt{2}$, North-East

ఒక వ్యక్తి P అనే బిందువు నుండి Q అను బిందువును చేరడానికి తూర్పు వైపుకి 60 మీటర్లు ప్రయాణించాడు. Q నుండి వరుసగా 50 మీటర్లు, 100 మీటర్లు, 90 మీటర్లు చొప్పున ప్రతీ సారి అతని ఎడమ వైపుకు తిరుగుతూ ప్రయాణించి R బిందువును చేరాడు. P నుండి R కు గల దూరం, R నుండి P యొక్క దిశను కనుక్కోండి.

(1) $\frac{40}{\sqrt{2}}$, ఆగ్నేయం (2) 40, పడమర

(3) 40, వాయువ్యం (4) $40\sqrt{2}$, ఈశాన్యం

109. A statement followed by three conclusions are given below. Decide which of the conclusion(s) follow from the statement.

Statement : For the post of president, of a club having 40,000 members, three candidates A, B and C contest elections. In the election all the members took part with no invalid votes. A gets 3,000 votes more than that of B, B gets 1,000 votes less than C and C gets 2,000 less votes than A.

Conclusions :

I. A won the election.

II. B and C together could get $\frac{5}{8}^{th}$ of total votes.

III. 15,000 votes went in favour of A.

Which of the following is true ?

(1) None of I, II and III is true

(2) Only III is true

(3) Only I and II are true

(4) All the three I, II and III are true

క్రింద ఒక ప్రవచనం వెను వెంబడి మూడు ముగింపులు ఇవ్వబడ్డాయి. ఇచ్చిన ప్రవచనం నుండి ఏ ముగింపులు లభిస్తాయో నిర్ణయించాలి.

ప్రవచనం : 40,000 మంది సభ్యులున ఒక క్లబ్‌కు అధ్యక్ష పదవికి జరుగుతున్న ఎన్నికలో ముగ్గురు అభ్యర్థులు A, B మరియు C లు పోటి పెడుతున్నారు. ఈ ఎన్నికలో సభ్యులందరూ పాల్గొనడమేకాక ఏ ఓటు నిరర్థకం కాలేదు. ఇందులో A కు B కన్న 3,000 ఓట్లు ఎక్కువ రాగా, C కన్న B కు 1,000 ఓట్లు తక్కువగా వచ్చాయి. A కన్న C కు 2,000 ఓట్లు తక్కువగా వచ్చాయి.

ముగింపులు :

I. ఎన్నికలో A గెలిచాడు.

II. B మరియు C లిద్దరూ కలిసి మొత్తం ఓట్లలో $\frac{5}{8}$ వ వంతు ఓట్లు సాధించారు.

III. 15,000 ఓట్లు A కు అనుకూలంగా వెళ్ళాయి.

క్రింది వాటిలో ఏది **నిజం** ?

(1) I, II మరియు III లలో ఏదీ నిజం కావు

(2) III మాత్రమే నిజం

(3) I మరియు II మాత్రమే నిజం

(4) I, II మరియు III లు మూడూ నిజం

Adda247 GET IT ON Google Play

110. A statement followed by two assumptions are given below. Decide which assumptions follow from the statement.

Statement : To make a trip to Ooty on 9th May, John decides to book railway tickets well in advance in the month of March itself.

Assumptions : I. Railway reservations can be made two months in advance to avoid last minute rush.

II. John can book a ticket of any desired class, as there will be more vacancies.

(1) Only I is implicit (2) Only II is implicit

(3) Both I and II are implicit (4) None of I and II implicit

క్రింద ఒక ప్రవచనం పై రెండు ఊహాలు ఇవ్వబడ్డాయి. వాటిలో ఏవి ప్రవచనం నుండి లభిస్తాయో నిర్ణయించాలి.

ప్రవచనం : జాన్ అనే వ్యక్తి మే నెల 9న వెళ్ళాలనుకుంటున్న ఊటీ ట్రిప్‌కు చాలా ముందుగానే మార్చి నెలలోనే రైల్వే టికెట్ బుక్ చేసుకోవాలని నిర్ణయించుకున్నారు.

ఊహాలు : I. చివరి నిమిషం రద్దీని తప్పించుకోవడానికి రెండు నెలల ముందుగానే రైలు టికెట్టు బుక్ చేసూకోవచ్చు.

II. చాలా ఖాళీలుండటం మూలంగా జాన్ తను కోరుకున్న క్లాసుకు సంబంధించిన టికెట్‌ను బుక్ చేసుకోవచ్చు.

(1) I మాత్రమే ఇమిడి ఉంది (2) II మాత్రమే ఇమిడి ఉంది

(3) I మరియు II లు రెండూ ఇమిడి ఉన్నాయి (4) I మరియు II లలో ఏదీ ఇమిడి లేదు

111. What is the order of the following five words as per dictionary order ?

A. IDENTIFY B. IDENTICAL C. IDEA

D. IDENTITY E. IDENTIFICATION

Choose the correct answer :

(1) C, E, B, A, D (2) C, E, A, B, D (3) C, B, A, D, E (4) C, B, E, A, D

క్రింది ఐదు పదాల యొక్క నిఘంటు క్రమమేది ?

A. IDENTIFY B. IDENTICAL C. IDEA

D. IDENTITY E. IDENTIFICATION

క్రింది వాటిలో **సరిఅయిన** దానిని ఎన్నుకోండి.

(1) C, E, B, A, D (2) C, E, A, B, D (3) C, B, A, D, E (4) C, B, E, A, D

112. If Ayushi says, "Payal's father Raghav is the only son of my father-in-law Manohar", then how is Priya, who is the sister of Payal, related to Manohar's wife Rani ?

(1) Daughter-in-law (2) Grand-daughter

(3) Niece (4) Daughter

నా మామగారైన మనోహర్ ఏకైక కుమారుడు రాఘవ, పాయల్ యొక్క తండ్రి అని ఆయుషి చెప్తే, పాయల్ సోదరి అయిన ప్రియ, మనోహర్ భార్య రాణికి ఏమి అవుతుంది ?

(1) కోడలు (2) మనుమరాలు

(3) సోదరుని/సోదరి కూతురు (4) కూతురు

Adda247 GET IT ON Google Play

113. Six persons U, V, W, X, Y and Z are sitting around a circular table facing the centre. U is facing V. V is to the immediate right of Y and to the immediate left of W. W is to the immediate left of X. Z is to the immediate right of U. If Y exchanges his seat with V; X and Z after interchanging their seats turned 180° and sat by facing their backs to the centre of the table, then who is sitting to the immediate left of X ?

(1) Y (2) U (3) V (4) X

ఒక వృత్తాకారపు బల్ల చుట్టు కేంద్రాభిముఖంగా ఆరుగురు వ్యక్తులు U, V, W, X, Y మరియు Z లు కూర్చున్నారు. V కు అభిముఖంగా U ఉన్నాడు. Y కు కుడివైపున వెనువెంటనే మరియు W కు ఎడమవైపున వెనువెంటనే V ఉన్నాడు. X కు ఎడమవైపున వెనువెంటనే W ఉన్నాడు. U కు కుడివైపున వెనువెంటనే Z ఉన్నాడు. ఇప్పుడు Y మరియు V లు పరస్పరం వారి స్థానాలను మార్చుకుని, X మరియు Z లు వారి స్థానాలను పరస్పరం మార్చుకున్న తర్వాత 180° తిరిగి వారి వీపు భాగం కేంద్రాభిముఖంగా ఉండేటట్లుగా కూర్చున్నట్లయితే, అప్పుడు X కు ఎడమవైపున వెనువెంటనే ఎవరు ఉన్నారు ?

(1) Y (2) U (3) V (4) X

114. Two statements are given below. With reference to cause and effect relationship how these two statements are related ?

Statement I : Last year more than twelve lakh students applied for JEE Mains who aspire for getting admission into IITs for a total of 17,000 seats available.

Statement II : There is a great demand for the courses in IITs which impart very high quality technical education to the students.

Which of the following is **correct** ?

(1) I and II are effects of two independent causes

(2) I and II are effects of same cause

(3) II is the cause and I is its effect

(4) I is the cause and II is its effect

క్రింద రెండు ప్రవచనాలు ఇవ్వబడ్డాయి. కారణం, ప్రభావంల దృష్ట్యా ఈ రెండు ఏ విధమైన సంబంధాన్ని కలిగి ఉన్నాయి ?

ప్రవచనం I : IITలలో గల 17,000 సీట్లకు గాను ప్రవేశం పొందడానికై గత సంవత్సరం JEE మెయిన్స్‌కు పన్నెండు లక్షలకు పైగా విద్యార్థులు దరఖాస్తు చేసుకున్నారు.

ప్రవచనం II : విద్యార్థులకు అత్యంత నాణ్యమైన సాంకేతిక విద్య నందించడంలో IITలలోని కోర్సులకు చాలా డిమాండ్ ఉంది.

క్రింది వాటిలో ఏది **సరైనది** ?

(1) రెండు విభిన్న కారణాల యొక్క ప్రభావాలే I మరియు II

(2) ఒకే కారణానికి సంబంధించిన ప్రభావాలే I మరియు II

(3) II కారణం కాగా దాని ప్రభావమే I

(4) I కారణం కాగా దాని ప్రభావమే II

115. Find the missing number in the following series :

3, 14, 39, 84, 155, __?__, 399

(1) 258 (2) 259 (3) 256 (4) 257

క్రింది శ్రేణిలో లోపించిన సంఖ్యను కనుక్కోండి.

3, 14, 39, 84, 155, __?__, 399

(1) 258 (2) 259 (3) 256 (4) 257

Adda247 GET IT ON Google Play

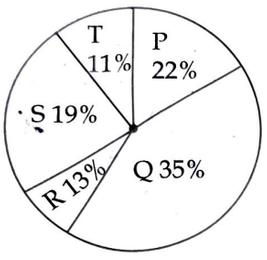

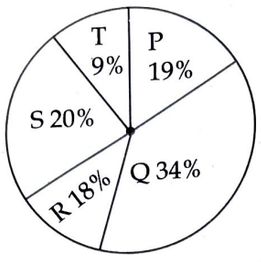

Read the following charts carefully and answer the questions : **(116 - 117)**

The following Pie charts reveals the information pertaining to total members and male members in five health clubs P, Q, R, S and T in the year 2021.

The distribution of total number of members in five health clubs in 2021 out of a total of 6500 members is given in **Pie chart 1**, while the distribution of total number of male members in five health clubs in 2021 out of a total of 3400 male members is given in **Pie chart 2**.

Total 6500

Pie chart 1

Total 3400 = male

Pie chart 2

116. The health clubs having more female members than male members are :

(1) P, T (2) R, T (3) Q, R (4) R, S

117. If x is the number of members of a club having minimum female members and y is the number of members of a club having maximum numbers of males, then $(y - x)$ is

(1) 1250 (2) 1430 (3) 1560 (4) 2030

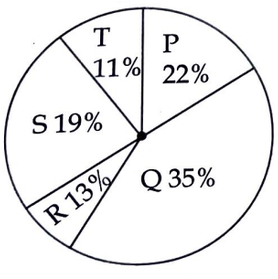

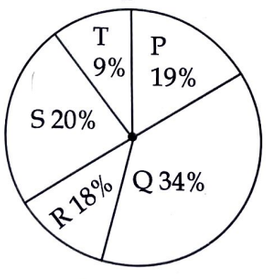

క్రింది పటాలను జాగ్రత్తగా చదివి ప్రశ్నలు **(116 - 117)** లకు సమాధానమివ్వండి.

2021 సంవత్సరంలో ఐదు హెల్త్ క్లబ్బులైన P, Q, R, S మరియు T లలోని మొత్తం సభ్యులు మరియు పురుష సభ్యుల వివరాలను క్రింది 'పై' (Pie) చిత్రాలు వివరిస్తాయి.

2021 లో మొత్తం సభ్యులు 6500 లలో ఐదు హెల్త్ క్లబ్బులలోని సభ్యుల సంఖ్యల వివరాలను **'పై' (Pie) చిత్రం 1** చూపుతుంది కాగా 2021 లో మొత్తం పురుష సభ్యులు 3400 లో ఐదు క్లబ్బులలోని పురుషుల సంఖ్యల వివరాలను **'పై' (Pie) చిత్రం 2** చూపుతుంది.

మొత్తం 6500

పై చిత్రం 1

మొత్తం 3400

పై చిత్రం 2

116. పురుష సభ్యులకంటే, మహిళ సభ్యులు ఎక్కువగా ఉన్న హెల్త్ క్లబ్‌లు :

(1) P, T (2) R, T (3) Q, R (4) R, S

Adda247 GET IT ON Google Play

117. మహిళల సంఖ్య కనిష్ఠంగా గల ఒక క్లబ్బులోని మొత్తం సభ్యుల సంఖ్య x అని, పురుషులు గరిష్ఠంగా గల ఒక క్లబ్‌లోని మొత్తం సభ్యుల సంఖ్య y అనుకుంటే, $(y-x)=$

(1) 1250 (2) 1430 (3) 1560 (4) 2030

118. Calender of which of the following years, exactly match with the calendar of the year 2026 ?

(1) 2037 (2) 2031 (3) 2039 (4) 2038

క్రింది వాటిలో ఏ సంవత్సరం యొక్క క్యాలెండరు సరిగ్గా 2026 సంవత్సరపు క్యాలెండరుతో ఏకీభవిస్తుంది ?

(1) 2037 (2) 2031 (3) 2039 (4) 2038

119. A solid cube of each side 8 cm is painted with red, blue and black colours such that each pair of opposite faces have same colour. The cube is then cut into cubical blocks of each side 2 cm. Then how many small cubes have atleast two faces painted ?

(1) 48 (2) 32 (3) 16 (4) 56

8 సెం.మీ. భుజంగా గల ఒక ఘన ఘనంనకు, ఎదురెదురుగా ఉన్న ఒక్కో జత ముఖాలపై ఒకే రంగు ఉండేట్లుగా ఎరుపు, నీలం మరియు నలుపు రంగులతో రంగు వేసిరి. ఆ తరువాత ఆ ఘనంను 2 సెం.మీ. భుజంగా గల చిన్న ఘనాలుగా కత్తిరించిరి. అపుడు ఎన్ని చిన్న ఘనాలకు కనీసం రెండు ముఖాలపై రంగు వేయబడి ఉంటుంది ?

(1) 48 (2) 32 (3) 16 (4) 56

120. In a code language MODERATE is coded as ORHJXHBN. In the same code language which word is coded as BONTER ?

(1) ZLJOYK (2) ZRJYKK (3) DRRYKY (4) DLROKY

ఒక కోడ్ భాషలో MODERATE ను ORHJXHBN గా కోడ్ చేసిరి. అదే భాషలో ఏ పదం BONTER గా కోడ్ చేయబడుతుంది ?

(1) ZLJOYK (2) ZRJYKK (3) DRRYKY (4) DLROKY

121. Read the following **Assertion A** and **Reason R**.

Assertion A : If x, y and p be distinct real numbers satisfying $(p-x)(p-y)>0$ then p lies in between x and y.

Reason R : Product of two numbers of same sign is always positive.

Choose the **correct** answer :

(1) **A** is false, **R** is true.

(2) Both **A** and **R** are false.

(3) **A** is true, **R** is true and **R** is the correct explanation of **A**.

(4) **A** is true, **R** is true and **R** is not the correct explanation of **A**.

క్రింది **నిశ్చితత్వం A, కారణం R** లను చదవండి.

నిశ్చితత్వం A : $(p-x)(p-y)>0$ లను తృప్తిపరిచే విధంగా x, y మరియు p లు విభిన్న వాస్తవ సంఖ్యలు అయితే అపుడు x మరియు y ల మధ్య p ఉంటుంది.

కారణం R : ఒకే గుర్తుగల రెండు సంఖ్యల లబ్ధం ఎల్లప్పుడూ ధనాత్మకం.

సరైన జవాబును ఎంచుకొనుము :

(1) **A** అసత్యం, **R** సత్యం.

(2) **A** మరియు **R** లు రెండూ అసత్యం.

(3) **A** సత్యం, **R** సత్యం మరియు **A** కు **R** సరైన వివరణ అవుతుంది.

(4) **A** సత్యం, **R** సత్యం మరియు **A** కు **R** సరైన వివరణ కాదు.

Adda247 GET IT ON Google Play

122. What is the term that fits in the blank space in following letter series ?

PZN, KGL, GMJ, DRH, _?_

(1) AVF (2) BVF (3) BUF (4) AVG

క్రింది అక్షర శ్రేణిలోని ఖాళీ స్థానంను పూరించే పదం ఏది ?

PZN, KGL, GMJ, DRH, _?_

(1) AVF (2) BVF (3) BUF (4) AVG

123. The 1st January of an year X of 20th century is SUNDAY and 1st March of the same year is WEDNESDAY.

In the same century, for an year Y, the 31st December is SATURDAY and 1st January is FRIDAY.

If D_1 is the day of 31st December of year X and

D_2 is the day of 1st March of year Y, then $(D_1, D_2) =$

(1) (SUNDAY, SUNDAY) (2) (SUNDAY, TUESDAY)

(3) (THURSDAY, FRIDAY) (4) (MONDAY, WEDNESDAY)

20 వ శతాబ్దలోని ఒక సంవత్సరం X యొక్క జనవరి 1 వ తేదీ ఆదివారం కాగా అదే సంవత్సరపు మార్చి 1 వ తేదీన బుధవారం అయింది.

అదే శతాబ్దలోని ఒక సంవత్సరం Y కు సంబంధించి డిసెంబరు 31 వ తేదీ శనివారం కాగా, జనవరి 1 వ తేదీన శుక్రవారం అయింది.

X సంవత్సరంలోని డిసెంబరు 31 న వచ్చే రోజు D_1 అనీ

Y సంవత్సరంలోని మార్చి 1 న వచ్చే రోజుని D_2 అనుకుంటే, $(D_1, D_2) =$

(1) (ఆదివారం, ఆదివారం) (2) (ఆదివారం, మంగళవారం)

(3) (గురువారం, శుక్రవారం) (4) (సోమవారం, బుధవారం)

Adda247 GET IT ON Google Play

Read the following data carefully and answer the questions : **(124 - 125)**

The following table shows the number of students attended for campus recruitment interviews from four colleges A, B, C and D. The percentage of students selected for the jobs from each college in the years 2021, 2022, 2023 are also given :

Year	A		B		C		D	
	No. of students Appeared	% Selected	No. of Students Appeared	% Selected	No. of Students Appeared	% Selected	No. of Students Appeared	% Selected
2021	2000	39%	2020	35%	2200	33%	2900	31%
2022	1850	28%	2100	43%	2500	42%	2700	34%
2023	2200	33%	1900	46%	2550	30%	3000	35%

124. All the colleges put together average number of students selected in the year 2022 (approximately) is :

(1) 968 (2) 1050 (3) 1250 (4) 847

125. The college and the maximum number of students selected in that year in which A witnessed maximum number of rejections are :

(1) (C, 765) (2) (D, 1050) (3) (C, 1785) (4) (B, 1026)

క్రింద ఇచ్చిన దత్తాంశాన్ని జాగ్రత్తగా చదివి ప్రశ్నలు **(124 - 125)** లకు సమాధానమివ్వండి.

A, B, C మరియు D అనే కళాశాలల నుండి ప్రాంగణ నియామకాల ముఖాముఖికి హాజరైన విద్యార్థుల సంఖ్యను క్రింది పట్టిక చూపుతుంది. 2021, 2022, 2023 సంవత్సరాలలో ఉద్యోగాలకై ప్రతి కళాశాల నుండి ఎన్నికైన విద్యార్థుల శాతాలను కూడా ఇవ్వడమైనది :

సంవత్సరం	A		B		C		D	
	హాజరైన విద్యార్థుల సంఖ్య	ఎన్నికైన వారి శాతం	హాజరైన విద్యార్థుల సంఖ్య	ఎన్నికైన వారి శాతం	హాజరైన విద్యార్థుల సంఖ్య	ఎన్నికైన వారి శాతం	హాజరైన విద్యార్థుల సంఖ్య	ఎన్నికైన వారి శాతం
2021	2000	39%	2020	35%	2200	33%	2900	31%
2022	1850	28%	2100	43%	2500	42%	2700	34%
2023	2200	33%	1900	46%	2550	30%	3000	35%

124. అన్ని కళాశాలలను కలిపి 2022 సంవత్సరంలో ఎన్నికైన విద్యార్థుల సంఖ్యల సగటు (ఉజ్జాయింపుగా) :

(1) 968 (2) 1050 (3) 1250 (4) 847

125. కళాశాల A లో గరిష్ట సంఖ్యలో నిరాకరించబడిన విద్యార్థులను చవి చూసిన సంవత్సరంలో ఏ కళాశాలలో గరిష్ట సంఖ్యలో విద్యార్థులు ఎన్నికయ్యారో ఆ కళాశాల మరియు ఆ గరిష్ఠ సంఖ్య ఏది ?

(1) (C, 765) (2) (D, 1050) (3) (C, 1785) (4) (B, 1026)

Adda247 GET IT ON Google Play

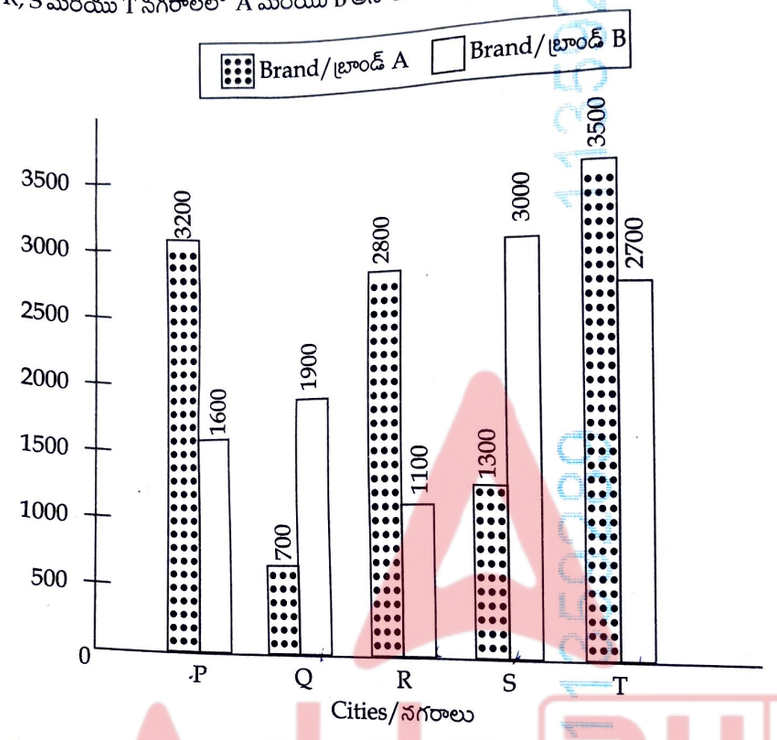

Study the following graph carefully and answer the questions. (126 - 127)

The following bar graph gives the data of the number of users of cars of Brands A and B in five cities P, Q, R, S and T.

ఈ క్రింది చిత్రాన్ని జాగ్రత్తగా పరిశీలించి ప్రశ్నలు (126 - 127) లకు జవాబులు వ్రాయండి.

P, Q, R, S మరియు T నగరాలలో A మరియు B అనే రకాల కార్ల వాడకం దార్ల దత్తాంశాన్ని ఈ క్రింది బార్ చిత్రంలో ఇవ్వబడినది.

126. Average number of cars of Brand B is less than the average number of cars of Brand A by :

(1) $\frac{1}{3}^{rd}$ of the sum of the number of cars of two Brands A and B in city S.

(2) $\frac{1}{5}^{th}$ of the sum of the number of cars of both Brands in city P.

(3) $\frac{1}{5}^{th}$ of the difference of cars of two Brands in city Q.

(4) $\frac{1}{3}^{rd}$ of the difference of the number of cars of Brand A and Brand B in city T.

బ్రాండ్ A కార్ల సగటు సంఖ్యకన్న బ్రాండ్ B కార్ల సగటు సంఖ్య ఎంత తక్కువ ?

(1) నగరం S లో రెండు బ్రాండ్లు A, B కార్ల సంఖ్యల మొత్తంలో మూడోవంతుకు సమానం.

(2) నగరం P లో రెండు బ్రాండ్లు కార్ల సంఖ్యల మొత్తంలో అయిదోవంతుకు సమానం.

(3) నగరం Q లో రెండు బ్రాండ్ల కార్ల సంఖ్య భేదంలో అయిదోవంతుకు సమానం.

(4) నగరం T లో బ్రాండ్ A, బ్రాండ్ B కార్ల సంఖ్యల భేదంలో మూడోవంతుకు సమానం.

Adda247 GET IT ON Google Play

127. If 10% of the owners of Brand A cars of city T migrate to city Q, then by how much percent the Brand A cars increase in city Q ?

(1) 25% (2) 38% (3) 45% (4) 50%

నగరం T లోని బ్రాండ్ A కార్ల సొంతదారులలో 10% మంది నగరం Q కి వలసపోతే, నగరం Q లో బ్రాండ్ A కార్లు ఎంత శాతం పెరిగాయి ?

(1) 25% (2) 38% (3) 45% (4) 50%

128. In the following question four statements followed by four conclusions numbered I, II, III and IV are given. You have to take the given statements to be true even if they seem to be at variance from commonly known facts. Read all the conclusions and then decide which of the given conclusions logically follow from the given statements disregarding commonly known facts.

Statements : Some cats are dogs.
All dogs are tigers.
Some tigers are rats.
All rats are snakes.

Conclusions :
I. Some tigers are dogs.
II. Some tigers are cats.
III. Some cats are rats.
IV. Some tigers are snakes.

Choose the correct answer :

(1) Only I, II and IV follow (2) Only II, III and IV follow
(3) Only II and III follow (4) Only I and IV follow

క్రింది ప్రశ్నలో నాలుగు ప్రకటనలు, తర్వాత I, II, III మరియు IV లలో కూడిన నాలుగు ముగింపులు ఇవ్వబడ్డాయి. ఇచ్చిన ప్రకటనలు సాధారణంగా తెలిసిన వాస్తవాలకు భిన్నంగా కనిపించినప్పటికి వాటిని నిజమని పరిగణించండి. ముగింపులన్నింటినీ చదివి, సాధారణంగా తెలిసిన వాస్తవాలను విస్మరించి ఇచ్చిన ప్రకటనల నుండి ఏ ముగింపులు తార్కికంగా అనుసరిస్తాయో నిర్ణయించండి.

ప్రకటనలు : కొన్ని పిల్లులు కుక్కలు.
అన్ని కుక్కలు పులులు.
కొన్ని పులులు ఎలుకలు.
అన్ని ఎలుకలు పాములు.

ముగింపులు :
I. కొన్ని పులులు కుక్కలు.
II. కొన్ని పులులు పిల్లులు.
III. కొన్ని పిల్లులు ఎలుకలు.
IV. కొన్ని పులులు పాములు.

సరైన జవాబును ఎంచుకొనుము :

(1) I, II మరియు IV లు మాత్రమే అనుసరిస్తాయి (2) II, III మరియు IV లు మాత్రమే అనుసరిస్తాయి
(3) II మరియు III లు మాత్రమే అనుసరిస్తాయి (4) I మరియు IV లు మాత్రమే అనుసరిస్తాయి

Adda247 GET IT ON Google Play

129. Fill in the blanks in the following sentences in **Column - A** with the correct Articles from **Column - B**.

Column - A	Column - B
A. _____ apple a day keeps the doctor away.	I. No Article
B. The professor developed _____ syllabus on this new topic.	II. an
C. This is _____ best day of my life.	III. a
D. Suhasini prefers drinking _____ coffee in the morning.	IV. the

Choose the **correct** answer from the options given below :

(1) A-II, B-I, C-III, D-IV
(2) A-IV, B-I, C-II, D-III
(3) A-II, B-IV, C-III, D-I
(4) A-II, B-III, C-IV, D-I

130. Choose the correct options to complete the sentence.
The admission form gave Sujata the choice to select _____ History, _____ Political Science if she wanted a B.A. Degree.

(1) either, or (2) neither, but (3) neither, nor (4) either, and

131. Arrange the sentences in the correct order to form a coherent paragraph.

A. Mayor decided to visit his grandparents in the village for the weekend.
B. They spent the rest of the weekend catching up and enjoying each other's company.
C. On Saturday morning, he boarded a train and enjoyed the scenic journey through the country side.
D. Upon arriving, he was welcomed with a warm hug and a delicious homemade meal.

Choose the **correct** sequence :

(1) A, B, D, C (2) A, C, B, D (3) A, C, D, B (4) A, B, C, D

132. Arrange the sentences in the correct order to form a coherent paragraph.

A. In the morning, people gather outside to celebrate by playfully throwing colours at one another, filling the air with joy and laughter.
B. For celebrating the festival of Holi, families begin purchasing vibrant coloured powders a few days ahead.
C. As the day ends, everyone comes together for a festive meal, enjoying the renewed bonds of friendship and family.
D. The celebration continues with music, dance and the sharing of traditional sweets like Gujiya.

Choose the **correct** option :

(1) B, A, D, C (2) A, B, D, C (3) A, B, C, D (4) B, A, C, D

133. Choose the correct option to fill in the blank.
_____ that there were games and music, I would have gone to the get-together party last night.

(1) I had know
(2) Had I knew
(3) I had known
(4) Had I known

134. Choose the correct option to fill in the blank.
After the heavy rain and thunderstorm, there was _____ they could set up their camp.

(1) everwhere (2) anywhere (3) nowhere (4) everywhere

135. Choose the most appropriate synonym of the underlined word.
In politics it is not uncommon to make every attempt to <u>subvert</u> the opponent's party.

(1) improve (2) uphold (3) support (4) debase

Adda247 GET IT ON Google Play

136. The child's eyes lit _____ when she saw the ice-cream cart turning _____ their street.
(1) over, down (2) out, over (3) up, into (4) on, up

137. Choose the correct option to fill in the blanks in the following sentence.
Everyone _____ Nithya's spirit of competitiveness, she is always ready to _____ part in sports.
(1) admiring, taking (2) have admired, have taken
(3) admires, take (4) admire, take

138. Select the correct option to fill in the blanks.
The striking employees resorted _____ slogan shouting to draw media attention _____ their agitation.
(1) to, to (2) by, for (3) at, from (4) from, against

139. Identify the correct sequence of the following jumbled sentences, which are marked P, Q, R and S, to form a meaningful paragraph.
P. Box breathing is the most recent regime.
Q. Stress and anxiety are byproducts of modern-day lifestyles.
R. It functions as a cleanse, calming the nerves and returns the hyper-ventilating rate to normal.
S. People try every trick in the book to overcome this threat, including yoga, meditation, exercises and breathing techniques.

Choose the correct option :
(1) Q, S, P, R (2) S, R, P, Q (3) Q, P, S, R (4) P, R, S, Q

140. Identify the correct transformation of the following sentence in passive voice from the options given below :
'We pass an electric current across the electrodes.'
(1) An electric current is passed across the electrodes.
(2) An electric current was passed across the electrodes by them.
(3) The electrodes were passed across an electric current.
(4) An electric current is being passed across the electrodes.

141. Fill in the blank in the following sentence with the correct verb form from the options given below.
Engineers, using a prototype, scale model, simulation, destructive test, nondestructive test, or stress test, _____ to ensure that products will perform as expected.
(1) has attempted (2) will have attempted
(3) attempts (4) attempt

142. Choose the correct option to fill in the blank in the following sentence.
_____ wanted to, could ask questions or make observations after the presentations were made.
(1) However (2) Whenever (3) Whoever (4) Whichever

Adda247 GET IT ON Google Play

143. Choose the correct prefixes that match the words given below to form meaningful words.

	Prefix		Word
A.	counter-	I.	pollution
B.	anti-	II.	measure
C.	dis-	III.	functional
D.	un-	IV.	prove
E.	dys-	V.	screw

Choose the **correct** answer :

(1) A-II, B-I, C-IV, D-V, E-III
(2) A-IV, B-I, C-V, D-II, E-III
(3) A-II, B-IV, C-I, D-III, E-V
(4) A-III, B-II, C-I, D-IV, E-V

144. Choose the right antonym of the underlined word to fill in the blank in the following sentence.

She went outside to see what the clamour was all about but the entry of the police van brought in a lot of _____ in no time.

(1) peace
(2) disturbance
(3) commotion
(4) uproar

145. Choose the correct form of the adjective to fill in the blank in the following sentence.

This is the _____ meal I have ever eaten.

(1) worst
(2) more worse
(3) bad
(4) worse

146. Fill in the blanks with appropriate Articles :

He saw _____ one-eyed man and _____ old woman in his dream.

(1) a, a
(2) a, an
(3) an, a
(4) an, an

147. Change the following sentence to reported speech :

He said to me, "I will call you tomorrow."

(1) He said that he will call me the next day.
(2) He said that he would call me the next day.
(3) He said that he would call me tomorrow.
(4) He said that he will call me tomorrow.

Adda247 GET IT ON Google Play

Read the following passage carefully and answer the questions (**148** to **150**) that follow :

Snow leopards live high in the Himalayas - one of the least forgiving environments and among the most challenging places to study - making our critical efforts to assess their population incredibly difficult. Fortunately, skilled scientists in India completed the first-ever rigorous examination of the country's snow leopard population, estimating that 718 of these iconic big cats live within the country's borders.

Findings in the Snow Leopard Population Assessment will contribute to understanding snow leopard ecology and the importance of their high-altitude habits. India joins Bhutan and Mongolia as one of the first countries to establish their snow leopard population. India's large-scale assessment was highly intensive and required surveying over 10 million acres of the habitat and deploying about 2,000 camera traps that produced thousands of photos.

"India's study marks a leap forward, not just for the 718 majestic cats counted, but for conservation itself," said Dechen Dorji, senior director for Asia, Wildlife Conservation. "This landmark effort, spanning vast and rugged Himalayan terrain, provides crucial data to guide their protection. It's a triumph of collaboration, perseverance, and scientific rigor, offering immense hope for safeguarding this elusive protector of the High Himalayas. It marks an important milestone in our collective efforts to ensure their survival and that their landscapes thrive for generations to come."

148. After reading the passage, consider the following statements :

Assertion (A) : India's snow leopards' study is considered a landmark effort.

Reason (R) : The study was the first-ever rigorous examination of snow leopard populations in India and completed successfully.

Choose the **correct** option :

(1) **Assertion** is true, but **Reason** is false

(2) **Assertion** is false, but **Reason** is true

(3) Both **Assertion** and **Reason** are true, and the **Reason** is the correct explanation for the **Assertion**.

(4) Both **Assertion** and **Reason** are true, but the **Reason** is not the correct explanation for the **Assertion**.

149. After reading the passage, consider the following statements :

Assertion (A) : India's assessment of the snow leopard population involved surveying over 10 million acres of habitat and using about 2,000 camera traps.

Reason (R) : The assessment was completed by scientists from Bhutan and Mongolia.

Choose the **correct** option :

(1) **Assertion** is true, but **Reason** is false.

(2) **Assertion** is false, but **Reason** is true.

(3) Both **Assertion** and **Reason** are true, and the **Reason** is the correct explanation for the **Assertion**.

(4) Both **Assertion** and **Reason** are true, but the **Reason** is not the correct explanation for the **Assertion**.

150. After reading the passage, consider the following statements :

A. The study estimated that 718 snow leopards live within India's borders.

B. The snow leopard population Assessment involved rigorous examination methods.

C. India is the first country to establish their snow leopard populations.

D. The assessment focused solely on studying snow leopards in lowland areas.

Which of the above statement(s) is/are correct ?

(1) A, B and C only (2) A, B, C and D (3) A only (4) A and B only

-oOo-