PGCIL DT

Previous Year Paper
Electrical 22 Aug 2021
(NR III)

Test Prime By Adda247

ALL EXAMS, ONE SUBSCRIPTION

Test. Analyze. Improve. Repeat.

Don't just prepare. Perform.

Test Prime — built only for mock tests.

1,50,000+ Mock Tests

25,000+ Previous Year Papers

800+ Exam Covered

500% Refund on Selection

5 lakh+ Free Quizzes

Daily Free PDFs

Job Alerts Stay Updated

- Multilingual
- Detailed Solution
- Strong and Weak Areas

All India Rankings

Compete with lakhs.
Rank. Improve. Repeat.

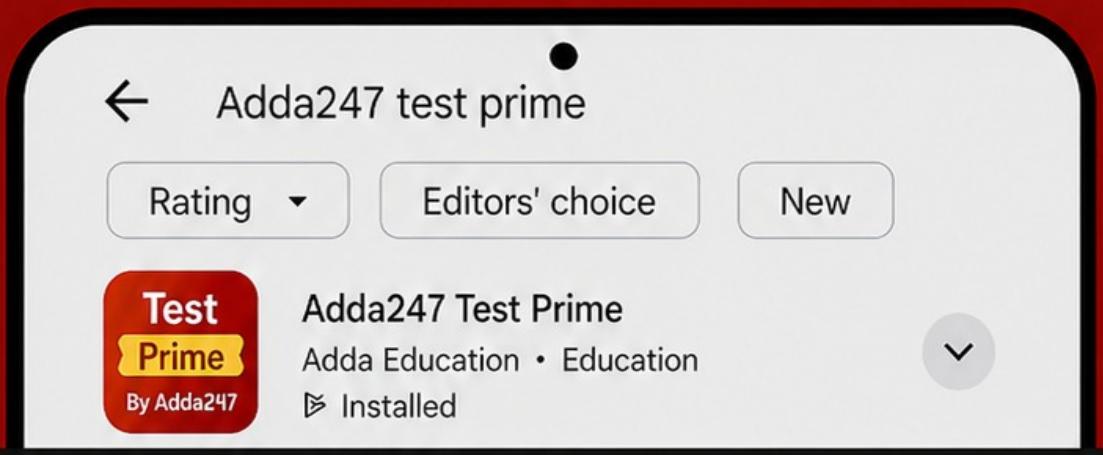

DOWNLOAD THE APP

Adda247 GET IT ON Google Play

© 2021 National Seeds Corporation Limited 1.0.0 ↑()

To view all objection(s) raised by you, visit "Objection Summary" tab.

View Objection Summary

Question No.	Subject	Question	Correct Answer	Candidate Response	Raise Objection
1	Section 1	The resistance of a conductor of diameter "d" and length "l" is R Ω. If the diameter of the conductor is halved and its length is also halved, the resistance will be : व्यास "डी" और लंबाई "एल" के चालक (कंडक्टर) का प्रतिरोध R Ω है। यदि चालक (कंडक्टर) का व्यास आधा कर दिया जाए और उसकी लंबाई भी आधी कर दी जाए, तो प्रतिरोध होगा: A R Ω B 2R Ω C 4R Ω D 8R Ω	B	2R Ω	Raise / View Objection
2	Section 1	How is the transient current in a loss-free R-L-C circuit? हानि रहित R-L-C परिपथ में क्षणिक धारा कैसी होती है? A Oscillating दोलायमान आयन B None-oscillating गैर दोलायमान C Square wave स्क्वेर वेव D Sinusoidal ज्यावक्रीय	D	Oscillating दोलायमान आयन	Raise / View Objection
3	Section 1	Poisson's equation is : पॉइसन का समीकरण है: A $d^2V/dx^2 = - p/\varepsilon_0$ B $d^2V/dx^2 + d^2V/dy^2 = 0$ C $d^2V/dx^2 + d^2V/dy^2 + d^2V/dz^2 = 0$ D $d^2V/dx^2 + d^2V/dy^2 = p/\varepsilon_0$	A	$d^2V/dx^2 + d^2V/dy^2 = p/\varepsilon_0$	Raise / View Objection

4	Section 1	In which of the following circuits, The transient currents may not occur? निम्नलिखित में से किस परिपथ में, क्षणिक धाराएं नहीं हो सकती हैं? A Pure resistive circuits पूर्ण प्रतिरोधक परिपथ B Pure capacitive circuits पूर्ण धारितीय परिपथ C Pure inductive circuits शुद्ध प्रेरण परिपथ D RLC circuits आरएलसी परिपथ	A	Pure resistive circuits पूर्ण प्रतिरोधक परिपथ	Raise / View Objection
5	Section 1	Which of the following expression is correct for electric field strength? विद्युत क्षेत्र तीव्रता के लिए निम्नलिखित में से कौन सा व्यंजक सही है? A $E = D\varepsilon$ B $E = r/\varepsilon$ C $E = \pi D$ D $E = D/\varepsilon$	D	$E = D/\varepsilon$	Raise / View Objection
6	Section 1	How much energy will be stored in the magnetic field of coil which has self inductance of 15mH and current of 40 A? 15mH की स्वप्रेरकत्व और 40 A की विद्युत प्रवाह वाली कॉइल (कुंडली) के चुंबकीय क्षेत्र में कितनी ऊर्जा जमा होगी? A 15 joule 15 जूल B 12 joule 12 जूल C 60 joule 60 जूल D 2 joule 2 जूल	B	12 joule 12 जूल	Raise / View Objection

7	Section 1	Under which condition, Transducers must operate? ट्रांसड्यूसर को किस स्थिति में अवश्य संचालित करना चाहिए? A infinite electromagnetic field अनंत विद्युत चुम्बकीय क्षेत्र B constant electromagnetic fields निरंतर विद्युत चुम्बकीय क्षेत्र C zero electromagnetic field शून्य विद्युत चुम्बकीय क्षेत्र D varying electromagnetic fields परिवर्ती विद्युत चुम्बकीय क्षेत्र	D	varying electromagnetic fields परिवर्ती विद्युत चुम्बकीय क्षेत्र	Raise / View Objection
8	Section 1	Which of the following is not an integrating instrument? निम्नलिखित में से क्या एक समाकलन उपकरण नहीं है? A Voltmeter वाल्टमीटर B Watt-hour meter वाट-घंटा मापक C Ampere-hour meter ऐंपियर घंटा मीटर D All of the above उपरोक्त सभी	A	Voltmeter वाल्टमीटर	Raise / View Objection
9	Section 1	Which DC motor has the least percentage increase in Input current for the same percentage increase in torque? आघूर्ण बल में समान प्रतिशत वृद्धि के लिए किस डीसी मोटर में इनपुट करंट में सबसे कम प्रतिशत वृद्धि होती है? A Series motor श्रेणी कुंडलित मोटर B Shunt motor पार्श्व कुंडलित मोटर C Compound Motor कंपाउंड मोटर D All of the above उपरोक्त सभी	A	Shunt motor पार्श्व कुंडलित मोटर	Raise / View Objection

10	Section 1	In D.C motor the percentage of residual magnetism is _____ . डीसी मोटर में अवशिष्ट चुंबकत्व का प्रतिशत कितना होता है? A 2 - 3%, B 10 - 20%, C 50%, D 5 - 10%,	A	5 - 10%,	Raise / View Objection
11	Section 1	Which of the following is the speed-power output characteristic of a 3-phase induction motor? 3-फेज इंडक्शन मोटर की स्पीड-पावर आउटपुट विशेषता निम्न में से कौन सी है? A 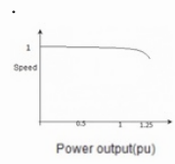 B 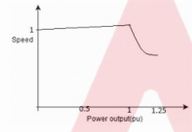 C 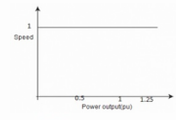 D 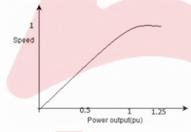	A	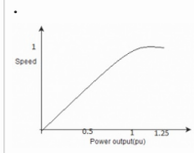	Raise / View Objection
12	Section 1	For starting of an induction motor, star/delta starting can be considered equivalent to an autotransformer starter with the ratio of _____. एक प्रेरण मोटर की शुरुआत के लिए, स्टार/डेल्टा स्टार्टिंग को _____ के अनुपात के साथ एक ऑटोट्रांसफॉर्मर स्टार्टर के बराबर माना जा सकता है। A 100%, B 57.73%, C 50.87%, D 33.99%	B	57.73%,	Raise / View Objection

13	Section 1	Transformer operating at 25-400 Hz frequency contain core made of _____ . 25-400 हर्ट्ज आवृत्ति पर काम करने वाले ट्रांसफार्मर में _____ से बना कोर होता है। A Air core एयर कोर B Highly permeable iron and Steel alloy अत्यधिक पारगम्य लौह और इस्पात मिश्र धातु C Highly permeable iron अत्यधिक पारगम्य लोहा D Steel alloy इस्पात मिश्र धातु	B	Highly permeable iron and Steel alloy अत्यधिक पारगम्य लौह और इस्पात मिश्र धातु	Raise / View Objection
14	Section 1	If two-winding transformer of a given volt-amperes rating connected as an autotransformer, then it can handle _____ यदि किसी दिए गए वोल्ट-एम्पीयर रेटिंग के दो-घुमावदार ट्रांसफार्मर को ऑटोट्रांसफॉर्मर के रूप में जोड़ा जाता है, तो यह _____ को नियंत्रित कर सकता है। A Higher volt-ampere उच्च वोल्ट-एम्पीयर B Lower volt-ampere निम्न वोल्ट-एम्पीयर C Same volt-amperes समान वोल्ट-एम्पीयर D Cannot be determined निर्धारित नहीं किया जा सकता है	A	Higher volt-ampere उच्च वोल्ट-एम्पीयर	Raise / View Objection

15	Section 1	Why transformers connected in parallel should have same voltage ratio? समानांतर में जुड़े ट्रांसफार्मर का वोल्टेज अनुपात समान क्यों होना चाहिए? A To avoid other losses अन्य नुकसान से वर्जन के लिए B To avoid full load circulating current पूर्ण भार परिसंचारी विद्युत धारा से वर्जन के लिए C To avoid no-load circulating current शून्य भार परिसंचारी विद्युत धारा से वर्जन के लिए D All of the above उपरोक्त सभी	C	All of the above उपरोक्त सभी	Raise / View Objection

Adda247 GET IT ON Google Play

16	Section 1	If the percentage impedances of the two transformers working in parallel are different, then _____ . यदि समानांतर में काम कर रहे दो ट्रांसफार्मर के प्रतिशत प्रतिबाधा अलग हैं, तो _____। A parallel operation will be not possible समानांतर संचालन संभव नहीं होगा B parallel operation will still be possible, but the power factors at which the two transformers operate will be different from the power factor of the common load समानांतर संचालन अभी भी संभव होगा, लेकिन जिस शक्ति कारक पर दो ट्रांसफार्मर संचालित होते हैं, वह सामान्य भार के शक्ति कारक से भिन्न होगा C power factors of both the transformers will be same दोनों ट्रांसफार्मर के ऊर्जा घटक समान होंगे D transformers will be overheated ट्रांसफार्मर अत्यधिक गर्म हो जाएंगे	B	parallel operation will still be possible, but the power factors at which the two transformers operate will be different from the power factor of the common load समानांतर संचालन अभी भी संभव होगा, लेकिन जिस शक्ति कारक पर दो ट्रांसफार्मर संचालित होते हैं, वह सामान्य भार के शक्ति कारक से भिन्न होगा	Raise / View Objection
17	Section 1	In PMDC motors, What should be the minimum value of the ratio of the magnetic to electric loading? पीएमडीसी (PMDC) मोटरों में, चुंबकीय से विद्युत भारण के अनुपात का न्यूनतम मान कितना होना चाहिए? A 40 B 50 C 60 D 70	B	60	Raise / View Objection

18	Section 1	The speed-torque characteristics of the BLDC motor are similar to that of: बीएलडीसी (BLDC) मोटर की गति-आघूर्ण बल विशेषताएँ किसके समान हैं ? A Induction Motor प्रेरण मोटर B Compound Motor कंपाउंड मोटर C DC Series Motor डीसी श्रेणी कुंडलित मोटर D DC Shunt Motor डीसी पार्श्व कुंडलित मोटर	D	DC Series Motor डीसी श्रेणी कुंडलित मोटर	Raise / View Objection
19	Section 1	Load duration curve indicates what? भार अवधि वक्र क्या दर्शाता है? A the number of hours for which the particular load lasts during a day घंटों की संख्या जिसके लिए विशेष भार एक दिन के दौरान रहता है B total energy consumed by the load भार द्वारा खपत कुल ऊर्जा C the variation of load during different hours of the day दिन के विभिन्न घंटों के दौरान भार की भिन्नता D total number of units generated for the given demand दी गई मांग के लिए उत्पन्न इकाइयों की कुल संख्या	A	total energy consumed by the load भार द्वारा खपत कुल ऊर्जा	Raise / View Objection

20	Section 1	Critical voltage limit of a transmission line is increased by: एक संचरण लाइन की क्रांतिक वोल्टेज सीमा कैसे बढ़ाई जाती है? A Reducing the spacing between conductors कंडक्टरों के बीच की दूरी को कम कर के B Reducing the radius of the conductors कंडक्टरों की त्रिज्या को कम कर के C Increasing the radius of the conductors कंडक्टरों की त्रिज्या बढ़ा कर D Increasing the spacing between conductors कंडक्टरों के बीच की दूरी बढ़ा कर	C	Increasing the radius of the conductors कंडक्टरों की त्रिज्या बढ़ा कर	Raise / View Objection
21	Section 1	(I) Unsymmetrical spacing configurations cause the line interference. (II) Unsymmetrical spacing causes the voltage induction in the communication lines. The above problems can be eliminated by _____ (I) असममित रिक्ति विन्यास रेखा के व्यतिकरण का कारण बनता है। (II) असममित दूरी संचार लाइनों में वोल्टेज प्रेरण का कारण बनती है। उपरोक्त समस्याओं को कैसे समाप्त किया जा सकता है? A transposition विपर्यय B three phase तीन फ़ेज़ C parallel lines समानांतर रेखाएं D All of the above उपरोक्त सभी	A	transposition विपर्यय	Raise / View Objection

22	Section 1	Most industrially accepted insulators used in HVDC is _____. एचवीडीसी में उपयोग किए जाने वाले अधिकांश औद्योगिक रूप से स्वीकृत इंसुलेटर _____ होते हैं। A porcelain type पॉर्सिलेन प्रकार के B silicon rubber composite type सिलिकॉन रबर समग्र प्रकार के C high resistance toughened glass type उच्च प्रतिरोध दृढ़ीकृत काँच प्रकार के D All of the above उपरोक्त सभी	C	porcelain type पॉर्सिलेन प्रकार के	Raise / View Objection
23	Section 1	Grading of the cables is performed in order to achieve _____ (i) uniform stress (ii) reduction in quantity of insulation (iii) reduction in quality of insulation _____ प्राप्त करने के लिए केबलों की ग्रेडिंग की जाती है (i) एकसमान प्रतिबल (ii) विद्युत्रोधन की मात्रा में कमी (iii) विद्युत्रोधन की गुणवत्ता में कमी A (i) B (i), (ii) C (i), (iii) D (i), (ii) and (iii)	B	(i)	Raise / View Objection
24	Section 1	Ferranti effect in long transmission lines is due to the effect of _____ . लंबी संचरण लाइनों में फेरेंटी प्रभाव _____ के प्रभाव के कारण होता है। A Line capacitance लाइन धारिता B Line resistance लाइन प्रतिरोध C Line reactance लाइन प्रतिघात D All of the above उपरोक्त सभी ओ	A	Line capacitance लाइन धारिता	Raise / View Objection

25	Section 1	Which semiconductor power device out of the following, is not a current triggering device? निम्नलिखित में से कौन सा सेमीकंडक्टर पावर यंत्र करंट ट्रिगरिंग यंत्र नहीं है? A Thyristor थाइरिस्टर B TRIAC ट्रायक C GTO जीटीओ D MOSFET मोस्फेट	D	MOSFET मोस्फेट	Raise / View Objection
26	Section 1	From the following options identify the symbol of silicon-controlled switch (SCS) ? निम्नलिखित विकल्पों में से सिलिकॉन नियंत्रित स्विच (एससीएस) के प्रतीक की पहचान करें? A 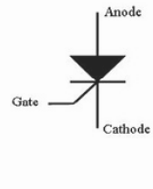 B 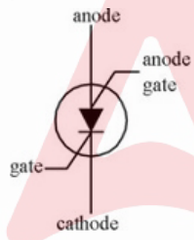 C 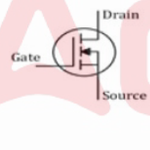 D 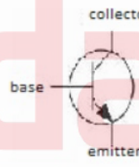	B	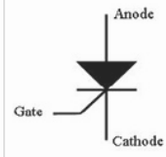	Raise / View Objection

Adda247 GET IT ON Google Play

27	Section 1	In the given diode rectifier circuit, The diodes D1, D2 & D3 are connected to phases R,Y and B respectively as shown. The phase sequence is R-Y-B. The diode D1 would conduct from दिए गए डायोड दिष्टकारी परिपथ में, डायोड D1, D2 और D3 क्रमशः चरण R, Y और B से जुड़े हुए हैं जैसा कि दिखाया गया है। चरण अनुक्रम R-Y-B है। डायोड D1 _____ से संचालित होगा। 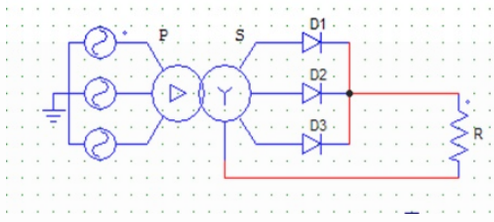 A 0 to 90 degrees 0 से 90 डिग्री B 0 to 180 degrees 0 से 180 डिग्री C 30 to 150 degrees 30 से 150 डिग्री D 30 to 180 degrees 30 से 180 डिग्री	C		Raise / View Objection
28	Section 1	For the thyristor to remain in the ON (conducting) state: थाइरिस्टर के चालू (संचालन) अवस्था में बने रहने के लिए _____। A no continuous gate signal is required कोई निरंतर गेट सिग्नल की आवश्यकता नहीं होती है B no forward anode-cathode voltage is required कोई अग्रेषित एनोड-कैथोड वोल्टेज की आवश्यकता नहीं है C gate signal is continuously required गेट सिग्नल की निरंतर आवश्यकता होती है D negative gate signal is continuously required नकारात्मक गेट सिग्नल की निरंतर आवश्यकता होती है	A	gate signal is continuously required गेट सिग्नल की निरंतर आवश्यकता होती है	Raise / View Objection

29	Section 1	Which of the following motor is preferred for automatic drives? निम्नलिखित में से कौन सी मोटर स्वचालित ड्राइव के लिए पसंद की जाती है? A Shunt Motor पार्श्व कुंडलित मोटर B Synchronous motors तुल्यकालिक मोटर C Squirrel cage induction motor पिंजरी प्रेरण मोटर D Ward Leonard controlled dc motors वार्ड लियोनार्ड नियंत्रित डीसी मोटर	D	Ward Leonard controlled dc motors वार्ड लियोनार्ड नियंत्रित डीसी मोटर	Raise / View Objection
30	Section 1	The H type poles are used to transmit the voltage up to _____ kV. H प्रकार के पोल का उपयोग वोल्टेज को _____ kV तक संचारित करने के लिए किया जाता है। A 11 B 22 C 33 D 132	D	132	Raise / View Objection
31	Section 1	The reactive power component kVAR = प्रतिक्रियाशील शक्ति घटक kVAR = A kW tan∅ B kVA sin∅ C kW cos∅ D kW tan∅ and kVA sin∅ kW tan∅ और kVA sin∅	D	kW tan∅ and kVA sin∅ kW tan∅ और kVA sin∅	Raise / View Objection
32	Section 1	Electrode potential of standard hydrogen electrode at 25°C is _____ V. 25°C पर मानक हाइड्रोजन इलेक्ट्रोड का इलेक्ट्रोड विभव _____V है। A 1.2, B 0.0, C 2.5 D 3.8	B	0.0,	Raise / View Objection

33	Section 1	Which coal contains maximum percentage of carbon? किस कोयले में अधिकतम प्रतिशत कार्बन होता है? A Anthracite एन्थ्रेसाइट B Lignite C Bituminous बिटुमिनस D Peat पीट	A	Bituminous बिटुमिनस	Raise / View Objection
34	Section 1	The solution which resist the change in pH is called _____ Solution. वह विलयन जो pH में परिवर्तन का प्रतिरोध करता है, _____ विलयन कहलाता है। A Acidic आम्लिक B Basic क्षारीय C Buffer उभयरोधी D Neutral उदासीन विलयन	C	Basic क्षारीय	Raise / View Objection
35	Section 1	X and Y are mutually perpendicular if angle between them is_____ X और Y परस्पर लंबवत हैं यदि उनके बीच का कोण _____ है A 2π B π/2 C ππ2 D 0	B	π/2	Raise / View Objection
36	Section 1	Angle between vector x=(1,-1,0) and y =(1,0,1) is _____ सदिश (वेक्टर) x=(1,-1,0) और y =(1,0,1) के बीच का कोण _____ है। A π/2 B π/3 C π/2 D None of the above उपरोक्त में से कोई नहीं	D	π/3	Raise / View Objection

37	Section 1	4π/9 radian=_____ degree. 4π/9 रेडियन =_____ डिग्री। A 20 B 40 C 80 D 180	B	80	Raise / View Objection
38	Section 1	Volume of cone with radius r and height h is _____. त्रिज्या r और ऊँचाई h वाले शंकु का आयतन _____ है। A $1/3\pi r^2h$ B r^2h C $2\pi rh$ D $2\pi r^2h$	A	$1/3\pi r^2h$	Raise / View Objection
39	Section 1	The binary number 10101 is equivalent to decimal number: द्विआधारी संख्या 10101 दशमलव संख्या _____ के बराबर है। A 21 B 12 C 31 D 24	A	21	Raise / View Objection
40	Section 1	Decimal number 43 in hexadecimal and BCD number system is respectively _____ and _____. षोडशाधारी (हेक्साडेसिमल) और बीसीडी संख्या प्रणाली में दशमलव संख्या 43 क्रमशः _____ और _____ है। A B2 , 11000011 B 2B , 01000011 C 2B , 00110100 D B2 , 01000100	B	2B , 00110100	Raise / View Objection

41	Section 1	The Radiant efficiency of the luminous source depends on what? दीप्त स्रोत की दीप्तिमान दक्षता किस पर निर्भर करती है? A shape of the source स्रोत का आकार B temperature of the source स्रोत का तापमान C wavelength of light rays प्रकाश किरणों की तरंग दैर्ध्य D All of the above उपरोक्त सभी	B	temperature of the source स्रोत का तापमान	Raise / View Objection
42	Section 1	Light waves travel with a velocity of : प्रकाश तरंगें _____ के वेग से यात्रा करती हैं। A 3×10^{10}cm/s B 3×10^{12}cm/s C 3×10^{15}cm/s D 3×10^{18}cm/s	A	3×10^{10}cm/s	Raise / View Objection
43	Section 1	In electrical resistance welding material of electrode should have विद्युत प्रतिरोध में इलेक्ट्रोड की वेल्डिंग सामग्री में _____ होना चाहिए। A higher electrical conductivities उच्च विद्युत चालकता B higher thermal conductivities उच्च तापीय चालकता C sufficient strength to sustain high pressure at elevated temperatures ऊंचे तापमान पर उच्च दबाव बनाए रखने के लिए पर्याप्त सामर्थ्य D All of the above उपरोक्त सभी	D	All of the above उपरोक्त सभी	Raise / View Objection

44	Section 1	Which of the following is not a constituent for making porcelain insulators? निम्नलिखित में से क्या पोर्सिलेन इंसुलेटर बनाने के लिए एक घटक नहीं है? A Quartz क्वार्ट्ज B Kaolin केओलिन C Feldspar स्फतीय D Silica सिलिका	D	Feldspar स्फतीय	Raise / View Objection
45	Section 1	Biot Savart law in magnetic field is analogous to which law in electric field? चुंबकीय क्षेत्र में बायोट सावर्ट नियम विद्युत क्षेत्र में किस नियम के अनुरूप है? A Faraday law फैराडे नियम B Gauss law गॉस नियम C Ampere law एम्पीयर नियम D Coulomb's law कूलम्ब का नियम	D	Coulomb's law कूलम्ब का नियम	Raise / View Objection
46	Section 1	What is the divergence of the vector xi+ yj+ zk ? सदिश xi+ yj+ zk का विचलन क्या है? A 3 B 2 C 1 D 0	A	1	Raise / View Objection

Adda247 GET IT ON Google Play

47	Section 1	The co-efficient of coupling between two air core coils depends on what? दो एयर कोर कुंडलियों के बीच युग्मन का गुणांक किस पर निर्भर करता है? A self-inductance of two coils only केवल दो कुंडलियों का स्व-प्रेरकत्व B mutual inductance between two coils only केवल दो कुंडलियों के बीच पारस्परिक प्रेरकत्व C mutual inductance and self inductance of two coils दो कुंडलियों का पारस्परिक प्रेरकत्व और स्व-प्रेरकत्व D None of the above उपरोक्त में से कोई नहीं	C	mutual inductance and self inductance of two coils दो कुंडलियों का पारस्परिक प्रेरकत्व और स्व-प्रेरकत्व	Raise / View Objection
48	Section 1	Which of the following materials has the highest value of dielectric constant? निम्नलिखित में से किस पदार्थ में परावैद्युत नियतांक का मान उच्चतम होता है? A Vacuum निर्वात B Ceramics सिरेमिक्स C Glass कांच D Oil तेल	B	Ceramics सिरेमिक्स	Raise / View Objection
49	Section 1	What is the set of all values of z for which X(z) attains a finite value? Z के सभी मानों का समुच्चय क्या है जिसके लिए X(z) एक परिमित मान प्राप्त करता है? A Radius of convergence अभिसरण की त्रिज्या B Radius of divergence विचलन की त्रिज्या C Feasible solution संभव समाधान D None of the above उपरोक्त में से कोई नहीं	A	Feasible solution संभव समाधान	Raise / View Objection

Adda247 GET IT ON Google Play

50	Section 1	During short-circuit test of single phase transformer, iron losses are negligible because: एकल कला ट्रांसफार्मर के शॉर्ट-सर्किट परीक्षण के दौरान, लौहिक हानि नगण्य होती है क्योंकि :	D	the current on secondary side is negligible द्वितीयक पक्ष पर धारा नगण्य है	Raise / View Objection

A full-load current is not supplied to the transformer.
ट्रांसफार्मर में फुल लोड करंट की आपूर्ति नहीं की जाती है।

B the current on secondary side is negligible
द्वितीयक पक्ष पर धारा नगण्य है

C the voltage on secondary side does not vary
द्वितीयक पक्ष पर वोल्टेज भिन्न नहीं होता है

D the voltage applied on primary side is low
प्राथमिक पक्ष पर अनुप्रयुक्त वोल्टेज कम होता है

51	Section 1	Net field current in a d.c compound motor is given by _____ . डीसी कंपाउंड मोटर में नेट फील्ड करंट _____ द्वारा इंगित किया जाता है।	C		Raise / View Objection

A I_f (net)= I_f + (N_f/N_{se}) I_a

B I_f (net)= I_f – (N_f/N_{se}) I_a

C I_f (net)= I_f + (N_{se}/N_f) I_q

D I_f (net)= I_f – (N_{se}/N_f) I_a

52	Section 1	Torque developed by 3-phase, 400 V, induction motor is 240 Nm. If the supplied voltage is reduced to 200 V, the developed torque will be how much? 3-फेज, 400 V द्वारा विकसित आघूर्ण बल, इंडक्शन मोटर 240 Nm है। यदि आपूर्ति की गई वोल्टेज को 200 V तक कम कर दिया जाए, तो विकसित आघूर्ण बल कितना होगा?	A	60 Nm	Raise / View Objection

A 60 Nm

B 120 Nm

C 240 Nm

D 480 Nm

Adda247 GET IT ON Google Play

53	Section 1	Overall efficiency of thermal power plant is equal to _____. थर्मल पावर प्लांट की कुल दक्षता _____ के बराबर होती है। A Generation efficiency जनन दक्षता B Thermal efficiency ऊष्मीय दक्षता C Ratio of thermal and generation efficiency ऊष्मीय और जनन दक्षता का अनुपात D Multiplication of thermal and generation efficiency थर्मल और जनन दक्षता का गुणन	D	Multiplication of thermal and generation efficiency थर्मल और जनन दक्षता का गुणन	Raise / View Objection
54	Section 1	A charge q is divided into two parts q1, and (q – q1) what is the ratio of q/q1 so that the force between the two parts placed a given distance apart is maximum? एक आवेश q को दो भागों q1 और (q - q1) में विभाजित किया गया है। q/q1 का अनुपात क्या हो ताकि दी गई दूरी को अलग रखने वाले दो भागों के बीच बल अधिकतम हो? A 1:1, B 2: 1, C 1:2, D 1:4,	B		Raise / View Objection
55	Section 1	The electric potential at the surface of an atomic nucleus (z = 50) of radius 9×10^{-15} m is _____. 9×10^{-15} m त्रिज्या वाले परमाणु नाभिक (z = 50) की सतह पर विद्युत क्षमता क्या होगी ? A 80 volt 80 वोल्ट B 8×10^{6} volt 8×10^{6} वोल्ट C 9 volt 9 वोल्ट D 9×10^{5} volt 9×10^{5} वोल्ट	B	8×10^{6} volt 8×10^{6} वोल्ट	Raise / View Objection

56	Section 1	The distance between a projector and a screen is increased by 1%. Illumination on the screen _____. प्रोजेक्टर और स्क्रीन के बीच की दूरी 1% बढ़ जाती है। स्क्रीन पर रोशनी _____। A Will increase nearly 1% में लगभग 1% की वृद्धि होगी B Will decrease by 1% में 1% की कमी होगी C Will increase nearly 2% में लगभग 2% की वृद्धि होगी D Will decrease 2% में 2% की कमी होगी	B	Will decrease 2% में 2% की कमी होगी	Raise / View Objection
57	Section 1	The capacity of a spherical conductor is 1 μF then its diameter would be: एक गोलीय चालक की क्षमता 1μF है तो इसका व्यास होगा- A 1.8 metre 1.8 मीटर B 1.8×10^4 metre 1.8×10^4 मीटर C 1.8×10^3 metre 1.8×10^3 मीटर D 1.8×10^{10} metre 1.8×10^{10} मीटर	B		Raise / View Objection
58	Section 1	What will happen if two bulbs 100 W, 250 V and 200 W, 250 V are connected in series across a 500 V line? क्या होगा यदि दो बल्ब 100 W, 250 V और 200 W, 250 V को 500 V लाइन में श्रृंखला में जोड़ा जाए? A 100 W bulb will be fused 100 वाट का बल्ब फ्यूज हो जाएगा B 200 W bulb will be fused 200 वाट का बल्ब फ्यूज हो जाएगा C Both bulbs will be fused दोनों बल्ब फ्यूज हो जाएंगे D No bulb will be fused कोई बल्ब फ्यूज नहीं होगा	C	100 W bulb will be fused 100 वाट का बल्ब फ्यूज हो जाएगा	Raise / View Objection

Adda247 GET IT ON Google Play

59	Section 1	Which of the following acts as depolariser in Lechlanche cell? निम्नलिखित में से क्या लेक्लेन्श सेल में विध्रुवक के रूप में कार्य करता है? A MnO_2 B NH_4 Cl C Mn_2O_3 D $ZnCl_2$	A	NH_4 Cl	Raise / View Objection
60	Section 1	The unit of Peltier coefficient is— पेल्टियर गुणांक की इकाई है- A JC^{-1} B JA^{-1} C JV^{-1} D None of the above उपरोक्त विकल्पों में से कोई नहीं	A	JA^{-1}	Raise / View Objection
61	Section 1	In which of the following cells polarisation is the major defect? निम्नलिखित में से किस सेल में ध्रुवीकरण प्रमुख दोष है? A Voltanic cell वोल्टीय सेल B Lechlanche cell लेक्लेंच सेल C Daniel cell डेनियल सेल D Rosario Cell रोसारियो सेल	A	Lechlanche cell लेक्लेंच सेल	Raise / View Objection
62	Section 1	Which act is used to regulate Indian power sector in present day? वर्तमान समय में भारतीय बिजली क्षेत्र को विनियमित करने के लिए किस अधिनियम का उपयोग किया जाता है? A Indian Electricity Act, 2003 भारतीय विद्युत अधिनियम, 2003 B Indian Electricity Act, 2000 भारतीय विद्युत अधिनियम, 2000 C Indian Electricity Act, 1992 भारतीय विद्युत अधिनियम, 1992 D Indian Electricity Act, 1985 भारतीय विद्युत अधिनियम, 1985	A	Indian Electricity Act, 1992 भारतीय विद्युत अधिनियम, 1992	Raise / View Objection

Adda247 GET IT ON Google Play

63	Section 1	Which one of the following can act as an inverse transducer? निम्नलिखित में से कौन एक प्रतिलोमी ट्रांसड्यूसर के रूप में कार्य कर सकता है? A LVDT एलवीडीटी B Strain Gauge विकृति प्रमापक C Capacitive Transducer कैपेसिटिव ट्रांसड्यूसर D Piezoelectric Crystal पीजोइलेक्ट्रिक क्रिस्टल	D	LVDT एलवीडीटी	Raise / View Objection
64	Section 1	The voltage at the two ends of a line are 132 kV and its reactance is 40 ohms. The capacity of the line is: एक लाइन के दोनों सिरों पर वोल्टता 132 kV है और इसका प्रतिघात 40 ओह्म है। लाइन की क्षमता है: A 435.6 MW B 500 MW C 217.8 MW D 251.5 MW	A	435.6 MW	Raise / View Objection
65	Section 1	For a three phase system, calculate the instantaneous voltage (in V) of phase Y, if the instantaneous voltages of other two phases are +70 V and −50 V respectively तीन फेज प्रणाली के लिए, फेज Y के तात्कालिक वोल्टेज की गणना (वोल्ट में) करें, यदि दो फेज का तात्कालिक वोल्टेज क्रमशः +70 V और -50 V हैं A −20 B −40 C −30 D −50	A	−20	Raise / View Objection
66	Section 1	Determine the instantaneous value of the alternating current (in A), which is represented by i(t) = 10 sin (25t−15) A, if the value of t is 3? प्रत्यावर्ती विद्युत धारा का तात्क्षणिक मान (एम्पीयर में) ज्ञात कीजिए, जिसे i(t) = 10 sin (25t−15) A द्वारा दर्शाया जाता है, यदि t का मान 3 है? A 8.66 B 7.66 C 10.66 D 5.66	A	8.66	Raise / View Objection

67	Section 1	Calculate the value of the quality factor of a series RLC circuit having resistance, inductance and capacitance of 30 Ohms, 27 mH and 0.03 mF respectively: एक श्रृंखला आर.एल.सी. परिपथ के गुणवत्ता कारक के मूल्य की गणना करें जिसका प्रतिरोध, प्रेरकत्व और धारिता 330 Ohms , 27 mH और 0.03 mF है A 1 B 0.56 C 2.6 D 3.2	A	1	Raise / View Objection
68	Section 1	Two capacitors of 2 μF and 4 μF are connected in parallel across a 100 V DC supply. The energy stored in the capacitors will respectively be 2 μF और 4 μF के दो संधारित्र एक 100 V DC आपूर्ति में समानांतर में जुड़े हुए हैं। संधारित्रों में संग्रहित ऊर्जा क्रमशः _____ होगी । A 0.1 J , 0.2 J B 0.01 J , 0.02 J C 0.001 J , 0.002 J D None of the above उपरोक्त में से कोई नहीं	B	0.01 J , 0.02 J	Raise / View Objection
69	Section 1	Millman's theorem yields: मिलमैन प्रमेय प्रदान करता है : A Equivalent voltage source समतुल्य वोल्टेज स्रोत B Equivalent voltage or current source समतुल्य वोल्टेज या विद्युत् धारा स्रोत C Equivalent resistance समतुल्य प्रतिरोध D Equivalent impedance समतुल्य प्रतिबाधा	B	Equivalent voltage or current source समतुल्य वोल्टेज या विद्युत् धारा स्रोत	Raise / View Objection

Adda247 GET IT ON Google Play

70	Section 1	During discharging of a capacitor of C = 100 μf through a resistance of 1 KΩ applied with 50 V, the voltage at the time of the it's time constant is 50 V के साथ 1 KΩ के प्रतिरोध के माध्यम से C = 100 μf के एक संधारित्र के निर्वहन के दौरान, इसके समय स्थिरांक होने पर वोल्टेज है: A 50 V B 12.50 V C 40 V D 23 V	A	50 V	Raise / View Objection
71	Section 1	What will be the secondary voltage (in V) of a potential transformer, if the value of system voltage is 11000 V, the turn's ratio of the potential transformer is 108 and the percentage voltage error of the transformer is 5%? पोटेंशियल ट्रांसफॉर्मर के द्वितीयक वोल्टेज (वोल्ट में) क्या होगी, यदि प्रणाली वोल्टेज का मान 11000 वोल्ट है, पोटेंशियल ट्रांसफॉर्मर का टर्न अनुपात 108 है और ट्रांसफॉर्मर की प्रतिशत वोल्टेज त्रुटि 5% है। A 96.8 B 86.8 C 106.8 D 116.8	A		Raise / View Objection
72	Section 1	What is the decimal equivalent of the hexadecimal number BF9? हेक्साडेसिमल संख्या BF9 का दशमलव समतुल्य क्या है? A 2802 B 3065 C 2048 D 1024	B	3065	Raise / View Objection
73	Section 1	A boiler at home is switched on to the ac mains supplying power at 230 V, 50 Hz. The frequency of instantaneous power consumed is : घर पर एक क्वथित्र (बॉयलर) को 230 V, 50 Hz पर बिजली की मुख्य आपूर्ति से जोड़ा गया है। खपत की गई तात्कालिक शक्ति की आवृत्ति कितनी होगी ? A 100 Hz B 150 Hz C 200 Hz D 91.3 Hz	A	100 Hz	Raise / View Objection

74	Section 1	Which of the following diodes is also known as a hot carrier diode? निम्नलिखित में से किस डायोड को गर्म वाहक (हॉट कैरियर) डायोड के रूप में भी जाना जाता है? A Varactor Diode वेरेक्टर डायोड B PN Diode पीएन डायोड C Schottky Diode शोट्की डायोड D None of the above उपरोक्त में से कोई नहीं	C	Schottky Diode शोट्की डायोड	Raise / View Objection
75	Section 1	A factory runs in 2 shifts of 12 hours each, in which it consumes 30 kW and 25 kW in each shift respectively. Calculate the energy (in kWh) consumed by the factory per day. एक कारखाना प्रत्येक 12 घंटे की 2 पाली में चलता है, जिसमें वह प्रत्येक पाली में क्रमशः 30 kW और 25 kW की खपत करता है। प्रति दिन कारखाने द्वारा खपत ऊर्जा (किलोवाट में) की गणना करें। A 660 B 720 C 580 D 440	A	660	Raise / View Objection
76	Section 1	A steel plant runs in 3 shifts of 8 hours each, in which it consumes 30 kW, 25 kW and 15 kW in each shift respectively. Calculate the energy (in kWh) consumed by the factory per day. एक इस्पात संयंत्र प्रत्येक 8 घंटे की 3 पाली में चलता है, जिसमें वह प्रत्येक पाली में क्रमशः 30 kW, 25 kW और 15 kW की खपत करता है। इस्पात संयंत्र द्वारा प्रतिदिन उपभोग की जाने वाली ऊर्जा (kWh में) की गणना करें। A 196.6 B 560 C 760 D 580.6	B	560	Raise / View Objection

77	Section 1	A 4 kVA transformer has iron-loss of 200 W and full load copper loss of 200 W. The maximum efficiency at unity power factor will be? एक 4 kVA के ट्रांसफार्मर में लौह-हानि 200 W और पूर्ण भार पर ताम्र हानि 200 W है। इकाई शक्ति गुणक पर अधिकतम दक्षता क्या होगी? A 68.7% B 70.9% C 80.9% D 90.9%	D	70.9%	Raise / View Objection
78	Section 1	A transformer has efficiency of 80% and works at 100V and 4KW. If the secondary voltage is 240V, find the primary current. एक ट्रांसफॉर्मर की दक्षता 80% है और वह 100V तथा 4KW पर कार्य करता है। यदि द्वितीयक वोल्टता 240V है, तो प्राथमिक धारा ज्ञात कीजिए। A 18.5 A B 40A C 30A D 20A	B		Raise / View Objection
79	Section 1	A transformer having a turn's ratio 1:5 and a resistance of 500Ω is connected across the secondary terminals. What is the equivalent resistance for the current flowing in the primary? एक ट्रांसफॉर्मर जिसका टर्न अनुपात 1:5 और द्वितीयक टर्मिनल पर जुड़ा प्रतिरोध 500Ω है । प्राथमिक में धारा प्रवाह के लिए समतुल्य प्रतिरोध क्या होगा ? A 50Ω B 40Ω C 20Ω D 10Ω	C	20Ω	Raise / View Objection

Adda247 GET IT ON Google Play

80	Section 1	Which of the following combination of 3-phase transformers can be successfully operated in parallel? निम्नलिखित में से कौन से त्रिकला (3-फेज) ट्रांसफार्मर के संयोजन को समानांतर में सफलतापूर्वक प्रचालित किया जा सकता है? A Δ-Y and Δ-Y Δ-Y और Δ-Y B Y-Y and Δ-Y Y-Y और Δ-Y C Δ-Δ and Δ-Y Δ-Δ और Δ-Y D Y-Δ and Δ-Δ Y-Δ और Δ-Δ	A	Δ-Y and Δ-Y Δ-Y और Δ-Y	Raise / View Objection
81	Section 1	A 200 V DC machine supplies 20 A at 200 V as a generator. The armature resistance is 0.5 Ω. If the machine is now operated as a motor at same terminal voltage and current but with the flux increased by 20%, the approximate ratio of motor speed to generator speed is : एक 200 V, DC मशीन जनरेटर के रूप में 200 V पर 20 A की आपूर्ति करती है। इसका आर्मेचर प्रतिरोध 0.5 Ω है। यदि मशीन अब उसी टर्मिनल वोल्टता और विद्युत धारा से मोटर के रूप में संचालित किया जाता है, लेकिन फ्लक्स में 20% की वृद्धि के साथ, तो मोटर गति से जनरेटर की गति का अनुमानित अनुपात कितना होगा? A 1.06 B 0.87 C 0.75 D 0.96	C	1.06	Raise / View Objection
82	Section 1	DC generator used for voltage drop compensation is known as _____. वोल्टता पतन प्रतिकार के लिए उपयोग किए जाने वाले डीसी जनरेटर को _____ के रूप में जाना जाता है। A Series श्रेणी B shunt शंट C Cumulative compound संचयी यौगिक D Differential compound विभेदक यौगिक	A	shunt शंट	Raise / View Objection

83	Section 1	In DC machine torque is proportional to _____ . डीसी मशीन में आघूर्ण बल _____ के समानुपाती होता है। A flux फ्लक्स B armature current आर्मेचर करंट C both flux and armature current फ्लक्स और आर्मेचर करंट दोनों D None of the above उपरोक्त में से कोई नहीं	C	both flux and armature current फ्लक्स और आर्मेचर करंट दोनों	Raise / View Objection
84	Section 1	Identify the control signals are generated by the timing and control unit of 8051 microcontroller in order to access the off-chip devices apart from the internal timings. आंतरिक समय के अलावा ऑफ-चिप उपकरणों तक पहुंचने के लिए 8051 माइक्रोकंट्रोलर के समय और नियंत्रण इकाई द्वारा उत्पन्न नियंत्रण संकेतों की पहचान करें। A ALE एएलई B PSEN पीएसईएन C RD & WR आरडी और डब्ल्यूआर D All of the above उपरोक्त सभी	D		Raise / View Objection
85	Section 1	RISC stands for _____ आरआईएससी अर्थात A Restricted Instruction Sequencing Computer रिस्ट्रिक्टेड इंस्ट्रक्शन सिक्वेंसिंग कंप्यूटर B Restricted Instruction Sequential Compiler रिस्ट्रिक्टेड इंस्ट्रक्शन सेक्वीन्सीयल कम्पाइलर C Reduced Instruction Set Computer रिड्यूस्ड इंस्ट्रक्शन सेट कंप्यूटर D Reduced Induction Set Computer रिड्यूस्ड इंडक्शन सेट कंप्यूटर	C	Restricted Instruction Sequencing Computer रिस्ट्रिक्टेड इंस्ट्रक्शन सिक्वेंसिंग कंप्यूटर	Raise / View Objection

86	Section 1	How many bytes of bit addressable memory is present in 8051 based microcontrollers? 8051 आधारित माइक्रोकंट्रोलर में बिट एड्रेसेबल मेमोरी के कितने बाइट मौजूद होते हैं? A 8 bytes 8 बाइट्स B 16 bytes 16 बाइट्स C 24 bytes 24 बाइट्स D 32 bytes 24 बाइट्स	B	16 bytes 16 बाइट्स	Raise / View Objection
87	Section 1	How many 16 bit timers/counters present in 8051 microcontroller? 8051 माइक्रोकंट्रोलर में कितने 16 बिट टाइमर/काउंटर होते हैं? A 1 B 2 C 4 D 8	B	4	Raise / View Objection
88	Section 1	A sensor that can be used for detecting the presence of objects surrounding it without having any physical contact is termed as _____. एक सेंसर जिसका उपयोग बिना किसी भौतिक संपर्क के अपने आस-पास की वस्तुओं की उपस्थिति का पता लगाने के लिए किया जा सकता है, _____ कहलाता है। A Current Sensor करंट सेंसर B Voltage Sensor वोल्टेज सेंसर C Proximity Sensor प्रोक्सिमिटी सेंसर D Frequency Sensor फ्रीक्वेंसी सेंसर	C	Frequency Sensor फ्रीक्वेंसी सेंसर	Raise / View Objection

Adda247 GET IT ON Google Play

89	Section 1	Choose the correct statement from following. निम्नलिखित में से सही कथन का चयन कीजिए। A Pressure regulator reduce and control fluid pressure in compressed air systems. दबाव नियामक संपीड़ित वायु प्रणालियों में द्रव दबाव को कम और नियंत्रित करता है। B Pressure regulator increase fluid pressure in compressed air systems. दबाव नियामक संपीड़ित वायु प्रणालियों में द्रव दबाव बढ़ाते हैं। C Pressure regulator remove dirt from compressed air systems. दबाव नियामक संपीड़ित वायु प्रणालियों से गंदगी को हटाता है। D Pressure regulator remove oil from compressed air systems. दबाव नियामक संपीड़ित वायु प्रणालियों से तेल हटाता है।	A	Pressure regulator reduce and control fluid pressure in compressed air systems. दबाव नियामक संपीड़ित वायु प्रणालियों में द्रव दबाव को कम और नियंत्रित करता है।	Raise / View Objection
90	Section 1	Illumination = _____ / Area प्रदीप्ति = _____ / क्षेत्र A candle power कैंडल शक्ति B intensity तीव्रता C Luminous flux दीप्त अभिवाह घनत्व D ω	C	Luminous flux दीप्त अभिवाह घनत्व	Raise / View Objection
91	Section 1	What will be the number of lamps, each having 300 lumens, required to obtain an average illuminance of 50 lux on a 4m × 3m rectangular room? एक 4m × 3m आयताकार कमरे पर 50 लक्स की औसत रोशनी प्राप्त करने के लिए 300 लुमेन वाले प्रत्येक लैंप की संख्या कितनी होगी? A 2 B 5 C 6 D 4	A	2	Raise / View Objection

Adda247 GET IT ON Google Play

92	Section 1	Which factors are considered for illumination calculation? रोशनी की गणना के लिए किन कारकों पर विचार किया जाता है? A Waste light factor अपशिष्ट प्रकाश कारक B Depreciation factor मूल्यह्रास कारक C Coefficient of Utilization उपयोग का गुणांक D All of the above उपरोक्त सभी	D	Coefficient of Utilization उपयोग का गुणांक	Raise / View Objection
93	Section 1	The Temperature control system of a Geyser is the example of ..... गीजर की तापमान नियंत्रण प्रणाली ..... का उदाहरण है। A Non Linear Control System गैर रैखिक नियंत्रण प्रणाली B MIMO System एमआईएमओ प्रणाली C Closed Loop Control System बंद (क्लोज्ड) लूप नियंत्रण प्रणाली D Open Loop Control System खुली (ओपन) लूप नियंत्रण प्रणाली	C	Open Loop Control System खुली (ओपन) लूप नियंत्रण प्रणाली	Raise / View Objection
94	Section 1	In what form is solar energy is radiated from the sun? सूर्य से सौर ऊर्जा किस रूप में निकलती है? A Ultraviolet Radiation पराबैंगनी विकिरण B Infrared radiation अवरक्त विकिरण C Electromagnetic waves विद्युतचुम्बकीय तरंगें D Transverse waves अनुप्रस्थ तरंगें	C	Electromagnetic waves विद्युतचुम्बकीय तरंगें	Raise / View Objection

Adda247

Adda247 GET IT ON Google Play

95	Section 1	What does section 30 of Chapter IV of Indian Electricty Act 1956 refer to? भारतीय विद्युत अधिनियम 1956 के अध्याय IV की धारा 30 में क्या संदर्भित है? A Theft of energy ऊर्जा की चोरी B Penalty for illegal transmission or use of energy अवैध संचरण या ऊर्जा के उपयोग के लिए दंड C Penalty for maliciously wasting energy दुर्भावनापूर्ण रूप से ऊर्जा बर्बाद करने के लिए दंड D General Safety Requirements related to Service lines and apparatus on consumer's premises उपभोक्ता के परिसर में सेवा लाइनों और उपकरणों से संबंधित सामान्य सुरक्षा आवश्यकताएँ	D	General Safety Requirements related to Service lines and apparatus on consumer's premises उपभोक्ता के परिसर में सेवा लाइनों और उपकरणों से संबंधित सामान्य सुरक्षा आवश्यकताएँ	Raise / View Objection
96	Section 1	Which of the following is the class of the insulation having maximum temperature withstanding limit? अधिकतम तापमान सहन करने की सीमा वाले विद्युत्रोधन का निम्न में से कौन सा वर्ग है? A Y(O) B C C E D H	B	C	Raise / View Objection
97	Section 1	What is the formula to calculate the number of poles required in LT line distribution? एलटी लाइन वितरण में आवश्यक खम्बों की संख्या की गणना करने का सूत्र क्या है? A Length / Span + 1 B Length / Span + 10 C Span / Length + 1 D Span / Length + 10	A	Span / Length + 1	Raise / View Objection

Adda247 GET IT ON Google Play

98	Section 1	A 250 volt lamp has total flux of 3000 lumens and takes a current of 0.6 amp calculate lumens/watt. एक 250 वोल्ट के लैम्प में 3000 लुमेन का कुल फ्लक्स होता है और 0.6 एम्पीयर की धारा लेता है। लुमेन/वाट की गणना करें। A 10 B 15 C 20 D 6	C	20	Raise / View Objection
99	Section 1	LVDT is used for the measurement of _____. एलवीडीटी (LVDT) का उपयोग _____ के मापन के लिए किया जाता है। A Linear displacement रैखिक विस्थापन B motion गति C Force बल D angular displacement कोणीय विस्थापन	A	Linear displacement रैखिक विस्थापन	Raise / View Objection
100	Section 1	Select the most suitable pressure-indicating device from the following list to measure pressure in the range 0–30 Mpa . 0–30 एमपीए की सीमा में दबाव मापने के लिए निम्न सूची में से सबसे उपयुक्त दबाव-संकेत उपकरण का चयन करें। A Mercury filled U-tube manometer पारा भरा यू-ट्यूब मैनोमीटर B Bourdon gauge बोरडॉन गेज C McLeod gauge मैकलियोड गेज D diaphragm डायाफ्राम	B	McLeod gauge मैकलियोड गेज	Raise / View Objection

101	Section 1	In Three Phase Transformer, The load Current is 139.1A, and Secondary Voltage is 415V. The Rating of the Transformer would be: त्रिकला ट्रांसफार्मर में, लोड करंट 139.1A है, और सेकेंडरी वोल्टेज 415V है। ट्रांसफार्मर की रेटिंग होगी: A 50kVA B 57.72kVA C 100kVA D 173kVA	C	57.72kVA	Raise / View Objection
102	Section 1	A coil of resistance 100 Ω, inductance of 100 μH, is connected in series with capacitor of 100pF calculate resonance frequency. 100 Ω प्रतिरोध का एक कुंडल, 100 μH के प्रेरकत्व व 100pF के संधारित्र के साथ श्रृंखला में जुड़ा हुआ है, अनुनाद आवृत्ति की गणना ककरें । A 1.59 Hz B 1.59×10^{6}Hz C 1.59×10^{-6}Hz D 2 Hz	B	1.59×10^{6}Hz	Raise / View Objection
103	Section 1	One angstrom = एक एंगस्ट्रॉम = A 0.1 Nanometer 0.1 नैनोमीटर B 1.1 Nanometer 1.1 नैनोमीटर C 1.01 Nanometer 1.01 नैनोमीटर D 2.4 Nanometer 2.4 नैनोमीटर	A	0.1 Nanometer 0.1 नैनोमीटर	Raise / View Objection
104	Section 1	5400 Kilojoule = 5400 किलोजूल = A 1.5 kilowatt hour 1.5 किलोवाट घंटा B 1 kilowatt hour 1 किलोवाट घंटा C 2 kilowatt hour 2 किलोवाट घंटा D 0.5 kilowatt hour 0.5 किलोवाट घंटा	A	1.5 kilowatt hour 1.5 किलोवाट घंटा	Raise / View Objection

105	Section 1	A 10 SWG electrode usually operates in the current range of _____. एक 10 SWG इलेक्ट्रोड आमतौर पर _____ की धारा सीमा में संचालित होता है। A 25–45 amperes 25-45 एम्पीयर B 50–75 amperes 50-75 एम्पीयर C 95–135 amperes 95-135 एम्पीयर D 400–600 amperes 400-600 एम्पीयर	C	95–135 amperes 95-135 एम्पीयर	Raise / View Objection
106	Section 1	Which of the following electrodes will have least diameter? निम्नलिखित में से किस इलेक्ट्रोड का व्यास सबसे कम होगा? A 20 SWG 20 एसडब्ल्यूजी B 16 SWG 16 एसडब्ल्यूजी C 14 SWG 14 एसडब्ल्यूजी D 4 SWG 4 एसडब्ल्यूजी	A	20 SWG 20 एसडब्ल्यूजी	Raise / View Objection
107	Section 1	How long does it take for the conventional VFD (voltage and frequency dependent) to turn off the inverter in order to start creating power? पावर निर्माण प्रारम्भ करने के लिए कन्वेंशनल वीएफडी (वोल्टेज और फ़्रीक्वेंसी पर निर्भर) इन्वर्टर को बंद करने में कितना समय लेता है? A 100 to 200 milliseconds(ms) 100 से 200 मिलीसेकंड (ms) B 15 to 20 milliseconds(ms) 15 से 20 मिलीसेकंड (ms) C 10 to 12 milliseconds(ms) 10 से 12 मिलीसेकंड (ms) D 30 to 45 milliseconds(ms) 30 से 45 मिलीसेकंड (ms)	C	100 to 200 milliseconds(ms) 100 से 200 मिलीसेकंड (ms)	Raise / View Objection

Adda247 GET IT ON Google Play

108	Section 1	What is the speed of an auxiliary rotor at no load? बिना भार के ऑक्ज़िलियरी रोटर की गति कितनी होती है? A $N = N_{s1}/N_{s2}$ B $N = N_{s2}$ C $N = N_{s1}$ D $N = N_{s2}/N_{s1}$	B	$N = N_{s1}/N_{s2}$	Raise / View Objection
109	Section 1	What would be the Synchronous speed when a stator is wound with a 3 phase windings, connected to 4 poles with the supply frequency of 50 Hz? जब एक स्टेटर को 3 फेस वाइंडिंग से वाउन्ड करके 50 हर्ट्ज की आपूर्ति आवृत्ति वाले 4 पोल से जोड़ा जाए तो सिंक्रोनस गति क्या होगी? A Ns =1500 RPM B Ns = 1550 RPM C Ns = 1450 RPM D Ns = 1400 RPM	A	Ns =1500 RPM	Raise / View Objection
110	Section 1	What happens if a voltage of about 0.7 V is applied across the base and emitter of the NPN transistor? यदि एनपीएन (NPN) ट्रांजिस्टर के आधार और उत्सर्जक पर लगभग 0.7 V का वोल्टेज लगाया जाए तो क्या होगा? A A small voltage will flow between the two terminals दो टर्मिनलों के बीच एक थोड़ा वोल्टेज प्रवाहित होगा B A small current will flow between the two terminals दो टर्मिनलों के बीच एक थोड़ा करंट प्रवाहित होगा C There will not be any current flow between the two terminals दो टर्मिनलों के बीच कोई करंट प्रवाह नहीं होगा D There will not be any voltage flow between the two terminals दो टर्मिनलों के बीच कोई वोल्टेज प्रवाह नहीं होगा	B	A small current will flow between the two terminals दो टर्मिनलों के बीच एक थोड़ा करंट प्रवाहित होगा	Raise / View Objection

111	Section 1	What are the two standards that guide the method of calculating efficiency? दक्षता की गणना की पद्धति का मार्गदर्शन करने वाले दो मानक कौन से हैं? A I2R and ICE I2R और ICE B NEMA and IEC NEMA और ICE C NAME and ICE NAME और ICE D NAME and ISI NAME और ISI	B	NEMA and IEC NEMA और ICE	Raise / View Objection
112	Section 1	What is the thermal conductivity of the aluminium metal ? एल्यूमीनियम धातु की तापीय चालकता(थर्मल कंडक्टिविटी) क्या है? A 235 W/mK B 253 mk/W C 253 W/mk D 235 mk/W	A	253 W/mk	Raise / View Objection
113	Section 1	What do you mean by Instantaneous value of an Electric Current? विद्युत धारा के तात्क्षणिक मान से आप का क्या तात्पर्य है ? A It is the value of an alternating current at a particular distance in the cycle. यह चक्र (साइकिल) में एक विशेष दूरी पर प्रत्यावर्ती धारा का मान है। B It is the value of an instantaneous quantity in a cycle. यह एक चक्र (साइकिल) में तात्कालिक मात्रा का मान है। C It is the value of an alternating quantity in the cycle at a particular instant of time. यह एक विशेष क्षण पर चक्र (साइकिल) में एक पत्यावर्ती मात्रा का मान है। D It is the value of a quantity of time at a particular distance of the cycle. यह चक्र (साइकिल) की एक विशेष दूरी पर समय की मात्रा का मान है।	C	It is the value of an alternating quantity in the cycle at a particular instant of time. यह एक विशेष क्षण पर चक्र (साइकिल) में एक पत्यावर्ती मात्रा का मान है।	Raise / View Objection

114	Section 1	Which instrument is used to measure the utility frequencies? उपयोगिता की आवृत्तियों को मापने के लिए किस उपकरण का उपयोग किया जाता है? A Multimeter मल्टीमीटर B Electromagnetic Wattmeter विद्युतचुंबकीय वाटमीटर C Energy meter ऊर्जा मीटर D Tachometer टैकोमीटर	B	Energy meter ऊर्जा मीटर	Raise / View Objection
115	Section 1	What is the mathematical form of Faraday's first law of Electrolysis? फैराडे के विद्युत् अपघटन के प्रथम नियम का गणितीय रूप क्या है? A m = ZQ B m = Z/Q C Z= - Q/m D m = -Z/Q	A	m = ZQ	Raise / View Objection
116	Section 1	What would be the coil span, if the span of the coil is reduced by α electrical degrees? यदि कुंडली विस्तृति (कॉइल स्पैन) को α विद्युत डिग्री से कम कर दिया जाए, तो कुंडली विस्तृति (कॉइल स्पैन) क्या होगा? A 90+α B 180-α C 90-α D 180+α	B	180-α	Raise / View Objection

Adda247 GET IT ON Google Play

117	Section 1	What is the use of anode in a water heater? वॉटर हीटर में एनोड का क्या उपयोग होता है? A It protects the tank from corrosion यह टैंक को संक्षारण से बचाता है B It is used to set the temperature to a certain value इसका उपयोग तापमान को एक निश्चित मान पर सेट करने के लिए किया जाता है C It is used for non-maintenance of the tank इसका उपयोग टैंक के गैर-रखरखाव के लिए किया जाता है D It is used for lowering the fuel consumption इसका उपयोग ईंधन की खपत को कम करने के लिए किया जाता है	A	It is used to set the temperature to a certain value इसका उपयोग तापमान को एक निश्चित मान पर सेट करने के लिए किया जाता है	Raise / View Objection
118	Section 1	What is the nature of the following function: निम्नलिखित फलन की प्रकृति क्या है: y[n] = y[n-1] + x[n] A Accumulator संचायक B Differentiator अवकलक C Integrator समाकलक D Subtractor व्यवकलक	A	Integrator समाकलक	Raise / View Objection
119	Section 1	The device that does not have gate terminals : वह उपकरण जिसमें टर्मिनल गेट नहीं होते हैं : A Diac डायक B Triac ट्रायक C SCR एससीआर D FET एफईटी	A	Diac डायक	Raise / View Objection

120	Section 1	The bandwidth of an RF tuned amplifier is dependent on आरएफ ट्यून्ड एम्पलीफायर की बैंडविड्थ _____ पर निर्भर करती है। A Quiescent operating point मौन संचालन बिंदु B Q- factor of tuned i/p circuit ट्यून्ड आई/पी सर्किट के क्यू-फैक्टर C Q-factor of tuned o/p circuit ट्यून किए गए ओ/पी सर्किट के क्यू-फैक्टर D All of the above उपरोक्त सभी	C	All of the above उपरोक्त सभी	Raise / View Objection
1	Section 2	4 boys and three girls are to be seated in a row in such a way that no two boys sit adjacent to each other. In how many different ways can it be done? 4 लड़के और तीन लड़कियों को एक पंक्ति में इस प्रकार बैठाना है कि कोई भी दो लड़के एक-दूसरे के अगल-बगल न बैठे। इसे कितने अलग-अलग तरीकों से किया जा सकता है? A 504 B 144 C 221 D 72	B	504	Raise / View Objection

2	Section 2	Starting from his house, a man walks 15.5 km towards North, then turns left and travels 7 km. He then turns left again and after travelling 31 km, turns left and stops after travelling 7 km. How far is he from his house? एक व्यक्ति अपने घर से उत्तर की ओर 15.5 किमी चलता है, फिर बाएं मुड़ता है और 7 किमी की यात्रा करता है। फिर वह फिर से बाएं मुड़ता है और 31 किमी की यात्रा करने के बाद, बाएं मुड़ता है और 7 किमी की यात्रा करने के बाद रुक जाता है। वह अपने घर से कितनी दूर है? A 8.5 km 8.5 किमी B 15.5 km 15.5 किमी C 46.5 km 46.5 किमी D 60.5 km 60.5 किमी	B	15.5 km 15.5 किमी	Raise / View Objection
3	Section 2	The average of five numbers is 281. The average of the first two numbers is 280 and the average of the last two numbers is 178.5. What is the third number ? पाँच संख्याओं का औसत 281 है। पहली दो संख्याओं का औसत 280 है और अंतिम दो संख्याओं का औसत 178.5 है। तीसरी संख्या क्या है? A 178 B 368 C 228 D 488	D	488	Raise / View Objection

Adda247 GET IT ON Google Play

4	Section 2	Salim started walking from point 'P' towards South. After walking 40 metres, he took a left turn and walked 30 metres and reached point Q. What is the straight line distance between P and Q, and Q is towards which direction of P? सलीम बिंदु 'P' से दक्षिण की ओर चलना शुरू करता है। 40 मीटर चलने के बाद, वह बाएं मुड़ता है और 30 मीटर चलता है और बिंदु Q पर पहुंच जाता है। P और Q के बीच सीधी रेखा की दूरी क्या है, और Q, P की किस दिशा की ओर है? A 60 metres, Southeast 60 मीटर, दक्षिणपूर्व B 50 metres, Southwest 50 मीटर, दक्षिण पश्चिम C 50 metres, Southeast 50 मीटर, दक्षिणपूर्व D 55 metres, Soutwest 55 मीटर, दक्षिण पश्चिम	C	50 metres, Southeast 50 मीटर, दक्षिणपूर्व	Raise / View Objection
5	Section 2	A shopkeeper bought 30 kg of wheat at the rate of ₹ 45 per kg. He sold forty percent of the total quantity at the rate of ₹ 50 per kg. Approximately, at what price per kg should he sell the remaining quantity to make 25 percent overall profit? एक दुकानदार ने 30 किग्रा गेहूँ ₹ 45 प्रति किग्रा की दर से खरीदा। उसने कुल मात्रा का चालीस प्रतिशत ₹ 50 प्रति किग्रा की दर से बेचा। लगभग 25 प्रतिशत कुल लाभ अर्जित करने के लिए उसे शेष मात्रा को प्रति किलो किस कीमत पर बेचना चाहिए? A ₹ 56 B ₹ 54 C ₹ 60 D ₹ 52	C	₹ 56	Raise / View Objection

Adda247 GET IT ON Google Play

6	Section 2	Tarak walks 10 meters towards east and then 5 meters towards south. Then, he walks 20 meters towards west and then 7 meters towards north. In which direction is he from the starting point? तारक पूर्व की ओर १० मीटर चलता है और फिर ५ मीटर दक्षिण की ओर चलता है। फिर, वह पश्चिम की ओर २० मीटर और फिर उत्तर की ओर ७ मीटर चलता है। वह आरंभिक बिंदु से किस दिशा में है? A Northwest उत्तर पश्चिम B Southeast दक्षिण पूर्व C Northeast उत्तर पूर्व D South दक्षिण	A	Northwest उत्तर पश्चिम	Raise / View Objection
7	Section 2	In a certain code language, 'BRAINS' is written as 'RBAISN'. What will be the code for 'CRYPTS'? एक निश्चित कूट भाषा में, 'BRAINS' को 'RBAISN' लिखा जाता है। तो 'CRYPTS' के लिए कूट क्या होगा? A RCYPST B TSPYRC C RYCPTS D RSTPYC	A	RCYPST	Raise / View Objection
8	Section 2	If 'NEIGHBOUR' is coded as 'HBGINERUO'. How will 'ADJACENTS' be coded? यदि 'NEIGHBOUR को 'HBGINERUO' के रूप में कोडित किया जाता है। 'ADJACENTS' को किस प्रकार कोडित किया जाएगा? A CEAJADSTN B CNAJADSTE C CDAJAESTN D CAEJDATSN	A	CEAJADSTN	Raise / View Objection

9	Section 2	The letters of the word TEACHING may be rearranged as CHEATING. If you follow the same code, what will happen to GRADIENT? TEACHING शब्द के अक्षरों को CHEATING के रूप में पुनर्व्यवस्थित किया जा सकता है। यदि आप उसी कोड का पालन करते हैं, तो GRADIENT का क्या होगा? A DIRAGENT B RADIGENT C DIERATIN D RATINGDI	A	DIRAGENT	Raise / View Objection
10	Section 2	A shopkeeper earns a profit of 12% on selling a book at 10% discount on printed price. The ratio of the cost price to printed price of the book is: एक दुकानदार एक किताब को मुद्रित मूल्य पर 10% की छूट पर बेचने पर 12% का लाभ अर्जित करता है। पुस्तक के लागत मूल्य का मुद्रित मूल्य से अनुपात है: A 45 : 56 B 50 : 61 C 90 : 97 D 99 : 125	A	45 : 56	Raise / View Objection
11	Section 2	If in a certain code language 'PERFECT' is written as '116', then how will 'DIVORCE' be written in that code? यदि एक निश्चित कूट भाषा में 'PERFECT' को '116' लिखा जाता है, तो उसी कूट भाषा में 'DIVORCE' कैसे लिखा जाएगा? A 113 B 120 C 123 D 321	A	120	Raise / View Objection

12	Section 2	In a code language ‘ONION’ is written as 34634. What is the code for ‘NOR’? एक कूट भाषा में 'ONION' को 34634 लिखा जाता है। 'NOR' का कूट क्या होगा ? A 436 B 326 C 437 D 443	C	436	Raise / View Objection
13	Section 2	In certain code, ‘BASKET’ is written as ‘5$3%#1’ and ‘TRIED’ is written as ‘14*#2’. How is ‘SKIRT’ written in that code? कुछ कोड में, 'BASKET' को '5$3%#1' लिखा जाता है और 'TRIED' को '14*#2' लिखा जाता है। उसी कोड में 'SKIRT' को कैसे लिखा जाएगा ? A 3%*41 B 3*%41 C 3%#41 D 3#4%1	A	3%*41	Raise / View Objection
14	Section 2	One morning after sunrise, Gabbar was standing facing a pole. The shadow of the pole fell exactly to his right. Which direction was Gabbar facing? एक सुबह सूर्योदय के बाद गब्बर एक खम्भे के सामने खड़ा था। खम्भे की छाया ठीक उसके दाहिनी ओर पड़ी। गब्बर का मुख किस दिशा में था? A West पश्चिम B South दक्षिण C East पूर्व D Data Inadequate डेटा अपर्याप्त	B	South दक्षिण	Raise / View Objection

15	Section 2	In which direction will minute hand point at 7:15 if the hour hand points towards East at 6 pm? यदि घंटे की सूई शाम 6 बजे पूर्व की ओर इंगित करती है, तो मिनट की सुई 7:15 बजे किस दिशा में इंगित करेगी? A West पश्चिम B South दक्षिण C East पूर्व D North उत्तर	D	North उत्तर	Raise / View Objection
16	Section 2	Pointing to a photograph a lady said “She is the daughter of my grandfather’s only child”. How is the woman related to the one in photograph? एक तस्वीर की ओर इशारा करते हुए एक महिला ने कहा, "वह मेरे दादा की इकलौती संतान की बेटी है"। महिला फोटोग्राफ वाली महिला से किस प्रकार संबंधित है? A Mother माता B Father पिता C Sister बहन D Cannot be determined निर्धारित नहीं किया जा सकता	D	Mother माता	Raise / View Objection
17	Section 2	Pointing to a man, Ayush said, “His wife is the only daughter of my wife.” How is Ayush related to that man? एक आदमी की ओर इशारा करते हुए आयुष ने कहा, "उसकी पत्नी मेरी पत्नी की इकलौती बेटी है।" आयुष उस व्यक्ति से किस प्रकार संबंधित है? A Grandfather दादा B Father पिता C Father-in-law ससुर D Son-in-law दामाद	C	Father-in-law ससुर	Raise / View Objection

Adda247 GET IT ON Google Play

18	Section 2	Pointing to Arun in the photograph, Anju said, “His mother’s only son is my father.” How is Anju related to Arun? तस्वीर में अरुण की ओर इशारा करते हुए अंजू ने कहा, "उसकी मां का इकलौता बेटा मेरे पिता है।" अंजू, अरुण से किस प्रकार संबंधित है? A Niece भांजी B Father’s sister पिता की बहन C Daughter बेटी D Mother’s sister मौसी	C	Daughter बेटी	Raise / View Objection
19	Section 2	Answer the question based on the following passage. Seven friends G, F, E, D, C, B and A are sitting in around a circular table facing inside. B is between D and E. A is third to the left of E. G is the second to the left of C, who is to the immediate left of F. Question: Which of the following is not true? निम्नलिखित गद्यांश पर आधारित प्रश्न का उत्तर दीजिए। सात मित्र G, F, E, D, C, B और A एक वृत्ताकार मेज के चारों ओर अंदर की ओर मुख करके बैठे हैं। B, D और E के बीच में है। A, E के बायें से तीसरे स्थान पर है। G, C के बायें से दूसरा है, जो F के ठीक बायें है। प्रश्न: निम्नलिखित में से कौन सा सत्य नहीं है? A A is fourth to the right of E A, E के दायें चौथा है B B is to immediate left of D B, D के ठीक बायें है C F is third to the right of D F, D के दायें तीसरा है D G is to immediate right of D G, D के ठीक दायें है	C	F is third to the right of D F, D के दायें तीसरा है	Raise / View Objection

20	Section 2	Answer the question based on the following passage. Seven friends G, F, E, D, C, B and A are sitting in around a circular table facing inside. B is between D and E. A is third to the left of E. G is the second to the left of C, who is to the immediate left of F. Question: 'Middle person sitting between the remaining two persons' is a condition satisfied by which of the following? निम्नलिखित गद्यांश पर आधारित प्रश्न का उत्तर दीजिए। सात मित्र G, F, E, D, C, B और A एक वृत्ताकार मेज के चारों ओर अंदर की ओर मुख करके बैठे हैं। B, D और E के बीच में है। A, E के बायें से तीसरे स्थान पर है। G, C के बायें से दूसरा है, जो F के ठीक बायें है। प्रश्न: 'शेष दो व्यक्तियों के बीच बैठा मध्य व्यक्ति' निम्नलिखित में से किसके द्वारा संतुष्ट होने वाली शर्त है? A DEB B EFB C FCE D None of these इनमें से कोई नहीं	D	DEB	Raise / View Objection

Adda247 GET IT ON Google Play

21	Section 2	Answer the question based on the following passage. Seven friends G, F, E, D, C, B and A are sitting in around a circular table facing inside. B is between D and E. A is third to the left of E. G is the second to the left of C, who is to the immediate left of F. Question:Which of the following is the position of F? निम्नलिखित गद्यांश पर आधारित प्रश्न का उत्तर दीजिए। सात मित्र G, F, E, D, C, B और A एक वृत्ताकार मेज के चारों ओर अंदर की ओर मुख करके बैठे हैं। B, D और E के बीच में है। A, E के बायें से तीसरे स्थान पर है। G, C के बायें से दूसरा है, जो F के ठीक बायें है। प्रश्न: निम्नलिखित में से क्या F का स्थान है? A Fourth to the right of D D के दायें चौथा B To the immediate right of A A के ठीक दायें C Between A and E A और E के बीच D To the immediate left of C C के ठीक बायें	A	Fourth to the right of D D के दायें चौथा	Raise / View Objection
22	Section 2	Which of the following is not a leap year? निम्न में से कौन एक लीप वर्ष नहीं है? A 700 B 800 C 2000 D 1200	A	700	Raise / View Objection
23	Section 2	Find the missing number: 3, 6, 9, 15, 24, 39, 63,? लुप्त संख्या ज्ञात कीजिए: 3, 6, 9, 15, 24, 39, 63,? A 102 B 170 C 112 D 111	A	112	Raise / View Objection

Adda247 GET IT ON Google Play

24	Section 2	Amar got 30% concession on the label price of an article sold for Rs. 8,750 with 25% profit on the price he bought. The label price was : अमर को 8,750 रुपये में बेची गई एक वस्तु के लेबल मूल्य पर 30% की छूट मिली और उसके द्वारा खरीदे गए मूल्य पर 25% लाभ हुआ। लेबल पर अंकित कीमत थी: A ₹ 13,000 B ₹ 10,000 C ₹ 16,000 D ₹ 12,000	B	₹ 12,000	Raise / View Objection
25	Section 2	Find out the wrong number in the given series: 225, 289, 338, 374, 397, 415, 424 दी गई श्रृंखला में गलत संख्या ज्ञात कीजिए: 225, 289, 338, 374, 397, 415, 424 A 415 B 289 C 338 D 397	D	415	Raise / View Objection
26	Section 2	Complete the given series: A, C, F, K, R, C,? दी गई श्रृंखला को पूरा करें: A, C, F, K, R, C,? A Q B P C R D N	B	P	Raise / View Objection
27	Section 2	Choose the missing term out of the given alternatives: CCB, EEA, GHC, ILB, ___ दिए गए विकल्पों में से लुप्त पद का चयन कीजिए: CCB, EEA, GHC, ILB, ___ A JHJ B KJH C KLD D KQD	D	KQD	Raise / View Objection

Adda247 GET IT ON Google Play

28	Section 2	The first pair of two numbers follows some paired relationship, using a similar analogy to that of the first pair, find the missing number in the second pair : 63: 80:: 15:? दो संख्याओं की पहली जोड़ी कुछ युग्मित संबंधों का अनुसरण करती है, पहली जोड़ी के समान सादृश्य का उपयोग करते हुए, दूसरी जोड़ी में लुप्त संख्या ज्ञात करें: 63: 80:: 15:? A 24 B 12 C 13 D 42	A	24	Raise / View Objection
29	Section 2	Find the odd one out from the following options. निम्नलिखित विकल्पों में से बेमेल का पता लगाएं। A Campaign अभियान B Expedition मुहिम C Crusade धर्मयुद्ध D Cruise पर्यटन	D	Cruise पर्यटन	Raise / View Objection
30	Section 2	Choose the pair that best represents a similar relationship as the one expressed in the given pair of words. THINK: UIJOL:: REASON:? वह चुनें जो दिए गए शब्दों के जोड़े में व्यक्त किए गए समान संबंध का सबसे अच्छा प्रतिनिधित्व करता हो। THINK: UIJOL:: REASON:? A SFBTPO B SFBTPU C SFBTRO D SRBTPO	A	SFBTPO	Raise / View Objection

Adda247 GET IT ON Google Play

31	Section 2	Choose the pair that best represents a similar relationship as the one expressed in the given pair of words. **Eye: Myopia:: Teeth:?** वह चुनें जो दिए गए शब्दों के जोड़े में व्यक्त किए गए समान संबंध का सबसे अच्छा प्रतिनिधित्व करता है। **आँख: निकट दृष्टि दोष :: दांत:?** A Pyorrhea पायरिया B Cataract मोतियाबिंद C Trachoma कुकरे D Eczema खाज	A	Pyorrhea पायरिया	Raise / View Objection
32	Section 2	Choose the most appropriate option in place of "?" BEGK: AFFL:: PSVY:? "?" के स्थान पर सबसे उपयुक्त विकल्प चुनें। BEGK: AFFL:: PSVY:? A OOUX B OTUZ C PQUT D MOQT	B	OTUZ	Raise / View Objection
33	Section 2	Melt is related to Liquid in the same way as Freeze is related to: गलन द्रव से उसी प्रकार संबंधित है जैसे फ्रीज _____ संबंधित है। A Electricity विद्युत B Condensation वाष्पीकरण C Solid ठोस D Gas गैस	C	Solid ठोस	Raise / View Objection

34	Section 2	Choose the most appropriate option in place of "?" MMKO: QIOK:: UESG:? "?" के स्थान पर सबसे उपयुक्त विकल्प चुनें। MMKO: QIOK:: UESG:? A USGA B YAWC C VUES D SUEG	B	YAWC	Raise / View Objection
35	Section 2	A batsman in his 12th innings makes a score of 63 runs and there by increases his average scores by 2. What is his average after the 12th innings? एक बल्लेबाज अपनी 12वीं पारी में 63 रन का स्कोर बनाता है और उसके औसत स्कोर में 2 की वृद्धि होती है। 12वीं पारी के बाद उसका औसत क्या है? A 13 B 41 C 49 D 87	B	41	Raise / View Objection
36	Section 2	How much degree angle is formed between clock hands at 4:15? घड़ी की सुइयों के बीच 4 .15 पर कितनी डिग्री का कोण बनता है? A 40° B 32.5° C 37.5° D 100°	C	37.5°	Raise / View Objection

37	Section 2	What will be the angle covered by the hour hand in 5 hours 10 minutes? घंटे की सूई द्वारा 5 घंटे 10 मिनट में तय किया गया कोण कितना होगा? A 150° B 145° C 160° D 155°	D	145°	Raise / View Objection
38	Section 2	A and B start from two opposite ends of a swimming pool. They cross each other at a distance of 18.5 meter from the end at which B started. They reach their opposite ends, rest for 45 seconds, and then start swimming for their return laps. Now, they cross each other at a distance of 10.5 meter from the other end. What is the length of the pool? A और B एक स्विमिंग पूल के दो विपरीत छोर से शुरू करते हैं। वे एक दूसरे को उस छोर से 18.5 मीटर की दूरी पर पार करते हैं जहां से B शुरू होता है। वे अपने विपरीत छोर तक पहुँचते हैं, 45 सेकंड के लिए आराम करते हैं, और फिर अपनी वापसी के लिए तैरना शुरू करते हैं। अब, वे दूसरे छोर से 10.5 मीटर की दूरी पर एक दूसरे को पार करते हैं। पूल की लंबाई कितनी है? A 29 meter 29 मीटर B 45 meter 45 मीटर C 58 meter 58 मीटर D 35 meter 35 मीटर	B		Raise / View Objection

Adda247 GET IT ON Google Play

39	Section 2	Kabul is 4 hr ahead of Istanbul and 2 hr behind Amritsar. A Truck leaves Istanbul at 6 p.m. on Friday (Istanbul local time) and reaches Kabul the next day. After stopping there for 2 hr, it leaves exactly at noon (Kabul local time) and reaches Amritsar at 1 a.m. (Amritsar local time). Its journey, including stoppage, is covered at an average speed of 100 km/hr. What is the distance between Istanbul and Amritsar? काबुल इस्तांबुल से 4 घंटे आगे और अमृतसर से 2 घंटे पीछे है। एक ट्रक शाम 6 बजे इस्तांबुल से निकलती है। शुक्रवार (इस्तांबुल स्थानीय समय) पर और अगले दिन काबुल पहुंचती है। वहाँ 2 घंटे रुकने के बाद, यह ठीक दोपहर (स्थानीय समय काबुल) पर निकलती है और दोपहर 1 बजे (अमृतसर स्थानीय समय) अमृतसर पहुँचती है। स्टॉपेज सहित इसकी यात्रा 100 किमी/घंटा की औसत गति से तय की जाती है। इस्तांबुल और अमृतसर के बीच की दूरी क्या है? A 1500 km 1500 किमी B 2500 km 2500 किमी C 3500 km 3500 किमी D 4000 km 4000 किमी	B		Raise / View Objection
40	Section 2	There are 6 pairs of black gloves and 5 pairs of white gloves. They all are put into a box and gloves are drawn one at a time. To ensure that at least one pair of black gloves is drawn out, what is the minimum number of gloves required to be drawn out? काले दस्ताने के 6 जोड़े और सफेद दस्ताने के 5 जोड़े हैं। उन सभी को एक बॉक्स में डाल दिया जाता है और दस्ताने एक-एक करके निकले जाते हैं। यह सुनिश्चित करने के लिए कि कम से कम एक जोड़ी काले दस्तानों को निकाला जाए, तो कम से कम कितने दस्तानों को निकालने की आवश्यकता है? A 5 B 6 C 10 D 17	D	6	Raise / View Objection

41	Section 2	Find the odd one out. विषम चुनें। A August अगस्त B September सितंबर C January जनवरी D July जुलाई	B	September सितंबर	Raise / View Objection
42	Section 2	What number will replace the question mark below? 8 = 56 , 7 = 42,6 = 30,5 = 20,4 = 12,3 = ? नीचे दिए गए प्रश्नवाचक चिन्ह के स्थान पर कौन-सी संख्या आएगी? 8 = 56 , 7 = 42,6 = 30,5 = 20,4 = 12,3 = ? A 15 B 12 C 19 D 6	D	6	Raise / View Objection
43	Section 2	If the code for FOOTBALL is 8 and that for HOCKEY is 6, then what will be the code for BADMINTON? यदि FOOTBALL के लिए कोड 8 है और HOCKEY के लिए 6 है, तो BADMINTON का कोड क्या होगा? A 9 B 10 C 11 D 12	A	9	Raise / View Objection
44	Section 2	If the perimeter of a circle is equal to that of a square, then the ratio of their areas is: यदि एक वृत्त का परिमाप एक वर्ग के परिमाप के बराबर है, तो उनके क्षेत्रफलों का अनुपात होगा : A 22:7 B 14:11 C 7:22 D 7:23	B	14:11	Raise / View Objection

45	Section 2	Daksh is taller than Manick, but not as tall as Rohan. Somesh is shorter than Daksh, but taller than Farhan. Who among them is the shortest? दक्ष, मानिक से लंबा है, लेकिन रोहन जितना लंबा नहीं है। सोमेश दक्ष से छोटा है, लेकिन फरहान से लंबा है। उनमें से सबसे छोटा कौन है? A Daksh दक्ष B Manick मानिक C Farhan फरहान D Can not be determined निर्धारित नहीं किया जा सकता है	D	Farhan फरहान	Raise / View Objection
46	Section 2	Which country did India defeat in the men's hockey final of the 1980 Moscow Olympics? 1980 के मास्को ओलंपिक के पुरुष हॉकी फाइनल में भारत ने किस देश को हराया था? A Spain स्पेन B Argentina अर्जेंटीना C Tanzania तंजानिया D Pakistan पाकिस्तान	A	Pakistan पाकिस्तान	Raise / View Objection
47	Section 2	Who won India's first ever Olympic Gold Medal in an individual event? व्यक्तिगत स्पर्धा में भारत का पहला ओलंपिक स्वर्ण पदक किसने जीता? A Abhinav Bindra अभिनव बिंद्रा B Gagan Narang गगन नारंग C Neeraj Chopra नीरज चोपड़ा D Karnam Malleswari कर्णम मल्लेश्वरी	A	Abhinav Bindra अभिनव बिंद्रा	Raise / View Objection

Adda247 GET IT ON Google Play

48	Section 2	Who is the present cabinet minister of Ministry of Social Justice and Empowerment? सामाजिक न्याय और अधिकारिता मंत्रालय के वर्तमान कैबिनेट मंत्री कौन हैं? A Dr. Virendra Kumar डॉ वीरेंद्र कुमार B Smt.Smriti Zubin Irani श्रीमती स्मृति जुबिन ईरानी C Shri Mukhtar Abbas Naqvi श्री मुख्तार अब्बास नकवी D Dr. Bharati Pravin Pawar डॉ भारती प्रवीण पवार	A	Dr. Virendra Kumar डॉ वीरेंद्र कुमार	Raise / View Objection
49	Section 2	Union Agriculture Minister Narendra Singh Tomar has recently launched a new Logo of which Government scheme? केंद्रीय कृषि मंत्री नरेंद्र सिंह तोमर ने हाल ही में किस सरकारी योजना का नया लोगो लॉन्च किया है? A National Bamboo Mission राष्ट्रीय बांस मिशन B National Bee-keeping Mission राष्ट्रीय मधुमक्खी पालन मिशन C National Horticulture Mission राष्ट्रीय बागवानी मिशन D National Animal Husbandry Mission राष्ट्रीय पशुपालन मिशन	A	National Bee-keeping Mission राष्ट्रीय मधुमक्खी पालन मिशन	Raise / View Objection
50	Section 2	Mikhail Mishustin is the Prime Minister of which country? मिखाइल मिशुस्तीन किस देश के प्रधान मंत्री हैं? A Russia रूस B France फ्रांस C Australia ऑस्ट्रेलिया D Croatia क्रोएशिया	A	Russia रूस	Raise / View Objection

View Objection Summary

Test Prime
By Adda247

Previous Year Papers PDF

PRACTICE MORE, SCORE HIGHER!

Free 25,000+ PDF's

High-Quality | Exam-Wise | Updated Regularly

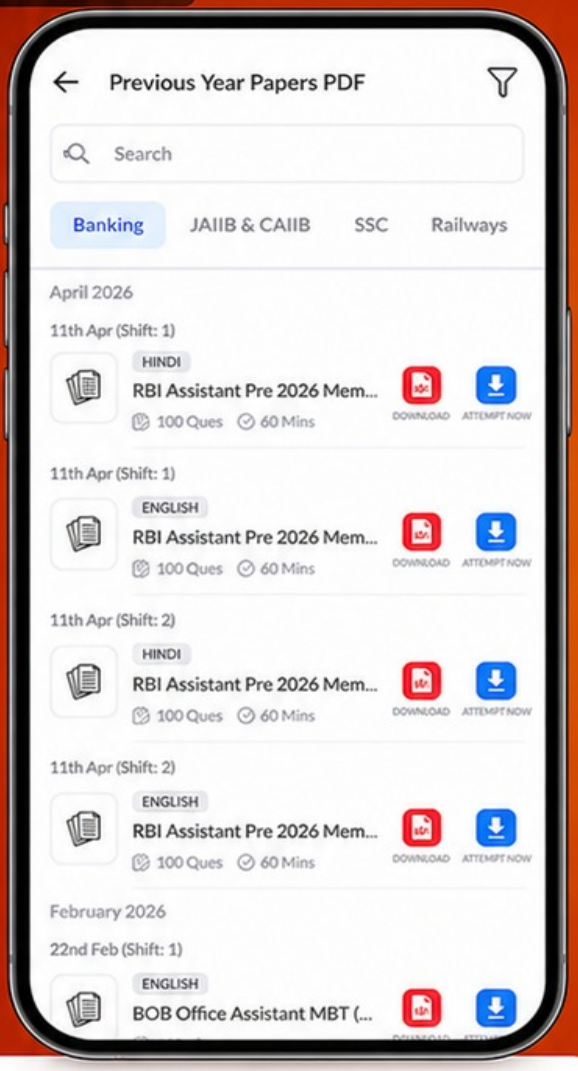

ATTEMPT AS MOCK

Turn PDFs into real exam experience.
Analyze. Improve. Succeed.

- Topic-wise & Exam-wise PDFs
- Download & Study Offline
- Attempt as Mock & Track Score
- Smart Analysis & Performance

AVAILABLE IN

Banking | SSC | Railway | Teaching | UGC | Agriculture | Nursing

Bihar | UP | Punjab | WB | Odisha | TN | AP & Telangana | Haryana

DOWNLOAD THE APP

Adda247
GET IT ON Google Play
Adda247