DSSSB
Jail Warder

Previous Year Paper
10 Jun, 2024 Shift 1

Test Prime

ALL EXAMS, ONE SUBSCRIPTION

70,000+ Mock Tests

Personalised Report Card

Unlimited Re-Attempt

600+ Exam Covered

Previous Year Papers

500% Refund

ATTEMPT FREE MOCK NOW

Adda247 GET IT ON Google Play

Delhi Subordinate Services Selection Board
FC-18, Institutional Area, Karkardooma, Delhi – 110092.
www.dsssb.delhigovt.nic.in

Participant ID	
Participant Name	
Test Center Name	
Test Date	10/06/2024
Test Time	8:30 AM - 10:30 AM
Subject	Warder Reserved for male Only

Section : **General intelligence and Reasoning Ability 1**

Q.1 आठ व्यक्ति R1, R2, R3, R4, R5, R6, R7 तथा R8 आठ अलग-अलग मंजिलों पर रहते हैं जैसे कि सबसे निचली मंजिल की संख्या 1 है, इसके ऊपर की मंजिल की संख्या 2 है और इसी प्रकार सबसे ऊपरी मंजिल तक की मंजिल की संख्या 8 है। R3 सम संख्या वाली मंजिल पर रहता है। R3 तथा R4 के बीच केवल तीन व्यक्ति रहते हैं। R8 तथा R5 के बीच केवल पांच व्यक्ति रहते हैं, और दोनों (R8 तथा R5) विषम संख्या वाली मंजिल पर रहते हैं। R8, R3 से ऊपर रहता है। R6 तथा R7 दोनों R1 से ऊपर रहते हैं। R6, R7 के ऊपर रहता है। R8, R2 के ऊपर रहता है। R1 तथा R2 के बीच तीन व्यक्ति रहते हैं। R2 सम संख्या वाली मंजिल पर रहता है। निम्नलिखित में से कौन सा व्यक्ति मंजिल 2 पर रहता है?

Ans
1. वह जो R7 से तीन मंजिल नीचे रहता है।
2. R5
3. वह जो R4 के ठीक नीचे रहता है।
4. R1

Question ID : **630680832511**
Option 1 ID : **6306803261033**
Option 2 ID : **6306803261034**
Option 3 ID : **6306803261035**
Option 4 ID : **6306803261036**

Q.2 उस लुप्त युग्म (तीसरा अक्षर-संख्या समूह : चौथे अक्षर-संख्या समूह) का चयन करें जो उसी प्रकार संबंधित है जिस प्रकार पहला अक्षर-संख्या समूह दूसरे अक्षर-संख्या समूह से संबंधित है और पांचवा अक्षर-संख्या समूह छठे अक्षर-संख्या समूह से संबंधित है।
EK43 : GN21 :: ? :: LT92 : NW33

Ans
1. VC24 : EG32
2. UC24 : WF18
3. VO4 : WG18
4. UC24 : WF32

Question ID : **630680832487**
Option 1 ID : **6306803260937**
Option 2 ID : **6306803260938**
Option 3 ID : **6306803260939**
Option 4 ID : **6306803260940**

Q.3 उस लुप्त युग्म (तीसरा अक्षर समूह : चौथे अक्षर समूह) का चयन करें जो उसी प्रकार संबंधित है जिस प्रकार पहला अक्षर समूह दूसरे अक्षर समूह से संबंधित है और पांचवा अक्षर समूह छठे अक्षर समूह से संबंधित है।
GH : DK :: ? :: QR : NU

Ans
1. SV : PX
2. KL : MO
3. FI : DK
4. XZ : UC

Question ID : **630680832365**
Option 1 ID : **6306803260449**
Option 2 ID : **6306803260451**
Option 3 ID : **6306803260450**
Option 4 ID : **6306803260452**

Q.4 नीचे दी गई पांच तीन अंकों की संख्याओं पर विचार करें तथा उनके आधार पर प्रश्नों के उत्तर दें।
(बाएं) 654 789 123 675 327 (दाएं)
दी गई तीन अंकीय संख्याओं के सौवें अंक का योग क्या होगा?

Ans
1. 24
2. 20
3. 23
4. 26

Question ID : **630680832478**
Option 1 ID : **6306803260902**
Option 2 ID : **6306803260903**
Option 3 ID : **6306803260904**
Option 4 ID : **6306803260901**

Q.5 निम्नलिखित प्रश्न में दिए गए विकल्पों में से विषम अक्षर/अक्षरों को चुनिए।

Ans
1. TQR
2. YVW
3. GDE
4. DGE

Question ID : **630680832528**
Option 1 ID : **6306803261104**
Option 2 ID : **6306803261101**
Option 3 ID : **6306803261102**
Option 4 ID : **6306803261103**

Q.6 सात बॉक्स B1, B2, B3, B4, B5, B6 तथा B7 एक के ऊपर एक रखे गए हैं। बॉक्स B4 के ऊपर केवल दो बॉक्स रखे गए हैं। बॉक्स B7 तथा B4 के बीच केवल एक बॉक्स रखा गया है। बॉक्स B7 तथा B5 के बीच उतने ही बॉक्स रखे गए हैं जितने बॉक्स B5 तथा B1 के बीच रखे गए हैं। बॉक्स B2 तथा B3 के बीच तीन बॉक्स रखे गए हैं। B2 को B3 के ऊपर रखा गया है। तो, कौन सा बॉक्स नीचे से तीसरे बॉक्स के ठीक ऊपर है?

Ans
1. B2
2. B4
3. B5
4. B3

Question ID : **630680832470**
Option 1 ID : **6306803260872**
Option 2 ID : **6306803260870**
Option 3 ID : **6306803260871**
Option 4 ID : **6306803260869**

Q.7 निम्नलिखित प्रश्न में दिए गए विकल्पों में से विषम अक्षर/अक्षरों को चुनिए।

Ans
1. RUS
2. WZX
3. OQN
4. CFD

Question ID : **630680832329**
Option 1 ID : **6306803260306**
Option 2 ID : **6306803260308**
Option 3 ID : **6306803260307**
Option 4 ID : **6306803260305**

Q.8 निम्नलिखित प्रश्न में दिए गए विकल्पों में से विषम अक्षर/अक्षरों को चुनिए।

Ans
1. DG – GJ
2. HK – KN
3. PS – SV
4. BE – DH

Question ID : **630680832410**
Option 1 ID : **6306803260631**
Option 2 ID : **6306803260630**
Option 3 ID : **6306803260632**
Option 4 ID : **6306803260629**

Q.9 अक्षरों से बनी नीचे दी गई स्ट्रिंग पर विचार करें।
T R O Y D P U Y Q H D L S A Z J B T U B G D H T N I F Z
कितने स्वरों के ठीक आगे एक स्वर है?

Ans
1. 5
2. 0
3. 4
4. 6

Question ID : **630680832437**
Option 1 ID : **6306803260739**
Option 2 ID : **6306803260737**
Option 3 ID : **6306803260738**
Option 4 ID : **6306803260740**

Q.10 उस लुप्त युग्म (पांचवा अक्षर समूह : छठा अक्षर समूह) का चयन करें जो उसी प्रकार संबंधित है जिस प्रकार पहला अक्षर समूह दूसरे अक्षर समूह से संबंधित है और तीसरा अक्षर समूह चौथे अक्षर समूह से संबंधित है।
GMN : IOP :: FHJ : HJL :: ?

Ans
1. RST : PUR
2. XYZ : ZZB
3. PRT : QTU
4. FBH : HDJ

Question ID : **630680832486**
Option 1 ID : **6306803260935**
Option 2 ID : **6306803260936**
Option 3 ID : **6306803260933**
Option 4 ID : **6306803260934**

Q.11 एक विशिष्ट कोड भाषा में, 'CONDUCTED + AFTER' को '14' लिखा जाता है, 'EXAM + DATES' को '9' लिखा जाता है। इस कोड भाषा में 'HOME + AFFAIRS' का कोड क्या है?

Ans
1. 9
2. 11
3. 7
4. 14

Question ID : **630680832514**
Option 1 ID : **6306803261048**
Option 2 ID : **6306803261046**
Option 3 ID : **6306803261045**
Option 4 ID : **6306803261047**

Q.12 S – T' का अर्थ 'S, T की पत्नी है', 'S + T' का अर्थ 'S, T की पुत्री है' तथा 'S ÷ T' का अर्थ 'S, T का पुत्र है'। यदि A + B – D ÷ H – P है, तो H, A से किस प्रकार संबंधित है?

Ans
1. पिता की बहन
2. पत्नी की माता
3. माता
4. पिता की माता

Question ID : **630680832320**
Option 1 ID : **6306803260271**
Option 2 ID : **6306803260269**
Option 3 ID : **6306803260270**
Option 4 ID : **6306803260272**

Q.13 नीचे दिए गए पांच तीन अक्षरों वाले शब्दों पर विचार करें तथा उनके आधार पर प्रश्नों के उत्तर दें।
(बाएं) WRD RUV PCR POM DOZ (दाएं)
यदि प्रत्येक शब्द के सभी अक्षरों को अंग्रेजी वर्णमाला क्रम के अनुसार पिछले अक्षर से बदल दिया जाए, तो कितने नवगठित शब्दों में केवल दो स्वर होंगे?

Ans
1. 2
2. 0
3. 4
4. 3

Question ID : **630680832396**
Option 1 ID : **6306803260575**
Option 2 ID : **6306803260574**
Option 3 ID : **6306803260573**
Option 4 ID : **6306803260576**

Q.14 नीचे दिए गए प्रश्न में, चार अक्षर युग्म दिए गए हैं। (–) के बायीं ओर दिये गये अक्षर (–) के दायीं ओर दिये गये अक्षर से किसी तर्क/नियम/संबंध से संबंधित है। तीन उसी एक तर्क/नियम/संबंध के आधार पर समान हैं। दिए गए विकल्पों में से विषम को चुनिए।

Ans
1. BOZ – YMY
2. NCP – JZN
3. TQH – QOG
4. LER – ICQ

Question ID : **630680832491**
Option 1 ID : **6306803260954**
Option 2 ID : **6306803260953**
Option 3 ID : **6306803260955**
Option 4 ID : **6306803260956**

Q.15 एक विशिष्ट कोड भाषा में, 'RIDE' को 'ZYDM' लिखा जाता है तथा 'HINT' को 'OIDC' लिखा जाता है। इस कोड भाषा में 'SEEN' का कोड क्या है?

Ans
1. IYYN
2. IYYO
3. IZZM
4. IZZN

Question ID : **630680832472**
Option 1 ID : **6306803260878**
Option 2 ID : **6306803260880**
Option 3 ID : **6306803260879**
Option 4 ID : **6306803260877**

Q.16 A, B का पिता है। B, C का भाई है। C, D का भाई है। D, E का पुत्र है। C, E से किस प्रकार संबंधित है?

Ans
1. माता
2. बहन
3. भाई
4. पुत्र

Question ID : **630680832439**
Option 1 ID : **6306803260747**
Option 2 ID : **6306803260748**
Option 3 ID : **6306803260745**
Option 4 ID : **6306803260746**

Q.17 उस लुप्त युग्म (तीसरा अक्षर समूह : चौथे अक्षर समूह) का चयन करें जो उसी प्रकार संबंधित है जिस प्रकार पहला अक्षर समूह दूसरे अक्षर समूह से संबंधित है और पांचवा अक्षर समूह छठे अक्षर समूह से संबंधित है।
SW : VZ :: ? :: CD : FG

Ans
1. BH : EJ
2. MR : NQ
3. TU : VW
4. KL : NO

Question ID : **630680832404**
Option 1 ID : **6306803260606**
Option 2 ID : **6306803260608**
Option 3 ID : **6306803260605**
Option 4 ID : **6306803260607**

Q.18 नीचे दी गई पांच तीन अंकों की संख्याओं पर विचार करें तथा उनके आधार पर प्रश्नों के उत्तर दें।
(बाएं) 589 786 285 789 625 (दाएं)
दी गई तीन अंकीय संख्याओं के सौवें स्थान के अंक का योग क्या होगा?

Ans
1. 29
2. 34
3. 25
4. 27

Question ID : **630680832315**
Option 1 ID : **6306803260252**
Option 2 ID : **6306803260250**
Option 3 ID : **6306803260251**
Option 4 ID : **6306803260249**

Q.19 6 बॉक्स B1, B2, B3, B4, B5 तथा B6 को एक के ऊपर एक रखा गया है लेकिन जरूरी नहीं कि इसी क्रम में हों। B4 शीर्ष से दूसरे स्थान पर है। B1 के नीचे केवल दो बॉक्स रखे गए हैं। केवल B5 को B2 के नीचे रखा गया है। B6 को B3 से ऊपर रखा गया है। B3 के नीचे के बॉक्सों की संख्या किसके ऊपर के बॉक्सों की संख्या के समान है?

Ans
1. B5
2. B4
3. B2
4. B1

Question ID : **630680832509**
Option 1 ID : **6306803261026**
Option 2 ID : **6306803261028**
Option 3 ID : **6306803261025**
Option 4 ID : **6306803261027**

Q.20 एक विशिष्ट कोड भाषा में, 'PROOF' को 'BKKNL' लिखा जाता है। इस कोड भाषा में 'QUEEN' का कोड क्या है?

Ans
1. JAARM
2. JAAQN
3. JAAPM
4. JAAQM

Question ID : **630680832313**
Option 1 ID : **6306803260243**
Option 2 ID : **6306803260244**
Option 3 ID : **6306803260241**
Option 4 ID : **6306803260242**

Section : **General intelligence and Reasoning Ability 2**

Q.1 दिए गए दो चिह्नों तथा दो संख्याओं (अंकों को नहीं) को आपस में परस्पर बदलने पर, निम्नलिखित में से कौन सा समीकरण सही होगा?
× तथा ÷, 7 तथा 9

Ans
1. 9 – 7 × 3 + 6 ÷ 2 = 19
2. 8 × 3 ÷ 6 + 9 – 7 = 14
3. 9 × 3 + 4 ÷ 2 – 7 = 18
4. 9 + 4 × 3 – 7 ÷ 1 = 19

Question ID : **630680832339**
Option 1 ID : **6306803260348**
Option 2 ID : **6306803260345**
Option 3 ID : **6306803260346**
Option 4 ID : **6306803260347**

Q.2 नीचे दिए गए प्रश्न में कुछ कथन और उनके बाद उन कथनों पर आधारित कुछ निष्कर्ष दिए गए हैं। दिए गए कथनों को सही माने, चाहे उनमें सामान्य ज्ञात तथ्यों से भिन्नता हो। सभी निष्कर्ष पढ़ें और फिर निर्धारित करें कि दिए गए कौन से निष्कर्ष, दिए गए कथनों के आधार पर युक्तिसंगत हैं।
कथन:
I. कुछ P, A हैं।
II. कोई भी L, A नहीं है।
III. कोई भी C, P नहीं है।

निष्कर्ष:
I. सभी L, C हैं।
II. सभी C, A हैं।
III. सभी P, L हैं।

Ans
1. दोनों निष्कर्ष II तथा III अनुसरण करते हैं।
2. दोनों निष्कर्ष I तथा II अनुसरण करते हैं।
3. दोनों निष्कर्ष I तथा III अनुसरण करते हैं।
4. कोई भी निष्कर्ष अनुसरण नहीं करता है।

Question ID : **630680832363**
Option 1 ID : **6306803260442**
Option 2 ID : **6306803260441**
Option 3 ID : **6306803260443**
Option 4 ID : **6306803260444**

Q.3 पांच मित्र P, B, C, G तथा H एक गोलाकार मेज के चारों ओर केंद्र की ओर मुख करके बैठे हैं। H, C के निकटतम दाएं ओर बैठा है। B, H के बाएं ओर तीसरे स्थान पर बैठा है। P, C का निकटतम पड़ोसी नहीं है। B के ठीक दाएं ओर कौन बैठा है?

Ans
1. C
2. P
3. G
4. H

Question ID : **630680832308**
Option 1 ID : **6306803260224**
Option 2 ID : **6306803260221**
Option 3 ID : **6306803260222**
Option 4 ID : **6306803260223**

Q.4 उस विकल्प का चयन करें जो पहले संख्या समूह से उसी प्रकार संबंधित है जिस प्रकार चौथा संख्या समूह तीसरे संख्या समूह से संबंधित है तथा छठा संख्या समूह पांचवे संख्या समूह से संबंधित है। (ध्यान दें: संख्याओं को उनके घटक अंकों में विभाजित किए बिना, पूर्ण संख्याओं पर संक्रियाएँ की जानी चाहिए। उदाहरण 13 - 13 पर संक्रियाएँ जैसे 13 में जोड़ना / घटाना / गुणा करना आदि किया जा सकता है। 13 को 1 और 3 में तोड़ना और फिर 1 और 3 पर गणितीय संक्रियाएँ करने की अनुमति नहीं है)
49 : ? :: 28 : 33 :: 61 : 66

Ans
1. 57
2. 55
3. 54
4. 56

Question ID : **630680832382**
Option 1 ID : **6306803260520**
Option 2 ID : **6306803260518**
Option 3 ID : **6306803260517**
Option 4 ID : **6306803260519**

Q.5 उस विकल्प का चयन करें जो छठे संख्या समूह से उसी प्रकार संबंधित है जिस प्रकार पहला संख्या समूह दूसरे संख्या समूह से संबंधित है तथा तीसरा संख्या समूह चौथे संख्या समूह से संबंधित है। (ध्यान दें: संख्याओं को उनके घटक अंकों में विभाजित किए बिना, पूर्ण संख्याओं पर संक्रियाएँ की जानी चाहिए। उदाहरण 13 - 13 पर संक्रियाएँ जैसे 13 में जोड़ना / घटाना / गुणा करना आदि किया जा सकता है। 13 को 1 और 3 में तोड़ना और फिर 1 और 3 पर गणितीय संक्रियाएँ करने की अनुमति नहीं है)
63 : 126 :: 52 : 104 :: ? : 48

Ans
1. 23
2. 32
3. 28
4. 24

Question ID : **630680832383**
Option 1 ID : **6306803260521**
Option 2 ID : **6306803260523**
Option 3 ID : **6306803260524**
Option 4 ID : **6306803260522**

Q.6

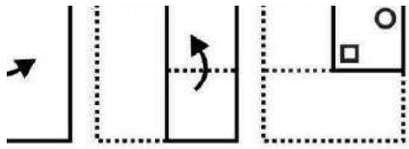

Ans

1. 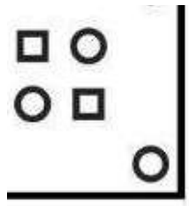

2. 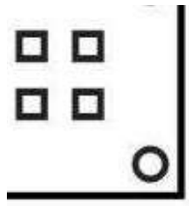

3. 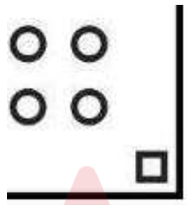

4. 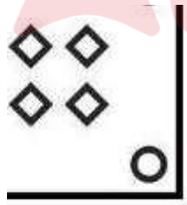

Question ID : **630680832455**
Option 1 ID : **6306803260810**
Option 2 ID : **6306803260812**
Option 3 ID : **6306803260811**
Option 4 ID : **6306803260809**

Q.7 उस विकल्प का चयन करें जिसमें संख्याएँ समुच्चय में वही संबंध साझा करती हैं जो दिए गए समुच्चय में संख्याओं द्वारा साझा किया गया है। (ध्यान दें: संख्याओं को उनके घटक अंकों में विभाजित किए बिना, पूर्ण संख्याओं पर संक्रियाएँ की जानी चाहिए। उदाहरण 13 - 13 पर संक्रियाएँ जैसे 13 में जोड़ना / घटाना / गुणा करना आदि किया जा सकता है। 13 को 1 और 3 में तोड़ना और फिर 1 और 3 पर गणितीय संक्रियाएँ करने की अनुमति नहीं है)
(5, 10, 15)
(6, 12, 18)

Ans
1. (15, 15, 30)
2. (100, 36, 146)
3. (25, 50, 100)
4. (38, 44, 172)

Question ID : **630680832505**
Option 1 ID : **6306803261010**
Option 2 ID : **6306803261012**
Option 3 ID : **6306803261011**
Option 4 ID : **6306803261009**

Q.8 एक अनुक्रम दिया गया है, जिसमें से एक पद लुप्त है। दिए गए विकल्पों में से वह सही विकल्प चुनिए, जो अनुक्रम को पूरा करे।
JW, LT, NQ, PN, ?

Ans
1. QM
2. QL
3. PK
4. RK

Question ID : **630680832533**
Option 1 ID : **6306803261122**
Option 2 ID : **6306803261124**
Option 3 ID : **6306803261121**
Option 4 ID : **6306803261123**

Q.9 निम्नलिखित प्रश्न में दी गई श्रृंखला में से लुप्त अंक ज्ञात कीजिए।
163, 162, 154, 127, ?

Ans
1. 65
2. 66
3. 63
4. 64

Question ID : **630680832541**
Option 1 ID : **6306803261155**
Option 2 ID : **6306803261156**
Option 3 ID : **6306803261153**
Option 4 ID : **6306803261154**

Q.10 निम्नलिखित प्रश्न में दी गई श्रृंखला में से लुप्त अंक ज्ञात कीजिए।
193, 186, 179, 172, 165, 158, ?

Ans

1. 154
2. 150
3. 151
4. 153

Question ID : **630680832380**
Option 1 ID : **6306803260510**
Option 2 ID : **6306803260509**
Option 3 ID : **6306803260511**
Option 4 ID : **6306803260512**

Adda247 GET IT ON Google Play

Q.11

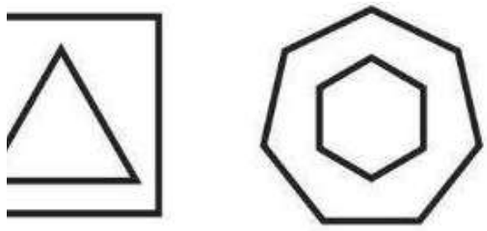

Ans

1. 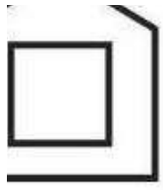

2. 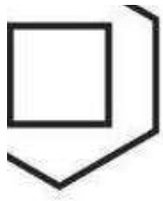

3. 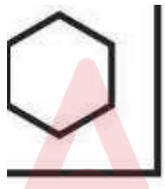

4. 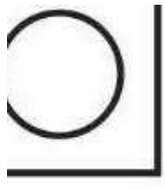

Question ID : **630680832536**
Option 1 ID : **6306803261133**
Option 2 ID : **6306803261135**
Option 3 ID : **6306803261134**
Option 4 ID : **6306803261136**

Q.12 एक अनुक्रम दिया गया है, जिसमें से एक पद लुप्त है। दिए गए विकल्पों में से वह सही विकल्प चुनिए, जो अनुक्रम को पूरा करे।
I, L, O, R, U, ?

Ans
1. Y
2. W
3. X
4. V

Question ID : **630680832492**
Option 1 ID : **6306803260957**
Option 2 ID : **6306803260959**
Option 3 ID : **6306803260960**
Option 4 ID : **6306803260958**

Q.13 नीचे दिए गए प्रश्न में कुछ कथन और उनके बाद उन कथनों पर आधारित कुछ निष्कर्ष दिए गए हैं। दिए गए कथनों को सही माने, चाहे उनमें सामान्य ज्ञात तथ्यों से भिन्नता हो। सभी निष्कर्ष पढ़ें और फिर निर्धारित करें कि दिए गए कौन से निष्कर्ष, दिए गए कथनों के आधार पर युक्तिसंगत हैं।
कथन:
I. सभी ट्रेन, नाव हैं।
II. कोई भी ट्रेन, कार नहीं है।

निष्कर्ष:
I. सभी नाव, ट्रेन हैं।
II. सभी कार, नाव हैं।

Ans
1. केवल निष्कर्ष I अनुसरण करता है।
2. दोनों निष्कर्ष I तथा II अनुसरण करते हैं।
3. कोई भी निष्कर्ष अनुसरण नहीं करता है।
4. केवल निष्कर्ष II अनुसरण करता है।

Question ID : **630680832522**
Option 1 ID : **6306803261077**
Option 2 ID : **6306803261079**
Option 3 ID : **6306803261080**
Option 4 ID : **6306803261078**

Q.14 नीचे दिए गए प्रश्न में कुछ कथन और उनके बाद उन कथनों पर आधारित कुछ निष्कर्ष दिए गए हैं। दिए गए कथनों को सही माने, चाहे उनमें सामान्य ज्ञात तथ्यों से भिन्नता हो। सभी निष्कर्ष पढ़ें और फिर निर्धारित करें कि दिए गए कौन से निष्कर्ष, दिए गए कथनों के आधार पर युक्तिसंगत हैं।
कथन:
I. सभी सोना, चाँदी हैं।
II. कुछ चाँदी, तांबा हैं।

निष्कर्ष:
I. कोई भी तांबा, सोना नहीं है।
II. कोई भी चाँदी, सोना नहीं है।

Ans
1. केवल निष्कर्ष I अनुसरण करता है।
2. केवल निष्कर्ष II अनुसरण करता है।
3. दोनों निष्कर्ष I तथा II अनुसरण करते हैं।
4. कोई भी निष्कर्ष अनुसरण नहीं करता है।

Question ID : **630680832481**
Option 1 ID : **6306803260913**
Option 2 ID : **6306803260914**
Option 3 ID : **6306803260915**
Option 4 ID : **6306803260916**

Q.15 सात लड़के P, Q, R, S, T, U तथा V उत्तर दिशा की ओर मुख करके एक सीधी रेखा में बैठे हैं (जरूरी नहीं कि इसी क्रम में हों)। R, P के दाएं ओर से पांचवें स्थान पर बैठा है। V पंक्ति के ठीक मध्य में बैठा है। V, Q के दाएं ओर से तीसरे स्थान पर बैठा है। U तथा T के बीच केवल दो लड़के बैठे हैं। U तथा V निकटतम पड़ोसी नहीं हैं। निम्नलिखित में से कौन से युग्म में दूसरा लड़का पहले लड़के के बाएं ओर से चौथे स्थान पर है?

Ans
1. PS
2. QS
3. TR
4. UP

Question ID : **630680832306**
Option 1 ID : **6306803260216**
Option 2 ID : **6306803260215**
Option 3 ID : **6306803260213**
Option 4 ID : **6306803260214**

Q.16 यदि 43 # 27 * 13 = 29 तथा 37 # 17 * 3 = 23 हो, तो 68 # 20 * 38 = ?

Ans
1. 101
2. 86
3. 76
4. 85

Question ID : **630680832498**
Option 1 ID : **6306803260982**
Option 2 ID : **6306803260981**
Option 3 ID : **6306803260984**
Option 4 ID : **6306803260983**

Q.17 पांच मित्र P, B, C, G और H एक गोलाकार मेज के चारों ओर केंद्र की ओर मुख करके बैठे हैं (जरूरी नहीं कि इसी क्रम में हो)। H, C के निकटतम दाएँ बैठा है। B, H के बाएँ तीसरे स्थान पर बैठा है। P, C का निकटतम पड़ोसी नहीं है। H के बाएं ओर से दूसरे स्थान पर कौन बैठा है?

Ans
1. P
2. C
3. B
4. G

Question ID : **630680832347**
Option 1 ID : **6306803260379**
Option 2 ID : **6306803260378**
Option 3 ID : **6306803260380**
Option 4 ID : **6306803260377**

Q.18 यदि 39 @ 47 # 73 = 159 तथा 101 @ 80 # 73 = 254 हो, तो 52 @ 59 # 95 = ?

Ans
1. 206
2. 219
3. 231
4. 227

Question ID : **630680832337**
Option 1 ID : **6306803260337**
Option 2 ID : **6306803260338**
Option 3 ID : **6306803260340**
Option 4 ID : **6306803260339**

Q.19 उस विकल्प का चयन करें जिसमें संख्याएँ समुच्चय में वही संबंध साझा करती हैं जो दिए गए समुच्चय में संख्याओं द्वारा साझा किया गया है। (ध्यान दें: संख्याओं को उनके घटक अंकों में विभाजित किए बिना, पूर्ण संख्याओं पर संक्रियाएँ की जानी चाहिए। उदाहरण 13 - 13 पर संक्रियाएँ जैसे 13 में जोड़ना / घटाना / गुणा करना आदि किया जा सकता है। 13 को 1 और 3 में तोड़ना और फिर 1 और 3 पर गणितीय संक्रियाएँ करने की अनुमति नहीं है)
(5, 5, 4)
(6, 5, 5)

Ans
1. (10, 12, 15)
2. (8, 35, 4)
3. (9, 5, 4)
4. (10, 10, 8)

Question ID : **630680832464**
Option 1 ID : **6306803260848**
Option 2 ID : **6306803260846**
Option 3 ID : **6306803260847**
Option 4 ID : **6306803260845**

Q.20 एक अनुक्रम दिया गया है, जिसमें से एक पद लुप्त है। दिए गए विकल्पों में से वह सही विकल्प चुनिए, जो अनुक्रम को पूरा करे।
IQ, KT, MW, OZ, ?

Ans
1. PC
2. QA
3. QC
4. QB

Question ID : **630680832454**
Option 1 ID : **6306803260808**
Option 2 ID : **6306803260807**
Option 3 ID : **6306803260806**
Option 4 ID : **6306803260805**

Section : **General Awareness 1**

Q.1 स्वप्नमय चक्रवर्ती को निम्नलिखित में से किस बंगाली साहित्य के लिए साहित्य अकादमी पुरस्कार - 2023 प्राप्त हुआ?

Ans
1. सोमाय जापानेर टुक्रो
2. संववामि
3. नागमंगल
4. जालेर ऊपर पानी

Question ID : **630680830482**
Option 1 ID : **6306803253023**
Option 2 ID : **6306803253024**
Option 3 ID : **6306803253021**
Option 4 ID : **6306803253022**

Q.2 निम्नलिखित में से कौन सा वसा में घुलनशील विटामिन नहीं है?

Ans
1. विटामिन D
2. विटामिन C
3. विटामिन K
4. विटामिन A

Question ID : **630680830419**
Option 1 ID : **6306803252770**
Option 2 ID : **6306803252772**
Option 3 ID : **6306803252771**
Option 4 ID : **6306803252769**

Q.3 संकोश' किस नदी की सहायक नदी है?

Ans
1. गंगा
2. सिंधु
3. यमुना
4. ब्रह्मपुत्र

Question ID : **630680830487**
Option 1 ID : **6306803253042**
Option 2 ID : **6306803253041**
Option 3 ID : **6306803253044**
Option 4 ID : **6306803253043**

Q.4 राष्ट्रीय सिंधी भाषा संवर्धन परिषद (एन.सी.पी.एस.एल.) की स्थापना निम्नलिखित में से किस वर्ष में की गई थी?

Ans
1. 1982
2. 2001
3. 1988
4. 1994

Question ID : **630680830443**
Option 1 ID : **6306803252865**
Option 2 ID : **6306803252868**
Option 3 ID : **6306803252866**
Option 4 ID : **6306803252867**

Q.5 The Government of India created RIDF in NABARD in 1995–96 with an initial corpus of ₹ 2,000 crore. What is the full form of RIDF?

Ans
1. Regional Infrastructure Development Fund
2. Rural Infrastructure Department Fund
3. Rural Infrastructure Development Fund
4. Rural Investment Development Fund

Question ID : **630680830355**
Option 1 ID : **6306803252513**
Option 2 ID : **6306803252514**
Option 3 ID : **6306803252515**
Option 4 ID : **6306803252516**

Q.6 गुड़ियों का त्यौहार 'बॉम्बे हब्बा' भारत के किस राज्य में मनाया जाता है?

Ans
1. कर्नाटक
2. असम
3. मध्य प्रदेश
4. गुजरात

Question ID : **630680830485**
Option 1 ID : **6306803253033**
Option 2 ID : **6306803253035**
Option 3 ID : **6306803253034**
Option 4 ID : **6306803253036**

Q.7 महात्मा गांधी की आत्मकथा का क्या नाम है?

Ans
1. इंडिया ऑफ माई ड्रीम्स
2. यंग इण्डिया
3. दी स्टोरी ऑफ माई एक्सपेरिमेंट
4. हिन्द स्वराज

Question ID : **630680830361**
Option 1 ID : **6306803252540**
Option 2 ID : **6306803252538**
Option 3 ID : **6306803252539**
Option 4 ID : **6306803252537**

Q.8 निम्नलिखित में से कौन सा सरकार के पूंजीगत व्यय का उदाहरण है?

Ans
1. लोगों को निःशुल्क शिक्षा एवं स्वास्थ्य सेवाएँ प्रदान करना
2. स्कूल और अस्पताल भवन जैसी परिसंपत्तियों का निर्माण
3. सरकारी कर्मचारियों को वेतन का भुगतान
4. सार्वजनिक संपत्ति का रखरखाव

Question ID : **630680830434**
Option 1 ID : **6306803252832**
Option 2 ID : **6306803252831**
Option 3 ID : **6306803252829**
Option 4 ID : **6306803252830**

Q.9 _____ सिंधु की सबसे बड़ी सहायक नदी है।

Ans
1. चेनाब
2. सतलुज
3. झेलम
4. रावी

Question ID : **630680830368**
Option 1 ID : **6306803252566**
Option 2 ID : **6306803252568**
Option 3 ID : **6306803252565**
Option 4 ID : **6306803252567**

Q.10 राष्ट्रीय उर्दू भाषा संवर्धन परिषद ने स्वायत्त निकाय के रूप में किस वर्ष से कार्य करना प्रारंभ किया?

Ans
1. 1969
2. 1956
3. 1982
4. 1996

Question ID : **630680830404**
Option 1 ID : **6306803252710**
Option 2 ID : **6306803252709**
Option 3 ID : **6306803252711**
Option 4 ID : **6306803252712**

Q.11 भितरकनिका' राष्ट्रीय उद्यान भारत के किस राज्य में स्थित है?

Ans
1. गुजरात
2. आंध्र प्रदेश
3. बिहार
4. ओडिशा

Question ID : **630680830489**
Option 1 ID : **6306803253052**
Option 2 ID : **6306803253051**
Option 3 ID : **6306803253050**
Option 4 ID : **6306803253049**

Q.12 हेमिस महोत्सव भारत के किस राज्य/केंद्र शासित प्रदेश में मनाया जाता है?

Ans
1. लद्दाख
2. बिहार
3. पुदुचेरी
4. असम

Question ID : **630680830446**
Option 1 ID : **6306803252878**
Option 2 ID : **6306803252880**
Option 3 ID : **6306803252877**
Option 4 ID : **6306803252879**

Q.13 लोहे पर जिंक की परत चढ़ाने का प्रक्रम _____ कहलाता है।

Ans
1. संक्षारण
2. उदासीनीकरण
3. यशद लेपन
4. क्रिस्टलीकरण

Question ID : **630680830502**
Option 1 ID : **6306803253104**
Option 2 ID : **6306803253101**
Option 3 ID : **6306803253102**
Option 4 ID : **6306803253103**

Q.14 2001-2011 के दशक के दौरान बौद्ध जनसंख्या के अनुपात में कितने प्रतिशत अंक (पीपी) की गिरावट आई है?

Ans
1. 0.4 पीपी
2. 0.1 पीपी
3. 0.3 पीपी
4. 0.6 पीपी

Question ID : **630680830572**
Option 1 ID : **6306803253383**
Option 2 ID : **6306803253381**
Option 3 ID : **6306803253382**
Option 4 ID : **6306803253384**

Q.15 मनुष्यों पर ई-कचरे के प्रभाव के संबंध में निम्नलिखित में से कौन सा कथन सही है?
I. कुछ इलेक्ट्रॉनिक उपकरणों में पारा होता है जो श्वसन संबंधी विकारों तथा मस्तिष्क क्षति का कारण बनता है।
II. अर्धचालकों तथा प्रतिरोधकों में पाया जाने वाला कैडमियम किडनी, लीवर और अस्थियों को हानि पहुंचा सकता है।

Ans
1. केवल II
2. I तथा II दोनों
3. केवल I
4. ना ही I ना ही II

Question ID : **630680830463**
Option 1 ID : **6306803252946**
Option 2 ID : **6306803252947**
Option 3 ID : **6306803252945**
Option 4 ID : **6306803252948**

Q.16 पूर्व मानसून 'आम्र वर्षा ' भारत के किस भाग में होती है?

Ans
1. पश्चिम बंगाल और बिहार
2. आंध्र प्रदेश और ओडिशा
3. पश्चिम बंगाल और असम
4. केरल और कर्नाटक

Question ID : **630680830530**
Option 1 ID : **6306803253214**
Option 2 ID : **6306803253215**
Option 3 ID : **6306803253216**
Option 4 ID : **6306803253213**

Q.17 निम्नलिखित में से किसे कोशिका का 'शक्ति गृह' कहा जाता है?

Ans
1. सूत्रकणिका
2. कोशिका झिल्ली
3. लयनकाय
4. केंद्रक उपकरण

Question ID : **630680830380**
Option 1 ID : **6306803252616**
Option 2 ID : **6306803252613**
Option 3 ID : **6306803252615**
Option 4 ID : **6306803252614**

Q.18 निम्नलिखित में से कौन सा पादप नियामक बीज विकास, परिपक्वता और प्रसुप्ति में महत्वपूर्ण भूमिका निभाता है?

Ans
1. ईथीलीन
2. जिब्बेरेलिन्स
3. साइटोकिनिंस
4. एबसिसिक एसिड

Question ID : **630680830541**
Option 1 ID : **6306803253259**
Option 2 ID : **6306803253257**
Option 3 ID : **6306803253258**
Option 4 ID : **6306803253260**

Q.19 मंगोलिज्म या डाउन सिंड्रोम में कितने गुणसूत्र होते हैं?

Ans
1. 47
2. 49
3. 46
4. 48

Question ID : **630680830498**
Option 1 ID : **6306803253086**
Option 2 ID : **6306803253088**
Option 3 ID : **6306803253085**
Option 4 ID : **6306803253087**

Q.20 अनधिमान वक्रों के गुणों के बारे में निम्नलिखित में से कौन सा कथन गलत है?

Ans
1. अनधिमान वक्र कभी भी प्रतिच्छेद नहीं करते।
2. अनधिमान वक्र सदैव नीचे की ओर झुकते हैं।
3. उच्च अनधिमान वक्र संतुष्टि के उच्च स्तर को निरूपित करते हैं।
4. अनधिमान वक्र सदैव मूल बिंदु की ओर अवतल होते हैं।

Question ID : **630680830516**
Option 1 ID : **6306803253159**
Option 2 ID : **6306803253158**
Option 3 ID : **6306803253160**
Option 4 ID : **6306803253157**

Section : **General Awareness 2**

Q.1 निम्नलिखित में से किस भारतीय मंत्रालय ने अगस्त 2023 में इंटरनेट से जुड़े सभी कंप्यूटरों में माइक्रोसॉफ्ट ऑपरेटिंग सिस्टम (ओ.एस.) को स्थानीय स्तर पर विकसित ओपन-सोर्स उबंटू पर आधारित एक नए ओ.एस., माया से बदलने का निर्णय लिया?

Ans
1. वाणिज्य और उद्योग मंत्रालय
2. रेल मंत्रालय
3. रक्षा मंत्रालय
4. पृथ्वी विज्ञान मंत्रालय

Question ID : **630680830353**
Option 1 ID : **6306803252505**
Option 2 ID : **6306803252508**
Option 3 ID : **6306803252506**
Option 4 ID : **6306803252507**

Q.2 निम्नलिखित में से कौन खिलाफत आंदोलन का नेता था?
I. मोहम्मद अली
II. शौकत अली

Ans
1. केवल I
2. ना ही I ना ही II
3. I तथा II दोनों
4. केवल II

Question ID : **630680830478**
Option 1 ID : **6306803253005**
Option 2 ID : **6306803253008**
Option 3 ID : **6306803253007**
Option 4 ID : **6306803253006**

Q.3 निम्नलिखित में से किस वर्ष में औरंगजेब ने गोलकुंडा को अपने राज्य में मिला लिया था?

Ans
1. 1666
2. 1677
3. 1703
4. 1687

Question ID : **630680830480**
Option 1 ID : **6306803253013**
Option 2 ID : **6306803253014**
Option 3 ID : **6306803253016**
Option 4 ID : **6306803253015**

Q.4 अप्रैल 2023 में भारत के प्रधानमंत्री द्वारा निम्नलिखित में से किस शहर में संयुक्त प्रगति (सामावेशी विकास) अभियान शुरू किया गया था?

Ans
1. जबलपुर
2. भोपाल
3. रीवा
4. इंदौर

Question ID : **630680830548**
Option 1 ID : **6306803253288**
Option 2 ID : **6306803253285**
Option 3 ID : **6306803253286**
Option 4 ID : **6306803253287**

Q.5 किस वर्ष बाबर ने खानुवा में राणा सांगा, राजपूत राजाओ और उनके समर्थको को हराया था?

Ans
1. 1527
2. 1526
3. 1530
4. 1528

Question ID : **630680830519**
Option 1 ID : **6306803253170**
Option 2 ID : **6306803253169**
Option 3 ID : **6306803253172**
Option 4 ID : **6306803253171**

Q.6 भारतीय संविधान का निम्नलिखित में से कौन सा अनुच्छेद मूल कर्तव्यों से संबंधित है?

Ans
1. अनुच्छेद 50
2. अनुच्छेद 49
3. अनुच्छेद 48 क
4. अनुच्छेद 51क

Question ID : **630680830493**
Option 1 ID : **6306803253067**
Option 2 ID : **6306803253066**
Option 3 ID : **6306803253065**
Option 4 ID : **6306803253068**

Q.7 निम्नलिखित में से किस राज्य के वन विभाग ने भारत का पहला जिम्नोस्पर्म उद्यान स्थापित किया?

Ans
1. सिक्किम
2. अरुणाचल प्रदेश
3. केरल
4. उत्तराखंड

Question ID : **630680830386**
Option 1 ID : **6306803252640**
Option 2 ID : **6306803252637**
Option 3 ID : **6306803252638**
Option 4 ID : **6306803252639**

Q.8 2011 की जनगणना के अनुसार भारत की वयस्क महिला साक्षरता दर क्या है?

Ans
1. 59.3 प्रतिशत
2. 75.6 प्रतिशत
3. 49.2 प्रतिशत
4. 69.5 प्रतिशत

Question ID : **630680830371**
Option 1 ID : **6306803252578**
Option 2 ID : **6306803252580**
Option 3 ID : **6306803252577**
Option 4 ID : **6306803252579**

Q.9 निम्नलिखित में से कौन सा कथन भारतीय संविधान के "भारत के प्रत्येक नागरिक के कर्तव्यों" से संबंधित है?

Ans
1. भारत की प्रभुता, एकता और अखंडता की रक्षा करे और उसे अक्षुण्ण रखे।
2. अंतर्राष्ट्रीय शांति और सुरक्षा में अभिवृद्धि।
3. राष्ट्रों के बीच न्यायसंगत और सम्मानपूर्ण संबंधो को बनाए रखना।
4. अंतर्राष्ट्रीय विवादों के माध्यस्थम द्वारा निपटारे के लिए प्रोत्साहन देने का।

Question ID : **630680830534**
Option 1 ID : **6306803253229**
Option 2 ID : **6306803253230**
Option 3 ID : **6306803253231**
Option 4 ID : **6306803253232**

Q.10 भारतीय संविधान का निम्नलिखित में से कौन सा अनुच्छेद राष्ट्रपति के चुनाव का प्रावधान करता है?

Ans
1. अनुच्छेद 50
2. अनुच्छेद 63
3. अनुच्छेद 76
4. अनुच्छेद 54

Question ID : **630680830376**
Option 1 ID : **6306803252597**
Option 2 ID : **6306803252599**
Option 3 ID : **6306803252600**
Option 4 ID : **6306803252598**

Q.11 भारत ने फाइनल में किस देश को हराकर एशियाई चैंपियंस ट्रॉफी हॉकी 2023 टूर्नामेंट जीता?

Ans
1. चीन
2. जापान
3. पाकिस्तान
4. मलेशिया

Question ID : **630680830464**
Option 1 ID : **6306803252949**
Option 2 ID : **6306803252950**
Option 3 ID : **6306803252951**
Option 4 ID : **6306803252952**

Q.12 आंध्र के डेल्टा इलाकों में स्वदेशी आंदोलन को निम्नलिखित में से किस नाम से जाना जाता था?

Ans
1. होम रूल आंदोलन
2. मोपला विद्रोह
3. वंदेमातरम आंदोलन
4. खिलाफत आंदोलन

Question ID : **630680830477**
Option 1 ID : **6306803253003**
Option 2 ID : **6306803253001**
Option 3 ID : **6306803253002**
Option 4 ID : **6306803253004**

Q.13 जुलाई 2023 में, निम्नलिखित में से किस संगठन ने सेमी-क्रायोजेनिक इंजन के मध्यवर्ती विन्यास पर प्रथम तप्त परीक्षण आयोजित किया, जिसे पावर हेड टेस्ट आर्टिकल (पी.एच.टी.ए.) के रूप में जाना जाता है?

Ans
1. डी.आर.डी.ओ.
2. इसरो
3. बी.ए.आर.सी.
4. आई.आई.आर.एस.

Question ID : **630680830391**
Option 1 ID : **6306803252659**
Option 2 ID : **6306803252660**
Option 3 ID : **6306803252658**
Option 4 ID : **6306803252657**

Q.14 भारतीय संविधान के किस अनुच्छेद में राज्यों में विधान परिषदों का उत्सादन या सृजन का प्रावधान है?

Ans
1. अनुच्छेद 226
2. अनुच्छेद 169
3. अनुच्छेद 213
4. अनुच्छेद 243

Question ID : **630680830417**
Option 1 ID : **6306803252763**
Option 2 ID : **6306803252761**
Option 3 ID : **6306803252762**
Option 4 ID : **6306803252764**

Q.15 एशियाई चैंपियंस ट्रॉफी हॉकी का सातवां संस्करण अगस्त 2023 में भारत के किस शहर में आयोजित किया गया था?

Ans
1. चेन्नई
2. गुवाहाटी
3. कोलकाता
4. पुणे

Question ID : **630680830505**
Option 1 ID : **6306803253113**
Option 2 ID : **6306803253116**
Option 3 ID : **6306803253114**
Option 4 ID : **6306803253115**

Q.16 बच्चों को जापानी एन्सेफलाइटिस से बचाने के लिए पहली पूर्ण स्वदेशी भारतीय टीके का क्या नाम है?

Ans
1. अक्टोसाइट
2. जेनवैक
3. R21 वैक्सीन
4. मैट्रिक्स-एम

Question ID : **630680830392**
Option 1 ID : **6306803252662**
Option 2 ID : **6306803252661**
Option 3 ID : **6306803252663**
Option 4 ID : **6306803252664**

Q.17 राष्ट्रीय अपराध रिकॉर्ड ब्यूरो (NCRB) की 2022 की वार्षिक रिपोर्ट के अनुसार, भारत के निम्नलिखित में से किस राज्य में देश में भ्रष्टाचार के सबसे अधिक मामले हैं?
I. बिहार
II. महाराष्ट्र

Ans
1. केवल I
2. केवल II
3. ना ही I ना ही II
4. I तथा II दोनों

Question ID : **630680830350**
Option 1 ID : **6306803252493**
Option 2 ID : **6306803252494**
Option 3 ID : **6306803252496**
Option 4 ID : **6306803252495**

Q.18 राष्ट्रपति पर महाभियोग चलाने की प्रक्रिया भारतीय संविधान के किस अनुच्छेद में दी गई है?

Ans
1. अनुच्छेद 80
2. अनुच्छेद 63
3. अनुच्छेद 61
4. अनुच्छेद 76

Question ID : **630680830495**
Option 1 ID : **6306803253076**
Option 2 ID : **6306803253074**
Option 3 ID : **6306803253073**
Option 4 ID : **6306803253075**

Q.19 निम्नलिखित में से किस राज्य सरकार ने जून 2023 में महिलाओं के लिए मुफ्त बस यात्रा की पेशकश करने वाली 'शक्ति' योजना शुरू की?

Ans
1. केरल
2. कर्नाटक
3. महाराष्ट्र
4. गोवा

Question ID : **630680830349**
Option 1 ID : **6306803252492**
Option 2 ID : **6306803252490**
Option 3 ID : **6306803252489**
Option 4 ID : **6306803252491**

Q.20 जलवायु परिवर्तन प्रदर्शन सूचकांक 2024 में भारत का स्थान क्या है?

Ans
1. 4
2. 5
3. 10
4. 7

Question ID : **630680830507**
Option 1 ID : **6306803253121**
Option 2 ID : **6306803253122**
Option 3 ID : **6306803253124**
Option 4 ID : **6306803253123**

Section : **Arithmetical and Numerical Ability 1**

Q.1

Ans
1.
2.
3.
4.

Question ID : **630680831588**
Option 1 ID : **6306803257399**
Option 2 ID : **6306803257398**
Option 3 ID : **6306803257400**
Option 4 ID : **6306803257397**

Q.2

Ans

1.

2.

3.

4.

Question ID : **630680831616**
Option 1 ID : **6306803257512**
Option 2 ID : **6306803257509**
Option 3 ID : **6306803257510**
Option 4 ID : **6306803257511**

Q.3

Ans

1.

2.

3.

4.

Question ID : **630680831629**
Option 1 ID : **6306803257564**
Option 2 ID : **6306803257561**
Option 3 ID : **6306803257562**
Option 4 ID : **6306803257563**

Q.4

Ans

1.

2.

3.

4.

Question ID : **630680831632**
Option 1 ID : **6306803257573**
Option 2 ID : **6306803257575**
Option 3 ID : **6306803257576**
Option 4 ID : **6306803257574**

Q.5

त्र	अक
	600
	400
	100
	500
	200

प्राप्त अंकों का Q द्वारा प्राप्त अंकों से अनुपात क्या है?

Ans

1.

2.

3.

4.

Question ID : **630680831715**
Option 1 ID : **6306803257905**
Option 2 ID : **6306803257906**
Option 3 ID : **6306803257907**
Option 4 ID : **6306803257908**

Q.6

100
200
400
500
600
800

सर्वेक्षण में भाग लेने वाले व्यक्तियों की संख्या का राज्य S6 से सर्वेक्षण में भाग लेने वाले व्यक्तियों की
नुपात क्या है?

Ans

1.

2.

3.

4.

Question ID : **630680831636**
Option 1 ID : **6306803257590**
Option 2 ID : **6306803257589**
Option 3 ID : **6306803257592**
Option 4 ID : **6306803257591**

Q.7

स्सा 2420 रुपये है।
अंत में Q का हिस्सा 2200 रुपये होगा।

Ans

1.

2.

3.

4.

Question ID : **630680831594**
Option 1 ID : **6306803257422**
Option 2 ID : **6306803257421**
Option 3 ID : **6306803257424**
Option 4 ID : **6306803257423**

Q.8

Ans

1.

2.

3.

4.

Question ID : **630680831761**
Option 1 ID : **6306803258090**
Option 2 ID : **6306803258091**
Option 3 ID : **6306803258089**
Option 4 ID : **6306803258092**

Q.9

Ans

1.

2.

3.

4.

Question ID : **630680831762**
Option 1 ID : **6306803258094**
Option 2 ID : **6306803258093**
Option 3 ID : **6306803258095**
Option 4 ID : **6306803258096**

Q.10

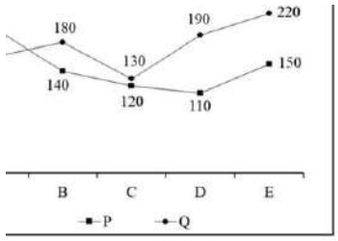

ा गए स्कूटर A तथा B की औसत संख्या, P द्वारा बेचे गए स्कूटर C तथा D की औसत संख्या का कितना
(include approximately)

Ans

1.

2.

3.

4.

Question ID : **630680831637**
Option 1 ID : **6306803257594**
Option 2 ID : **6306803257596**
Option 3 ID : **6306803257593**
Option 4 ID : **6306803257595**

Q.11

Ans

1.

2.

3.

4.

Question ID : **630680831606**
Option 1 ID : **6306803257472**
Option 2 ID : **6306803257471**
Option 3 ID : **6306803257469**
Option 4 ID : **6306803257470**

Q.12

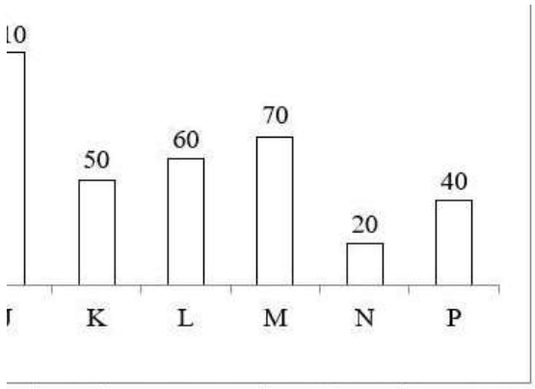

त्रों की संख्या का, N में छात्रों की संख्या से अनुपात क्या है?

Ans

1.

2.

3.

4.

Question ID : **630680831718**
Option 1 ID : **6306803257918**
Option 2 ID : **6306803257917**
Option 3 ID : **6306803257920**
Option 4 ID : **6306803257919**

Q.13

Ans

1.

2.

3.

4.

Question ID : **630680831800**
Option 1 ID : **6306803258247**
Option 2 ID : **6306803258245**
Option 3 ID : **6306803258246**
Option 4 ID : **6306803258248**

Q.14

है। तो B – A का मान क्या है?

Ans

1.

2.

3.

4.

Question ID : **630680831683**
Option 1 ID : **6306803257779**
Option 2 ID : **6306803257778**
Option 3 ID : **6306803257780**
Option 4 ID : **6306803257777**

Q.15

Ans

1.

2.

3.

4.

Question ID : **630680831707**
Option 1 ID : **6306803257873**
Option 2 ID : **6306803257875**
Option 3 ID : **6306803257876**
Option 4 ID : **6306803257874**

Q.16

Ans

1.

2.

3.

4.

Question ID : **630680831725**
Option 1 ID : **6306803257946**
Option 2 ID : **6306803257947**
Option 3 ID : **6306803257945**
Option 4 ID : **6306803257948**

Q.17

Ans

1.

2.

3.

4.

Question ID : **630680831804**
Option 1 ID : **6306803258262**
Option 2 ID : **6306803258261**
Option 3 ID : **6306803258263**
Option 4 ID : **6306803258264**

Q.18

Ans

1.

2.

3.

4.

Question ID : **630680831599**
Option 1 ID : **6306803257444**
Option 2 ID : **6306803257443**
Option 3 ID : **6306803257442**
Option 4 ID : **6306803257441**

Q.19

Ans

1.

2.

3.

4.

Question ID : **630680831593**
Option 1 ID : **6306803257418**
Option 2 ID : **6306803257417**
Option 3 ID : **6306803257419**
Option 4 ID : **6306803257420**

Q.20

Ans

1.

2.

3.

4.

Question ID : **630680831815**
Option 1 ID : **6306803258308**
Option 2 ID : **6306803258307**
Option 3 ID : **6306803258305**
Option 4 ID : **6306803258306**

Section : **Arithmetical and Numerical Ability 2**

Q.1

Ans

1.

2.

3.

4.

Question ID : **630680831767**
Option 1 ID : **6306803258114**
Option 2 ID : **6306803258115**
Option 3 ID : **6306803258113**
Option 4 ID : **6306803258116**

Q.2

Ans

1.

2.

3.

4.

Question ID : **630680831790**
Option 1 ID : **6306803258206**
Option 2 ID : **6306803258208**
Option 3 ID : **6306803258205**
Option 4 ID : **6306803258207**

Q.3

Ans

1.

2.

3.

4.

Question ID : **630680831729**
Option 1 ID : **6306803257963**
Option 2 ID : **6306803257962**
Option 3 ID : **6306803257961**
Option 4 ID : **6306803257964**

Q.4

Ans

1.

2.

3.

4.

Question ID : **630680831738**
Option 1 ID : **6306803258000**
Option 2 ID : **6306803257997**
Option 3 ID : **6306803257998**
Option 4 ID : **6306803257999**

Q.5

Ans

1.

2.

3.

4.

Question ID : **630680831772**
Option 1 ID : **6306803258133**
Option 2 ID : **6306803258136**
Option 3 ID : **6306803258135**
Option 4 ID : **6306803258134**

Q.6

Ans

1.

2.

3.

4.

Question ID : **630680831770**
Option 1 ID : **6306803258125**
Option 2 ID : **6306803258126**
Option 3 ID : **6306803258127**
Option 4 ID : **6306803258128**

Q.7

धा विवेक एक-दूसरे से 11:00 अपराह्न पर मिलते हैं।
इन तक नीरज और विवेक दोनों के द्वारा तय की गई कुल दूरी 725 कि.मी. है।

Ans

1.

2.

3.

4.

Question ID : **630680831786**
Option 1 ID : **6306803258192**
Option 2 ID : **6306803258191**
Option 3 ID : **6306803258189**
Option 4 ID : **6306803258190**

Q.8

Ans

1.

2.

3.

4.

Question ID : **630680831663**
Option 1 ID : **6306803257697**
Option 2 ID : **6306803257700**
Option 3 ID : **6306803257698**
Option 4 ID : **6306803257699**

Q.9

Ans

1.

2.

3.

4.

Question ID : **630680831664**
Option 1 ID : **6306803257701**
Option 2 ID : **6306803257703**
Option 3 ID : **6306803257704**
Option 4 ID : **6306803257702**

Q.10

Ans

1.

2.

3.

4.

Question ID : **630680831694**
Option 1 ID : **6306803257822**
Option 2 ID : **6306803257824**
Option 3 ID : **6306803257821**
Option 4 ID : **6306803257823**

Q.11

[illegible]

Ans

1.

2.

3.

4.

Question ID : **630680831745**
Option 1 ID : **6306803258025**
Option 2 ID : **6306803258026**
Option 3 ID : **6306803258027**
Option 4 ID : **6306803258028**

Q.12

Ans

1.

2.

3.

4.

Question ID : **630680831661**
Option 1 ID : **6306803257690**
Option 2 ID : **6306803257689**
Option 3 ID : **6306803257691**
Option 4 ID : **6306803257692**

Q.13

Ans

1.

2.

3.

4.

Question ID : **630680831608**
Option 1 ID : **6306803257477**
Option 2 ID : **6306803257480**
Option 3 ID : **6306803257479**
Option 4 ID : **6306803257478**

Q.14

Ans

1.

2.

3.

4.

Question ID : **630680831777**
Option 1 ID : **6306803258154**
Option 2 ID : **6306803258155**
Option 3 ID : **6306803258156**
Option 4 ID : **6306803258153**

Q.15

Ans

1.

2.

3.

4.

Question ID : **630680831820**
Option 1 ID : **6306803258328**
Option 2 ID : **6306803258327**
Option 3 ID : **6306803258326**
Option 4 ID : **6306803258325**

Q.16

Ans

1.

2.

3.

4.

Question ID : **630680831659**
Option 1 ID : **6306803257683**
Option 2 ID : **6306803257681**
Option 3 ID : **6306803257682**
Option 4 ID : **6306803257684**

Q.17

Ans

1.

2.

3.

4.

Question ID : **630680831773**
Option 1 ID : **6306803258138**
Option 2 ID : **6306803258140**
Option 3 ID : **6306803258139**
Option 4 ID : **6306803258137**

Q.18

Ans

1.

2.

3.

4.

Question ID : **630680831782**
Option 1 ID : **6306803258173**
Option 2 ID : **6306803258176**
Option 3 ID : **6306803258174**
Option 4 ID : **6306803258175**

Q.19

Ans

1.

2.

3.

4.

Question ID : **630680831731**
Option 1 ID : **6306803257969**
Option 2 ID : **6306803257972**
Option 3 ID : **6306803257970**
Option 4 ID : **6306803257971**

Q.20

Ans

1.

2.

3.

4.

Question ID : **630680831631**
Option 1 ID : **6306803257569**
Option 2 ID : **6306803257571**
Option 3 ID : **6306803257570**
Option 4 ID : **6306803257572**

Section : **Test of English Language and Comprehension 1**

Q.1 Select the most appropriate option to fill in the blank.
I was reluctant to leave _____ I was having such a good time.

Ans
1. because
2. such
3. almost
4. whichever

Question ID : **630680829995**
Option 1 ID : **6306803251131**
Option 2 ID : **6306803251132**
Option 3 ID : **6306803251129**
Option 4 ID : **6306803251130**

Q.2 Select the most appropriate option to fill in the blank.
Father Costello assured me _____ he'll perform the rites today.

Ans
1. that
2. which
3. as
4. what

Question ID : **630680830208**
Option 1 ID : **6306803251942**
Option 2 ID : **6306803251941**
Option 3 ID : **6306803251943**
Option 4 ID : **6306803251944**

Q.3 Choose the idiom/phrase that can substitute the highlighted group of words meaningfully.
If you don't do your homework now, it'll be a problem in the future.

Ans
1. Down the road
2. One for the road
3. In the nick of time
4. Bend over backward

Question ID : **630680830102**
Option 1 ID : **6306803251540**
Option 2 ID : **6306803251537**
Option 3 ID : **6306803251539**
Option 4 ID : **6306803251538**

Q.4 Improve the underlined part of the sentence. Choose 'No improvement' as an answer if the sentence is grammatically correct.
Seoul <u>were the capital</u> of South Korea.

Ans
1. is the capitals
2. is the capital
3. are the capital
4. No improvement

Question ID : **630680830044**
Option 1 ID : **6306803251317**
Option 2 ID : **6306803251318**
Option 3 ID : **6306803251319**
Option 4 ID : **6306803251320**

Q.5 Choose the most appropriate antonym of the underlined word.
I felt that with a touch of his wand the magician could <u>transform</u> us all.

Ans
1. Commute
2. Alter
3. Convert
4. Unalter

Question ID : **630680830149**
Option 1 ID : **6306803251718**
Option 2 ID : **6306803251717**
Option 3 ID : **6306803251720**
Option 4 ID : **6306803251719**

Q.6 Improve the underlined part of the sentence. Choose 'No improvement' as an answer if the sentence is grammatically correct.
He felt like a different person and <u>didn't wanted to return back in</u> his previous life.

Ans
1. didn't want to return to
2. doesn't want to return to
3. don't wanted to return back to
4. No improvement

Question ID : **630680830213**
Option 1 ID : **6306803251963**
Option 2 ID : **6306803251962**
Option 3 ID : **6306803251961**
Option 4 ID : **6306803251964**

Q.7 Select the most appropriate option to fill in the blank.
_____ governor declined to meet the committee.

Ans
1. An
2. The
3. No article
4. A

Question ID : **630680830120**
Option 1 ID : **6306803251606**
Option 2 ID : **6306803251607**
Option 3 ID : **6306803251608**
Option 4 ID : **6306803251605**

Q.8 Select the most appropriate option to fill in the blank.
Leisure is essential _____ civilization.

Ans
1. by
2. to
3. at
4. of

Question ID : **630680830207**
Option 1 ID : **6306803251937**
Option 2 ID : **6306803251938**
Option 3 ID : **6306803251940**
Option 4 ID : **6306803251939**

Q.9 Select the most appropriate option for the given blank.
The shopkeeper encouraged customers to _____ one item and get the second one at half price.

Ans
1. buy
2. by
3. buoy
4. bye

Question ID : **630680830236**
Option 1 ID : **6306803252051**
Option 2 ID : **6306803252052**
Option 3 ID : **6306803252049**
Option 4 ID : **6306803252050**

Q.10 Select the most appropriate option for the given blank.
For dinner, we decided to grill some juicy _____ chops.

Ans
1. pork
2. poke
3. puke
4. pour

Question ID : **630680830193**
Option 1 ID : **6306803251888**
Option 2 ID : **6306803251887**
Option 3 ID : **6306803251886**
Option 4 ID : **6306803251885**

Q.11 Improve the underlined part of the sentence. Choose 'No improvement' as an answer if the sentence is grammatically correct.
The normally placid Inspector <u>was piqued by his friend's</u> unreasonable attitude.

Ans
1. did piqued by his friend's
2. has piqued by his friends
3. piqued by his friend
4. No improvement

Question ID : **630680830088**
Option 1 ID : **6306803251485**
Option 2 ID : **6306803251487**
Option 3 ID : **6306803251486**
Option 4 ID : **6306803251488**

Q.12 Select the most appropriate option to fill in the blank.
I have _____ black and a brown-coloured dog.

Ans
1. an
2. No article
3. the
4. a

Question ID : **630680829993**
Option 1 ID : **6306803251122**
Option 2 ID : **6306803251124**
Option 3 ID : **6306803251123**
Option 4 ID : **6306803251121**

Q.13 Improve the underlined part of the sentence. Choose 'No improvement' as an answer if the sentence is grammatically correct.
The band play a merriest tune.

Ans
1. plays a merriest
2. No improvement
3. played a merry
4. playing a merrier

Question ID : **630680830169**
Option 1 ID : **6306803251793**
Option 2 ID : **6306803251796**
Option 3 ID : **6306803251795**
Option 4 ID : **6306803251794**

Q.14 Choose the most appropriate synonym of the given word.

Frenzy

Ans
1. Gallant
2. Fury
3. Repose
4. Still

Question ID : **630680830021**
Option 1 ID : **6306803251229**
Option 2 ID : **6306803251231**
Option 3 ID : **6306803251230**
Option 4 ID : **6306803251232**

Q.15 Improve the underlined part of the sentence. Choose 'No improvement' as an answer if the sentence is grammatically correct.
I need precise measurements for room.

Ans
1. precisely measurements for room
2. precise measurements on room
3. No improvement
4. precise measurements for the room

Question ID : **630680830042**
Option 1 ID : **6306803251310**
Option 2 ID : **6306803251311**
Option 3 ID : **6306803251312**
Option 4 ID : **6306803251309**

Adda247 GET IT ON Google Play

Q.16 Choose the most appropriate meaning of the given idiom.
Go bananas

Ans
1. To file a case
2. To go crazy
3. To crack bad jokes
4. To go in speed

Question ID : **630680830020**
Option 1 ID : **6306803251228**
Option 2 ID : **6306803251225**
Option 3 ID : **6306803251226**
Option 4 ID : **6306803251227**

Q.17 Choose the idiom/phrase that can substitute the highlighted group of words meaningfully.
They are using advanced and innovative technology in their new gadgets.

Ans
1. Crack a book
2. Smash hit
3. Dead meat
4. Cutting edge

Question ID : **630680830101**
Option 1 ID : **6306803251535**
Option 2 ID : **6306803251533**
Option 3 ID : **6306803251536**
Option 4 ID : **6306803251534**

Q.18 In the following question, out of the given four alternatives, select the alternative which best expresses the meaning of the Idiom/Phrase.
To make much ado about nothing

Ans
1. To be in a good mood
2. To make a great fuss about a trifle
3. To behave in a weird way
4. To find loopholes

Question ID : **630680830061**
Option 1 ID : **6306803251382**
Option 2 ID : **6306803251383**
Option 3 ID : **6306803251381**
Option 4 ID : **6306803251384**

Q.19 Improve the underlined part of the sentence. Choose 'No improvement' as an answer if the sentence is grammatically correct.
A whole place reeked of cheap perfume.

Ans
1. The whole place reeked of
2. No improvement
3. A whole place is reeked of
4. A whole place reeked over

Question ID : **630680830209**
Option 1 ID : **6306803251945**
Option 2 ID : **6306803251948**
Option 3 ID : **6306803251946**
Option 4 ID : **6306803251947**

Q.20 Select the most appropriate option to fill in the blank.
He made _____ excursions into the tribal habitats there.

Ans
1. several
2. all
3. very
4. much

Question ID : **630680830206**
Option 1 ID : **6306803251934**
Option 2 ID : **6306803251935**
Option 3 ID : **6306803251933**
Option 4 ID : **6306803251936**

Section : **Test of English Language and Comprehension 2**

Q.1 Rearrange the following sentences to form a coherent paragraph.
A. Especially when you think about endless traffic jams, the bad roads dotted with potholes, uncleared garbage and the spate of waterborne diseases.
B. The beginning of the fun-filled season with the sun hidden behind the grey clouds brings cheer to many of us.
C. Of course, not everything about rain is glamorous.
D. We wait eagerly to splash in the rain.
E. Also, viral infections like colds and coughs make their presence felt.

Ans
1. CABDE
2. ABCDE
3. CEABD
4. BDCAE

Question ID : **630680830047**
Option 1 ID : **6306803251329**
Option 2 ID : **6306803251331**
Option 3 ID : **6306803251332**
Option 4 ID : **6306803251330**

Q.2 Rearrange the following sentences to form a coherent paragraph.
A. They can be said to be the powerhouse of information.
Moreover, they offer us other benefits as well which he lps us in our lives.
B. As the world is moving towards digitalisation, no one really reads the newspaper.
C. You become better informed through newspaper reading and it also broadens your perspective.
D. However, newspaper reading is becoming a dying habit.
E. Newspapers are one of the most important documents.

Ans
1. CEABD
2. EACDB
3. ABCDE
4. BEACD

Question ID : **630680830090**
Option 1 ID : **6306803251494**
Option 2 ID : **6306803251495**
Option 3 ID : **6306803251493**
Option 4 ID : **6306803251496**

Q.3 Choose the word that can substitute the given group of words.
A government that respects all religions

Ans
1. Carnatic
2. Secular
3. Majoritarian
4. Partisan

Question ID : **630680830007**
Option 1 ID : **6306803251178**
Option 2 ID : **6306803251177**
Option 3 ID : **6306803251180**
Option 4 ID : **6306803251179**

Q.4 Select the incorrectly spelt word from the given sentence.
Many places might require advance reservations and have abreviated hours, so check their websites in advance.

Ans
1. abreviated
2. websites
3. require
4. reservations

Question ID : **630680830028**
Option 1 ID : **6306803251259**
Option 2 ID : **6306803251260**
Option 3 ID : **6306803251257**
Option 4 ID : **6306803251258**

Q.5 Choose the word that can substitute the given group of words.
500th anniversary of something

Ans
1. Pentavalent
2. Tercentenary
3. Bicentennial
4. Quincentenary

Question ID : **630680830218**
Option 1 ID : **6306803251981**
Option 2 ID : **6306803251984**
Option 3 ID : **6306803251983**
Option 4 ID : **6306803251982**

Q.6 Choose the correct antonym of the word given below.
Halcyon

Ans
1. Cheerful
2. Serene
3. Tumultuous
4. Still

Question ID : **630680830148**
Option 1 ID : **6306803251714**
Option 2 ID : **6306803251713**
Option 3 ID : **6306803251716**
Option 4 ID : **6306803251715**

Q.7 Select the incorrectly spelt word from the given sentence.
The city is incredebly violent for its size, on par with metropolises that dwarf the town.

Ans
1. dwarf
2. metropolises
3. violent
4. incredebly

Question ID : **630680830027**
Option 1 ID : **6306803251256**
Option 2 ID : **6306803251255**
Option 3 ID : **6306803251254**
Option 4 ID : **6306803251253**

Q.8 Choose the word that can substitute the given group of words.
A word or expression used as a substitute for something else with which it is closely associated

Ans
1. Antonym
2. Acronym
3. Metonym
4. Synecdoche

Question ID : **630680830093**
Option 1 ID : **6306803251507**
Option 2 ID : **6306803251505**
Option 3 ID : **6306803251506**
Option 4 ID : **6306803251508**

Adda247 GET IT ON Google Play

Q.9 Choose the word that can substitute the given group of words.
A concluding speech/comment at the end of the play

Ans
1. Epilogue
2. Bibliography
3. Appendix
4. Preface

Question ID : **630680830010**
Option 1 ID : **6306803251192**
Option 2 ID : **6306803251189**
Option 3 ID : **6306803251190**
Option 4 ID : **6306803251191**

Q.10 Choose the most appropriate synonym of the underlined word.
The tips of the fingers are particularly <u>sensitive.</u>

Ans
1. Wilt
2. Wither
3. Vulnerable
4. Vanishing

Question ID : **630680830192**
Option 1 ID : **6306803251882**
Option 2 ID : **6306803251881**
Option 3 ID : **6306803251883**
Option 4 ID : **6306803251884**

Comprehension:

Read the following passage and answer the questions given below.

In our modern world, fuel is the lifeblood of our transportation, heating, and industrial processes. However, the excessive use of fossil fuels, such as gasoline and diesel, has dire consequences for our environment and our health. The burning of fossil fuels releases a cocktail of pollutants into the atmosphere, including carbon dioxide (CO_2), nitrogen oxides (NO_x), and particulate matter. These pollutants contribute to climate change, global warming, and air pollution, leading to a host of environmental and health problems. The urgent need to save fuel for a better environment has never been more critical. By conserving fuel, we not only protect our environment but also ensure a better future for generations to come.

SubQuestion No : 11

Q.11 Which word in the passage is Synonymous to Dreadful?

Ans
1. dire
2. consequences
3. prevent
4. urgent

Question ID : **630680830226**
Option 1 ID : **6306803252009**
Option 2 ID : **6306803252011**
Option 3 ID : **6306803252010**
Option 4 ID : **6306803252012**

Comprehension:

Read the following passage and answer the questions given below.

In our modern world, fuel is the lifeblood of our transportation, heating, and industrial processes. However, the excessive use of fossil fuels, such as gasoline and diesel, has dire consequences for our environment and our health. The burning of fossil fuels releases a cocktail of pollutants into the atmosphere, including carbon dioxide (CO2), nitrogen oxides (NOx), and particulate matter. These pollutants contribute to climate change, global warming, and air pollution, leading to a host of environmental and health problems. The urgent need to save fuel for a better environment has never been more critical. By conserving fuel, we not only protect our environment but also ensure a better future for generations to come.

SubQuestion No : 12

Q.12 The inference that can be drawn from the above passage is _____.
A. Saving fuel directly translates to reducing harmful emissions.
B. The need to save fuel and adopt sustainable practices has never been more urgent.

Ans
1. Only option A is correct
2. Only option B is correct
3. Both A and B are incorrect
4. Both A and B are correct

Question ID : **630680830223**
Option 1 ID : **6306803251997**
Option 2 ID : **6306803251998**
Option 3 ID : **6306803252000**
Option 4 ID : **6306803251999**

Comprehension:

Read the following passage and answer the questions given below.

In our modern world, fuel is the lifeblood of our transportation, heating, and industrial processes. However, the excessive use of fossil fuels, such as gasoline and diesel, has dire consequences for our environment and our health. The burning of fossil fuels releases a cocktail of pollutants into the atmosphere, including carbon dioxide (CO2), nitrogen oxides (NOx), and particulate matter. These pollutants contribute to climate change, global warming, and air pollution, leading to a host of environmental and health problems. The urgent need to save fuel for a better environment has never been more critical. By conserving fuel, we not only protect our environment but also ensure a better future for generations to come.

SubQuestion No : 13

Q.13 Suggest a suitable title for the passage.

Ans
1. Fossil fuel and its importance
2. Save fuel, save the environment
3. Human dependence on fuel
4. Renewable sources of energy

Question ID : **630680830222**
Option 1 ID : **6306803251993**
Option 2 ID : **6306803251996**
Option 3 ID : **6306803251994**
Option 4 ID : **6306803251995**

Adda247 GET IT ON Google Play

Comprehension:

Read the following passage and answer the questions given below.

In our modern world, fuel is the lifeblood of our transportation, heating, and industrial processes. However, the excessive use of fossil fuels, such as gasoline and diesel, has dire consequences for our environment and our health. The burning of fossil fuels releases a cocktail of pollutants into the atmosphere, including carbon dioxide (CO2), nitrogen oxides (NOx), and particulate matter. These pollutants contribute to climate change, global warming, and air pollution, leading to a host of environmental and health problems. The urgent need to save fuel for a better environment has never been more critical. By conserving fuel, we not only protect our environment but also ensure a better future for generations to come.

SubQuestion No : 14

Q.14 The tone of the author in the passage is _____.

Ans

1. illogical
2. casual
3. cautionary
4. controversial

Question ID : **630680830224**
Option 1 ID : **6306803252003**
Option 2 ID : **6306803252004**
Option 3 ID : **6306803252001**
Option 4 ID : **6306803252002**

Comprehension:

Read the following passage and answer the questions given below.

In our modern world, fuel is the lifeblood of our transportation, heating, and industrial processes. However, the excessive use of fossil fuels, such as gasoline and diesel, has dire consequences for our environment and our health. The burning of fossil fuels releases a cocktail of pollutants into the atmosphere, including carbon dioxide (CO2), nitrogen oxides (NOx), and particulate matter. These pollutants contribute to climate change, global warming, and air pollution, leading to a host of environmental and health problems. The urgent need to save fuel for a better environment has never been more critical. By conserving fuel, we not only protect our environment but also ensure a better future for generations to come.

SubQuestion No : 15

Q.15 According to the passage, it can be concluded that _____.

Ans

1. By striking a balance between energy consumption and industrial development, nations and its people may grow richer for generations.
2. Our environment is being severely affected, with rising levels of pollution, climate change, etc.
3. We need to urgently switch to unconventional sources of energy, to protect the earth and its resources for future generations.
4. In today's rapidly developing world, the consumption of fossil fuels is increasing at an alarming rate.

Question ID : **630680830225**
Option 1 ID : **6306803252008**
Option 2 ID : **6306803252007**
Option 3 ID : **6306803252006**
Option 4 ID : **6306803252005**

Comprehension:

Read the following passage and choose the most appropriate option for the given blanks.
America is known as the land of opportunity, 1_____ one could achieve anything they put their mind to, no matter who they 2_____. Thousands of people immigrate to the United States every year from different parts of the world to have 3_____ to these kinds of opportunities. This is what is known as "the American dream". One of the many reasons America is such a great country is the diversity you see all 4_____ . America is one big melting pot of citizens from 5_____ backgrounds.

SubQuestion No : 16

Q.16 Select the most appropriate option for blank 3.

Ans

1. access
2. ascent
3. assent
4. assess

Question ID : **630680830242**
Option 1 ID : **6306803252072**
Option 2 ID : **6306803252071**
Option 3 ID : **6306803252069**
Option 4 ID : **6306803252070**

Comprehension:

Read the following passage and choose the most appropriate option for the given blanks.
America is known as the land of opportunity, 1_____ one could achieve anything they put their mind to, no matter who they 2_____. Thousands of people immigrate to the United States every year from different parts of the world to have 3_____ to these kinds of opportunities. This is what is known as "the American dream". One of the many reasons America is such a great country is the diversity you see all 4_____ . America is one big melting pot of citizens from 5_____ backgrounds.

SubQuestion No : 17

Q.17 Select the most appropriate option for blank 4.

Ans

1. about
2. against
3. under
4. around

Question ID : **630680830243**
Option 1 ID : **6306803252073**
Option 2 ID : **6306803252076**
Option 3 ID : **6306803252074**
Option 4 ID : **6306803252075**

Comprehension:

Read the following passage and choose the most appropriate option for the given blanks.
America is known as the land of opportunity, 1_____ one could achieve anything they put their mind to, no matter who they 2_____. Thousands of people immigrate to the United States every year from different parts of the world to have 3_____ to these kinds of opportunities. This is what is known as "the American dream". One of the many reasons America is such a great country is the diversity you see all 4_____ . America is one big melting pot of citizens from 5_____ backgrounds.

SubQuestion No : 18

Q.18 Select the most appropriate option for blank 1.

Ans

1. where
2. when
3. what
4. here

Question ID : **630680830240**
Option 1 ID : **6306803252061**
Option 2 ID : **6306803252062**
Option 3 ID : **6306803252063**
Option 4 ID : **6306803252064**

Comprehension:

Read the following passage and choose the most appropriate option for the given blanks.
America is known as the land of opportunity, 1_____ one could achieve anything they put their mind to, no matter who they 2_____. Thousands of people immigrate to the United States every year from different parts of the world to have 3_____ to these kinds of opportunities. This is what is known as "the American dream". One of the many reasons America is such a great country is the diversity you see all 4_____ . America is one big melting pot of citizens from 5_____ backgrounds.

SubQuestion No : 19

Q.19 Select the most appropriate option for blank 5.

Ans

1. divisive
2. different
3. difference
4. differential

Question ID : **630680830244**
Option 1 ID : **6306803252080**
Option 2 ID : **6306803252078**
Option 3 ID : **6306803252077**
Option 4 ID : **6306803252079**

Comprehension:

Read the following passage and choose the most appropriate option for the given blanks.
America is known as the land of opportunity, 1_____ one could achieve anything they put their mind to, no matter who they 2_____. Thousands of people immigrate to the United States every year from different parts of the world to have 3_____ to these kinds of opportunities. This is what is known as "the American dream". One of the many reasons America is such a great country is the diversity you see all 4_____ . America is one big melting pot of citizens from 5_____ backgrounds.

SubQuestion No : 20

Q.20 Select the most appropriate option for blank 2.

Ans
1. has
2. are
3. be
4. is

Question ID : **630680830241**
Option 1 ID : **6306803252066**
Option 2 ID : **6306803252067**
Option 3 ID : **6306803252068**
Option 4 ID : **6306803252065**

Section : **Test of Hindi Language and Comprehension 1**

Q.1 निम्नलिखित वाक्य में रेखांकित शब्दों में त्रुटि ज्ञात कर त्रुटिरहित विकल्प का चयन करें। यदि कोई त्रुटि नहीं है, तो 'कोई त्रुटि नहीं है' चुनें।
दुंदुभि को ब्रह्मा से वरदान मिला था कि वह किसी भी शस्त्र से मारा नहीं जाएगा। इसी वजह से वह अनाचारी और निरभय हो गया था।

Ans
1. दुंदुभि को ब्रह्मा से वरदान मिला था कि वह किसी भी शस्त्र से मारा नहीं जाएगा। इसी वजह से वह अनाचारी ओर निरभे हो गया था।
2. दुंदुभि को ब्रह्मा से वरदान मिला था कि वह किसी भी शस्त्र से मारा नहीं जाएगा। इसी वजे से वह अनाचारी और निर्भय हो गया था।
3. दुंदुभि को ब्रह्मा से वरदान मिला था कि वह किसी भी शस्त्र से मारा नहीं जाएगा। इसी वजह से वह अनाचारी और निर्भय हो गया था।
4. कोई त्रुटि नहीं है

Question ID : **630680830846**
Option 1 ID : **6306803254439**
Option 2 ID : **6306803254437**
Option 3 ID : **6306803254438**
Option 4 ID : **6306803254440**

Q.2 निम्नलिखित शब्द के अनेकार्थी शब्द का चयन करें।
पानी

Ans
1. ठिकाना
2. वन
3. इज्जत
4. शिव

Question ID : **630680832928**
Option 1 ID : **6306803262661**
Option 2 ID : **6306803262664**
Option 3 ID : **6306803262662**
Option 4 ID : **6306803262663**

Q.3 दिए गए वाक्य में उचित क्रिया का चयन करके रिक्त स्थान की पूर्ति करें।
वह इतना थका हुआ था की लेटते ही चैन की नींद _____ गया।

Ans
1. लिख
2. पढ़ता
3. खाता
4. सो

Question ID : **630680830794**
Option 1 ID : **6306803254238**
Option 2 ID : **6306803254239**
Option 3 ID : **6306803254237**
Option 4 ID : **6306803254240**

Q.4 निम्नलिखित शब्द का तद्भव शब्द ज्ञात करें।
अंगुष्ठ

Ans
1. अंगुली
2. अनमोल
3. अंगूठा
4. अनोखा

Question ID : **630680833053**
Option 1 ID : **6306803263137**
Option 2 ID : **6306803263139**
Option 3 ID : **6306803263138**
Option 4 ID : **6306803263140**

Q.5 दिए गए वाक्य में उचित विशेषण का चयन करके रिक्त स्थान की पूर्ति करें।
शरबत बनाने के लिए _____ दूध भी ले आओ।

Ans
1. तीन मीटर
2. तीन लीटर
3. हल्का
4. नई

Question ID : **630680830793**
Option 1 ID : **6306803254236**
Option 2 ID : **6306803254233**
Option 3 ID : **6306803254235**
Option 4 ID : **6306803254234**

Q.6 दिए गए वाक्य में उचित कारक का चयन करके रिक्त स्थान की पूर्ति करें।
रमन ने गेंद इतनी ज़ोर _____ मारी कि रोहन को चोट लग गई।

Ans
1. से
2. का
3. को
4. ने

Question ID : **630680832874**
Option 1 ID : **6306803262454**
Option 2 ID : **6306803262453**
Option 3 ID : **6306803262455**
Option 4 ID : **6306803262456**

Q.7 दिए गए वाक्य में उचित क्रिया-विशेषण का चयन करके रिक्त स्थान की पूर्ति करें।
हिरण चाहे शेर से कमज़ोर हो पर वह बहुत _____ भागता है।

Ans
1. तेज़
2. कल
3. लगभग
4. खूबसूरती

Question ID : **630680830879**
Option 1 ID : **6306803254561**
Option 2 ID : **6306803254562**
Option 3 ID : **6306803254564**
Option 4 ID : **6306803254563**

Q.8 निम्नलिखित वाक्य में रेखांकित शब्दों में त्रुटि ज्ञात कर त्रुटिरहित विकल्प का चयन करें। यदि कोई त्रुटि नहीं है, तो 'कोई त्रुटि नहीं है' चुनें।
ऐसा कहा जाता है कि कैक्टस की उत्पत्ति दक्षिणी अमेरिका के रेगिस्तान में हुई थी और बाद में प्रकृति परेमी मुसाफ़िर इसे दुनिया के कोने-कोने में ले गए।

Ans
1. कोई त्रुटि नहीं है
2. ऐसा कहा जाता है कि कैक्टस की उत्पत्ति दक्षिणी अमेरिका के रेगिस्तान में हुई थी और बाद में प्रकृति प्रेमी मुसाफ़िर इसे दूनीया के कोने-कोने में ले गए।
3. ऐसा कहा जाता है कि कैक्टस की उत्पत्ति दक्षिणी अमेरिका के रेगिस्तान में हुई थी और बाद में प्रकृति प्रेमी मुसाफ़िर इसे दुनिया के कोने-कोने में ले गए।
4. ऐसा कहा जाता है कि कैक्टस की उत्पत्ति दक्षिणी अमेरिका के रेगिस्तान में हुई थी और बाद में प्रकृति प्रेमी मूसाफ़िर इसे दुनिया के कोने-कोने में ले गए।

Question ID : **630680832967**
Option 1 ID : **6306803262812**
Option 2 ID : **6306803262811**
Option 3 ID : **6306803262809**
Option 4 ID : **6306803262810**

Q.9 निम्नलिखित प्रश्न में, दिए गए चार विकल्पों में से, उस विकल्प का चयन करें जो दी गई लोकोक्ति के अर्थ को सर्वश्रेष्ठ रूप से व्यक्त करता है।
गाछे कटहल, ओठे तेल

Ans
1. अपनी सब्जियाँ घर में खुद उगाना
2. घर की वस्तु या व्यक्ति को कोई महत्त्व न देना
3. झूठा दिखावा करना
4. काम होने के पहले ही फल पाने की इच्छा करने लगना

Question ID : **630680830844**
Option 1 ID : **6306803254430**
Option 2 ID : **6306803254431**
Option 3 ID : **6306803254432**
Option 4 ID : **6306803254429**

Q.10 निम्नलिखित वाक्य में रेखांकित शब्दों में त्रुटि ज्ञात कर त्रुटिरहित विकल्प का चयन करें। यदि कोई त्रुटि नहीं है, तो 'कोई त्रुटि नहीं है' चुनें।
कंगारू मुख्य रूप से ऑस्ट्रेलियाई महाद्वीप एवं पापुआ न्यू गिनी के कुछ भागौ के मूल पशु हैं।

Ans
1. कोई त्रुटि नहीं है
2. कंगारू मुख्य रूप से ऑस्ट्रेलियाई महाद्वीप एवं पापुआ न्यू गिनी के कुछ भागों के मुल पशु हैं।
3. कंगारू मुख्य रूप से ऑस्ट्रेलियाई महाद्वीप एवं पापुआ न्यू गिनी के कुछ भागों के मूल पशु हैं।
4. कंगारू मुख्य रूप से ऑस्ट्रेलियाई महाद्वीप एवं पापुआ न्यू गिनी के कूछ भागों के मूल पशू हैं।

Question ID : **630680830719**
Option 1 ID : **6306803253956**
Option 2 ID : **6306803253953**
Option 3 ID : **6306803253955**
Option 4 ID : **6306803253954**

Q.11 निम्नलिखित प्रश्न में, दिए गए चार विकल्पों में से, उस विकल्प का चयन करें जो दी गई लोकोक्ति के अर्थ को सर्वश्रेष्ठ रूप से व्यक्त करता है।
घोड़ा घास से यारी करेगा तो खायेगा क्या

Ans
1. अपनी बुराई नहीं दिखना
2. गुण कुछ नहीं, पर गुणी कहलाना
3. दूसरे को सुधारने से पहले अपने आप को सुधारना
4. मेहनताना या पारिश्रमिक माँगने में संकोच नहीं करना चाहिए

Question ID : **630680830884**
Option 1 ID : **6306803254584**
Option 2 ID : **6306803254582**
Option 3 ID : **6306803254583**
Option 4 ID : **6306803254581**

Q.12 निम्नलिखित प्रश्न में, दिए गए चार विकल्पों में से, उस विकल्प का चयन करें जो दी गई लोकोक्ति के अर्थ को सर्वश्रेष्ठ रूप से व्यक्त करता है।
गोद में छोरा नगर में ढिंढोरा

Ans
1. शहर जाकर काम ढूँढना
2. गाँव जाकर काम ढूँढना
3. सबसे अपने दुश्मन की बुराई करना
4. पास की वस्तु का को दूर जाकर ढूँढना

Question ID : **630680833004**
Option 1 ID : **6306803262951**
Option 2 ID : **6306803262952**
Option 3 ID : **6306803262949**
Option 4 ID : **6306803262950**

Q.13 नीचे दिए गए शब्द का पर्यायवाची शब्द ज्ञात करें।
इशारा

Ans
1. संकेत
2. अनूठा
3. तुलना
4. मेहमान

Question ID : **630680832973**
Option 1 ID : **6306803262835**
Option 2 ID : **6306803262834**
Option 3 ID : **6306803262833**
Option 4 ID : **6306803262836**

Q.14 दिए गए वाक्य में उचित कारक का चयन करके रिक्त स्थान की पूर्ति करें।
आसमान _____ बूंदे गिरने लगीं और सबको पता चल गया कि मॉनसून का आगमन हो गया है।

Ans
1. से
2. ने
3. को
4. पर

Question ID : **630680830754**
Option 1 ID : **6306803254085**
Option 2 ID : **6306803254086**
Option 3 ID : **6306803254087**
Option 4 ID : **6306803254088**

Q.15 निम्नलिखित शब्द का तत्सम शब्द ज्ञात करें।
कपूत

Ans
1. कपाट
2. कदंब
3. कपोत
4. कुपुत्र

Question ID : **630680833052**
Option 1 ID : **6306803263135**
Option 2 ID : **6306803263134**
Option 3 ID : **6306803263133**
Option 4 ID : **6306803263136**

Q.16 निम्नलिखित प्रश्न में, दिए गए चार विकल्पों में से, उस विकल्प का चयन करें जो दिए गए मुहावरे के अर्थ को सर्वश्रेष्ठ रूप से व्यक्त करता है।
दूध की नदियाँ बहाना

Ans
1. अक्ल कम होना
2. बुद्धिमान होना
3. गरीब होना
4. धन-धान्य से परिपूर्ण होना

Question ID : **630680830841**
Option 1 ID : **6306803254419**
Option 2 ID : **6306803254420**
Option 3 ID : **6306803254418**
Option 4 ID : **6306803254417**

Q.17 नीचे दिए गए शब्द का पर्यायवाची शब्द ज्ञात करें।
कंठ

Ans
1. कौशल
2. वैभव
3. विविध
4. ग्रीवा

Question ID : **630680832972**
Option 1 ID : **6306803262829**
Option 2 ID : **6306803262832**
Option 3 ID : **6306803262831**
Option 4 ID : **6306803262830**

Q.18 निम्नलिखित शब्द का विलोम शब्द ज्ञात करें।
आध्यात्मिक

Ans
1. कृपालु
2. भौतिक
3. अनुज
4. आय

Question ID : **630680830855**
Option 1 ID : **6306803254475**
Option 2 ID : **6306803254476**
Option 3 ID : **6306803254474**
Option 4 ID : **6306803254473**

Adda247 GET IT ON Google Play

Q.19 निम्नलिखित प्रश्न में, दिए गए चार विकल्पों में से, उस विकल्प का चयन करें जो दिए गए मुहावरे के अर्थ को सर्वश्रेष्ठ रूप से व्यक्त करता है।
कच्चा चिट्ठा खोलना

Ans
1. किसी और की चिट्ठी खुद पढ़ लेना
2. अपना पत्र गलत जगह भेज देना
3. गुप्त भेद खोलना
4. किसी की प्रशंसा करना

Question ID : **630680832917**
Option 1 ID : **6306803262617**
Option 2 ID : **6306803262619**
Option 3 ID : **6306803262618**
Option 4 ID : **6306803262620**

Q.20 निम्नलिखित वाक्य में रेखांकित शब्दों में त्रुटि ज्ञात कर त्रुटिरहित विकल्प का चयन करें। यदि कोई त्रुटि नहीं है, तो 'कोई त्रुटि नहीं है' चुनें।
ये तस्वीरों का ही कमाल था, जीसने मोबाइल से अपनी खुद की तस्वीरें लेने की कला 'सेल्फी' को विकसित किया और देखते-देखते सारी दुनिया में छा गई।

Ans
1. ये तस्वीरों का ही कमाल था, जिसने मौबाइल से अपनी खुद की तस्वीरें लेने की कला 'सेल्फी' को विकसित किया और देखते-देखते सारी दुनिया में छा गई।
2. कोई त्रुटि नहीं है
3. ये तस्वीरों का ही कमाल था, जिसने मोबाइल से अपनी खूद की तस्वीरें लेने की कला 'सेल्फी' को विकसित किया और देखते-देखते सारी दुनिया में छा गई।
4. ये तस्वीरों का ही कमाल था, जिसने मोबाइल से अपनी खुद की तस्वीरें लेने की कला 'सेल्फी' को विकसित किया और देखते-देखते सारी दुनिया में छा गई।

Question ID : **630680830847**
Option 1 ID : **6306803254441**
Option 2 ID : **6306803254444**
Option 3 ID : **6306803254442**
Option 4 ID : **6306803254443**

Section : **Test of Hindi Language and Comprehension 2**

Q.1 निम्नलिखित वाक्य का वह भाग ज्ञात करें, जिसमें कोई त्रुटि है।
आम तौर पर जहां आय असमानता बड़ी होते है, वहां पैसा ज्यादा मायने रखता है और लोग कम खुश होते हैं।

Ans
1. आम तौर पर जहाँ आय असमानता
2. कम खुश होते हैं।
3. मायने रखता है और लोग
4. बड़ी होते है, वहाँ पैसा ज्यादा

Question ID : **630680832900**
Option 1 ID : **6306803262553**
Option 2 ID : **6306803262556**
Option 3 ID : **6306803262555**
Option 4 ID : **6306803262554**

Q.2 निम्नलिखित शब्द का विलोम शब्द ज्ञात करें।
उत्थान

Ans
1. वक्ता
2. विमुख
3. पतन
4. उपयुक्त

Question ID : **630680830730**
Option 1 ID : **6306803254000**
Option 2 ID : **6306803253998**
Option 3 ID : **6306803253997**
Option 4 ID : **6306803253999**

Q.3 निम्नलिखित वाक्यों को क, ख, ग और घ के लेबल से क्रमांकित किया गया है जो उसी क्रम से एक स्पष्ट पैराग्राफ/वाक्य बनाते हैं किन्तु इनमें से एक लेबल 'अतिरिक्त' हैं और उसके बिना भी पैराग्राफ/वाक्य सही रहेगा। निम्नलिखित विकल्पों में से उस अतिरिक्त लेबल का चयन करें।
क. उनका घर अभी नया ही बना था
ख. एक-दो क्षण बाद कमला ने सिर को दरवाज़े से बाहर निकालकर
ग. गली के छोर की तरफ निहारा, तो उसका बड़ा लड़का
घ. रामचंद्र धीरे-धीरे घर की ओर बढ़ता नजर आया

Ans
1. ग
2. क
3. ख
4. घ

Question ID : **630680832857**
Option 1 ID : **6306803262391**
Option 2 ID : **6306803262389**
Option 3 ID : **6306803262390**
Option 4 ID : **6306803262392**

Q.4 निम्नलिखित शब्द के अनेकार्थी शब्द का चयन करें।
नील

Ans
1. नीलम
2. गेंद
3. वसंत ऋतु
4. प्रश्न पत्र

Question ID : **630680830852**
Option 1 ID : **6306803254462**
Option 2 ID : **6306803254461**
Option 3 ID : **6306803254464**
Option 4 ID : **6306803254463**

Q.5 निम्नलिखित खंडित वाक्यांश में वाक्य संरचना का सही क्रम क्या होगा?
1. महाविद्यालय की प्राध्यापिका श्रीमती अलका झाडगांवकर ने
2. नागपुर महाराष्ट्र के एक इंजीनियरिंग.
3. जिससे प्लास्टिक को इंधन मे परिवर्तित किया जा सकता है
4. एक ऐसी प्रणाली की खोज की है

Ans
1. 1,4,2,3
2. 4,1,3,2
3. 3,1,4,2
4. 2,1,4,3

Question ID : **630680830868**
Option 1 ID : **6306803254522**
Option 2 ID : **6306803254524**
Option 3 ID : **6306803254521**
Option 4 ID : **6306803254523**

Q.6 निम्नलिखित वाक्यों को क, ख, ग और घ के लेबल से क्रमांकित किया गया है जो उसी क्रम से एक स्पष्ट पैराग्राफ/वाक्य बनाते हैं किन्तु इनमें से एक लेबल 'अतिरिक्त' है और उसके बिना भी पैराग्राफ/वाक्य सही रहेगा। निम्नलिखित विकल्पों में से उस अतिरिक्त लेबल का चयन करें।
क. कॉलेज से डिग्री लेते ही अंशुमन को बम्बई की एक फिल्म-कम्पनी में अच्छी जगह मिल
ख. गई थी और अल्प-काल ही में उसकी गणना भारत के श्रेष्ठ अभिनेताओं में
ग. भेस और आवाज बदलने में उसे कमाल हासिल था
घ. होने लगी थी। लोग उसके अभिनय को देख कर आश्चर्यचकित रह जाते थे

Ans
1. क
2. ग
3. घ
4. ख

Question ID : **630680830737**
Option 1 ID : **6306803254021**
Option 2 ID : **6306803254023**
Option 3 ID : **6306803254024**
Option 4 ID : **6306803254022**

Q.7 दिए गए वाक्यांश के लिए सार्थक शब्द ज्ञात कीजिए।
वर्ष में एक बार होने वाला

Ans
1. अनावृत्त
2. दैनिक
3. अर्ध-वार्षिक
4. वार्षिक

Question ID : **630680830665**
Option 1 ID : **6306803253746**
Option 2 ID : **6306803253748**
Option 3 ID : **6306803253747**
Option 4 ID : **6306803253745**

Q.8 निम्नलिखित वाक्य का वह भाग ज्ञात करें, जिसमें कोई त्रुटि है। यदि कोई त्रुटि नहीं है, तो 'कोई त्रुटि नहीं है' चुनें।
फिनलैंड में दूसरे देशों की तुलना में अधिक निष्पक्ष एवं भेदभाव रहित स्कूल हैं, जहां आप अच्छी शिक्षा प्राप्त कर सके हो।

Ans
1. फिनलैंड में दूसरे देशों की तुलना में अधिक निष्पक्ष एवं
2. कोई त्रुटि नहीं है
3. भेदभाव रहित स्कूल हैं, जहां आप
4. अच्छी शिक्षा प्राप्त कर सके हो।

Question ID : **630680832901**
Option 1 ID : **6306803262557**
Option 2 ID : **6306803262560**
Option 3 ID : **6306803262558**
Option 4 ID : **6306803262559**

Q.9 दिए गए वाक्यांश के लिए सार्थक शब्द ज्ञात कीजिए।
जो व्यक्ति विदेश में रहता हो

Ans
1. अप्रवासी
2. अन्तेवासी
3. अलंघनीय
4. अजर

Question ID : **630680832911**
Option 1 ID : **6306803262593**
Option 2 ID : **6306803262595**
Option 3 ID : **6306803262594**
Option 4 ID : **6306803262596**

Q.10 निम्नलिखित खंडित वाक्यांश में वाक्य संरचना का सही क्रम क्या होगा?
1. के लिए उत्तरदायी माना
2. कारण भी हो सकते हैं
3. जाता है किंतु इसके अनेक
4. आमतौर पर अतिवृष्टि को ही बाढ़

Ans
1. 4,1,2,3
2. 3,1,2,4
3. 4,1,3,2
4. 4,3,1,2

Question ID : **630680830825**
Option 1 ID : **6306803254360**
Option 2 ID : **6306803254359**
Option 3 ID : **6306803254357**
Option 4 ID : **6306803254358**

Adda247 GET IT ON Google Play

Comprehension:

निम्नलिखित गद्यांश के आधार पर पाँच प्रश्न दिए गए हैं। गद्यांश को ध्यानपूर्वक पढ़ें तथा प्रत्येक प्रश्न के चार विकल्पों में से सही विकल्प चुनें।

भारत देश में कृषि उत्पादन की पद्धतियों में आधुनिक विधियों का चलन बढ़ने लगा है। पक्षी खेतों में उन कीड़ों का भक्षण करते हैं जो फसल को खाकर उनका नाश करते हैं। पाया गया है कि पक्षी हमारे देश की कृषि प्रणालियों के लिए अत्यंत मूल्यवान है। यह खेतों में कीड़े मकौड़ों की समस्या का हल बनकर, अनाज की रखवाली में किसानों की मदद करते हैं। भारत का पश्चिमी तट विभिन्न प्रजातियों के पक्षियों का निवास है।

नीलकंठ पक्षी कर्नाटक का राज्य पक्षी है। ये यहां के बांदीपुर राष्ट्रीय उपवन में पाए जाते हैं। यह न केवल दक्षिण भारत में, बल्कि उत्तर पूर्व और अन्य कई प्रांतों में भी कीटनाशक पक्षी के रूप में लोकप्रिय है। हमारी जानी पहचानी चिड़िया घरेलू गौरैया का भी धान, कपास और मकई की खेती में अमूल्य योगदान होता है।

गौरैया और नीलकंठ दोनों को सांस्कृतिक तौर से भी महत्त्वपूर्ण माना जाता है। ये टिड्डी (लोकस्ट) के दुश्मन एवं किसानों के दोस्त होते हैं। 1958 से 1962 के बीच चीन की सरकार ने "फोर पेस्ट्स कैंपेन" के ज़रिये गौरैया का विनाश रचाया था। इसका नतीजा यह हुआ कि टिड्डियों की संख्या असामान्य मात्रा में बढ़ गई और यह विश्व के सबसे भयानक अकाल का कारण बन गया। यह एक सबक है जो हमें वर्तमान में याद रखना चाहिए। पिछले कई सालों से प्रदूषण के कारण गौरैया की संख्या का शहरी इलाकों में तेज़ी से ह्रास हुआ है।

SubQuestion No : 11

Q.11 गद्यांश के आधार पर गद्य की उचित संरचना का चयन करें।

Ans

1. प्रेरक
2. विवरणात्मक
3. आलोचनात्मक
4. तुलनात्मक

Question ID : **630680833019**
Option 1 ID : **6306803263005**
Option 2 ID : **6306803263008**
Option 3 ID : **6306803263006**
Option 4 ID : **6306803263007**

Adda247

Adda247 GET IT ON Google Play

Comprehension:

निम्नलिखित गद्यांश के आधार पर पाँच प्रश्न दिए गए हैं। गद्यांश को ध्यानपूर्वक पढ़ें तथा प्रत्येक प्रश्न के चार विकल्पों में से सही विकल्प चुनें।

भारत देश में कृषि उत्पादन की पद्धतियों में आधुनिक विधियों का चलन बढ़ने लगा है। पक्षी खेतों में उन कीड़ों का भक्षण करते हैं जो फसल को खाकर उनका नाश करते हैं। पाया गया है कि पक्षी हमारे देश की कृषि प्रणालियों के लिए अत्यंत मूल्यवान है। यह खेतों में कीड़े मकौड़ों की समस्या का हल बनकर, अनाज की रखवाली में किसानों की मदद करते हैं। भारत का पश्चिमी तट विभिन्न प्रजातियों के पक्षियों का निवास है।

नीलकंठ पक्षी कर्नाटक का राज्य पक्षी है। ये यहां के बांदीपुर राष्ट्रीय उपवन में पाए जाते हैं। यह न केवल दक्षिण भारत में, बल्कि उत्तर पूर्व और अन्य कई प्रांतों में भी कीटनाशक पक्षी के रूप में लोकप्रिय है। हमारी जानी पहचानी चिड़िया घरेलू गौरैया का भी धान, कपास और मकई की खेती में अमूल्य योगदान होता है।

गौरैया और नीलकंठ दोनों को सांस्कृतिक तौर से भी महत्त्वपूर्ण माना जाता है। ये टिड्डी (लोकस्ट) के दुश्मन एवं किसानों के दोस्त होते हैं। 1958 से 1962 के बीच चीन की सरकार ने "फोर पेस्ट्स कैंपेन" के ज़रिये गौरैया का विनाश रचाया था। इसका नतीजा यह हुआ कि टिड्डियों की संख्या असामान्य मात्रा में बढ़ गई और यह विश्व के सबसे भयानक अकाल का कारण बन गया। यह एक सबक है जो हमें वर्तमान में याद रखना चाहिए। पिछले कई सालों से प्रदूषण के कारण गौरैया की संख्या का शहरी इलाकों में तेज़ी से ह्रास हुआ है।

SubQuestion No : 12

Q.12 प्रस्तुत गद्यांश के लिए उचित शीर्षक का चयन करें।

Ans

1. कृषि प्रणालियाँ और उनका उत्तरदायित्व
2. कृषि क्षेत्र का बढ़ता योगदान
3. कृषि प्रणालियों का अद्भुत दृष्टिकोण
4. कृषि प्रणालियों में पक्षी प्रजातियों का महत्त्व

Question ID : **630680833023**
Option 1 ID : **6306803263021**
Option 2 ID : **6306803263024**
Option 3 ID : **6306803263023**
Option 4 ID : **6306803263022**

Adda247

Adda247 GET IT ON Google Play

Comprehension:

निम्नलिखित गद्यांश के आधार पर पाँच प्रश्न दिए गए हैं। गद्यांश को ध्यानपूर्वक पढ़ें तथा प्रत्येक प्रश्न के चार विकल्पों में से सही विकल्प चुनें।

भारत देश में कृषि उत्पादन की पद्धतियों में आधुनिक विधियों का चलन बढ़ने लगा है। पक्षी खेतों में उन कीड़ों का भक्षण करते हैं जो फसल को खाकर उनका नाश करते हैं। पाया गया है कि पक्षी हमारे देश की कृषि प्रणालियों के लिए अत्यंत मूल्यवान है। यह खेतों में कीड़े मकौड़ों की समस्या का हल बनकर, अनाज की रखवाली में किसानों की मदद करते हैं। भारत का पश्चिमी तट विभिन्न प्रजातियों के पक्षियों का निवास है।

नीलकंठ पक्षी कर्नाटक का राज्य पक्षी है। ये यहां के बांदीपुर राष्ट्रीय उपवन में पाए जाते हैं। यह न केवल दक्षिण भारत में, बल्कि उत्तर पूर्व और अन्य कई प्रांतों में भी कीटनाशक पक्षी के रूप में लोकप्रिय है। हमारी जानी पहचानी चिड़िया घरेलू गौरैया का भी धान, कपास और मकई की खेती में अमूल्य योगदान होता है।

गौरैया और नीलकंठ दोनों को सांस्कृतिक तौर से भी महत्त्वपूर्ण माना जाता है। ये टिड्डी (लोकस्ट) के दुश्मन एवं किसानों के दोस्त होते हैं। 1958 से 1962 के बीच चीन की सरकार ने "फोर पेस्ट्स कैंपेन" के ज़रिये गौरैया का विनाश रचाया था। इसका नतीजा यह हुआ कि टिड्डियों की संख्या असामान्य मात्रा में बढ़ गई और यह विश्व के सबसे भयानक अकाल का कारण बन गया। यह एक सबक है जो हमें वर्तमान में याद रखना चाहिए। पिछले कई सालों से प्रदूषण के कारण गौरैया की संख्या का शहरी इलाकों में तेज़ी से ह्रास हुआ है।

SubQuestion No : 13

Q.13 गद्यांश के आधार पर, निम्नलिखित वाक्य में प्रयुक्त, रेखांकित शब्द का उचित विलोम शब्द ज्ञात करें।
भारत देश में कृषि उत्पादन की पद्धतियों में <u>आधुनिक</u> विधियों का चलन बढ़ने लगा है।

Ans

1. प्राचीन
2. विपिन
3. अपूर्व
4. नवीन

Question ID : **630680833020**
Option 1 ID : **6306803263010**
Option 2 ID : **6306803263012**
Option 3 ID : **6306803263011**
Option 4 ID : **6306803263009**

Adda247

Adda247 GET IT ON Google Play

Comprehension:

निम्नलिखित गद्यांश के आधार पर पाँच प्रश्न दिए गए हैं। गद्यांश को ध्यानपूर्वक पढ़ें तथा प्रत्येक प्रश्न के चार विकल्पों में से सही विकल्प चुनें।

भारत देश में कृषि उत्पादन की पद्धतियों में आधुनिक विधियों का चलन बढ़ने लगा है। पक्षी खेतों में उन कीड़ों का भक्षण करते हैं जो फसल को खाकर उनका नाश करते हैं। पाया गया है कि पक्षी हमारे देश की कृषि प्रणालियों के लिए अत्यंत मूल्यवान है। यह खेतों में कीड़े मकौड़ों की समस्या का हल बनकर, अनाज की रखवाली में किसानों की मदद करते हैं। भारत का पश्चिमी तट विभिन्न प्रजातियों के पक्षियों का निवास है।

नीलकंठ पक्षी कर्नाटक का राज्य पक्षी है। ये यहां के बांदीपुर राष्ट्रीय उपवन में पाए जाते हैं। यह न केवल दक्षिण भारत में, बल्कि उत्तर पूर्व और अन्य कई प्रांतों में भी कीटनाशक पक्षी के रूप में लोकप्रिय है। हमारी जानी पहचानी चिड़िया घरेलू गौरैया का भी धान, कपास और मकई की खेती में अमूल्य योगदान होता है।

गौरैया और नीलकंठ दोनों को सांस्कृतिक तौर से भी महत्त्वपूर्ण माना जाता है। ये टिड्डी (लोकस्ट) के दुश्मन एवं किसानों के दोस्त होते हैं। 1958 से 1962 के बीच चीन की सरकार ने "फोर पेस्ट्स कैंपेन" के ज़रिये गौरैया का विनाश रचाया था। इसका नतीजा यह हुआ कि टिड्डियों की संख्या असामान्य मात्रा में बढ़ गई और यह विश्व के सबसे भयानक अकाल का कारण बन गया। यह एक सबक है जो हमें वर्तमान में याद रखना चाहिए। पिछले कई सालों से प्रदूषण के कारण गौरैया की संख्या का शहरी इलाकों में तेज़ी से ह्रास हुआ है।

SubQuestion No : 14

Q.14 गद्यांश में दिए गए निम्नलिखित शब्द का उचित पर्यायवाची शब्द चुनें।

नतीजा

Ans

1. परिणाम
2. नियंत्रण
3. अभ्यागत
4. अंधकार

Question ID : **630680833022**
Option 1 ID : **6306803263017**
Option 2 ID : **6306803263018**
Option 3 ID : **6306803263019**
Option 4 ID : **6306803263020**

Adda247

Comprehension:

निम्नलिखित गद्यांश के आधार पर पाँच प्रश्न दिए गए हैं। गद्यांश को ध्यानपूर्वक पढ़ें तथा प्रत्येक प्रश्न के चार विकल्पों में से सही विकल्प चुनें।

भारत देश में कृषि उत्पादन की पद्धतियों में आधुनिक विधियों का चलन बढ़ने लगा है। पक्षी खेतों में उन कीड़ों का भक्षण करते हैं जो फसल को खाकर उनका नाश करते हैं। पाया गया है कि पक्षी हमारे देश की कृषि प्रणालियों के लिए अत्यंत मूल्यवान है। यह खेतों में कीड़े मकौड़ों की समस्या का हल बनकर, अनाज की रखवाली में किसानों की मदद करते हैं। भारत का पश्चिमी तट विभिन्न प्रजातियों के पक्षियों का निवास है।

नीलकंठ पक्षी कर्नाटक का राज्य पक्षी है। ये यहां के बांदीपुर राष्ट्रीय उपवन में पाए जाते हैं। यह न केवल दक्षिण भारत में, बल्कि उत्तर पूर्व और अन्य कई प्रांतों में भी कीटनाशक पक्षी के रूप में लोकप्रिय है। हमारी जानी पहचानी चिड़िया घरेलू गौरैया का भी धान, कपास और मकई की खेती में अमूल्य योगदान होता है।

गौरैया और नीलकंठ दोनों को सांस्कृतिक तौर से भी महत्त्वपूर्ण माना जाता है। ये टिड्डी (लोकस्ट) के दुश्मन एवं किसानों के दोस्त होते हैं। 1958 से 1962 के बीच चीन की सरकार ने "फोर पेस्ट्स कैंपेन" के ज़रिये गौरैया का विनाश रचाया था। इसका नतीजा यह हुआ कि टिड्डियों की संख्या असामान्य मात्रा में बढ़ गई और यह विश्व के सबसे भयानक अकाल का कारण बन गया। यह एक सबक है जो हमें वर्तमान में याद रखना चाहिए। पिछले कई सालों से प्रदूषण के कारण गौरैया की संख्या का शहरी इलाकों में तेज़ी से ह्रास हुआ है।

SubQuestion No : 15

Q.15 गद्यांश के आधार पर उस विकल्प का चयन करें जिसमें दिया गया तथ्य गलत है

Ans
1. गौरैया और नीलकंठ दोनों को सांस्कृतिक तौर से भी महत्त्वपूर्ण माना जाता है
2. 1960 से 1982 के बीच चीन की सरकार ने "फोर पेस्ट्स कैंपेन" के जरिए गौरैया का विनाश रचाया था
3. पिछले कई सालों से प्रदूषण के कारण गौरैया की संख्या का शहरी इलाकों में तेज़ी से ह्रास हुआ है
4. पक्षी हमारे देश की कृषि प्रणालियों के लिए अत्यंत मूल्यवान हैं

Question ID : **630680833021**
Option 1 ID : **6306803263014**
Option 2 ID : **6306803263015**
Option 3 ID : **6306803263016**
Option 4 ID : **6306803263013**

Comprehension:

नीचे दिए गए पदों में कुछ शब्द छोड़ दिए गए हैं, प्रत्येक रिक्त स्थान के चार विकल्प दिए गए हैं। इन चारों में से कौन-सा विकल्प रिक्त स्थान की पूर्ति करेगा।

दिवाली का _____(1) हो और घर वालों के लिए कुछ मीठा नहीं बनाया जाए, भला ऐसा कैसे हो सकता है। वैसे तो _____(2) के मौके पर लोग खीर और सेवईं बनाना ज्यादा पसंद करते हैं, मगर आज चलिए कोई नई चीज बनाने की _____(3) करते हैं। इस मौके पर अगर आप पनीर की खीर बनाकर सबका _____(4) मीठा करेंगे तो आप यकीन मानिए वे सब अपनी उंगलियां _____(5) रह जाएंगे। चावल की खीर को खा कर अगर आप ऊब गए हैं तो पनीर की खीर बनाना तो बनता ही है।

SubQuestion No : 16

Q.16 रिक्त स्थान (5) के लिए उपयुक्त विकल्प का चयन कीजिए।

Ans
1. चाटते
2. परोसते
3. काटते
4. खाते

Question ID : **630680832825**
Option 1 ID : **6306803262265**
Option 2 ID : **6306803262268**
Option 3 ID : **6306803262267**
Option 4 ID : **6306803262266**

Comprehension:

नीचे दिए गए पदों में कुछ शब्द छोड़ दिए गए हैं, प्रत्येक रिक्त स्थान के चार विकल्प दिए गए हैं। इन चारों में से कौन-सा विकल्प रिक्त स्थान की पूर्ति करेगा।

दिवाली का _____(1) हो और घर वालों के लिए कुछ मीठा नहीं बनाया जाए, भला ऐसा कैसे हो सकता है। वैसे तो _____(2) के मौके पर लोग खीर और सेवईं बनाना ज्यादा पसंद करते हैं, मगर आज चलिए कोई नई चीज बनाने की _____(3) करते हैं। इस मौके पर अगर आप पनीर की खीर बनाकर सबका _____(4) मीठा करेंगे तो आप यकीन मानिए वे सब अपनी उंगलियां _____(5) रह जाएंगे। चावल की खीर को खा कर अगर आप ऊब गए हैं तो पनीर की खीर बनाना तो बनता ही है।

SubQuestion No : 17

Q.17 रिक्त स्थान (1) के लिए उपयुक्त विकल्प का चयन कीजिए।

Ans

1. सरफ़रोश
2. त्योहार
3. अस्तित्व
4. समाधान

Question ID : **630680832821**
Option 1 ID : **6306803262252**
Option 2 ID : **6306803262249**
Option 3 ID : **6306803262251**
Option 4 ID : **6306803262250**

Comprehension:

नीचे दिए गए पदों में कुछ शब्द छोड़ दिए गए हैं, प्रत्येक रिक्त स्थान के चार विकल्प दिए गए हैं। इन चारों में से कौन-सा विकल्प रिक्त स्थान की पूर्ति करेगा।

दिवाली का _____(1) हो और घर वालों के लिए कुछ मीठा नहीं बनाया जाए, भला ऐसा कैसे हो सकता है। वैसे तो _____(2) के मौके पर लोग खीर और सेवईं बनाना ज्यादा पसंद करते हैं, मगर आज चलिए कोई नई चीज बनाने की _____(3) करते हैं। इस मौके पर अगर आप पनीर की खीर बनाकर सबका _____(4) मीठा करेंगे तो आप यकीन मानिए वे सब अपनी उंगलियां _____(5) रह जाएंगे। चावल की खीर को खा कर अगर आप ऊब गए हैं तो पनीर की खीर बनाना तो बनता ही है।

SubQuestion No : 18

Q.18 रिक्त स्थान (4) के लिए उपयुक्त विकल्प का चयन कीजिए।

Ans

1. पैर
2. गला
3. हाथ
4. मुंह

Question ID : **630680832824**
Option 1 ID : **6306803262263**
Option 2 ID : **6306803262261**
Option 3 ID : **6306803262264**
Option 4 ID : **6306803262262**

Comprehension:

नीचे दिए गए पदों में कुछ शब्द छोड़ दिए गए हैं, प्रत्येक रिक्त स्थान के चार विकल्प दिए गए हैं। इन चारों में से कौन-सा विकल्प रिक्त स्थान की पूर्ति करेगा।

दिवाली का _____(1) हो और घर वालों के लिए कुछ मीठा नहीं बनाया जाए, भला ऐसा कैसे हो सकता है। वैसे तो _____(2) के मौके पर लोग खीर और सेवईं बनाना ज्यादा पसंद करते हैं, मगर आज चलिए कोई नई चीज बनाने की _____(3) करते हैं। इस मौके पर अगर आप पनीर की खीर बनाकर सबका _____(4) मीठा करेंगे तो आप यकीन मानिए वे सब अपनी उंगलियां _____(5) रह जाएंगे। चावल की खीर को खा कर अगर आप ऊब गए हैं तो पनीर की खीर बनाना तो बनता ही है।

SubQuestion No : 19

Q.19 रिक्त स्थान (2) के लिए उपयुक्त विकल्प का चयन कीजिए।

Ans

1. सुखी
2. दुखी
3. दुखदाय
4. ईद

Question ID : **630680832822**
Option 1 ID : **6306803262254**
Option 2 ID : **6306803262253**
Option 3 ID : **6306803262255**
Option 4 ID : **6306803262256**

Comprehension:

नीचे दिए गए पदों में कुछ शब्द छोड़ दिए गए हैं, प्रत्येक रिक्त स्थान के चार विकल्प दिए गए हैं। इन चारों में से कौन-सा विकल्प रिक्त स्थान की पूर्ति करेगा।

दिवाली का _____(1) हो और घर वालों के लिए कुछ मीठा नहीं बनाया जाए, भला ऐसा कैसे हो सकता है। वैसे तो _____(2) के मौके पर लोग खीर और सेवईं बनाना ज्यादा पसंद करते हैं, मगर आज चलिए कोई नई चीज बनाने की _____(3) करते हैं। इस मौके पर अगर आप पनीर की खीर बनाकर सबका _____(4) मीठा करेंगे तो आप यकीन मानिए वे सब अपनी उंगलियां _____(5) रह जाएंगे। चावल की खीर को खा कर अगर आप ऊब गए हैं तो पनीर की खीर बनाना तो बनता ही है।

SubQuestion No : 20

Q.20 रिक्त स्थान (3) के लिए उपयुक्त विकल्प का चयन कीजिए।

Ans

1. जरूरत
2. चिंताजनक
3. कोशिश
4. पछतावा

Question ID : **630680832823**
Option 1 ID : **6306803262257**
Option 2 ID : **6306803262260**
Option 3 ID : **6306803262259**
Option 4 ID : **6306803262258**